P.190-191

Mise en perspective

Habiter des métropoles

Compétence

Je situe dans l'espace

Doc. 1- Les grandes métropoles

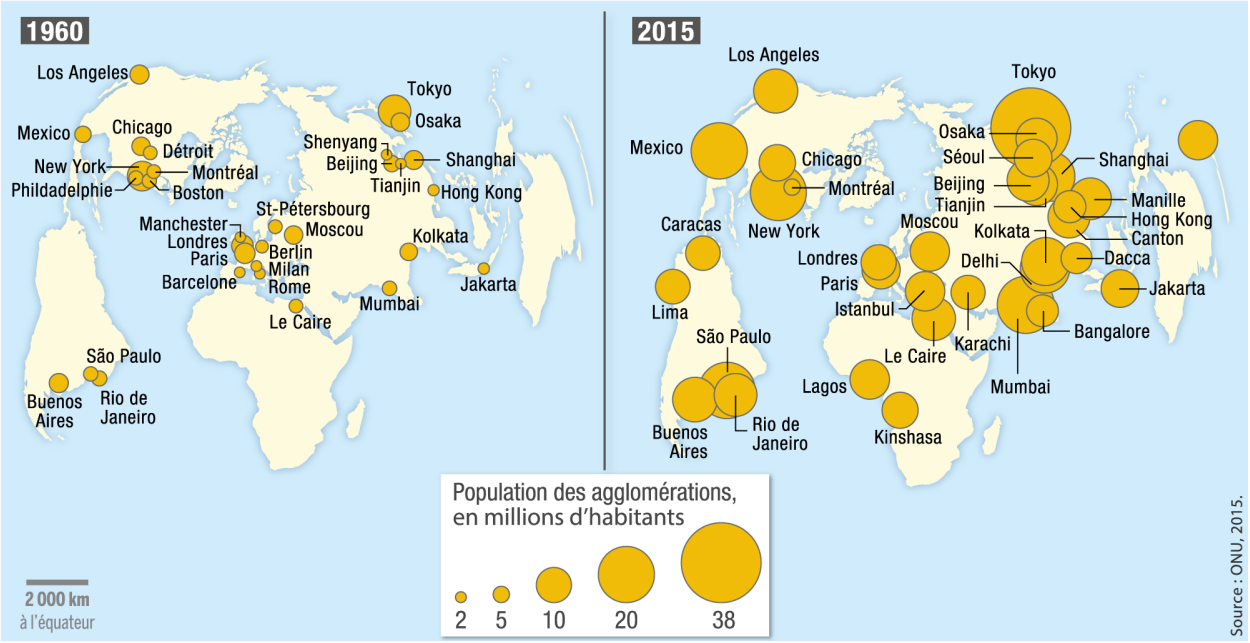

Doc. 2- L'urbanisation dans le monde

1. Montréal.
2. Mumbai.

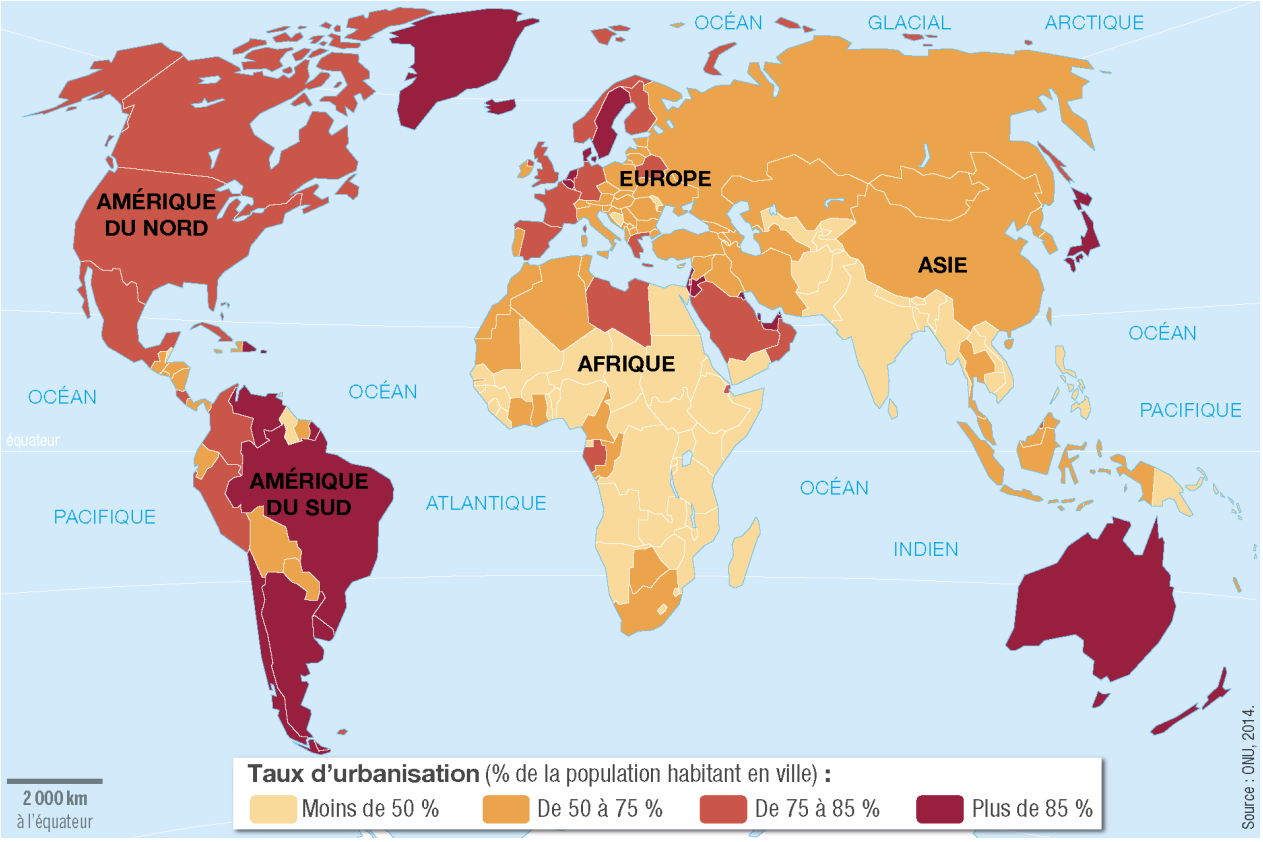

Doc. 3- Schéma d'une métropole d'un pays développé

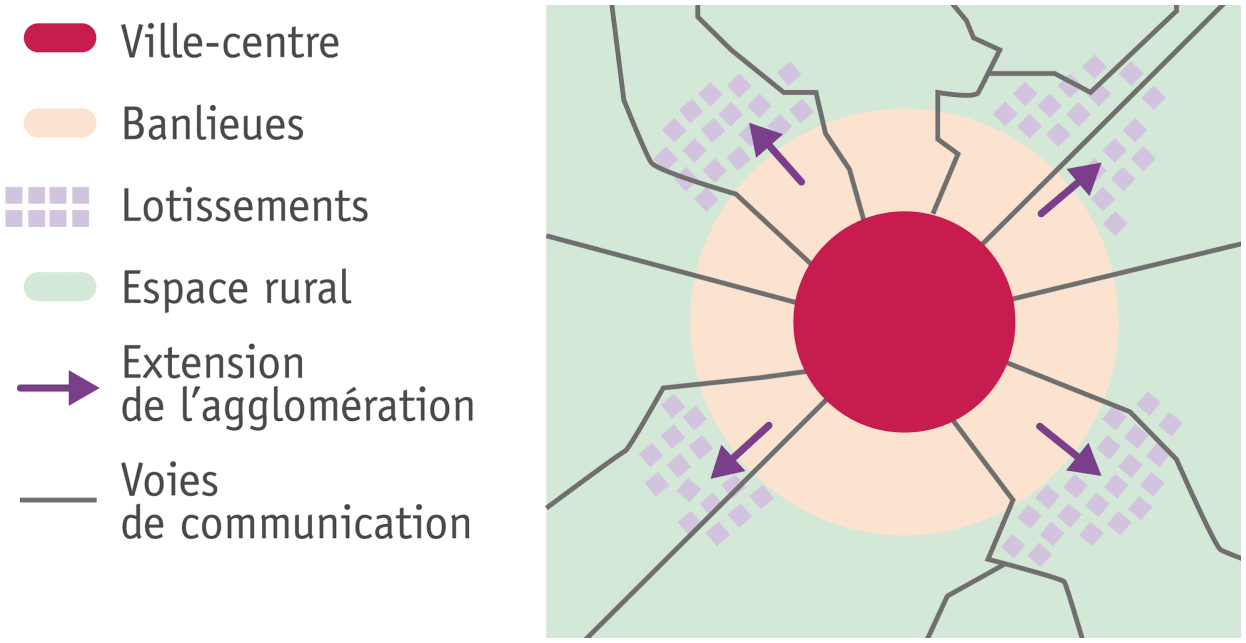

- Les plus grandes métropoles se concentrent **en Asie** (Mumbai, Shanghai, Tokyo), **en Amérique du Sud** (Buenos Aires, Rio de Janeiro, Mexico) et **en Amérique du Nord** (New York, Los Angeles).
- Certaines métropoles africaines connaissent une forte croissance, comme Lagos (Nigeria) ou Le Caire (Égypte).

- **La ville-centre** est l'espace historique de la métropole. Les quartiers d'affaires y sont souvent installés.
- **Les banlieues** s'étendent autour de la ville-centre, le long des voies de communication (chemins de fer, autoroutes).
- Dans les pays en développement et émergents, **des bidonvilles** apparaissent en périphérie.
- La ville s'étend sur l'espace rural : c'est **l'étalement urbain**.

- **Dans les pays développés**, l'urbanisation est ancienne. Plus de 75 % des personnes habitent en ville.
- **Dans les pays en développement**, les taux d'urbanisation sont plus faibles. La croissance urbaine est très forte. Elle est alimentée par l'exode rural et la croissance naturelle de la population dans les villes.

Exercice 1

1- Je fais le bilan des études de cas

- La banlieue
- La voiture
- Les quartiers riches
- Le train
- Le CBD
- Les stades et musées

- Les bidonvilles
- Le centre-ville
- Les parcs
- Les parcs
- Le CBD
- La plage
- Les studios de cinéma

	Les lieux de la métropole où l'on habite	Les lieux de la métropole où l'on se divertit	Les lieux de la métropole où l'on travaille	Les lieux de la métropole moyens de transport utilisés
Montréal				
Montréal				
Mumbaï				
Mumbaï				

2

Quels sont les points communs et les différences entre les façons d'habiter à Montréal et à Mumbai ?

3

Imaginez une discussion entre un jeune Montréalais et une jeune fille habitant à Mumbai. Chacun raconte son lieu de vie, ses habitudes, ses loisirs et ses déplacements dans sa métropole.

4

Situez Montréal et Mumbai sur les deux planisphères suivants. Relevez le taux d'urbanisation du Canada et de l'Inde. Que remarquez-vous ?