P.190-191

Mise en perspective

# La croissance de la population mondiale et ses conséquences

## Compétence

Je localise des grands repères et des lieux

## Exercice 1

### Je fais le bilan des études de cas

1- À l'aide de vos réponses aux études de cas, complétez le tableau suivant.

| | Inde | Nigeria |
|---|---|---|
| Un chiffre sur la croissance démographique de 1950 à 2015 | | |
| Évolution prévue de 2015 à 2050 | | |
| Effets de la croissance démographique | | |

2- À quel type de croissance démographique correspond l'Inde ? Le Nigeria ?

## Doc. 1- Carte par anamorphose de la population mondiale en 2014

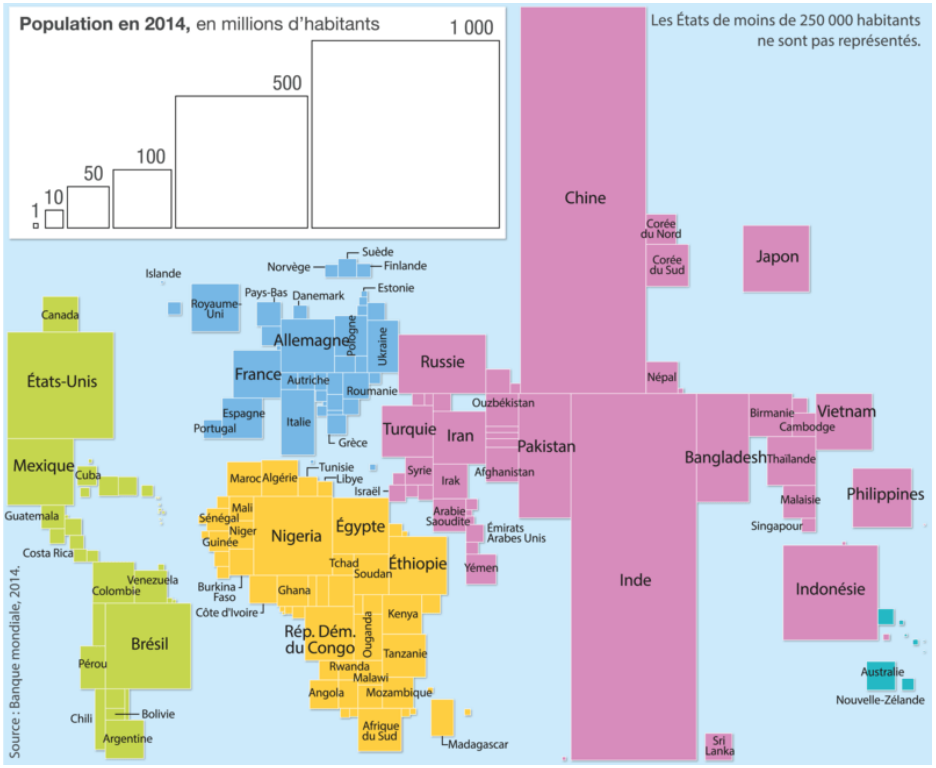


## Doc. 3- Les trois grands types de croissance démographique

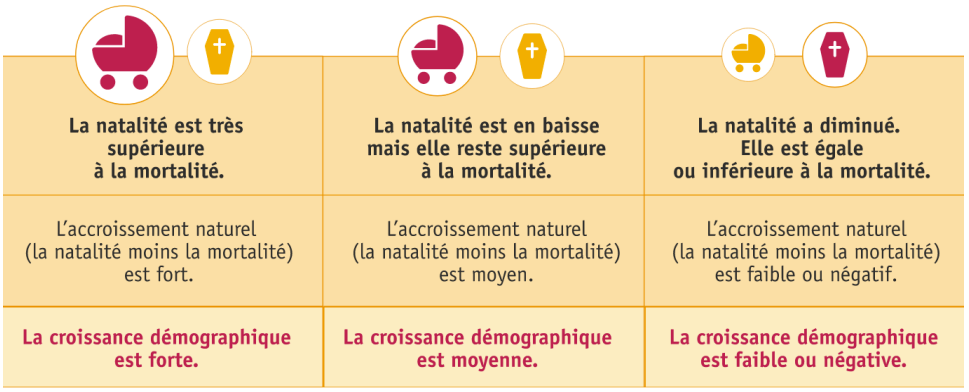

| La natalité est très supérieure à la mortalité. | La natalité est en baisse mais elle reste supérieure à la mortalité. | La natalité a diminué. Elle est égale ou inférieure à la mortalité. |
|---|---|---|
| L'accroissement naturel (la natalité moins la mortalité) est fort. | L'accroissement naturel (la natalité moins la mortalité) est moyen. | L'accroissement naturel (la natalité moins la mortalité) est faible ou négatif. |
| **La croissance démographique est forte.** | **La croissance démographique est moyenne.** | **La croissance démographique est faible ou négative.** |

# Guide Doc. 1

Tourner

# Guide Doc. 2

Tourner