L'urbanisation du monde

P.202-203

Mise en perspective

L'urbanisation du monde

Compétence

Je situe dans l'espace

Guide Doc. 1

Tourner

Doc. 3- Les principales agglomérations mondiales

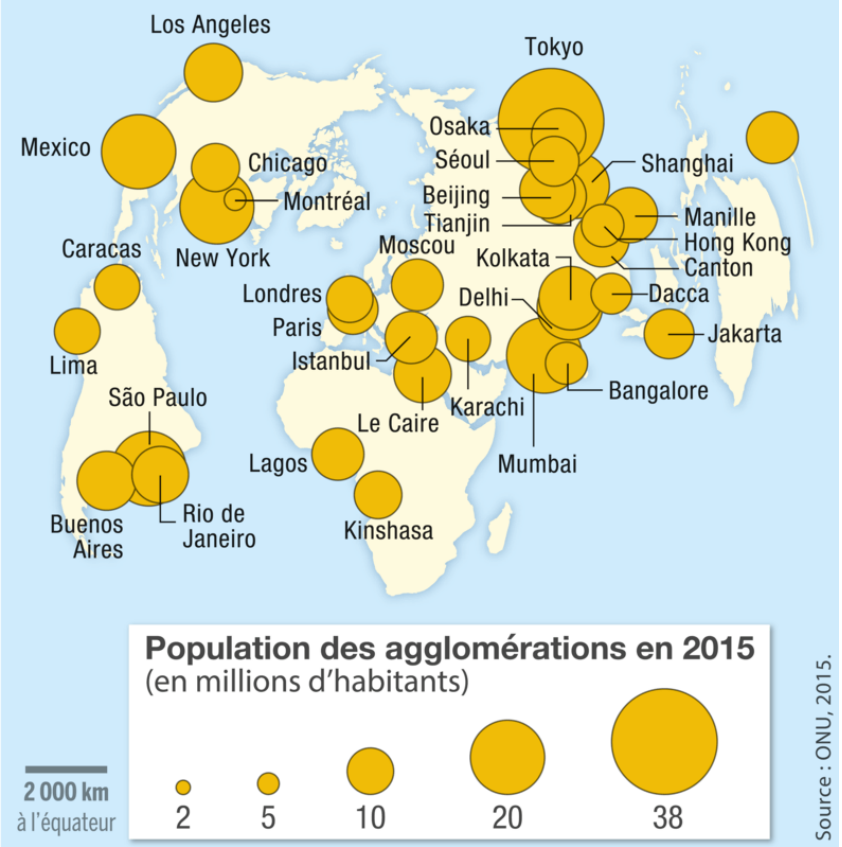

Guide Doc. 2 et Doc. 3

Tourner

Exercice

Je fais le bilan des études de cas

1- À l'aide des études de cas, complétez le tableau ci-dessous.

	Type d'espace	Densité de population	Activités	Localisation
Réponses possibles	urbain, rural, urbain et rural	élevée, moyenne, faible	économiques, résidentielles, commerciales	centre périphérie proche et lointaine
CBD	urbain	élevée	économique	centre
Malls				
Bidonvilles				
Quartiers riches et résidences fermées				

2- Choisissez un paysage urbain vu dans le chapitre et décrivez-le.

3- Situez le Kenya sur le planisphère ci-contre. Caractériser le taux de croissance urbaine du pays.

4- Sur quels continents le taux de croissance urbaine est-il le plus fort ?