1 Vozač je:

1 svako lice koje se u saobraćaju na putu nalazi u vozilu;
2 lice koje na putu upravlja vozilom.

2 Kako se naziva uzdužni dio kolovoza namijenjen za saobraćaj vozila u jednom smjeru sa jednom ili više saobraćajnih traka?

1 kolovozna traka;
2 kolovoz;
3 saobraćajna traka.

3 Preglednost podrazumijeva:

1 prostor koji učesnik u saobraćaju može da vidi sa mjesta na kojem se nalazi;
2 mjesto na raskrsnici sa kojeg vozač vidi ulijevo i desno najmanje 25 m;
3 mjesto na raskrsnici sa kojeg vozač vidi ulijevo najmanje 25 m.

4 Stiker-naljepnica je:

1 dokaz o izvršenom tehničkom pregledu;
2 dokaz o plaćenoj putarini;
3 dokaz o izvršenoj registraciji vozila.

5 Projektovanjem i gradnjom novih javnih puteva, osim lokalnih, mora se obezbijediti da podnesu osovinsko opterećenje od:

1 najmanje 10 t po osovini;
2 najmanje 11,5 t po osovini;
3 najmanje 11 t po osovini.

6 Iznad kolovoza javnog puta mora da postoji slobodan prostor u visini od najmanje:

1 4,5 m od najviše tačke kolovoza;
2 4 m od najviše tačke kolovoza;
3 6 m od najviše tačke kolovoza.

7 Šta utiče na produženje puta kočenja?

1 mokar kolovoz;
2 suv kolovoz;
3 opterećenje vozila.

8 Koja je najveća dozvoljena brzina kretanja za motorna vozila koja vuku prikolicu za stanovanje (karavan) ili laku prikolicu?

1 60 km/h;
2 80 km/h;
3 90 km/h.

9 Novoproizvedena motorna i priključna vozila, nakon tehničkog pregleda prije prve registracije, vlasnici su dužni da odvezu na redovan tehnički pregled?

1 u toku mjeseca u kojem ističe rok od 36 mjeseci od dana prve registracije;
2 u toku mjeseca u kojem ističe rok od 12 mjeseci od dana prve registracije;
3 u toku mjeseca u kojem ističe rok od 24 mjeseca od dana prve registracije.

10 Kako djeca najčešće reaguju u saobraćaju?

1 razumno i staloženo;
2 u skladu sa propisima;
3 spontano i nepredvidivo.

11 Kako svojim ponašanjem u saobraćaju, za vrijeme upravljanja vozilom, možete doprinijeti smanjenju saobraćajnog rizika?

1 agresivnom vožnjom;
2 poštovanjem saobraćajnih pravila i propisa;
3 defanzivnom vožnjom.

12 Pomoću užeta ne smije da se vuče motorno vozilo:

1 na kojem su neispravni uređaji za osvjetljavanje puta, označavanje vozila i za davanje svjetlosnih znakova;
2 na kojem su neispravni uređaji za zaustavljanje;
3 na kojem su neispravni uređaji za upravljanje.

13 Za koji period važi ljekarsko uvjerenje o zdravstvenoj sposobnosti za upravljanje motornim vozilom?

1 12 mjeseci od dana izdavanja;
2 6 mjeseci od dana izdavanja.

14 Krutom vezom (rudom) ne smije da se vuče motorno vozilo:

1 koje ima ispravan uređaj za upravljanje;
2 koje je teže od vučnog vozila, ako mu je neispravna pomoćna kočnica.

15 Zaustavljanje vozila je:

1 svaki prekid kretanja vozila na putu u trajanju do 15 minuta, osim prekida koji se pravi da bi se postupilo po znaku ili pravilu kojim se reguliše saobraćaj;
2 svaki prekid kretanja vozila na putu u trajanju do 5 minuta, osim prekida koji se pravi da bi se postupilo po znaku ili pravilu kojim se reguliše saobraćaj.

16 Pješak je:

1 lice koje se vozi na koturaljkama;
2 lice koje upravlja vozilom, ili se prevozi u vozilu ili na vozilu.

17 Koliko kolovoznih traka ima put sa jednosmjernim saobraćajem?

1 dvije kolovozne trake;
2 jednu kolovoznu traku;
3 više od dvije kolovozne trake.

18 Prelaz alkohola u krv (resorpcija alkohola), završi se?

1 najkasnije nakon jednog sata od konzumiranja alkohola;
2 najkasnije nakon 24 sata od konzumiranja alkohola.

19 Koje radnje nije preporučljivo vršiti za vrijeme upravljanja motornim vozilom u uslovima smanjene vidljivosti?

1 kretati se uz desnu ivicu kolovoza;
2 prelaziti u saobraćajnu traku namijenjenu za kretanje vozila iz suprotnog smjera.

20 Koja je najmanja dozvoljena brzina kretanja motornog vozila na autoputu?

1 40 km/h;
2 60 km/h.

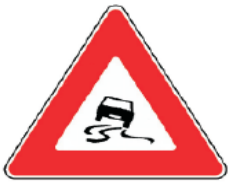

21 Šta treba izbjegavati nailaskom na ovaj saobraćajni znak?

1 vožnju prilagođenu uslovima koji vladaju na kolovozu;
2 nagle pokrete točkom upravljača;
3 naglo kočenje i zaustavljanje.

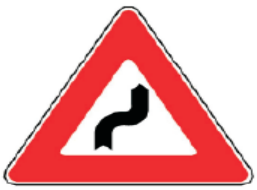

22 Kako treba postupiti nailaskom na ovaj saobraćajni znak?

1 pripremiti se za savladavanje više uzastopnih krivina od kojih je prva udesno;
2 učesnike u saobraćaju iza sebe upozoriti desnim pokazivačem pravca;

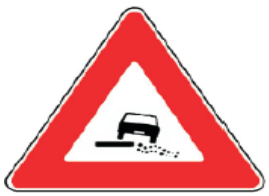

23 Na koju opasnost upozorava ovaj saobraćajni znak?

1 na blizinu dijela puta gdje je uz kolovoz neutvrđena bankina;
2 na blizinu dijela puta gdje je zaleđen kolovoz.

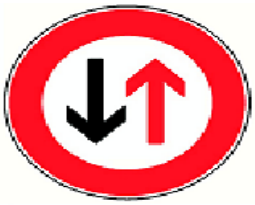

24 Kako ćete postupiti nailaskom na ovoj saobraćajni znak?

1 nastaviti kretanje vozilom jer imam prvenstvo prolaza;
2 smanjiti brzinu kretanja vozila i po potrebi zaustaviti vozilo;
3 propustiti vozila iz suprotnog smjera.

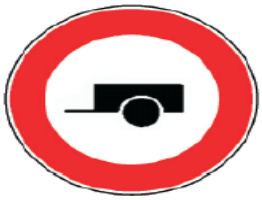

25 Tačan naziv saobraćajnog znaka je?

1 zabrana saobraćaja za sva motorna vozila koja vuku priključno vozilo;
2 zabrana saobraćaja za sva motorna vozila koja vuku laku prikolicu.

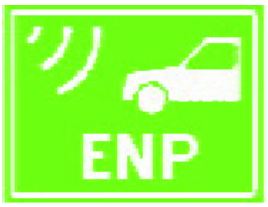

26 Tačan naziv saobraćajnog znaka je:

1 elektronska naplata putarine;
2 zabrana korištenja radio-aparata u vozilu.

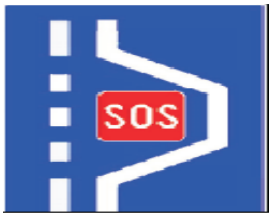

27 Tačan naziv saobraćajnog znaka je:

1 niša za zaustavljanje vozila u slučaju opasnosti;
2 prostor rezervisan za zaustavljanje vozila javnog gradskog prevoza.

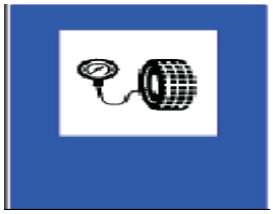

28 Tačan naziv saobraćajnog znaka je:

1 radionica za popravak guma;
2 mjesto gdje možete kontrolisati pritisak u gumama.

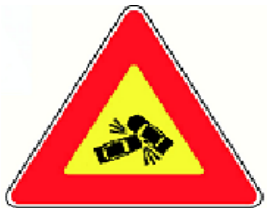

29 Kako treba postupiti nailaskom na ovaj saobraćajni znak?

1 povećavati pažnju;
2 pružiti pomoć povrjeđenim u saobraćajnoj nezgodi
3 povećavati brzinu kretanja vozila.

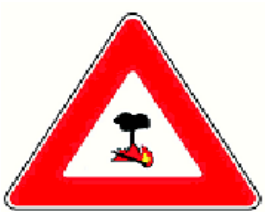

30 Koje značenje ima ovaj saobraćajni znak?

1 ulazak u područje u kojem postoji povećana opasnost od izbijanja nekontrolisanog požara;
2 ulazak u područje gdje je izletnicima dozvoljeno paljenje vatre.

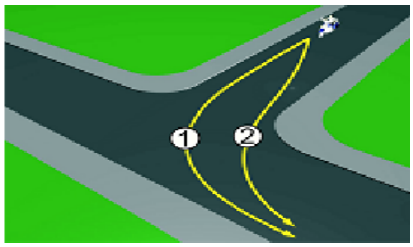

31 U saobraćajnoj situaciji kao na slici kojom putanjom vozač motocikla mora izvršiti radnju skretanja ulijevo?

1 putanjom broj 2;
2 putanjom broj 1.

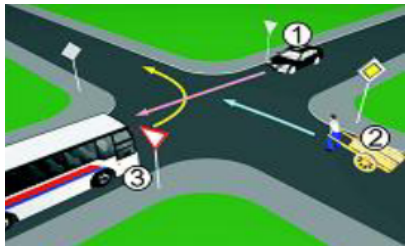

32 Koji je redoslijed prolaska vozila na raskrsnici u situaciji kao na slici?

1 2 - 3 - 1;
2 2 - 1 - 3;
3 1 - 3 - 2.

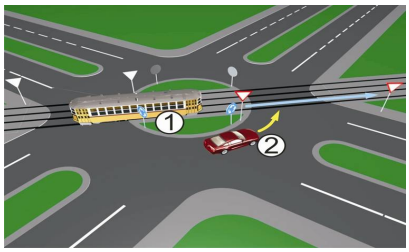

33 Koji je redoslijed prolaska vozila na raskrsnici u situaciji kao na slici?

1 1 - 2.
2 2 - 1.

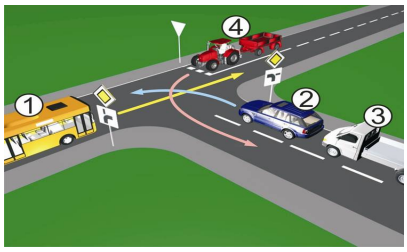

34 Koji je redoslijed prolaska vozila na raskrsnici u situaciji kao na slici?

1 2 - 3 - 4 - 1;
2 2 - 3 - 1 - 4;
3 1 - 2 - 3 - 4.

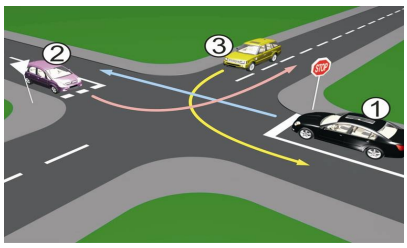

35 Kako u saobraćajnoj situaciji kao na slici mora postupiti vozač vozila broj 1:

1 propustiti vozilo broj 3, zatim propustiti vozilo broj 2 i zadnji proći kroz raskrsnicu.
2 propustiti vozilo broj 3, a zatim proći prije vozila broj 2;

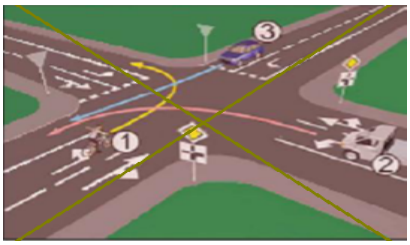

36 Kako u saobraćajnoj situaciji kao na slici mora postupiti vozač vozila broj 1?

1 proći kroz raskrsnicu prije vozila broj *2, a* propustiti vozilo broj 3;
2 propustiti vozilo broj 2, a zatim proći kroz raskrsnicu prije vozila broj 3.

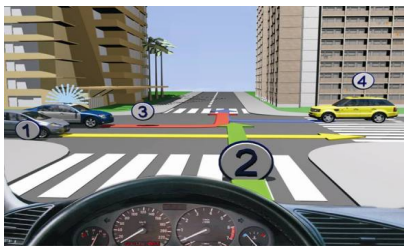

37 Koji je redoslijed prolaska vozila na raskrsnici u situaciji kao na slici?

1 3 - 1 - 2 - 4;
2 4 - 2 - 1 - 3
3 3 - 4 - 2 - 1.

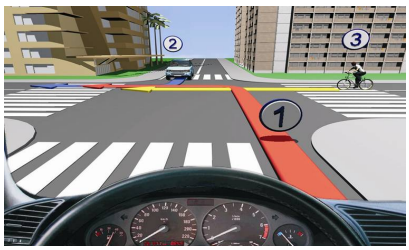

38 Koji je redoslijed prolaska vozila na raskrsnici u situaciji kao na slici?

1 2 - 3 - 1;
2 2 - 1 - 3;
3 3 - 1 - 2.

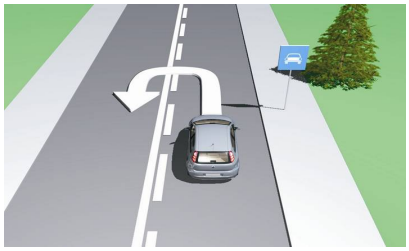

39 Da li je u saobraćajnoj situaciji kao na slici dozvoljeno izvršiti radnju polukružnog okretanja vozilom?

1 da;
2 ne.

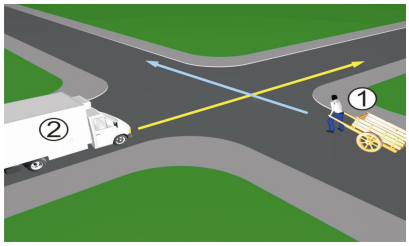

40 U saobraćajnoj situaciji kao na slici, koji učesnik u saobraćaju mora sačekati i propustiti drugog učesnika?

1 broj 2;
2 broj 1.