Universidad de Buenos Aires - Facultad de Ciencias Exactas y Naturales

Álgebra Lineal Computacional

1er Cuatrimestre 2025

Laboratorio N° 3: Transformaciones Lineales.

1 Introducción

Sean (w, z) y (x, y) dos sistemas coordenados, denominados el espacio de entrada y espacio de salida respectivamente. Una transformación geométrica de coordenadas define al mapeo desde el espacio de entrada al de salida de la forma:

$$(x, y) = T\{(w, z)\}$$

donde $T\{\cdot\}$ se llama transformación o mapeo directo. Si $T\{\cdot\}$ posee una inversa, el mapeo inverso es aquel que traslada los puntos desde el espacio de salida al de entrada:

$$(x, y) = T^{-1}\{(w, z)\}$$

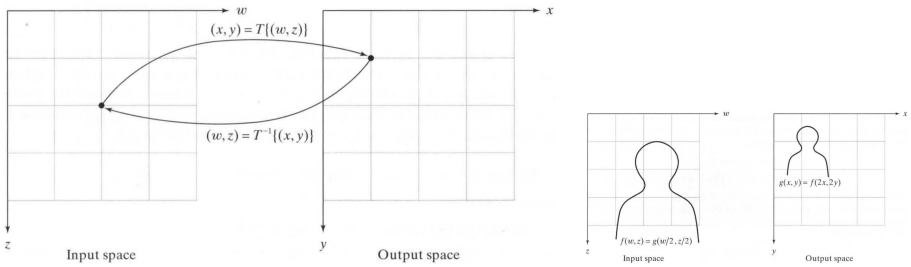

En la fig. 1 se ilustra el mapeo directo e inverso para el ejemplo:

$$\begin{aligned} (x, y) &= T\{(w, z)\} = (w/2, z/2) \\ (w, z) &= T^{-1}\{(x, y)\} = (2x, 2y) \end{aligned}$$

(a) (b)

Figure 1: Transformación lineal

Las transformaciones geométricas de las imágenes se definen en términos de la transformación de coordenadas.

La fig. 1 (b) muestra el efecto de aplicar la transformación lineal definida por $(x, y) = T\{(w, z)\} = (w/2, z/2)$ que escala la figura origina encogiéndola a la mitad.

De forma matricial, la proyección (y su inversa) se puede formalizar como:

$$\begin{pmatrix} x \\ y \end{pmatrix} = T \begin{pmatrix} w \\ z \end{pmatrix} = \begin{pmatrix} 1/2 & 0 \\ 0 & 1/2 \end{pmatrix} \begin{pmatrix} w \\ z \end{pmatrix}$$

$$\begin{pmatrix} w \\ z \end{pmatrix} = T^{-1} \begin{pmatrix} x \\ y \end{pmatrix} = \begin{pmatrix} 2 & 0 \\ 0 & 2 \end{pmatrix} \begin{pmatrix} x \\ y \end{pmatrix}$$

Ejercicio 1 (Reescalamiento)**.** Si consideramos la transformación lineal

$$(x, y) = T\{(w, z)\} = (2w, 3z),$$

Se pide:

1. Encontrar la expresión de la matriz T y T^{-1}.
2. Usar estas transformaciones para aplicarlas en los vectores canónicos, a un punto arbitrario y a una circunferencia. ¿Qué sucede en cada caso?

Ejercicio 2 (Deformación)**.** En este caso se trasladan las coordenadas horizontales un factor que depende de las verticales, y las coordenadas verticales quedan sin modificación, provocando una deformación de la salida:

$$(x, y) = T\{(w, z)\} = (w + (0.4)z, z)$$

Se pide:

(a) Encontrar la expresión de la matriz T y T^{-1}.

(b)

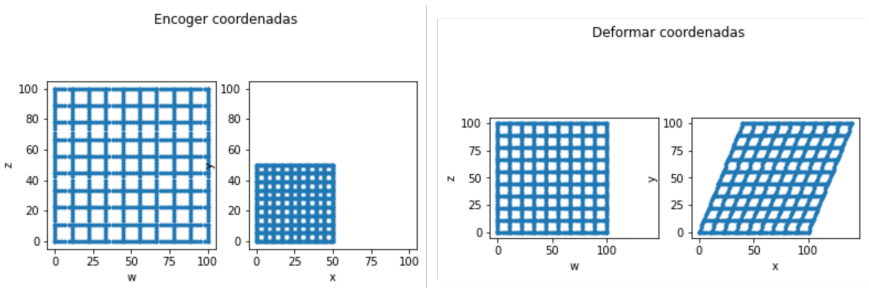

Figure 2: Salida del script de Python

Desarrollar una función en Python `proyectarPunto(ptos, T)`, donde ptos es un array de $2 \times n$ dimensiones, donde n es la cantidad de puntos a proyectar, y T tiene 2×2 dimensiones. La función devuelve la proyección de los puntos a partir de la transformación lineal definida por T. Utilizar el template de Python dado por la cátedra.

Ejercicio 3. Escribir la matriz de las siguientes transformaciones lineales en base canónica. Interpretar geométricamente cada transformación.

(a) $f(x, y) = (x, -y)$

(b) $f(x, y) = (\frac{1}{2}(x - y), \frac{1}{2}(x - y))$

Calcular bases del núcleo y de la imagen para cada tranformación lineal, y compararlo con el resultado de la función `proyectarPunto`.

Ejercicio 4

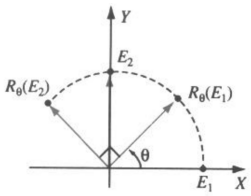

Figure 3: Transformación de rotación

(Rotación)**.** Sea $R_\theta : \mathbb{R}^2 \to \mathbb{R}^2$ denota la rotación de un ángulo θ alrededor del origen, como muestra la figura 3.

$$\begin{pmatrix} X_\theta \\ Y_\theta \end{pmatrix} = R \begin{pmatrix} X \\ Y \end{pmatrix}$$

Se pide:

(a) Encontrar la expresión matemática de la matriz R, para cualquier valor de θ.

(b) Validar R utilizando el script Python.

Ejercicio 5 (Rotación y reescalamiento)**.** Supongamos que quiero construir la siguiente transformación. En primer lugar dado un (x, y) que lo rote $45^{\underline{o}}$, luego haga un reescale de la forma $T(u, v) = (2u, 3v)$ y vuelva a rotar en sentido contrario a la primer rotación.

(a) Encontrar la expresión de la matriz que haga las tres transformaciones. *Sugerencia: Considerar una composición de transformaciones y la matriz hallada en el ejercicio anterior.*

(b) Usar dicha transformación para una circunferencia.

2 Transformación afín

En los ejercicios precedentes se estudió el caso de matrices de transformación que encogían, dilataban o rotaban la posición de puntos iniciales, en un nuevo espacio a través del álgebra lineal.

Estas transformaciones son un caso particular de la transformación denominada *afín* . En general se puede formalizar las operaciones a través de:

$$\begin{pmatrix} x \\ y \end{pmatrix} = T \begin{pmatrix} w \\ z \end{pmatrix} + \begin{pmatrix} b_1 \\ b_2 \end{pmatrix}$$

al cual hemos agregado la posibilidad de hacer una traslación lineal de las coordenadas origen en los dos ejes utilizando los valores constantes (b_1, b_2). A través de estas transformaciones se puede: escalar, rotar, trasladar o deformar. Como una conveniencia matemática y computacional, todas estas transformaciones pueden ser efectuadas utilizando una matriz de 3×3:

$$\begin{pmatrix} x \\ y \\ 1 \end{pmatrix} = \begin{pmatrix} a_{11} & a_{12} & b_1 \\ a_{21} & a_{22} & b_2 \\ 0 & 0 & 1 \end{pmatrix} \begin{pmatrix} w \\ z \\ 1 \end{pmatrix}$$

agregarle el 1 a las coordenadas, nos permite seguir trabajando en coordenadas cartesianas (2D) con una matriz cuadrada de 3×3.

Ejercicio 6. Se pide:

(a) Modificar la función proyectarPts para que sea capaz de realizar la operación de transformación afín, o sea con matrices de 3×3.

(b) Encontrar la expresión para hacer cada una de estas operaciones con las coordenadas **{escalar, trasladar, rotar, deformar}**, usando la matriz afín. Chequear con el script de Python.