# מתמטיקה
# כיתה ג

**מדינת ישראל**
משרד החינוך

**ראמ״ה**
הרשות הארצית
למדידה והערכה בחינוך

**המזכירות הפדגוגית**

**שם התלמיד/ה:** _____

## שְׁאֵלָה 1

נָתוּן הַמִּסְפָּר **309**

**א.** כִּתְבוּ אֶת הַמִּסְפָּר **בְּמִלִּים** : _____

**ב.** כִּתְבוּ אֶת הַמִּסְפָּר **הָעוֹקֵב** לַמִּסְפָּר הַנָּתוּן : _____

## שְׁאֵלָה 2

מִי מִבֵּין הַמִּסְפָּרִים הַבָּאִים שָׁוֶה לְ- 3 יְחִידוֹת וְעוֹד 50 עֲשָׂרוֹת

א ☐ 53

ב ☐ 350

ג ☐ 503

ד ☐ 530


© כל הזכויות שמורות לראמ״ה – הרשות הארצית למדידה והערכה בחינוך, משרד החינוך

## שְׁאֵלָה 3

סִדְרוֹת הַמִּסְפָּרִים שֶׁלִּפְנֵיכֶם מַמְשִׁיכוֹת בְּאוֹתָן קְפִיצוֹת.
הַשְׁלִימוּ אֶת הַמִּסְפָּרִים הַחֲסֵרִים:

**א.** 53, 63, 73, _____, _____, _____

**ב.** _____, 205, 215, 225, _____

## שְׁאֵלָה 4

**א.** הַשְׁלִימוּ אֶת הַמִּסְפָּר הֶחָסֵר:

13 – _____ = 6

**ב.** הַשְׁלִימוּ מִסְפָּר מַתְאִים:

13 – _____ < 6

כִּתְבוּ אֶפְשָׁרוּת נוֹסֶפֶת:

13 – _____ < 6


© כל הזכויות שמורות לראמ״ה – הרשות הארצית למדידה והערכה בחינוך, משרד החינוך

## שְׁאֵלָה 5

**א.**

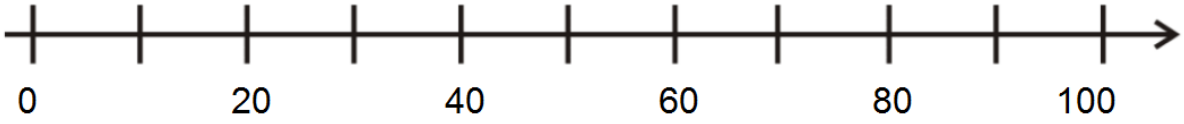

נְתוּנוֹת הַסִּפְרוֹת **7**, **4**, **3**

כִּתְבוּ בְּאֶמְצָעוּתָן שְׁלוֹשָׁה מִסְפָּרִים דּוּ-סִפְרָתִיִּים:

_____ , _____ , _____

**ב.** מִתְּחוּ קַו מִכָּל אֶחָד מֵהַמִּסְפָּרִים שֶׁכְּתַבְתֶּם אֶל הַמָּקוֹם הַמַּתְאִים (בְּעֵרֶךְ) עַל יְשַׁר הַמִּסְפָּרִים.

## שְׁאֵלָה 6

**א.** הַשְׁלִימוּ אֶת הַמִּסְפָּר הֶחָסֵר:

$$14 + 50 = 24 + \_\_\_\_$$

**ב.** הַסְבִּירוּ אֵיךְ אֶפְשָׁר לִמְצֹא אֶת הַמִּסְפָּר הֶחָסֵר **מִבְּלִי** לְחַשֵּׁב אֶת הַתּוֹצָאָה שֶׁל הַתַּרְגִּיל $14 + 50$ .

_____

_____


© כל הזכויות שמורות לראמ"ה – הרשות הארצית למדידה והערכה בחינוך, משרד החינוך

## שְׁאֵלָה 7

פִּתְרוּ אֶת הַתַּרְגִּילִים בַּדֶּרֶךְ הַנּוֹחָה לָכֶם.

**מָקוֹם לְחִישׁוּבִים**

**א.** $200 + 120 =$ _____

**ב.** $45 - 12 =$ _____

**ג.** $8 + 17 + 22 =$ _____

**ד.** $93 - 24 =$ _____

**ה.** $8 \times 3 =$ _____

**ו.** $20 : 5 =$ _____


© כל הזכויות שמורות לראמ״ה – הרשות הארצית למדידה והערכה בחינוך, משרד החינוך

## שְׁאֵלָה 8

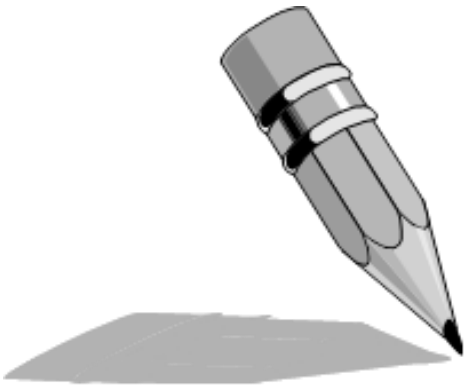

הַשְׁלִימוּ אֶת הַמִּסְפָּרִים הַחֲסֵרִים :

**מָקוֹם לְחִישוּבִים**

**א.** $25 + \_\_\_\_ = 60$

**ב.** $78 - \_\_\_\_ = 38$

**ג.** $\_\_\_\_ - 48 = 40$

**ד.** $\_\_\_\_ \times 7 = 35$

© כל הזכויות שמורות לראמ״ה – הרשות הארצית למדידה והערכה בחינוך, משרד החינוך

## שְׁאֵלָה 9

מִרְיָם מְסַדֶּרֶת בְּכָל מַגָּשׁ 9 עוּגִיּוֹת.

יֵשׁ לָהּ 3 מַגָּשִׁים.

**א.** הַקִּיפוּ אֶת הַתַּרְגִּיל הַמִּתְאַר אֶת מִסְפַּר הָעוּגִיּוֹת שֶׁמִּרְיָם תְּסַדֵּר בְּכָל הַמַּגָּשִׁים.

$9 + 3$ $\qquad$ $9 : 3$ $\qquad$ $3 : 9$ $\qquad$ $9 - 3$ $\qquad$ $3 \times 9$

**ב.** לְמִרְיָם יֵשׁ בְּסַדּ הַכֹּל 30 עוּגִיּוֹת בַּשַּׁקִּית.

הַאִם יִשָּׁאֲרוּ לָהּ עוּגִיּוֹת בַּשַּׁקִּית לְאַחַר סִדּוּר הַמַּגָּשִׁים?

אִם כֵּן, כַּמָּה עוּגִיּוֹת יִשָּׁאֲרוּ?

תְּשׁוּבָה: _____ עוּגִיּוֹת

---

## שְׁאֵלָה 10

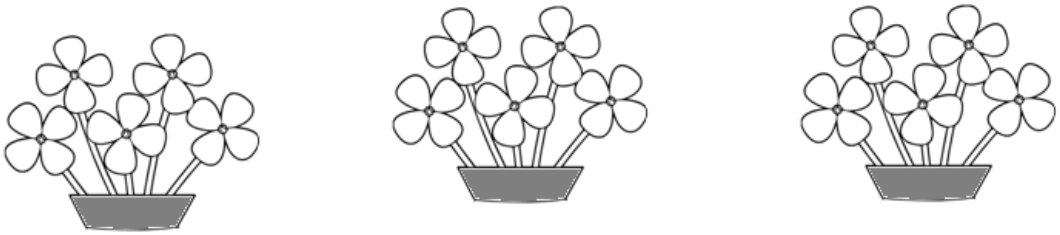

כִּתְבוּ תַּרְגִּיל **כֶּפֶל** שֶׁבְּעֶזְרָתוֹ נִתָּן לְחַשֵּׁב אֶת מִסְפַּר הַפְּרָחִים שֶׁבַּתְּמוּנָה.

תַּרְגִּיל: _____


© כל הזכויות שמורות לראמ״ה – הרשות הארצית למדידה והערכה בחינוך, משרד החינוך

## שְׁאֵלָה 11

**א.** שָׂרָה קָנְתָה כַּדּוּר בַּמְּחִיר שֶׁל 34 שְׁקָלִים.

הִיא שִׁלְּמָה בַּשְּׁטָר שֶׁל 50 שְׁקָלִים.

כַּמָּה עֹדֶף קִבְּלָה שָׂרָה?

חִשּׁוּב: _____

תְּשׁוּבָה: _____ שְׁקָלִים

**ב.** בַּקֻּפָּה שֶׁל הַמּוֹכֵר נִמְצָאִים סוּגֵי הַמַּטְבְּעוֹת הַבָּאִים:

| מַטְבְּעוֹת שֶׁל 10 שְׁקָלִים | מַטְבְּעוֹת שֶׁל 5 שְׁקָלִים | מַטְבְּעוֹת שֶׁל 2 שְׁקָלִים | מַטְבְּעוֹת שֶׁל שֶׁקֶל אֶחָד |
|---|---|---|---|
| 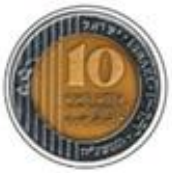 | 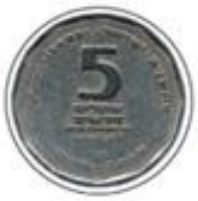 | 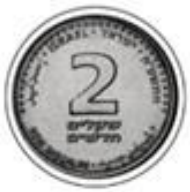 | 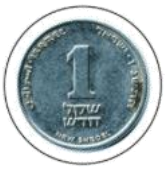 |

הַצִּיעוּ אֶפְשָׁרוּת לָעֹדֶף שֶׁשָּׂרָה יְכוֹלָה לְקַבֵּל:

**שִׂימוּ לֵב - לֹא חַיָּבִים לְהִשְׁתַּמֵּשׁ בְּכָל סוּגֵי הַמַּטְבְּעוֹת**

_____ מַטְבְּעוֹת שֶׁל שֶׁקֶל אֶחָד,

_____ מַטְבְּעוֹת שֶׁל 2 שְׁקָלִים,

_____ מַטְבְּעוֹת שֶׁל 5 שְׁקָלִים,

_____ מַטְבְּעוֹת שֶׁל 10 שְׁקָלִים.


© כל הזכויות שמורות לראמ״ה – הרשות הארצית למדידה והערכה בחינוך, משרד החינוך

## שְׁאֵלָה 12

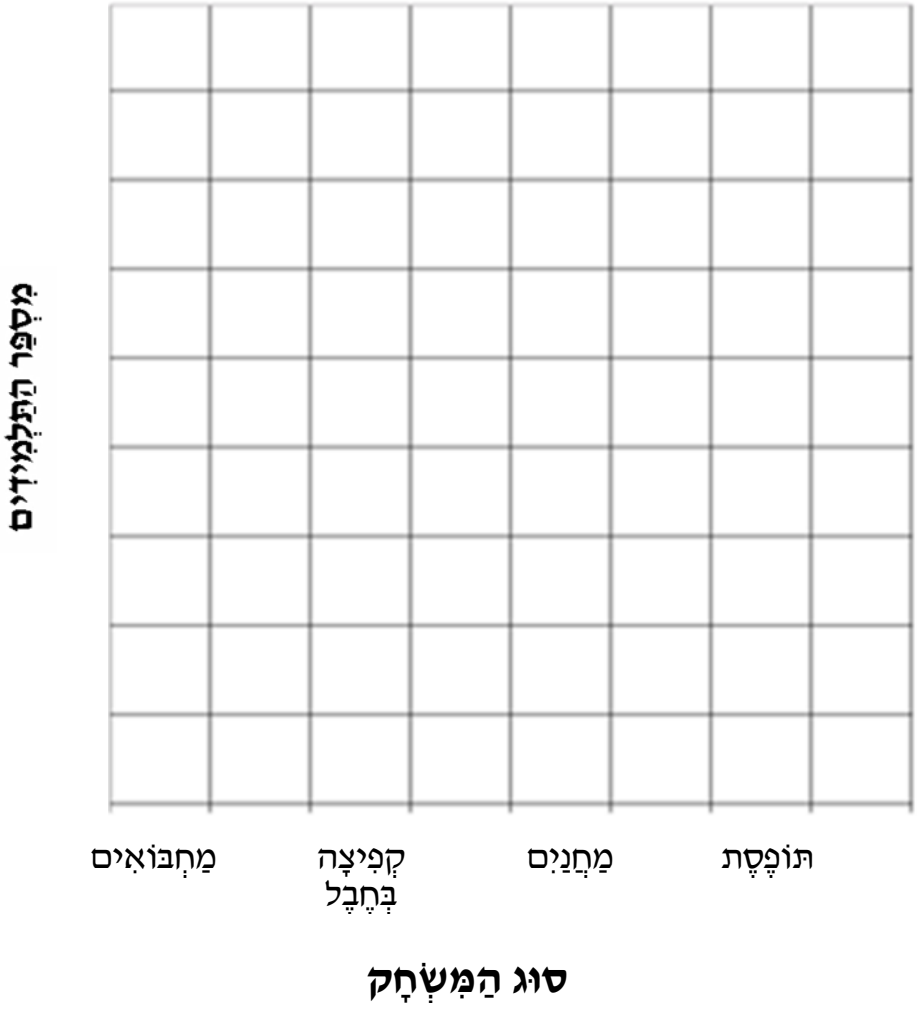

בַּסֶּקֶר שֶׁנֶּעֱרַךְ בְּכִתָּה, נִשְׁאֲלוּ הַתַּלְמִידִים מַהוּ הַמִּשְׂחָק הַמֶּעֱדָף עֲלֵיהֶם.

תּוֹצְאוֹת הַסֶּקֶר מוּצָגוֹת בַּטַּבְלָה שֶׁלִּפְנֵיכֶם:

| סוּג הַמִּשְׂחָק | מִסְפַּר הַתַּלְמִידִים |
|---|---|
| מַחְבּוֹאִים | 4 |
| קְפִיצָה בְּחֶבֶל | 8 |
| מַחֲנַיִם | 5 |
| תּוֹפֶסֶת | 7 |

סַרְטְטוּ דִּיאַגְרָמַת עַמּוּדוֹת שֶׁמַּצִּיגָה אֶת מִסְפַּר הַתַּלְמִידִים בְּכָל מִשְׂחָק.

© כל הזכויות שמורות לראמ״ה – הרשות הארצית למדידה והערכה בחינוך, משרד החינוך

## שְׁאֵלָה 13

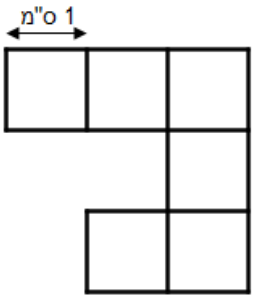

לִפְנֵיכֶם סִרְטוּט מֵקְטָן שֶׁל צוּרָה הַמֻּרְכָּבֶת מִשִּׁשָּׁה רִבּוּעִים זֵהִים.

אֹרֶךְ כָּל צֶלַע שֶׁלָּהֶם הִיא 1 ס״מ.

מַה **הֶקֵּף** הַצּוּרָה?

תְּשׁוּבָה: _____ ס״מ.

## שְׁאֵלָה 14

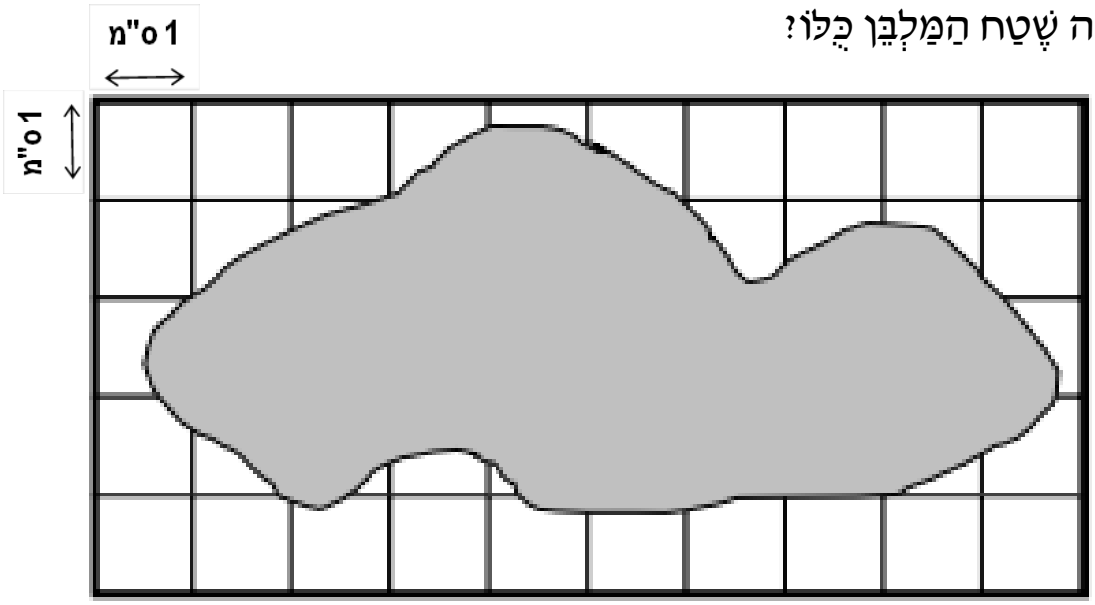

חֵלֶק מֵהַמַּלְבֵּן צָבוּעַ בְּצֶבַע אָפֹר.

מָה שֶׁטַח הַמַּלְבֵּן כֻּלּוֹ?

תְּשׁוּבָה: _____


© כל הזכויות שמורות לראמ״ה – הרשות הארצית למדידה והערכה בחינוך, משרד החינוך

## שְׁאֵלָה 15

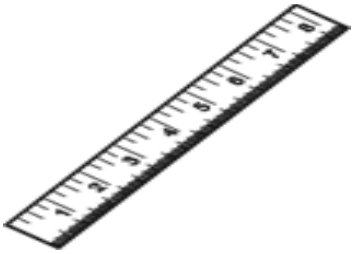

סַרְטוּ **מְחֻמָּשׁ** בְּעֶזְרַת סַרְגֵּל.

## שְׁאֵלָה 16

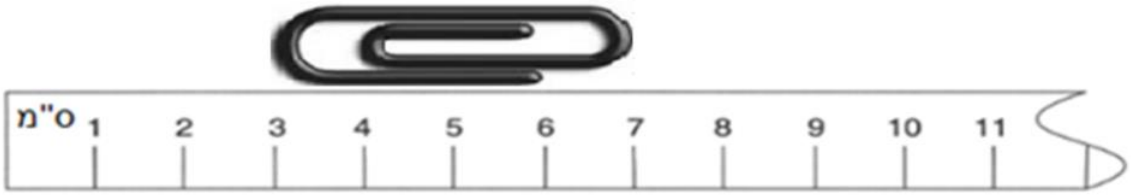

לִפְנֵיכֶם סִרְטוּט מֻקְטָן שֶׁל סַרְגֵּל.

מָה הָאֹרֶךְ שֶׁל הַסִּכָּה?

תְּשׁוּבָה: _____ ס״מ


© כל הזכויות שמורות לראמ״ה – הרשות הארצית למדידה והערכה בחינוך, משרד החינוך

## שְׁאֵלָה 17

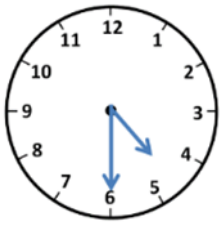

אַבְרָהָם בִּקֵּר אֶת סַבָּא וְסָבְתָּא.

**תְּחִלַּת הַבִּקּוּר**

כִּתְבוּ בְּאֵיזוֹ שָׁעָה הִתְחִיל הַבִּקּוּר?

תְּשׁוּבָה: _____


© כל הזכויות שמורות לראמ״ה – הרשות הארצית למדידה והערכה בחינוך, משרד החינוך