Quizizz

Treap quiz
5 Questions

NAME :

CLASS :

DATE :

1. Đâu là các cây tìm kiếm cân bằng

A Treap

B Trie

C Binary Search Tree

D AVL

2. Chọn cây Treap đúng

A

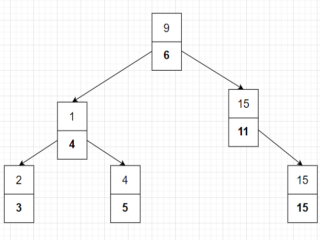

B

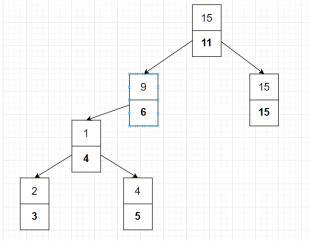

C

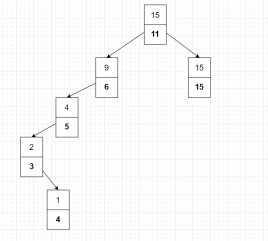

D

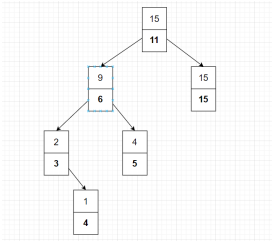

3. Cho input như sau: 2 6 7 10 14 9 11
Với hàm Random đưa ra tương ứng: 3 6 4 9 5 1 10
Cho biết chiều cao của cây.

4. Thao tác nào trong Treap tương tự với BST?

A Search

B Insert

C Delete

5.

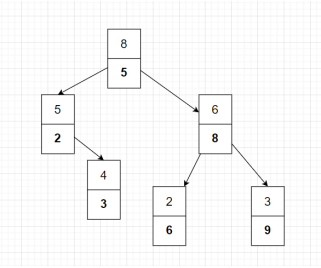

Sau khi thêm node có giá trị: 7 với priority: 10, trạng thái cây treap sau khi thêm là

A

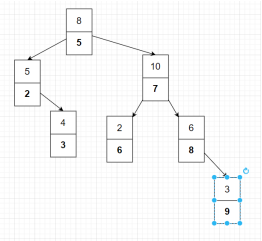

B

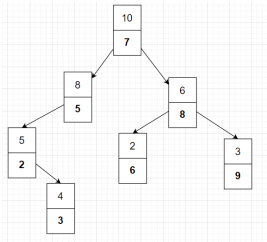

C

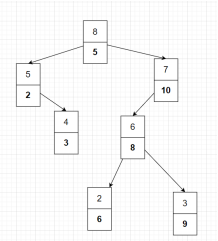