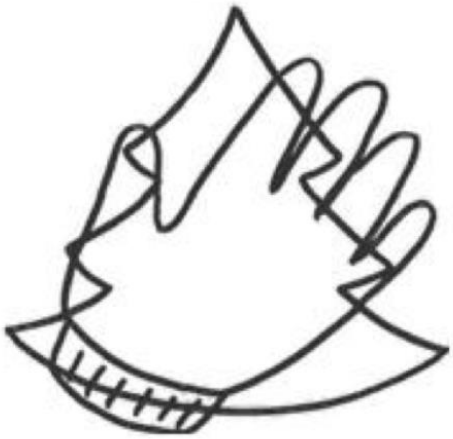

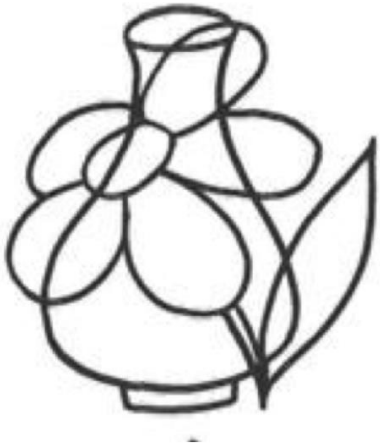

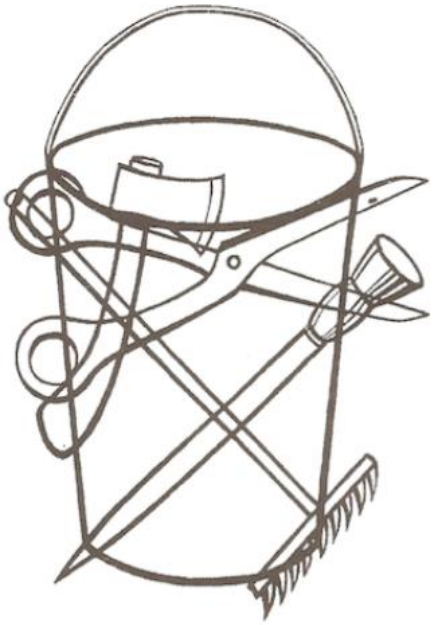

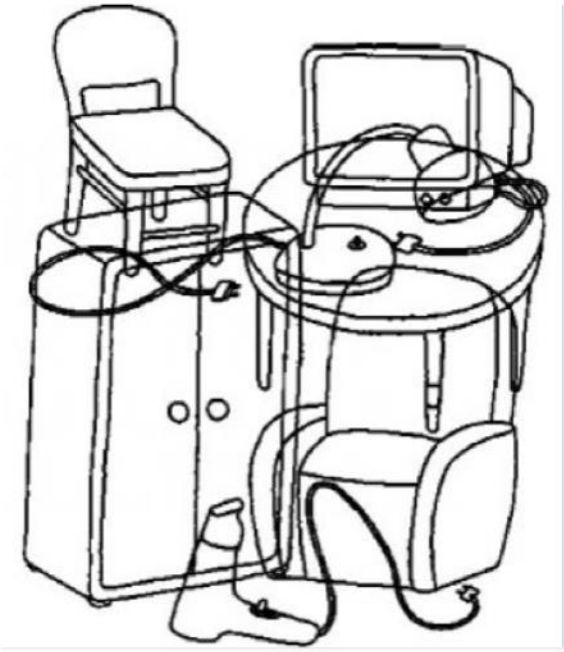

Назвать предметы, которые видны на изображениях

Расшифровать таблицу

Образец:

⊡	◡	✱	†	▪	✪	❋	⦸	☒
1	2	3	4	5	6	7	8	9

Задание 1:

✪	⦸	◡	☒	⊡	✪	⦸	✱	†	⊡	†	▪	◡	❋	▪

Задание 2:

†	⦸	▪	✱	✱	†	⊡	✪	✱	⦸	◡	☒	✪	⦸	❋

Отметить числа от 1 до 25:

24	8	16	5	17
6	19	9	11	25
12	10	1	20	22
13	7	2	4	3
14	18	15	23	21

25	6	22	16	1
15	7	3	13	21
4	10	2	14	12
17	18	8	19	24
20	23	5	9	11