अंग्रेज़ी से हिन्दी में अनुवादित। - www.onlinedoctranslator.com

प्र.14 Match Column-A with Column-B.

Column-A (Vitamin)	Alternative name
i. Vitamin A	a. Ascorbic acid
ii. Vitamin B12	b. Retinol
iii. Vitamin C	c. Cobalamin
iv. Vitamin D	d. Ergocalciferol

उत्तर:
✗ 1. आईबी, ii-ए, iii-सी, iv-d
✗ 2. ia, ii-b, iii-c, iv-d
✗ 3. आईसी, ii-बी, iii-डी, iv-ए
✓ 4. आईबी, ii-c, iii-a, iv-d

प्रश्न आईडी:**26433082208**
दर्जा :**उत्तर**
चुना हुआ विकल्प:**4**

Q.15 AIBA मुक्केबाजी जूनियर लड़कों और लड़कियों की प्रतियोगिताओं में, मुकाबलों में प्रत्येक दौर शामिल होना चाहिए _____मिनट।

उत्तर:
✗ 15 मिनट
✗ 2. 3 मि
✗ 3. 1 मि
✓ 4. 2 मि

Govexamsyllabus.co.in

प्रश्न आईडी:**26433059437**
दर्जा : **प्रयास नहीं किया और समीक्षा के लिए चिह्नित**
चुना हुआ विकल्प:**--**

Q.16 निम्नलिखित में से कौन सी नदी भारतीय हिमालय से निकलती है? उत्तर:

✗ 1. कोसी
✓ 2. यमुना
✗ 3. गंडक
✗ 4. घाघरा

प्रश्न आईडी:**264330105662**
दर्जा :**उत्तर**
चुना हुआ विकल्प:**2**

Q.17 कावेरी डेल्टा में शासक विजयालय द्वारा निम्नलिखित में से किस शहर का निर्माण किया गया था? उत्तर:

✗ 1. तिरुचिरापल्ली
✗ 2. तिरुपुर
✗ 3. मदुरै
✓ 4. तंजावुर

प्रश्न आईडी:**264330105417**
दर्जा :**उत्तर**
चुना हुआ विकल्प:**3**

Q.18 भारत में की गई पहली पूर्ण जनगणना किस वर्ष में हुई है Ans _____.

✔ 1. 1881

✘ 2. 1872

✘ 3. 1900

✘ 4. 1860

प्रश्न आईडी:**264330105491**
दर्जा :**उत्तर**
चुना हुआ विकल्प:**1**

Q.19 निम्नलिखित में से कौन सा देश के केंद्रीय बैंक का कार्य नहीं है? उत्तर:

✘ 1. यह देश की मुद्रा आपूर्ति को नियंत्रित करता है।

✘ 2. यह सरकार के बैंकर के रूप में कार्य करता है।

✔ 3. यह जनता से जमा स्वीकार करता है।

✘ 4. यह देश की मुद्रा जारी करता है।

प्रश्न आईडी:**26433072961**
दर्जा : **प्रयास नहीं किया और समीक्षा के लिए चिह्नित**
चुना हुआ विकल्प:**--**

Q.20 पर्यटन को बढ़ावा देने के लिए भारत के निम्नलिखित में से किस राज्य में 'रण उत्सव' का आयोजन किया जाता है?

उत्तर: ✔ 1. गुजरात

✘ 2. राजस्थान

✘ 3. पंजाब

✘ 4. महाराष्ट्र

Govexamsyllabus.co.in

प्रश्न आईडी:**26433071488**
दर्जा :**उत्तर**
चुना हुआ विकल्प:**1**

Q.21 निम्नलिखित में से किस राज्य को भारत में अपनी तरह का पहला राज्य स्तरीय पक्षी एटलस मिला है?

उत्तर: ✔ 1. केरल

✘ 2. महाराष्ट्र

✘ 3. राजस्थान

✘ 4. आंध्र प्रदेश

प्रश्न आईडी:**264330105287**
दर्जा :**प्रयास नहीं किया और समीक्षा के लिए चिह्नित**
चुना हुआ विकल्प:**--**

Q.22 जड़ता के बारे में सही कथन की पहचान करें। उत्तर:

✔ 1. द्रव्यमान जितना अधिक होगा, जड़त्व उतना ही अधिक होगा

✘ 2. वजन कम, जड़ता अधिक

✘ 3. द्रव्यमान जितना कम होगा, जड़त्व उतना ही अधिक होगा

✘ 4. द्रव्यमान जितना अधिक होगा जड़त्व उतना ही कम होगा

प्रश्न आईडी:**26433064738**
दर्जा :**उत्तर**
चुना हुआ विकल्प:**1**

Q.23 अनंतराज सागर टैंक Ans द्वारा बनाया गया था _____शासकों।

✔ 1. विजयनगर

✘ 2. मराठा

✘ 2. पाला

✘ 4. चोला

प्रश्न आईडी:**264330105448**

दर्जा : **प्रयास नहीं किया और समीक्षा के लिए चिह्नित**

चुना हुआ विकल्प:--

Q.24 बॉलीवुड के निम्नलिखित कोरियोग्राफरों में से कौन 2003, 2007 और 2009 में तीन बार राष्ट्रीय पुरस्कार विजेता था? उन्होंने संजय लीला भंसाली की फिल्म 'देवदास' सहित कई हिंदी फिल्मों में काम किया है?

उत्तर:

✘ 1. गीता कपूर

✔ 2. सरोज खान

✘ 3. फराह खान

✘ 4. वैभवी मर्चेंट

प्रश्न आईडी:**26433079559**

दर्जा :**उत्तर**

चुना हुआ विकल्प:**2**

प्र.25 हमारे द्वारा खाए जाने वाले भोजन से प्राप्त ऊर्जा किस रूप में हमारे शरीर में संग्रहित होती है? उत्तर:

✘ 1. माल्टोज़

✘ 2. ग्लूकोज

✔ 3. ग्लाइकोजन

✘ 4. स्टार्च

Govexamsyllabus.co.in

प्रश्न आईडी:**26433087865**

दर्जा :**उत्तर**

चुना हुआ विकल्प:**2**

अनुभाग :**मात्रात्मक रूझान**

Q.1 एक निश्चित राशि पर 14% वार्षिक दर से 3 वर्ष का साधारण ब्याज है॰समान दर पर 5 वर्षों के लिए समान राशि पर साधारण ब्याज से 4,200 कम। योग ज्ञात कीजिए।

उत्तर:

✘ 1. ₹16,000

✘ 2. ₹10,000

✔ 3. ₹15,000

✘ 4. ₹12,000

प्रश्न आईडी:**26433091991**

दर्जा :**उत्तर**

चुना हुआ विकल्प:**3**

जाँच करना

Q.2 यदि 450 पुरुष एक अपार्टमेंट का निर्माण 20 दिनों में पूरा कर सकते हैं, तो उसी कार्य को 30 दिनों में पूरा करने के लिए कितने पुरुषों की आवश्यकता होगी?

उत्तर:
✗ 1. 150
✓ 2. 300
✗ 3. 400
✗ 4. 250

प्रश्न आईडी:**26433065087**
दर्जा :**उत्तर**
चुना हुआ विकल्प:**2**

प्रश्न 3:
If a + b = 11 and ab = 35, then what is the value of $(a^4 + b^4)$?

उत्तर:
✓ 1. 151
✗ 2. 261
✗ 3. 124
✗ 4. 102

प्रश्न आईडी:**26433065324**
दर्जा :**उत्तर**
चुना हुआ विकल्प:**1**

Q.4 दो संख्याओं का अनुपात 6 : 5 है। यदि उनका HCF 3 है, तो दोनों संख्याओं का LCM क्या है?

उत्तर:
✗ 1. 64
✗ 2. 110
✓ 3. 90
✗ 4. 80

Govexamsyllabus.co.in

प्रश्न आईडी:**26433079825**
दर्जा :**उत्तर**
चुना हुआ विकल्प:**3**

Q.5 एक कंटेनर में 25 लीटर दूध है। इस कंटेनर से 5 लीटर दूध निकाल लिया जाता है और पानी से बदल दिया जाता है। यह प्रक्रिया आगे दो बार दोहराई जाती है। अब बर्तन में कितना दूध है?

उत्तर:
✗ 1. 11.5 लीटर
✗ 2. 14.8 लीटर
✗ 3. 13.5 लीटर
✓ 4. 12.8 लीटर

प्रश्न आईडी:**26433074453**
दर्जा :**उत्तर**
चुना हुआ विकल्प:**4**

Q.6 यदि x + y = 36 है, तो (x - 27) ज्ञात कीजिए।3+ (वाई - 9)3.

उत्तर:
✗ 11
✗ 2. 81
✗ 3. 2य
✓ 4. 0

प्रश्न आईडी:**26433082923**
दर्जा :**उत्तर**
चुना हुआ विकल्प:**4**

जाँच करना

संयुक्त स्नातक स्तरीय परीक्षा टियर I 2022

रोल नंबर	
उम्मीदवार का नाम	
स्थल का नाम	आईओएन डिजिटल जोन आईडीजेड सिलीगुड़ी
परीक्षा तिथि	01/12/2022
परीक्षा का समय	दोपहर 2:30 - 3:30 अपराह्न
विषय	संयुक्त स्नातक स्तरीय परीक्षा टियर I 2022

अनुभाग :**सामान्य बुद्धि और तर्क**

Q.1 निम्नलिखित में से कौन सी संख्या दी गई शृंखला में प्रश्न चिह्न (?) को प्रतिस्थापित करेगी? 1331, 2197, ?, 6859

उत्तर:
✔ 1. 4913
✘ 2. 5832
✘ 3. 4096
✘ 4. 3375

प्रश्न आईडी:**26433068839**
दर्जा :**उत्तर**
चुना हुआ विकल्प:**4**

प्रश्न 2:

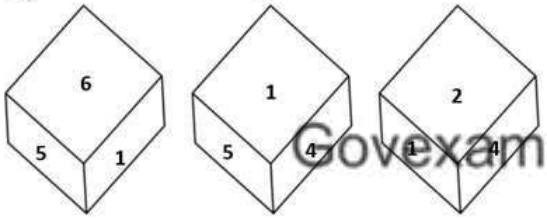

Figure 1 Figure 2 Figure 3

Three different positions of the same dice are shown. Find the number on the face opposite the face showing '1'.

Govexamsyllabus.co.in

उत्तर:
✘ 1. 2
✘ 2. 4
✘ 3. 6
✔ 4. 3

प्रश्न आईडी:**26433081534**
दर्जा :**उत्तर**
चुना हुआ विकल्प:**4**

Q.3 एक निश्चित कोड भाषा में, 'CRUST' को '201921183' और 'BLAME' को '5131122' लिखा जाता है। उस भाषा में 'PLASTIC' कैसे लिखा जाएगा?

उत्तर:
✘ 1. 18204165138
✘ 2. 73110209325
✘ 3. 71642578102
✔ 4. 39201911216

प्रश्न आईडी:**26433067578**
दर्जा :**उत्तर**
चुना हुआ विकल्प:**4**

जाँच करना

Q.4 उस विकल्प का चयन करें जो पांचवें अक्षर-समूह से उसी प्रकार संबंधित है जैसे दूसरा अक्षर-समूह पहले अक्षर-समूह से संबंधित है और चौथा अक्षर-समूह तीसरे अक्षर-समूह से संबंधित है।

गुलाब : IVQS :: सूट : XLWT :: समय : ?

उत्तर:
✔ 1. आईपीकेयू
✘ 2. आईपीकेवी
✘ 3. जेपीकेयू
✘ 4. जेपीकेवी

प्रश्न आईडी:**26433056195**
दर्जा :**उत्तर**
चुना हुआ विकल्प:**2**

प्रश्न 5.

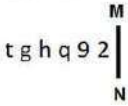

Select the correct mirror image of the given combination when the mirror is placed at line MN as shown.

उत्तर:
✘ 1. 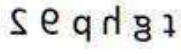
✘ 2. 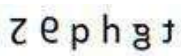
✘ 3. 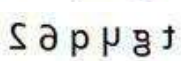
4. 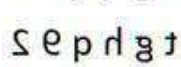

प्रश्न आईडी:**26433068198**
दर्जा :**उत्तर**
चुना हुआ विकल्प:**1**

Q.6 निम्नलिखित चार अक्षर-समूहों में से तीन एक निश्चित तरीके से समान हैं और एक अलग है। विषम को चुनिए।

Govexamsyllabus.co.in

उत्तर:
✘ 1. एफडीबी
✘ 2. जेडएक्सवी
✔ 3. जिग
✘ 4. एलजेएच

प्रश्न आईडी:**26433069002**
दर्जा :**उत्तर**
चुना हुआ विकल्प:**3**

Q.7 उस सेट का चयन करें जिसमें संख्याएं उसी तरह संबंधित हैं जैसे दिए गए सेट की संख्याएं हैं।

(ध्यान दें: संख्याओं को उनके घटक अंकों में विभाजित किए बिना, पूर्ण संख्याओं पर संचालन किया जाना चाहिए। उदाहरण के लिए 13 - 13 पर संचालन जैसे 13 को जोड़ना / घटाना / गुणा करना आदि किया जा सकता है। 13 को 1 और 3 में तोड़ना और फिर 1 और 3 पर गणितीय संक्रियाएँ करने की अनुमति नहीं है।)

(9, 81, 729)
(14, 196, 2744)

उत्तर:
✘ 1. (11, 212, 464)
✔ 2. (17, 289, 4913)
✘ 3. (25, 625, 9375)
✘ 4. (15, 375, 1125)

प्रश्न आईडी:**26433068383**
दर्जा :**उत्तर**
चुना हुआ विकल्प:**2**

जाँच करना

Q.8 यदि A + B का अर्थ है कि A, B का पिता है, A – B का अर्थ है कि A, B की माँ है, A × B का अर्थ है कि A, B का भाई है, तो निम्नलिखित में से कौन सा व्यंजक दर्शाता है कि Q, B का पिता है P का बेटा?

उत्तर:
1. पी × पी - क्यू
2. पी + क्यू - आर
3. पी - क्यू × आर
4. पी - क्यू + आर

प्रश्न आईडी:**264330104991**
दर्जा :**उत्तर**
चुना हुआ विकल्प:**3**

Q.9 A # B का अर्थ है 'A, B की बहन है'। A @ B का अर्थ है 'A, B का पुत्र है'। A और B का अर्थ है 'A, B का पिता है'। A% B का अर्थ है 'A, B की माता है'। यदि W @ Q # T & Y @ M % K, तो Q, K से किस प्रकार संबंधित है?

उत्तर:
1. माँ की बहन
2. बहन
3. माँ
4. पिता की बहन

प्रश्न आईडी:**26433068148**
दर्जा :**उत्तर**
चुना हुआ विकल्प:**4**

Govexamsyllabus.co.in

जाँच करना

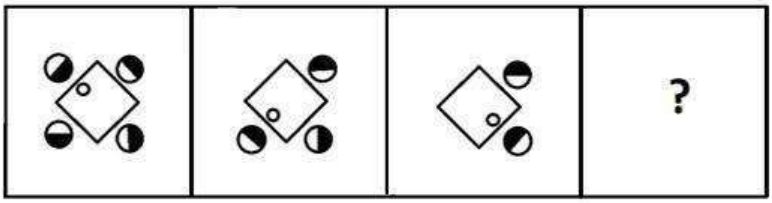

प्र.10 Select a suitable figure from the answer figures which would replace the question mark (?).

उत्तर:

✗ 1. 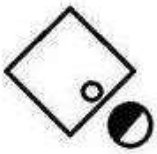

✗ 2. 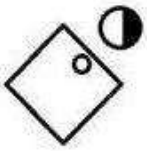

✗ 3. 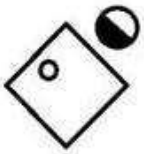

✓ 4. 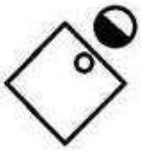

Govexamsyllabus.co.in

प्रश्न आईडी:**26433066047**
दर्जा :**उत्तर**
चुना हुआ विकल्प:**4**

Q.11 दी गई दो संख्याओं को आपस में बदलने पर निम्नलिखित में से कौन सा समीकरण सही नहीं होगा?

3 और 8

उत्तर:
✗ 1. 7 + 3 - 4 ÷ 2 × 8 = 9
✓ 2. 6 ÷ 2 × 8 + 3 - 1 = 17
✗ 3. 8 - 3 + 6 × 2 ÷ 4 = -2
✗ 4. 2 + 3 - 6 ÷ 2 × 8 = 1

प्रश्न आईडी:**264330105108**
दर्जा :**उत्तर**
चुना हुआ विकल्प:**2**

Q.12 एक निश्चित कोड भाषा में, 'HYPOCRISY' को 'YPHOCIRYS' और 'IMPORTANT' को 'MPIORATTN' लिखा जाता है। उस भाषा में 'INTEGRITY' कैसे लिखा जाएगा?

उत्तर:
✓ 1. एनटीईगिरीट
✗ 2. एन्टीग्रीट
✗ 3. एनटीजीआईआरईटी
✗ 4. नाईटगिरी

प्रश्न आईडी:**26433059890**
दर्जा :**उत्तर**
चुना हुआ विकल्प:**2**

जाँच करना

Q.13 1 जनवरी 2033 को सप्ताह का कौन सा दिन होगा? उत्तर:

✔ 1. शनिवार

✘ 2. सोमवार

✘ 3. रविवार

✘ 4. मंगलवार

प्रश्न आईडी:**26433093117**
दर्जा :**उत्तर**
चुना हुआ विकल्प:**2**

Q.14 उस विकल्प का चयन करें जो तीसरे शब्द से उसी तरह संबंधित है जैसे दूसरा शब्द पहले शब्द से संबंधित है। (शब्दों को सार्थक अंग्रेजी शब्द माना जाना चाहिए और शब्द में अक्षरों की संख्या/व्यंजनों/स्वरों की संख्या के आधार पर एक दूसरे से संबंधित नहीं होना चाहिए)

पृथ्वी : ग्रह :: चंद्रमा : ?

उत्तर:

✘ 1. रॉकेट

✘ 2. अंतरिक्ष

✔ 3. उपग्रह

✘ 4. कक्षा

प्रश्न आईडी:**26433067806**
दर्जा :**उत्तर**
चुना हुआ विकल्प:**3**

Q.15 तीन कथन और उसके बाद तीन निष्कर्ष I, II और III दिए गए हैं। कथनों को सत्य मानते हुए, भले ही वे सामान्य रूप से ज्ञात तथ्यों से भिन्न प्रतीत होते हों, निर्णय करें कि कौन सा निष्कर्ष तार्किक रूप से कथनों का अनुसरण करता है।

कथन:
कुछ कुत्ते जानवर हैं। कुछ जानवर पालतू हैं। सभी पालतू जानवर सफेद हैं।
निष्कर्ष:
I. कुछ कुत्ते सफेद हैं।
द्वितीय। कुछ जानवर सफेद हैं।
तृतीय। कुछ जानवर कुत्ते हैं।

Govexamsyllabus.co.in

उत्तर:

✘ 1. सभी निष्कर्ष अनुसरण करना।

✘ 2. केवल निष्कर्ष I और II अनुसरण करते हैं।

✔ 3. केवल निष्कर्ष II और III अनुसरण करते हैं।

✘ 4. केवल निष्कर्ष I और III अनुसरण करते हैं।

प्रश्न आईडी:**26433070401**
दर्जा :**जवाब नहीं दिया**
चुना हुआ विकल्प:**--**

Q.16 दिए गए दो चिन्हों को आपस में बदलने पर निम्नलिखित में से कौन सा समीकरण सही होगा? ÷ और +

उत्तर:

✘ 1. 8 + 4 × 5 ÷ 2 – 6 = 7

✘ 2. 16 + 8 × 2 ÷ 6 – 4 = 8

✔ 3. 18 + 2 × 6 ÷ 3 – 7 = 50

✘ 4. 11 + 8 × 16 ÷ 4 – 7 = 20

प्रश्न आईडी:**264330105120**
दर्जा :**जवाब नहीं दिया** चुना हुआ विकल्प:**--**

Q.17 दी गई श्रृंखला को पूरा करने के लिए प्रश्नवाचक चिह्न (?) के स्थान पर कौन सा अक्षर-समूह आएगा? एबीसीडी, बीडीएफडी, सीएफआईडी, ?, ईजेओडी

उत्तर:

✗ 1. डीएचईडी

✗ 2. डीएचडीडी

✗ 3. डीएलएचडी

✓ 4. डीएचएलडी

प्रश्न आईडी:**26433065951**
दर्जा :**जवाब नहीं दिया** चुना
हुआ विकल्प:--

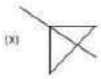

प्र.18 Select the option figure in which the given figure (X) is embedded as its part (rotation is NOT allowed).

उत्तर:

✗ 1. 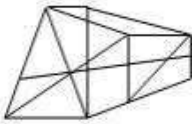

✗ 2. 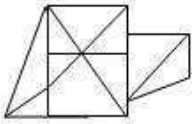

✗ 3. 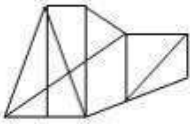

✓ 4. 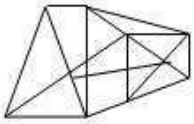

Govexamsyllabus.co.in

प्रश्न आईडी:**26433068898**
दर्जा :**जवाब नहीं दिया** चुना
हुआ विकल्प:--

Q.19 संख्याओं के विषम समूह का चयन करें। (नोट: संक्रियाएं पूर्ण संख्याओं पर की जानी चाहिए, संख्याओं को उनके घटक अंकों में विभाजित किए बिना। उदाहरण 13 – 13 पर संक्रियाएं जैसे 13 में जोड़ना/घटाना/गुणा करना आदि किया जा सकता है। 13 को 1 और 3 में तोड़ना और फिर 1 और 3 पर गणितीय संक्रियाएँ करने की अनुमति नहीं है)

उत्तर:

✗ 1. (92 -72 -52)

✗ 2. (76 -56 -36)

✓ 3. (98–78 –56)

✗ 4. (88 -68 -48)

प्रश्न आईडी:**264330105078**
दर्जा :**जवाब नहीं दिया** चुना
हुआ विकल्प:--

प्र.20 Which two numbers, from amongst the given options, should be interchanged to make the given equation correct?

$$(6)^3 \div 12 + [(\sqrt{81}) \times 4] - (28 \div 2) + 24 = 43$$

उत्तर:
✔ 1. 12 और 24
✘ 2. 6 और 24
✘ 3. 81 और 4
✘ 4. 28 और 24

प्रश्न आईडी:**26433069214**
दर्जा :**जवाब नहीं दिया** चुना
हुआ विकल्प:--

Q.21 उस विकल्प का चयन करें जो तीसरी संख्या से उसी प्रकार संबंधित है जैसे दूसरी संख्या पहली संख्या से संबंधित है और छठी संख्या पांचवीं संख्या से संबंधित है।

37 : 100 :: 24 : ? :: 29 : 76

उत्तर:
✘ 1. 64
✔ 2. 61
✘ 3. 75
✘ 4. 70

प्रश्न आईडी:**26433067898**
दर्जा :**जवाब नहीं दिया** चुना
हुआ विकल्प:--

Q.22 उस सेट का चयन करें जिसमें संख्याएं उसी तरह से संबंधित हैं जैसे निम्नलिखित सेट की संख्याएं हैं।

(नोट: संख्याओं को उनके घटक अंकों में विभाजित किए बिना, पूर्ण संख्याओं पर संचालन किया जाना चाहिए। उदाहरण 13 - 13 पर संचालन जैसे 13 को जोड़ना / घटाना / गुणा करना आदि किया जा सकता है। 13 को 1 और 3 में तोड़ना और फिर 1 और 3 पर गणितीय संक्रियाएँ करने की अनुमति नहीं है)

Governmentsyllabus.co.in

(23, 14, 9)
(37, 19, 18)

उत्तर:
✘ 1. (125, 25, 5)
✘ 2. (125, 100, 5)
✔ 3. (125, 25, 100)
✘ 4. (125, 5, 25)

प्रश्न आईडी:**26433087183**
दर्जा :**जवाब नहीं दिया** चुना
हुआ विकल्प:--

जाँच करना

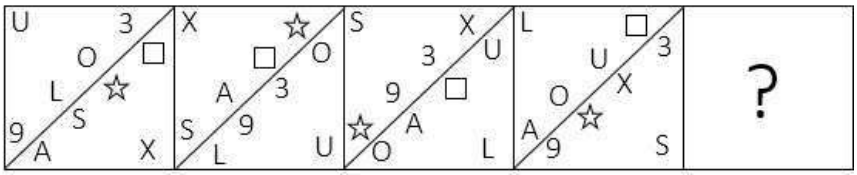

प्र.23 Which figure should replace the question mark (?) if the series were to be continued?

उत्तर:

✗ 1.

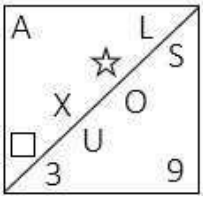

✗ 2.

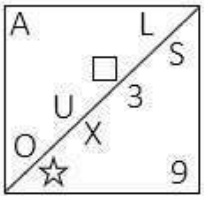

✓ 3.

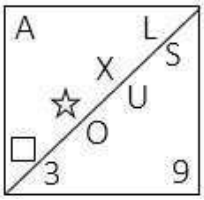

✗ 4.

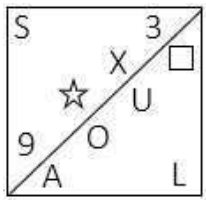

Govexamsyllabus.co.in

प्रश्न आईडी:**26433076648**
दर्जा :**जवाब नहीं दिया** चुना
हुआ विकल्प:--

प्र.24 Which of the following terms will replace the question mark (?) in the given series?

FOX ? JSX LUX NWX

उत्तर:

✗ 1. मुख्यालय

✓ 2. एचक्यूएक्स

✗ 3. एचएक्सक्यू

✗ 4. हेक्स

प्रश्न आईडी:**26433085327**
दर्जा :**जवाब नहीं दिया** चुना
हुआ विकल्प:--

जाँच करना

Q.25 नीचे दिए गए प्रश्न में कुछ कथन दिए गए हैं और उन कथनों के आधार पर कुछ निष्कर्ष दिए गए हैं। दिए गए कथनों को सत्य मानना भले ही वे सर्वज्ञात तथ्यों से भिन्न प्रतीत होते हों। सभी निष्कर्षों को पढ़ें और फिर तय करें कि दिए गए निष्कर्षों में से कौन सा निष्कर्ष तार्किक रूप से दिए गए कथनों का अनुसरण करता है। कथन:

I. सभी J, B हैं।
द्वितीय। कुछ D, B हैं। निष्कर्ष:
I. कुछ D, J नहीं हैं।
द्वितीय। कुछ B, J नहीं हैं।

उत्तर:
✗ 1. केवल निष्कर्ष I अनुसरण करता है
✓ 2. कोई भी निष्कर्ष अनुसरण नहीं करता है
✗ 3. केवल निष्कर्ष II अनुसरण करता है
✗ 4. निष्कर्ष I और II दोनों अनुसरण करते हैं

प्रश्न आईडी:**264330104910**
दर्जा :**जवाब नहीं दिया** चुना हुआ विकल्प:--

अनुभाग :**सामान्य जागरूकता**

प्रश्न 1 **सेंट पीटर्सबर्ग को व्लादिवोस्तोक से जोड़ने वाली रेलवे प्रणाली है _____.**

उत्तर:
✗ 1. अल्ताई रेलवे
✗ 2. अमूर रेलवे
✗ 3. ट्रांस-बाइकाल रेलवे
✓ 4. ट्रांस-साइबेरियन रेलवे

प्रश्न आईडी:**264330105593**
दर्जा :**उत्तर**
चुना हुआ विकल्प:**4**

Govexamsyllabus.co.in

Q.2 10 अप्रैल 2022 तक, निम्नलिखित में से कौन छत्तीसगढ़ के मुख्यमंत्री के रूप में कार्यरत है?

उत्तर:
✗ 1. कवासी लखमा
✗ 2. ताम्रध्वज साहू
✗ 3. टीएस सिंह देव
✓ 4. भूपेश बघेल

प्रश्न आईडी:**26433054559**
दर्जा :**उत्तर**
चुना हुआ विकल्प:**4**

Q.3 बिजली (संशोधन) विधेयक, 2022 को 8 अगस्त, 2022 को लोकसभा में पेश किया गया था। विधेयक में स्थापित विद्युत अधिनियम में संशोधन करता है _____.

उत्तर:
✗ 1. 2005
✗ 2. 2007
✗ 3. 2001
✓ 4. 2003

प्रश्न आईडी:**264330105247**
दर्जा : **प्रयास नहीं किया और समीक्षा के लिए चिह्नित**
चुना हुआ विकल्प:--

जाँच करना

Q.4 निम्नलिखित में से कौन सा स्थल चीन और म्यांमार के रास्ते में ब्रह्मपुत्र घाटी के पास की पहाड़ियों पर स्थित है?

उत्तर:
✗ 1. मेहरगढ़
✗ 2. पैयमपल्ली
✗ 3. गुफकराल
✓ 4. दाओजली हदिंग

प्रश्न आईडी:**264330105166**
दर्जा :**उत्तर**
चुना हुआ विकल्प:**4**

Q.5 निम्नलिखित में से किस राज्य के साथ लोक नृत्य तरंगमेल जुड़ा हुआ है? उत्तर:

✓ 1. गोवा
✗ 2. मध्य प्रदेश
✗ 3. तमिलनाडु
✗ 4. केरल

प्रश्न आईडी:**26433064648**
दर्जा :**प्रयास नहीं किया और समीक्षा के लिए चिह्नित**
चुना हुआ विकल्प:**--**

प्रश्न 6 **वस्तु द्वारा तय की गई दूरी है _____समय पर।**

उत्तर:
✗ 1. समानुपातिक
✓ 2. सीधे आनुपातिक
✗ 3. व्युत्क्रमानुपाती
✗ 4. दोहरा आनुपातिक

Govexamsyllabus.co.in

प्रश्न आईडी:**264330105467**
दर्जा :**उत्तर**
चुना हुआ विकल्प:**2**

Q.7 सितंबर 2022 के पहले सप्ताह में पायलट आधार पर 'फैमिली डॉक्टर' कार्यक्रम शुरू किया गया। यह कार्यक्रम किस राज्य सरकार द्वारा शुरू किया गया था?

उत्तर:
✗ 1. हरियाणा
✗ 2. ओडिशा
✗ 3. तमिलनाडु
✓ 4. आंध्र प्रदेश

प्रश्न आईडी:**264330105314**
दर्जा :**उत्तर**
चुना हुआ विकल्प:**3**

Q.8 निम्नलिखित में से कौन सा तथ्य पीसी महालनोबिस से जुड़ा नहीं है जिन्होंने भारत की पंचवर्षीय योजनाओं के निर्माण में योगदान दिया?

उत्तर:
✗ 1. उन्होंने भारतीय सांख्यिकी संस्थान की स्थापना की।
✗ 2. उन्होंने सांख्य पत्रिका की शुरुआत की।
✗ 3. उन्हें भारतीय नियोजन के शिल्पकार के रूप में जाना जाता है।
✓ 4. महालनोबिस का जन्म 1983 में कलकत्ता में हुआ था।

प्रश्न आईडी:**26433082163**
दर्जा :**उत्तर**
चुना हुआ विकल्प:**4**

जाँच करना

प्र .9 विंटर यूथ ओलंपिक गेम्स 2024 का आयोजन किया जाएगा _____.

उत्तर:
✔ 1. गैंगवॉन
✘ 2. लुसाने
✘ 3. डकार
✘ 4. सिंगापुर

प्रश्न आईडी:**26433071553**
दर्जा :**उत्तर**
चुना हुआ विकल्प:**2**

Q.10 "ऑल इंडिया मुस्लिम लीग" की स्थापना 1906 में Ans में हुई थी _____.

✔ 1. ढाका
✘ 2. बंबई
✘ 3. मद्रास
✘ 4. सूरत

प्रश्न आईडी:**264330105570**
दर्जा :**उत्तर**
चुना हुआ विकल्प:**2**

Q.11 निम्न में से कौन सा मौलिक अधिकार नहीं है? उत्तर:

✘ 1. धर्म की स्वतंत्रता का अधिकार
✘ 2. शोषण के विरुद्ध अधिकार
✘ 3. समानता का अधिकार
✔ 4. मतदान का अधिकार

प्रश्न आईडी:**26433074894**
दर्जा :**उत्तर**
चुना हुआ विकल्प:**4**

Govexamsyllabus.co.in

Q.12 त्र्यंबकेश्वर निम्नलिखित में से किस नदी का उद्गम स्थल है? उत्तर:

✘ 1. महानदी
✘ 2. ताप्ती
✘ 3. रवि
✔ 4. गोदावरी

प्रश्न आईडी:**26433064201**
दर्जा :**उत्तर**
चुना हुआ विकल्प:**4**

Q.13 निम्नलिखित में से कौन पंडित रविशंकर के गुरु थे? उत्तर:

✘ 1. बिस्मिल्लाह खान
✘ 2. अमजद अली खान
✘ 3. अली अकबर खान
✔ 4. अलाउद्दीन खान

प्रश्न आईडी:**26433054644**
दर्जा :**समीक्षा के लिए चिह्नित**
चुना हुआ विकल्प:**2**

जाँच करना

Q.7

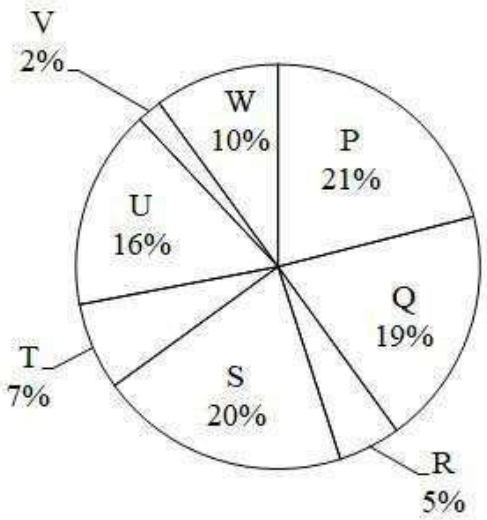

नीचे दिया गया पाई चार्ट 8 अलग-अलग कंपनियों द्वारा बेची गई बाइक की संख्या को दर्शाता है। इन सभी 8 कंपनियों द्वारा बेची गई बाइक की कुल संख्या 2000 है। किसी विशेष कंपनी द्वारा बेची गई बाइक की संख्या को इन सभी 8 कंपनियों द्वारा बेची गई बाइक की कुल संख्या के प्रतिशत के रूप में दिखाया गया है।

P, Q, R और S द्वारा बेची गई बाइक की औसत संख्या और T, U, V और W द्वारा बेची गई बाइक की औसत संख्या के बीच कितना अंतर है?

उत्तर:
✔ 1. 150
✘ 2. 200
✘ 3. 175
✘ 4. 125

प्रश्न आईडी:**264330105770**
दर्जा :**उत्तर**
चुना हुआ विकल्प:**1**

प्रश्न 8

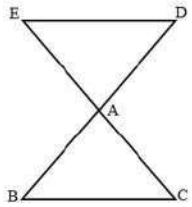

In the figure, AB=AD=7cm and AC=AE and BC=11 cm, then find the length of ED.

Govexamsyllabus.co.in

उत्तर:
✘ 1. 12
✘ 2. 10
✔ 3. 11
✘ 4. 2

प्रश्न आईडी:**26433074478**
दर्जा :**उत्तर**
चुना हुआ विकल्प:**3**

जाँच करना

प्र .9 अगर $y+\frac{1}{y}=3$ है, तो इसका क्या मूल्य है $\frac{1}{y^3}+y^3+2$?

उत्तर:
✗ 1. 24
✗ 2. 18
✓ 3. 20
✗ 4. 29

प्रश्न आईडी:**264330105948**
दर्जा :**उत्तर**
चुना हुआ विकल्प:**3**

प्र.10 The value of $\frac{2\tan 60°}{1+\tan^2 60°}$ is:

उत्तर:
✗ 1. कॉस 60°
✗ 2. तन 60°
✓ 3. पाप 60°
✗ 4. पाप 30°

प्रश्न आईडी:**26433061371**
दर्जा :**उत्तर**
चुना हुआ विकल्प:**3**

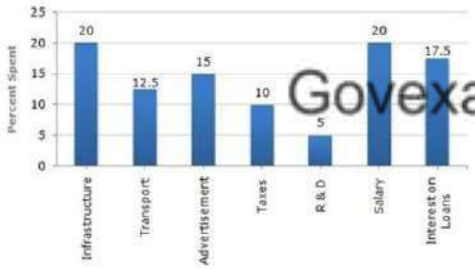

प्र.11 The bar graph shows the percentage distribution of the expenditure of a company under various expense heads during 2003.

Govexamsyllabus.co.in

If the interest on loans amounted to ₹3.15 crores, then the total amount of expenditure on salary, taxes and infrastructure is:

उत्तर:
✓ 1. 9 करोड़
✗ 2. 7.8 करोड़
✗ 3. 5.5 करोड़
✗ 4. 8.5 करोड़

प्रश्न आईडी:**26433081614**
दर्जा :**उत्तर**
चुना हुआ विकल्प:**1**

Q.12 tan 240° का मान क्या है?

उत्तर:
✗ 1. $\sqrt{2}$
2. $(-)\sqrt{3}$
3. $\sqrt{3}$
4. 3

प्रश्न आईडी:**26433058822**
दर्जा :**उत्तर**
चुना हुआ विकल्प:**3**

Q.13 नीचे दी गई तालिका 6 वर्षों में दो कंपनियों C1 और C2 की आय दर्शाती है।

	Company	
Year	C1	C2
P	750	850
Q	200	250
R	330	350
S	550	650
T	530	270
U	370	390

निम्नलिखित में से कौन सा कथन सही नहीं है?
I. वर्ष P में C1 की आय वर्ष Q में C2 की आय का 33.33 प्रतिशत है।
II. वर्ष T में C1 और C2 की औसत आय 400 है।

उत्तर:
✔ 1. केवल मैं
✘ 2. I और II दोनों
✘ 3. न तो I न ही II
✘ 4. केवल II

प्रश्न आईडी:**264330105730**
दर्जा :**उत्तर**
चुना हुआ विकल्प:**1**

Q.14 एक वस्तु पर 15% और 12% की दो लगातार छूट के बराबर एकल छूट है:

उत्तर:
✘ 1. 3%
2. 25.2%
✘ 3. 74.8%
4. 27%

Govexamsyllabus.co.in

प्रश्न आईडी:**26433075811**
दर्जा :**उत्तर**
चुना हुआ विकल्प:**2**

Q.15 18 सेमी व्यास वाले तांबे के एक गोले को 6 मिमी व्यास वाले एक तार में खींचा जाता है। तार की लम्बाई ज्ञात कीजिए।

उत्तर:
✘ 1. 143 मी
✔ 2. 108 मी
✘ 3. 324 मी
✘ 4. 234 मी

प्रश्न आईडी:**26433063903**
दर्जा :**उत्तर**
चुना हुआ विकल्प:**2**

Q.16 त्रिज्या 13 सेमी के एक ठोस धातु के गोले को पिघलाया जाता है और 13 सेमी के आधार के व्यास वाले शंकु में पुन: ढाला जाता है। शंकु की ऊंचाई कितनी है?

उत्तर:
✘ 1. 246 सेमी
✘ 2. 152 सेमी
✘ 3. 174 सेमी
✔ 4. 208 सेमी

प्रश्न आईडी:**264330105847**
दर्जा :**उत्तर**
चुना हुआ विकल्प:**4**

Q.17 यदि tan θ + sec θ = 7, θ तीव्र है, तो 5 sin θ का मान है: Ans

✗ 1. $\frac{25}{24}$

2. $\frac{24}{25}$

3. $\frac{1}{24}$

4. $\frac{24}{5}$

प्रश्न आईडी:**26433075405**
दर्जा :**उत्तर**
चुना हुआ विकल्प:**1**

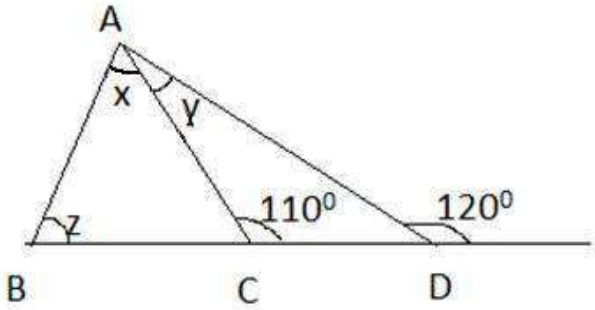

प्र.18 From the following figure find x + y + z.

उत्तर:

✗ 1. 100 डिग्री

✗ 2. 130°

✓ 3. 120°

✗ 4. 110°

Govexamsyllabus.co.in

प्रश्न आईडी:**26433079977**
दर्जा :**उत्तर**
चुना हुआ विकल्प:**3**

Q.19 एक महिला के व्यय और बचत का अनुपात 5:1 है। यदि उसकी आय और व्यय में क्रमशः 10% और 20% की वृद्धि होती है, तो उसकी बचत में प्रतिशत परिवर्तन ज्ञात कीजिए।

उत्तर:

✗ 1. 55%

✗ 2. 60%

✗ 3. 50%

✓ 4. 40%

प्रश्न आईडी:**26433061402**
दर्जा :**उत्तर**
चुना हुआ विकल्प:**4**

Q.20 27 होने पर क्या शेषफल होगा27+ 27 को 28 से विभाजित किया गया है? उत्तर:

✗ 1. 28

✗ 2. 27

✗ 3. 25

✓ 4. 26

प्रश्न आईडी:**26433072991**
दर्जा :**उत्तर**
चुना हुआ विकल्प:**4**

प्र.21 Study the following table and answer the question below.

School name	Total number of students enrolled	Percentage of enrolled students, opted Biology	Ratio of male to female students who opted Biology
A	900	30	7 : 8
B	400	36	5 : 7
C	1000	24	5 : 19
D	800	18	3 : 9

Find the ratio of the number of female students who opted biology in school B and school D.

उत्तर:
✔ 1. 7 : 9
✘ 2. 9 : 7
✘ 3. 3 : 5
✘ 4. 5 : 3

प्रश्न आईडी:**26433076214**
दर्जा :**उत्तर**
चुना हुआ विकल्प:**1**

Q.22 त्रिभुज ABC में, कोण BAC का समद्विभाजक रेखा BC को D पर काटता है। यदि BD = 6 और BC = 14 है, तो AB : AC का मान क्या है?

उत्तर:
✔ 1. 3 : 4
✘ 2. 7 : 3
✘ 3. 3 : 10
✘ 4. 3 : 7

प्रश्न आईडी:**264330105826**
दर्जा :**उत्तर**
चुना हुआ विकल्प:**1**

Q.23 A किसी काम को पूरा करने में B से 4 गुना ज्यादा समय लेता है या C से 5 गुना ज्यादा समय लेता है। एक साथ कार्य करते हुए, वे उस कार्य को 4 दिनों में पूरा कर सकते हैं। B अकेले काम कर सकता है:

Govexamsyllabus.co.in

उत्तर:
✔ 1. 10 दिन
✘ 2. 15 दिन
✘ 3. 12 दिन
✘ 4. 20 दिन

प्रश्न आईडी:**26433076282**
दर्जा :**उत्तर**
चुना हुआ विकल्प:**1**

Q.24 एक तैराक एक बिंदु P से धारा के विरुद्ध 6 मिनट तक तैरता है और फिर अगले 6 मिनट तक धारा के साथ वापस तैरता है और बिंदु Q पर पहुंचता है। यदि P और Q के बीच की दूरी 120 मीटर है तो धारा की गति (किमी/घंटा में) है:

उत्तर:
✘ 1. 0.4
✘ 2. 0.2
✘ 3. 1
✔ 4. 0.6

प्रश्न आईडी:**26433081600**
दर्जा :**समीक्षा के लिए चिह्नित**
चुना हुआ विकल्प:**3**

Q.25 कपिल 15% के लाभ पर सचिन को एक मोबाइल बेचता है और सचिन इसे फिर से रोहित को 12% के लाभ पर बेचता है। यदि रोहित 322 रुपये का भुगतान करता है, तो कपिल के लिए मोबाइल का लागत मूल्य क्या है?

उत्तर:
- ✗ 1. 350 रुपये
- ✗ 2. 450 रुपये
- ✓ 3. 250 रुपये
- ✗ 4. 325 रुपये

प्रश्न आईडी:**26433066302**
दर्जा :**उत्तर**
चुना हुआ विकल्प:**3**

अनुभाग :**अंग्रेजी समझ**

Q.1 दिए गए वाक्य में 'उपजाऊ' शब्द का सबसे उपयुक्त विलोम शब्द चुनिए।

शिक्षक ने पूछा, "गेहूं किस प्रकार की भूमि में उगाई जाती है - समृद्ध, गीली, बंजर और उर्वर?"

उत्तर:
- ✗ 1. उर्वरता
- ✗ 2. अमीर
- ✓ 3. बंजर
- ✗ 4. गीला

प्रश्न आईडी:**26433060117**
दर्जा :**उत्तर**
चुना हुआ विकल्प:**3**

Q.2 दिए गए वाक्य के सही निष्क्रिय रूप का चयन करें। प्रबंधक ने लाना को नवीनतम कार्य के बारे में बताया।

उत्तर:
- ✓ 1. प्रबंधक द्वारा लाना को नवीनतम असाइनमेंट समझाया गया था।
- ✗ 2. मैनेजर ने लाना को लेटेस्ट असाइनमेंट समझाया था।
- ✗ 3. प्रबंधक द्वारा लाना को नवीनतम असाइनमेंट समझाया गया था।
- ✗ 4. प्रबंधक द्वारा लाना को नवीनतम असाइनमेंट समझाया गया था।

Govexamsyllabus.co.in

प्रश्न आईडी:**264330104572**
दर्जा :**उत्तर**
चुना हुआ विकल्प:**1**

Q.3 दिए गए शब्द के लिए सबसे उपयुक्त समानार्थी शब्द का चयन करें।

क्षणिक

उत्तर:
- ✗ 1. रूपांतरित करें
- ✓ 2. अस्थायी
- ✗ 3. संचारित करें
- ✗ 4. जाल

प्रश्न आईडी:**26433072197**
दर्जा :**उत्तर**
चुना हुआ विकल्प:**2**

Q.4 दिए गए वाक्य का सही सीधा रूप चुनिए। उसने मुझसे पूछा कि मैं उस दिन धूम्रपान क्यों कर रहा था।

उत्तर:
✔ 1. उसने मुझसे कहा, "आज तुम धूम्रपान क्यों कर रहे थे?"
✘ 2. उसने मुझसे कहा, "आज तुम धूम्रपान क्यों कर रहे हो?"
✘ 3. उसने मुझसे कहा, "आज तुम धूम्रपान क्यों करते हो?"
✘ 4. वह मुझसे कहती है, "तुम आज धूम्रपान क्यों कर रहे थे?"

प्रश्न आईडी:**264330104641**
दर्जा :**उत्तर**
चुना हुआ विकल्प:**2**

Q.5 उस विकल्प को चुनें जो रेखांकित खंड को सही ढंग से प्रतिस्थापित कर सकता है और वाक्य का अर्थ पूरा कर सकता है।

नविका एक है<u>शानदार और प्रभावशाली</u> बच्चा अपनी कक्षा में।

उत्तर:
✘ 1. शानदार
✔ 2. शानदार
✘ 3. चकाचौंध
✘ 4. विशद

प्रश्न आईडी:**26433088883**
दर्जा :**उत्तर**
चुना हुआ विकल्प:**2**

Q.6 दिए गए शब्द का सबसे उपयुक्त विलोम शब्द चुनें।

अनौपचारिक

उत्तर:
✘ 1. आध्यात्मिक
✘ 2. व्यक्तिगत
✔ 3. औपचारिक
✘ 4. पारंपरिक

Govexamsyllabus.co.in

प्रश्न आईडी:**26433060630**
दर्जा :**उत्तर**
चुना हुआ विकल्प:**3**

Q.7 रेखांकित शब्द के स्थान पर समय विशेषण का प्रयोग करने के लिए उपयुक्त विकल्प का चयन कीजिए।

मैं पेरिस गया<u>दोबारा</u> जी<u>आम तौर पर</u> .

उत्तर:
✘ 1. दो बार
✘ 2. प्राय:
✔ 3. कल
✘ 4. खुशी से

प्रश्न आईडी:**26433073886**
दर्जा :**उत्तर**
चुना हुआ विकल्प:**3**

Q.8 दिए गए शब्द का सबसे उपयुक्त विलोम शब्द चुनें।

दंभ

उत्तर:
✗ 1. छिपाना
✗ 2. प्रकट करना
✓ 3. विनय
✗ 4. छिपा हुआ

प्रश्न आईडी:**26433060799**
दर्जा :**उत्तर**
चुना हुआ विकल्प:**2**

Q.9 उस विकल्प का चयन करें जिसे दिए गए शब्दों के समूह के लिए एक शब्द के विकल्प के रूप में इस्तेमाल किया जा सकता है।

अत्यधिक थकान महसूस करना या दिखाना

उत्तर:
✗ 1. जीवंत
✗ 2. नर्वस
✓ 3. थका हुआ
✗ 4. उनीदापन

प्रश्न आईडी:**26433060856**
दर्जा :**उत्तर**
चुना हुआ विकल्प:**3**

Q.10 नीचे दिए गए प्रश्न में लेबल किए गए वाक्यों का एक सेट है। दिए गए चार विकल्पों में से, सुसंगत अनुच्छेद बनाने के लिए वाक्यों के सबसे तार्किक क्रम का चयन करें।
प. हम स्वाभाविक रूप से सामाजिक प्राणी हैं।
प्र. थोड़ा सा एकांत—जैसा कि थोरो से प्राउस्ट तक सभी ने लिखा है—डिस्कनेक्ट करने और रिचार्ज करने के लिए हमारे सबसे शक्तिशाली उपकरणों में से एक है।
आर। इसका मतलब यह नहीं है कि आपको दिन के अंत में खुद को एक कमरे में बंद करने की जरूरत है।
एस। हालांकि, लोगों के साथ वह सारा समय टोल लेता है।

Govexamsyllabus.co.in

उत्तर:
✗ 1. पीक्यूआरएस
✗ 2. क्यूएसआरपी
✗ 3. एसपीक्यूआर
✓ 4. पीएसक्यूआर

प्रश्न आईडी:**264330104708**
दर्जा :**उत्तर**
चुना हुआ विकल्प:**4**

Q.11 वाक्य के भागों को सही क्रम में पुनर्व्यवस्थित करें। माइकल
होल्डिंग, कौन
प. 20 साल, आखिरकार पर्दा उठा ही दिया
प्र. कमेंट्री पैनल से अधिक के लिए
आर. स्काई स्पोर्ट्स के सदस्य थे
माइक्रोफोन के पीछे उनका कार्यकाल

उत्तर:
✓ 1. आरक्यूपीएस
✗ 2. क्यूपीआरएस
✗ 3. एसपीक्यूआर
✗ 4. पीएसक्यूआर

प्रश्न आईडी:**264330104662**
दर्जा :**उत्तर**
चुना हुआ विकल्प:**1**

Q.12 उस विकल्प का चयन करें जो दिए गए वाक्य को कर्मवाच्य में व्यक्त करता है।

रॉबिन ने एक छोटे से प्लास्टिक पाइप के जरिए मार्बल को रोल किया।

उत्तर:
- ✗ 1. मार्बल को रॉबिन ने एक छोटे प्लास्टिक पाइप में लपेटा था।
- ✗ 2. रोबिन द्वारा एक छोटे से प्लास्टिक पाइप को मार्बल में लपेटा गया।
- ✓ 3. रॉबिन द्वारा संगमरमर को एक छोटे से प्लास्टिक पाइप के माध्यम से रोल किया गया था।
- ✗ 4. एक छोटे से प्लास्टिक पाइप के माध्यम से मार्बल को रॉबिन ने रोल किया था।

प्रश्न आईडी:**26433088545**
दर्जा :**उत्तर**
चुना हुआ विकल्प:**3**

Q.13 दिए गए मुहावरे का सही अर्थ चुनें। बैग और सामान

उत्तर:
- ✗ 1. बोझ के साथ
- ✗ 2. बिना किसी उद्देश्य के
- ✗ 3. बिना खुशी के
- ✓ 4. अपनी सारी संपत्ति के साथ

प्रश्न आईडी:**26433060920**
दर्जा :**उत्तर**
चुना हुआ विकल्प:**1**

Q.14 रिक्त स्थान को भरने के लिए सबसे उपयुक्त विकल्प का चयन करें।

उसके लिए बहुत मुश्किल है _____.

उत्तर:
- ✓ 1. गुप्त रखें
- ✗ 2. किसी रहस्य को स्पर्श करे
- ✗ 3. राज़ करना
- ✗ 4. गुप्त रोना

Govexamsyllabus.co.in

प्रश्न आईडी:**26433088785**
दर्जा :**उत्तर**
चुना हुआ विकल्प:**1**

Q.15 गलत वर्तनी वाले शब्द का चयन करें। उत्तर:
- ✗ 1. वध
- ✗ 2. फसल
- ✓ 3. तस्करी
- ✗ 4. अत्याचारी

प्रश्न आईडी:**264330104753**
दर्जा :**उत्तर**
चुना हुआ विकल्प:**3**

Q.16 रेखांकित मुहावरे का सबसे उपयुक्त अर्थ चुनें जो निम्नलिखित वाक्य में प्रतिस्थापित किया जा सके।

उसकी हत्या की गयी थी<u>जघन्य हत्या</u> .

उत्तर:
- ✗ 1. ठंडे मौसम मे
- ✓ 2. जानबूझकर
- ✗ 3. जब खून ठंडा हो
- ✗ 4. पछताना

प्रश्न आईडी:**26433072227**
दर्जा :**उत्तर**
चुना हुआ विकल्प:**2**

Q.17 रेखांकित शब्द की सही वर्तनी का चयन कर वाक्य शुद्ध कीजिए।

डेविड जी द्वारा बंद कर दिया गया था<u>lamming</u> अंधेरे में आंखें।

उत्तर:
- ✗ 1. ग्लैमरिंग
- ✗ 2. बटोरना
- ✓ 3. चमकीला
- ✗ 4. चकाचौंध

प्रश्न आईडी:**26433065143**
दर्जा :**उत्तर**
चुना हुआ विकल्प:**3**

Q.18 रिक्त स्थान को भरने के लिए सबसे उपयुक्त विकल्प का चयन करें।
ग्रह हैं _____सूरज के चारों ओर।

उत्तर:
- ✓ 1. घूमना
- ✗ 2. चक्कर लगाना
- ✗ 3. घूमना
- ✗ 4. गोलाई

प्रश्न आईडी:**26433085586**
दर्जा :**उत्तर**
चुना हुआ विकल्प:**1**

Q.19 निम्नलिखित वाक्य को भागों में विभाजित किया गया है। उनमें से एक में त्रुटि हो सकती है। दिए गए विकल्पों में से उस भाग का चयन करें जिसमें त्रुटि है। यदि आपको कोई त्रुटि नहीं मिलती है, तो अपने उत्तर के रूप में 'कोई त्रुटि नहीं' चिह्नित करें।

बच्चा था / लालसा से / खिलौने को देख रहा था।

उत्तर:
- ✗ 1. लालसा से देखना
- ✗ 2. खिलौने पर
- ✓ 3. कोई त्रुटि नहीं
- ✗ 4. बच्चा था

Govexamsyllabus.co.in

प्रश्न आईडी:**26433084862**
दर्जा :**उत्तर**
चुना हुआ विकल्प:**1**

Q.20 एक वाक्य में एक रिक्त स्थान दिया गया है जिसे उपयुक्त शब्द से भरा जाना है। सही विकल्प का चयन करें।

यदि आप वजन कम करने की योजना बना रहे हैं, तो अपना स्नैकिंग रखना याद रखें _____.

उत्तर:
- ✗ 1. निवर्तमान
- ✗ 2. पूर्वाग्रह से ग्रसित
- ✗ 3. अनियंत्रित
- ✓ 4. मध्यम

प्रश्न आईडी:**264330104762**
दर्जा :**उत्तर**
चुना हुआ विकल्प:**4**

समझ:

निम्नलिखित गद्यांश में कुछ शब्दों को हटा दिया गया है। पैसेज को ध्यान से पढ़ें और प्रत्येक रिक्त स्थान को भरने के लिए सबसे उपयुक्त विकल्प का चयन करें।

यदि लेखक केवल साहस करने का साहस करते हैं, तो उपन्यास के लिए एक सूटोनियस या टैसिटस मौजूद हो सकता है, क्योंकि उपन्यास है (1) _____ शिष्टाचार का इतिहास, एक कहानी और एक नाटक में बदल गया, जैसा कि इतिहास ही है अक्सर पर्याप्त। और कोई दूसरा नहीं (2) उसके _____ इससे अधिक: वह एक, उपन्यास, तौर-तरीक़ों को ओढ़ना (3) _____ आविष्कृत पात्रों का भेष, जबकि अन्य, इतिहास, (4) _____ नाम और पते। केवल, उपन्यास (5) _____ इतिहास से बहुत गहरा।

उपप्रश्न संख्या: 21

प्र.21 रिक्त संख्या 1 भरने के लिए सबसे उपयुक्त विकल्प का चयन करें। उत्तर

✗ 1. वैकल्पिक रूप से

✗ 2. बेवजह

✓ 3. अनिवार्य रूप से

✗ 4. अनावश्यक रूप से

प्रश्न आईडी:**26433084950**
दर्जा :**उत्तर**
चुना हुआ विकल्प:**3**

समझ:

निम्नलिखित गद्यांश में कुछ शब्दों को हटा दिया गया है। पैसेज को ध्यान से पढ़ें और प्रत्येक रिक्त स्थान को भरने के लिए सबसे उपयुक्त विकल्प का चयन करें।

यदि लेखक केवल साहस करने का साहस करते हैं, तो उपन्यास के लिए एक सूटोनियस या टैसिटस मौजूद हो सकता है, क्योंकि उपन्यास है (1) _____ शिष्टाचार का इतिहास, एक कहानी और एक नाटक में बदल गया, जैसा कि इतिहास ही है अक्सर पर्याप्त। और कोई दूसरा नहीं (2) उसके _____ इससे अधिक: वह एक, उपन्यास, तौर-तरीक़ों को ओढ़ना (3) _____ आविष्कृत पात्रों का भेष, जबकि अन्य, इतिहास, (4) _____ नाम और पते। केवल, उपन्यास (5) _____ इतिहास से बहुत गहरा।

उपप्रश्न संख्या: 22

प्र.22 रिक्त संख्या 2 भरने के लिए सबसे उपयुक्त विकल्प का चयन करें। उत्तर

✓ 1. अंतर

✗ 2. व्यावहारिकता

✗ 3. पदार्थ

✗ 4. नमूना

Govexamsyllabus.co.in

प्रश्न आईडी:**26433084951**
दर्जा :**उत्तर**
चुना हुआ विकल्प:**1**

समझ:

निम्नलिखित गद्यांश में कुछ शब्दों को हटा दिया गया है। पैसेज को ध्यान से पढ़ें और प्रत्येक रिक्त स्थान को भरने के लिए सबसे उपयुक्त विकल्प का चयन करें।

यदि लेखक केवल साहस करने का साहस करते हैं, तो उपन्यास के लिए एक सूटोनियस या टैसिटस मौजूद हो सकता है, क्योंकि उपन्यास है (1) _____ शिष्टाचार का इतिहास, एक कहानी और एक नाटक में बदल गया, जैसा कि इतिहास ही है अक्सर पर्याप्त। और कोई दूसरा नहीं (2) उसके _____ इससे अधिक: वह एक, उपन्यास, तौर-तरीक़ों को ओढ़ना (3) _____ आविष्कृत पात्रों का भेष, जबकि अन्य, इतिहास, (4) _____ नाम और पते। केवल, उपन्यास (5) _____ इतिहास से बहुत गहरा।

उपप्रश्न संख्या: 23

प्र.23 रिक्त संख्या को भरने के लिए सबसे उपयुक्त विकल्प का चयन करें 3. उत्तर

✓ 1. नीचे

✗ 2. बगल में

✗ 3. चारों ओर

✗ 4. बीच में

प्रश्न आईडी:**26433084952**
दर्जा :**उत्तर**
चुना हुआ विकल्प:**1**

समझ:

निम्नलिखित गद्यांश में कुछ शब्दों को हटा दिया गया है। पैसेज को ध्यान से पढ़ें और प्रत्येक रिक्त स्थान को भरने के लिए सबसे उपयुक्त विकल्प का चयन करें।

यदि लेखक केवल साहस करने का साहस करते हैं, तो उपन्यास के लिए एक सूटोनियस या टैसिटस मौजूद हो सकता है, क्योंकि उपन्यास है (1) _____शिष्टाचार का इतिहास, एक कहानी और एक नाटक में बदल गया, जैसा कि इतिहास ही है अक्सर पर्याप्त। और कोई दूसरा नहीं (2) उसके _____इससे अधिक: वह एक, उपन्यास, तौर-तरीक़ों को ओढ़ना (3) _____आविष्कृत पात्रों का भेष, जबकि अन्य, इतिहास, (4) _____नाम और पते। केवल, उपन्यास (5) _____इतिहास से बहुत गहरा।

उपप्रश्न संख्या: 24

प्र.24 रिक्त संख्या 4 भरने के लिए सबसे उपयुक्त विकल्प का चयन करें। उत्तर

✔ 1. प्रदान करता है

✘ 2. नकारा

✘ 3. हटाता है

✘ 4. गला दबा देता है

प्रश्न आईडी:**26433084953**
दर्जा :**उत्तर**
चुना हुआ विकल्प:**1**

समझ:

निम्नलिखित गद्यांश में कुछ शब्दों को हटा दिया गया है। पैसेज को ध्यान से पढ़ें और प्रत्येक रिक्त स्थान को भरने के लिए सबसे उपयुक्त विकल्प का चयन करें।

यदि लेखक केवल साहस करने का साहस करते हैं, तो उपन्यास के लिए एक सूटोनियस या टैसिटस मौजूद हो सकता है, क्योंकि उपन्यास है (1) _____शिष्टाचार का इतिहास, एक कहानी और एक नाटक में बदल गया, जैसा कि इतिहास ही है अक्सर पर्याप्त। और कोई दूसरा नहीं (2) उसके _____इससे अधिक: वह एक, उपन्यास, तौर-तरीक़ों को ओढ़ना (3) _____आविष्कृत पात्रों का भेष, जबकि अन्य, इतिहास, (4) _____नाम और पते। केवल, उपन्यास (5) _____इतिहास से बहुत गहरा।

उपप्रश्न संख्या: 25

प्र.25 रिक्त संख्या 5 भरने के लिए सबसे उपयुक्त विकल्प का चयन करें। उत्तर

✘ 1. सौदेबाजी

✘ 2. सुनता है

✔ 3. जांच

✘ 4. ग्रहण करता है

Govexamsyllabus.co.in

प्रश्न आईडी:**26433084954**
दर्जा :**उत्तर**
चुना हुआ विकल्प:**3**

अधिक डाउनलोड करें एसएससी सीजीएल पिछले वर्ष के पेपर