200 cau trac nghiem A1

nguyên lý thống kê (Trường Đại học Giao thông Vận tải)

Studocu is not sponsored or endorsed by any college or university
Downloaded by Quang Minh Nguy?n (quangminhys2212@gmail.com)

1/8/2020

200 CÂU

TÀI LIỆU HỎI VÀ ĐÁP LUẬT GIAO THÔNG ĐƯỜNG BỘ

DÙNG CHO HỌC VIÊN HỌC SÁT HẠCH CẤP GIẤY PHÉP LÁI XE MÔ TÔ HẠNG A1

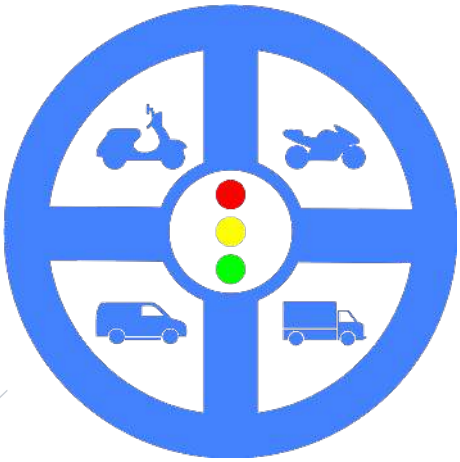

Downloaded by Quang Minh Nguy?n (quangminhys2212@gmail.com)

Câu hỏi 01:

Phần của đường bộ được sử dụng cho các phương tiện giao thông qua lại là gì?

1- Phần mặt đường và lề đường.
2- Phần đường xe chạy.
3- Phần đường xe cơ giới.

Câu hỏi 02:

"Làn đường" là gì?

1- Là một phần của phần đường xe chạy được chia theo chiều dọc của đường, sử dụng cho xe chạy.
2- Là một phần của phần đường xe chạy được chia theo chiều dọc của đường, có bề rộng đủ cho xe chạy an toàn.
3- Là đường cho xe ô tô chạy, dừng, đỗ an toàn.

Câu hỏi 03:

Trong các khái niệm dưới đây, "dải phân cách" được hiểu như thế nào là đúng?

1- Là bộ phận của đường để ngăn cách không cho các loại xe vào những nơi không được phép.
2- Là bộ phận của đường để phân tách phần đường xe chạy và hành lang an toàn giao thông.
3- Là bộ phận của đường để phân chia mặt đường thành hai chiều xe chạy riêng biệt hoặc để phân chia phần đường của xe cơ giới và xe thô sơ.

Câu hỏi 04:

"Dải phân cách" trên đường bộ gồm những loại nào?

1- Dải phân cách gồm loại cố định và loại di động.
2- Dải phân cách gồm tường chống ồn, hộ lan cứng và hộ lan mềm. 3- Dải phân cách gồm giá long môn và biển báo hiệu đường bộ.

Câu hỏi 05:

Người lái xe được hiểu như thế nào trong các khái niệm dưới đây?

1- Là người điều khiển xe cơ giới.
2- Là người điều khiển xe thô sơ.
3- Là người điều khiển xe có súc vật kéo.

Downloaded by Quang Minh Nguy?n (quangminhys2212@gmail.com)

Câu hỏi 06:

Đường mà trên đó phương tiện tham gia giao thông được các phương tiện giao thông đến từ hướng khác nhường đường khi qua nơi đường giao nhau, được cắm biển báo hiệu đường ưu tiên là loại đường gì?

1- Đường không ưu tiên.
2- Đường tỉnh lộ.
3- Đường quốc lộ.
4- Đường ưu tiên.

Câu hỏi 07:

Khái niệm "phương tiện giao thông cơ giới đường bộ" được hiểu thế nào là đúng?

1- Gồm xe ô tô; máy kéo; xe mô tô hai bánh; xe mô tô ba bánh; xe gắn máy; xe cơ giới dùng cho người khuyết tật và xe máy chuyên dùng.
2- Gồm xe ô tô; máy kéo; rơ moóc hoặc sơ mi rơ moóc được kéo bởi xe ô tô, máy kéo; xe mô tô hai bánh; xe mô tô ba bánh, xe gắn máy (kể cả xe máy điện) và các loại xe tương tự.

Câu hỏi 08:

Khái niệm "phương tiện giao thông thô sơ đường bộ" được hiểu thế nào là đúng?

1- Gồm xe đạp (kể cả xe đạp máy, xe đạp điện), xe xích lô, xe lăn dùng cho người khuyết tật, xe súc vật kéo và các loại xe tương tự.
2- Gồm xe đạp (kể cả xe đạp máy, xe đạp điện), xe gắn máy, xe cơ giới dùng cho người khuyết tật và xe máy chuyên dùng.
3- Gồm xe ô tô, máy kéo, rơ moóc hoặc sơ mi rơ moóc được kéo bởi xe ô tô, máy kéo.

Câu hỏi 09:

"Phương tiện tham gia giao thông đường bộ" gồm những loại nào?

1- Phương tiện giao thông cơ giới đường bộ.
2- Phương tiện giao thông thô sơ đường bộ và xe máy chuyên dùng.
3- Cả ý 1 và ý 2.

Downloaded by Quang Minh Nguy?n (quangminhys2212@gmail.com)

Câu hỏi 10:

"Người tham gia giao thông đường bộ" gồm những đối tượng nào?

1- Người điều khiển, người sử dụng phương tiện tham gia giao thông đường bộ.
2- Người điều khiển, dẫn dắt súc vật; người đi bộ trên đường bộ.
3- Cả ý 1 và ý 2.

Câu hỏi 11:

"Người điều khiển phương tiện tham gia giao thông đường bộ" gồm những đối tượng nào dưới đây?

1- Người điều khiển xe cơ giới, người điều khiển xe thô sơ.
2- Người điều khiển xe máy chuyên dùng tham gia giao thông đường bộ.
3- Cả ý 1 và ý 2.

Câu hỏi 12:

Khái niệm "người điều khiển giao thông" được hiểu như thế nào là đúng?

1- Là người điều khiển phương tiện tham gia giao thông tại nơi thi công, nơi ùn tắc giao thông, ở bến phà, tại cầu đường bộ đi chung với đường sắt.
2- Là cảnh sát giao thông, người được giao nhiệm vụ hướng dẫn giao thông tại nơi thi công, nơi ùn tắc giao thông, ở bến phà, tại cầu đường bộ đi chung với đường sắt.
3- Là người tham gia giao thông tại nơi thi công, nơi ùn tắc giao thông, ở bến phà, tại cầu đường bộ đi chung với đường sắt.

Câu hỏi 13:

Trong các khái niệm dưới đây khái niệm "dừng xe" được hiểu như thế nào là đúng?

1- Là trạng thái đứng yên của phương tiện giao thông không giới hạn thời gian để cho người lên, xuống phương tiện, xếp dỡ hàng hóa hoặc thực hiện công việc khác.
2- Là trạng thái đứng yên tạm thời của phương tiện giao thông trong một khoảng thời gian cần thiết đủ để cho người lên, xuống phương tiện, xếp dỡ hàng hóa hoặc thực hiện công việc khác.
3- Là trạng thái đứng yên của phương tiện giao thông không giới hạn thời gian giữa 02 lần vận chuyển hàng hoá hoặc hành khách.

Downloaded by Quang Minh Nguy?n (quangminhys2212@gmail.com)

Câu hỏi 14:

Khái niệm "đỗ xe" được hiểu như thế nào là đúng?

1- Là trạng thái đứng yên của phương tiện giao thông có giới hạn trong một khoảng thời gian cần thiết đủ để cho người lên, xuống phương tiện đó, xếp dỡ hàng hóa hoặc thực hiện công việc khác.

2- Là trạng thái đứng yên của phương tiện giao thông không giới hạn thời gian.

Câu hỏi 15:

Cuộc đua xe chỉ được thực hiện khi nào?

1- Diễn ra trên đường phố không có người qua lại.

2- Được người dân ủng hộ.

3- Được cơ quan có thẩm quyền cấp phép.

Câu hỏi 16: **Câu Điểm Liệt**

Người điều khiển phương tiện giao thông đường bộ mà trong cơ thể có chất ma tuý có bị nghiêm cấm hay không?

1- Bị nghiêm cấm.

2- Không bị nghiêm cấm.

3- Không bị nghiêm cấm, nếu có chất ma tuý ở mức nhẹ, có thể điều khiển phương tiện tham gia giao thông.

Câu hỏi 17: **Câu Điểm Liệt**

Sử dụng rượu bia khi lái xe, nếu bị phát hiện thì bị xử lý như thế nào?

1- Chỉ bị nhắc nhở.

2- Bị xử phạt hành chính hoặc có thể bị xử lý hình sự tùy theo mức độ vi phạm.

3- Không bị xử lý hình sự.

Câu hỏi 18: **Câu Điểm Liệt**

Theo Luật phòng chống tác hại của rượu, bia, đối tượng nào dưới đây bị cấm sử dụng rượu bia khi tham gia giao thông?

1- Người điều khiển: Xe ô tô, xe mô tô, xe đạp, xe gắn máy.

2- Người ngồi phía sau người điều khiển xe cơ giới.

3- Người đi bộ.

4- Cả ý 1 và ý 2.

Downloaded by Quang Minh Nguy?n (quangminhys2212@gmail.com)

Câu hỏi 19: **Câu Điểm Liệt**

Hành vi điều khiển xe cơ giới chạy quá tốc độ quy định, giành đường, vượt ẩu có bị nghiêm cấm hay không?

1- Bị nghiêm cấm tuỳ từng trường hợp.
2- Không bị nghiêm cấm
3- Bị nghiêm cấm.

Câu hỏi 20:

Khi lái xe trong khu đô thị và đông dân cư trừ các khu vực có biển cấm sử dụng còi, người lái xe được sử dụng còi như thế nào trong các trường hợp dưới đây?

1- Từ 22 giờ đêm đến 5 giờ sáng.
2- Từ 5 giờ sáng đến 22 giờ tối.
3- Từ 23 giờ đêm đến 5 giờ sáng hôm sau.

Câu hỏi 21:

Người lái xe sử dụng đèn như thế nào khi lái xe trong khu đô thị và đông dân cư vào ban đêm?

1- Bất cứ đèn nào miễn là mắt nhìn rõ phía trước.
2- Chỉ bật đèn chiếu xa (đèn pha) khi không nhìn rõ đường.
3- Đèn chiếu xa (đèn pha) khi đường vắng, đèn pha chiếu gần (đèn cốt) khi có xe đi ngược chiều.
4- Đèn chiếu gần (đèn cốt).

Câu hỏi 22:

Trong trường hợp đặc biệt, để được lắp đặt, sử dụng còi, đèn không đúng với thiết kế của nhà sản xuất đối với từng loại xe cơ giới bạn phải đảm bảo yêu cầu nào dưới đây?

1- Phải đảm bảo phụ tùng do đúng nhà sản xuất đó cung cấp.
2- Phải được chấp thuận của cơ quan có thẩm quyền.
3- Phải là xe đăng ký và hoạt động tại các khu vực có địa hình phức tạp.

Downloaded by Quang Minh Nguy?n (quangminhys2212@gmail.com)

Câu hỏi 23: **Câu Điểm Liệt**

Ở phần đường dành cho người đi bộ qua đường, trên cầu, đầu cầu, đường cao tốc, đường hẹp, đường dốc, tại nơi đường bộ giao nhau cùng mức với đường sắt có được quay đầu xe hay không?

1- Được phép.
2- Không được phép.
3- Tùy từng trường hợp.

Câu hỏi 24:

Bạn đang lái xe phía trước có một xe cảnh sát giao thông không phát tín hiệu ưu tiên bạn có được phép vượt hay không?

1- Không được vượt.
2- Được vượt khi đang đi trên cầu.
3- Được phép vượt khi đi qua nơi giao nhau có ít phương tiện cùng tham gia giao thông.
4- Được vượt khi đảm bảo an toàn.

Câu hỏi 25:

Bạn đang lái xe phía trước có một xe cứu thương đang phát tín hiệu ưu tiên bạn có được phép vượt hay không?

1- Không được vượt.
2- Được vượt khi đang đi trên cầu.
3- Được phép vượt khi đi qua nơi giao nhau có ít phương tiện cùng tham gia giao thông.
4- Được vượt khi đảm bảo an toàn.

Câu hỏi 26: **Câu Điểm Liệt**

Người điều khiển xe mô tô hai bánh, ba bánh, xe gắn máy có được phép sử dụng xe để kéo hoặc đẩy các phương tiện khác khi tham gia giao thông không?

1- Được phép.
2- Nếu phương tiện được kéo, đẩy có khối lượng nhỏ hơn phương tiện của mình.
3- Tuỳ trường hợp.
4- Không được phép.

Downloaded by Quang Minh Nguy?n (quangminhys2212@gmail.com)

Câu hỏi 27: **Câu Điểm Liệt**

Khi điều khiển xe mô tô hai bánh, xe mô tô ba bánh, xe gắn máy, những hành vi buông cả hai tay; sử dụng xe để kéo, đẩy xe khác, vật khác; sử dụng chân chống của xe quệt xuống đường khi xe đang chạy có được phép hay không?

1- Được phép.
2- Tuỳ trường hợp.
3- Không được phép.

Câu hỏi 28: **Câu Điểm Liệt**

Khi điều khiển xe mô tô hai bánh, xe mô tô ba bánh, xe gắn máy, những hành vi nào không được phép?

1- Buông cả hai tay; sử dụng xe để kéo, đẩy xe khác, vật khác; sử dụng chân chống của xe quệt xuống đường khi xe đang chạy.
2- Buông một tay; sử dụng xe để chở người hoặc hàng hoá; để chân chạm xuống đất khi khởi hành.
3-Đội mũ bảo hiểm; chạy xe đúng tốc độ quy định và chấp hành đúng quy tắc giao thông đường bộ.
4- Chở người ngồi sau dưới 16 tuổi.

Câu hỏi 29: **Câu Điểm Liệt**

Người ngồi trên xe mô tô hai bánh, ba bánh, xe gắn máy khi tham gia giao thông có được mang, vác vật cồng kềnh hay không?

1- Được mang, vác tuỳ trường hợp cụ thể.
2- Không được mang, vác.
3- Được mang, vác nhưng phải đảm bảo an toàn.
4- Được mang, vác tùy theo sức khỏe của bản thân.

Câu hỏi 30: **Câu Điểm Liệt**

Người ngồi trên xe mô tô hai bánh, xe mô tô ba bánh, xe gắn máy khi tham gia giao thông có được bám, kéo hoặc đẩy các phương tiện khác không?

1- Được phép.
2- Được bám trong trường hợp phương tiện của mình bị hỏng.
3- Được kéo, đẩy trong trường hợp phương tiện khác bị hỏng.
4- Không được phép.

Downloaded by Quang Minh Nguy?n (quangminhys2212@gmail.com)

Câu hỏi 31: **Câu Điểm Liệt**

Người ngồi trên xe mô tô hai bánh, xe mô tô ba bánh, xe gắn máy khi tham gia giao thông có được sử dụng ô khi trời mưa hay không?

1- Được sử dụng.
2- Chỉ người ngồi sau được sử dụng.
3- Không được sử dụng.
4- Được sử dụng nếu không có áo mưa.

Câu hỏi 32: **Câu Điểm Liệt**

Khi đang lên dốc người ngồi trên xe mô tô có được kéo theo người đang điều khiển xe đạp hay không?

1- Chỉ được phép nếu cả hai đội mũ bảo hiểm.
2- Không được phép.
3- Chỉ được thực hiện trên đường thật vắng.
4- Chỉ được phép khi người đi xe đạp đã quá mệt.

Câu hỏi 33: **Câu Điểm Liệt**

Hành vi sử dụng xe mô tô để kéo, đẩy xe mô tô khác bị hết xăng đến trạm mua xăng có được phép hay không?

1- Chỉ được kéo nếu đã nhìn thấy trạm xăng.
2- Chỉ được thực hiện trên đường vắng phương tiện cùng tham gia giao thông.
3- Không được phép.

Câu hỏi 34: **Câu Điểm Liệt**

Hành vi vận chuyển đồ vật cồng kềnh bằng xe mô tô, xe gắn máy khi tham gia giao thông có được phép hay không?

1- Không được vận chuyển.
2- Chỉ được vận chuyển khi đã chằng buộc cẩn thận.
3- Chỉ được vận chuyển vật cồng kềnh trên xe máy nếu khoảng cách về nhà ngắn hơn 2 km.

Câu hỏi 35:

Người đủ bao nhiêu tuổi trở lên thì được điều khiển xe mô tô hai bánh, xe mô tô ba bánh có dung tích xi lanh từ 50 cm3 trở lên và các loại xe có kết cấu tương tự; xe ô tô tải, máy kéo có trọng tải dưới 3,5 tấn; xe ô tô chở người đến 9 chỗ ngồi?

1- 16 tuổi.
2- 18 tuổi.
3- 17 tuổi.

Downloaded by Quang Minh Nguy?n (quangminhys2212@gmail.com)

Câu hỏi 36:

Người đủ 16 tuổi được điều khiển các loại xe nào dưới đây?

1- Xe mô tô 2 bánh có dung tích xi-lanh từ 50 cm3 trở lên.
2- Xe gắn máy có dung tích xi-lanh dưới 50 cm3.
3- Xe ô tô tải dưới 3,5 tấn; xe chở người đến 9 chỗ ngồi.
4- Tất cả các ý nêu trên.

Câu hỏi 37:

Người có GPLX mô tô hạng A1 không được phép điều khiển loại xe nào dưới đây?

1- Xe mô tô có dung tích xi-lanh 125 cm3.
2- Xe mô tô có dung tích xi-lanh từ 175 cm3 trở lên.
3- Xe mô tô có dung tích xi-lanh 100 cm3.

Câu hỏi 38:

Người có GPLX mô tô hạng A1 được phép điều khiển loại xe nào dưới đây?

1- Xe mô tô hai bánh có dung tích xi-lanh từ 50 cm3 đến dưới 175 cm3.
2- Xe mô tô ba bánh dùng cho người khuyết tật.
3- Cả ý 1 và ý 2.

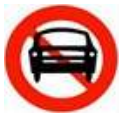

Câu hỏi 39:

Biển báo hiệu có dạng hình tròn, viền đỏ, nền trắng, trên nền có hình vẽ hoặc chữ số, chữ viết màu đen là loại biển gì dưới đây?

1- Biển báo nguy hiểm.
2- Biển báo cấm.
3- Biển báo hiệu lệnh.
4- Biển báo chỉ dẫn.

Downloaded by Quang Minh Nguy?n (quangminhys2212@gmail.com)

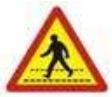

Câu hỏi 40:

Biển báo hiệu có dạng tam giác đều, viền đỏ, viền màu vàng, trên có hình vẽ màu đen là loại biển gì dưới đây?

1- Biển báo nguy hiểm.

2- Biển báo cấm.

3- Biển báo hiệu lệnh.

4- Biển báo chỉ dẫn.

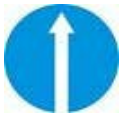

Câu hỏi 41:

Biển báo hiệu hình tròn có nền xanh lam có hình vẽ màu trắng là loại biển gì dưới đây?

1- Biển báo nguy hiểm.

2- Biển báo cấm.

3- Biển báo hiệu lệnh phải thi hành.

4- Biển báo chỉ dẫn.

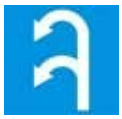

Câu hỏi 42:

Biển báo hiệu hình chữ nhật hoặc hình vuông hoặc hình mũi tên nền xanh lam là loại biển gì dưới đây?

1- Biển báo nguy hiểm.

2- Biển báo cấm.

3- Biển báo hiệu lệnh phải thi hành.

4- Biển báo chỉ dẫn.

Downloaded by Quang Minh Nguy?n (quangminhys2212@gmail.com)

Câu hỏi 43:

Khi sử dụng giấy phép lái xe đã khai báo mất để điều khiển phương tiện cơ giới đường bộ, ngoài việc bị thu hồi giấy phép lái xe, chịu trách nhiệm trước pháp luật, người lái xe không được cấp giấy phép lái xe trong thời gian bao nhiêu năm?

1- 02 năm.

2- 03 năm.

3- 05 năm.

4- 04 năm.

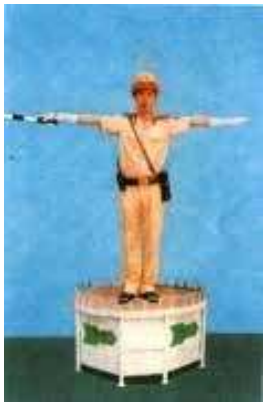

Câu hỏi 44:

Khi gặp hiệu lệnh như dưới đây của cảnh sát giao thông thì người tham gia giao thông phải đi như thế nào là đúng quy tắc giao thông?

1- Người tham gia giao thông ở các hướng phải dừng lại.
2- Người tham gia giao thông ở các hướng được đi theo chiều gậy chỉ của cảnh sát giao thông.
3- Người tham gia giao thông ở phía trước và phía sau người điều khiển được đi tất cả các hướng; người tham gia giao thông ở phía bên phải và phía bên trái người điều khiển phải dừng lại.
4- Người tham gia giao thông ở phía trước và phía sau người điều khiển phải dừng lại; người tham giao thông ở phía bên phải và bên trái người điều khiển được đi tất cả các hướng.

Downloaded by Quang Minh Nguy?n (quangminhys2212@gmail.com)

Câu hỏi 45:

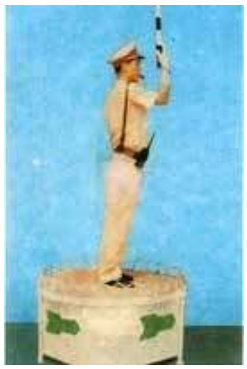

Khi gặp hiệu lệnh như dưới đây của cảnh sát giao thông thì người tham gia giao thông phải đi như thế nào là đúng quy tắc giao thông?

1- Người tham gia giao thông ở hướng đối diện cảnh sát giao thông được đi, các hướng khác cần phải dừng lại.
2- Người tham gia giao thông được rẽ phải theo chiều mũi tên màu xanh ở bục cảnh sát giao thông.
3- Người tham gia giao thông ở các hướng đều phải dừng lại trừ các xe đã ở trong khu vực giao nhau.
4- Người ở hướng đối diện cảnh sát giao thông phải dừng lại, các hướng khác được đi trong đó có bạn.

Câu hỏi 46:

Tại nơi có biển báo hiệu cố định lại có báo hiệu tạm thời thì người tham gia giao thông phải chấp hành hiệu lệnh của báo hiệu nào?

1- Biển báo hiệu cố định.
2- Báo hiệu tạm thời.

Câu hỏi 47:

Trên đường có nhiều làn đường cho xe đi cùng chiều được phân biệt bằng vạch kẻ phân làn đường, người điều khiển phương tiện phải cho xe đi như thế nào?

1- Cho xe đi trên bất kỳ làn đường nào hoặc giữa 02 làn đường nếu không có xe phía trước; khi cần thiết phải chuyển làn đường, người lái xe phải quan sát xe phía trước để bảo đảm an toàn.
2- Phải cho xe đi trong một làn đường và chỉ được chuyển làn đường ở những nơi cho phép; khi chuyển làn phải có tín hiệu báo trước và phải bảo đảm an toàn.
3- Phải cho xe đi trong một làn đường, khi cần thiết phải chuyển làn đường, người lái xe phải quan sát xe phía trước để bảo đảm an toàn.

Downloaded by Quang Minh Nguy?n (quangminhys2212@gmail.com)

Câu hỏi 48:

Trên đường một chiều có vạch kẻ phân làn đường, xe thô sơ và xe cơ giới phải đi như thế nào là đúng quy tắc giao thông?

1- Xe thô sơ phải đi trên làn đường bên trái trong cùng, xe cơ giới, xe máy chuyên dùng đi trên làn đường bên phải.

2- Xe thô sơ phải đi trên làn đường bên phải trong cùng; xe cơ giới, xe máy chuyên dùng đi trên làn đường bên trái

3- Xe thô sơ đi trên làn đường phù hợp không gây cản trở giao thông, xe cơ giới, xe máy chuyên dùng đi trên làn đường bên phải.

Câu hỏi 49:

Bạn đang lái xe trong khu vực đô thị từ 22 giờ đến 5 giờ sáng hôm sau và cần vượt một xe khác, bạn cần báo hiệu như thế nào để đảm bảo an toàn giao thông?

1- Phải báo hiệu bằng đèn hoặc còi;

2- Chỉ được báo hiệu bằng còi.

3- Phải báo hiệu bằng cả còi và đèn.

4- Chỉ được báo hiệu bằng đèn.

Câu hỏi 50:

Khi điều khiển xe chạy trên đường biết có xe sau xin vượt nếu đủ điều kiện an toàn người lái xe phải làm gì?

1- Tăng tốc độ và ra hiệu cho xe sau vượt, không được gây trở ngại cho xe sau vượt.

2- Người điều khiển phương tiện phía trước phải giảm tốc độ, đi sát về bên phải của phần đường xe chạy cho đến khi xe sau đã vượt qua, không được gây trở ngại cho xe sau vượt.

3- Cho xe tránh về bên trái mình và ra hiệu cho xe sau vượt; nếu có chướng ngại vật phía trước hoặc thiếu điều kiện an toàn chưa cho vượt được phải ra hiệu cho xe sau biết; cấm gây trở ngại cho xe xin vượt.

Downloaded by Quang Minh Nguy?n (quangminhys2212@gmail.com)

Câu hỏi 51:

Khi muốn chuyển hướng, người lái xe phải thực hiện như thế nào để đảm bảo an toàn giao thông?

1- Quan sát gương, ra tín hiệu, quan sát an toàn và chuyển hướng
2- Quan sát gương, giảm tốc độ, ra tín hiệu chuyển hướng, quan sát an toàn và chuyển hướng.
3- Quan sát gương, tăng tốc độ, ra tín hiệu và chuyển hướng

Câu hỏi 52:

Khi tránh xe đi ngược chiều, các xe phải nhường đường như thế nào là đúng quy tắc giao thông?

1- Nơi đường hẹp chỉ đủ cho một xe chạy và có chỗ tránh xe thì xe nào ở gần chỗ tránh hơn phải vào vị trí tránh, nhường đường cho xe kia đi.
2- Xe xuống dốc phải nhường đường cho xe đang lên dốc; xe nào có chướng ngại vật phía trước phải nhường đường cho xe không có chướng ngại vật đi trước.
3- Xe lên dốc phải nhường đường cho xe xuống dốc; xe nào không có chướng ngại vật phía trước phải nhường đường cho xe có chướng ngại vật đi trước.
4- Cả ý 1 và ý 2.

Câu hỏi 53:

Bạn đang lái xe trên đường hẹp, xuống dốc và gặp một xe đang đi lên dốc, bạn cần làm gì?

1- Tiếp tục đi vì xe lên dốc phải nhường đường cho mình.
2- Nhường đường cho xe lên dốc.
3- Chỉ nhường đường khi xe lên dốc nháy đèn.

Câu hỏi 54:

Tại nơi đường giao nhau, người lái xe đang đi trên đường không ưu tiên phải nhường đường như thế nào là đúng quy tắc giao thông?

1- Nhường đường cho xe đi ở bên phải mình tới.
2- Nhường đường cho xe đi ở bên trái mình tới.
3- Nhường đường cho xe đi trên đường ưu tiên hoặc đường chính từ bất kỳ hướng nào tới.

Downloaded by Quang Minh Nguy?n (quangminhys2212@gmail.com)

Câu hỏi 55:

Tại nơi đường giao nhau không có báo hiệu đi theo vòng xuyến, người điều khiển phương tiện phải nhường đường như thế nào là đúng quy tắc giao thông?

1- Phải nhường đường cho xe đi đến từ bên phải.
2- Xe báo hiệu xin đường trước xe đó được đi trước.
3- Phải nhường đường cho xe đi đến từ bên trái.

Câu hỏi 56:

Tại nơi đường bộ giao nhau cùng mức với đường sắt chỉ có đèn tín hiệu hoặc chuông báo hiệu, khi đèn tín hiệu màu đỏ đã bật sáng hoặc có tiếng chuông báo hiệu, người tham gia giao thông phải dừng lại ngay và giữ khoảng cách tối thiểu bao nhiêu mét tính từ ray gần nhất?

1- 5 mét.
2- 3 mét.
3- 4 mét.

Câu hỏi 57:

Người điều khiển phương tiện tham gia giao thông trong hầm đường bộ ngoài việc phải tuân thủ các quy tắc giao thông còn phải thực hiện những quy định nào dưới đây?

1- Xe cơ giới, xe máy chuyên dùng phải bật đèn; xe thô sơ phải bật đèn hoặc có vật phát sáng báo hiệu; chỉ được dừng xe, đỗ xe ở nơi quy định.
2- Xe cơ giới phải bật đèn ngay cả khi đường hầm sáng; phải cho xe chạy trên một làn đường và chỉ chuyển làn ở nơi được phép; được quay đầu xe, lùi xe khi cần thiết.
3- Xe máy chuyên dùng phải bật đèn ngay cả khi đường hầm sáng; phải cho xe chạy trên một làn đường và chỉ chuyển làn ở nơi được phép; được quay đầu xe, lùi xe khi cần thiết.

Câu hỏi 58: **Câu Điểm Liệt**

Người ngồi trên xe mô tô 2 bánh, xe gắn máy phải đội mũ bảo hiểm có cài quai đúng quy cách khi nào?

1- Khi tham gia giao thông đường bộ.
2- Chỉ khi đi trên đường chuyên dùng; đường cao tốc.
3- Khi tham gia giao thông trên đường tỉnh lộ hoặc quốc lộ.

Downloaded by Quang Minh Nguy?n (quangminhys2212@gmail.com)

Câu hỏi 59:

Người điều khiển xe mô tô hai bánh, xe gắn máy được phép chở tối đa 2 người trong những trường hợp nào?

1- Chở người bệnh đi cấp cứu; trẻ em dưới 14 tuổi.
2- Áp giải người có hành vi vi phạm pháp luật.
3- Cả ý 1 và ý 2.

Câu hỏi 60:

Người điều khiển xe mô tô hai bánh, xe gắn máy không được thực hiện những hành vi nào dưới đây?

1- Đi vào phần đường dành cho người đi bộ và phương tiện khác; sử dụng ô, điện thoại di động, thiết bị âm thanh (trừ thiết bị trợ thính), đi xe dàn hàng ngang.
2- Chở 02 người; trong đó, có người bệnh đi cấp cứu hoặc trẻ em dưới 14 tuổi hoặc áp giải người có hành vi vi phạm pháp luật.
3- Điều khiển phương tiện tham gia giao thông trên đường tỉnh lộ hoặc quốc lộ.

Câu hỏi 61: **Câu Điểm Liệt**

Người điều khiển xe mô tô hai bánh, xe gắn máy có được đi xe dàn hàng ngang; đi xe vào phần đường dành cho người đi bộ và phương tiện khác; sử dụng ô, điện thoại di động, thiết bị âm thanh (trừ thiết bị trợ thính) hay không?

1- Được phép nhưng phải đảm bảo an toàn.
2- Không được phép.
3- Được phép tùy từng hoàn cảnh, điều kiện cụ thể.

Câu hỏi 62:

Người lái xe phải giảm tốc độ thấp hơn tốc độ tối đa cho phép (có thể dừng lại một cách an toàn) trong trường hợp nào dưới đây?

1- Khi có báo hiệu cảnh báo nguy hiểm hoặc có chướng ngại vật trên đường; khi chuyển hướng xe chạy hoặc tầm nhìn bị hạn chế; khi qua nơi đường giao nhau, nơi đường bộ giao nhau với đường sắt; đường vòng; đường có địa hình quanh co, đèo dốc.
2- Khi qua cầu, cống hẹp; khi lên gần đỉnh dốc, khi xuống dốc, khi qua trường học, khu đông dân cư, khu vực đang thi công trên đường bộ; hiện trường xảy ra tai nạn giao thông.
3- Khi điều khiển xe vượt xe khác trên quốc lộ, đường cao tốc.
4- Cả ý 1 và ý 2.

Downloaded by Quang Minh Nguy?n (quangminhys2212@gmail.com)

Câu hỏi 63:

Tại ngã ba hoặc ngã tư không có đảo an toàn, người lái xe phải nhường đường như thế nào là đúng trong các trường hợp dưới đây?

1- Nhường đường cho người đi bộ đang đi trên phần đường dành cho người đi bộ sang đường; nhường đường cho xe đi trên đường ưu tiên, đường chính từ bất kỳ hướng nào tới; nhường đường cho xe ưu tiên, xe đi từ bên phải đến.

2- Nhường đường cho người đi bộ đang đứng chờ đi qua phần đường dành cho người đi bộ sang đường; nhường đường cho xe đi trên đường ngược chiều, đường nhánh từ bất kỳ hướng nào tới; nhường đường cho xe đi từ bên trái đến

3- Không phải nhường đường.

Câu hỏi 64:

Khi điều khiển xe cơ giới, người lái xe phải bật đèn tín hiệu báo rẽ trong trường hợp nào sau đây?

1- Khi cho xe chạy thẳng.

2- Trước khi thay đổi làn đường.

3- Sau khi thay đổi làn đường.

Câu hỏi 65:

Trên đoạn đường hai chiều không có giải phân cách giữa, người lái xe không được vượt xe khác trong các trường hợp nào dưới đây?

1- Xe bị vượt bất ngờ tăng tốc độ và cố tình không nhường đường.

2- Xe bị vượt giảm tốc độ và nhường đường.

3- Phát hiện có xe đi ngược chiều.

4- Cả ý 1 và ý 3.

Câu hỏi 66:

Người lái xe mô tô xử lý như thế nào khi cho xe mô tô phía sau vượt?

1- Nếu đủ điều kiện an toàn, người lái xe phải giảm tốc độ, đi sát về bên phải của phần đường xe chạy cho đến khi xe sau đã vượt qua, không được gây trở ngại đối với xe xin vượt.

2- Lái xe vào lề đường bên trái và giảm tốc độ để xe phía sau vượt qua, không được gây trở ngại đối với xe xin vượt.

3- Nếu đủ điều kiện an toàn, người lái xe phải tăng tốc độ, đi sát về bên phải của phần đường xe chạy cho đến khi xe sau đã vượt qua.

Downloaded by Quang Minh Nguy?n (quangminhys2212@gmail.com)

Câu hỏi 67:

Trong các trường hợp dưới đây, để đảm bảo an toàn khi tham gia giao thông, người lái xe mô tô cần thực hiện như thế nào?

1- Phải đội mũ bảo hiểm đạt chuẩn, có cài quai đúng quy cách, mặc quần áo gọn gàng; không sử dụng ô, điện thoại di động, thiết bị âm thanh (trừ thiết bị trợ thính).
2- Phải đội mũ bảo hiểm khi trời mưa gió hoặc trời quá nắng; có thể sử dụng ô, điện thoại di động, thiết bị âm thanh nhưng phải đảm bảo an toàn.
3- Phải đội mũ bảo hiểm khi cảm thấy mất an toàn giao thông hoặc khi chuẩn bị di chuyển quãng đường xa.

Câu hỏi 68:

Đường bộ trong khu vực đông dân cư gồm những đoạn đường nào dưới đây?

1- Là đoạn đường nằm trong khu công nghiệp có đông người và phương tiện tham gia giao thông và được xác định cụ thể bằng biển chỉ dẫn địa giới.
2- Là đoạn đường bộ nằm trong khu vực nội thành phố, nội thị xã, nội thị trấn và những đoạn đường có đông dân cư sinh sống sát dọc theo đường, có các hoạt động ảnh hưởng đến an toàn giao thông; được xác định bằng biển báo hiệu là đường khu đông dân cư.
3- Là đoạn đường nằm ngoài khu vực nội thành phố, nội thị xã có đông người và phương tiện tham gia giao thông và được xác định cụ thể bằng biển chỉ dẫn địa giới.

Câu hỏi 69:

Tốc độ tối đa cho phép đối với xe máy chuyên dùng, xe gắn máy (kể cả xe máy điện) và các loại xe tương tự trên đường bộ (trừ đường cao tốc) không được vượt quá bao nhiêu km/h?

1- 50 km/h.
2- 40 km/h.
3- 60 km/h.

Câu hỏi 70:

Trên đường bộ (trừ đường cao tốc) trong khu vực đông dân cư, đường đôi có dải phân cách giữa, xe mô tô hai bánh, ô tô chở người đến 30 chỗ tham gia giao thông với tốc độ tối đa cho phép là bao nhiêu?

1- 60 km/h.
2- 50 km/h.
3- 40 km/h.

Downloaded by Quang Minh Nguy?n (quangminhys2212@gmail.com)

Câu hỏi 71:

Trên đường bộ (trừ đường cao tốc) trong khu vực đông dân cư, đường hai chiều không có dải phân cách giữa, xe mô tô hai bánh, ô tô chở người đến 30 chỗ tham gia giao thông với tốc độ tối đa cho phép là bao nhiêu?

1- 60 km/h.
2- 50 km/h.
3- 40 km/h.

Câu hỏi 72:

Trên đường bộ (trừ đường cao tốc) trong khu vực đông dân cư, đường hai chiều hoặc đường một chiều có một làn xe cơ giới, loại xe nào dưới đây được tham gia giao thông với tốc độ tối đa cho phép là 50 km/h?

1- Ô tô con, ô tô tải, ô tô chở người trên 30 chỗ.
2- Xe gắn máy, xe máy chuyên dùng.
3- Cả ý 1 và ý 2.

Câu hỏi 73:

Khi điều khiển xe chạy với tốc độ dưới 60 km/h, để đảm bảo khoảng cách an toàn giữa hai xe, người lái xe phải điều khiển xe như thế nào?

1- Chủ động giữ khoảng cách an toàn phù hợp với xe chạy liền trước xe của mình.
2- Đảm bảo khoảng cách an toàn theo mật độ phương tiện, tình hình giao thông thực tế.
3- Cả ý 1 và ý 2.

Câu hỏi 74:

Người lái xe phải giảm tốc độ thấp hơn tốc độ tối đa cho phép đến mức cần thiết, chú ý quan sát và chuẩn bị sẵn sàng những tình huống có thể xảy ra để phòng ngừa tai nạn trong các trường hợp nào dưới đây?

1- Gặp biển báo nguy hiểm trên đường.
2- Gặp biển chỉ dẫn trên đường.
3- Gặp biển báo hết mọi lệnh cấm.
4. Gặp biển báo hết hạn chế tốc độ tối đa cho phép.

Downloaded by Quang Minh Nguy?n (quangminhys2212@gmail.com)

Câu hỏi 75:

Các phương tiện tham gia giao thông đường bộ (kể cả những xe có quyền ưu tiên) đều phải dừng lại bên phải đường của mình và trước vạch "dừng xe" tại các điểm giao cắt giữa đường bộ và đường sắt khi có báo hiệu dừng nào dưới đây?

1- Hiệu lệnh của nhân viên gác chắn.
2- Đèn đỏ sáng nháy, cờ đỏ, biển đỏ.
3- Còi, chuông kêu, chắn đã đóng.
4- Tất cả các ý trên.

Câu hỏi 76:

Tác dụng của mũ bảo hiểm đối với người ngồi trên xe mô tô hai bánh trong trường hợp xảy ra tai nạn giao thông là gì?

1- Để làm đẹp.
2- Để tránh mưa nắng.
3- Để giảm thiểu chấn thương vùng đầu.
4- Để các loại phương tiện khác dễ quan sát.

Câu hỏi 77:

Tại nơi đường giao nhau, người lái xe đang đi trên đường không ưu tiên phải xử lý như thế nào là đúng quy tắc giao thông?

1- Tăng tốc độ qua đường giao nhau để đi trước xe đi trên đường ưu tiên.
2- Giảm tốc độ qua đường giao nhau để đi trước xe đi trên đường ưu tiên.
3- Nhường đường cho xe đi trên đường ưu tiên từ bất kỳ hướng nào tới.

Câu hỏi 78: **Câu Điểm Liệt**

Người lái xe phải xử lý như thế nào khi quan sát phía trước thấy người đi bộ đang sang đường tại nơi có vạch đường dành cho người đi bộ để đảm bảo an toàn?

1- Giảm tốc độ, đi từ từ để vượt qua trước người đi bộ.
2- Giảm tốc độ, có thể dừng lại nếu cần thiết trước vạch dừng xe để nhường đường cho người đi bộ qua đường.
3- Tăng tốc độ để vượt qua trước người đi bộ.

Downloaded by Quang Minh Nguy?n (quangminhys2212@gmail.com)

Câu hỏi 79:

Theo Luật Giao thông đường bộ, tín hiệu đèn giao thông gồm 3 màu nào dưới đây?

1- Đỏ - Vàng - Xanh.
2- Cam - Vàng - Xanh.
3- Vàng - Xanh dương - Xanh lá.
4- Đỏ - Cam - Xanh.

Câu hỏi 80:

Tại nơi giao nhau, khi đèn điều khiển giao thông có tín hiệu màu vàng, người điều khiển giao thông phải chấp hành như thế nào là đúng quy tắc giao thông?

1- Phải cho xe dừng lại trước vạch dừng, trường hợp đã đi quá vạch dừng hoặc đã quá gần vạch dừng nếu dừng lại thấy nguy hiểm thì được đi tiếp.
2- Trong trường hợp tín hiệu vàng nhấp nháy là được đi nhưng phải giảm tốc độ chú ý quan sát nhường đường cho người đi bộ qua đường
3- Nhanh chóng tăng tốc độ, vượt qua nút giao và chú ý đảm bảo an toàn.
4- Cả ý 1 và ý 2.

Câu hỏi 81:

Để báo hiệu cho xe phía trước biết xe mô tô của bạn muốn vượt, bạn phải có tín hiệu như thế nào dưới đây?

1- Ra tín hiệu bằng tay rồi cho xe vượt qua.
2- Tăng ga mạnh để gây sự chú ý rồi cho xe vượt qua.
3- Bạn phải có tín hiệu bằng đèn hoặc còi.

Câu hỏi 82:

Người điều khiển xe mô tô phải giảm tốc độ và hết sức thận trọng khi qua những đoạn đường nào dưới đây?

1- Đường ướt, đường có sỏi cát trên nền đường.
2- Đường hẹp có nhiều điểm giao cắt từ hai phía
3- Đường đèo dốc, vòng liên tục.
4- Tất cả các ý nêu trên.

Downloaded by Quang Minh Nguy?n (quangminhys2212@gmail.com)

Câu hỏi 83:

Khi gặp xe buýt đang đang dừng đón, trả khách, người điều khiển xe mô tô phải xử lý như thế nào dưới đây để đảm bảo an toàn giao thông?

1- Tăng tốc độ để nhanh chóng vượt qua bến đỗ.

2- Giảm tốc độ đến mức an toàn có thể và quan sát người qua đường và từ từ vượt qua xe buýt.

3- Yêu cầu phải dừng lại phía sau xe buýt chờ xe rời bến mới đi tiếp.

Câu hỏi 84:

Khái niệm về văn hóa giao thông được hiểu như thế nào là đúng?

1- Là sự hiểu biết và chấp hành nghiêm chỉnh pháp luật về giao thông; là ý thức trách nhiệm với cộng đồng khi tham gia giao thông.

2- Là ứng xử có văn hóa, có tình yêu thương con người trong các tình huống không may xảy ra khi tham gia giao thông.

3- Cả ý 1 và ý 2.

Câu hỏi 85:

Trong các hành vi dưới đây, người lái xe mô tô có văn hóa giao thông phải ứng xử như thế nào?

1- Điều khiển xe đi bên phải theo chiều đi của mình; đi đúng phần đường, làn đường quy định; đội mũ bảo hiểm đạt chuẩn, cài quai đúng quy cách.

2- Điều khiển xe đi trên phần đường, làn đường có ít phương tiện tham gia giao thông.

3- Điều khiển xe và đội mũ bảo hiểm ở nơi có biển báo bắt buộc đội mũ bảo hiểm.

Câu hỏi 86:

Trong các hành vi dưới đây, người lái xe ô tô, mô tô có văn hóa giao thông phải ứng xử như thế nào?

1- Điều khiển xe đi bên phải theo chiều đi của mình; đi đúng phần đường, làn đường quy định; dừng, đỗ xe đúng nơi quy định; đã uống rượu, bia thì không lái xe.

2- Điều khiển xe đi trên phần đường, làn đường có ít phương tiện giao thông; dừng xe, đỗ xe ở nơi thuận tiện hoặc theo yêu cầu của hành khách, của người thân.

3- Dừng và đỗ xe ở nơi thuận tiện cho việc chuyên chở hành khách và giao nhận hàng hóa; sử dụng ít rượu, bia thì có thể lái xe.

Downloaded by Quang Minh Nguy?n (quangminhys2212@gmail.com)

Câu hỏi 87:

Khi xảy ra tai nạn giao thông, có người bị thương nghiêm trọng, người lái xe và người có mặt tại hiện trường vụ tai nạn phải thực hiện các công việc gì dưới đây?

1- Thực hiện sơ cứu ban đầu trong trường hợp khẩn cấp; thông báo vụ tai nạn đến cơ quan thi hành pháp luật.
2- Nhanh chóng lái xe gây tai nạn hoặc đi nhờ xe khác ra khỏi hiện trường vụ tai nạn.
3- Cả ý 1 và ý 2.

Câu hỏi 88:

Trên đường đang xảy ra ùn tắc những hành vi nào sau đây là thiếu văn hóa khi tham gia giao thông?

1- Bấm còi liên tục thúc giục các phương tiện phía trước nhường đường.
2- Đi lên vỉa hè, tận dùng mọi khoảng trống để nhanh chóng thoát khỏi nơi ùn tắc.
3- Lấn sang trái đường cố gắng vượt lên xe khác.
4- Tất cả các ý nêu trên.

Câu hỏi 89: **Câu Điểm Liệt**

Khi điều khiển xe mô tô tay ga xuống đường dốc dài, độ dốc cao, người lái xe cần thực hiện các thao tác nào dưới đây để đảm bảo an toàn?

1- Giữ tay ga ở mức độ phù hợp, sử dụng phanh trước và phanh sau để giảm tốc độ.
2- Nhả hết tay ga, tắt động cơ, sử dụng phanh trước và phanh sau để giảm tốc độ.
3- Sử dụng phanh trước để giảm tốc độ kết hợp với tắt chìa khóa điện của xe.

Câu hỏi 90:

Khi quay đầu xe, người lái xe cần phải quan sát và thực hiện các thao tác nào để đảm bảo an toàn giao thông?

1- Quan sát biển báo hiệu để biết nơi được phép quay đầu; quan sát kỹ địa hình nơi chọn để quay đầu; lựa chọn quỹ đạo quay đầu xe cho thích hợp; quay đầu xe với tốc độ thấp; thường xuyên báo tín hiệu để người, các phương tiện xung quanh được biết; nếu quay đầu xe ở nơi nguy hiểm thì đưa đầu xe về phía nguy hiểm đưa đuôi xe về phía an toàn.
2- Quan sát biển báo hiệu để biết nơi được phép quay đầu; quan sát kỹ địa hình nơi chọn để quay đầu; lựa chọn quỹ đạo quay đầu xe; quay đầu xe với tốc độ tối đa; thường xuyên báo tín hiệu để người, các phương tiện xung quanh được biết; nếu quay đầu xe ở nơi nguy hiểm thì đưa đuôi xe về phía nguy hiểm và đầu xe về phía an toàn.

Downloaded by Quang Minh Nguy?n (quangminhys2212@gmail.com)

Câu hỏi 91:

Khi tránh nhau trên đường hẹp, người lái xe cần phải chú ý những điểm nào để đảm bảo an toàn giao thông?

1- Không nên đi cố vào đường hẹp; xe đi ở sườn núi nên dừng lại trước để nhường đường; khi dừng xe nhường đường phải đỗ ngay ngắn.
2- Trong khi tránh nhau không nên đổi số; khi tránh nhau ban đêm, phải tắt đèn pha bật đèn cốt.
3- Khi tránh nhau ban đêm, phải thường xuyên bật đèn pha tắt đèn cốt.
4- Cả ý 1 và ý 2.

Câu hỏi 92

Khi điều khiển xe trên đường vòng người lái xe cần phải làm gì để đảm bảo an toàn?

1- Quan sát cẩn thận các chướng ngại vật và báo hiệu bằng còi, đèn; giảm tốc độ tới mức cần thiết, về số thấp và thực hiện quay vòng với tốc độ phù hợp với bán kính cong của đường vòng.
2- Quan sát cẩn thận các chướng ngại vật và báo hiệu bằng còi, đèn; tăng tốc để nhanh chóng qua đường vòng, đạp ly hợp (côn) và giảm tốc độ sau khi qua đường vòng.

Câu hỏi 93:

Để đạt được hiệu quả phanh cao nhất, người lái xe mô tô phải sử dụng các kỹ năng như thế nào dưới đây?

1- Sử dụng phanh trước.
2- Sử dụng phanh sau.
3- Giảm hết ga; sử dụng đồng thời cả phanh sau và phanh trước.

Câu hỏi 94: **Câu Điểm Liệt**

Khi đang lái xe mô tô và ô tô, nếu có nhu cầu sử dụng điện thoại để nhắn tin hoặc gọi điện, người lái xe phải thực hiện như thế nào trong các tình huống nêu dưới đây?

1- Giảm tốc độ để đảm bảo an toàn với xe phía trước và sử dụng điện thoại để liên lạc.
2- Giảm tốc độ để dừng xe ở nơi cho phép dừng xe sau đó sử dụng điện thoại để liên lạc.
3- Tăng tốc độ để cách xa xe phía sau và sử dụng điện thoại để liên lạc.

Downloaded by Quang Minh Nguy?n (quangminhys2212@gmail.com)

Câu hỏi 95:

Những thói quen nào dưới đây khi điều khiển xe mô tô tay ga tham gia giao thông dễ gây tai nạn nguy hiểm?

1- Sử dụng còi.
2- Phanh đồng thời cả phanh trước và phanh sau.
3- Chỉ sử dụng phanh trước.

Câu hỏi 96:

Khi điều khiển xe mô tô quay đầu người lái xe cần thực hiện như thế nào để đảm bảo an toàn?

1- Bật tín hiệu báo rẽ trước khi quay đầu, từ từ giảm tốc độ đến mức có thể dừng lại.
2- Chỉ quay đầu xe tại những nơi được phép quay đầu.
3- Quan sát an toàn các phương tiện tới từ phía trước, phía sau, hai bên đồng thời nhường đường cho xe từ bên phải và phía trước đi tới.
4- Tất cả các ý nêu trên.

Câu hỏi 97:

Tay ga trên xe mô tô hai bánh có tác dụng gì trong các trường hợp dưới đây?

1- Để điều khiển xe chạy về phía trước.
2- Để điều tiết công suất động cơ qua đó điều khiển tốc độ của xe.
3- Để điều khiển xe chạy lùi.
4- Cả ý 1 và ý 2.

Câu hỏi 98:

Gương chiếu hậu của xe mô tô hai bánh, có tác dụng gì trong các trường hợp dưới đây?

1- Để quan sát an toàn phía bên trái khi chuẩn bị rẽ trái.
2- Để quan sát an toàn phía bên phải khi chuẩn bị rẽ phải.
3- Để quan sát an toàn phía sau cả bên trái và bên phải trước khi chuyển hướng.
4- Để quan sát an toàn phía trước cả bên trái và bên phải trước khi chuyển hướng.

Downloaded by Quang Minh Nguy?n (quangminhys2212@gmail.com)

Câu hỏi 99:

Để đảm bảo an toàn khi tham gia giao thông, người lái xe lái xe mô tô hai bánh cần điều khiển tay ga như thế nào trong các trường hợp dưới đây?

1- Tăng ga thật nhanh, giảm ga từ từ.
2- Tăng ga thật nhanh, giảm ga thật nhanh.
3- Tăng ga từ từ, giảm ga thật nhanh.
4- Tăng ga từ từ, giảm ga từ từ.

Câu hỏi 100:

Kỹ thuật cơ bản để giữ thăng bằng khi điều khiển xe mô tô đi trên đường gồ ghề như thế nào trong các trường hợp dưới đây?

1- Đứng thẳng trên giá gác chân lái sau đó hơi gập đầu gối và khuỷu tay, đi chậm để không nẩy quá mạnh.
2- Ngồi lùi lại phía sau, tăng ga vượt nhanh qua đoạn đường xóc.
3- Ngồi lệch sang bên trái hoặc bên phải để lấy thăng bằng qua đoạn đường gồ ghề.

Downloaded by Quang Minh Nguy?n (quangminhys2212@gmail.com)

1/8/2020

200 CÂU

TÀI LIỆU HỎI VÀ ĐÁP LUẬT GIAO THÔNG ĐƯỜNG BỘ

DÙNG CHO HỌC VIÊN HỌC SÁT HẠCH CẤP GIẤY PHÉP LÁI XE MÔ TÔ HẠNG A1

THẦY TRƯỜNG – Đào Tạo Lái Xe Hạng: A1 – A2 – A3 – B1 – B2 – C.
WEBSITE: https://hoclaixehcm.vn
VPGD: 525C (525/18), Phường 14, Quận 10, Tp.HCM - Điện thoại: 09 32 69 69 11

Downloaded by Quang Minh Nguy?n (quangminhys2212@gmail.com)

Câu hỏi 101:

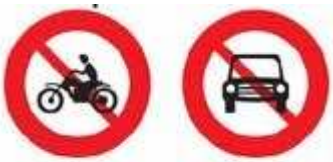

Biển nào dưới đây xe gắn máy được phép đi vào?

Biển 1 Biển 2

1- Biển 1.
2- Biển 2.
3- Cả 2 biển.

Câu hỏi 102:

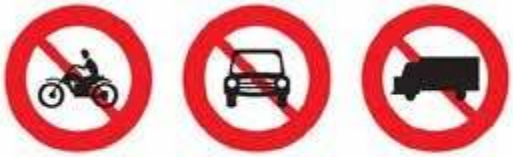

Biển nào báo hiệu cấm xe mô tô hai bánh đi vào?

Biển 1 Biển 2 Biển 3

1- Biển 1.
2- Biển 2.
3- Biển 3.

Câu hỏi 103:

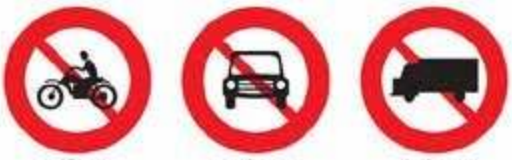

Khi gặp biển nào thì xe mô tô hai bánh được đi vào?

Biển 1 Biển 2 Biển 3

1- Không biển nào.
2- Biển 1 và 2.
3- Biển 2 và 3.
4- Cả 3 biển.

Downloaded by Quang Minh Nguy?n (quangminhys2212@gmail.com)

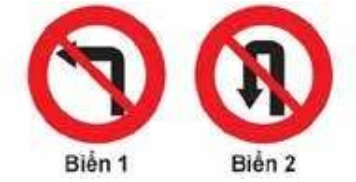

Câu hỏi 104:

Biển nào cấm quay đầu xe?

1- Biển 1.
2- Biển 2.
3- Không biển nào.
4- Cả 2 biển.

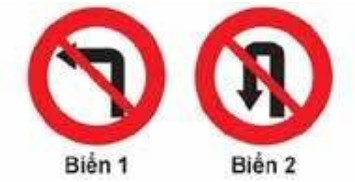

Câu hỏi 105:

Biển nào cấm xe rẽ trái?

1- Biển 1.
2- Biển 2.
3- Cả hai biển.

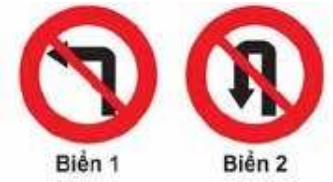

Câu hỏi 106:

Khi gặp biển nào xe được rẽ trái?

1- Biển 1.
2- Biển 2.
3- Không biển nào.

Downloaded by Quang Minh Nguy?n (quangminhys2212@gmail.com)

Câu hỏi 107:

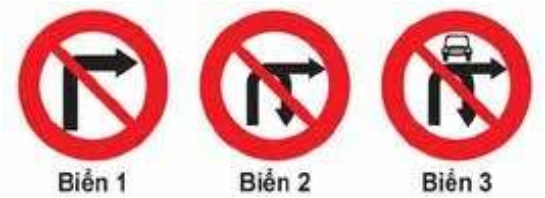

Biển nào cấm các phương tiện giao thông đường bộ rẽ phải?

1- Biển 1 và 2.
2- Biển 1 và 3.
3- Biển 2 và 3.
4- Cả ba biển.

Câu hỏi 108:

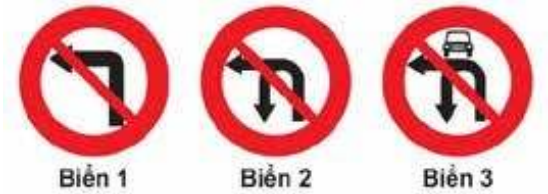

Biển nào cấm các phương tiện giao thông đường bộ rẽ trái?

1- Biển 1 và 2.
2- Biển 1 và 3.
3- Biển 2 và 3.
4- Cả ba biển.

Câu hỏi 109:

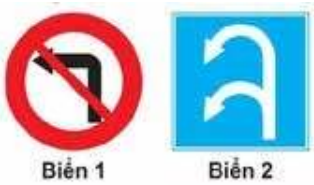

Biển nào cho phép xe rẽ trái?

1- Biển 1.
2- Biển 2.
3- Không biển nào.

Downloaded by Quang Minh Nguy?n (quangminhys2212@gmail.com)

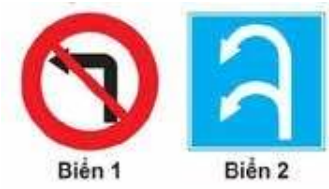

Câu hỏi 110:

Biển nào xe quay đầu không bị cấm?

1- Biển 1.
2- Biển 2.
3- Cả hai biển.

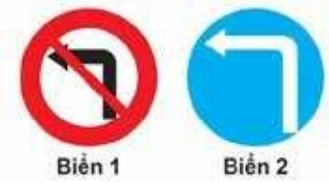

Câu hỏi 111:

Biển nào xe được phép quay đầu nhưng không được rẽ trái?

1- Biển 1.
2- Biển 2.
3- Cả hai biển.

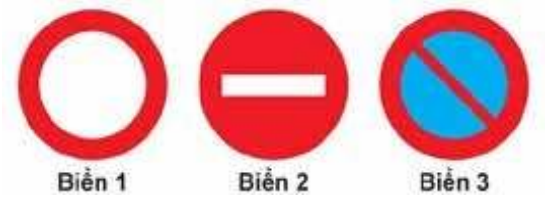

Câu hỏi 112:

Biển nào là biển "Cấm đi ngược chiều"?

1- Biển 1.
2- Biển 2.
3- Cả ba biển.

Downloaded by Quang Minh Nguy?n (quangminhys2212@gmail.com)

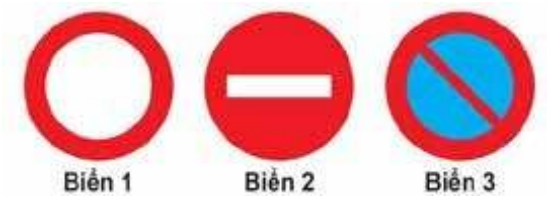

Câu hỏi 113:

Biển nào dưới đây các phương tiện không được phép đi vào?

1- Biển 1.
2- Biển 2.
3- Biển 1 và 2.

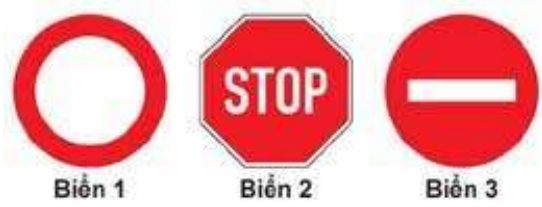

Câu hỏi 114:

Khi gặp biển nào xe ưu tiên theo luật định vẫn phải dừng lại?

1- Biển 1.
2- Biển 2.
3- Cả ba biển.

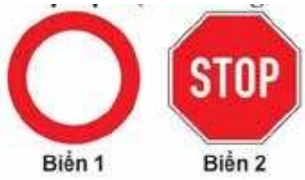

Câu hỏi 115:

Biển nào cấm tất cả các loại xe cơ giới và thô sơ đi lại trên đường, trừ xe ưu tiên theo luật định (nếu đường vẫn cho xe chạy được)?

1- Biển 1.
2- Biển 2.
3- Cả hai biển.

Downloaded by Quang Minh Nguy?n (quangminhys2212@gmail.com)

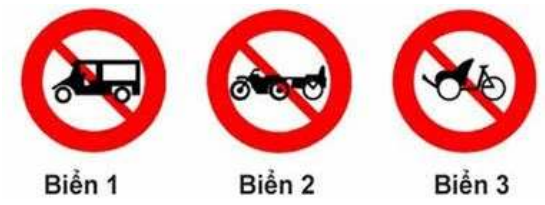

Câu hỏi 116:

Gặp biển nào xe xích lô được phép đi vào?

1- Biển 1.
2- Biển 2.
3- Biển 3.
4- Biển 1 và biển 2.

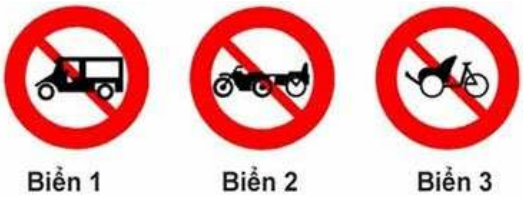

Câu hỏi 117:

Gặp biển nào xe lam, xe xích lô máy được phép đi vào?

1- Biển 1.
2- Biển 2.
3- Biển 3.

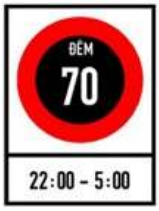

Câu hỏi 118:

Biển báo này có ý nghĩa như thế nào?

1- Tốc độ tối đa cho phép về ban đêm cho các phương tiện là 70 km/h.
2- Tốc độ tối thiểu cho phép về ban đêm cho các phương tiện là 70 km/h.

Downloaded by Quang Minh Nguy?n (quangminhys2212@gmail.com)

Câu hỏi 119:

Chiều dài đoạn đường 500 m từ nơi đặt biển này, người lái xe có được phép bấm còi không?

1- Được phép.
2- Không được phép.

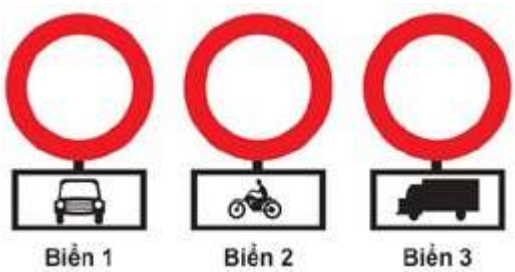

Câu hỏi 120:

Biển nào xe mô tô hai bánh được đi vào?

1- Biển 1 và 2.
2- Biển 1 và 3.
3- Biển 2 và 3.

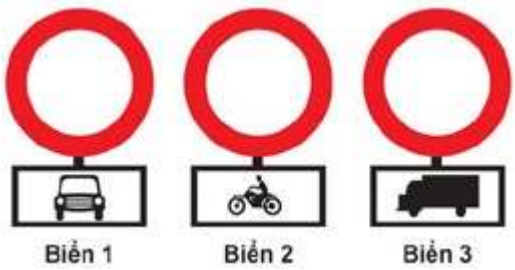

Câu hỏi 121:

Biển nào xe mô tô hai bánh không được đi vào?

1- Biển 1.
2- Biển 2.
3- Biển 3.

Downloaded by Quang Minh Nguy?n (quangminhys2212@gmail.com)

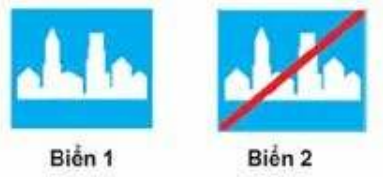

Câu hỏi 122:

Biển báo nào báo hiệu bắt đầu đoạn đường vào phạm vi khu dân cư, các phương tiện tham gia giao thông phải tuân theo các quy định đi đường được áp dụng ở khu đông dân cư?

1- Biển 1.
2- Biển 2.

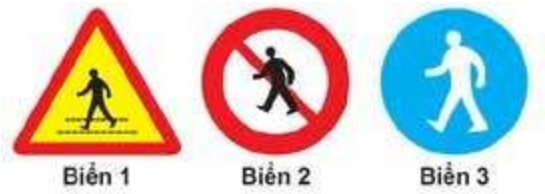

Câu hỏi 123:

Gặp biển nào người lái xe phải nhường đường cho người đi bộ?

1- Biển 1.
2- Biển 2.
3- Biển 3.
4- Biển 1 và 3.

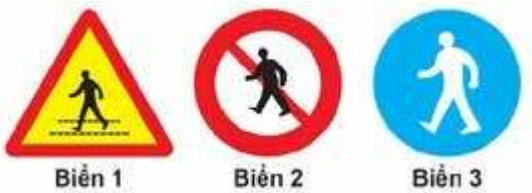

Câu hỏi 124:

Biển nào chỉ đường dành cho người đi bộ, các loại xe không được đi vào khi gặp biển này?

1- Biển 1.
2- Biển 1 và 3.
3- Biển 3.
4- Cả ba biển.

Downloaded by Quang Minh Nguy?n (quangminhys2212@gmail.com)

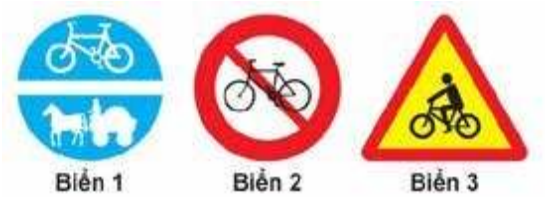

Câu hỏi 125:

Biển nào báo hiệu "Đường dành cho xe thô sơ"?

1- Biển 1.
2- Biển 2.
3- Biển 3.

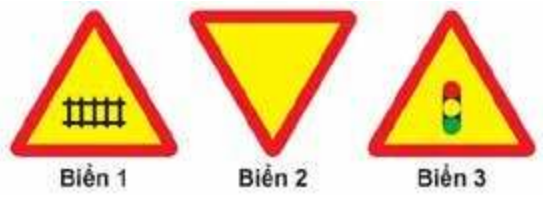

Câu hỏi 126:

Biển nào báo hiệu sắp đến chỗ giao nhau nguy hiểm?

1- Biển 1.
2- Biển 1 và 2.
3- Biển 2 và 3.
4- Cả ba biển.

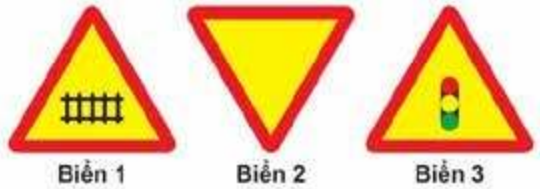

Câu hỏi 127:

Biển nào báo hiệu "Giao nhau với đường sắt có rào chắn"?

1- Biển 1.
2- Biển 2 và 3.
3- Biển 3.

Downloaded by Quang Minh Nguy?n (quangminhys2212@gmail.com)

Câu hỏi 128:

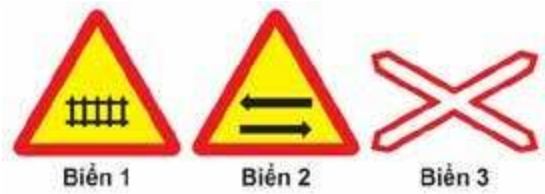

Biển nào báo hiệu nguy hiểm giao nhau với đường sắt?

1- Biển 1 và 2.
2- Biển 1 và 3.
3- Biển 2 và 3.
4- Cả ba biển.

Câu hỏi 129:

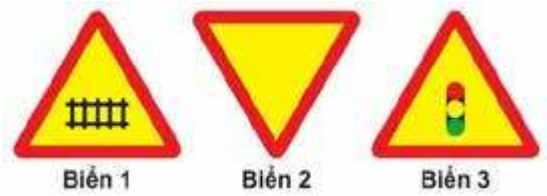

Biển nào báo hiệu "Giao nhau có tín hiệu đèn"?

1- Biển 1.
2- Biển 2.
3- Biển 3.
4- Cả ba biển.

Câu hỏi 130:

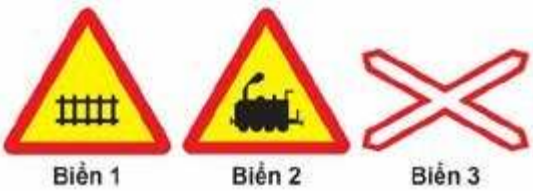

Biển nào báo hiệu Đường sắt giao nhau với đường bộ không có rào chắn?

1- Biển 1 và 2.
2- Biển 1 và 3.
3- Biển 2 và 3.
4- Cả ba biển.

Downloaded by Quang Minh Nguy?n (quangminhys2212@gmail.com)

Câu hỏi 131:

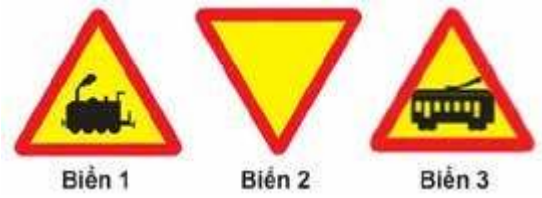

Biển nào báo hiệu sắp đến chỗ giao nhau giữa đường bộ và đường sắt?

1- Biển 1.
2- Biển 2.
3- Biển 3.
4- Biển 1 và 3.

Câu hỏi 132:

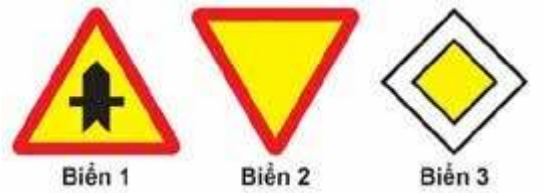

Biển nào báo hiệu, chỉ dẫn xe đi trên đường này được quyền ưu tiên qua nơi giao nhau?

1- Biển 1 và 2.
2- Biển 1 và 3.
3- Biển 2 và 3.
4- Cả ba biển.

Downloaded by Quang Minh Nguy?n (quangminhys2212@gmail.com)

Câu hỏi 133:

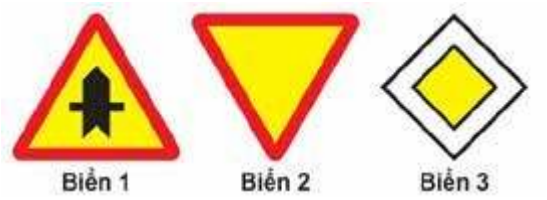

Biển nào báo hiệu "Giao nhau với đường không ưu tiên"?

1- Biển 1.
2- Biển 2.
3- Biển 3.
4- Biển 2 và 3.

Câu hỏi 134:

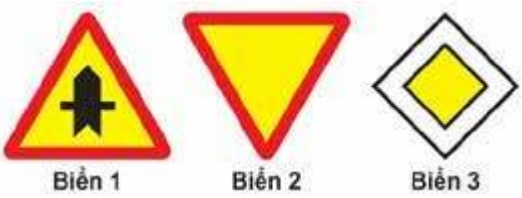

Biển nào báo hiệu "Giao nhau với đường ưu tiên"?

1- Biển 1 và 3.
2- Biển 2.
3- Biển 3.

Câu hỏi 135:

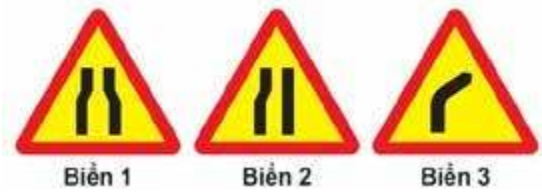

Biển nào báo hiệu "Đường bị thu hẹp"?

1- Biển 1 và 2.
2- Biển 1 và 3.
3- Biển 2 và 3.

Downloaded by Quang Minh Nguy?n (quangminhys2212@gmail.com)

4- Cả ba biển.

Câu hỏi 136:

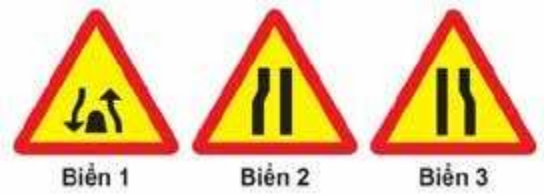

Khi gặp biển nào, người lái xe phải giảm tốc độ, chú ý xe đi ngược chiều, xe đi ở phía đường bị hẹp phải nhường đường cho xe đi ngược chiều?

1- Biển 1.
2- Biển 1 và 3.
3- Biển 2 và 3.
4- Cả ba biển.

Câu hỏi 137:

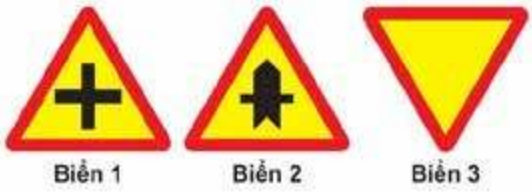

Biển nào báo hiệu "Đường giao nhau" của các tuyến đường cùng cấp?

1- Biển 1.
2- Biển 2.
3- Biển 3.

Câu hỏi 138:

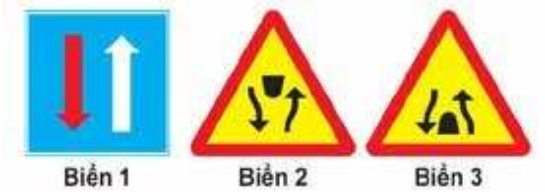

Biển nào báo hiệu "Đường đôi"?

1- Biển 1.
2- Biển 2.
3- Biển 3.

Downloaded by Quang Minh Nguy?n (quangminhys2212@gmail.com)

Câu hỏi 139:

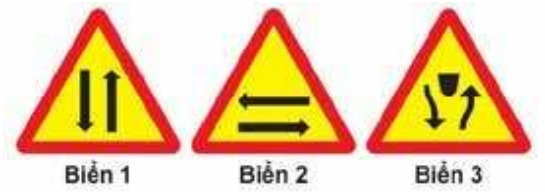

Biển nào báo hiệu "Đường đôi"?

1- Biển 1.
2- Biển 2.
3- Biển 3.

Câu hỏi 140:

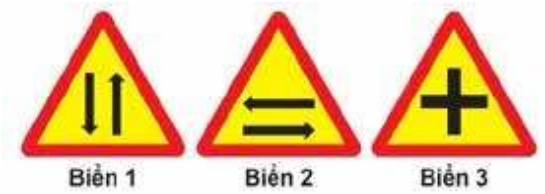

Biển nào báo hiệu "Giao nhau với đường hai chiều"?

1- Biển 1.
2- Biển 2.
3- Biển 3.

Câu hỏi 141:

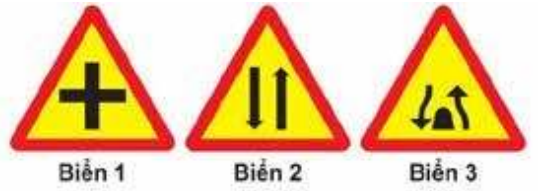

Biển nào báo hiệu "Đường hai chiều"?

1- Biển 1.
2- Biển 2.
3- Biển 3.

Downloaded by Quang Minh Nguy?n (quangminhys2212@gmail.com)

Câu hỏi 142:

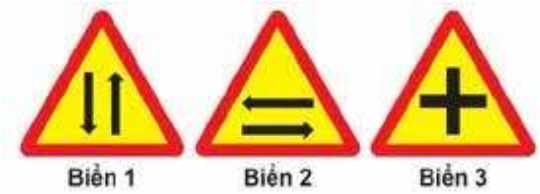

Biển nào báo hiệu "Giao nhau với đường hai chiều"?

1- Biển 1.
2- Biển 2.
3- Biển 3.

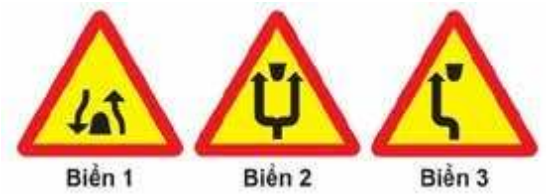

Câu hỏi 143:

Biển nào báo hiệu "Chú ý chướng ngại vật"?

1- Biển 1.

2- Biển 2 và 3.

3- Cả ba biển.

Câu hỏi 144:

Gặp biển nào người tham gia giao thông phải đi chậm và thận trọng đề phòng khả năng xuất hiện và di chuyển bất ngờ của trẻ em trên mặt đường?

1. Biển 1.
2. Biển 2.

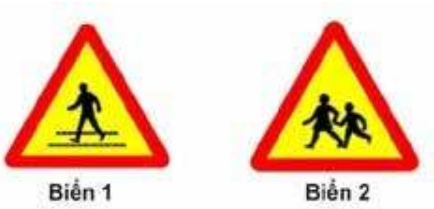

Downloaded by Quang Minh Nguy?n (quangminhys2212@gmail.com)

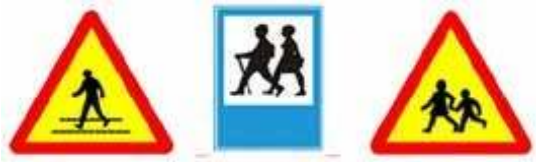

Câu hỏi 145:

Biển nào chỉ dẫn nơi bắt đầu đoạn đường dành cho người đi bộ?

Biển 1 Biển 2 Biển 3

1. Biển 1.
2. Biển 2.
3. Biển 3.

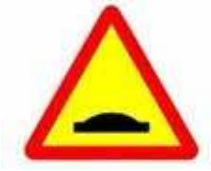

Câu hỏi 146:

Biển báo này có ý nghĩa gì?

1. Báo hiệu đường có ổ gà, lồi lõm.
2. Báo hiệu đường có gồ giảm tốc phía trước.

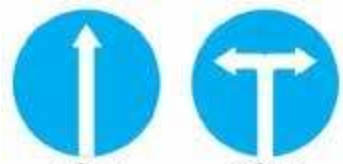

Câu hỏi 147:

Biển nào (đặt trước ngã ba, ngã tư) cho phép xe được rẽ sang hướng khác?

Biển 1 Biển 2

1- Biển 1.
2- Biển 2.
3- Không biển nào.

Downloaded by Quang Minh Nguy?n (quangminhys2212@gmail.com)

Câu hỏi 148:

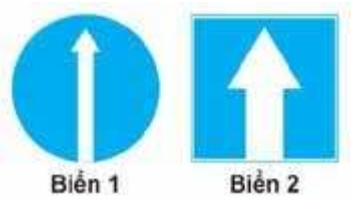

Biển nào báo hiệu "Hướng đi thẳng phải theo"?

1- Biển 1.
2- Biển 2.

Câu hỏi 149:

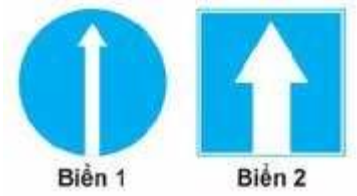

Biển nào báo hiệu "Đường một chiều"?

1- Biển 1.
2- Biển 2.
3- Cả hai biển.

Câu hỏi 150:

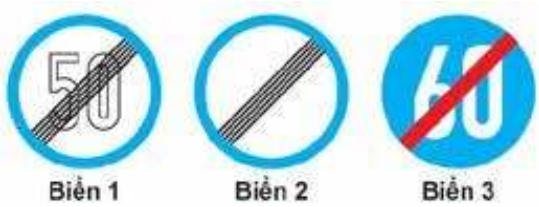

Trong các biển dưới đây biển nào là biển "Hết tốc độ tối đa cho phép"?

1- Biển 1.
2- Biển 2.
3- Biển 3.

Downloaded by Quang Minh Nguy?n (quangminhys2212@gmail.com)

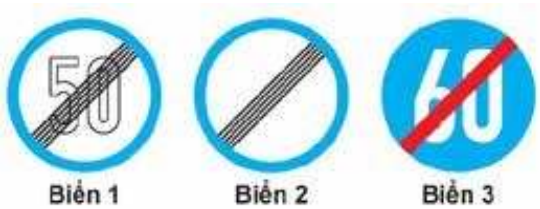

Câu hỏi 151:

Hiệu lực của biển "Tốc độ tối đa cho phép" hết tác dụng khi gặp biển nào dưới đây?

1- Biển 1.
2- Biển 2.
3- Biển 3.
4- Biển 1 và 2

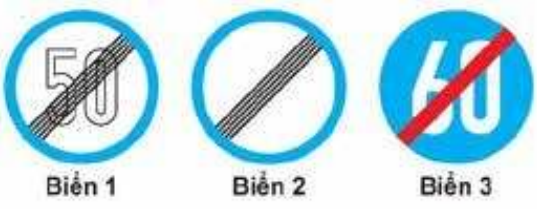

Câu hỏi 152:

Trong các biển dưới đây biển nào là biển "Hết hạn chế tốc độ tối thiểu" ?

1- Biển 1.
2- Biển 2.
3- Biển 3.
4- Cả ba biển.

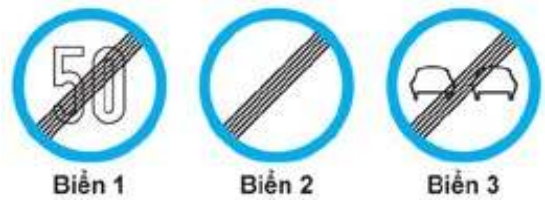

Câu hỏi 153:

Biển nào dưới đây báo hiệu hết cấm vượt?

1- Biển 1.
2- Biển 2.
3- Biển 3.
4- Biển 2 và 3.

Downloaded by Quang Minh Nguy?n (quangminhys2212@gmail.com)

Câu hỏi 154:

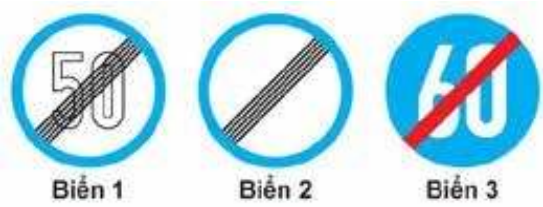

Trong các biển dưới đây biển nào là biển "Hết mọi lệnh cấm"?

1- Biển 1.
2- Biển 2.
3- Biển 3.
4- Cả ba biển.

Câu hỏi 155:

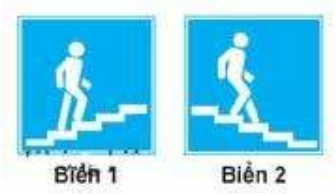

Biển nào chỉ dẫn cho người đi bộ sử dụng cầu vượt qua đường?

1- Biển 1.
2- Biển 2.
3- Cả hai biển.
4- Không biển nào.

Câu hỏi 156:

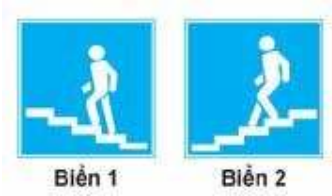

Biển nào chỉ dẫn cho người đi bộ sử dụng hầm chui qua đường?

1- Biển 1.
2- Biển 2.

Downloaded by Quang Minh Nguy?n (quangminhys2212@gmail.com)

3- Cả hai biển.
4- Không biển nào.

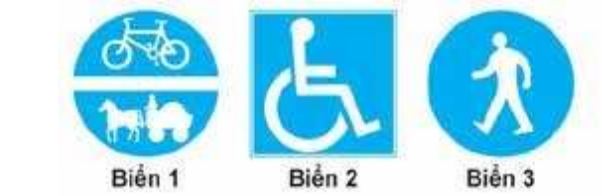

Câu hỏi 157:

Biển nào báo hiệu "Nơi đỗ xe dành cho người tàn tật"?

1- Biển 1.
2- Biển 2.
3- Biển 3.

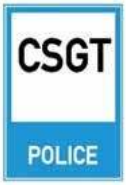

Câu hỏi 158:

Gặp biển báo này, người tham gia giao thông phải xử lý như thế nào?

1- Dừng xe tại khu vực có trạm Cảnh sát giao thông.
2- Tiếp tục lưu thông với tốc độ bình thường.
3- Phải giảm tốc độ đến mức an toàn và không được vượt khi đi qua khu vực này.

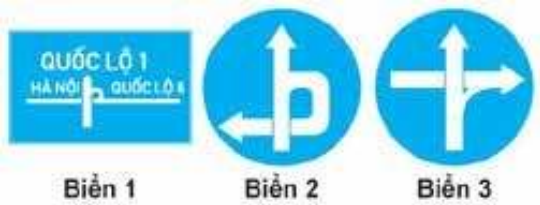

Câu hỏi 159:

Biển số 1 có ý nghĩa gì?

1- Đi thẳng hoặc rẽ trái trên cầu vượt.
2- Đi thẳng hoặc rẽ phải trên cầu vượt.
3- Báo hiệu cầu vượt liên thông.

Downloaded by Quang Minh Nguy?n (quangminhys2212@gmail.com)

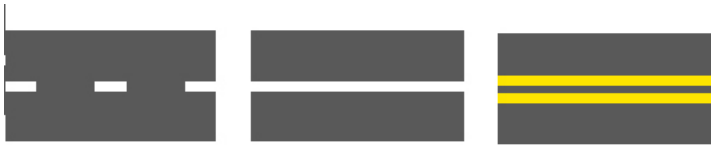

Câu hỏi 160:

Vạch kẻ đường nào dưới đây là vạch phân chia các làn xe cùng chiều?

Vạch 1 Vạch 2 Vạch 3

1- Vạch 1.
2- Vạch 2.
3- Vạch 3.
4- Vạch 1 và 2.

Câu hỏi 161:

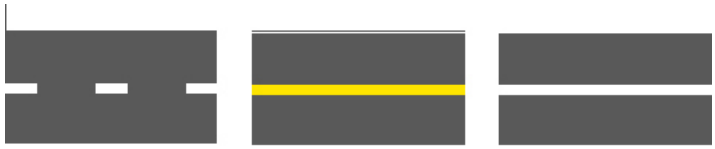

Vạch kẻ đường nào dưới đây là vạch phân chia hai chiều xe chạy (vạch tim đường), xe không được lấn làn, không được đè lên vạch?

Vạch 1 Vạch 2 Vạch 3

1- Vạch 1.
2- Vạch 2.
3- Vạch 3.
4- Cả 3 vạch.

Downloaded by Quang Minh Nguy?n (quangminhys2212@gmail.com)

Câu hỏi 162:

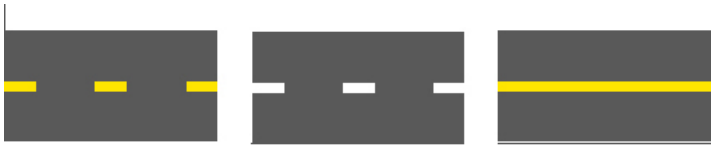

Vạch 1 Vạch 2 Vạch 3

Vạch kẻ đường nào dưới đây là vạch phân chia hai chiều xe chạy (vạch tim đường)?

1- Vạch 1.
2- Vạch 2.
3- Vạch 3.
4- Vạch 1 và 3.

Câu hỏi 163:

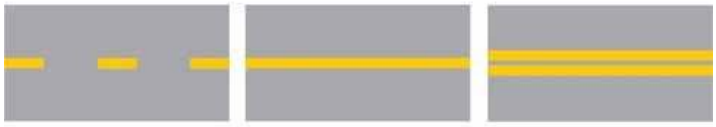

Các vạch dưới đây có tác dụng gì?

Vạch 1 Vạch 2 Vạch 3

1- Phân chia hai chiều xe chạy ngược chiều nhau.
2- Phân chia các làn xe chạy cùng chiều nhau.

Câu hỏi 164:

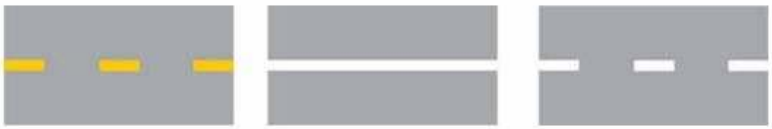

Khi gặp vạch kẻ đường nào các xe được phép đè vạch?

Vạch 1 Vạch 2 Vạch 3

1- Vạch 1.
2- Vạch 2.
3- Vạch 3.
4- Vạch 1 và vạch 3.

Downloaded by Quang Minh Nguy?n (quangminhys2212@gmail.com)

Câu hỏi 165:

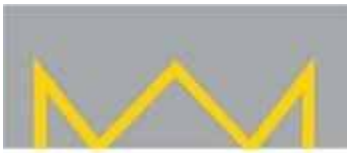

Vạch dưới đây có ý nghĩa gì?

1- Vị trí dừng xe của các phương tiện vận tải hành khách công cộng.
2- Báo cho người điều khiển được dừng phương tiện trong phạm vi phần mặt đường có bố trí vạch để tránh ùn tắc giao thông.
3- Dùng để xác định vị trí giữa các phương tiện trên đường.

Downloaded by Quang Minh Nguy?n (quangminhys2212@gmail.com)

1/8/2020

200 CÂU

TÀI LIỆU HỎI VÀ ĐÁP LUẬT GIAO THÔNG ĐƯỜNG BỘ

DÙNG CHO HỌC VIÊN HỌC SÁT HẠCH CẤP GIẤY PHÉP LÁI XE MÔ TÔ HẠNG A1

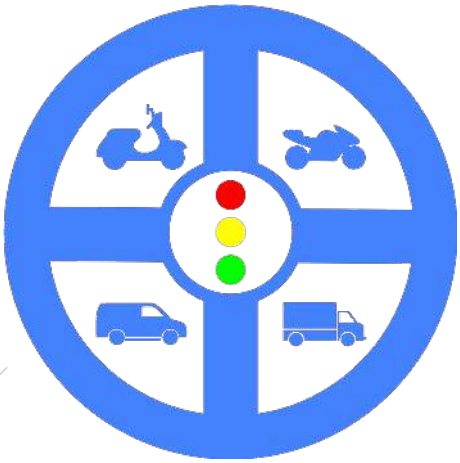

THẦY TRƯỜNG – Đào Tạo Lái Xe Hạng: A1 – A2 – A3 – B1 – B2 – C.
WEBSITE: https://hoclaixehcm.vn
VPGD: 525C (525/18), Phường 14, Quận 10, Tp.HCM - Điện thoại: 09 32 69 69 11

Downloaded by Quang Minh Nguy?n (quangminhys2212@gmail.com)

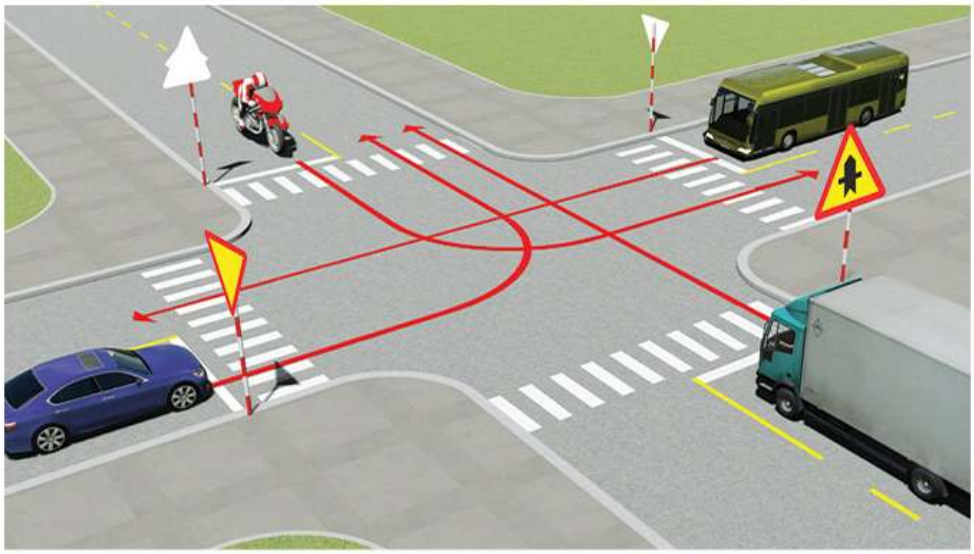

Câu hỏi 166:

Thứ tự các xe đi như thế nào là đúng quy tắc giao thông?

1- Xe tải, xe khách, xe con, mô tô.

2- Xe tải, mô tô, xe khách, xe con.

3- Xe khách, xe tải, xe con, mô tô.

4- Mô tô, xe khách, xe tải, xe con.

Downloaded by Quang Minh Nguy?n (quangminhys2212@gmail.com)

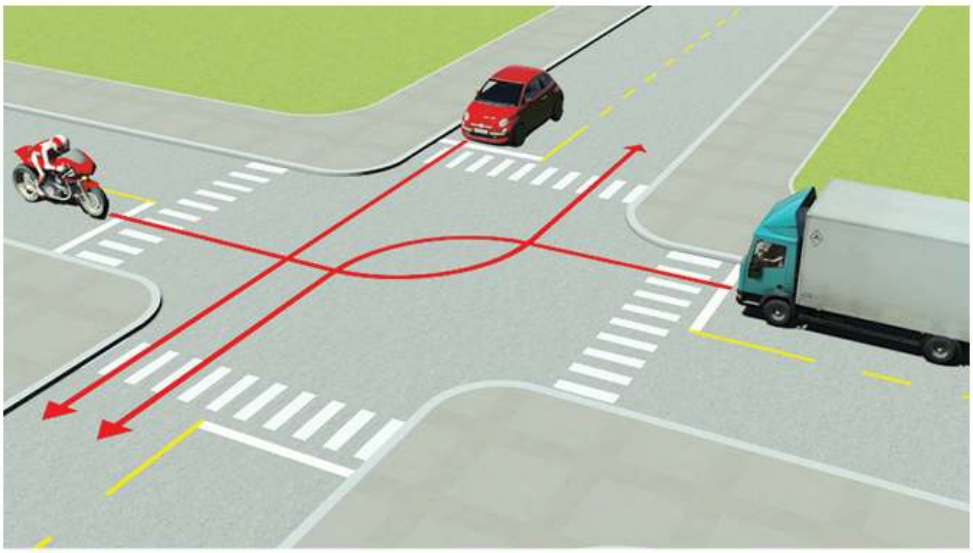

Câu hỏi 167:

Thứ tự các xe đi như thế nào là đúng quy tắc giao thông?

1- Xe tải, xe con, mô tô.

2- Xe con, xe tải, mô tô.

3- Mô tô, xe con, xe tải.

4- Xe con, mô tô, xe tải.

Downloaded by Quang Minh Nguy?n (quangminhys2212@gmail.com)

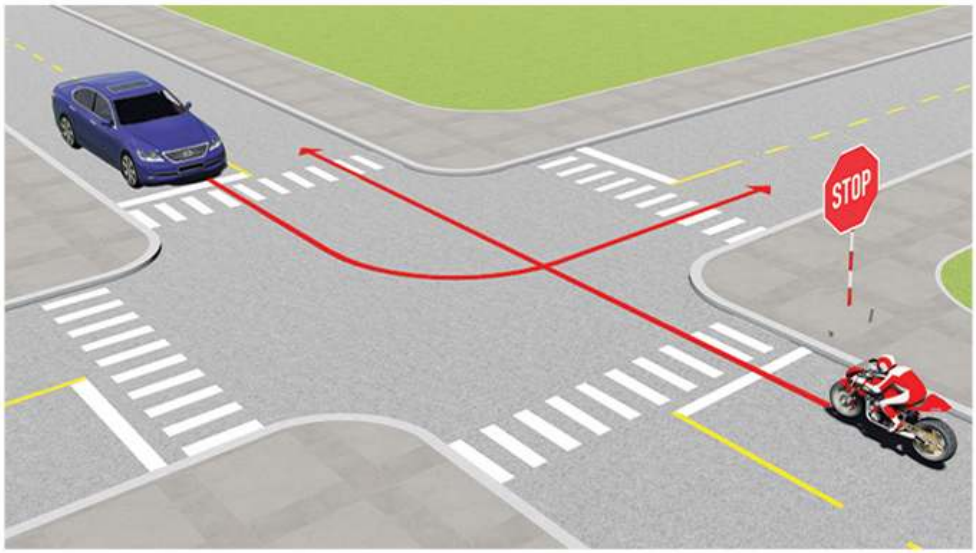

Câu hỏi 168:

Trường hợp này xe nào được quyền đi trước?

1- Mô tô.

2- Xe con.

Downloaded by Quang Minh Nguy?n (quangminhys2212@gmail.com)

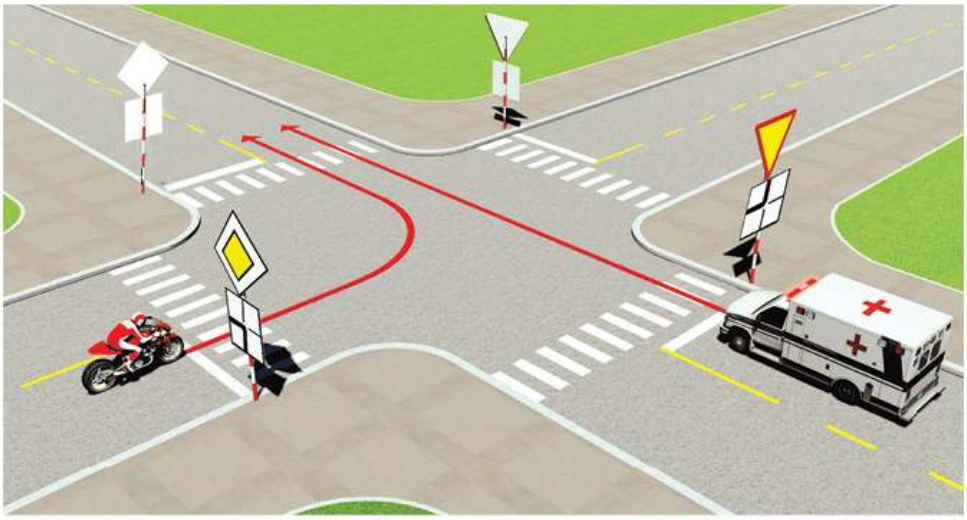

Câu hỏi 169:

Xe nào được quyền đi trước trong trường hợp này?

1- Mô tô.

2- Xe cứu thương.

Downloaded by Quang Minh Nguy?n (quangminhys2212@gmail.com)

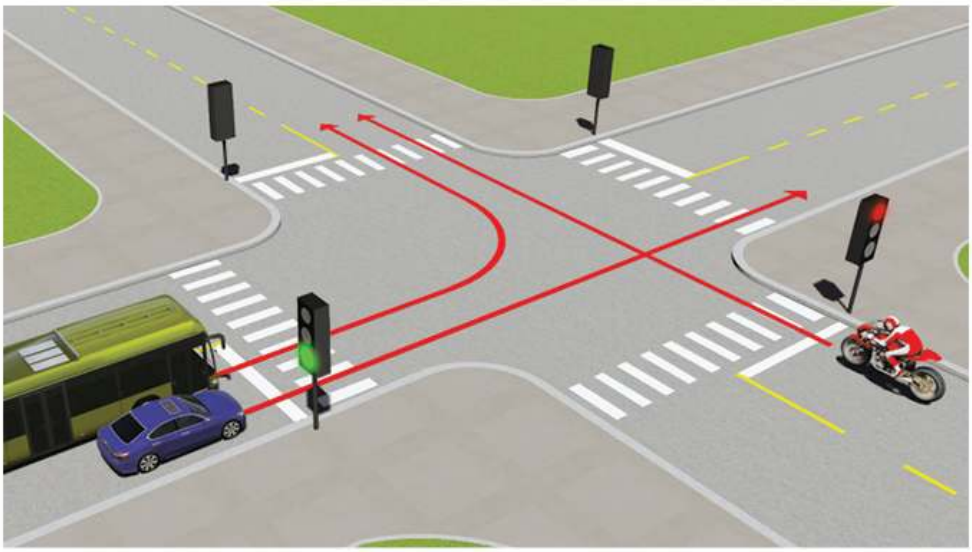

Câu hỏi 170:

Theo tín hiệu đèn, xe nào được phép đi?

1- Xe con và xe khách.

2- Mô tô.

Downloaded by Quang Minh Nguy?n (quangminhys2212@gmail.com)

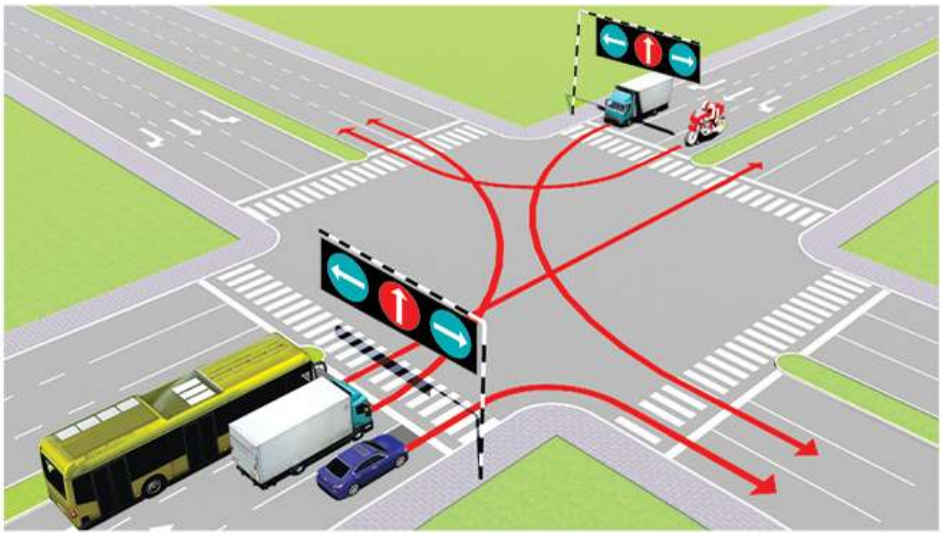

Câu hỏi 171:

Các xe đi theo hướng mũi tên, xe nào vi phạm quy tắc giao thông?

1- Xe khách, xe tải, mô tô.

2- Xe tải, xe con, mô tô.

3- Xe khách, xe con, mô tô.

Downloaded by Quang Minh Nguy?n (quangminhys2212@gmail.com)

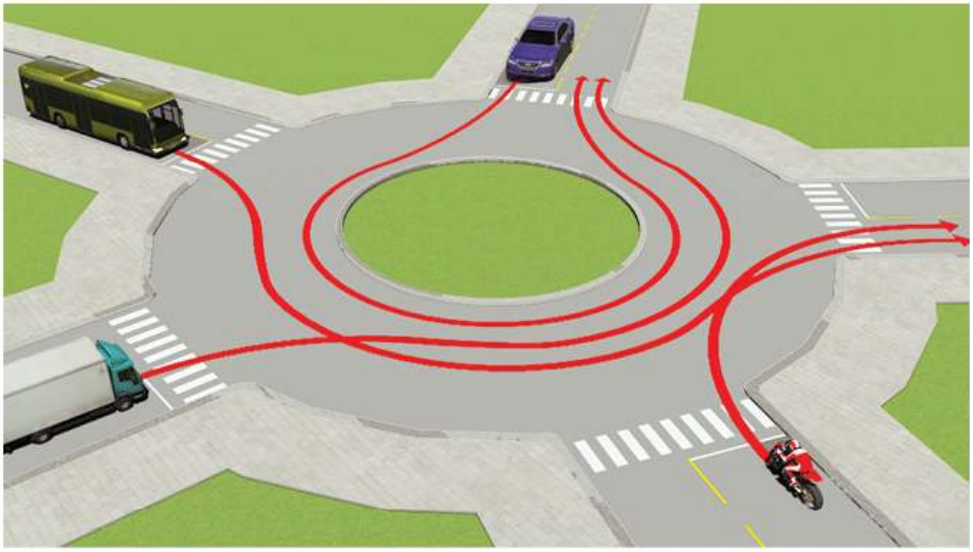

Câu hỏi 172:

Thứ tự các xe đi như thế nào là đúng quy tắc giao thông?

1- Xe khách, xe tải, mô tô, xe con.

2- Xe con, xe khách, xe tải, mô tô.

3- Mô tô, xe tải, xe khách, xe con.

4- Mô tô, xe tải, xe con, xe khách.

Downloaded by Quang Minh Nguy?n (quangminhys2212@gmail.com)

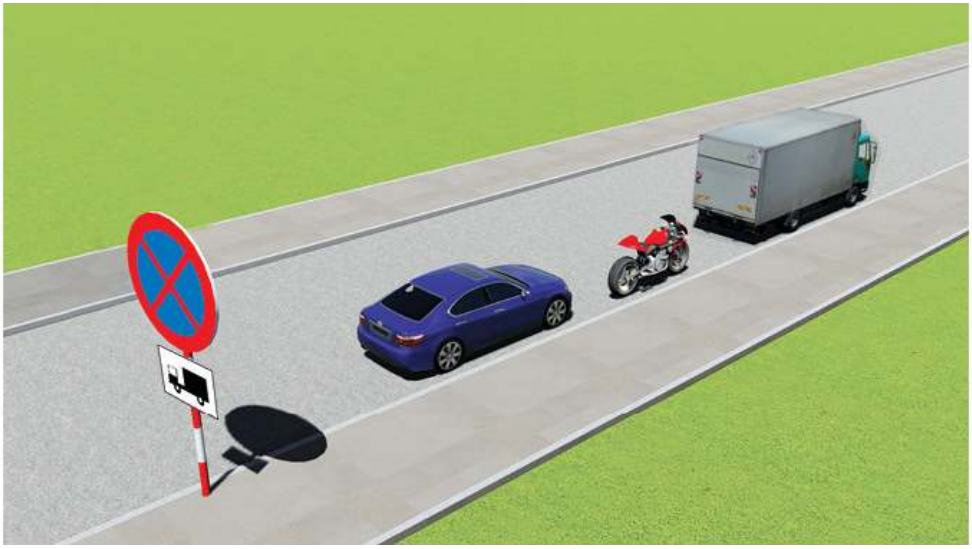

Câu hỏi 173:

Trong trường hợp này xe nào đỗ vi phạm quy tắc giao thông?

1- Xe tải.

2- Xe con và mô tô.

3- Cả ba xe.

4- Xe con và xe tải.

Downloaded by Quang Minh Nguy?n (quangminhys2212@gmail.com)

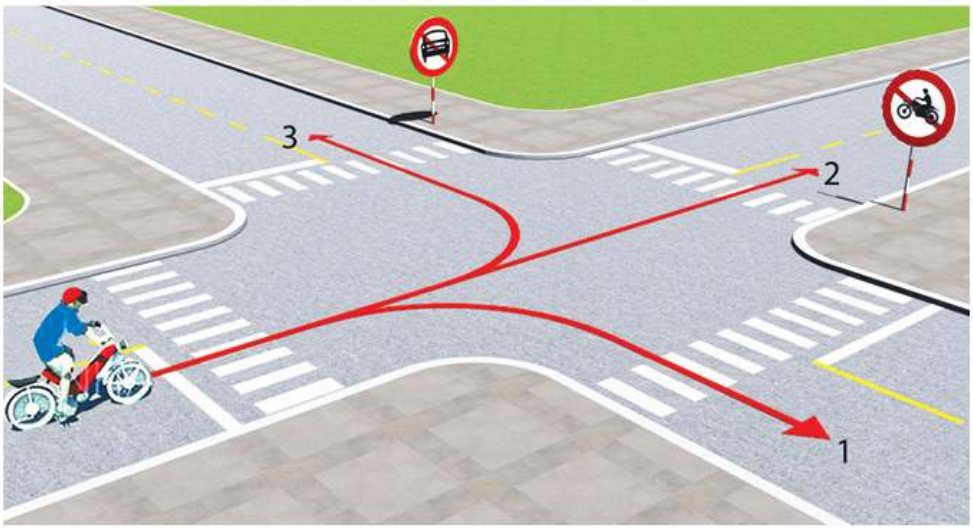

Câu hỏi 174:

Theo hướng mũi tên, những hướng nào xe gắn máy đi được?

1- Cả ba hướng.

2- Chỉ hướng 1 và 3.

3- Chỉ hướng 1.

Downloaded by Quang Minh Nguy?n (quangminhys2212@gmail.com)

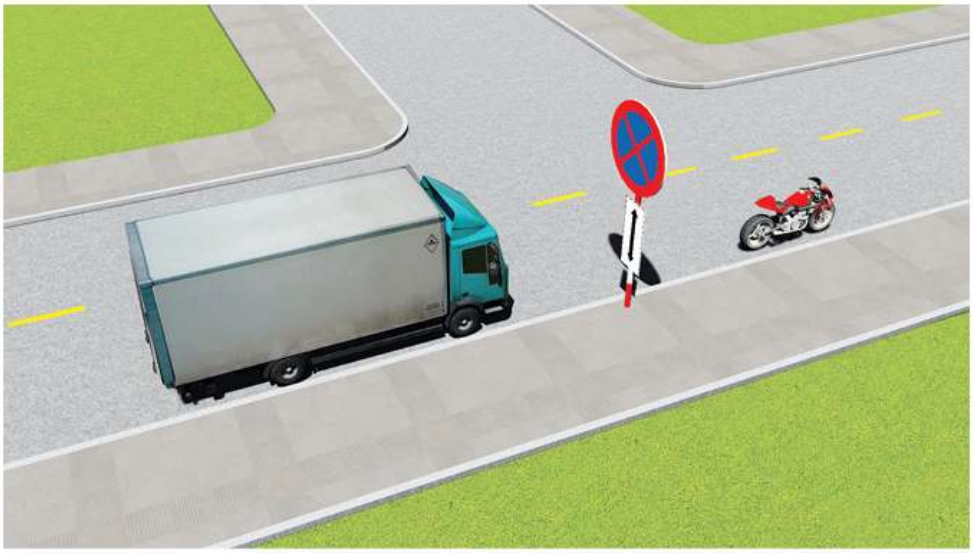

Câu hỏi 175:

Xe nào đỗ vi phạm quy tắc giao thông?

1- Cả hai xe.

2- Không xe nào vi phạm.

3- Chỉ xe mô tô vi phạm.

4- Chỉ xe tải vi phạm.

Downloaded by Quang Minh Nguy?n (quangminhys2212@gmail.com)

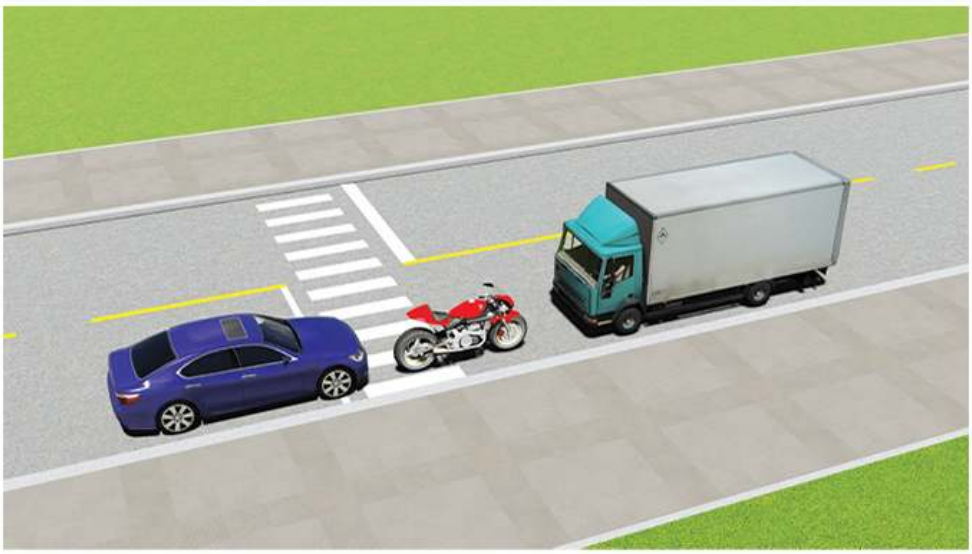

Câu hỏi 176:

Xe nào đỗ vi phạm quy tắc giao thông?

1- Chỉ mô tô.

2- Chỉ xe tải.

3- Cả ba xe.

4- Chỉ mô tô và xe tải.

Downloaded by Quang Minh Nguy?n (quangminhys2212@gmail.com)

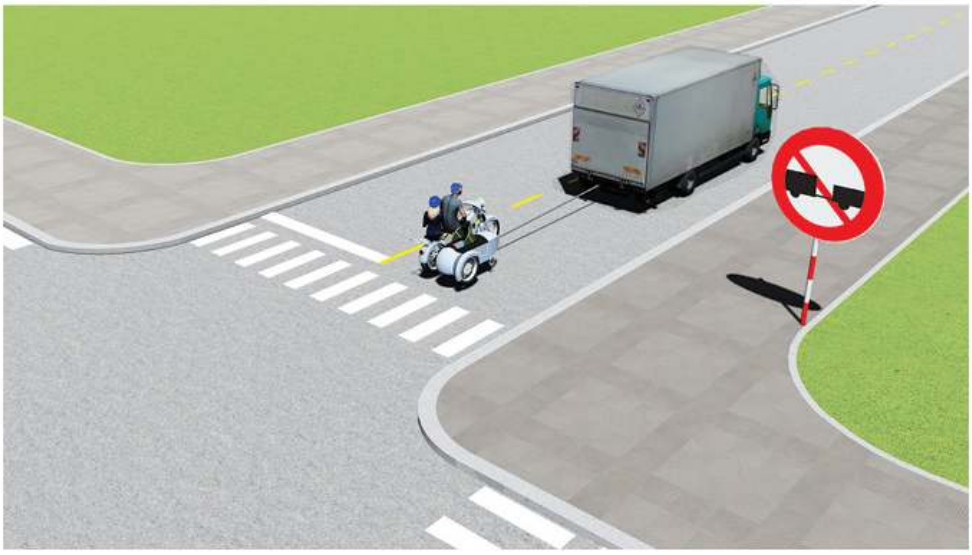

Câu hỏi 177:

Xe tải kéo mô tô ba bánh như hình này có đúng quy tắc giao thông không?

1- Đúng.

2- Không đúng.

Downloaded by Quang Minh Nguy?n (quangminhys2212@gmail.com)

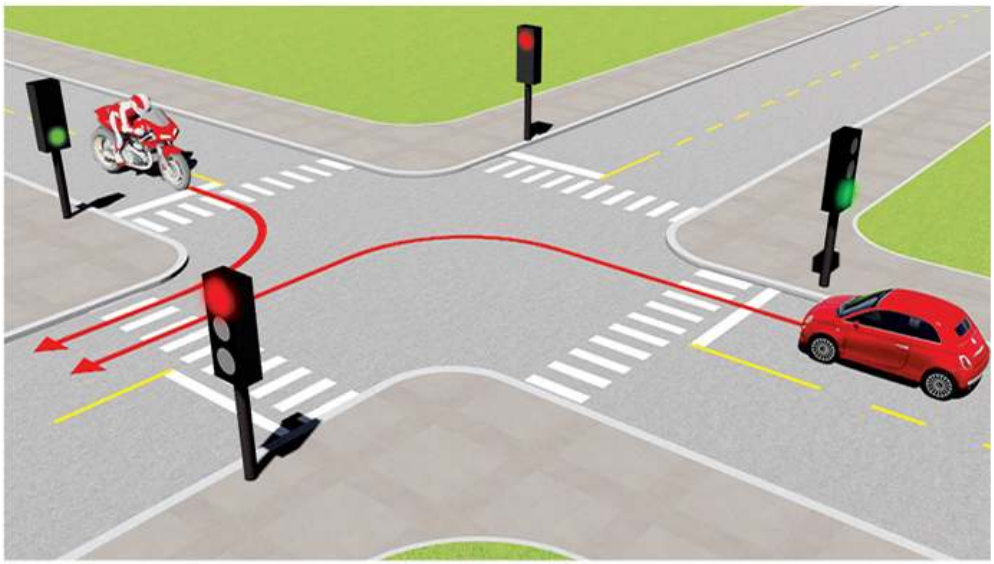

Câu hỏi 178:

Xe nào được quyền đi trước trong trường hợp này?

1- Xe con.

2- Xe mô tô.

Downloaded by Quang Minh Nguy?n (quangminhys2212@gmail.com)

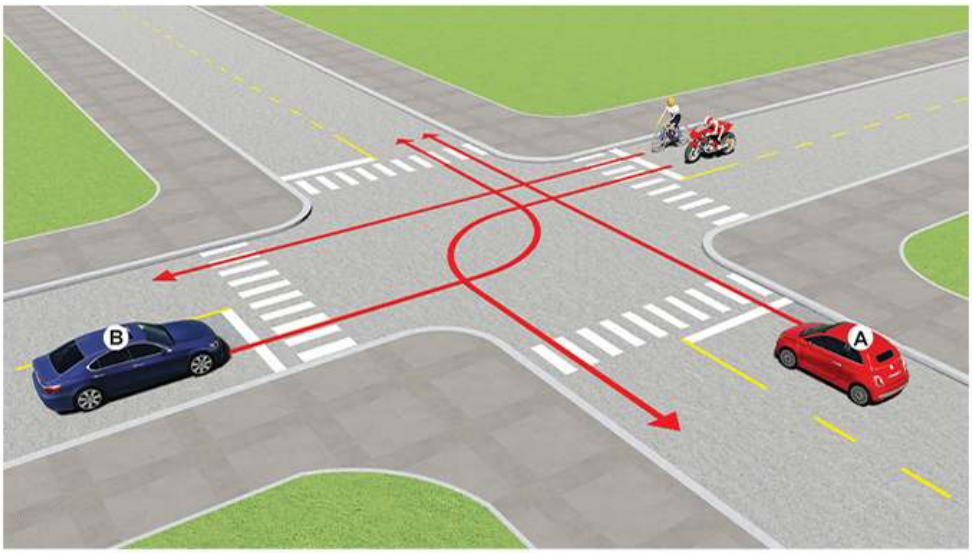

Câu hỏi 179:

Thứ tự các xe đi như thế nào là đúng quy tắc giao thông?

1- Xe con (A), mô tô, xe con (B), xe đạp.

2- Xe con (B), xe đạp, mô tô, xe con (A).

3- Xe con (A), xe con (B), mô tô + xe đạp.

4- Mô tô + xe đạp, xe con (A), xe con (B).

Downloaded by Quang Minh Nguy?n (quangminhys2212@gmail.com)

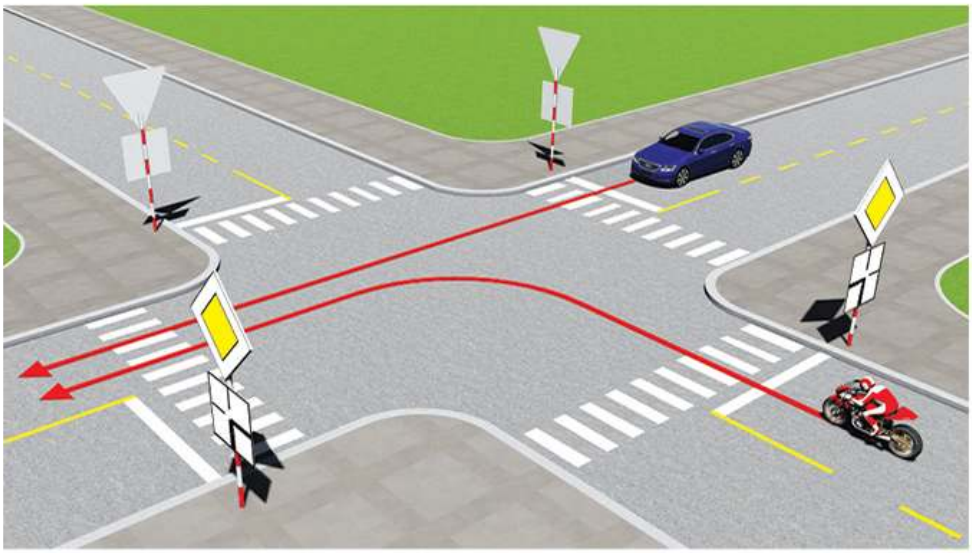

Câu hỏi 180:

Xe nào được quyền đi trước trong trường hợp này?

1- Mô tô.

2- Xe con.

Downloaded by Quang Minh Nguy?n (quangminhys2212@gmail.com)

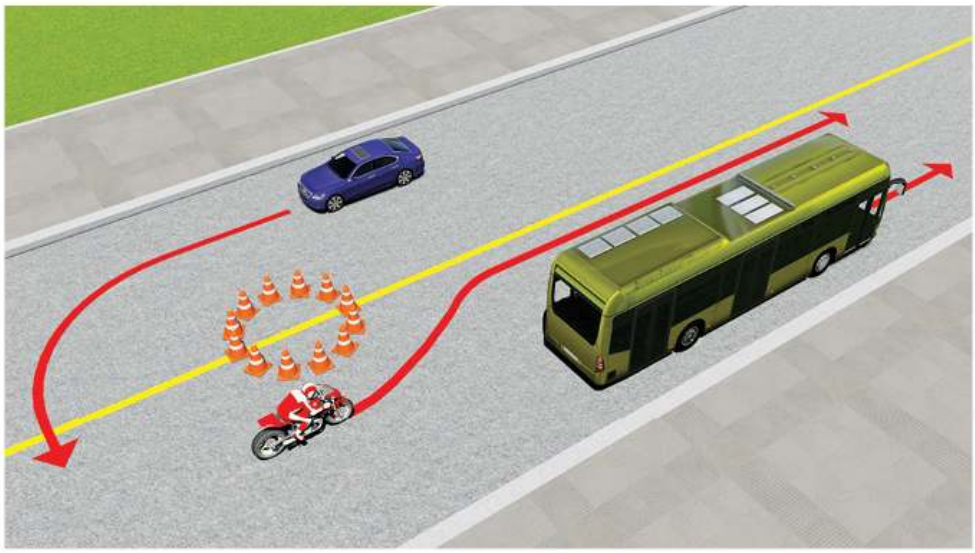

Câu hỏi 181:

Xe nào vi phạm quy tắc giao thông?

1- Xe khách.

2- Mô tô.

3- Xe con.

4- Xe con và mô tô.

Downloaded by Quang Minh Nguy?n (quangminhys2212@gmail.com)

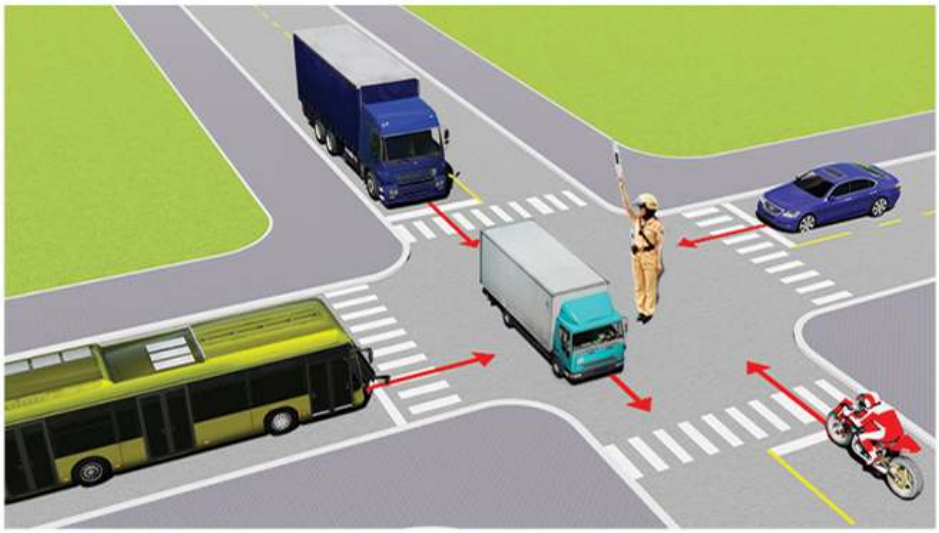

Câu hỏi 182:

Các xe đi như thế nào là đúng quy tắc giao thông?

1- Các xe ở phía tay phải và tay trái của người điều khiển được phép đi thẳng.

2- Cho phép các xe ở mọi hướng được rẽ phải.

3- Tất cả các xe phải dừng lại trước ngã tư, trừ những xe đã ở trong ngã tư được phép tiếp tục đi.

Downloaded by Quang Minh Nguy?n (quangminhys2212@gmail.com)

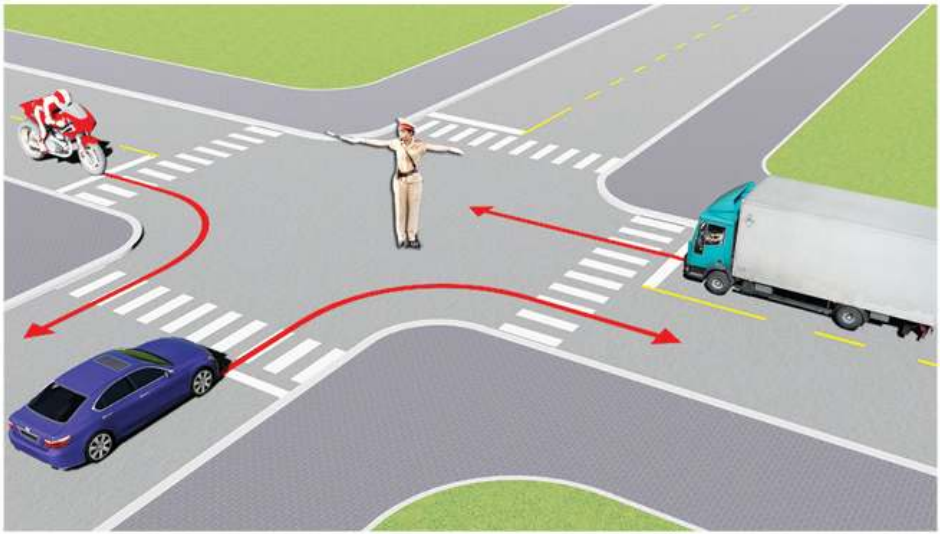

Câu hỏi 183:

Theo hướng mũi tên, xe nào được phép đi?

1- Mô tô, xe con.
2- Xe con, xe tải.
3- Mô tô, xe tải.
4- Cả ba xe.

Downloaded by Quang Minh Nguy?n (quangminhys2212@gmail.com)

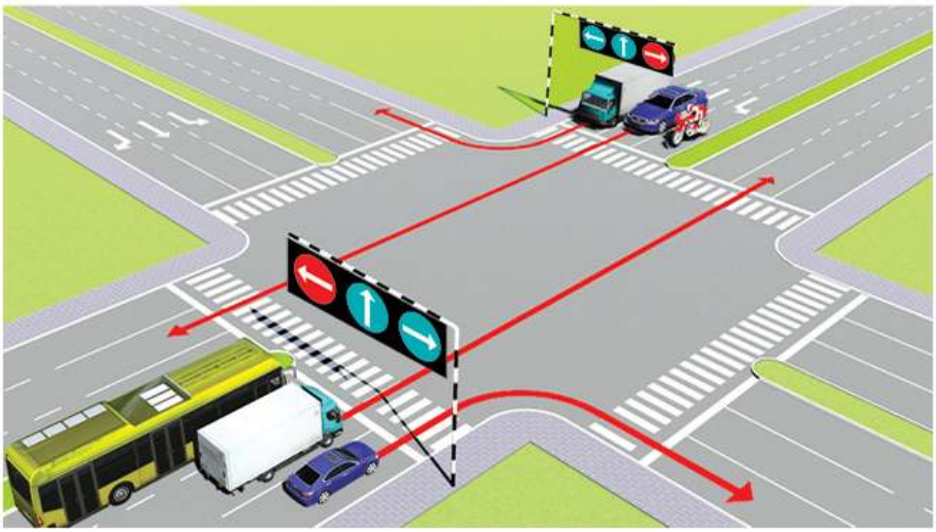

Câu hỏi 184:

Trong hình dưới đây, xe nào chấp hành đúng quy tắc giao thông?

1- Chỉ xe khách, mô tô.

2- Tất cả các loại xe trên.

3- Không xe nào chấp hành đúng quy tắc giao thông

Downloaded by Quang Minh Nguy?n (quangminhys2212@gmail.com)

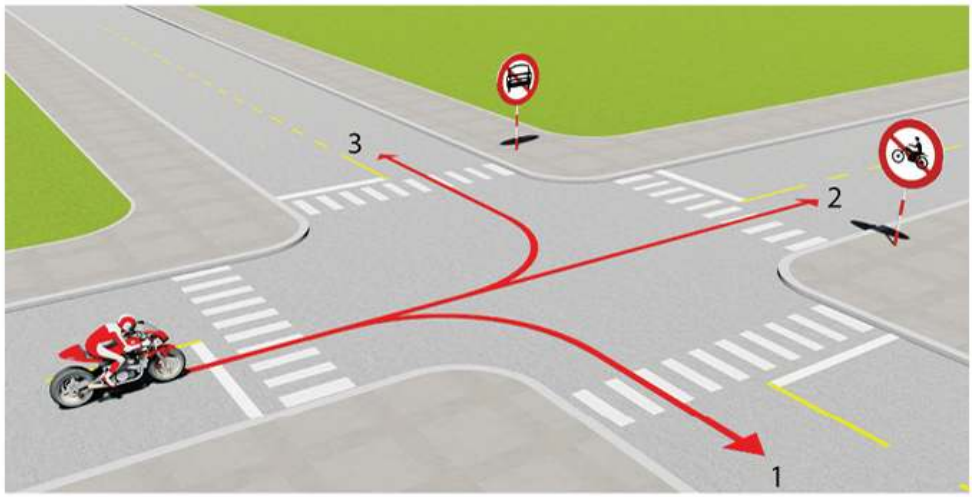

Câu hỏi 185:

Theo hướng mũi tên, những hướng nào xe mô tô được phép đi?

1- Cả ba hướng.

2- Hướng 1 và 2.

3- Hướng 1 và 3.

4- Hướng 2 và 3

Downloaded by Quang Minh Nguy?n (quangminhys2212@gmail.com)

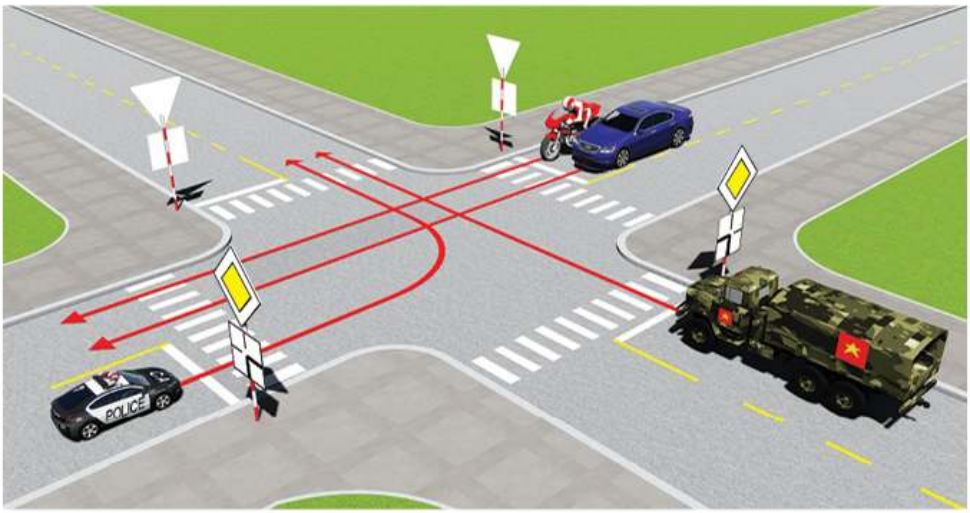

Câu hỏi 186:

Trong trường hợp này, thứ tự xe đi như thế nào là đúng quy tắc giao thông?

1- Xe công an, xe quân sự, xe con + mô tô.

2- Xe quân sự, xe công an, xe con + mô tô.

3- Xe mô tô + xe con, xe quân sự, xe công an

Downloaded by Quang Minh Nguy?n (quangminhys2212@gmail.com)

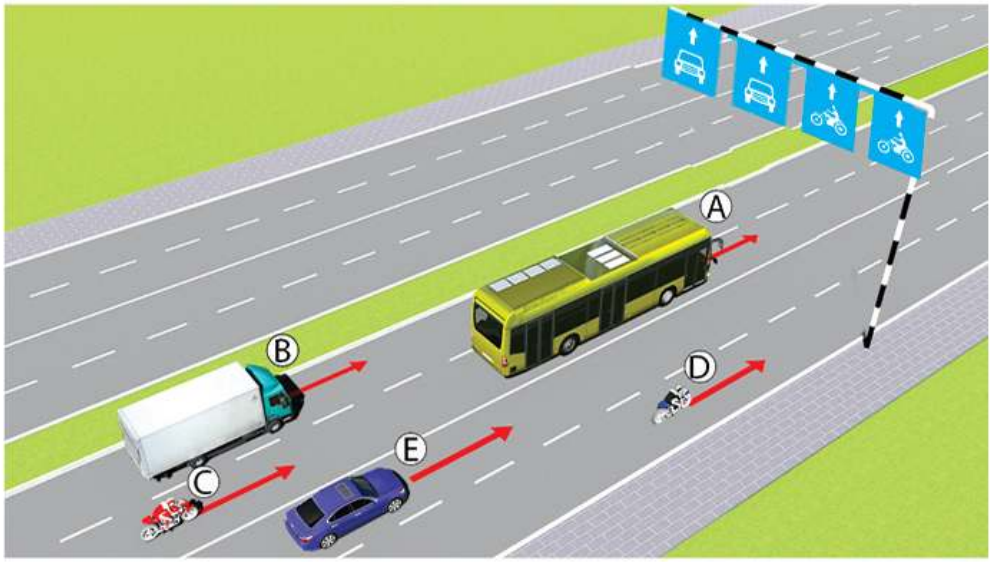

Câu hỏi 187:

Trong hình dưới, những xe nào vi phạm quy tắc giao thông?

1- Xe con (E), mô tô (C).
2- Xe tải (A), mô tô (D).
3- Xe khách (B), mô tô (C).
4- Xe khách (B), mô tô (D).

Downloaded by Quang Minh Nguy?n (quangminhys2212@gmail.com)

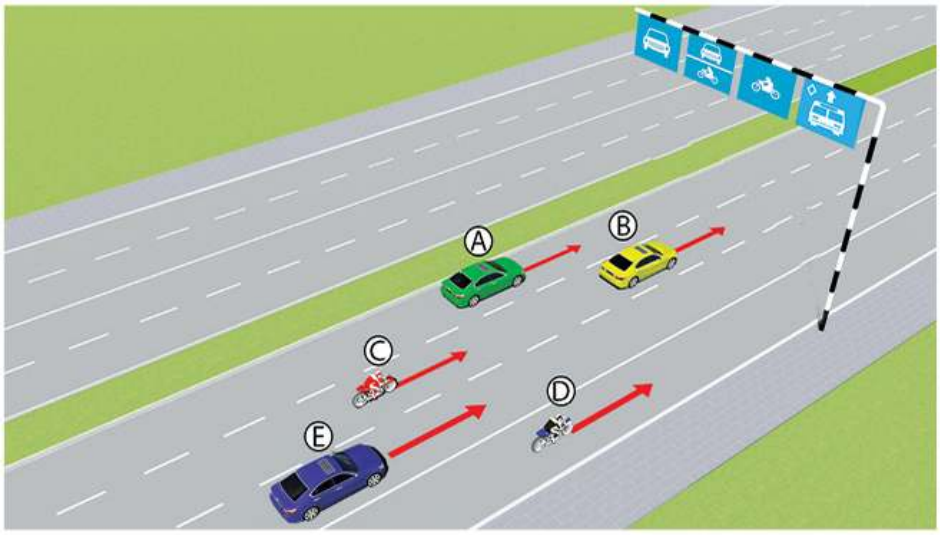

Câu hỏi 188:

Trong hình dưới, những xe nào vi phạm quy tắc giao thông?

1-Xe con (B), mô tô (C).

2-Xe con (A), mô tô (C).

3-Xe con (E), mô tô (D).

4-Tất cả các loại xe trên.

Downloaded by Quang Minh Nguy?n (quangminhys2212@gmail.com)

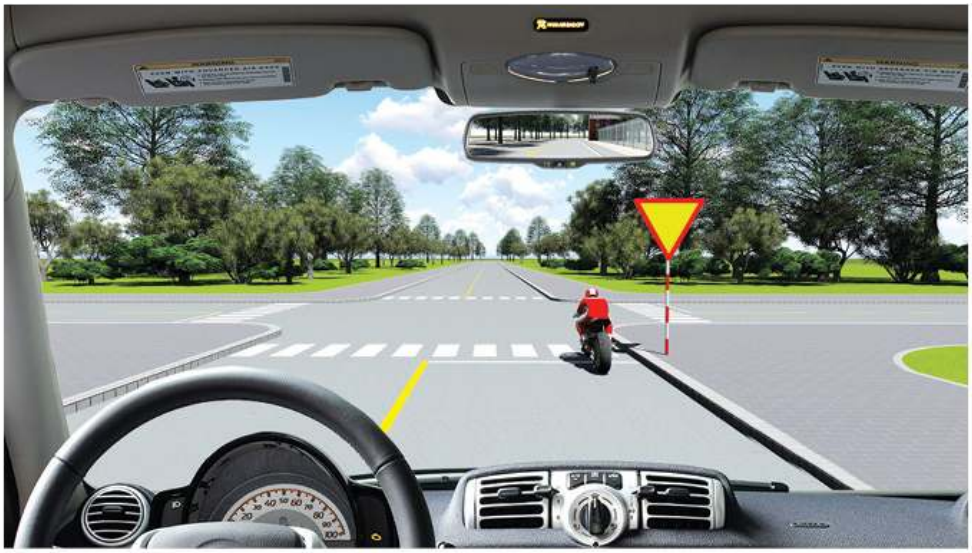

Câu hỏi 189:

Bạn có được phép vượt xe mô tô phía trước không?

1- Cho phép.

2- Không được vượt.

Downloaded by Quang Minh Nguy?n (quangminhys2212@gmail.com)

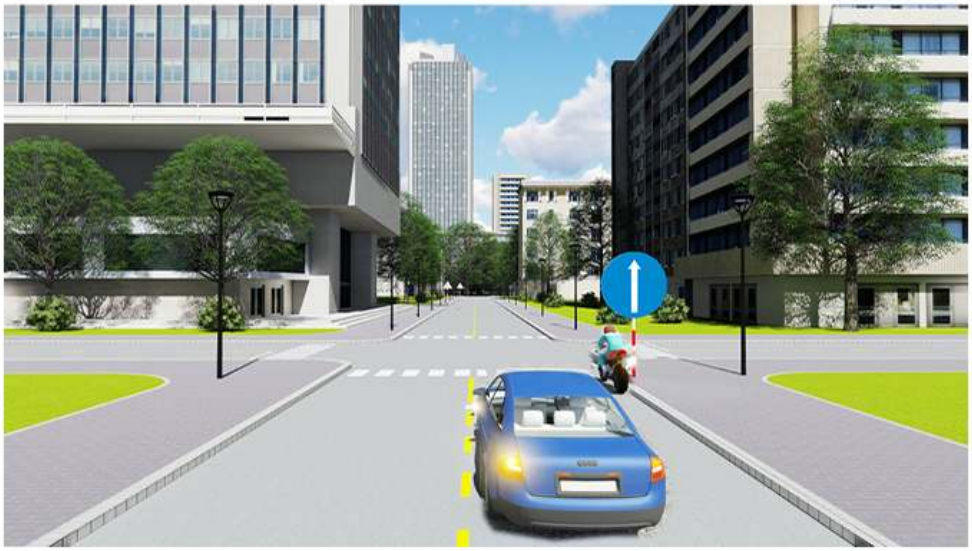

Câu hỏi 190:

Theo tín hiệu đèn của xe cơ giới, xe nào vi phạm quy tắc giao thông?

1- Xe mô tô.
2- Xe ô tô con.
3- Không xe nào vi phạm.
4- Cả 2 xe.

Downloaded by Quang Minh Nguy?n (quangminhys2212@gmail.com)

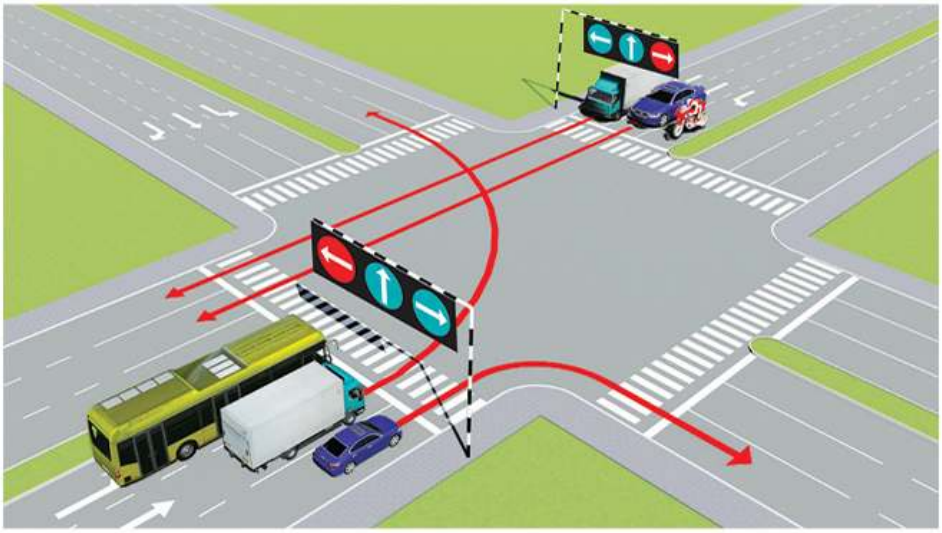

Câu hỏi 191:

Các xe đi theo hướng mũi tên, xe nào vi phạm quy tắc giao thông?

1- Xe con.

2- Xe tải.

3- Xe con, xe tải.

Downloaded by Quang Minh Nguy?n (quangminhys2212@gmail.com)

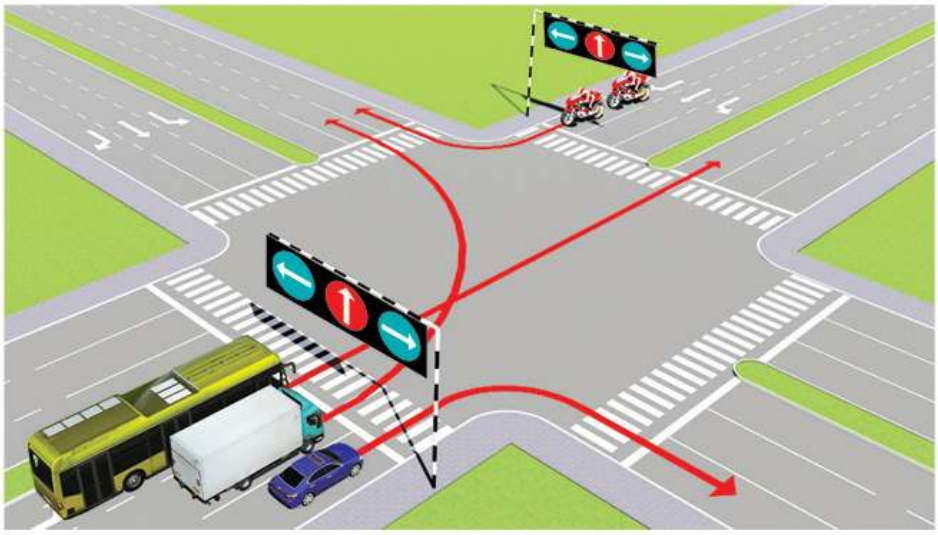

Câu hỏi 192:

Các xe đi theo hướng mũi tên, xe nào vi phạm quy tắc giao thông?

1- Xe tải, xe con.

2- Xe khách, xe con.

3- Xe khách, xe tải.

Downloaded by Quang Minh Nguy?n (quangminhys2212@gmail.com)

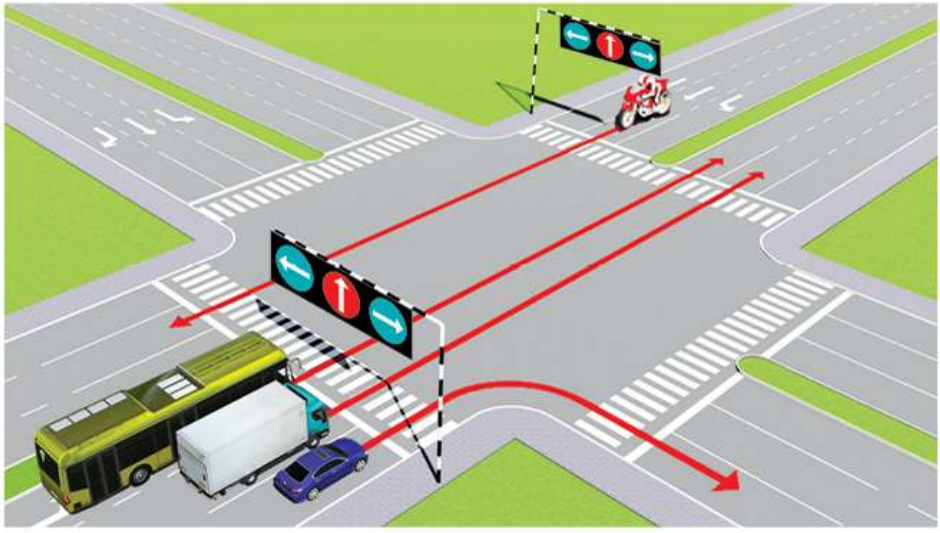

Câu hỏi 193:

Các xe đi theo hướng mũi tên, xe nào vi phạm quy tắc giao thông?

1- Xe con, xe tải, xe khách.

2- Xe tải, xe khách, xe mô tô.

3- Xe khách, xe mô tô, xe con.

4- Cả bốn xe.

Downloaded by Quang Minh Nguy?n (quangminhys2212@gmail.com)

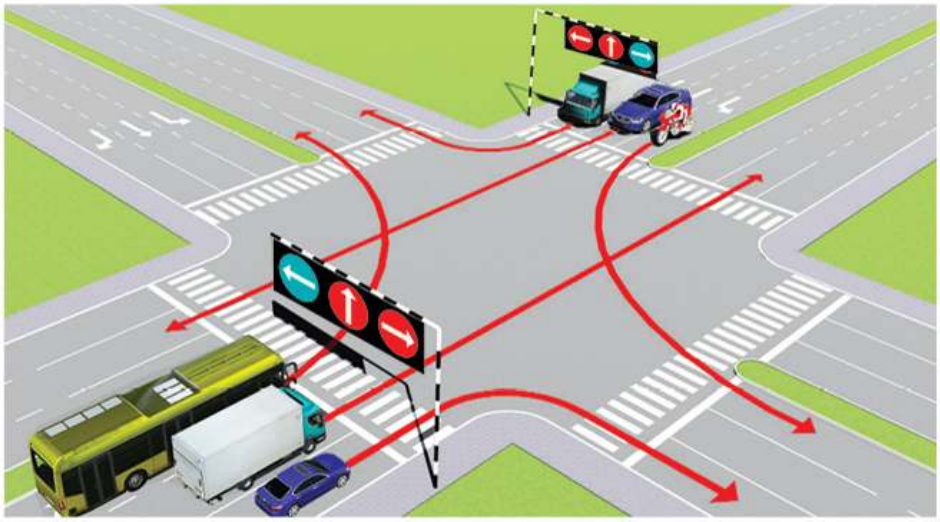

Câu hỏi 194:

Các xe đi theo hướng mũi tên, xe nào chấp hành đúng quy tắc giao thông?

1- Xe tải, mô tô.
2- Xe khách, mô tô.
3- Xe tải, xe con.
4- Mô tô, xe con.

Downloaded by Quang Minh Nguy?n (quangminhys2212@gmail.com)

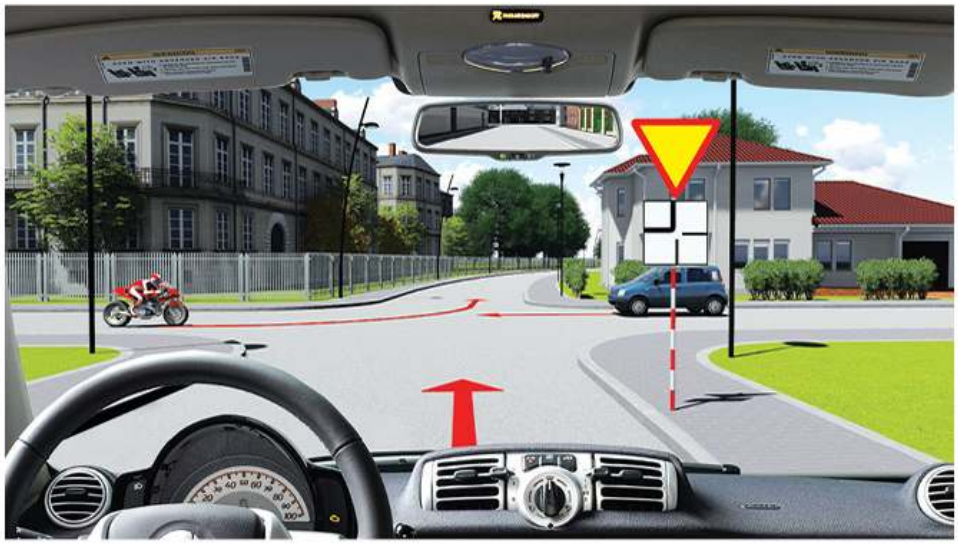

Câu hỏi 195:

Các xe đi theo thứ tự nào là đúng quy tắc giao thông đường bộ?

1- Xe của bạn, mô tô, xe con.
2- Xe con, xe của bạn, mô tô.
3- Mô tô, xe con, xe của bạn

Downloaded by Quang Minh Nguy?n (quangminhys2212@gmail.com)

Câu hỏi 196:

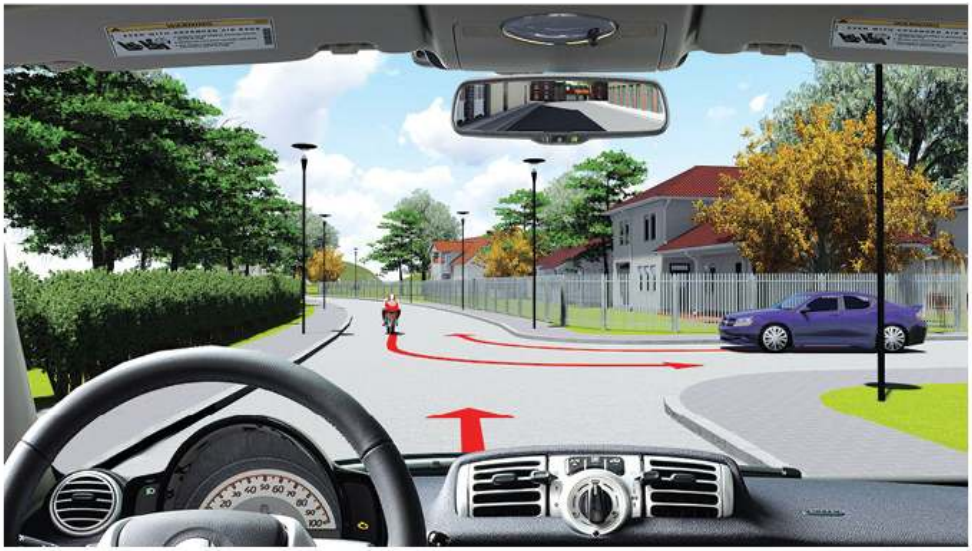

Các xe đi theo thứ tự nào là đúng quy tắc giao thông đường bộ?

1- Xe của bạn, mô tô, xe con.

2- Xe con, xe của bạn, mô tô.

3- Mô tô, xe con, xe của bạn.

Downloaded by Quang Minh Nguy?n (quangminhys2212@gmail.com)

Câu hỏi 197:

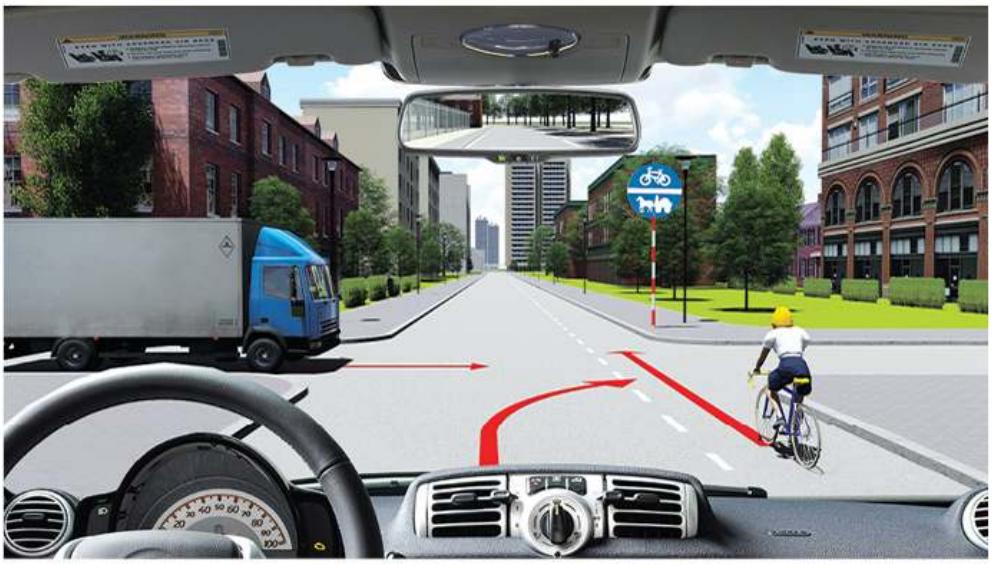

Bạn xử lý như thế nào trong trường hợp này ?

1- Tăng tốc độ, rẽ phải trước xe tải và xe đạp.

2- Giảm tốc độ, rẽ phải sau xe tải và xe đạp.

3- Tăng tốc độ, rẽ phải trước xe đạp.

Downloaded by Quang Minh Nguy?n (quangminhys2212@gmail.com)

Câu hỏi 198:

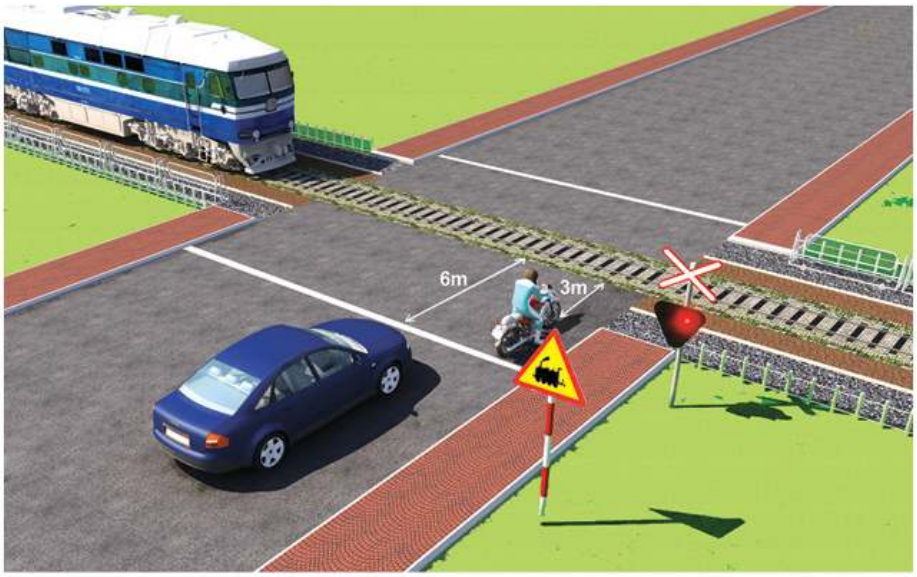

Xe nào dừng đúng theo quy tắc giao thong ?

1- Xe con.

2- Xe mô tô.

3- Cả 2 xe đều đúng.

Downloaded by Quang Minh Nguy?n (quangminhys2212@gmail.com)

Câu hỏi 199:

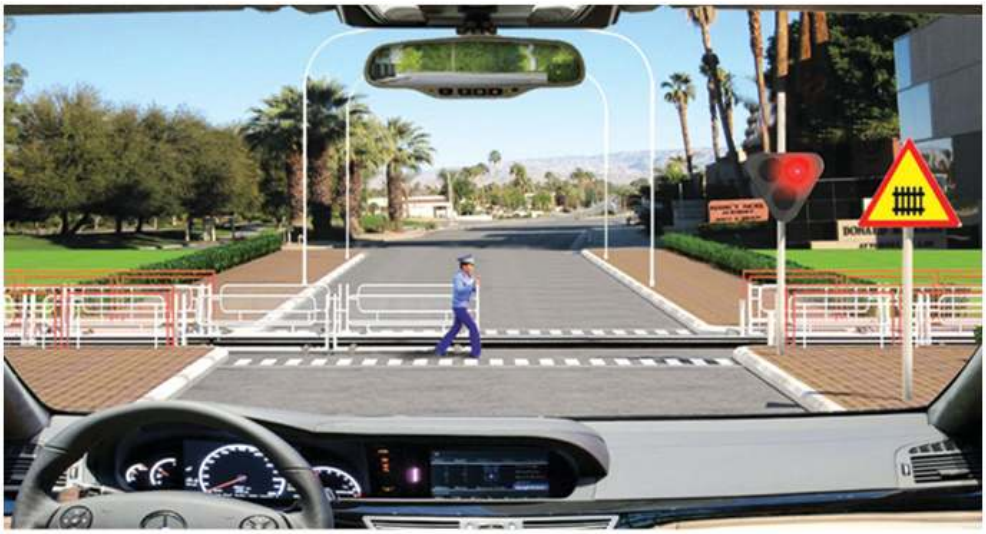

Xe của bạn đang di chuyển gần đến khu vực giao cắt với đường sắt, khi rào chắn đang dịch chuyển, bạn điều khiển xe như thế nào là đứng quy tắc giao thông?

1- Quan sát nếu thấy không có tầu thì tăng tốc cho xe vượt qua đường sắt.

2- Dừng lại trước rào chắn một khoảng cách an toàn.

3- Ra tín hiệu, yêu cầu người gác chắn tàu kéo chậm Barie để xe bạn qua.

Downloaded by Quang Minh Nguy?n (quangminhys2212@gmail.com)

Câu hỏi 200:

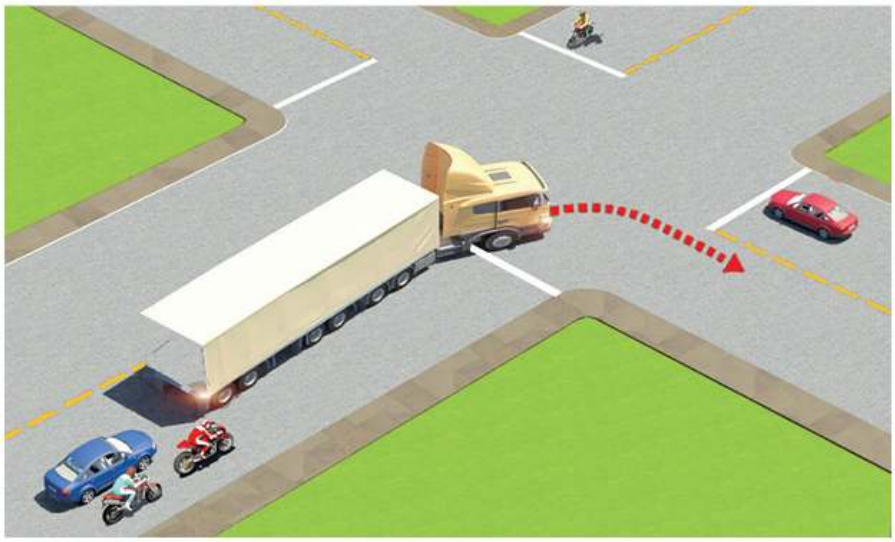

Trong tình huống dưới đây, xe đầu kéo kéo rơ moóc (xe container) đang rẽ phải, xe con màu xanh và xe máy phía sau xe container đi như thế nào để đảm bảo an toàn?

1. Vượt về phía bên phải để đi tiếp.
2. Giảm tốc độ chờ xe container rẽ xong rồi tiếp tục đi.
3. Vượt về phía bên trái để đi tiếp.

Downloaded by Quang Minh Nguy?n (quangminhys2212@gmail.com)