MATHEMATICS
GRADE 2
Total: 50 Marks

General Instructions for conducting grade 2 Mathematics paper

- Paper consists of five sections. Each section consists of five questions.
- Examiner will ask any two questions from each part. Total ten questions will be asked. Each question carries five marks.
- Total marks are 50 and all questions will be asked orally.
- Read the instructions carefully before the conduct of the assessment.
- Get to know the procedure well how to ask the questions from the students.
- Contact head teacher or trainer in case of any confusion.
- In case of more number of students, more than one teacher may conduct assessment
- Do not ask the student to read any question.
- In case of any confusion, Examiner will repeat the question.
- After asking a question, wait a minute for student's response.
- Put question in front of the student and ask question.

جماعت اوّل کا ریاضی کا امتحان منعقد کروانے کی عمومی ہدایات :

- پیپر پانچ حصوں پر مشتمل ہے۔ ہر حصے میں پانچ سوال دیے گئے ہیں۔
- ممتحن ہر حصے میں سے بچے سے کوئی سے دو سوال پوچھے گا۔ اس طرح بچے سے کل دس سوال پوچھے جائیں گے۔ ہر سوال کے پانچ نمبر ہیں۔
- کل نمبر 50 ہیں اور تمام سوالات زبانی پوچھے جائیں گے۔
- جائزہ سے پہلے دی گئی ہدایات کو غور سے پڑھیں۔
- ہر سوال کو کس طرح پوچھنا ہے، اس کو اچھی طرح سمجھ لیں۔
- کسی ابہام کی صورت میں ہیڈ ٹیچر یا ٹرینر سے رابطہ کریں۔
- اگر زیادہ طلبہ ہوں تو ایک سے زیادہ اساتذہ کرام مل کر طلبہ کا جائزہ منعقد کر سکتے ہیں۔
- ممتحن بچوں کو تمام ممکنہ جوابات دکھا کر سوال پوچھ سکتے ہیں۔
- ممتحن طلبہ سے کوئی سوال نہ پڑھوائیں۔
- بچے کو سمجھ نہ آنے کی صورت میں ممتحن سوال دوہرائے۔
- ہر سوال پوچھنے کے بعد ایک منٹ تک بچے کے جواب کا انتظار کریں۔
- سوال کو طلبہ کے سامنے رکھیں اور پھر سوال پوچھیں۔

SECTION 1

ہدایات برائے ممتحن: ممتحن بچے کو دیا گیا نمبر دکھا کر دہائیوں کی تعداد بتانے کو کہے گا۔

Q. No. 1: The number of tens in the number 65 is:

عدد 65 میں دہائیوں کی تعداد ہے۔

65

(a) 5 (b) 6 (c) 50 (d) 60

ہدایات برائے ممتحن: ممتحن بچے کو دیا گیا نمبر دکھا کر دہائیوں کی تعداد بتانے کو کہے گا۔

Q. No. 2: The number of tens in the number 225 is:

عدد 225 میں دہائیوں کی تعداد ہے۔

225

(a) 2 (b) 20 (c) 200 (d) 220

ہدایات برائے ممتحن: ممتحن بچے کو نیچے دی گئی ترتیب دکھائے اور اس میں سے بڑے سے چھوٹے عدد کی درست ترتیب کی نشاندہی کروائے۔

Q. No. 3: The correct arrangement of numbers from biggest to smallest is:

اعداد کی بڑے سے چھوٹے عدد میں درست ترتیب ہے۔

a) 5, 4, 3
b) 3, 4, 5
c) 5, 3, 4
d) 3, 5, 4

ہدایات برائے ممتحن: ممتحن بچے کو نیچے دی گئی تراتیب دکھائے اور اس میں سے چھوٹے سے بڑے عدد کی درست ترتیب کی نشاندہی کروائے۔

Q. No.4: The correct arrangement of numbers from smallest to biggest is:

اعداد کی چھوٹے سے بڑے عدد میں درست ترتیب ہے۔

a) 4, 2, 3
b) 2, 3, 4
c) 4, 3, 2
d) 2, 4, 3

ہدایات برائے ممتحن: ممتحن بچے کو بتائے کہ ایک بڑے بلاک میں 100 ڈبے ہوں تو درج ذیل بلاکس میں کتنے ڈبے ہوں گے؟

Q. No. 5

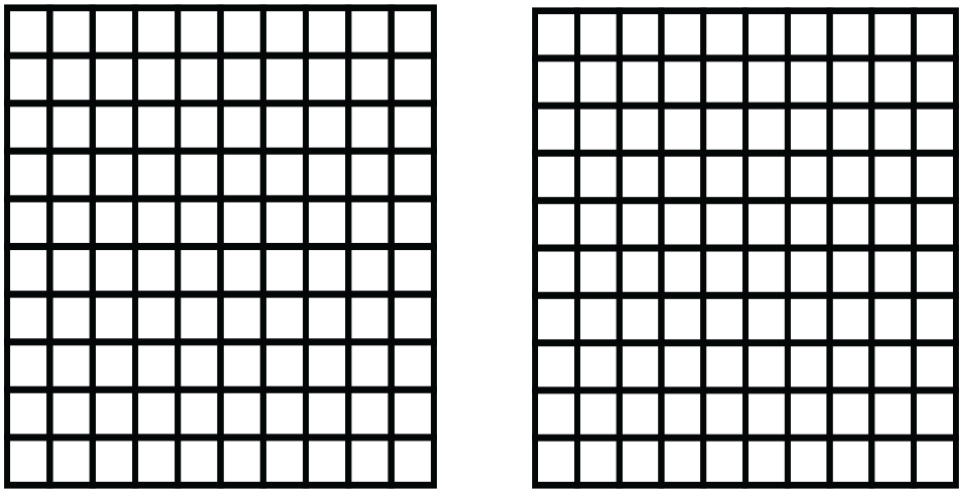

: Count the blocks and identify the correct number.

بلاک گن کر درست عدد کی نشاندہی کریں۔

a) 100 **b) 200**
c) 1000 **d) 2000**

SECTION 2

ہدایات: ممتحن بچے کو نمبر دکھائے اور انہیں جمع کرنے کو کہے۔

Q. No. 1: Add.

جمع کریں۔

$$\begin{array}{r} 26 \\ +\ \ 2 \\ \hline \\ \hline \end{array}$$

a) **24** b) **26**

c) **28** d) **46**

ہدایات: ممتحن بچے کو نمبر دکھائے اور انہیں جمع کرنے کو کہے۔

Q. No. 2: Add.

جمع کریں۔

$$\begin{array}{r} 12 \\ +\ \ 5 \\ \hline \\ \hline \end{array}$$

a) **17** b) **27**

c) **57** d) **62**

ہدایات: ممتحن بچے کو نمبر دکھائے اور انہیں تفریق کرنے کو کہے۔

Q. No. 3: Subtract.

تفریق کریں۔

$$\begin{array}{r} 19 \\ -\ \ 7 \\ \hline \\ \hline \end{array}$$

a) **11** b) **12**

c) **13** d) **14**

ہدایات: ممتحن بچے کو نمبر دکھائے اور انہیں تفریق کرنے کو کہے۔

Q. No. 4: Subtract.

تفریق کریں۔

$$\begin{array}{r} 357 \\ -132 \\ \hline \\ \hline \end{array}$$

a) **132** b) **225**

c) **357** d) **489**

Q. No. 5: add.

جمع کریں۔

$$\begin{array}{r} 536 \\ +231 \\ \hline \\ \hline \end{array}$$

a) **305**

b) **350**

c) **405**

d) **767**

SECTION 3

ہدایات برائے ممتحن: ممتحن بچے کو سوال کے مطابق ساری صورت حال کی وضاحت کرے اور اس سے جواب پوچھے۔

Q. No. 1

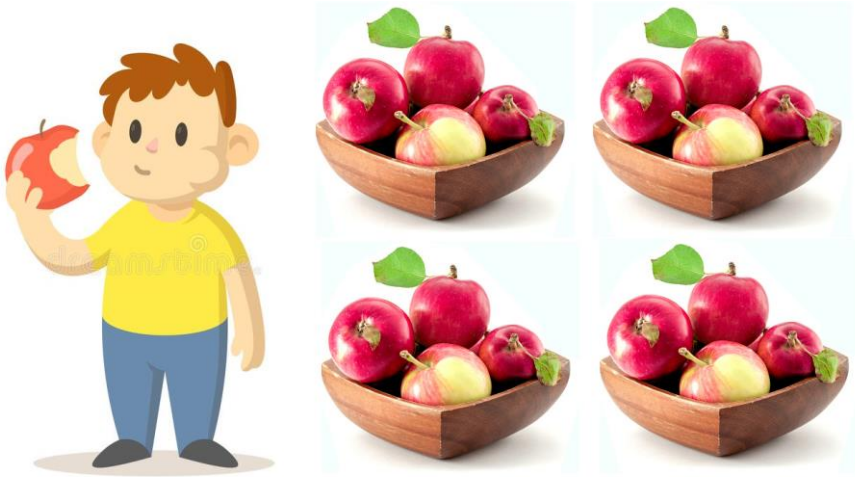

: Saad has 17 apples. He ate 7 apples. Number of remaining apples are?

سعد کے پاس 17 سیب ہیں۔ اس نے 7 سیب کھالئے۔ باقی بچنے والے سیبوں کی تعداد کتنی ہے؟

a) **7** b) **10**

c) **17** d) **24**

ہدایات برائے ممتحن: ممتحن بچے کو نیچے دی گئی تصویر دکھائے، اور بچے کو بتائے کہ ہر جار میں 4 مچھلیاں ہیں تو دونوں جار میں مچھلیوں کی کل تعداد کتنی ہے؟

Q. No. 2

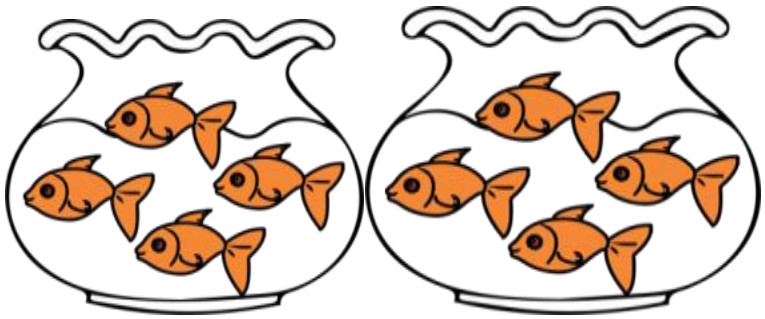

: There are 4 fish in each jar. Count the total number of fish in both jars.

ہر ایک جار میں 4 مچھلیاں ہیں۔ دونوں جار میں مچھلیوں کی کل تعداد بتائیں۔

a)**2** b)**4**

c)**6** d)**8**

ہدایات برائے ممتحن: ممتحن بچے کو سوال کے مطابق ساری صورت حال کی وضاحت کرے اور اس سے جواب پوچھے۔

Q. No. 3

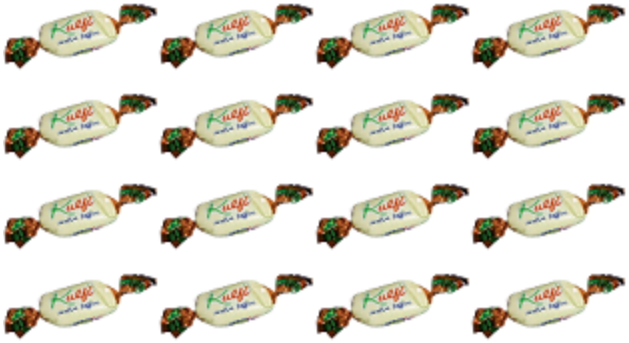

: Aslam has 16 toffees. He wants to divide them equally among his 4 friends. How many toffees will receive his each friend?

اسلم کے پاس 16 ٹافیاں ہیں۔ وہ اسے اپنے 4 دوستوں میں برابر برابر تقسیم کرنا چاہتا ہے۔ اس کے ہر ایک دوست کو کتنی ٹافیاں ملیں گی؟

a) **4**

b) **6**

c) **8**

d) **10**

Q. No. 4

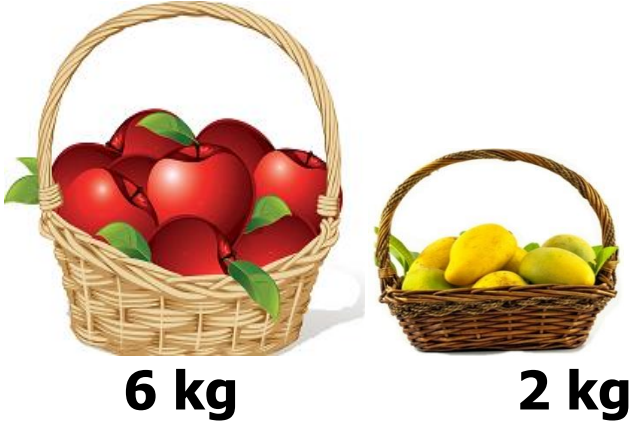

: The weight of apples is 6 kg. The weight of mangoes is 2 kg. The total weight of apples and mangoes is:

سیبوں کا وزن 6 کلو گرام ہے۔ آموں کا وزن 2 کلو گرام ہے۔ آموں اور سیبوں کا کل وزن ہے۔

a) **4 kg**

b) **8 kg**

c) **10 kg**

d) **12 kg**

Q. No. 5: There were 12 fish in a pond. 4 more fish came. What is the total number of fish?

ایک تالاب میں 12 مچھلیاں تھیں۔ 4 مچھلیاں اور آ گئیں۔ مچھلیوں کی کل تعداد کتنی ہو گئی؟

a) 3

b) 4

c) 8

d) 16

SECTION 4

ہدایات برائے ممتحن: ممتحن بچے کو زبانی سوال کی عبارت سمجھائے اور جواب کی نشاندہی کرنے کو کہے۔

Q. No. 1: How many hours are in a day?

ایک دن میں کتنے گھنٹے ہوتے ہیں؟

a) 12 گھنٹے b) 24 گھنٹے

c) 36 گھنٹے d) 60 گھنٹے

ہدایات برائے ممتحن: ممتحن بچے کو زبانی سوال کی عبارت سمجھائے اور جواب کی نشاندہی کرنے کو کہے۔

Q. No. 2: Which month comes after May?

مئی کے بعد کون سا مہینہ آتا ہے؟

a) April اپریل b) June جون

c) July جولائی d) August اگست

ہدایات برائے ممتحن: ممتحن بچے کو دیا گیا سوال دکھائے اور نیچے دیئے گئے Options میں سے درست جواب کی نشاندہی کرنے کو کہے۔

Q. No. 3: 4+4+4=

a) 2×4 b) 3×4

c) 4×4 d) 5×4

ہدایات برائے ممتحن: ممتحن بچے کو دیا گیا سوال دکھائے اور نیچے دیئے گئے Options میں سے درست جواب کی نشاندہی کرنے کو کہے۔

Q. No. 4: **6+6+6=**

a) **2×6** b) **3×6**

c) **4×6** d) **5×6**

ہدایات برائے ممتحن: ممتحن بچے کو دی گئی options دکھا کر پوچھے کہ 1 کلو گرام میں کتنے گرام ہوتے ہیں۔

Q. No. 5: **1 kg =**

1 کلو گرام=

a) **50 g** گرام b) **100 g** گرام

c) **500 g** گرام d) **1000 g** گرام

SECTION 5

ہدایات برائے ممتحن: ممتحن بچے کو دی گئی تصویر دکھائے اور اس سے رنگ دار حصے کی کسر کی نشاندہی کرنے کو کہے۔

Q. No. 1

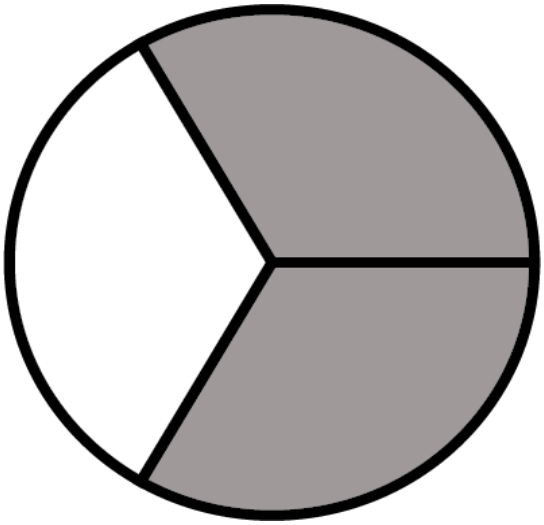

: The fraction of coloured part in given diagram is:

دی گئی شکل میں رنگ دار حصے کی کسر ہے۔

a) $\frac{1}{3}$ b) $\frac{1}{4}$ c) $\frac{3}{4}$ d) $\frac{2}{3}$

ہدایات برائے ممتحن: ممتحن بچے کو نیچے دی گئی اشکال دکھائے اور دی گئی کسر کے مطابق شکل کی نشاندہی کرنے کو کہے۔

Q. No. 2: In figures given below, in which figure the shaded area is equal to the fraction $\frac{1}{4}$?

دی گئی شکلوں میں کونسی شکل میں رنگ دار حصہ کسر $\frac{1}{4}$ کے برابر ہے۔

a)

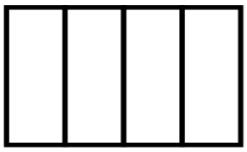

b)

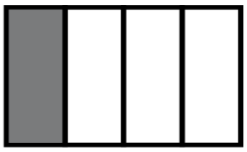

c)

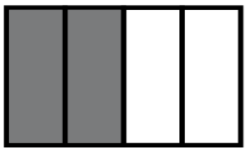

d)

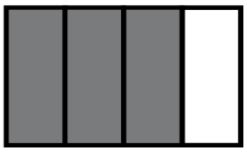

ہدایات برائے ممتحن: ممتحن بچے کو دی گئی اشکال دکھائے اور اس سے مطلوبہ شکل کی نشاندہی کرنے کو کہے۔

Q. No. 3: The Shape of triangle is:

مثلث کی شکل ہے۔

a) 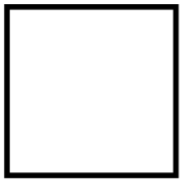

b) 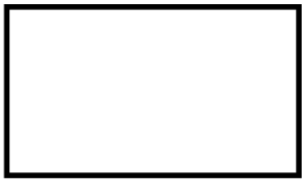

c) 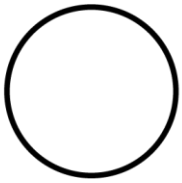

d) 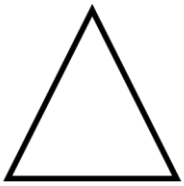

ہدایات برائے ممتحن: ممتحن بچے کو سوال کے متعلق زبانی ہدایات دے اور مطلوبہ شکل میں کتنے راس ہیں یہ دریافت کرے۔

Q. No. 4: How many vertices are in a circle?

ایک دائرے میں کتنے راس ہوتے ہیں؟

a) **0**

b) **2**

c) **3**

d) **4**

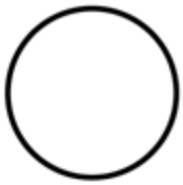

ہدایات برائے ممتحن: ممتحن بچے کو سوال کے متعلق زبانی ہدایات دے اور مطلوبہ شکل میں کتنے راس ہیں یہ دریافت کرے۔

Q. No. 5: How many vertices are in a rectangle?

ایک مستطیل میں کتنے راس ہوتے ہیں؟

a) **0**

b) **2**

c) **3**

d) **4**

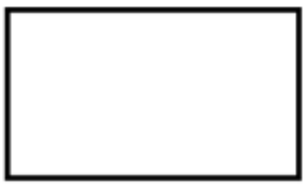