Nama : Mukhammad Rizal Bayhaqi Pratama

Nim : 023

Prodi : D4 Manajemen Informatika 2019A

Latihan

1. Diketahui titik awal P (1,1) dan titik akhir di Q (10,10), dengan are*a clipping* xMin = 1, yMin=1, xMax= 7 dan yMax=7. Selesaikan masalah ini dengan clipping *Cohen Sutherland*.

Penyelesaian :

Titik P :

Titik awal P (1,1)

L = 0; karena x >= xMin atau 1 >= 1

R = 0; karena x > xMax atau 1 < 7

B = 0; karena y >= yMin atau 1 >= 1

T = 0; karena y > yMax atau 1 < 7

Dengan demikian r*egion code* untuk titik P(1,1) adalah 0000

Titik Q :

Titik akhir Q (10,10)

L = 0; karena x > xMin atau 10 > 1

R = 1; karena x > xMax atau 10 > 7

B = 0; karena y > yMin atau 10 > 1

T = 1; karena y > yMax atau 10 > 7

Dengan demikian r*egion code* untuk titik Q(10,10) adalah 1010

Karena region code tidak sama dengan 0000 maka garis PQ bersifat kemungkinan partialy invisible dan perlu dipotong.

Nama : Mukhammad Rizal Bayhaqi Pratama

Nim : 023

Prodi : D4 Manajemen Informatika 2019A

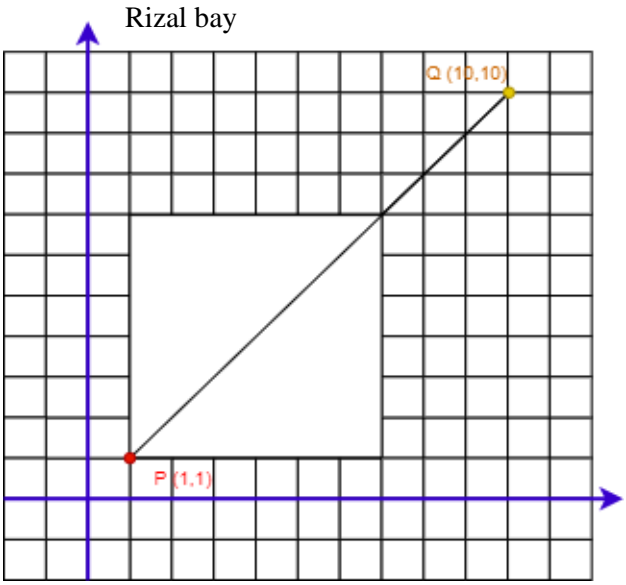

Region Bit	Berpotongan Dengan	Dicari	Titik Potong
L = 1	xMin	yP1	(xMin, yP1)
R = 1	xMax	yP2	(xMax, yP2)
B = 1	yMin	xP1	(xP1, yMin)
T = 1	yMax	xP2	(xP2, yMax)

xP1, xP2, yP1 dan yP2 dihitung dengan formulasi berikut ini.

$$xP1 = x1 + \frac{yMin - y1}{M}$$

$$xP2 = x1 + \frac{yMax - y1}{M}$$

$$yP1 = y1 + M * (xMin - x1)$$

$$yP2 = y1 + M * (xMax - x1)$$

Dimana M dihitung dengan formula

$$M = \frac{Y2 - Y1}{X2 - X1}$$

Titik potong P (1,1) dan Q (10,10)

$$M = \frac{10 - 1}{10 - 1} = 1$$

Nama : Mukhammad Rizal Bayhaqi Pratama

Nim : 023

Prodi : D4 Manajemen Informatika 2019A

Region code di (10,10) adalah 0101 (TBRL), berarti R=1 dan T=1

R = 1 berarti $yP2 = y1 + M * (xMax - x1)$ = 10 + 1 * (7-10) = 7

Titik potong (7,7)

T = 1 berarti $xP2 = x1 + \frac{yMax - y1}{M} = 10 + \frac{7-10}{1} = 7$

Titik potong (7,7)

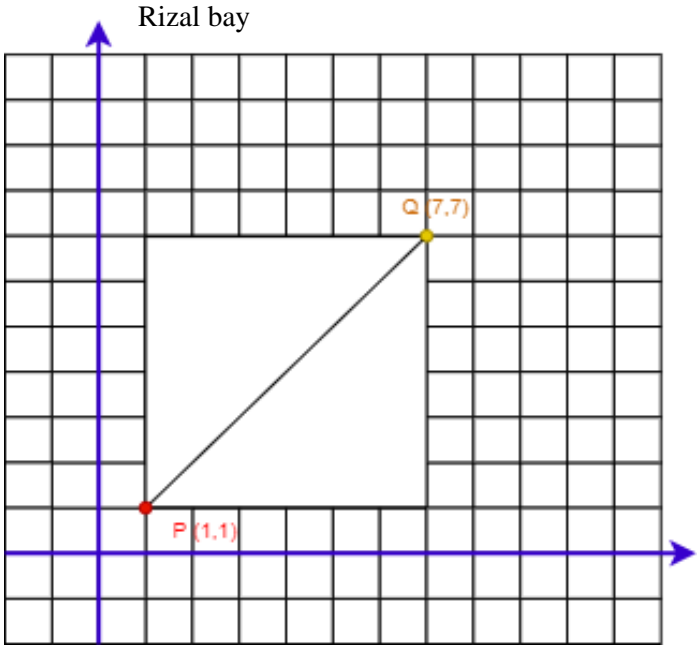

Gambar Grafik setelah ditentukan titik potong dengan clipping *Cohen Sutherland*.

Nama : Mukhammad Rizal Bayhaqi Pratama

Nim : 023

Prodi : D4 Manajemen Informatika 2019A

2.

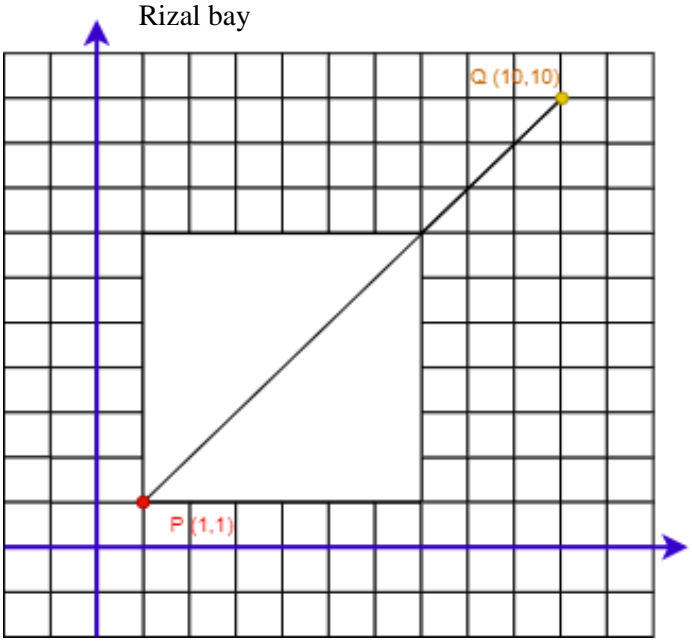

Berdasarkan soal no 1 lakukan *clipping* menggunakan algoritma Liang-Barsky dimana x1=1, xr= 7, yb = 1 dan yt = 7.

Jawab :

Diketahui titik awal P (1,1) dan titik akhir di Q (10,10)

$X_L = 1$, $X_R = 7$, $Y_B = 1$, $Y_T = 7$

dx = x2 – x1	**dy = y2 – y1**	
= 10 – 1= 9	= 10 – 1 = 9	
pl = -dx	ql = x1 – X_L	q1/p1 = 0
= -9	= 1 – 1 = 0	= 0
p2 = dx	q2 = X_R – x1	q2/p2 = 6
= 9	= 7 – 1 = 6	= 2/3
p3 = -dy	q3 = y1 – Y_B	q3/p3 = 0
= -9	= 1 – 1 = 0	= 0
p4 = dy	q4 = Y_T – y1	q4/p4 = 6
= 9	= 7 – 1 = 6	= 2/3

Untuk (pi < 0) T1 = “Max” (0, 0, 1) = 0

Untuk (pi > 0) T2 = Min (2/3, 2/3, 7) = 2/3

T1 < T2

Perhitungan ujung baru

Nama : Mukhammad Rizal Bayhaqi Pratama

Nim : 023

Prodi : D4 Manajemen Informatika 2019A

T1 = 0

X1' = x1 + dx * t1

= 1 + (9 * 0) = 1 + 0 = 1

Y1' = y1 + dy * t1

= 1 + (9 * 0) = 1 + 0 = 1

(X1',Y1') = (1,1)

T2 = 2/3

X2' = x1 + dx * t2

= 1 + (9 * 2/3) = 7

Y2' = y1 + dy * t2

= 1 + (9 * 2/3)= 7

(X2',Y2') = (7,7)

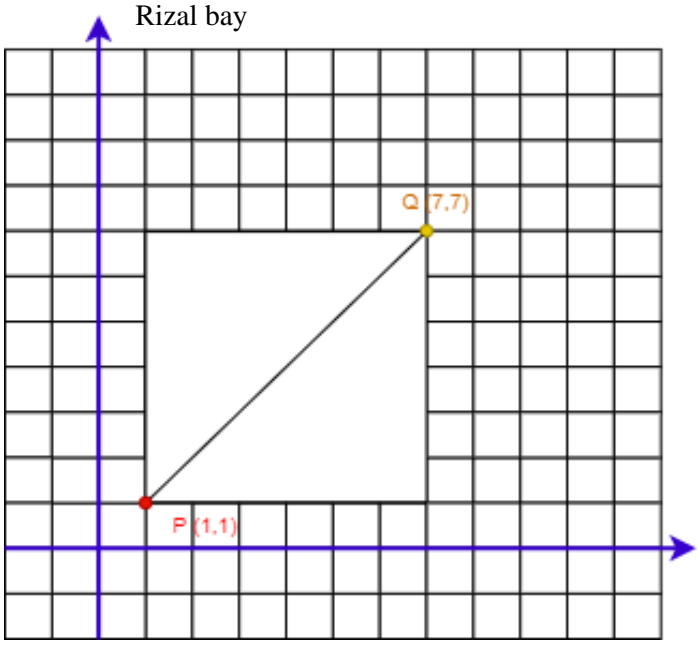

Gambar Grafik setelah ditentukan titik potong dengan *clipping* menggunakan algoritma Liang-Barsky