JAWABAN DAN PEMBAHASAN SOAL BAGIAN 1 CPNS VERSI CAT

TES WAWASAN KEBANGSAAN

1. Sehari setelah kemerdekaan Indonesia pada tanggal 18 Agustus 1945 dalam sidang resmi PPKI, Pancasila dibahas, disempurnakan, dan akhirnya disahkan oleh PPKI sebagai dasar filsafat negara Republik Indonesia.

   Jawaban: C

2. Asas kebudayaan, secara yuridis Pancasila telah dimiliki oleh bangsa Indonesia dalam hal adat-istiadat dan kebudayaan.
   Asas religius, toleransi beragama yang didasarkan pada nilai-nilai religius telah mengakar kuat dalam kehidupan sehari-hari masyarakat Indonesia.
   Asas kenegaraan, karena Pancasila merupakan jati diri bangsa dan disahkan menjadi dasar negara, maka secara langsung bangsa Indonesia ber-Pancasila sebagai asas kenegaraan.

   Jawaban: E

3. Ciri-ciri ideologi terbuka adalah:
   - nilai-nilai dan cita-cita digali dari kekayaan adat istiadat, budaya, dan religius masyarakatnya
   - menerima reformasi
   - penguasa bertanggung jawab pada masyarakat sebagai pengemban amanat rakyat

   Jawaban: D

4. Ideologi Pancasila bersifat aktual, dinamis, antisipatif, dan senantiasa mampu menyesuaikan dengan perkembangan zaman, ilmu pengetahuan dan teknologi, serta dinamika perkembangan aspirasi masyarakat. Keterbukaan ideologi Pancasila bukan berarti mengubah nilai-nilai dasar yang terkandung di dalamnya, namun mengeksplisitkan wawasannya secara lebih konkret sehingga memiliki kemampuan yang reformatif untuk memecahkan masalah-masalah aktual yang selalu berkembang.

   Jawaban: B

5. Manusia menurut Pancasila memiliki kodrat sebagai makhluk pribadi dan sebagai makhluk Tuhan Yang Maha Esa sehingga nilai-nilai ketuhanan senantiasa menjiwai kehidupan manusia dalam hidup bernegara dan bermasyarakat. Kebebasan manusia dalam rangka demokrasi tidak melampaui hakikat nilai-nilai ketuhanan. Bahkan, nilai ketuhanan terjelma dalam bentuk moral dalam ekspresi kebebasan manusia.

Jawaban: A

6. Makna konstitusi tidak sekadar naskah yang memuat ketentuan hukum dasar. Di dalamnya terkandung kehidupan sosial politik suatu bangsa yang menjadi pedoman bernegara. Keberadaan konstitusi dalam negara pada prinsipnya untuk membatasi kekuasaan pemerintah dan jaminan atas hak politik rakyat. Kekuasaan pemerintah diimbangi dengan kekuasaan parlemen dan lembaga-lembaga hukum.

Jawaban: A

7. Konstitusi Indonesia yang dikenal sebagai UUD 1945 dalam konteks klasifikasi konstitusi adalah konstitusi yang tertulis, fleksibel, dan rigid. Tertulis karena terdokumen dalam naskah, fleksibel karena hanya memuat 37 pasal yang bisa mengikuti perkembangan zaman, dan rigid karena sulit cara merubahnya.

Jawaban: C

8. Sebagai negara yang baru merdeka pada tahun 1945, para *founding fathers* Indonesia telah merancangkan UUD 1945 sebagai hukum dasar Negara Kesatuan Republik Indonesia, walaupun tidak dapat dipungkiri bahwa pembentukannya dipenuhi perdebatan sengit, terutama antara Soepomo, Muhammad Hatta, Muhammad Yamin, dan Soekarno.

Jawaban: E

9. Berdasarkan aturan peralihan pasal IV, "Sebelum Majelis Permusyawaratan Rakyat, Dewan Perwakilan Rakyat, dan Dewan Pertimbangan Agung dibentuk berdasarkan Undang-Undang Dasar ini, segala kekuasaannya dijalankan oleh presiden dengan bantuan sebuah komite nasional."

Jawaban: B

10. Problem awal dalam penyelenggaraan negara justru mengingkari dibentuknya UUD 1945 yang berkeinginan adanya pembatasan kekuasaan, sebab UUD 1945 yang mestinya berpaham konstitusionalisme justru membuka peluang terjadi pemusatan kekuasaan kepada presiden dengan memberi kekuasaan segala fungsi negara, yaitu fungsi eksekutif, legislatif, dan pertimbangan kepada presiden.

Jawaban: D

11. Hukum tertulis adalah hukum yang dicantumkan dalam bentuk peraturan perundang-undangan. Hukum tertulis ini dapat dibedakan menjadi dua

macam yaitu: hukum tertulis yang dikodifikasikan (hukum pidana, hukum perdata, hukum dagang, hukum tata usaha negara) dan hukum tertulis yang tidak dikodifikasikan (undang-undang, peraturan pemerintah, keputusan presiden kepres).

Jawaban: C

12. Ciri- ciri hukum perdata:
    - mengatur hubungan antara orang yang satu dengan orang yang lain
    - mengatur hukum keluarga, hukum harta kekayaan, dan hukum waris
    - proses pengadilan didasarkan pada pengaduan dari pihak yang merasa dirugikan (korban).
    - korban berlaku sebagai penggugat
    - tersangka berlaku sebagai tergugat.

    Jawaban: A

13. Sumber hukum formal adalah tempat di mana dapat ditemukan aturan-aturan dan ketentuan-ketentuan mengenai hukum tertentu. Berikut yang termasuk sumber hukum formal:
    - undang-undang (*statute*)
    - kebiasaan (*custom*)
    - keputusan-keputusan hakim (*yurisprudentie*)
    - traktat (*treaty*)
    - pendapat sarjana hukum (*doktrin*)

    Jawaban: E

14. Masalah-masalah yang menjadi jangkauan pengadilan tata usaha negara adalah sebagai berikut:
    - Bidang ekonomi, yaitu permohonan yang berkaitan dengan perpajakan, hak merek, agraria.
    - Bidang sosial, yaitu permohonan terhadap keputusan administrasi tentang penolakan permohonan suatu izin.
    - Bidang hak asasi manusia, yaitu permohonan yang berkaitan dengan pencabutan hak milik seseorang serta penangkapan dan penahanan yang tidak sesuai dengan prosedur hukum.
    - Bidang umum, yaitu permohonan yang berhubungan dengan status atau kedudukan seseorang seperti bidang kepegawaian dan lain-lain.

    Jawaban: B

15. Sifat kedaulatan menurut Jean Bodin sebagai berikut.
    - Asli: kekuasaan tidak berasal dari kekuasaan lain yang lebih tinggi.
    - Abadi: kekuasaan itu tetap ada selama negara itu berdiri meskipun pemegang kedaulatannya berganti-ganti.
    - Tunggal: kekuasaan merupakan satu-satunya kekuasaan tertinggi dalam negara yang tidak diserahkan atau dibagi-bagi kepada badan lain.
    - Tidak terbatas: kekuasaan itu tidak dapat dibatasi oleh kekuasaan lain.

    Jawaban: A

16. Sejalan dengan perubahan politik pemerintah kolonial yang hendak

memajukan bidang pendidikan, dokter Wahidin Sudirohusodo yang sejak tahun 1901 menjadi redaktur majalah *Retnodhumilah*, melalui majalahnya ia mempropagandakan pentingnya pendidikan. Menurut pendapatnya bahwa pendidikan merupakan kunci kemajuan, diperlukan pendidikan secukupnya bagi kalangan luas orang pribumi. Ia mempropagandakan tentang pemberian beasiswa bagi pemuda-pemuda yang pandai tetapi tidak mampu.

Jawaban: C

17. Sejak tahun 1906, Wahidin Sudirohusodo melakukan perjalanan berkeliling pulau Jawa untuk mempropagandakan cita-citanya. Ia yang didampingi Pangeran Ario Noto Dirojo, putra Paku Alam V, mula-mula mendekati para priyayi yang lebih tua dan lebih tinggi, khususnya bupati yang kaya dan berpengaruh. Pada akhir tahun 1907 dalam perjalanannya yang jauh, ia berhenti dan beristirahat di Jakarta. Ketika berada di Jakarta, ia diundang Sutomo dan Suraji ke STOVIA (*School tot Opleiding voor Inlandsche Artsen*) untuk mendengarkan gagasan-gagasannya. Demikianlah pada tanggal 20 Mei 1908 di STOVIA oleh pelajar-pelajar di sana didirikan organisasi bernama Budi Utomo dan Sutomo ditunjuk sebagai ketua.

Jawaban: B

18. Ketua *Indische Vereeniging* Nazir Pamoncak menegaskan politik nonkoperasi sebagai sendi perjuangan rakyat Indonesia. Kerjasama dengan si penjajah untuk mencapai cita-cita kemerdekaan Indonesia, tidak lain dari menipu diri sendiri. Kerjasama hanya mungkin antara dua golongan yang sama hak, kewajibannya, dan kepentingannya. Apabila syarat ini tidak dipenuhi, maka kerja sama berarti mempermainkan yang lemah oleh yang kuat, memperlakukan yang lemah sebagai alat untuk kepentingannya sendiri. Sebab itu *Indische Vereeniging* menolak kerjasama dan tetap menuju tujuan sendiri.

Jawaban: E

19. Perkembangan Perhimpunan Indonesia menjadi organisasi politik terutama merupakan hasil usaha Muhammad Hatta. Kegiatan Perhimpunan Indonesia diarahkan untuk mencapai tiga tujuan, pertama, menyadarkan mahasiswa agar semakin percaya merasa diri sebagai orang Indonesia. Kedua, Perhimpunan Indonesia harus berusaha menghapuskan gambaran tentang Indonesia yang diciptakan oleh pemerintah Belanda. Ketiga, yang terpenting adalah mereka harus mengembangkan ideologi yang kuat dan bebas dari pembatasan-pembatasan Islam dan komunisme.

Jawaban: D

20. Pemberontakan PKI di Madiun, dipimpin oleh Amir Syarifudin dan Muso. Pemberontakan ini merupakan pengkhianatan terhadap bangsa Indonesia.

Jawaban: A

21. Republik Demokrasi Timor Leste (RDTL), saat ini belum dikategorikan sebagai anggota ASEAN sepenuhnya. RDTL masih diberikan status *observer*. RDTL harus mengajukan aplikasi resmi untuk menjadi anggota ASEAN, untuk kemudian aplikasi tersebut dibahas oleh negara-negara anggota ASEAN. Perkembangan terakhir, negara-negara ASEAN memberikan dukungannya agar RDTL bergabung sebagai anggota ASEAN.

Jawaban: B

22. Pada KTT ASEAN di Bali 1976, telah ditandatangani oleh para menteri luar negeri dengan disaksikan oleh para kepala pemerintahan yang kemudian dokumen perjanjian tersebut dikenal dengan nama *Agreement on the Establishment of the ASEAN Secretariat* yang antara lain menyatakan bahwa tempat kedudukan Sekretariat ASEAN di Jakarta, ibu kota negara RI.

Jawaban: A

23. KAA menyepakati Dasa Sila Bandung yang dirumuskan sebagai prinsip-prinsip dasar bagi penyelenggaraan hubungan dan kerja sama antara bangsa-bangsa. Sejak saat itu proses pendirian GNB semakin mendekati kenyataan. Dalam proses ini tokoh-tokoh yang memegang peran kunci sejak awal adalah Presiden Mesir Gamal Abdel Nasser, Presiden Ghana Kwame Nkrumah, Perdana Menteri India Jawaharlal Nehru, Presiden Indonesia Soekarno, dan Presiden Yugoslavia Josip Broz Tito. Kelima tokoh dunia ini kemudian dikenal sebagai para pendiri GNB.

Jawaban: E

24. Dalam beberapa tahun terakhir kegiatan yang menonjol antara Indonesia dan Colombo Plan adalah program pelatihan penanganan *drug abuse* yang dikordinasikan oleh Badan Narkotika Nasional bekerjasama dengan beberapa pesantren di Indonesia di bawah organisasi masyarakat Nahdlatul Ulama (NU).

Jawaban: D

25. Indonesia telah terpilih sebagai anggota Dewan HAM PBB periode 2011-2014 dengan perolehan suara terbanyak yaitu 184 pada *resumed session* Sidang Majelis Umum PBB ke-65 di New York, tanggal 20 Mei 2011. Sidang pemilihan dipimpin oleh Presiden Majelis Umum PBB dan 188 negara anggota memberikan suaranya. Selain Indonesia, terdapat 14 negara lain yang terpilih sebagai anggota DHAM untuk periode 2011-2014, yaitu: Filipina, India, Kuwait, Republik Ceko, Rumania, Chili, Kosta Rika, Peru, Italia, Austria, Burkina Faso, Botswana, Kongo, dan Benin.

Jawaban: C

26. Teknik mengutip teks yang terdapat dalam buku harus memerhatikan urutan yang sesuai EBI. Nama pengarang yang lebih dari satu kata hanya ditulis nama belakangnya saja lalu diikuti tanda baca koma kemudian diikuti tahun terbit buku tersebut, tanda titik dua, serta halaman tempat pernyataan yang dikutip. Jadi, penulisan kutipan yang tepat adalah (Arif, 2009:32).

Jawaban: B

27. Pilihan jawaban E, yakni kata alam, diminati, dam gugusan menjadikan kalimat wacana pada soal kohesif dan koherensif. Kata tersebut sesuai dan efektif untuk mengisi kata yang masih rumpang dalam paragraf.

Jawaban: E

28. Gagasan utama paragraf terdapat pada kalimat pertama (NASA selesai menguji coba sistem komunikasi baru internet antarplanet). Gagasan utama merupakan ide yang menjadi pokok pembahasan dalam paragraf.

Jawaban: A

29. Pada soal, paragraf dikembangkan berdasarkan pola sebab-akibat, yaitu keadaan pasar uang dan pasar modal Indonesia yang belum pulih mengakibatkan pelaku pasar cemas (kalimat 6) sehingga pasar lebih memilih dolar AS dalam kondisi pasar global yang sedang rentan ini (kalimat 7). Jadi, kalimat ketujuh menyatakan akibat, sedangkan kalimat lainnya menyatakan sebab.

Jawaban: E

30. Topik-topik untuk kerangka karangan yang runtut adalah pilihan A. Pilihan ini sudah sistematis/runtut berdasarkan tema, yakni upaya mengatasi pergaulan bebas pada kaum remaja di perkotaan.

Jawaban: A

TES INTELEGENSIA UMUM

31. **Absen** = tidak masuk (sekolah, kerja, dsb); tidak hadir
Hadir = ada, datang
Tidak menentukan sikap = abstain
Ragu-ragu = abstain
Ada = hadir; telah sedia

Jawaban: A

32. **Penguapan** = proses, cara, perbuatan menguapi (menguapkan); kejadian menguap
Dehidrasi = kehilangan cairan tubuh
Rehidrasi = proses senyawaan kembali
Reboisasi = penghutanan kembali
Evakuasi = pengungsian atau pemindahan penduduk dari daerah-daerah yang berbahaya

Jawaban: D

33. **Acuh** = peduli; mengindahkan
Peduli = acuh
Perhatian = hal memperhatikan; apa yang diperhatikan; minat
Istimewa = khas; khusus
Hirau = memedulikan; mengacuhkan; mengindahkan; memperhatikan

Jawaban: B

34. **Atrofi** = penyusutan atau pengecilan ukuran suatu sel, jaringan, organ, atau bagian tubuh
Kalah = tidak menang atau dalam keadaan tidak menang
Juara = orang (regu) yang mendapat kemenangan dalam pertandingan yang terakhir
Piala = cawan berkaki dibuat dari emas, perak, dsb
Piagam = surat resmi yang berisi pernyataan pemberian hak, tanah, dsb atau berisi pernyataan dan peneguhan mengenai suatu hal

Jawaban: C

35. Tangan adalah bagian dari tubuh, sama halnya dahan adalah bagian dari pohon.

Jawaban: A

36. Genteng adalah salah satu bahan penyusun rumah, benang adalah salah satu bahan penyusun pakaian.

Jawaban: E

37. Keadaan tanpa kuman disebut steril, keadaan tanpa istri disebut duda.

Jawaban: D

38. Merupakan kelompok alat transportasi masal. Mobil pribadi tidak termasuk alat transportasi masal.

Jawaban: A

39. Merupakan kelompok peralatan listrik rumah tangga. Kompor gas tidak termasuk peralatan listrik.

Jawaban: E

40. Merupakan kelompok tumbuhan dikotil. Salah satu ciri tumbuhan dikotil adalah berbatang keras dan bercabang. Pohon pisang bukan termasuk tumbuhan dikotil.

Jawaban: A

41. Gunakan perbandingan senilai:
6 km = 16 menit
21 km = x menit
$6x = 21 \times 16$
$x = \frac{366}{6}$
$x = 56$ menit
06.10 + 00.56 = 06.66 = 07.06
Jadi, Dia sampai di kantornya pada pukul 07.06

Jawaban: D

42. Perbandingan pegawai wanita dan pria adalah 5 : 3, artinya jumlah pegawai wanita 5x dan jumlah pegawai pria 3x, sehingga jumlah keseluruhan adalah 8x
Wanita: $\frac{5x}{8x} \times 100\% = 62,5\%$
Pria: $\frac{3x}{8x} \times 100\% = 37,5\%$

Jawaban: E

43. Hal ini merupakan perbandingan terbalik
8 pekerja = 12 hari
z pekerja = 2 hari
$8 \times 12 = z \times 2$
$96 = 2z$
$48 = z$
Jadi banyaknya tambahan pekerja yang dibutuhkan adalah 48 – 8 = 40 pekerja.

Jawaban: C

44. Ahmad = a
Beno = b
Premi = 5% × a
Premi = 4% × b
5% × a = 4% × b

$$b = \frac{5\%}{4\%} \times \text{Rp}3.500.000,00$$
$$= \text{Rp}4.375.000,00$$

Jawaban: D

45. 20% dari s = $\frac{20}{100} \times s = 0,2\ s = 4m$
m = (0,2 : 4)s
m = 0,05
30% dari s = $\frac{30}{100} \times s = 0,3\ s = 2n$
n = (0,3 : 2)s
n = 0,15
m+n = (0,05 + 0,15) = 0,2 = 20%

Jawaban: A

46. $\frac{4}{3}$ = 1,333
125% = 1,25
$\frac{14}{16}$ = 0,875
$\frac{\sqrt{36}}{16}$ = 1,5
0,99
1,4 x 0,8 = 1,2

Jawaban: C

47.

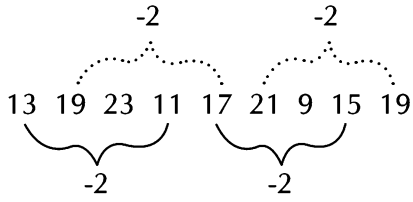

Jawaban: D

48. Deret Fibonacci
2 3 5 8 13 21 34 55
= **2 3** *(2+3)* **5** *(3+5)* **8** *(5+8)* **13** *(8+13)* **21** *(13+21)* **34** *(21+34)* **55**

Jawaban: D

49. D, E, F, I, H, G, J, K, **L**, **O**, **N**, **M**
(D, E, F,) (I, H, G,) (J, K, **L**,) (**O**, **N**, **M**)
Perhatikan pada kelompok huruf kedua, urutannya dibalik

Jawaban: A

50.

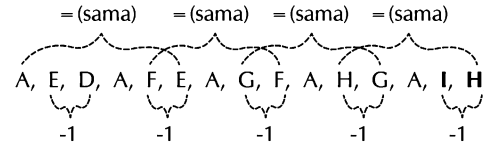

Abaikan huruf A!
Huruf kedua adalah huruf setelah huruf ketiga
Huruf ketiga = huruf keenam,
huruf keenam = huruf kesembilan
A, E, D, A, F, E, A, G, F, A, H, G, **A**, **I**, **H**,

Jawaban: B

51. Semua karyawan ⇒ Gaji
Sebagian karyawan ⇒ Bonus
Jadi, sebagian karyawan mendapat gaji dan bonus.

Jawaban: C

52. Rumah sakit ⇒ tidak semua karena sakit
Arif ⇒ Rumah sakit
Maka, Arif belum tentu sakit.

Jawaban: D

53. Pengurus HRD ⇒ berjiwa sosial
Sebagian karyawan ⇒ Pengurus HRD
Maka, sebagian karyawan harusnya berjiwa sosial.

Jawaban: E

54. Teladan ⇒ terkenal
Aktif ⇒ teladan
Sebagian PT X ⇒ terkenal
Maka, karyawan PT X yang aktif pasti terkenal di Jakarta.

Jawaban: D

55. Kota Indah ⇒ banyak wisatawan
Kota A ⇒ indah
Kota B ⇒ tidak indah
Maka, Kota A akan banyak dikunjungi wisatawan dan Kota B tidak banyak dikunjungi wisatawan.

Jawaban: D

56. Bandara internasional + Program subsidi pertanian = $ 4 juta + $ 2 juta = $ 6 juta
Total biaya program musik sekolah dan radio nasional adalah $ 1 juta, jumlah yang tersisa setelah bandara internasional dan subsidi pertanian didanai.

Jawaban: A

57. Program subsidi pertanian + Radio nasional + Pinjaman usaha kecil = $ 2 juta + $ 0,5 juta + $ 3 juta = $ 5,5 juta
Dua program yang totalnya $ 1,5 juta itu hanya perbaikan pelabuhan dan program musik sekolah.

Jawaban: B

58. Program subsidi pertanian + Radio nasional + Pinjaman usaha kecil = $ 2 juta + $ 0,5 juta + $ 3 juta = $ 5,5 juta
Satu-satunya program tunggal yang membutuhkan dana $ 1,5 juta adalah renovasi gedung senat.

Jawaban: D

59.

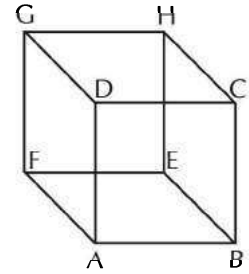

Perhatikan gambar berikut!

ABEF → Merah
DCHG → Hitam
ABCD → Hijau
EFGH → Biru
AFGD → Putih
BCHE → Cokelat

Jadi, sisi yang berlawanan dengan cokelat adalah putih.

Jawaban: B

60.

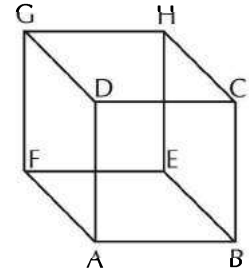

Perhatikan gambar berikut!

ABEF → Merah
DCHG → Hitam
ABCD → Hijau
EFGH → Biru
AFGD → Putih
BCHE → Cokelat

Jadi, sisi yang berlawanan dengan hijau adalah biru.

Jawaban: C

TES KARAKTERISTIK PRIBADI

61. Soal ini bertujuan untuk mengetahui sejauh mana integritas Anda dalam mematuhi peraturan yang ada di lingkungan kerja Anda tanpa terpengaruh imbalan materi.

Pilihan Jawaban	Poin Nilai
A	2
B	3
C	4
D	5
E	1

62. Tujuan soal ini adalah untuk mengetahui kejujuran Anda ketika melihat adanya kecurangan yang terjadi di sekitar Anda.

Pilihan Jawaban	Poin Nilai
A	2
B	1
C	5
D	3
E	4

63. Soal ini bertujuan untuk mengetahui sejauh mana integritas Anda ketika dihadapkan dengan situasi dimana Anda dapat memilih antara berbuat curang atau jujur untuk mencapai tujuan Anda.

Pilihan Jawaban	Poin Nilai
A	1
B	3
C	2
D	5
E	4

64. Soal ini bertujuan untuk mengetahui sejauh mana Anda profesional dalam menggunakan fasilitas kantor.

Pilihan Jawaban	Poin Nilai
A	1
B	2
C	4
D	5
E	3

65. Soal ini bertujuan untuk mengetahui pemahaman Anda atas pentingnya kontribusi tim atau rekan kerja dalam mencapai tujuan-tujuan organisasi.

Pilihan Jawaban	Poin Nilai
A	3
B	1
C	2
D	5
E	4

66. Tujuan dari soal ini adalah untuk mengetahui seberapa Anda paham atas pentingnya lingkungan kerja yang kondusif guna meningkatkan produktifitas.

Pilihan Jawaban	Poin Nilai
A	2
B	1
C	4
D	3
E	5

67. Tujuan dari soal ini adalah untuk mengetahui seberapa Anda paham atas pentingnya lingkungan kerja yang kondusif guna meningkatkan produktifitas.

Pilihan Jawaban	Poin Nilai
A	5
B	4
C	3
D	1
E	2

68. Soal ini bertujuan untuk mengetahui tanggung jawab Anda sebagai pimpinan ketika terjadi masalah yang terjadi dalam tim yang dapat mengakibatkan kendala tercapainya tujuan organisasi.

Pilihan Jawaban	Poin Nilai
A	5
B	1
C	4
D	2
E	3

69. Soal ini bertujuan untuk mengetahui pemahaman Anda atas pentingnya kontribusi tim atau rekan kerja dalam mencapai tujuan-tujuan organisasi.

Pilihan Jawaban	Poin Nilai
A	5
B	1
C	3
D	2
E	4

70. Tujuan dari soal ini adalah untuk mengetahui sikap Anda ketika berhadapan dengan tantangan dalam mencapai tujuan.

Pilihan Jawaban	Poin Nilai
A	2
B	1
C	5
D	4
E	3

71. Soal ini bertujuan untuk mengetahui seberapa kreatif Anda dalam memberikan gagasan dan inovasi bagi perkembangan organisasi Anda.

Pilihan Jawaban	Poin Nilai
A	5
B	4
C	3
D	2
E	1

72. Tujuan dari soal ini adalah untuk mengetahui sikap Anda ketika kepentingan pribadi Anda berbenturan dengan pekerjaan kantor.

Pilihan Jawaban	Poin Nilai
A	3
B	2
C	1
D	5
E	4

73. Soal ini bertujuan untuk mengetahui inisiatif yang Anda lakukan ketika kepentingan pribadi Anda berbenturan dengan kepentingan pekerjaan.

Pilihan Jawaban	Poin Nilai
A	5
B	2
C	1
D	3
E	4

74. Soal ini bertujuan untuk mengetahui kepedulian Anda terhadap lingkungan dan masyarakat di sekitar Anda.

Pilihan Jawaban	Poin Nilai
A	5
B	2
C	3
D	4
E	1

75. Tujuan dari soal ini adalah untuk mengetahui rasa kepedulian Anda terhadap pekerjaan ketika kepentingan pribadi Anda berbenturan dengan kepentingan pekerjaan.

Pilihan Jawaban	Poin Nilai
A	5
B	4
C	3
D	2
E	1

76. Soal ini bertujuan untuk melihat kepedulian dan kesigapan Anda ketika melihat orang lain mengalami kesulitan.

Pilihan Jawaban	Poin Nilai
A	4
B	2
C	1
D	3
E	5

77. Soal ini bertujuan untuk melihat kepedulian dan kesigapan Anda ketika melihat orang lain mengalami kesulitan namun berbenturan dengan kepentingan pribadi Anda.

Pilihan Jawaban	Poin Nilai
A	2
B	3
C	5
D	1
E	4

78. Tujuan dari soal ini adalah untuk melihat kepedulian dan kesigapan Anda ketika rekan kerja atau atasan Anda mengalami kesulitan dalam menyelesaikan pekerjaan.

Pilihan Jawaban	Poin Nilai
A	2
B	4
C	1
D	3
E	5

79. Soal ini bertujuan untuk mengetahui sikap Anda dalam menjalin hubungan dengan rekan kerja yang usianya lebih tua.

Pilihan Jawaban	Poin Nilai
A	5
B	2
C	1
D	4
E	3

80. Tujuan dari soal ini adalah untuk mengetahui cara anda beradaptasi dengan lingkungan dan rekan kerja yang baru.

Pilihan Jawaban	Poin Nilai
A	3
B	1

C	5
D	2
E	4

81. Soal ini bertujuan untuk mengetahui sikap Anda ketika rencana yang sudah Anda susun tidak berjalan sesuai dengan rencana. Langkah apa yang akan Anda lakukan untuk mengatasi hal tersebut.

Pilihan Jawaban	Poin Nilai
A	3
B	2
C	5
D	4
E	1

82. Soal ini bertujuan untuk mengetahui sikap Anda ketika rencana yang sudah Anda susun tidak berjalan sesuai dengan rencana. Langkah apa yang akan Anda lakukan untuk mengatasi hal tersebut.

Pilihan Jawaban	Poin Nilai
A	1
B	4
C	2
D	5
E	3

83. Soal ini bertujuan untuk mengetahui kemampuan Anda mengendalikan diri ketika mendapatkan pujian dari orang lain. Apakah pujian itu Anda jadikan motivasi atau membuat Anda menjadi tinggi hati.

Pilihan Jawaban	Poin Nilai
A	1
B	3
C	2
D	5
E	4

84. Tujuan dari soal ini adalah untuk mengetahui kemampuan Anda dalam mengemukakan pendapat dengan bijak tanpa menyakiti orang lain.

Pilihan Jawaban	Poin Nilai
A	1
B	2
C	5
D	4
E	3

85. Tujuan dari soal ini adalah untuk mengetahui kemampuan memimpin dengan bijaksana.

Pilihan Jawaban	Poin Nilai
A	2
B	5
C	3
D	1
E	4

86. Soal ini bertujuan untuk mengetahui kemampuan Anda dalam bekerja secara individu maupun dalam kelompok.

Pilihan Jawaban	Poin Nilai
A	1
B	3
C	5
D	4
E	2

87. Tujuan dari soal ini adalah untuk mengetahui kemampuan Anda dalam mendelegasikan tugas dan wewenang dalam kelompok Anda.

Pilihan Jawaban	Poin Nilai
A	3
B	2
C	4
D	5
E	1

88. Tujuan dari soal ini adalah untuk mengetahui kemampuan manajemen waktu Anda.

Pilihan Jawaban	Poin Nilai
A	2
B	4
C	3
D	5
E	1

89. Soal ini bertujuan untuk mengetahui pemahaman Anda mengenai pentingnya pendidikan dalam kehidupan seseorang.

Pilihan Jawaban	Poin Nilai
A	4
B	5
C	2
D	1
E	3

90. Soal ini bertujuan untuk mengetahui pemahaman Anda mengenai pentingnya pendidikan dalam kehidupan seseorang.

Pilihan Jawaban	Poin Nilai
A	3
B	4
C	5
D	2
E	1

91. Soal ini bertujuan untuk mengetahui usaha Anda dalam menyelesaikan pekerjaan yang menjadi tanggung jawab Anda.

Pilihan Jawaban	Poin Nilai
A	2
B	5
C	4
D	1
E	3

92. Tujuan dari soal ini adalah untuk mengetahui usaha Anda untuk bertanggung jawab menyelesaikan masalah.

Pilihan Jawaban	Poin Nilai
A	2
B	3
C	5
D	4
E	1

93. Tujuan dari soal ini adalah untuk mengetahui kemampuan Anda melakukan perencanaan dalam bekerja secara kelompok.

Pilihan Jawaban	Poin Nilai
A	1
B	3
C	4

D	5
E	2

94. Soal ini bertujuan untuk mengetahui kemampuan Anda mendelegasikan tugas dan wewenang sesuai porsinya dan kepada orang yang tepat.

Pilihan Jawaban	Poin Nilai
A	3
B	4
C	5
D	2
E	1

95. Tujuan dari soal ini adalah untuk mengetahui kemampuan Anda untuk melaksanan tugas individu dan kelompok secara berimbang.

Pilihan Jawaban	Poin Nilai
A	1
B	3
C	5
D	2
E	4

96. Tujuan dari soal ini adalah untuk mengetahui usaha Anda untuk bertanggung jawab menyelesaikan masalah dalam kelompok.

Pilihan Jawaban	Poin Nilai
A	4
B	2
C	3
D	1
E	5

97. Soal ini bertujuan untuk mengetahui sikap Anda ketika melihat hal yang tidak semestinya terjadi di hadapan Anda.

Pilihan Jawaban	Poin Nilai
A	1
B	2
C	3
D	4
E	5

98. Tujuan dari soal ini adalah untuk mengetahui kemampuan Anda menjalin relasi dengan orang lain untuk meningkatkan kinerja.

Pilihan Jawaban	Poin Nilai
A	4
B	3
C	5
D	2
E	1

99. Tujuan dari soal ini adalah untuk mengetahui kemampuan Anda menjalin relasi dengan orang lain untuk meningkatkan kinerja.

Pilihan Jawaban	Poin Nilai
A	1
B	4
C	5
D	2
E	3

100. Soal ini bertujuan untuk mengetahui kemampuan Anda untuk mengemukakan pendapat dan bernegosiasi dengan orang lain.

Pilihan Jawaban	Poin Nilai
A	3
B	2
C	4
D	5
E	1