Classification des signaux

Placez dans les carrés ci-dessous le nombre correspondant.

temps / amplitude	signal à temps continu	signal à temps discret (☐)
signal à valeurs continues	☐ ☐	☐ ☐
signal à valeurs discrètes (☐)	☐	☐ ☐

1 signal quantifié
2 signal échantillonné
3 signal analogique
4 signal numérique
5 quantification
6 échantillonnage
7 numérisation

8

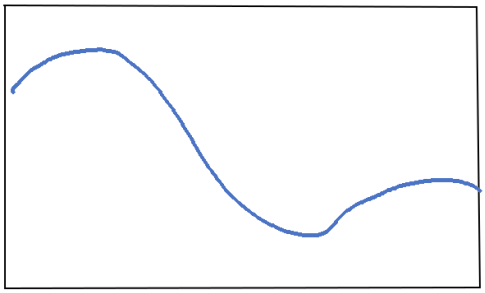

9

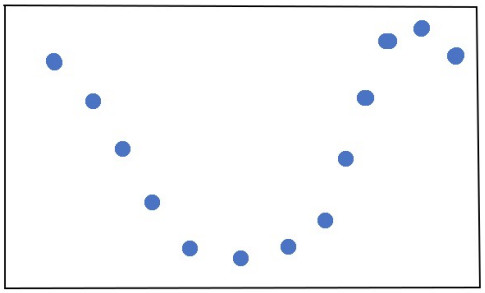

10

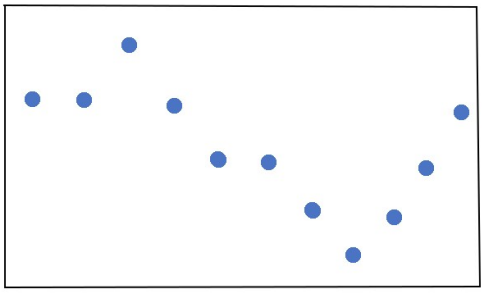

11

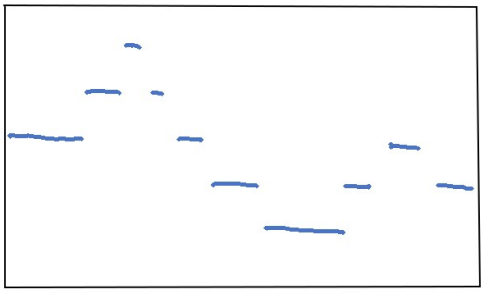