Encuesta de percepción sobre gráficos electorales

Encuesta de percepción elaborada para el Trabajo de Fin de Máster "**Comunicación visual en procesos electorales**". Máster universitario en Big Data y Ciencia de Datos. Universidad Internacional de Valencia. Verano de 2024

* Indica que la pregunta es obligatoria

Aclaraciones previas

Esta es una encuesta totalmente anónima y de tus respuestas no se va a hacer otro uso que el estadístico para la extracción de conclusiones para mi TFM.
En él se estudian los diferentes tipos de gráficos e infografías usados en la prensa e Internet para visualizar resultados electorales. Aquí se utilizan ejemplos de ellos, siempre referidos a los resultados de las últimas elecciones generales.
Muchas gracias por tu colaboración.
Saioa.

1. Género

Marca solo un óvalo.

- Mujer
- Hombre
- Otro

2. Edad:

Marca solo un óvalo.

- 18 - 30 años
- 31 - 40
- 41 - 50
- 50 - 65
- Más de 65

3. Formación

Marca solo un óvalo.

- Primaria
- Secundaria
- Universitaria

4. Habitualmente, tu **interés** por los resultados en las **elecciones** generales españolas es...

Marca solo un óvalo.

- Muy bajo
- Bajo
- Alto
- Muy alto

5.

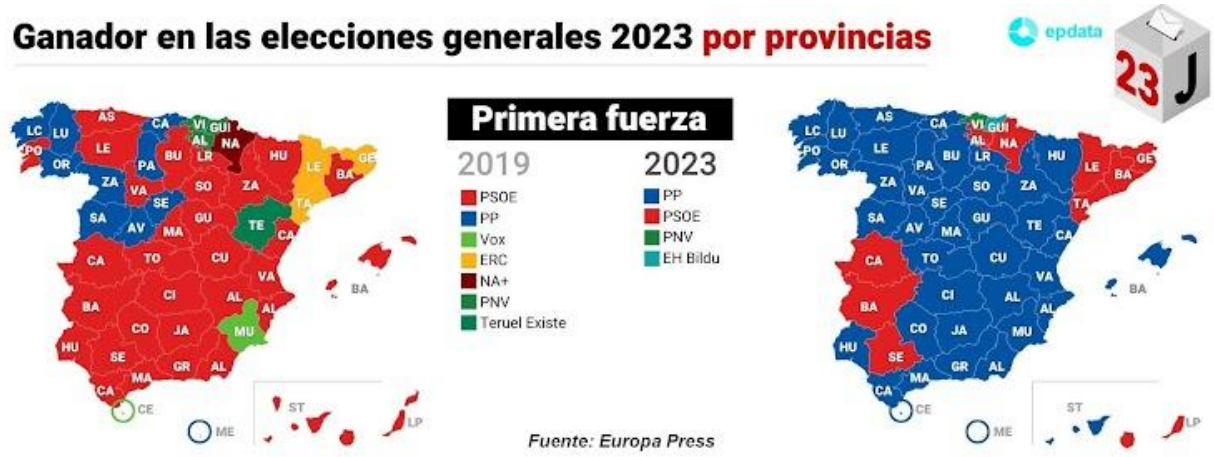

A la vista de estos dos mapas, señala la(s) que consideres conclusiones correcta(s):

Selecciona todos los que correspondan.

- [ ] El ganador, con amplia mayoría, de las elecciones en 2023 fue el PP y en 2019 el PSOE
- [ ] La fuerza más votada en la mayoría de las provincias en 2023 fue el PP
- [ ] En Cataluña, en 2023, el PSOE obtuvo la mayoría de los votos, al contrario que en 2019

6.

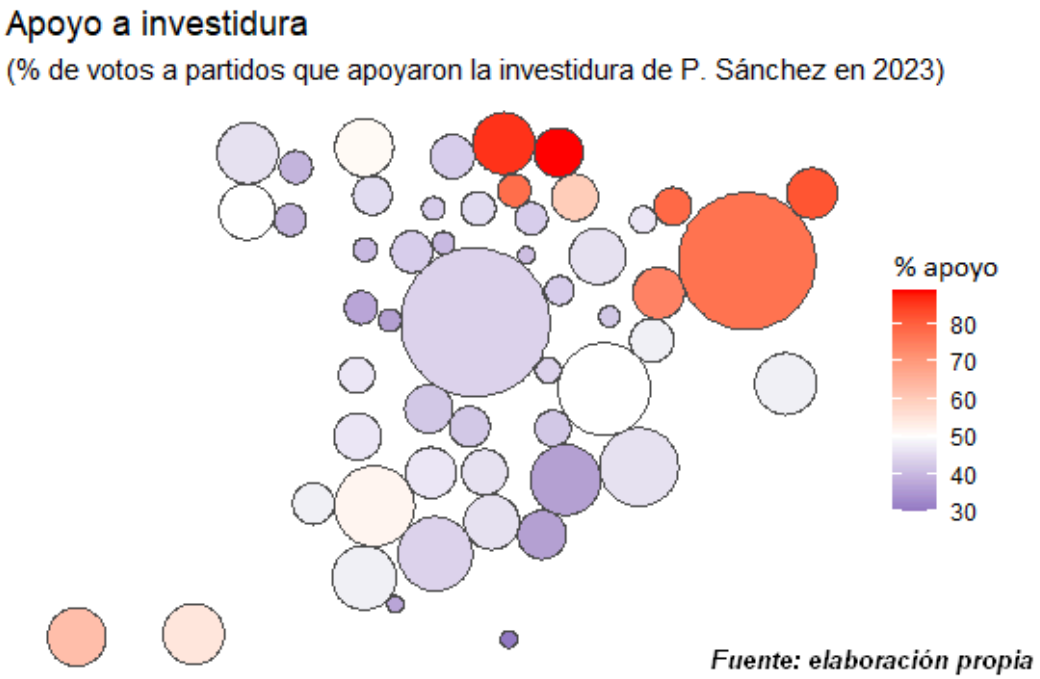

A la vista del gráfico, donde cada provincia se representa mediante un círculo de tamaño proporcional a su población, señala la(s) que consideres conclusiones correcta(s):

Selecciona todos los que correspondan.

- [ ] Guipúzcoa y Navarra tienen una población parecida
- [ ] En Guipúzcoa y Navarra el porcentaje de voto al PSOE fue muy parecido.
- [ ] En Barcelona, la mayoría de los votos fue a partidos que apoyaron la investidura de P. Sánchez
- [ ] El porcentaje de votos a partidos que se opusieron a la investidura fue mayor en La Coruña que en Lugo

¿Cómo de claro y de interesante te parece cada uno de los siguientes gráficos electorales?

(En escalas del 1 al 5 con 1 = Muy confuso, 5 = Muy claro y 1 = Nada interesante, 5 = Muy interesante)

7.

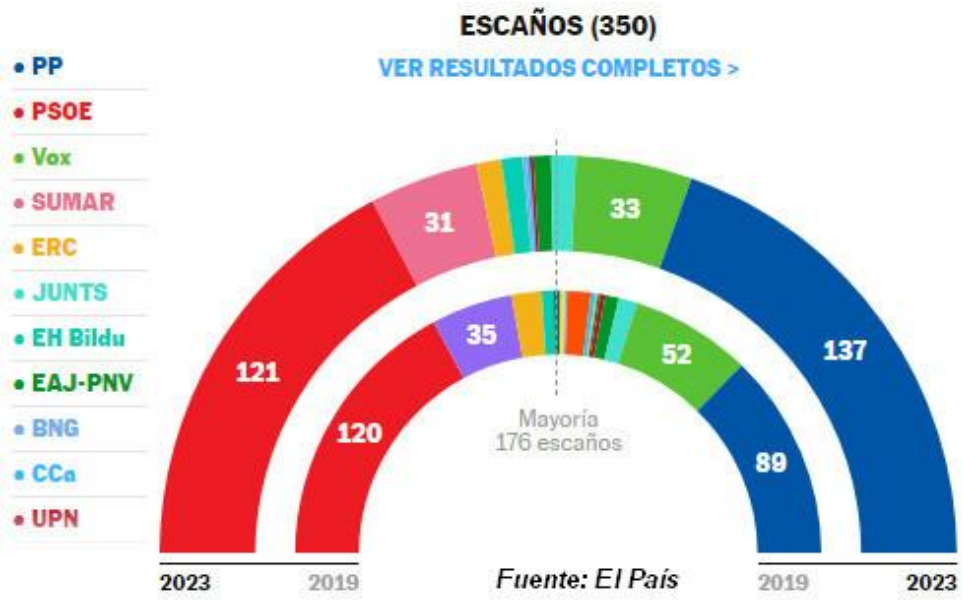

Gráfico de Hemiciclo *

Marca solo un óvalo por fila.

	1	2	3	4	5
Claridad:	◯	◯	◯	◯	◯
Interés	◯	◯	◯	◯	◯

8.

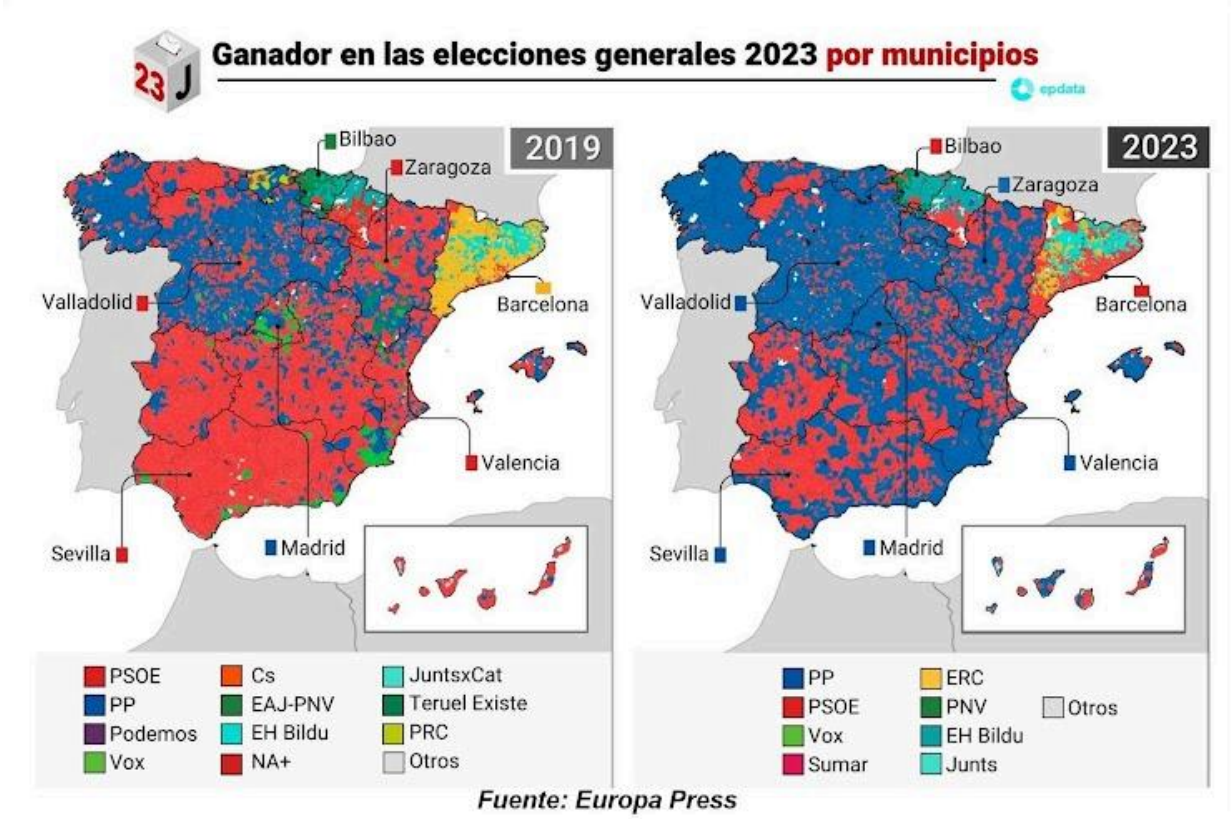

Coropleta municipal *

Marca solo un óvalo por fila.

	1	2	3	4	5
Claridad:	◯	◯	◯	◯	◯
Interés	◯	◯	◯	◯	◯

9.

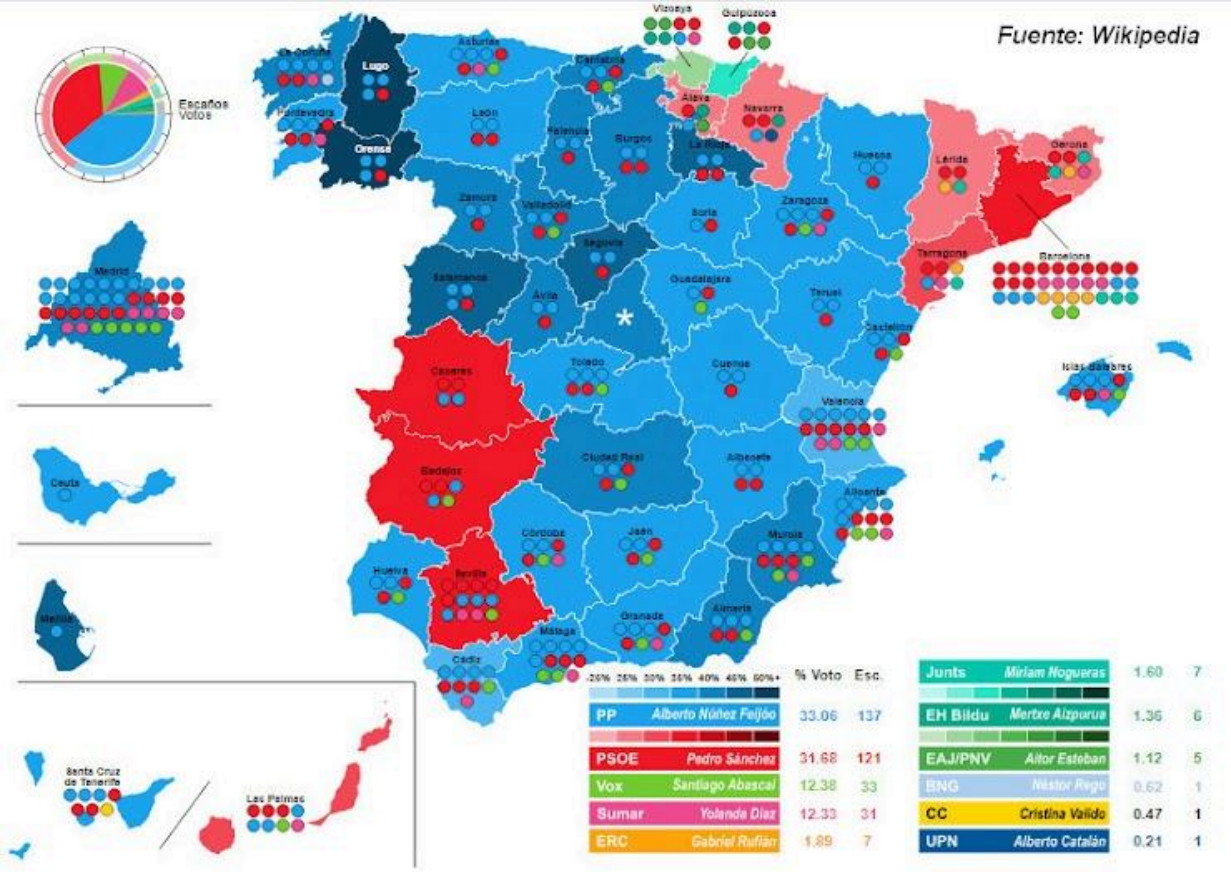

Combinado *

Marca solo un óvalo por fila.

	1	2	3	4	5
Claridad:	◯	◯	◯	◯	◯
Interés	◯	◯	◯	◯	◯

10.

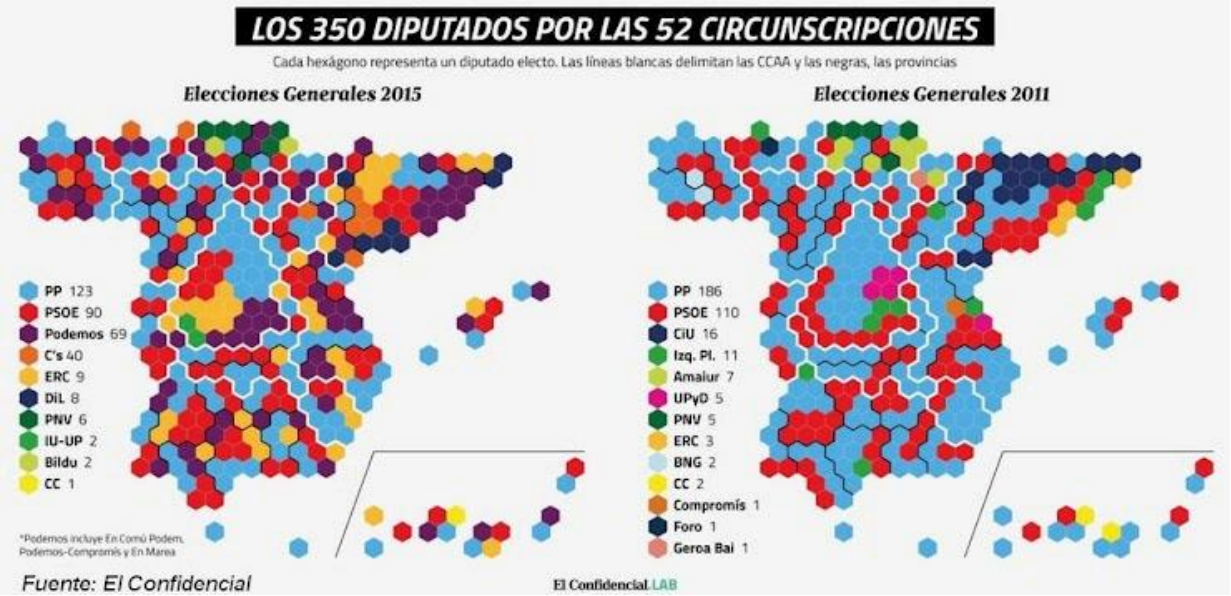

Cartograma hexagonal *

Marca solo un óvalo por fila.

	1	2	3	4	5
Claridad:	◯	◯	◯	◯	◯
Interés	◯	◯	◯	◯	◯

11. **¿Qué importancia otorgas a cada uno de los siguientes aspectos a visualizar de los resultados electorales?** (en una escala de 1 a 5 con 1= Muy poca importancia y 5 = Gran importancia)

Marca solo un óvalo por fila.

	1	2	3	4	5
Partido con mayor número de escaños					
Composición del Congreso y posibles mayorías que determinen quién gobernará					
Resultados en las diferentes provincias y comunidades					
Resultados en mi provincia					
Porcentaje de votos a cada partido					
Cambios respecto a las elecciones anteriores					
Porcentajes de participación					

12. ¿Crees que alguno de los gráficos o mapas anteriores puede resultar engañoso o inducir a una interpretación sesgada?
Señala cuál o cuales

Selecciona todos los que correspondan.

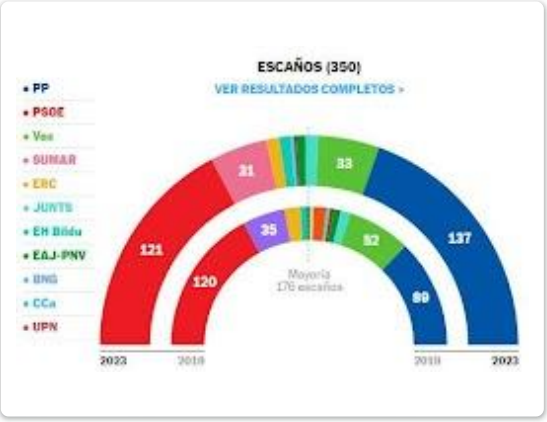

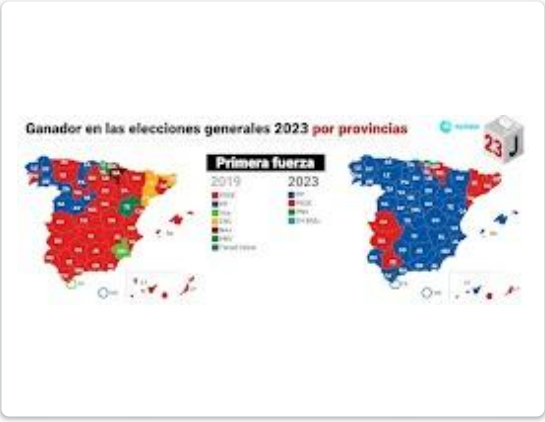

☐ El gráfico de Hemiciclo

☐ El coropleta provincial

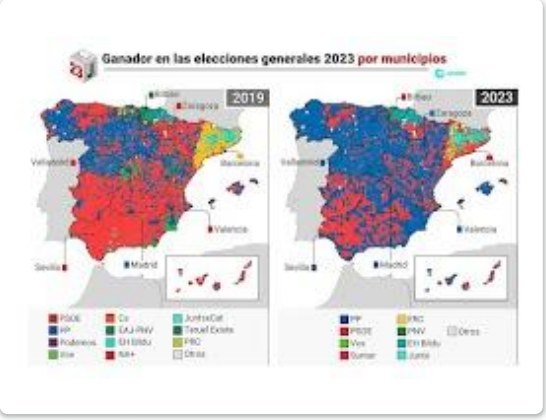

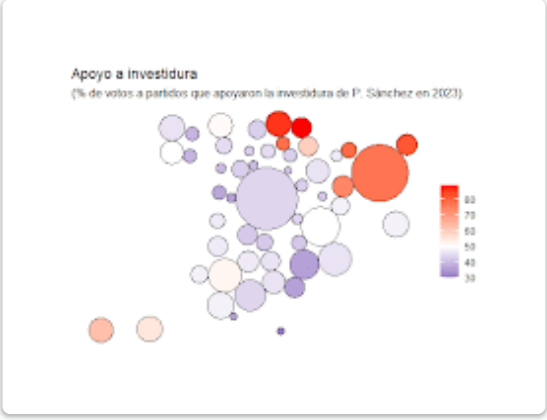

☐ El coropleta municipal

☐ El cartograma de círculos

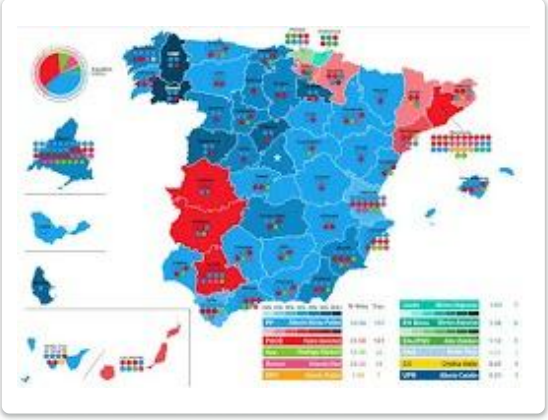

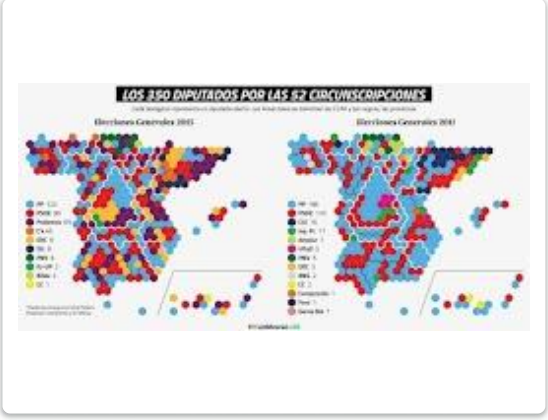

☐ El combinado

☐ El cartograma

- [ ] Ninguno de los anteriores

13. En caso de haber señalado en la pregunta anterior alguno de los gráficos, aclara brevemente el motivo por el que puede resultar engañoso

14. Muchas gracias por tu colaboración. Si quieres añadir algún comentario, puedes hacerlo aquí.

Este contenido no ha sido creado ni aprobado por Google.

Google Formularios