HALF YEARLY EXAMINATION 2023-24

Max.marks: 50

Class : I — ARABIC — Time: 2 Hrs

Name: .....Div: .....Roll.No: .....

I نَرْسُمُ الدَّائِرَة حَوْلَ حَرْفٍ من الكلمة 5×1=5 Draw a circle around the letter from the words

1. ثَعْلَب (ث)
2. فَرَاشَة (ف)
3. مَسْجِد (م)
4. زَوْرَق (ز)
5. طَمَاطِم (ط)

II نَضَع عَلامَة الصَحِيحة لِكَلِمة مُنَاسِبَة للصُورَة

5×1=5 Put the tick mark on the correct name of the picture

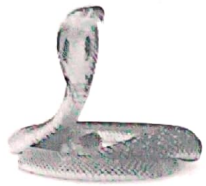

ثُعْبَان | ثَعْلَب

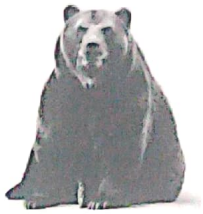

دُبّ | ظَبْي

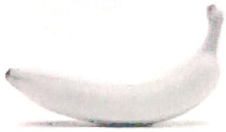

وَرْد | مَوز

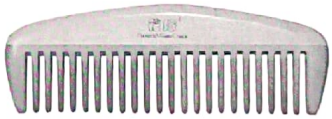

مِرْآة | مُشْط

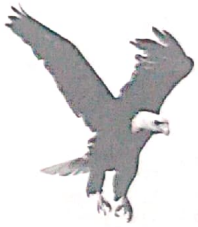

بَبْغَاء | صَقْر

III نُكَمِّل كَمَا فِي المِثَال 10×1=10 Complete the pattern as the example

مِثَال : بَ بِ بُ بْ

وَ ..... وُ .....

ثَ ..... ثُ .....

..... مِ مُ .....

زَ	.....	زُ	.....
.....	صِ	.....	صْ
دَ	.....	دُ	.....
.....	طِ	.....	طْ
سَ	.....	سُ	.....
.....	فِ	فُ	.....
تَ	.....	تُ	.....

IV نَصِل بِمَا يُنَاسِب Match the following 5×1=5

1. بُرتُقَال 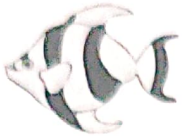

2. مَوْز 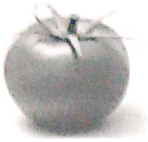

3. تِمْسَاح 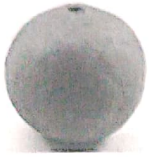

4. طَمَاطِم 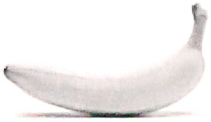

5. سَمَك 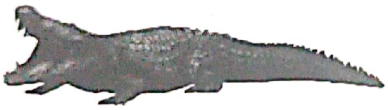

V نَضَع خَطًا تَحْتَ الصَحِيح Underline the correct one 5×1=5

1. ذَلْو دَلْو 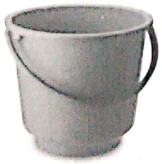

2. سُلَحْفَاة شُلَحْفَاة 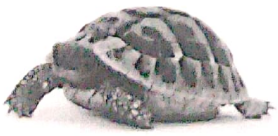

3. ظبي

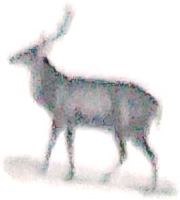

ظبي

4. أذن

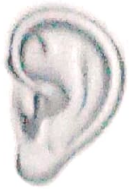

أذن

5. مشط

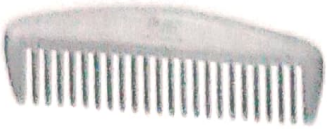

مشط

5×1=5

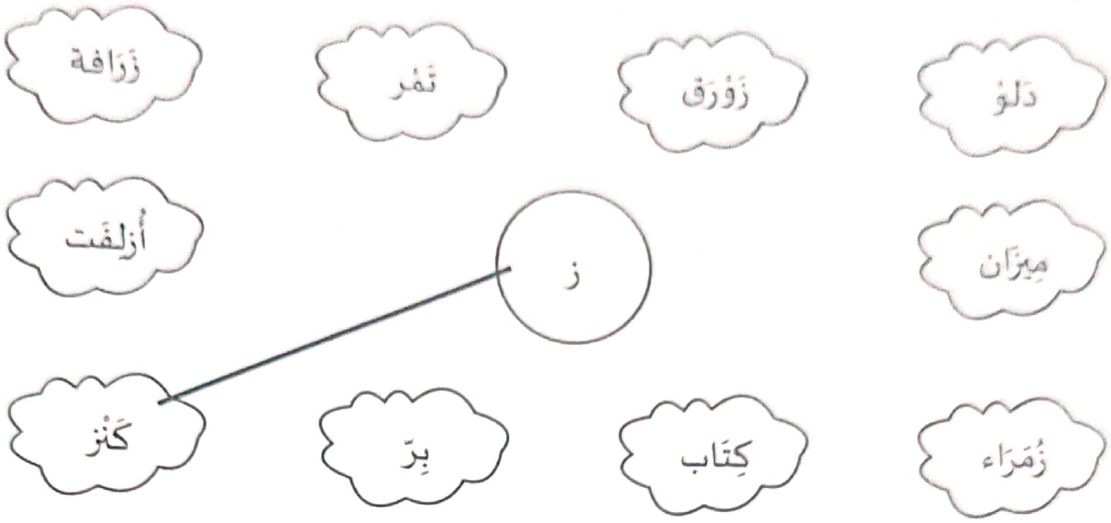

VI نَرْسُمُ كَمَا فِي المِثَال

Draw as shown in the example

5×1=5

VII نَقْرَأُ الصُّورَةَ وَنُكَمِّل

Read the pictures and complete the words

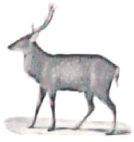

1. .....بي

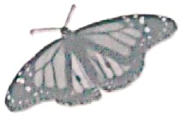

2.

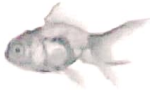

.....رَاشَة

3. .....مَك

4.

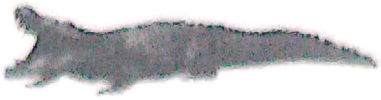

.....مُسَاح

5. .....شْط

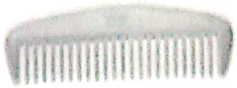

VIII نَرْسُمُ حَوْلَ حَرْفِ المَدّ

5×1=5 Draw a circle around the "Madd" letter

بَابِل وُجُوه تِمْسَاح يَقُوبُ وَاحِد

IX نُلَوِّنُ صُورَتَيْنِ مُنَاسِبَتَيْنِ بِالْكَلِمَتَيْنِ مِنَ الدَّائِرَة

2×2½=5 Find the suitable picture for the word and colour the same

بَبْغَاء	تِمْسَاح

.1

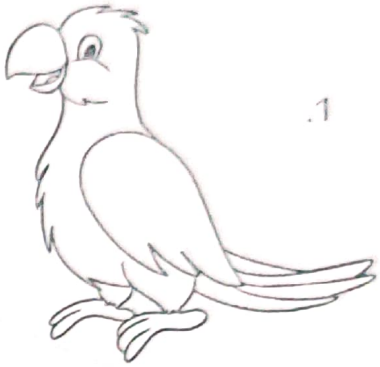

.2

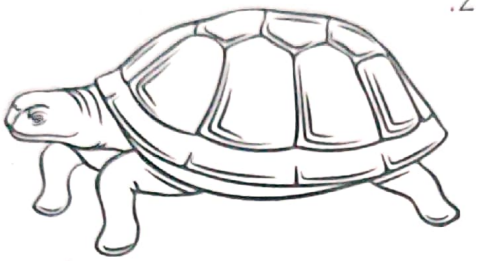

.3

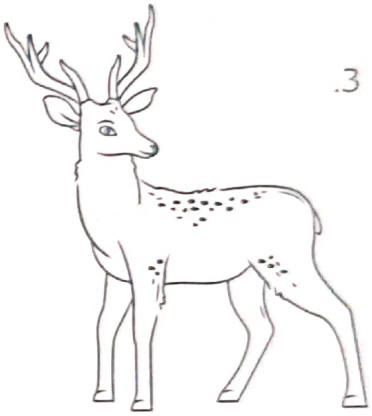

.4

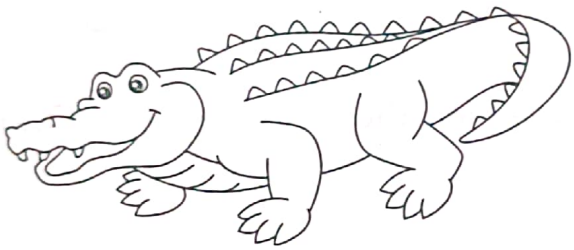