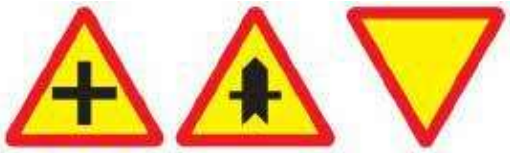

Câu hỏi 305:

Biển nào báo hiệu "Đường giao nhau" của các tuyến đường cùng cấp?

Biển 1 Biển 2 Biển 3

1- Biển 1.
2- Biển 2.
3- Biển 3.

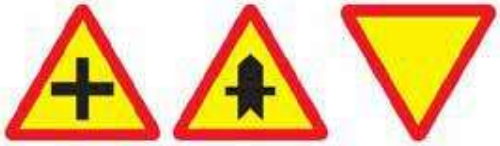

Câu hỏi 306:

Biển nào báo hiệu "Giao nhau với đường không ưu tiên"?

Biển 1 Biển 2 Biển 3

1- Biển 1.
2- Biển 2.
3- Biển 3.

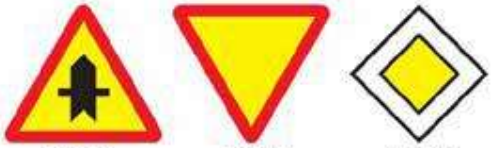

Câu hỏi 307:

Biển nào báo hiệu "Giao nhau với đường không ưu tiên"?

Biển 1 Biển 2 Biển 3

1- Biển 1.
2- Biển 2.
3- Biển 3.
4- Biển 2 và 3.

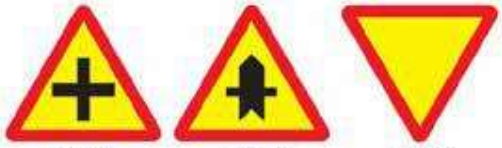

Câu hỏi 308:

Biển nào báo hiệu "Giao nhau với đường ưu tiên"?

Biển 1 Biển 2 Biển 3

1- Biển 1.
2- Biển 2.
3- Biển 3.
4- Cả ba biển.

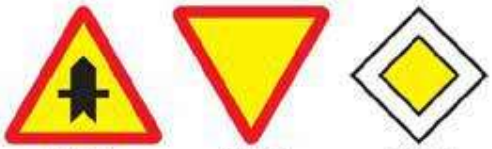

Câu hỏi 309:

Biển nào báo hiệu "Giao nhau với đường ưu tiên"?

Biển 1 Biển 2 Biển 3

1- Biển 1 và 3.
2- Biển 2.
3- Biển 3.

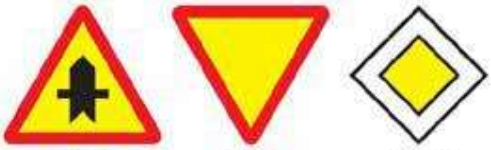

Câu hỏi 310:

Biển nào báo hiệu, chỉ dẫn xe đi trên đường này được quyền ưu tiên qua nơi giao nhau?

Biển 1 Biển 2 Biển 3

1- Biển 1 và 2.
2- Biển 1 và 3.
3- Biển 2 và 3.
4- Cả ba biển.

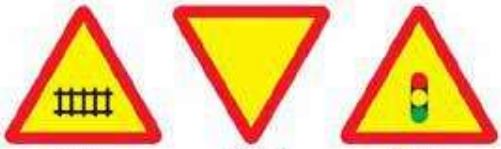

Câu hỏi 311:

Biển nào báo hiệu sắp đến chỗ giao nhau nguy hiểm?

Biển 1 Biển 2 Biển 3

1- Biển 1.
2- Biển 1 và 2.
3- Biển 2 và 3.
4- Cả ba biển.

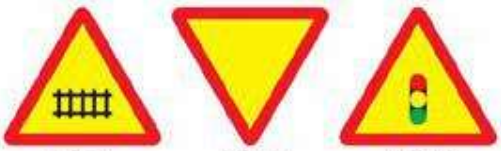

Câu hỏi 312:

Biển nào báo hiệu "Giao nhau có tín hiệu đèn"?

Biển 1 Biển 2 Biển 3

1- Biển 1.
2- Biển 2.
3- Biển 3.
4- Cả ba biển.

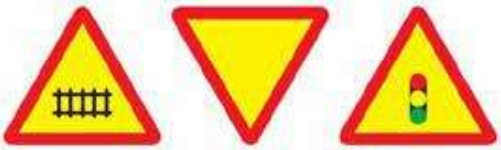

Câu hỏi 313:

Biển nào báo hiệu "Giao nhau với đường sắt có rào chắn"?

1- Biển 1.
2- Biển 2 và 3.
3- Biển 3.

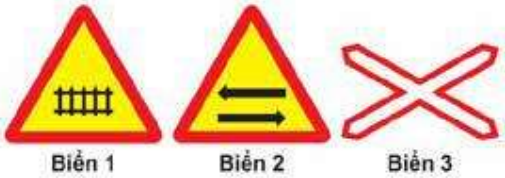

Câu hỏi 314:

Biển nào báo hiệu nguy hiểm giao nhau với đường sắt?

1- Biển 1 và 2.
2- Biển 1 và 3.
3- Biển 2 và 3.
4- Cả ba biển.

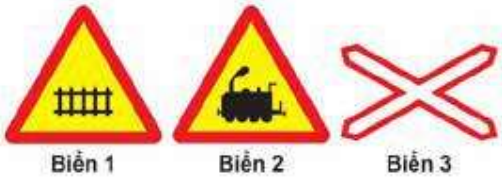

Câu hỏi 315:

Biển nào báo hiệu Đường sắt giao nhau với đường bộ không có rào chắn?

1- Biển 1 và 2.
2- Biển 1 và 3.
3- Biển 2 và 3.
4- Cả ba biển.

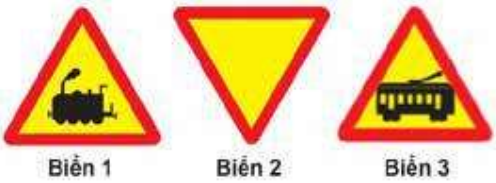

Câu hỏi 316:

Biển nào báo hiệu sắp đến chỗ giao nhau giữa đường bộ và đường sắt?

1- Biển 1.
2- Biển 2.
3- Biển 3.
4- Biển 1 và 3.

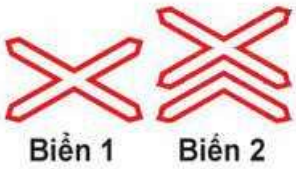

Câu hỏi 317:

Hai biển này có ý nghĩa gì?

1- Để chỉ nơi đường sắt giao vuông góc với đường bộ không có rào chắn.
2- Để báo trước sắp đến vị trí giao cắt đường bộ với đường sắt cùng mức, không vuông góc và không có người gác, không có rào chắn.
3- Nơi đường sắt giao nhau với đường bộ.

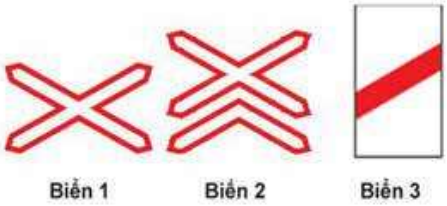

Câu hỏi 318:

Biển nào báo hiệu "Nơi đường sắt giao vuông góc với đường bộ"?

1- Biển 1.
2- Biển 2.
3- Biển 3.
4- Biển 1 và 2.

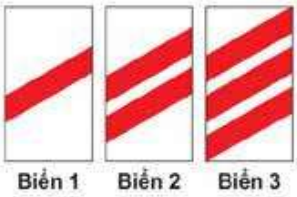

Câu hỏi 319:

Các biển này có ý nghĩa gì?

1- Nơi đường sắt giao nhau với đường bộ.
2- Nơi đường sắt giao vuông góc với đường bộ.
3- Để báo trước sắp đến vị trí đường sắt giao không vuông góc với đường bộ, không có người gác và không có rào chắn.

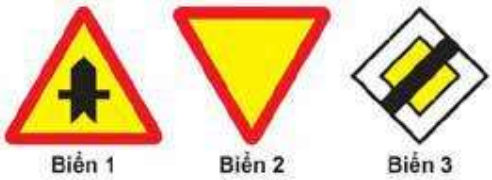

Câu hỏi 320:

Biển nào báo hiệu "Hết đoạn đường ưu tiên"?

1- Biển 1.
2- Biển 2.
3- Biển 3.

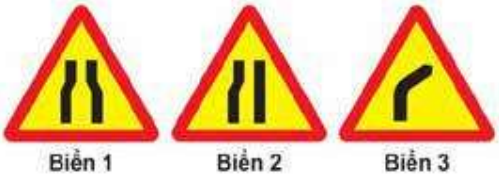

Câu hỏi 321:
Biển nào báo hiệu "Đường bị thu hẹp"?

1- Biển 1 và 2.
2- Biển 1 và 3.
3- Biển 2 và 3.
4- Cả ba biển.

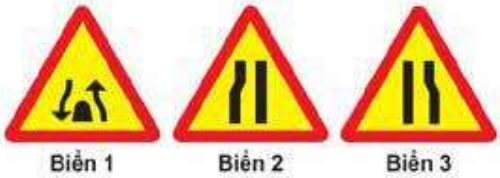

Câu hỏi 322:
Khi gặp biển nào, người lái xe phải giảm tốc độ, chú ý xe đi ngược chiều, xe đi ở phía đường bị hẹp phải nhường đường cho xe đi ngược chiều?

1- Biển 1.
2- Biển 1 và 3.
3- Biển 2 và 3.
4- Cả ba biển.

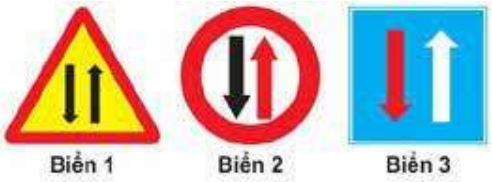

Câu hỏi 323:
Biển nào báo hiệu "Đường hai chiều"?

1- Biển 1.
2- Biển 2.
3- Biển 3.

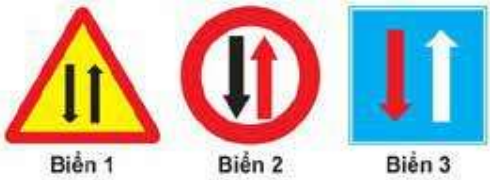

Câu hỏi 324:
Biển nào báo hiệu phải giảm tốc độ, nhường đường cho xe cơ giới đi ngược chiều qua đường hẹp?

1- Biển 1.
2- Biển 2.
3- Biển 3.

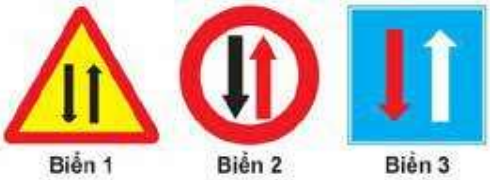

Câu hỏi 325:
Biển nào chỉ dẫn "Được ưu tiên qua đường hẹp"?

1- Biển 1.
2- Biển 2.
3- Biển 3.
4- Biển 2 và 3.

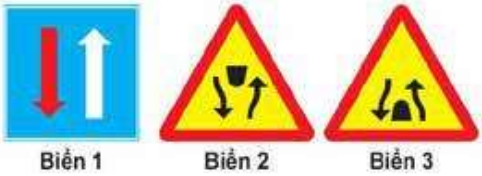

Câu hỏi 326:
Biển nào báo hiệu "Đường đôi"?

1- Biển 1.
2- Biển 2.
3- Biển 3.

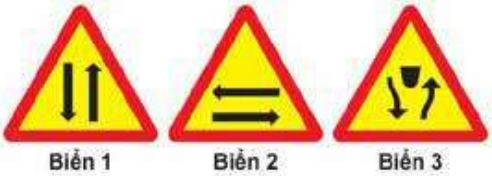

Câu hỏi 327:
Biển nào báo hiệu "Đường đôi" ?

1- Biển 1.
2- Biển 2.
3- Biển 3.

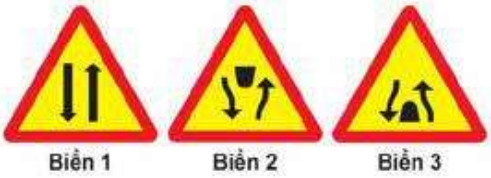

Câu hỏi 328:
Biển nào báo hiệu "Kết thúc đường đôi"?

1- Biển 1.
2- Biển 2.
3- Biển 3.

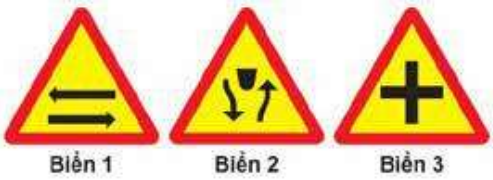

Câu hỏi 329:
Biển nào báo hiệu "Giao nhau với đường hai chiều"?

1- Biển 1.
2- Biển 2.
3- Biển 3.

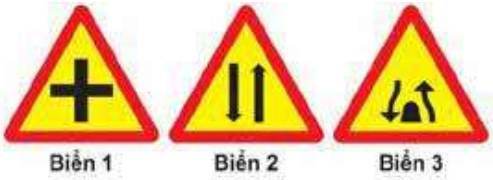

Câu hỏi 330:
Biển nào báo hiệu "Đường hai chiều"?

1- Biển 1.
2- Biển 2.
3- Biển 3.

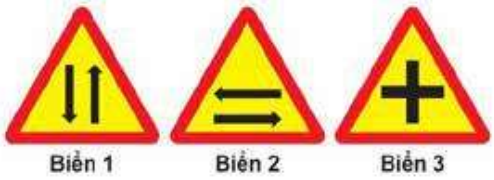

Câu hỏi 331:
Biển nào báo hiệu "Giao nhau với đường hai chiều"?

1- Biển 1.
2- Biển 2.
3- Biển 3.

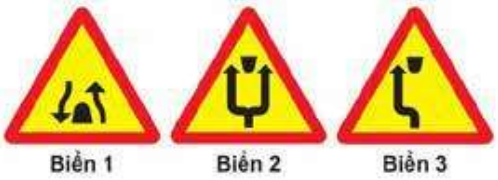

Câu hỏi 332:
Biển nào báo hiệu "Chú ý chướng ngại vật"?

1- Biển 1.
2- Biển 2 và 3.
3- Cả ba biển.

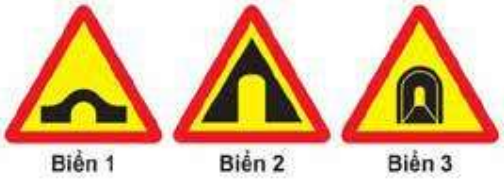

Câu hỏi 333:
Biển nào báo hiệu "Cửa chui"?

1- Biển 1.
2- Biển 2.
3- Biển 3.

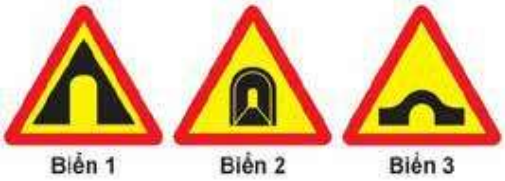

Câu hỏi 334:
Biển nào báo hiệu "Đường hầm"?

1- Cả ba biển.
2- Biển 2.
3- Biển 2 và 3.

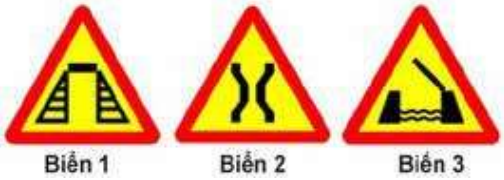

Câu hỏi 335:
Biển nào dưới đây là biển "Cầu hẹp"?

1- Biển 1.
2- Biển 2.
3- Biển 3

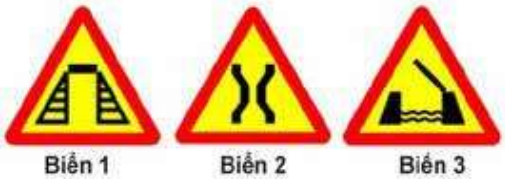

Câu hỏi 336:
Biển nào dưới đây là biển "Cầu quay - cầu cất"?

1- Biển 1.
2- Biển 2.
3- Biển 3.

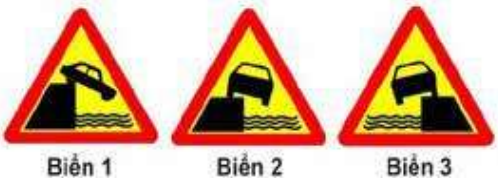

Câu hỏi 337:

Biển nào dưới đây là biển "Kè, vực sâu phía trước"?

1- Biển 1.
2- Biển 2.
3- Biển 3.

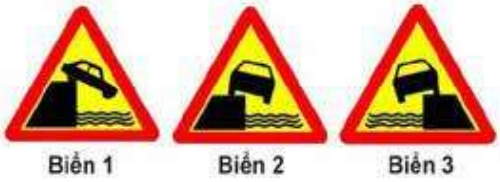

Câu hỏi 338:

Biển nào sau đây là biển "Kè, vực sâu bên đường phía bên trái"?

1- Biển 1.
2- Biển 2.
3- Biển 3.
4- Biển 1 và Biển 2.

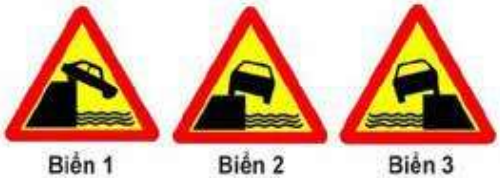

Câu hỏi 339:

Biển nào sau đây là biển "Kè, vực sâu bên đường phía bên phải"?

1- Biển 1.
2- Biển 2.
3- Biển 3.

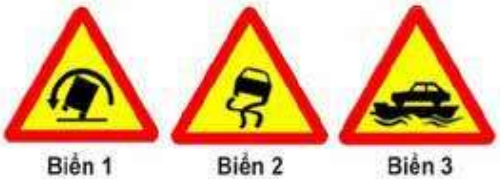

Câu hỏi 340:

Biển nào sau đây là biển "Đường trơn"?

1. Biển 1.
2. Biển 2.
3. Biển 3.

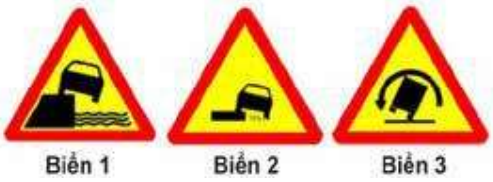

Câu hỏi 341:

Biển nào sau đây là biển "Lề đường nguy hiểm"?

1. Biển 1.
2. Biển 2.
3. Biển 3.

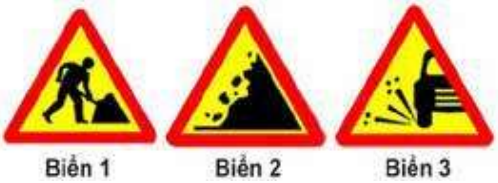

Câu hỏi 342:

Biển nào sau đây báo trước gần tới đoạn đường đang tiến hành thi công?

1. Biển 1.
2. Biển 2.
3. Biển 3.
4. Không biển nào.

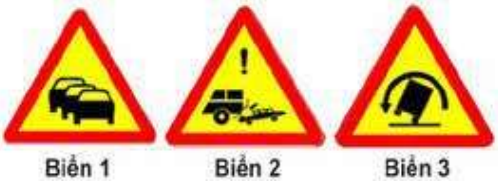

Câu hỏi 343:

Biển nào sau đây cảnh báo nguy hiểm đoạn đường thường xảy ra tai nạn?

1. Biển 1.
2. Biển 2.
3. Biển 3.

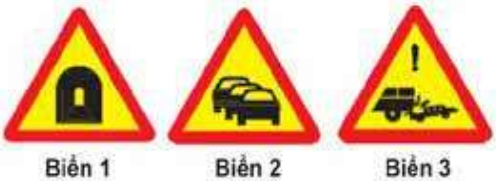

Câu hỏi 344:

Biển nào dưới đây báo hiệu đoạn đường hay xảy ra ùn tắc giao thông?

1- Biển 1.
2- Biển 2.
3- Biển 3.
4- Cả 3 biển.

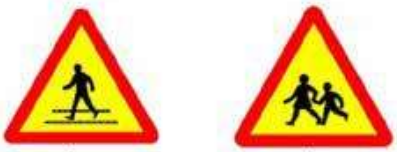

Câu hỏi 345:

Gặp biển nào người tham gia giao thông phải đi chậm và thận trọng đề phòng khả năng xuất hiện và di chuyển bất ngờ của trẻ em trên mặt đường?

Biển 1 Biển 2

1. Biển 1.
2. Biển 2.

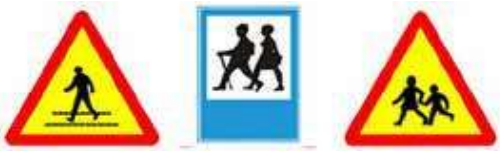

Câu hỏi 346:

Biển nào chỉ dẫn nơi bắt đầu đoạn đường dành cho người đi bộ?

Biển 1 Biển 2 Biển 3

1. Biển 1.
2. Biển 2.
3. Biển 3.

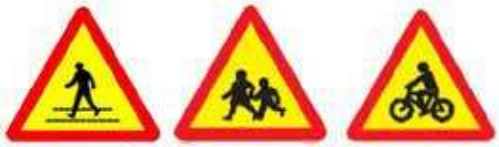

Câu hỏi 347:

Biển nào dưới đây báo hiệu gần đến đoạn đường thường có trẻ em đi ngang qua?

Biển 1 Biển 2 Biển 3

1- Biển 1.
2- Biển 2.
3- Biển 3.
4- Cả 3 biển.

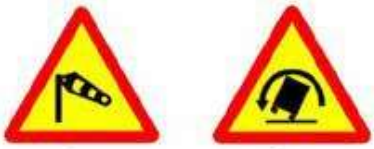

Câu hỏi 348:

Gặp biển nào dưới đây người tham gia giao thông cần phải điều chỉnh tốc độ xe chạy cho thích hợp, đề phòng gió thổi mạnh gây lật xe?

Biển 1 Biển 2

1. Biển 1.
2. Biển 2.
3. Cả hai biển.

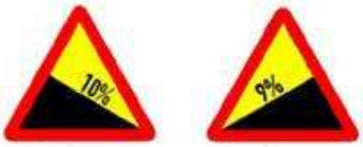

Câu hỏi 349:

Biển nào sau đây là biển "Dốc xuống nguy hiểm"?

Biển 1 Biển 2

1. Biển 1.
2. Biển 2.

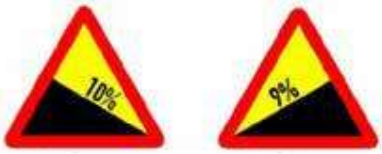

Câu hỏi 350:

Biển nào sau đây là biển "Dốc lên nguy hiểm"?

Biển 1 Biển 2

1. Biển 1.
2. Biển 2.

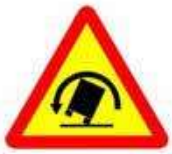

Câu hỏi 351:

Biển báo này có ý nghĩa gì?

1- Chỗ ngoặt nguy hiểm có nguy cơ lật xe bên phải khi đường cong vòng sang trái.
2- Chỗ ngoặt nguy hiểm có nguy cơ lật xe bên trái khi đường cong vòng bên phải.

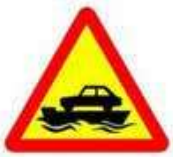

Câu hỏi 352:

Biển báo này có ý nghĩa gì?

1- Báo trước đoạn đường có gió ngang.
2- Báo trước đoạn đường trơn trượt.
3- Báo trước sắp đến bến phà.

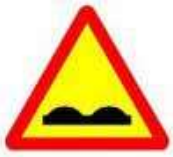

Câu hỏi 353:
Biển báo này có ý nghĩa gì?

1- Báo hiệu đường có ổ gà, lồi lõm.
2- Báo hiệu đường có gồ giảm tốc phía trước.

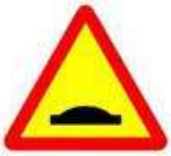

Câu hỏi 354:
Biển báo này có ý nghĩa gì?

1- Báo hiệu đường có ổ gà, lồi lõm.
2- Báo hiệu đường có gồ giảm tốc phía trước.

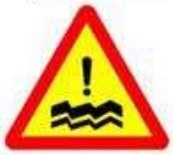

Câu hỏi 355:
Biển báo này có ý nghĩa gì?

1- Để báo trước gần tới đoạn đường có hiện tượng đất đá từ trên ta luy dương sụt lở bất ngờ gây nguy hiểm cho xe cộ và người đi đường.
2- Để báo trước nơi có kết cấu mặt đường rời rạc, khi phương tiện đi qua, làm cho các viên đá, sỏi văng lên gây nguy hiểm và mất an toàn cho người và phương tiện tham gia giao thông.
3- Để cảnh báo những đoạn nền đường yếu, đoạn đường đang theo dõi lún mà việc vận hành xe ở tốc độ cao có thể gây nguy hiểm.

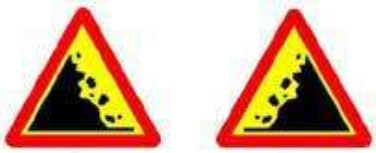

Câu hỏi 356:
Các biển báo này có ý nghĩa gì?

Biển 1 Biển 2

1- Để báo trước gần tới đoạn đường có hiện tượng đất đá từ trên ta luy dương sụt lở bất ngờ gây nguy hiểm cho xe cộ và người đi đường.
2- Để báo trước nơi có kết cấu mặt đường rời rạc, khi phương tiện đi qua, làm cho các viên đá, sỏi văng lên gây nguy hiểm và mất an toàn cho người và phương tiện tham gia giao thông.
3- Để cảnh báo những đoạn nền đường yếu, đoạn đường đang theo dõi lún mà việc vận hành xe ở tốc độ cao có thể gây nguy hiểm.

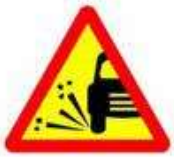

Câu hỏi 357:
Biển báo này có ý nghĩa gì?

1- Để báo trước gần tới đoạn đường có hiện tượng đất đá từ trên ta luy dương sụt lở bất ngờ gây nguy hiểm cho xe cộ và người đi đường.
2- Để báo trước nơi có kết cấu mặt đường rời rạc, khi phương tiện đi qua, làm cho các viên đá, sỏi văng lên gây nguy hiểm và mất an toàn cho người và phương tiện tham gia giao thông.
3- Để cảnh báo những đoạn nền đường yếu, đoạn đường đang theo dõi lún mà việc vận hành xe ở tốc độ cao có thể gây nguy hiểm.

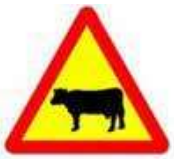

Câu hỏi 358:
Gặp biển báo này người lái xe phải xử lý thế nào?

1- Đi chậm, quan sát và dừng lại nếu gặp gia súc trên đường.
2- Bấm còi to để gia súc tránh đường và nhanh chóng di chuyển qua đoạn đường có gia súc.

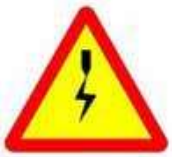

Câu hỏi 359:
Biển báo này có ý nghĩa gì?

1- Báo hiệu khu vực nguy hiểm thường xuyên có sét đánh.
2- Báo hiệu khu vực có đường dây điện cắt ngang phía trên tuyến đường.

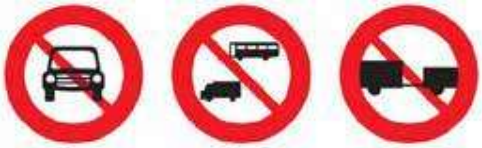

Câu hỏi 360:
Biển nào cấm các loại xe cơ giới đi vào, trừ xe gắn máy, mô tô hai bánh và các loại xe ưu tiên theo luật định?

Biển 1 Biển 2 Biển 3

1- Biển 1.
2- Biển 2.
3- Biển 1 và 3.
4- Cả ba biển.

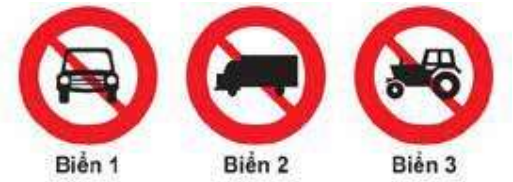

Câu hỏi 361:
Biển nào cấm ô tô tải?

1- Cả ba biển.
2- Biển 2 và 3.
3- Biển 1 và 3.
4- Biển 1 và 2.

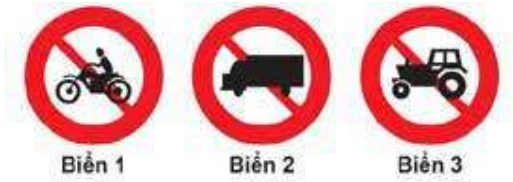

Câu hỏi 362:
Biển nào cấm máy kéo?

1- Biển 1.
2- Biển 2 và 3.
3- Biển 1 và 3.
4- Cả ba biển.

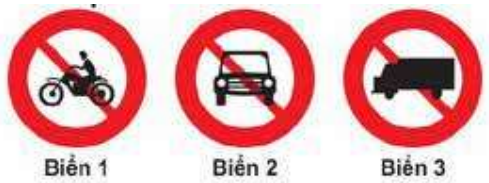

Câu hỏi 363:
Biển nào báo hiệu cấm xe mô tô ba bánh đi vào?

1- Biển 1 và 2.
2- Biển 1 và 3.
3- Biển 2 và 3.

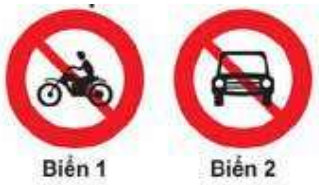

Câu hỏi 364:
Biển nào dưới đây xe gắn máy được phép đi vào?

1- Biển 1.
2- Biển 2
3- Cả hai biển.

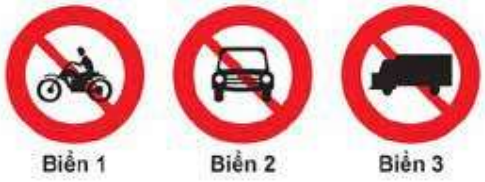

Câu hỏi 365:
Biển nào báo hiệu cấm xe mô tô hai bánh đi vào?

1- Biển 1.
2- Biển 2.
3- Biển 3.

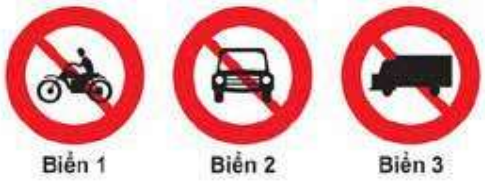

Câu hỏi 366:
Khi gặp biển nào thì xe mô tô hai bánh được đi vào?

1- Không biển nào.
2- Biển 1 và 2.
3- Biển 2 và 3.
4- Cả ba biển.

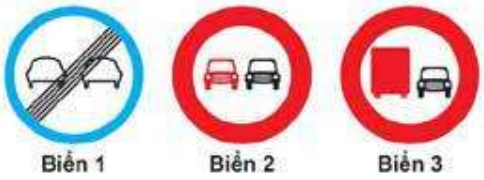

Câu hỏi 367:
Biển nào cho phép ô tô con được vượt?

1- Biển 1 và 2.
2- Biển 2.
3- Biển 1 và 3.
4- Biển 2 và 3.

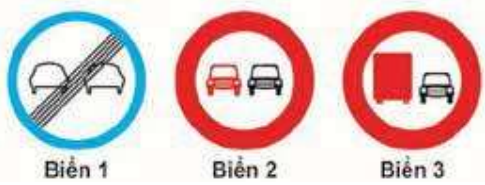

Câu hỏi 368:
Biển nào không cho phép ô tô con vượt?

1- Biển 1.
2- Biển 2.
3- Biển 3.

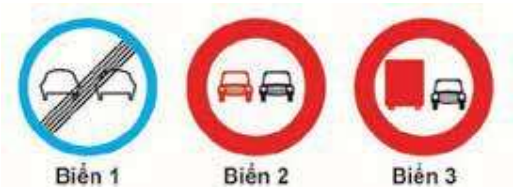

Câu hỏi 369:
Biển nào cấm ô tô tải vượt?

1- Biển 1.
2- Biển 1 và 2.
3- Biển 1 và 3.
4- Biển 2 và 3.

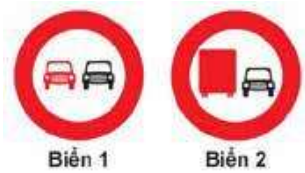

Câu hỏi 370:
Biển nào cấm xe tải vượt?

1- Biển 1.
2- Biển 2.
3- Cả hai biển.

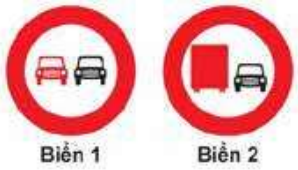

Câu hỏi 371:
Biển nào xe ô tô con được phép vượt?

1- Biển 1.
2- Biển 2.

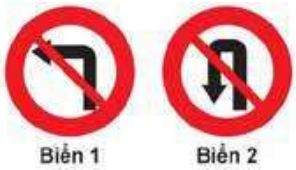

Câu hỏi 372:
Biển nào cấm quay đầu xe?

1- Biển 1.
2- Biển 2.
3- Không biển nào.
4- Cả hai biển

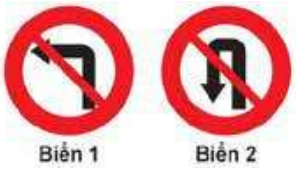

Câu hỏi 373:
Biển nào cấm xe rẽ trái?

1- Biển 1.
2- Biển 2.
3- Cả hai biển.

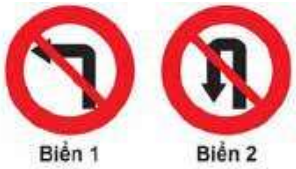

Câu hỏi 374:
Khi gặp biển nào xe được rẽ trái?

1- Biển 1.
2- Biển 2.
3- Không biển nào.

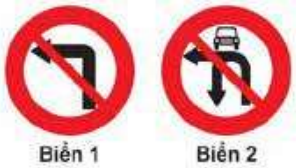

Câu hỏi 375:
Biển nào cấm ô tô rẽ trái?

1- Biển 1.
2- Biển 2.
3- Cả hai biển.

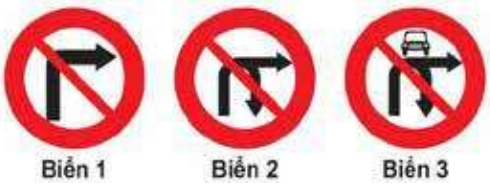

Câu hỏi 376:
Biển nào cấm các phương tiện giao thông đường bộ rẽ phải?

1- Biển 1 và 2.
2- Biển 1 và 3.
3- Biển 2 và 3.
4- Cả ba biển.

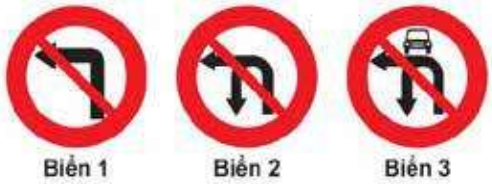

Câu hỏi 377:
Biển nào cấm các phương tiện giao thông đường bộ rẽ trái?

1- Biển 1 và 2.
2- Biển 1 và 3.
3- Biển 2 và 3.
4- Cả ba biển.

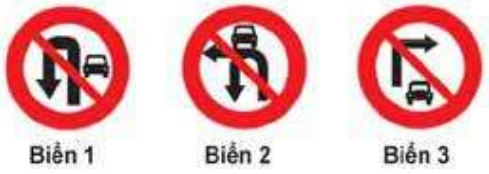

Câu hỏi 378:
Biển nào dưới đây cấm ô tô quay đầu?

1- Biển 1 và 2.
2- Biển 1 và 3.
3- Biển 2 và 3.
4- Không biển nào.

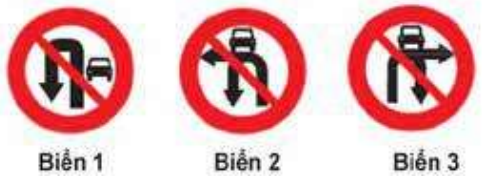

Câu hỏi 379:
Biển nào dưới đây cấm ô tô quay đầu và rẽ phải?

1- Biển 1.
2- Biển 2.
3- Biển 3.
4- Biển 1 và 3.

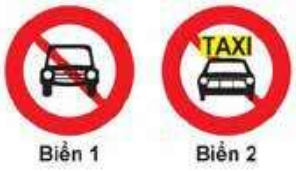

Câu hỏi 380:
Biển nào cấm xe taxi mà không cấm các phương tiện khác?

1- Biển 1.
2- Biển 2.
3- Không biển nào.

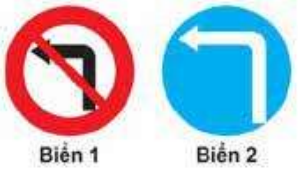

Câu hỏi 381:
Biển nào xe được phép quay đầu nhưng không được rẽ trái?

1- Biển 1.
2- Biển 2.
3- Cả hai biển.

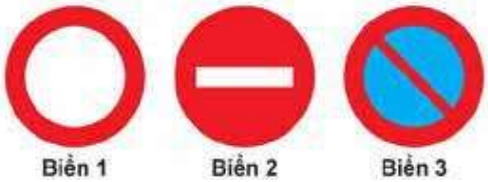

Câu hỏi 382:
Biển nào là biển "Cấm đi ngược chiều"?

1- Biển 1.
2- Biển 2.
3- Cả ba biển.

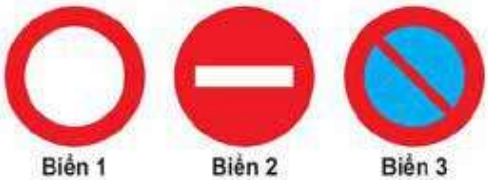

Câu hỏi 383:
Biển nào dưới đây các phương tiện không được phép đi vào?

1- Biển 1.
2- Biển 2.
3- Biển 1 và 2.

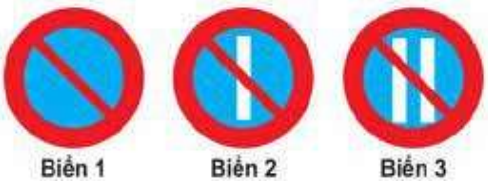

Câu hỏi 384:
Gặp biển nào người lái xe không được đỗ xe vào ngày chẵn?

1- Biển 1.
2- Biển 1 và 3.
3- Biển 2 và 3.
4- Biển 3.

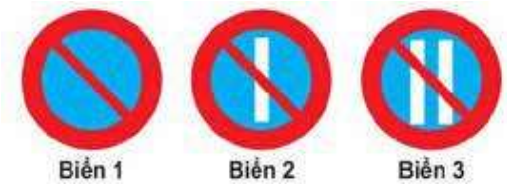

Câu hỏi 385:

Gặp biển nào người lái xe không được đỗ xe vào ngày lẻ?

1- Biển 1 và 2.
2- Biển 2.
3- Biển 2 và 3.
4- Biển 3.

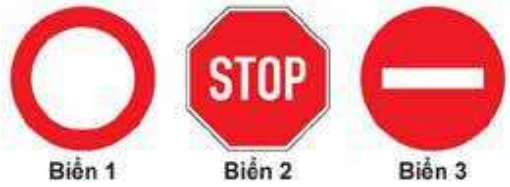

Câu hỏi 386:

Khi gặp biển nào xe ưu tiên theo luật định vẫn phải dừng lại?

1- Biển 1.
2- Biển 2.
3- Cả ba biển.

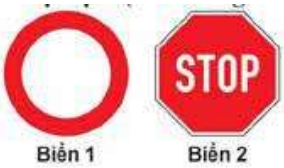

Câu hỏi 387:

Biển nào cấm tất cả các loại xe cơ giới và thô sơ đi lại trên đường, trừ xe ưu tiên theo luật định (nếu đường vẫn cho xe chạy được)?

1- Biển 1.
2- Biển 2.
3- Cả hai biển.

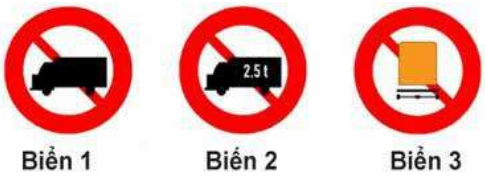

Câu hỏi 388:

Biển nào là biển "Cấm xe chở hàng nguy hiểm"?

1- Biển 1.
2- Biển 2.
3- Biển 3.

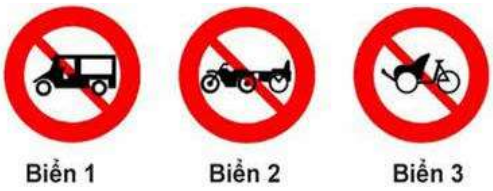

Câu hỏi 389:

Gặp biển nào xe xích lô được phép đi vào?

1- Biển 1.
2- Biển 2.
3- Biển 3.
4- Biển 1 và biển 2.

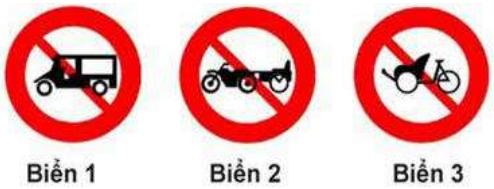

Câu hỏi 390:

Gặp biển nào xe lam, xe xích lô máy được phép đi vào?

1- Biển 1.
2- Biển 2.
3- Biển 3.

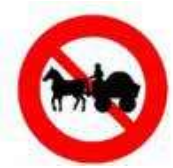

Câu hỏi 391:

Biển báo này có ý nghĩa gì?

1- Đường cấm súc vật vận tải hàng hóa.
2- Đường cấm súc vật vận tải hành khách.
3- Đường cấm súc vật vận tải hàng hóa hoặc hành khách dù kéo xe hay chở trên lưng đi qua.

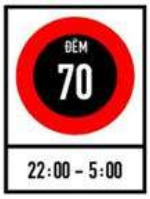

Câu hỏi 392:

Biển báo này có ý nghĩa như thế nào?

1- Tốc độ tối đa cho phép về ban đêm cho các phương tiện là 70 km/h.
2- Tốc độ tối thiểu cho phép về ban đêm cho các phương tiện là 70 km/h.

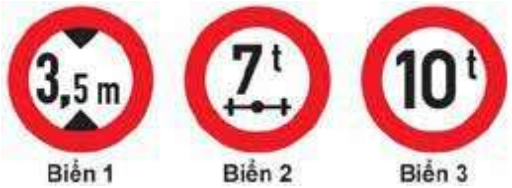

Câu hỏi 393:

Khi gặp các biển này xe ưu tiên theo luật định (có tải trọng hay chiều cao toàn bộ vượt quá chỉ số ghi trên biển) có được phép đi qua hay không?

1- Được phép.
2- Không được phép.

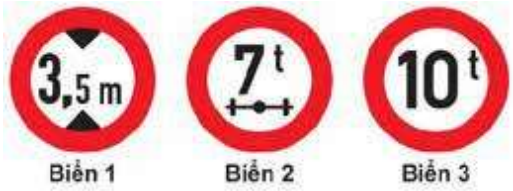

Câu hỏi 394:

Biển nào hạn chế chiều cao của xe và hàng?

1- Biển 1.
2- Biển 2.
3- Biển 3.

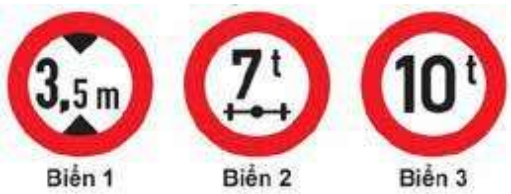

Câu hỏi 395:

Biển số 2 có ý nghĩa như thế nào?

1- Cho phép ô tô có tải trọng trục lớn hơn 7 tấn đi qua.
2- Cho phép ô tô có tải trọng trên trục xe từ 7 tấn trở xuống đi qua.

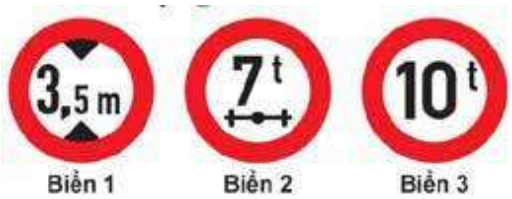

Câu hỏi 396:

Biển số 3 có ý nghĩa như thế nào?

1- Cấm các loại xe có tải trọng toàn bộ trên 10 tấn đi qua.
2- Hạn chế khối lượng hàng hóa chở trên xe.
3- Hạn chế tải trọng trên trục xe.

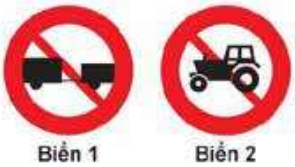

Câu hỏi 397:

Biển nào cấm máy kéo kéo theo rơ moóc?

1- Biển 1.
2- Biển 2.
3- Cả hai biển.

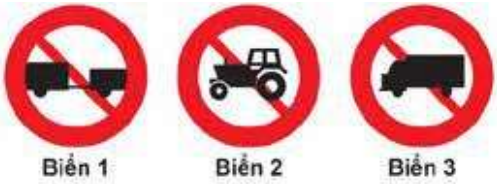

Câu hỏi 398:

Khi gặp biển số 1, xe ô tô tải có được đi vào không?

1- Được đi vào.
2- Không được đi vào.

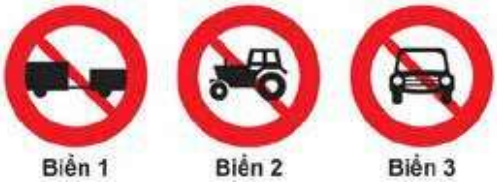

Câu hỏi 399:

Biển nào không có hiệu lực đối với ô tô tải không kéo moóc?

1- Biển 1 và 2.
2- Biển 2 và 3.
3- Biển 1 và 3.
4- Cả ba biển.

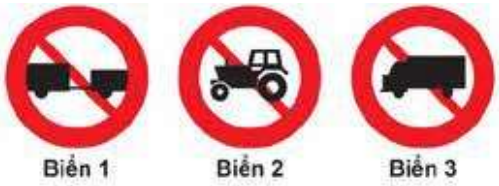

Câu hỏi 400:

Biển nào cấm máy kéo?

1- Biển 1 và 2.
2- Biển 1 và 3.
3- Biển 2 và 3.
4- Cả ba biển.

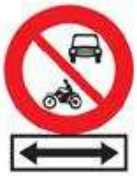

Câu hỏi 401:

Khi gặp biển này, xe mô tô ba bánh có được phép rẽ trái hoặc rẽ phải hay không?

1- Được phép.
2- Không được phép.

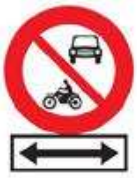

Câu hỏi 402:

Biển này có hiệu lực đối với xe mô tô hai, ba bánh không?

1- Có.
2- Không

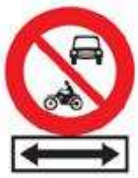

Câu hỏi 403:

Biển này có ý nghĩa gì?

1- Cấm xe cơ giới (trừ xe ưu tiên theo luật định) đi thẳng.
2- Cấm xe ô tô và mô tô (trừ xe ưu tiên theo luật định) đi về bên trái và bên phải.
3- Hướng trái và phải không cấm xe cơ giới.

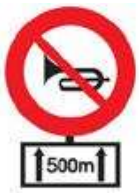

Câu hỏi 404:

Biển phụ đặt dưới biển cấm bóp còi có ý nghĩa gì?

1- Báo khoảng cách đến nơi cấm bóp còi.
2- Chiều dài đoạn đường cấm bóp còi từ nơi đặt biển.
3- Báo cấm dùng còi có độ vang xa 500 m.

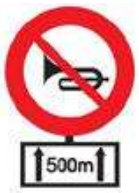

Câu hỏi 405:

Chiều dài đoạn đường 500 m từ nơi đặt biển này, người lái xe có được phép bấm còi không?

1- Được phép.
2- Không được phép.

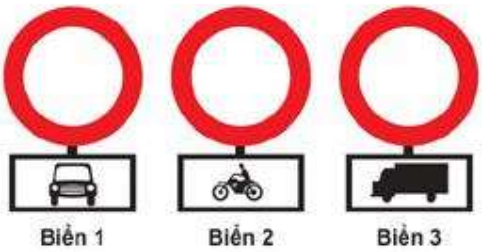

Câu hỏi 406:

Ba biển này có hiệu lực như thế nào?

1- Cấm các loại xe ở biển phụ đi vào.
2- Cấm các loại xe cơ giới đi vào trừ loại xe ở biển phụ.

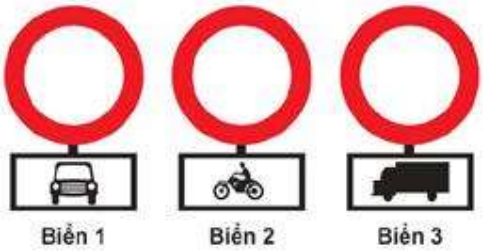

Câu hỏi 407:

Biển nào xe mô tô hai bánh không được đi vào?

1- Biển 1.
2- Biển 2.
3- Biển 3.

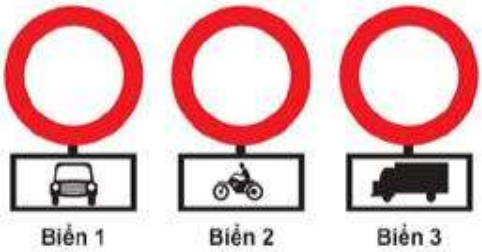

Câu hỏi 408:

Biển nào xe mô tô hai bánh được đi vào?

1- Biển 1 và 2.
2- Biển 1 và 3.
3- Biển 2 và 3.

.

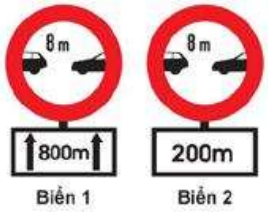

Câu hỏi 409:

Biển nào báo hiệu chiều dài đoạn đường phải giữ cự ly tối thiểu giữa hai xe?

1- Biển 1.
2- Biển 2.
3- Cả hai biển.

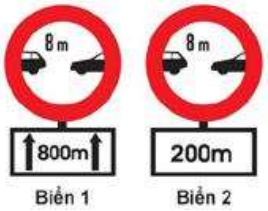

Câu hỏi 410:

Biển nào báo hiệu khoảng cách thực tế từ nơi đặt biển đến nơi cần cự ly tối thiểu giữa hai xe?

1- Biển 1.
2- Biển 2.
3- Cả hai biển.

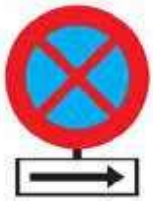

Câu hỏi 411:

Biển này có ý nghĩa gì?

1- Cấm dừng xe về hướng bên trái.
2- Cấm đỗ xe và cấm dừng xe theo hướng bên phải.
3- Được phép đỗ xe và dừng xe theo hướng bên phải.

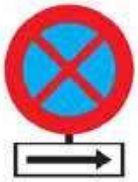

Câu hỏi 412:

Theo hướng bên phải có được phép đỗ xe, dừng xe không?

1- Không được phép.
2- Được phép.

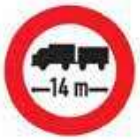

Câu hỏi 413:

Gặp biển này, xe ô tô sơ mi rơ moóc có chiều dài toàn bộ kể cả xe, moóc và hàng lớn hơn trị số ghi trên biển có được phép đi vào không?

1- Không được phép.
2- Được phép.

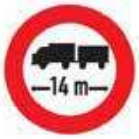

Câu hỏi 414:

Xe ô tô chở hàng vượt quá phía trước và sau thùng xe, mỗi phía quá 10% chiều dài toàn bộ thân xe, tổng chiều dài xe (cả hàng) từ trước đến sau nhỏ hơn trị số ghi trên biển thì có được phép đi vào không?

1- Không được phép.
2- Được phép.

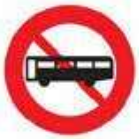

Câu hỏi 415:

Biển này có ý nghĩa gì?

1- Cấm ô tô buýt.
2- Cấm ô tô chở khách.
3- Cấm ô tô con.

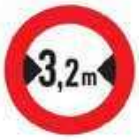

Câu hỏi 416:

Biển này có ý nghĩa gì?

1- Hạn chế chiều cao của xe và hàng.
2- Hạn chế chiều ngang của xe và hàng.
3- Hạn chế chiều dài của xe và hàng.

Câu hỏi 417:

Biển nào là biển "Tốc độ tối đa cho phép về ban đêm"?

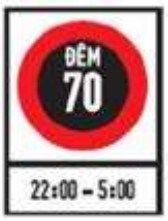

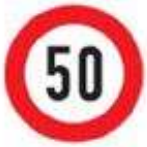

1- Biển 1.
2- Biển 2.
3- Cả 2 biển.

Câu hỏi 418:

Biển nào báo hiệu hạn chế tốc độ của phương tiện không vượt quá trị số ghi trên biển?

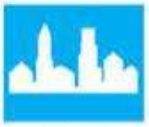

Biển 1

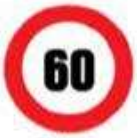

Biển 2

1- Biển 1.
2- Biển 2.

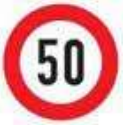

Câu hỏi 419:

Số 50 ghi trên biển báo dưới đây có ý nghĩa gì?

1- Tốc độ tối đa các xe cơ giới được phép chạy.
2- Tốc độ tối thiểu các xe cơ giới được phép chạy.

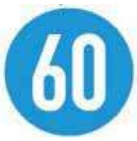

Câu hỏi 420:

Biển báo dưới đây có ý nghĩa gì?

1- Báo hiệu tốc độ tối đa cho phép các xe cơ giới chạy.
2- Báo hiệu tốc độ tối thiểu cho phép các xe cơ giới chạy.

Câu hỏi 421:

Gặp biển nào người lái xe phải nhường đường cho người đi bộ?

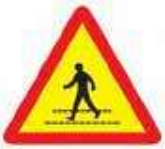

Biển 1

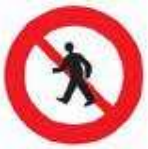

Biển 2

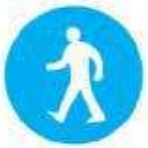

Biển 3

1- Biển 1.
2- Biển 2.
3- Biển 3.
4- Biển 1 và 3.

Câu hỏi 422:

Biển nào chỉ đường dành cho người đi bộ, các loại xe không được đi vào khi gặp biển này?

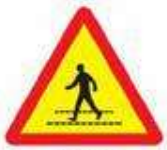

Biển 1

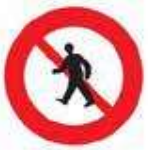

Biển 2

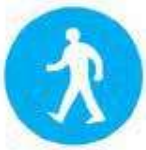

Biển 3

1- Biển 1.
2- Biển 1 và 3.
3- Biển 3.
4- Cả ba biển.

Câu hỏi 423:

Biển nào báo hiệu "Đường dành cho xe thô sơ"?

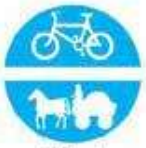

Biển 1

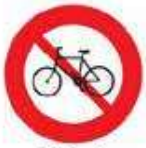

Biển 2

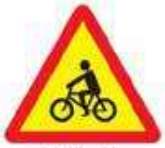

Biển 3

1- Biển 1.
2- Biển 2.
3- Biển 3.

Câu hỏi 424:

Biển nào (đặt trước ngã ba, ngã tư) cho phép xe được rẽ sang hướng khác?

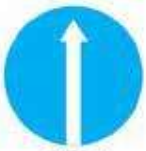

Biển 1

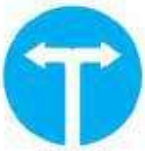

Biển 2

1- Biển 1.
2- Biển 2.
3- Không biển nào.

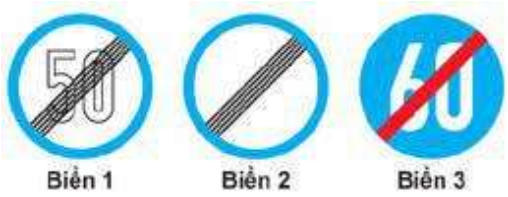

Câu hỏi 425:
Trong các biển dưới đây biển nào là biển "Hết tốc độ tối đa cho phép"?

1- Biển 1.
2- Biển 2.
3- Biển 3.
4- Cả ba biển.

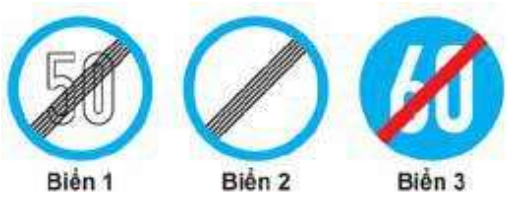

Câu hỏi 426:
Hiệu lực của biển "Tốc độ tối đa cho phép" hết tác dụng khi gặp biển nào dưới đây?

1- Biển 1.
2- Biển 2.
3- Biển 3.
4- Biển 1 và 2.

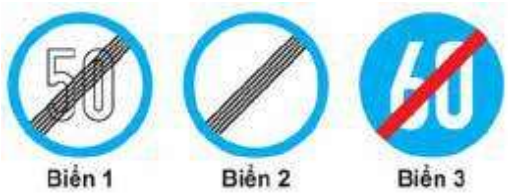

Câu hỏi 427:
Trong các biển dưới đây biển nào là biển "Hết tốc độ tối thiểu" ?

1- Biển 1.
2- Biển 2.
3- Biển 3.
4- Cả ba biển.

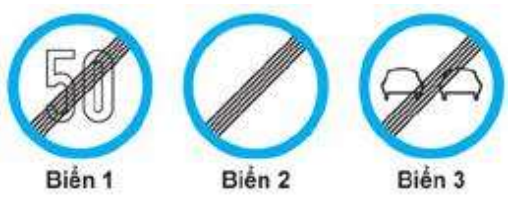

Câu hỏi 428:
Biển nào dưới đây báo hiệu hết cấm vượt?

1- Biển 1.
2- Biển 2.
3- Biển 3.
4- Biển 2 và 3.

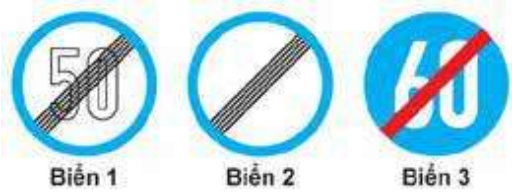

Câu hỏi 429:
Trong các biển dưới đây biển nào là biển "Hết mọi lệnh cấm"?

1- Biển 1.
2- Biển 2.
3- Biển 3.
4- Cả ba biển.

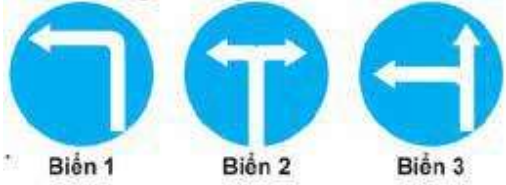

Câu hỏi 430:
Biển nào cho phép được quay đầu xe đi theo hướng ngược lại khi đặt biển trước ngã ba, ngã tư?

1- Biển 1.
2- Biển 2.
3- Biển 3.
4- Không biển nào.

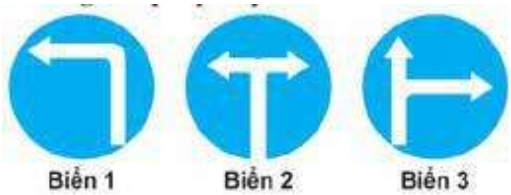

Câu hỏi 431:
Biển nào không cho phép rẽ phải?

1- Biển 1.
2- Biển 2.
3- Biển 3.
4- Biển 1 và 3.

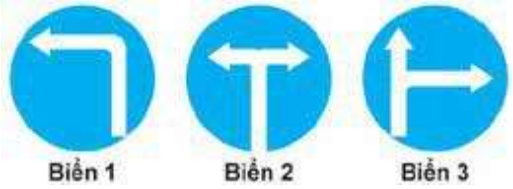

Câu hỏi 432:
Khi đến chỗ giao nhau, gặp biển nào thì người lái xe không được cho xe đi thẳng, phải rẽ sang hướng khác?

1- Biển 1 và 2.
2- Biển 1 và 3.
3- Biển 2 và 3.
4- Cả ba biển.

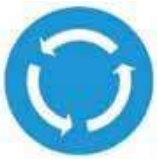

Câu hỏi 433:

Gặp biển báo dưới đây, người lái xe có bắt buộc phải chạy vòng theo đảo an toàn theo hướng mũi tên khi muốn chuyển hướng hay không?

1- Bắt buộc.
2- Không bắt buộc.

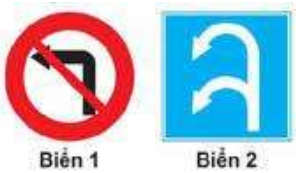

Câu hỏi 337:

Biển nào xe quay đầu không bị cấm?

1- Biển 1.
2- Biển 2.
3- Cả hai biển.

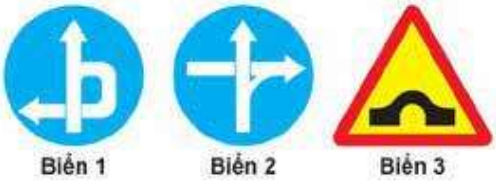

Câu hỏi 434:

Biển nào báo hiệu "Tuyến đường cầu vượt cắt qua"?

1- Biển 1 và 2.
2- Biển 1 và 3.
3- Biển 2 và 3.

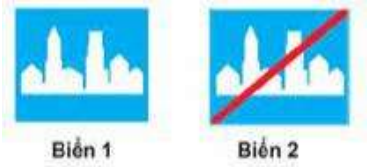

Câu hỏi 338:

Biển báo nào báo hiệu bắt đầu đoạn đường vào phạm khu dân cư, các phương tiện tham gia giao thông phải tuân theo các quy định đi đường được áp dụng ở khu đông dân cư?

1- Biển 1.
2- Biển 2.

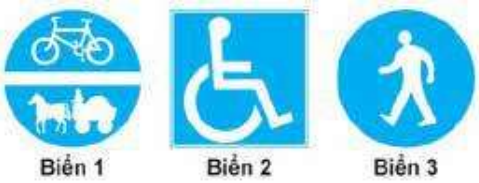

Câu hỏi 435:

Biển nào báo hiệu "Nơi đỗ xe dành cho người tàn tật"?

1- Biển 1.
2- Biển 2.
3- Biển 3.

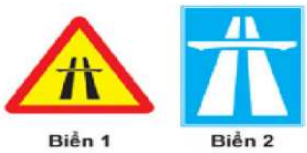

Câu hỏi 339:

Trong các biển báo dưới đây biển nào chỉ dẫn bắt đầu đường cao tốc?

1- Biển 1.
2- Biển 2.
3. Cả biển 1 và biển 2.

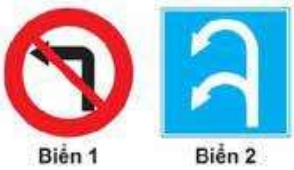

Câu hỏi 336:

Biển nào cho phép xe rẽ trái?

1- Biển 1.
2- Biển 2.
3- Không biển nào.

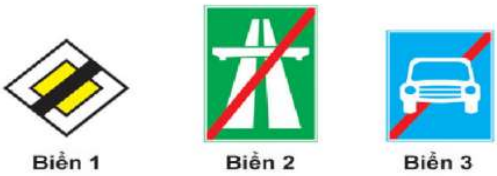

Câu hỏi 340:

Trong các biển báo dưới đây biển nào báo hiệu "Hết đường cao tốc"?

1- Biển 1.
2- Biển 2.
3- Biển 3.

Câu hỏi 441:

Biển nào chỉ dẫn cho người tham gia giao thông biết vị trí và khoảng cách có làn đường cứu nạn hay làn thoát xe khẩn cấp?

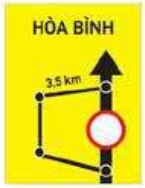

Biển 1

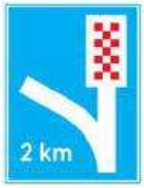

Biển 2

1- Biển 1.
2- Biển 2.
3- Cả hai biển.

Câu hỏi 442:

Biển nào báo hiệu "Hướng đi thẳng phải theo" ?

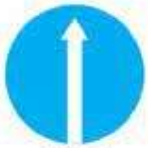

Biển 1

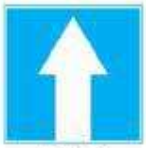

Biển 2

1- Biển 1.
2- Biển 2.

Câu hỏi 443:

Biển nào báo hiệu "Đường một chiều"?

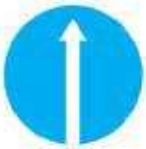

Biển 1

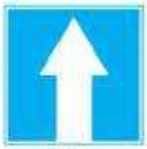

Biển 2

1- Biển 1.
2- Biển 2.
3- Cả hai biển.

Câu hỏi 444:

Biển nào báo hiệu các phương tiện phải đi đúng làn đường quy định và tuân thủ tốc độ tối đa cho phép?

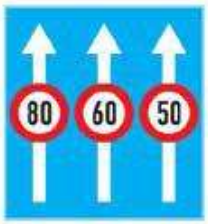

Biển 1

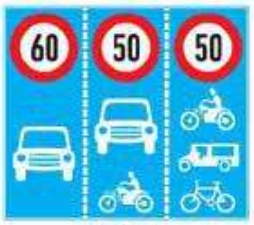

Biển 2

1- Biển 1.
2- Biển 2.
3- Cả hai biển.

Câu hỏi 445:

Biển nào báo hiệu các phương tiện phải tuân thủ tốc độ tối đa cho phép trên từng làn đường?

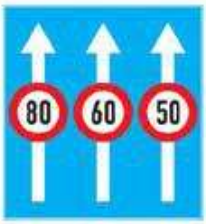

Biển 1

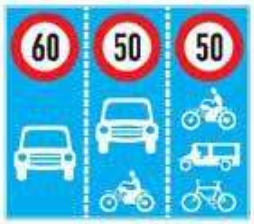

Biển 2

1- Biển 1.
2- Biển 2.
3- Cả hai biển.

Câu hỏi 446:

Biển nào báo hiệu "Đường dành cho xe ô tô"?

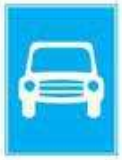

Biển 1

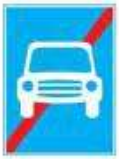

Biển 2

1- Biển 1.
2- Biển 2.

Câu hỏi 447:

Biển nào báo hiệu "Hết đường dành cho xe ô tô"?

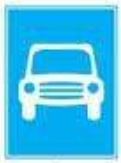

Biển 1

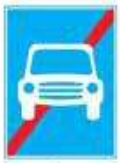

Biển 2

1- Biển 1.
2- Biển 2.

Câu hỏi 448:

Khi gặp biển nào thì các phương tiện không được đi vào, trừ ô tô và mô tô?

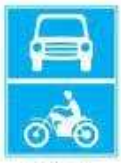

Biển 1

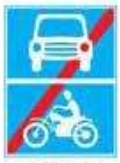

Biển 2

1- Biển 1.
2- Biển 2.

Câu hỏi 449:

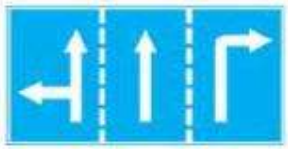

Biển này có ý nghĩa gì?

1- Chỉ hướng đi phải theo.
2- Biển báo hiệu cho người lái xe biết số lượng làn đường trên mặt đường và hướng đi trên mỗi làn đường phải theo.
3- Chỉ hướng đường phải theo.

Câu hỏi 450:

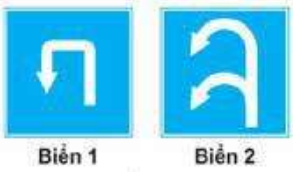

Biển nào cho phép quay đầu xe?

1- Biển 1.
2- Biển 2.
3- Cả hai biển.

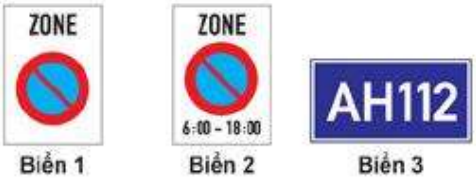

Câu hỏi 451:
Biển nào chỉ dẫn tên đường trên các tuyến đường đối ngoại?

1- Biển 1.
2- Biển 2.
3- Biển 3.
4- Biển 1 và 2.

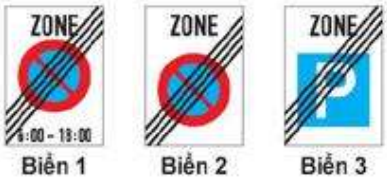

Câu hỏi 452:
Biển số 1 có ý nghĩa gì?

1- Biển chỉ dẫn hết cấm đỗ xe theo giờ trong khu vực.
2- Biển chỉ dẫn hết hiệu lực khu vực đỗ xe trên các tuyến đường đối ngoại.
3- Biển chỉ dẫn khu vực đỗ xe trên các tuyến đường đối ngoại.

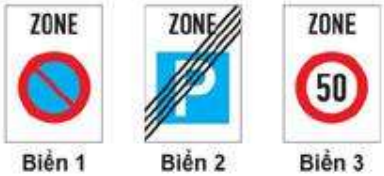

Câu hỏi 453:
Biển số 3 có ý nghĩa gì?

1- Biển chỉ dẫn khu vực cấm đỗ xe trên các tuyến đường đối ngoại.
2- Biển chỉ dẫn khu vực đỗ xe trên các tuyến đường đối ngoại.
3- Biển hạn chế tốc độ tối đa trong khu vực.
4- Biển chỉ dẫn hết hiệu lực khu vực cấm đỗ xe theo giờ trên các tuyến đường đối ngoại.

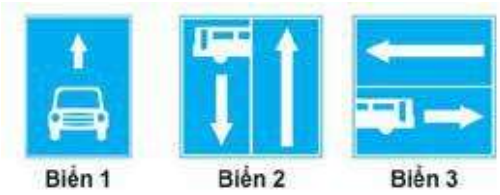

Câu hỏi 454:
Biển nào báo hiệu "Đường phía trước có làn đường dành cho ô tô khách"?

1- Biển 1.
2- Biển 2.
3- Biển 3.

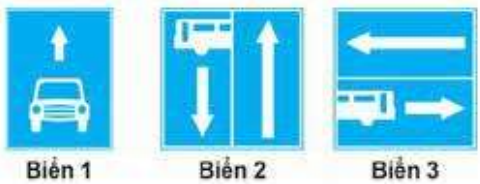

Câu hỏi 455:
Biển nào báo hiệu "Rẽ ra đường có làn đường dành cho ô tô khách"?

1- Biển 1.
2- Biển 2.
3- Biển 3.

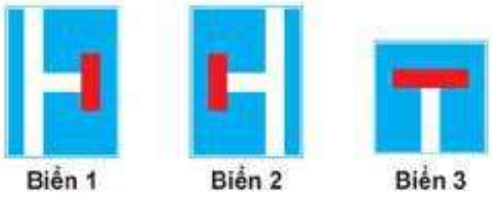

Câu hỏi 456:
Biển nào đặt trên đường chính trước khi đến nơi đường giao nhau để rẽ vào đường cụt?

1- Biển 1 và 2.
2- Cả ba biển.
3- Không biển nào.

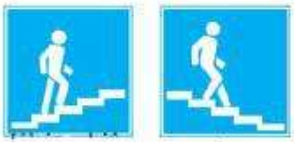

Câu hỏi 457:

Biển nào chỉ dẫn cho người đi bộ sử dụng cầu vượt qua đường?

Biển 1 Biển 2

1- Biển 1.
2- Biển 2.
3- Cả hai biển.
4- Không biển nào.

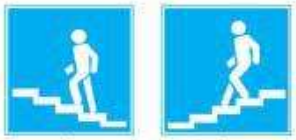

Câu hỏi 458:

Biển nào chỉ dẫn cho người đi bộ sử dụng hầm chui qua đường?

Biển 1 Biển 2

1- Biển 1.
2- Biển 2.
3- Cả hai biển.
4- Không biển nào.

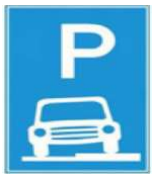

Câu hỏi 459:

Gặp biển báo này, người lái xe phải đỗ xe như thế nào?

1- Đỗ xe hoàn toàn trên hè phố.
2- Đỗ xe hoàn toàn dưới lòng đường.
3- Đỗ từ ½ thân xe trở lên trên hè phố.

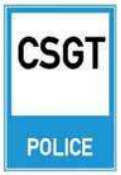

Câu hỏi 460:

Gặp biển báo này, người tham gia giao thông phải xử lý như thế nào?

1- Dừng xe tại khu vực có trạm Cảnh sát giao thông.
2- Tiếp tục lưu thông với tốc độ bình thường.
3- Phải giảm tốc độ đến mức an toàn và không được vượt khi đi qua khu vực này.

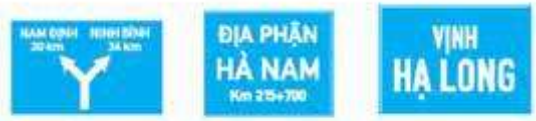

Câu hỏi 461:

Biển nào dưới đây chỉ dẫn địa giới hành chính giữa các thành phố, tỉnh, huyện?

Biển 1 Biển 2 Biển 3

1- Biển 1.
2- Biển 2.
3- Biển 3.

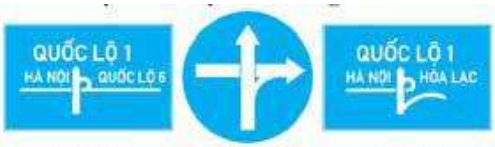

Câu hỏi 462:

Biển nào báo hiệu "Cầu vượt liên thông"?

Biển 1 Biển 2 Biển 3

1- Biển 2 và 3.
2- Biển 1 và 2.
3- Biển 1 và 3.
4- Cả ba biển.

Câu hỏi 463:

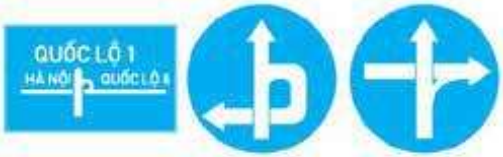

Biển số 1 có ý nghĩa gì?

Biển 1 Biển 2 Biển 3

1- Đi thẳng hoặc rẽ trái trên cầu vượt.
2- Đi thẳng hoặc rẽ phải trên cầu vượt.
3- Báo hiệu cầu vượt liên thông.

Câu hỏi 464:

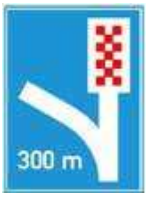

Biển báo dưới đây có ý nghĩa gì?

1- Chỉ dẫn khoảng cách đến làn đường cứu nạn (làn thoát xe khẩn cấp).
2- Báo hiệu đường cụt phía trước.
3- Báo hiệu nút giao gần nhất phía trước
4- Báo hiệu trạm dừng nghỉ phía trước.

Câu hỏi 465:

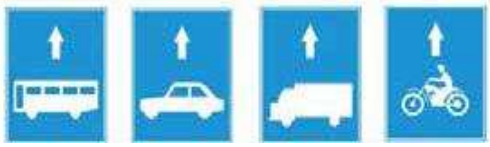

Tại đoạn đường có biển "Làn đường dành riêng cho từng loại xe" dưới đây, các phương tiện có được phép chuyển sang làn khác để đi theo hành trình mong muốn khi đến gần nơi đường bộ giao nhau hay không?

1- Được phép chuyển sang làn khác.
2- Không được phép chuyển sang làn khác, chỉ được đi trong làn quy định theo biển.

Câu hỏi 466:

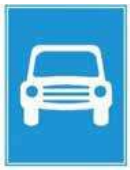

Tại đoạn đường có cắm biển dưới đây, xe tải và xe khách có được phép đi vào không?

1- Có.
2- Không.

Câu hỏi 467:

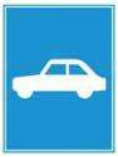

Tại đoạn đường có cắm biển dưới đây, xe tải và xe khách có được phép đi vào không?

1- Có.
2- Không.

Câu hỏi 468:

Biển nào báo hiệu kết thúc đường cao tốc?

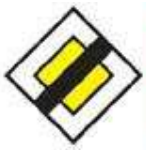

Biển 1

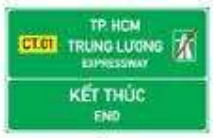

Biển 2

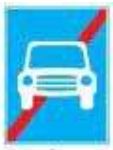

Biển 3

1- Biển 1.
2- Biển 2.
3- Biển 3.

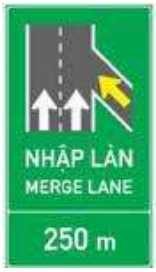

Câu hỏi 469:

Biển này có ý nghĩa gì?

1- Chỉ dẫn sắp đến vị trí nhập làn xe.
2- Chỉ dẫn vị trí nhập làn xe cách 250 m.
3- Chỉ dẫn vị trí nhập làn cách trạm thu phí 250 m.

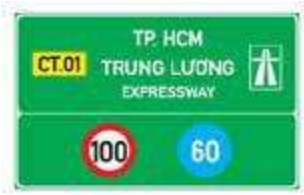

Câu hỏi 470:

Biển này có ý nghĩa gì?

1- Bắt đầu đường cao tốc.
2- Chỉ dẫn địa giới đường cao tốc, chiều dài đường cao tốc.
3- Tên và ký hiệu đường cao tốc, giá trị hạn chế tốc độ tối đa và tối thiểu.
4- Cả ý 1 và ý 3.

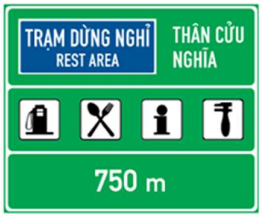

Câu hỏi 471:

Ý nghĩa các biểu tượng ghi trên biển chỉ dẫn là gì?

1- Xăng dầu, ăn uống, thông tin, sửa chữa xe.
2- Xăng dầu, ăn uống, nhà nghỉ, sửa chữa xe.
3- Xăng dầu, ăn uống, cấp cứu, sửa chữa xe.

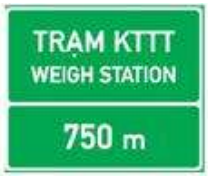

Câu hỏi 472:

Biển này có ý nghĩa gì?

1- Chỉ dẫn đến trạm kiểm tra tải trọng xe.
2- Chỉ dẫn hướng rẽ vào nơi đặt trạm kiểm tra tải trọng xe.
3- Chỉ dẫn khoảng cách đến trạm kiểm tra tải trọng xe cách 750 m.

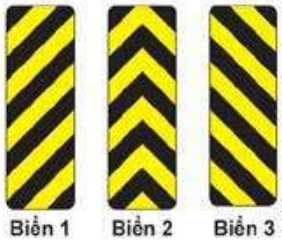

Câu hỏi 473:

Trên đường cao tốc, gặp biển nào thì người lái xe đi theo hướng bên trái để tránh chướng ngại vật?

1- Biển 1.
2- Biển 2.
3- Biển 3.

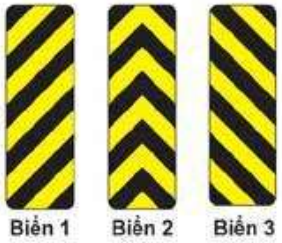

Câu hỏi 474:

Trên đường cao tốc, gặp biển nào thì người lái xe đi theo hướng bên phải để tránh chướng ngại vật?

1- Biển 1.
2- Biển 2.
3- Biển 3.

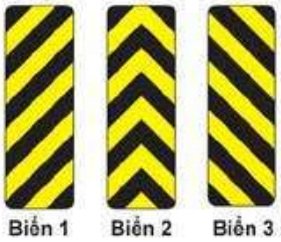

Câu hỏi 475:

Trên đường cao tốc, gặp biển nào thì người lái xe đi được cả hai hướng (bên trái hoặc bên phải) để tránh chướng ngại vât?

1- Biển 1.
2- Biển 2.
3- Biển 3.

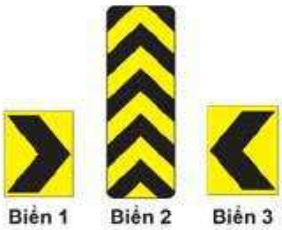

Câu hỏi 476:

Trên đường cao tốc, gặp biển nào người lái xe phải chú ý đổi hướng đi khi sắp vào đường cong nguy hiểm?

1- Biển 1 và 2.
2- Biển 1 và 3.
3- Biển 2.
4- Biển 3.

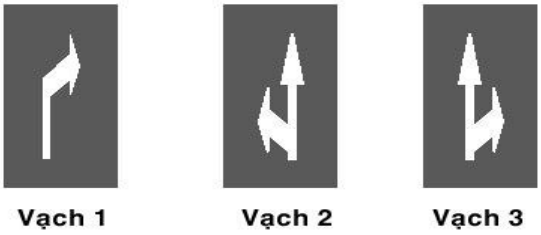

Câu hỏi 477:

Vạch mũi tên chỉ hướng trên mặt đường nào dưới đây cho phép xe chỉ được đi thẳng và rẽ phải?

1- Vạch 1.
2- Vạch 2 và 3.
3- Vạch 3.
4- Vạch 1 và 2.

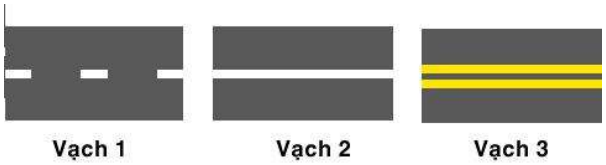

Câu hỏi 478:

Vạch kẻ đường nào dưới đây là vạch phân chia các làn xe cùng chiều?

1- Vạch 1.
2- Vạch 2.
3- Vạch 3.
4- Vạch 1 và 2.

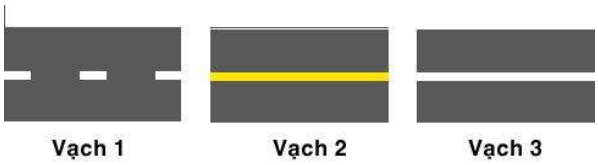

Câu hỏi 479:

Vạch kẻ đường nào dưới đây là vạch phân chia hai chiều xe chạy (vạch tim đường), xe không được lấn làn, không được đè lên vạch?

1- Vạch 1.
2- Vạch 2.
3- Vạch 3.
4- Cả 3 vạch.

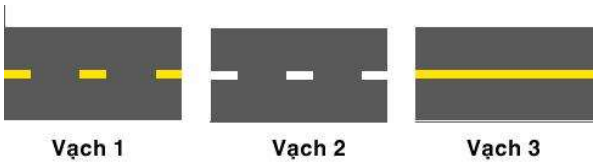

Câu hỏi 480:

Vạch kẻ đường nào dưới đây là vạch phân chia hai chiều xe chạy (vạch tim đường)?

1- Vạch 1.
2- Vạch 2.
3- Vạch -3.
4- Vạch 1 và 3.

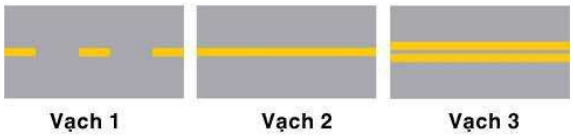

Câu hỏi 481:
Các vạch dưới đây có tác dụng gì?

1- Phân chia hai chiều xe chạy ngược chiều nhau.
2- Phân chia các làn xe chạy cùng chiều nhau.

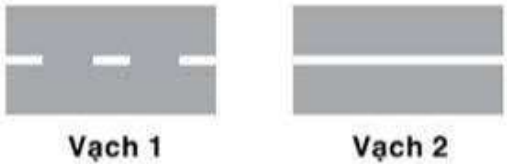

Câu hỏi 482:
Các vạch dưới đây có tác dụng gì?

1- Phân chia hai chiều xe chạy ngược chiều nhau.
2- Phân chia các làn xe chạy cùng chiều nhau.

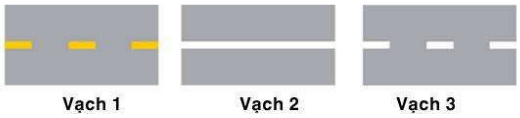

Câu hỏi 483:
Khi gặp vạch kẻ đường nào các xe được phép đè vạch?

1- Vạch 1.
2- Vạch 2.
3- Vạch 3.
4- Vạch 1 và vạch 3.

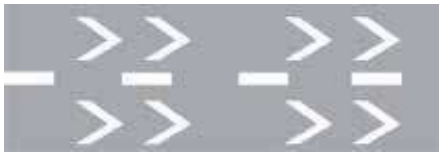

Câu hỏi 484:
Vạch dưới đây có tác dụng gì?

1- Để xác định làn đường.
2- Báo hiệu người lái xe chỉ được phép đi thẳng.
3- Dùng để xác định khoảng cách giữa các phương tiện trên đường.

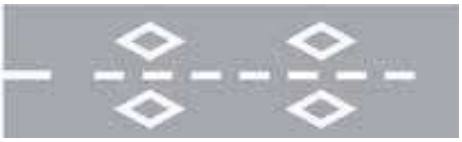

Câu hỏi 485:
Vạch dưới đây có ý nghĩa gì?

1- Báo cho người điều khiển không được dừng phương tiện trong phạm vi phần mặt đường có bố trí vạch để tránh ùn tắc giao thông.
2- Báo hiệu sắp đến chỗ có bố trí vạch đi bộ qua đường.
3- Dùng để xác định khoảng cách giữa các phương tiện trên đường.

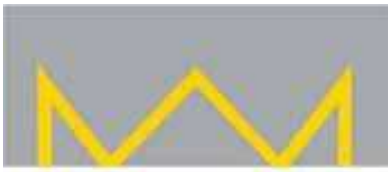

Câu hỏi 486:
Vạch dưới đây có ý nghĩa gì?

1- Vị trí dừng xe của các phương tiện vận tải hành khách công cộng.
2- Báo cho người điều khiển được dừng phương tiện trong phạm phần mặt đường có bố trí vạch để tránh ùn tắc giao thông. 3- Dùng để xác định vị trí giữa các phương tiện trên đường.