==========

លំហាត់តក្កវិទ្យា

ត្រៀមប្រឡងតិចណូ ឆ្នាំ២០២២

ម៉ោងសិក្សា ៖ ៥.00 ដល់ ៦.00 ល្ងាច

សិក្សាតាម Google Meet

រៀបរៀង និង បង្រៀន ដោយ ៖ សាស្ត្រាចារ្យ លឹម សុជាតិ

==========

001 ចូរដាក់ជំនួស សញ្ញាសួរ ដោយតួលេខណាមួយដែលត្រឹមត្រូវ

0.5 0.6666 0.75 0.8 0.8333 0.8571 ?

ក. 0.8581

ខ. 0.8582

គ. 0.8663

ឃ. 0.875

ង. ចម្លើយផ្សេង

002 តើតួលេខណាមួយដែលត្រូវមកជំនួសសញ្ញា សួរ ?

4.7 12.1 13.22 ?

ក. 21.12

ខ. 32.23

គ. 35.35 ឃ. 53.35 ង. ចម្លើយផ្សេង

003 ចូរដាក់ជំនួស សញ្ញាសួរ ដោយតួលេខណាមួយដែលត្រឹមត្រូវ

(2) (5) (11) (17) (?)

ក. 18

ខ. 20

គ. 23 ឃ. 25 ង. ចម្លើយផ្សេង

004 ចូរចូរដាក់ជំនួស សញ្ញាសួ ដោយរាជធានី ឬខេត្តខាងក្រោម ៖

កែប ស្វាយរៀង កំពង់ចាម ?

ក. ភ្នំពេញ

ខ. បាត់ដំបង

គ. ត្បូងឃ្មុំ

ឃ. មណ្ឌលគីរី

ង. ព្រះវិហារ

005 ចូរដាក់ជំនួស សញ្ញាសួរ ដោយតួលេខណាមួយដែលត្រឹមត្រូវ ៖

$$5 - 7 - 14 - 16 - 32 - 34 - ?$$

ក. 68

ខ. 64

គ. 52

ឃ. 46

ង. ចម្លើយផ្សេង

006 ចូរដាក់ជំនួស សញ្ញាសួរ ដោយតួលេខណាមួយដែលត្រឹមត្រូវ ៖

4	3	9	4	5	5	7	4
7	0	6	7	2	8	9	?

ក. 1

ខ. 2

គ. 3

ឃ. 4

ង. ចម្លើយផ្សេង

007 ចូរគូសសញ្ញាសួរដោយតួលេខណាមួយដែលត្រឹមត្រូវ

3.5 4.0 7.0 14.0 49.0 ?

ក. 113

ខ. 224

គ. 335

ឃ. 343

ង. 339

008 តើតួលេខណាដែលត្រូវមកជំនួស សញ្ញាសួរ?

212 223 242 526 272 829 ? ?

ក. 202 122

ខ. 303 132

គ. 404 144

ឃ. 606 166

ង. 808 188

009 ចូរគូសសញ្ញាសួរដោយតួលេខណាមួយដែលត្រឹមត្រូវ

បើ 369542 ទៅជា→ 246359 ហើយ 172896 ទៅជា→ 268179

តើ 417638 ទៅជា→ ?

ក. 468137

ខ. 461873

គ. 486137

ឃ. 486371

ង. 486173

010 ចូរគូសសញ្ញាសួរដោយតួលេខណាមួយដែលត្រឹមត្រូវ

74 65 61 37 58 ?

ក. 67

ខ. 76

គ. 87

ឃ. 89

ង. 98

011 ធីតាចិញ្ចឹមសត្វជាច្រើន។ 1/3 នៃសត្វទាំងអស់គឺជាសត្វឆ្នា។1/4នៃសត្វទាំងអស់គឺជាសត្វឆ្កែ។ 1/5នៃសត្វទាំងអស់គឺជាសត្វមាន់។ និងក្រៅពីនេះគឺជាសត្វទន្សាយ។ ប្រសិនបើធីតាមានសត្វទនស្សាយចំនួន 39 ។

តើចំនួនសត្វចញ្ចឹមសរុបមានប៉ុន្មាន?

ក. 170 ខ. 180

គ. 185 ឃ. 190

ង. 200

012

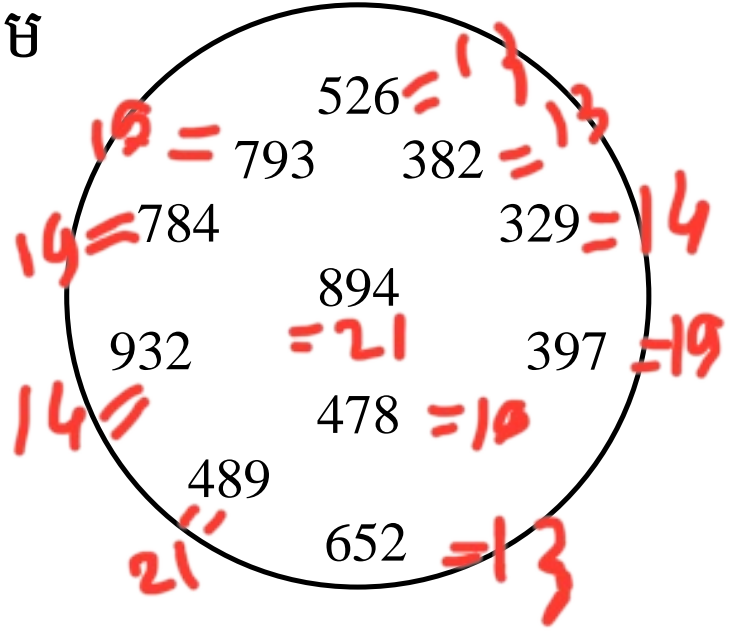

តើតួលេខណាដែលមិននៅក្នុងក្រុម

ក. 526

ខ. 329

គ. 382

ឃ. 932

ង. 793

013 តើចំនួនមួយណាមានតម្លៃធំជាងគេ?

ក. $\frac{2013}{2014}$

ខ. $\frac{2014}{2015}$

គ. $\frac{2015}{2016}$

ឃ. $\frac{-2016}{-2017}$

ង. $\frac{-2016}{2017}$

014 ចូរដាក់ជំនួសសញ្ញាសួរដោយតួលេខណាមួយដែលត្រឹមត្រូវ

(7,8) (19,27) (37,64) (61,125) (91,216) (?,343)

ក. 100

ខ. 107

គ. 117

ឃ.127

ង. 150

015

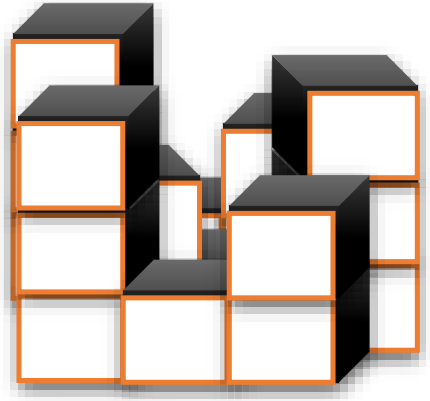

តើមានគូបតូចៗចំនួនប៉ុន្មាននៅក្នុងរូបខាងក្រោម ?

ក. 14

ខ. 15

គ. 16 ឃ. 17 ង. 18

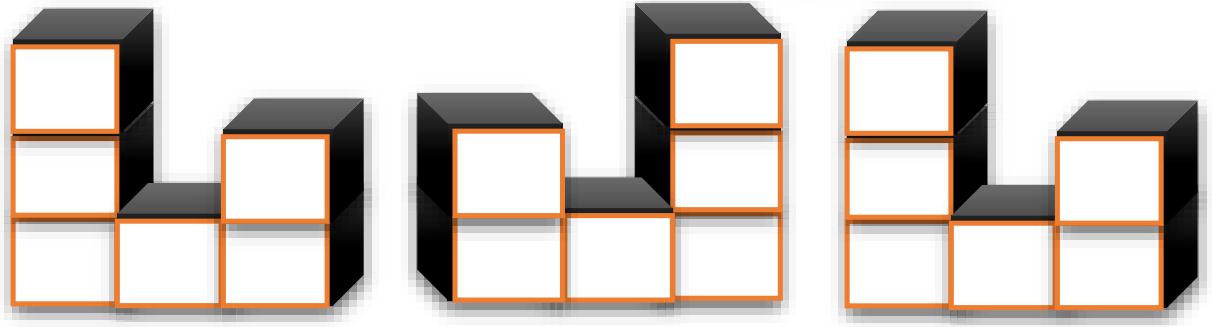

✍ណែនាំ លេខ 15

016 ចូរដាក់ជំនួស សញ្ញាសួ ដោយតួលេខណាមួយដែលត្រឹមត្រូវ

$$240 - 240 - 120 - 40 - 10 - 2 - ?$$

ក. 1

ខ. $\frac{1}{2}$

គ. $\frac{1}{3}$

ឃ. $\frac{1}{4}$

ង. $\frac{1}{5}$

017 ចូរដាក់ជំនួស សញ្ញាសួរ ដោយតួលេខណាមួយដែលត្រឹមត្រូវ

5 8 26 48 122 ?

ក. 145

ខ. 152

គ. 168

ឃ. 173

ង. 182

018 ចូរដាក់ជំនួស សញ្ញាសួរ ដោយតួលេខណាមួយដែលត្រឹមត្រូវ

5 6 8 7 9 3 4 5 10 2 11 ?

ក. 8

ខ. 12

គ. 10

ឃ. 4

ង. 6

019 តើតួលេខណាមួយដែលត្រូវមកជំនួសសញ្ញាសួរ ?

$$7 - 6 \times 4 + 3 \div 2 - 7 = X\ ?$$

ក. $X = 12$

ខ. $X = -22\frac{1}{2}$

គ. $X = -23\frac{1}{8}$

ឃ. $X = -24$

ង. $X = 25$

020 បុរសម្នាក់និយាយថានៅក្នុងសួនមានសត្វចំនួន 45ក្បាល និង មានជើងចំនួន 150។ សួរថាតើនៅក្នុងសួនមានសត្វចតុប្បាទ និង បក្សី ប៉ុន្មាន ?

ក. 30 សត្វចតុប្បាទ និង 15 បក្សី

ខ. 25 សត្វចតុប្បាទ និង 11 បក្សី

គ. 20 សត្វចតុប្បាទ និង 10 បក្សី

ឃ. 15 សត្វចតុប្បាទ និង 5 បក្សី

ង. 15 សត្វចតុប្បាទ និង 30 បក្សី

021

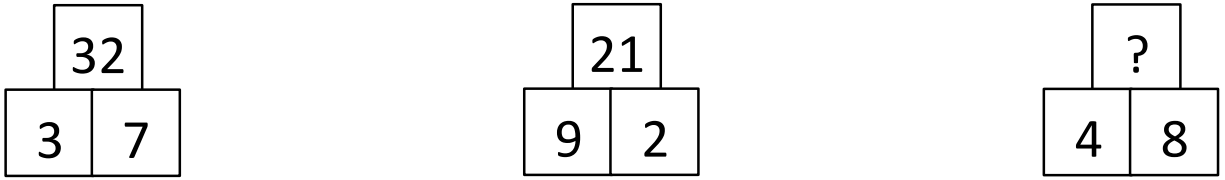

ចូរដាក់ជំនួស សញ្ញាសួ ដោយតួលេខណាមួយដែលត្រឹមត្រូវ

ក. 18

ខ. 20

គ. 23

ឃ. 25

ង. 27

022 តើតួលេខណាដែលត្រូវជំនួសដោយសញ្ញាសួរ ?

5 16 49 ? 445

ក. 165

ខ. 156

គ. 148

ឃ. 173

ង. 127

023 តើតួលេខណាដែលត្រូវជំនួសដោយសញ្ញាសួរ ?

37 52 93 75 ?

ក. 29

ខ. 37

គ. 52

ឃ. 75

ង. 93

024

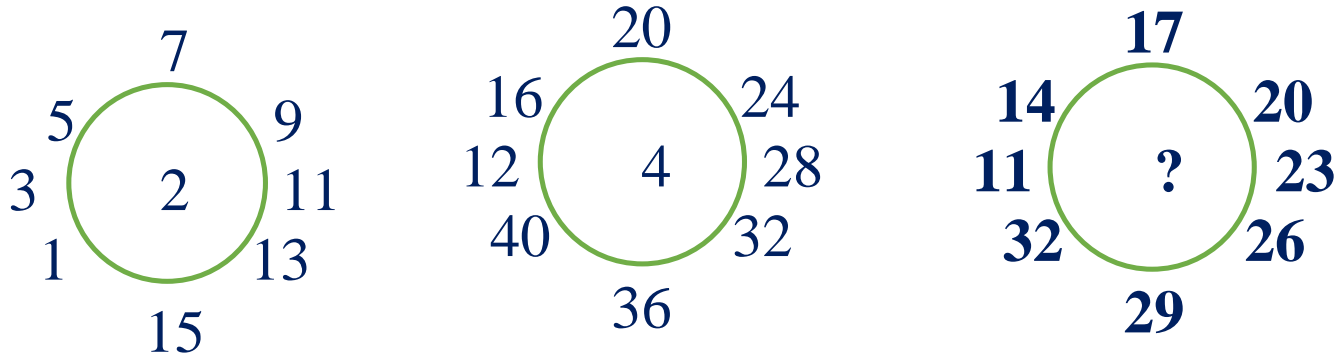

ចូរដាក់ជំនួស សញ្ញាសួ ដោយតួលេខណាមួយដែលត្រឹមត្រូវ

ក. 6

ខ. 5

គ. 4

ឃ. 3

ង. 2

025

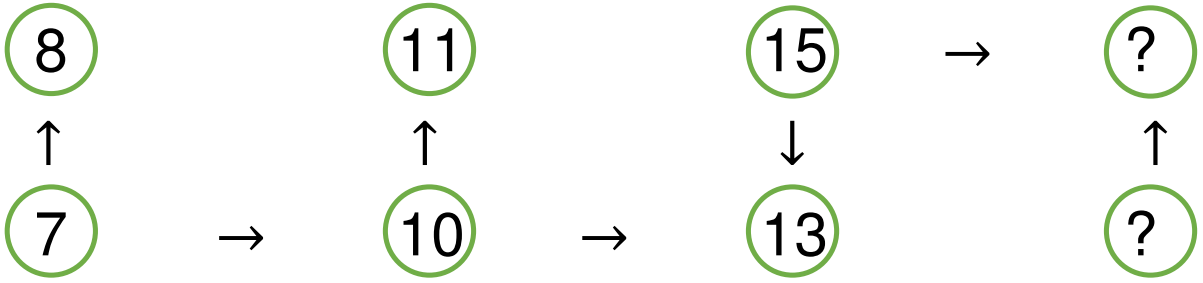

តើតួលេខណាដែលត្រូវជំនួសដោយសញ្ញាសួរ ?

ក. 16 និង 17

ខ. 17 និង 18

គ. 18 និង 19

ឃ. 19 និង 20

ង. 20និង 21

026 សំចាក់ទឹកផឹកអស់កន្លះដបៗមួយសន្ទុះក្រោយមក គាត់ផឹកទឹកអស់ 1/3 នៃទឹកដែលនៅសល់ក្នុងដបៗ បន្ទាប់មកគាត់ផឹកទឹកអស់ 1/4 នៃទឹកដែលនៅសល់ក្នុងដបៗចុងក្រោយ ទឹកនៅសល់ក្នុងដប 33 cL ។

តើដបទឹកនេះមានចំណុះប៉ុន្មាន cL?

ក. 66 ខ. 100

គ. 120 ឃ. 132

ង. 144

027 ចូរដាក់ជំនួសសញ្ញាសួរដោយតួលេខណាមួយដែលត្រឹមត្រូវ

4	2	6	8
7	3	1	5
4	3	2	3
1	2	7	?

ក. 0

ខ. 1

គ. 2

ឃ. 4

ង. 6

028

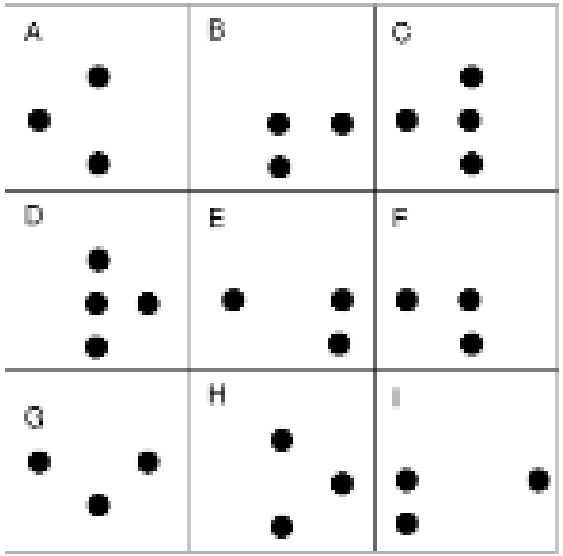

តើរូបណាមួយមិននៅក្នុងក្រុម

ក. G

ខ. D

គ. A

ឃ. H

ង. E

029 ចូរដាក់ជំនួស សញ្ញាសួ ដោយតួលេខណាមួយដែលត្រឹមត្រូវ

ក. 64

ខ. 66

គ. 78

ឃ. 87

ង. 99

7		6
	9	
5		3

7		13
	57	
6		3

2		9
	?	
8		4

030

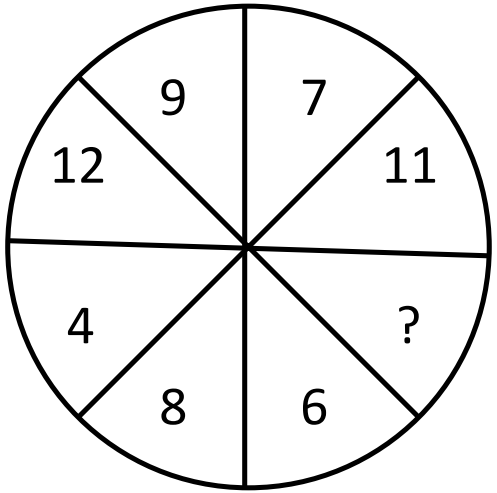

តើតួលេខណាមួយដែលត្រូវមកជំនួសសញ្ញា សួរ ?

ក. 1

ខ. 3

គ. 5

ឃ. 7

ង. 9

031 តើ X ស្មើនឹងប៉ុន្មាន ?

ក. 0

ខ. 1

គ. 2

ឃ. 4

ង. 6

4	9	17	6
20	5	8	9
7	23	9	9
X	9	4	1

032 បើថ្ងៃនេះជាថ្ងៃចន្ទ ទី៥ ខែកក្កដា តើថ្ងៃទី ១០ ខែសីហា ត្រូវថ្ងៃអ្វី ?

ក. ចន្ទ

ខ. អាទិត្យ

គ. សុក្រ

ឃ. ពុធ

ង. អង្គារ

033 ថ្ងៃម្សិលម្ងៃ មាន់រងារនៅម៉ោង 6h55 និងម្សិលមិញវារងារនៅម៉ោង 7h15 ព្រឹកនេះ វារងារនៅម៉ោង 7h30។ តើថ្ងៃស្អែក មាន់នឹងរងារនៅម៉ោងប៉ុន្មាន ?

ក. 7h45

ខ. 7h30

 គ. 7h50

ឆ. 7h35

ង. 7h40

034 កម្មករកំដិល ៦ នាក់ រៀបឥដ្ឋបាន ៦ ម៉ែត្រការ៉ែ ក្នុងរយៈពេល ៦ ម៉ោង ។ តើគេត្រូវការកម្មករកំដិលប៉ុន្មាននាក់ ដើម្បីរៀបឥដ្ឋបាន ១០០ម៉ែត្រការ៉ែ ក្នុង រយៈពេល ១០០ ម៉ោង?

ក. 6

ខ. 60

គ. 100

ឃ. 1

ង. 10

035

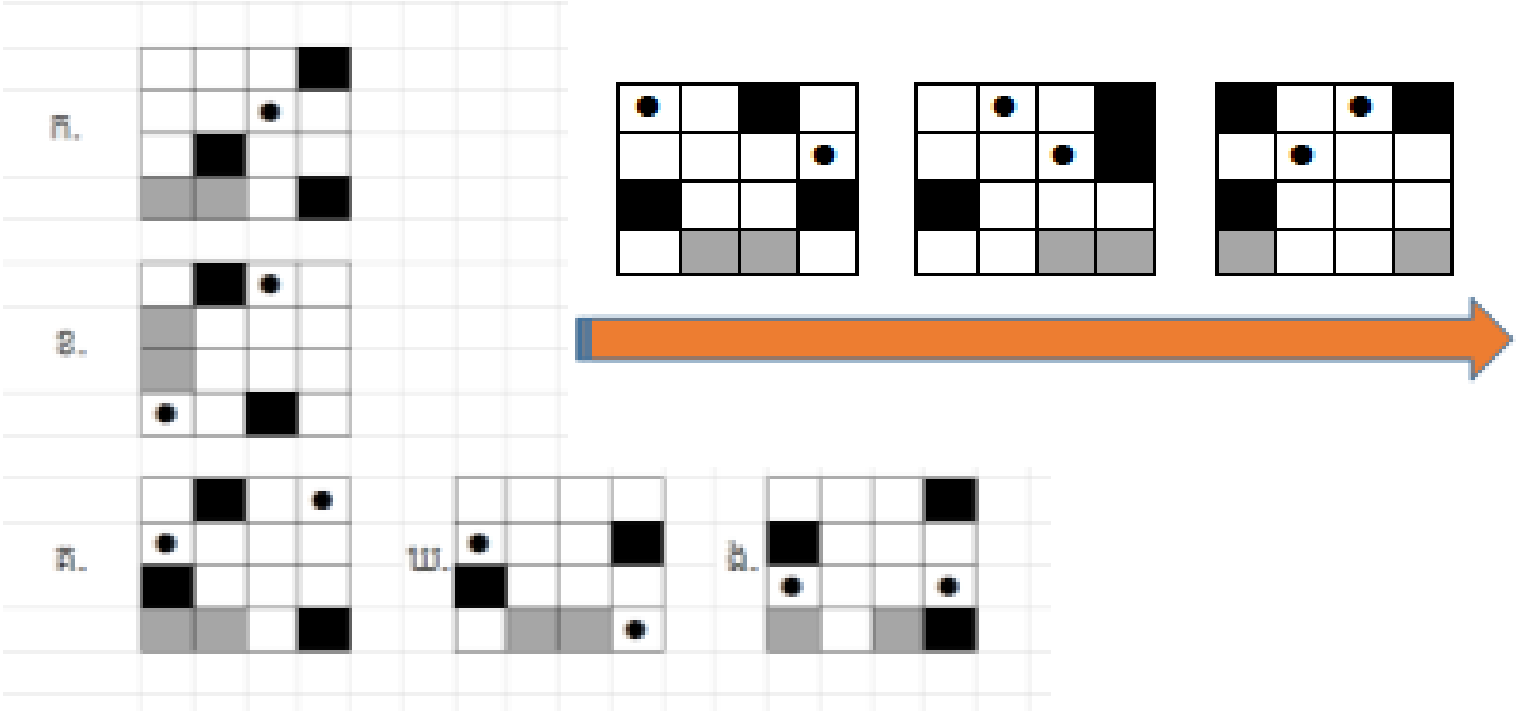

តើរូបបន្ទាប់ជារូបមួយណា ?

036

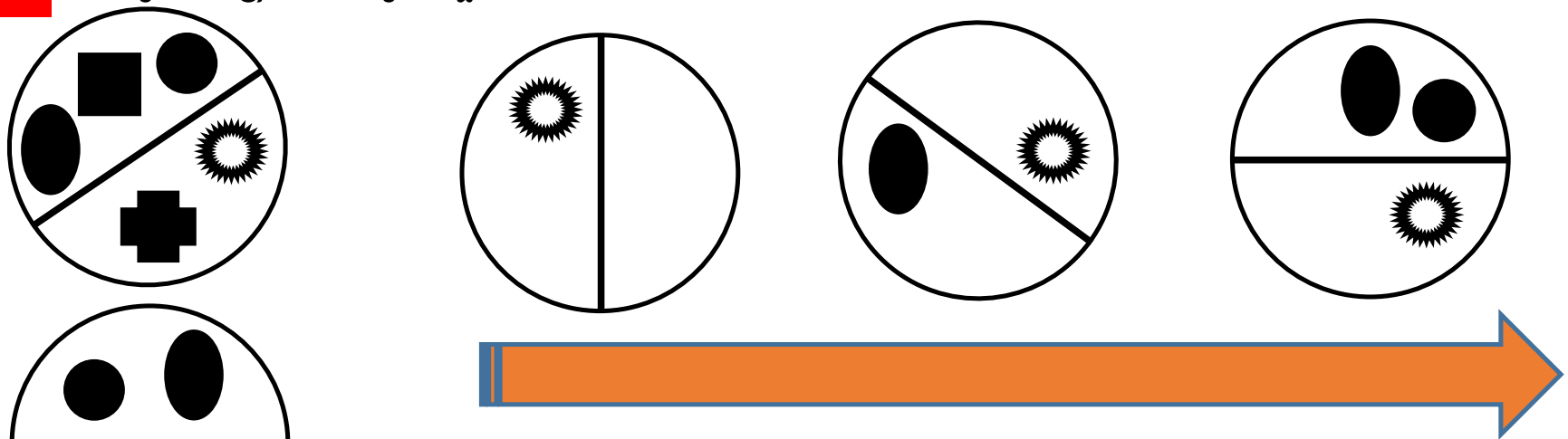

តើរូបបន្ទាប់ជារូបមួយណា ?

ក.

ខ.

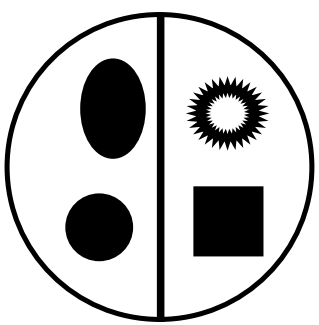

គ.

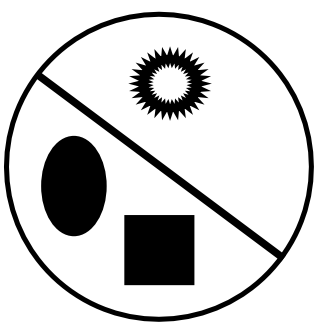

ឃ.

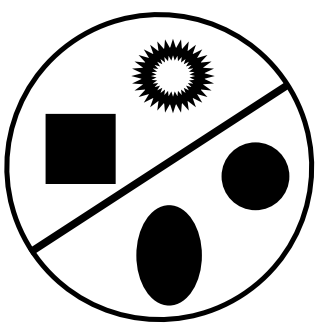

ង.

037

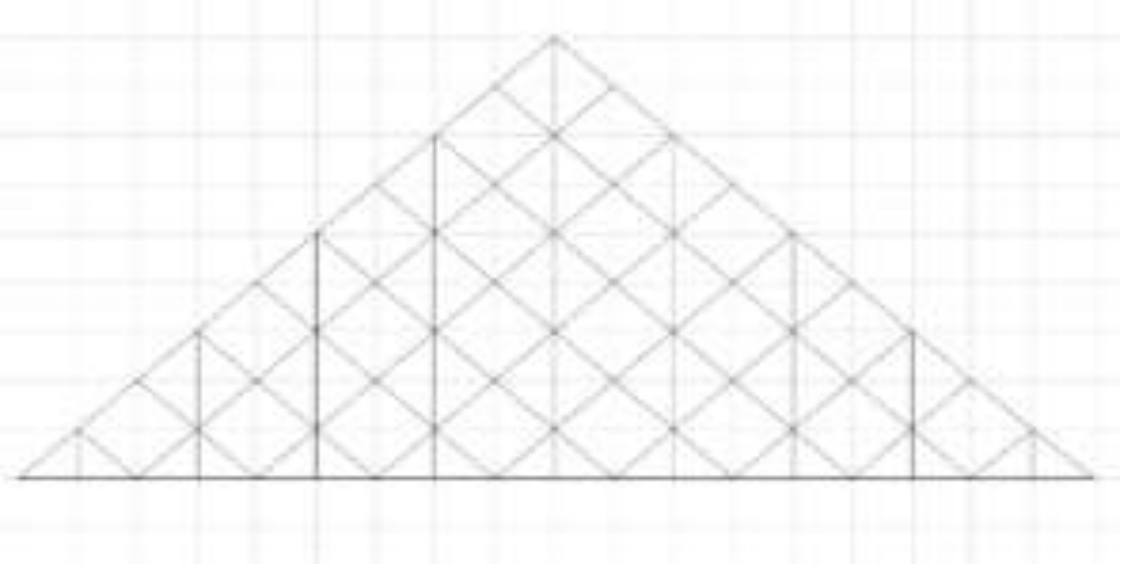

តើរូបខាងក្រោមមានត្រីកោណចំនួនប៉ុន្មាន?

ក. ចន្លោះពី 76 ទៅ 90

ខ. លើសពី 107

គ. ចន្លោះពី 91 ទៅ 107

ឃ. ចន្លោះពី 61 ទៅ 75

ង. ចន្លោះពី 14 ទៅ 60

038 តើលេខប៉ុន្មាននឹងត្រូវជំនួសសញ្ញា ?

ក. 14 និង 4

ខ. 12 និង 2

គ. 15 និង 5

ឃ. 11 និង 1

ង. 13 និង 3

5	3	8	2
4	2	6	2
9	5	?	?
1	1	2	0

039 បើ $22 + 4 = 24$

$13 + 6 = 16$

$80 + 2 = 82$ នោះ $67 + 9$ ស្មើនឹងប៉ុន្មាន ?

ក. 79

ខ. 69

គ. 22

ឃ. 76 ង. 97

040 ទន្សាយមួយក្បាលបានឃើញដំរី 6 ក្បាលខណៈដើរសំដៅទៅអូរ ។ ដំរីទាំងអស់ឃើញស្វាពីរដើរសំដៅទៅអូរដែរ ។ ស្វាទាំងអស់ក៏កាន់កូនស្វាមួយក្នុងដៃរបស់ពួកគេ ។ តើមានសត្វប៉ុន្មានក្បាលទៅអូរ ?

ក. 25

ខ. 13

គ. 2

ឃ. 11 ង. 5

041 គេមានទ្វារ 4 ។ នៅក្រោយទ្វារមួយក្នុងចំណោមនោះ មាន Zombie ។ នៅលើទ្វារនីមួយៗ គេមានពាក្យមួយឃ្លា ។ គេឱ្យដឹងថា មានឃ្លាតែមួយប៉ុណ្ណោះ ដែលត្រឹមត្រូវ។ តើ Zombies នៅក្រោយទ្វារមួយណា ?

ទ្វារ ក " Zombies នៅពីក្រោយទ្វារនេះ "

ទ្វារ ខ " Zombies មិននៅនៅពីក្រោយទ្វារនេះទេ "

ទ្វារ គ " $4 \times 9 = 36$ "

ទ្វារ ឃ " $4.51 > 4.9$ "

ក. ទ្វារ ក ខ. ទ្វារ ខ គ. ទ្វារ គ ឃ. ទ្វារ ឃ

042

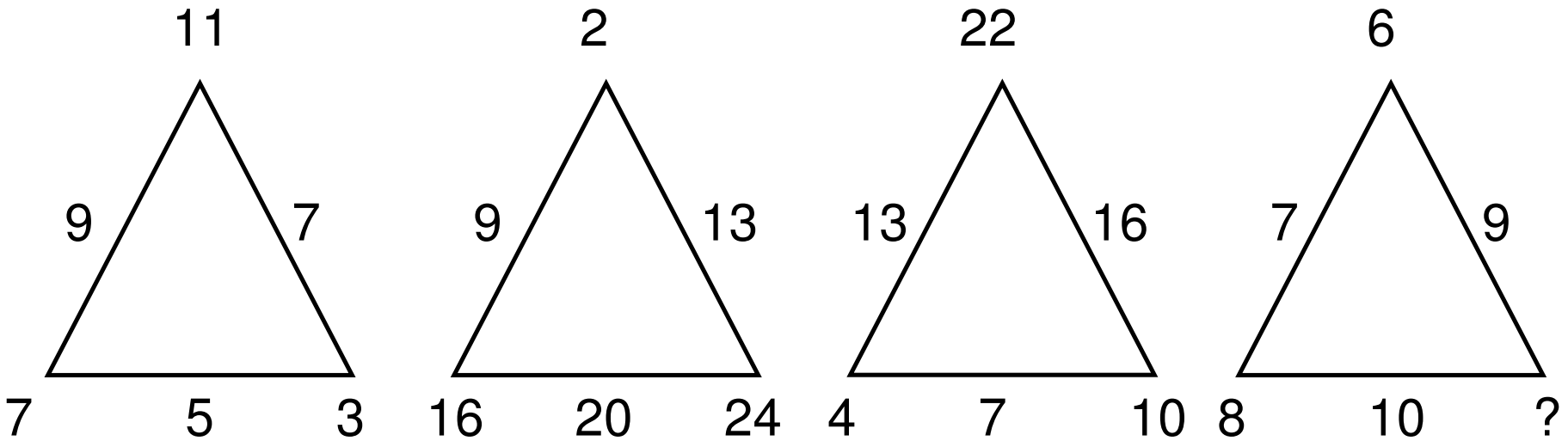

តើសញ្ញាសួរមានតម្លៃប៉ុន្មាន ?

ក. 18 ខ. 16 គ. 14

ឃ. 20 ង. 12

043

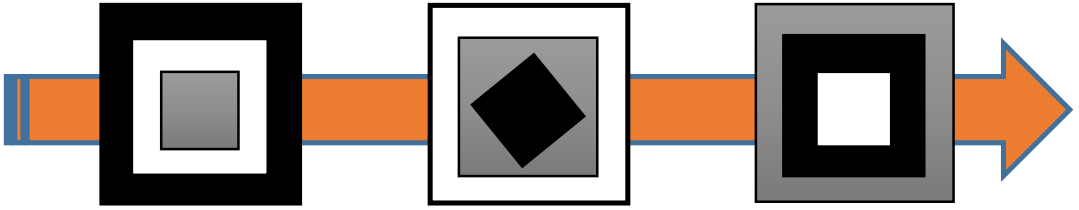

តើរូបបន្ទាប់ជារូបមួយណា ?

ក. មិនមានចម្លើយ

ខ. 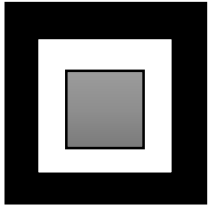

គ. 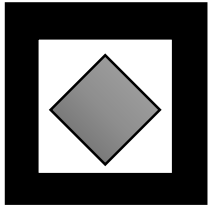

ឃ. 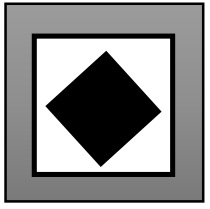

ង. 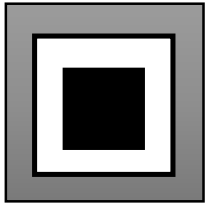

044 ចូរដាក់ជំនួសសញ្ញា សួរ ដោយរូបមួយណាដែលត្រឹមត្រូវ

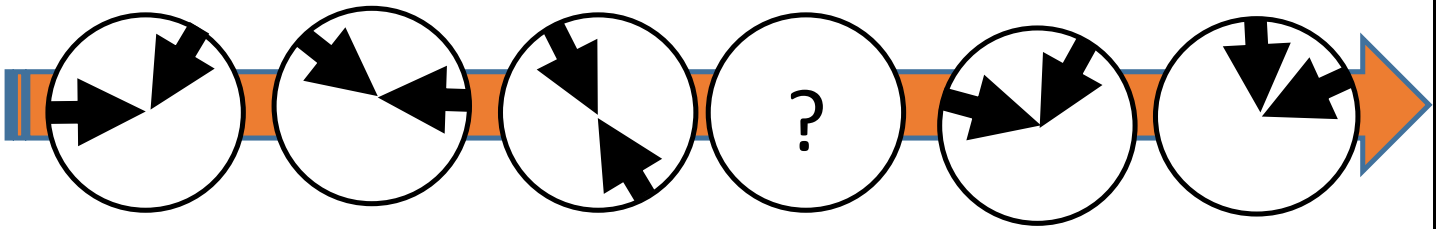

ក.

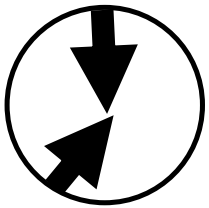

ខ.

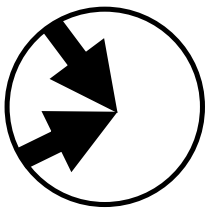

គ.

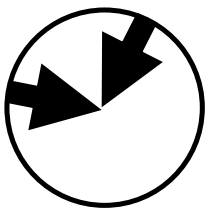

ឃ.

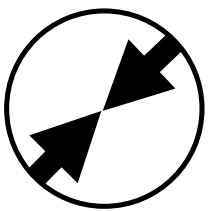

ង.

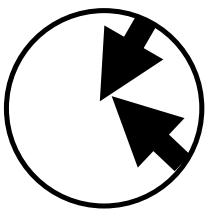

045 បើ $60 + 7 = 4$

$70 + 8 = 6$

$80 + 9 = 8$

នោះ $10 + 0$ ស្មើនឹងប៉ុន្មាន ?

ក. 5

ខ. 2

គ. 3

ឃ. 4

ង. 1

046 តើ y ស្មើនឹងប៉ុន្មាន ?

7	8	9
y	6	8
1	4	7

ក. 7

ខ. 4

គ. 1

ឃ. 9

ង. 5

047 លេខប៉ុន្មានជំនួសសញ្ញា ?

83 82 79 70 ?

ក. 50

ខ. 43

គ. 59

ឃ. 60

ង. ចម្លើយផ្សេង

048

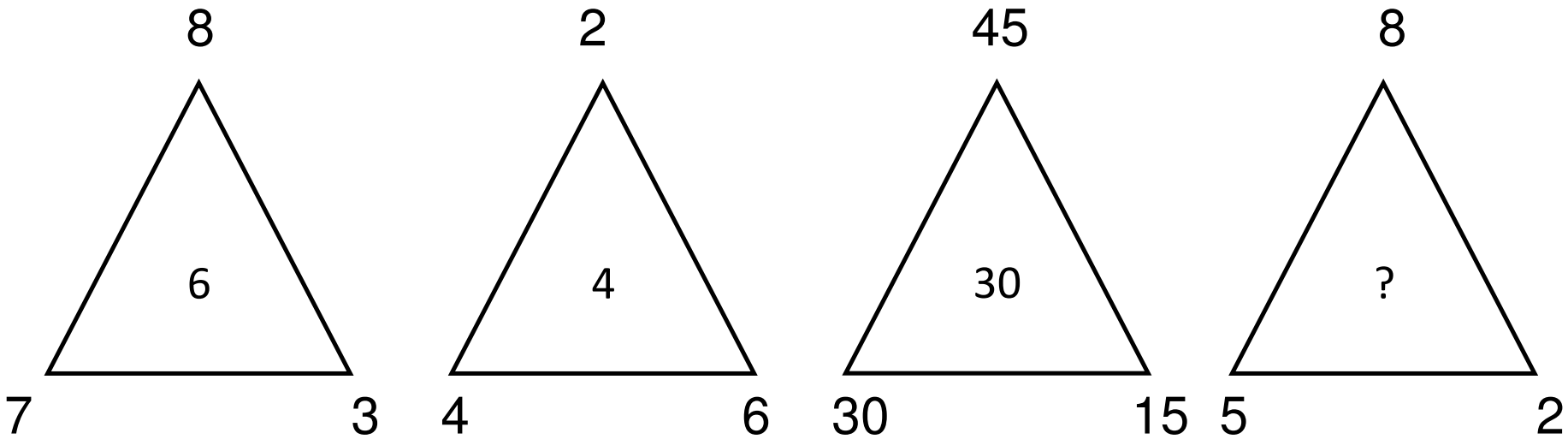

តើសញ្ញាសួរមានតម្លៃប៉ុន្មាន ?

ក. 25 ខ. 15 គ. 20

ឃ. 5 ង. 10

049 ប៊ិច និង ខ្មៅដៃ សរុបថ្លៃ 1.1 ដុល្លារ ។ ប៊ិចថ្លៃជាងខ្មៅដៃ 1.0 ដុល្លារ ។ តើខ្មៅដៃថ្លៃប៉ុន្មាន ?

ក. 0.1 ដុល្លារ

ខ. 0.07 ដុល្លារ

គ. 0.01 ដុល្លារ

ឃ. 0.03 ដុល្លារ

ង. 0.05 ដុល្លារ

050

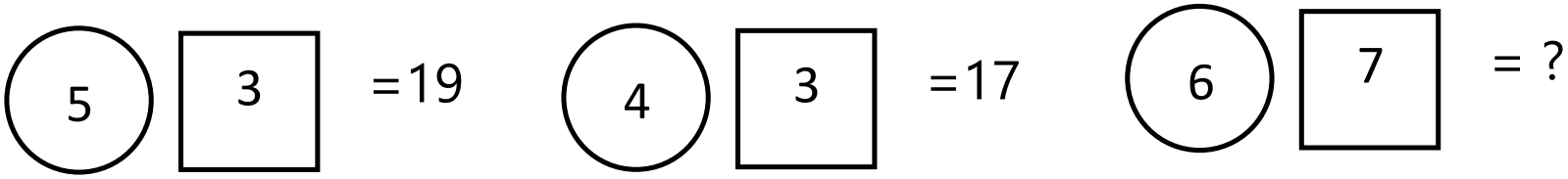

តើសញ្ញាសួរ មានតម្លៃប៉ុន្មាន ?

ក. 27

ខ. 29

គ. 33

ឃ. 31

ង. 25

051 តើសញ្ញាសួរ មានតម្លៃប៉ុន្មាន ?

45 42 36 27 ?

ក. 12

ខ. 17

គ. 20

ឃ. 15

ង. 13

052 តើ X ស្មើនឹងប៉ុន្មាន ?

8	3	21
6	5	25
12	2	X

ក. 18

ខ. 22

គ. 21

ឃ. 20

ង. 19

053 តើ X ស្មើនឹងប៉ុន្មាន ?

7	3	4
5	6	X
2	8	3
33	10	33

ក. 10

ខ. 11

គ. 7 ឃ. 8 ង. 9

054 បើ 2 + 3 = 5

3 + 7 = 17

4 + 5 = 19

5 + 8 = 37 តើ 6 + 5 ស្មើនឹងប៉ុន្មាន ?

ក. 43

ខ. 54

គ. 64

ឃ. 62

ង. 31

055 ចូរដាក់ជំនួសសញ្ញាសួរដោយរូបណាមួយដែលត្រឹមត្រូវ ។,

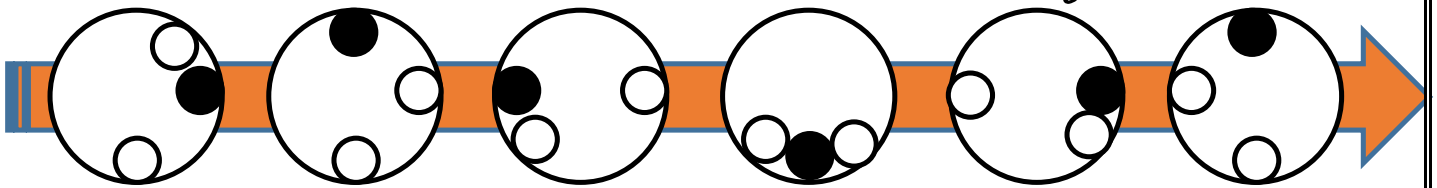

ក.

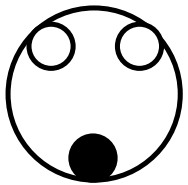

ខ.

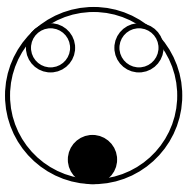

គ.

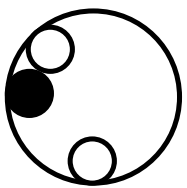

ឃ.

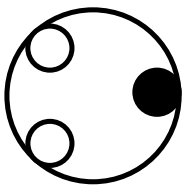

ង.

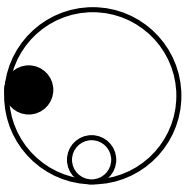

056 ចូរដាក់សញ្ញាសួរដោយរូបណាមួយដែលត្រឹមត្រូវ

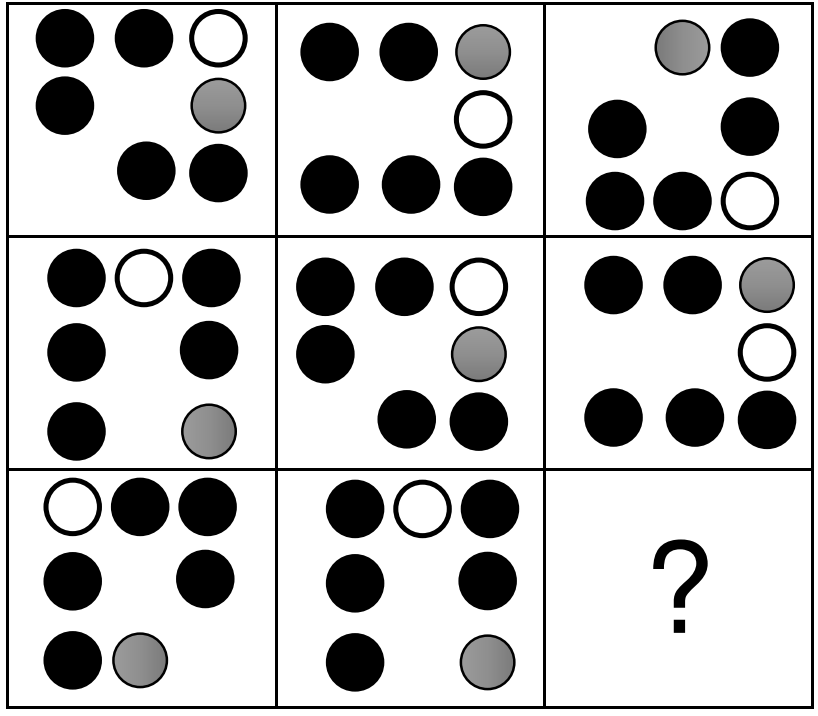

ក.

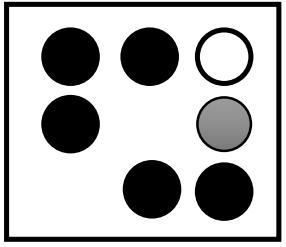

ខ.

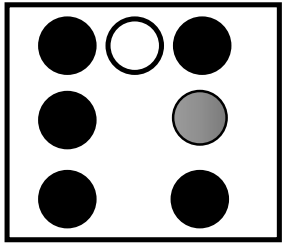

គ.

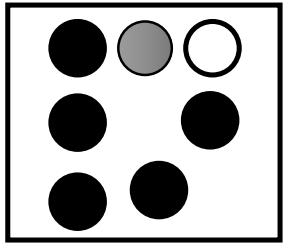

ឃ.

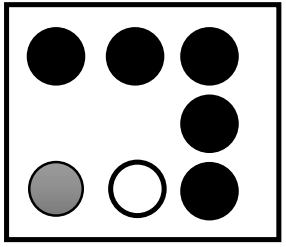

ង.

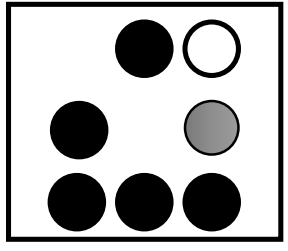

057 ចូរដាក់ជំនួសសញ្ញាសួរដោយ ដោយរូបណាមួយដែលត្រឹមត្រូវ ?

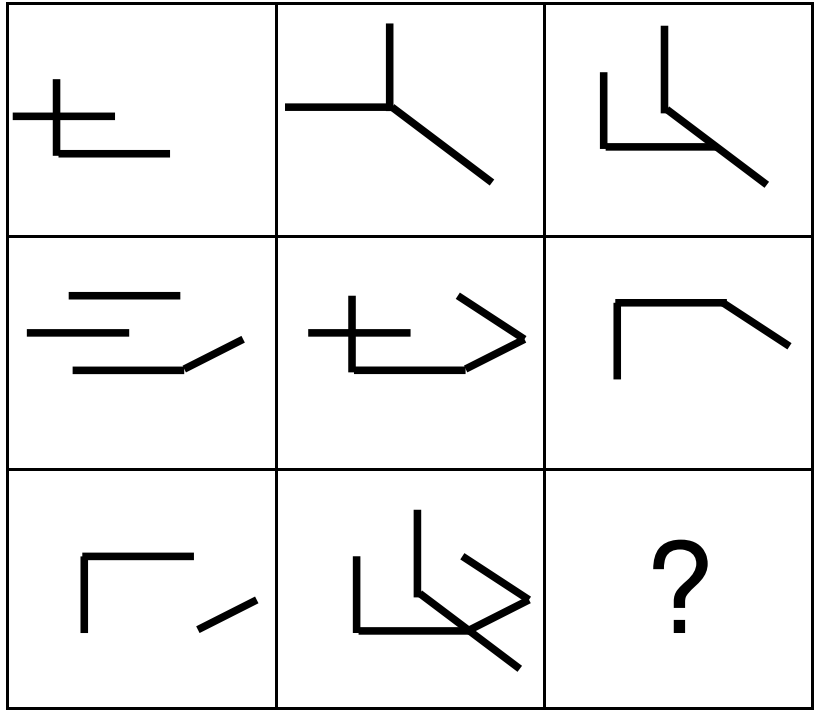

ក.

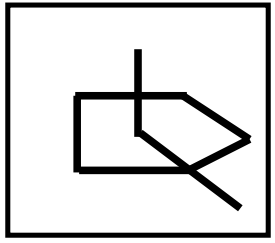

ខ.

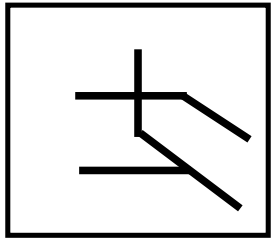

គ.

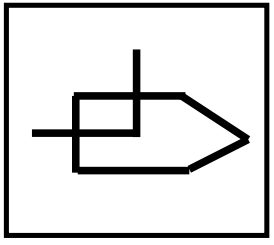

ឃ.

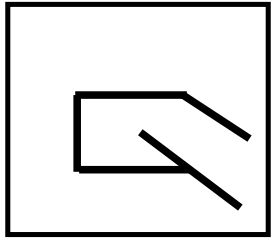

ង.

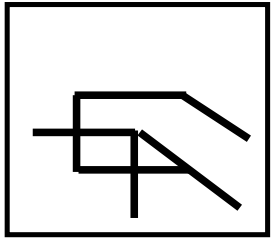

058

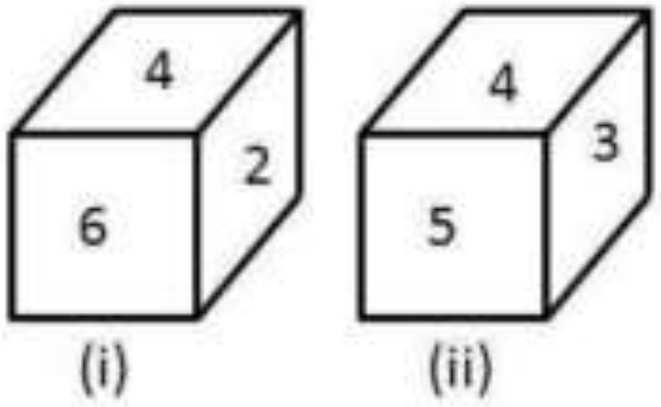

គេមានគ្រាប់ឡុកឡាក់ពីរបង្ហាញដូចរូបខាងក្រោម ។ តើលេខប៉ុន្មាន ដែលស្ថិតនៅឈមមុខនឹងលេខ 4 ?

ក. 6

ខ. 1

គ. 3

ឃ. 5

ង. 2

059

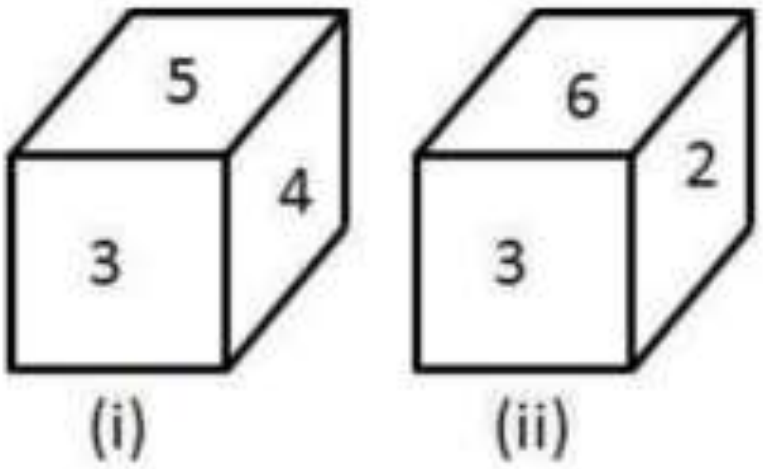

គេមានគ្រាប់ឡុកឡាក់ពីរបង្ហាញដូចរូបខាងក្រោម ។ តើលេខប៉ុន្មាន ដែលស្ថិតនៅឈមមុខនឹងលេខ 2 ?

ក. 6

ខ. 4

គ. 3

ឃ. 5

ង. 1

060

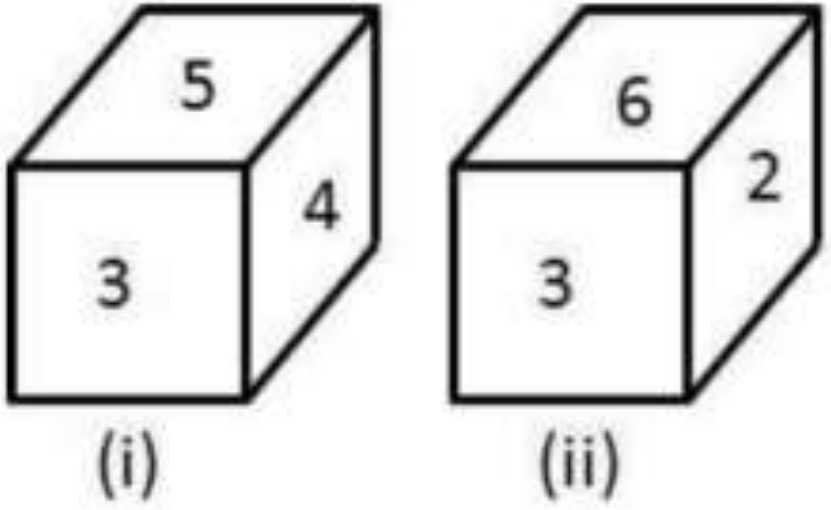

គេមានគ្រាប់ឡុកឡាក់ពីរបង្ហាញដូចរូបខាងក្រោម ។ តើលេខប៉ុន្មាន ដែលស្ថិតនៅឈមមុខនឹងលេខ 4 ?

ក. 6

ខ. 1

គ. 3

ឃ. 5

ង. 2

061

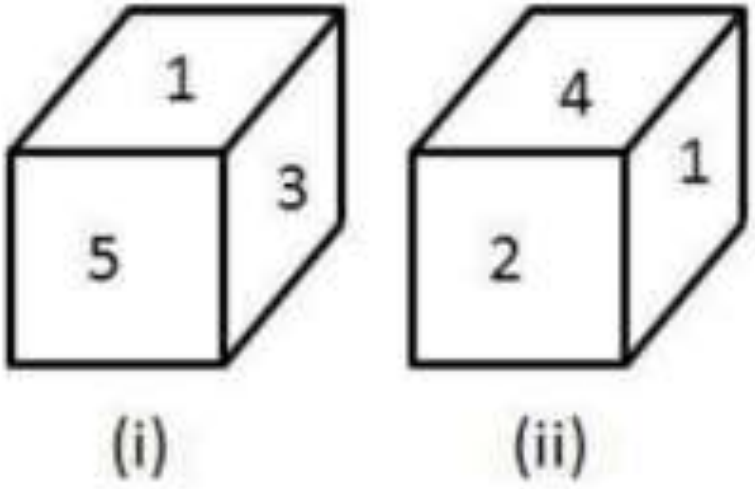

គេមានគ្រាប់ឡុកឡាក់ពីរបង្ហាញដូចរូបខាងក្រោម ។ តើលេខប៉ុន្មាន ដែលស្ថិតនៅឈមមុខនឹងលេខ 3 ?

ក. 6

ខ. 1

គ. 4

ឃ. 5

ង. 2

062

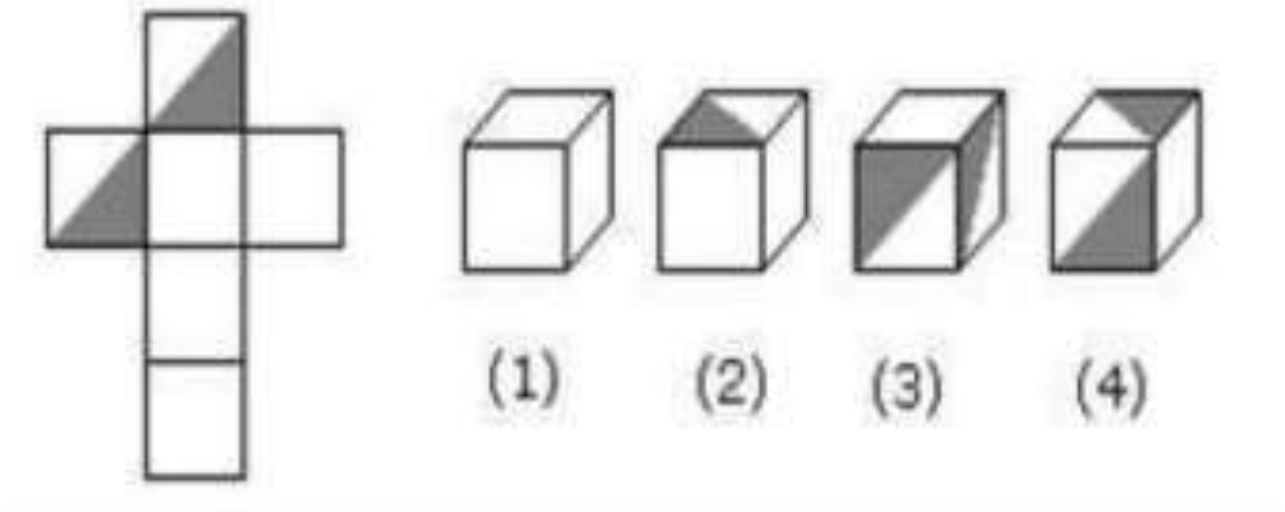

រូបនៅខាងឆ្វេង ត្រូវបានគេប្រើដើម្បីបត់ចេញជាប្រអប់មួយ ។ គេដឹងថាក្នុងចំណោមរូបប្រអប់ទាំងបួននៅខាងស្តាំមានប្រអប់តែមួយគត់ដែលមិនមែនបត់ចេញ ពី រូបខាងឆ្វេង ។ ប្រអប់នោះ គឺ

ក. ប្រអប់លេខ 1

ខ. ប្រអប់លេខ 2

គ. ប្រអប់លេខ 3

ឃ. ប្រអប់លេខ 4

063

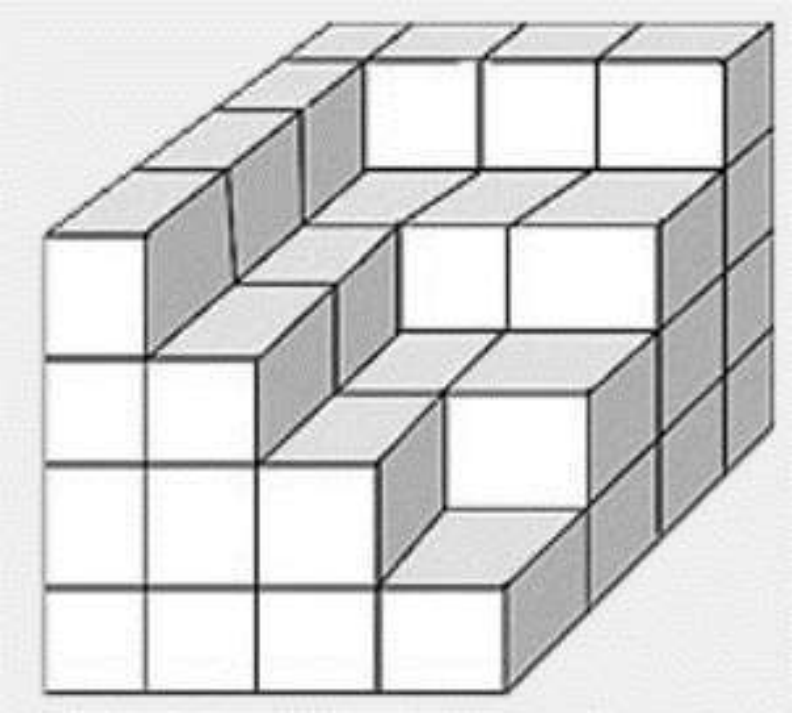

តើ រូបនៅខាងក្រោម មានរូបគូបតូចៗចំនួនប៉ុន្មាន ?

ក. 30

ខ. 38

គ. 46

ឃ. 50

ង. 54

064

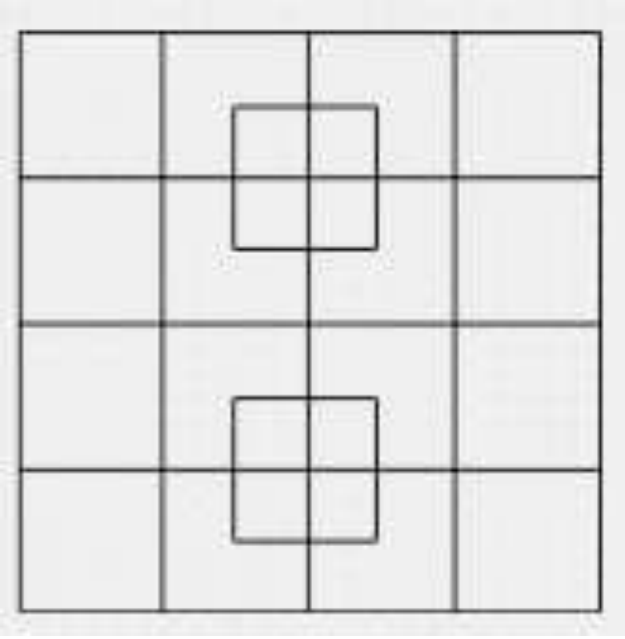

តើ រូបនៅខាងក្រោម មានការ ចំនួនប៉ុន្មាន ?

ក. 36

ខ. 38

គ. 40

ឃ. 42

ង. 44

065 ចំនួនចំណុចប្រសព្វអតិបរមានៃ រង្វង់ 4 ប្រសព្វគ្នាស្មើនឹង

ក. 9

ខ. 10

គ. 11

ឃ. 12

ង. 13

066 តើសញ្ញាសួរ មានតម្លៃប៉ុន្មាន ?

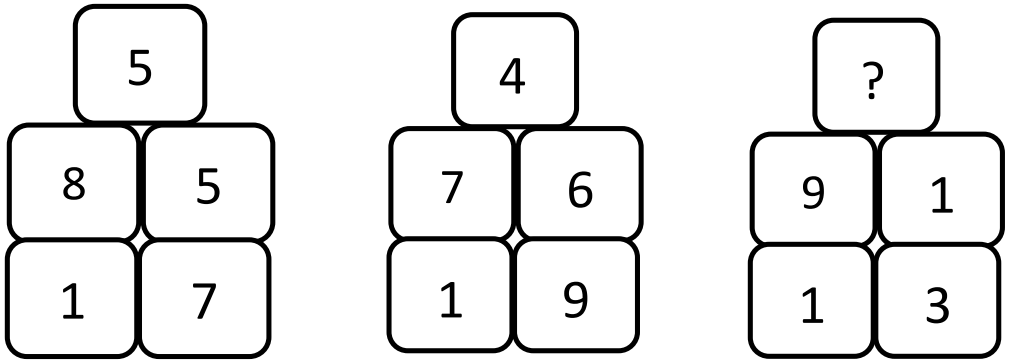

ក. 6

ខ. 10

គ. 9

ឃ. 7

ង. 12

067 តើសញ្ញាសួរ មានតម្លៃប៉ុន្មាន ?

ក. 12

ខ. 17

គ. 14

ឃ. 9

ង. 10

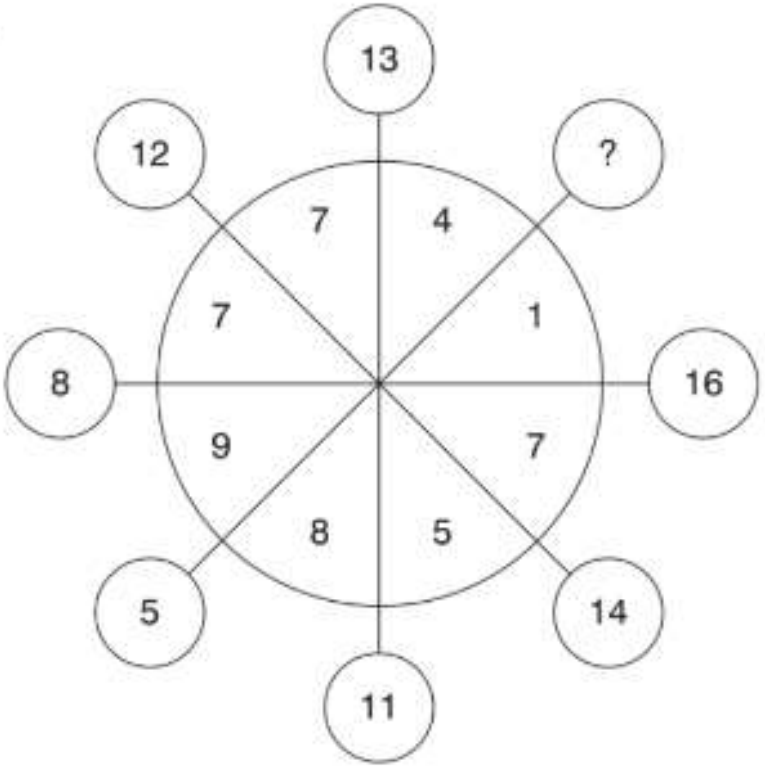

068 តើសញ្ញាសួរ មានតម្លៃប៉ុន្មាន ?

ក. 45

ខ. 54

គ. 49

ឃ. 60

ង. 58

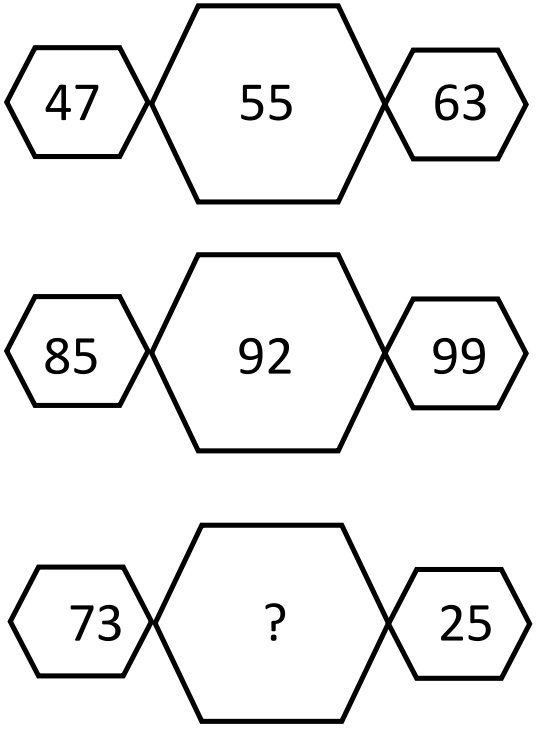

069 រកផ្នែកដែលបាត់

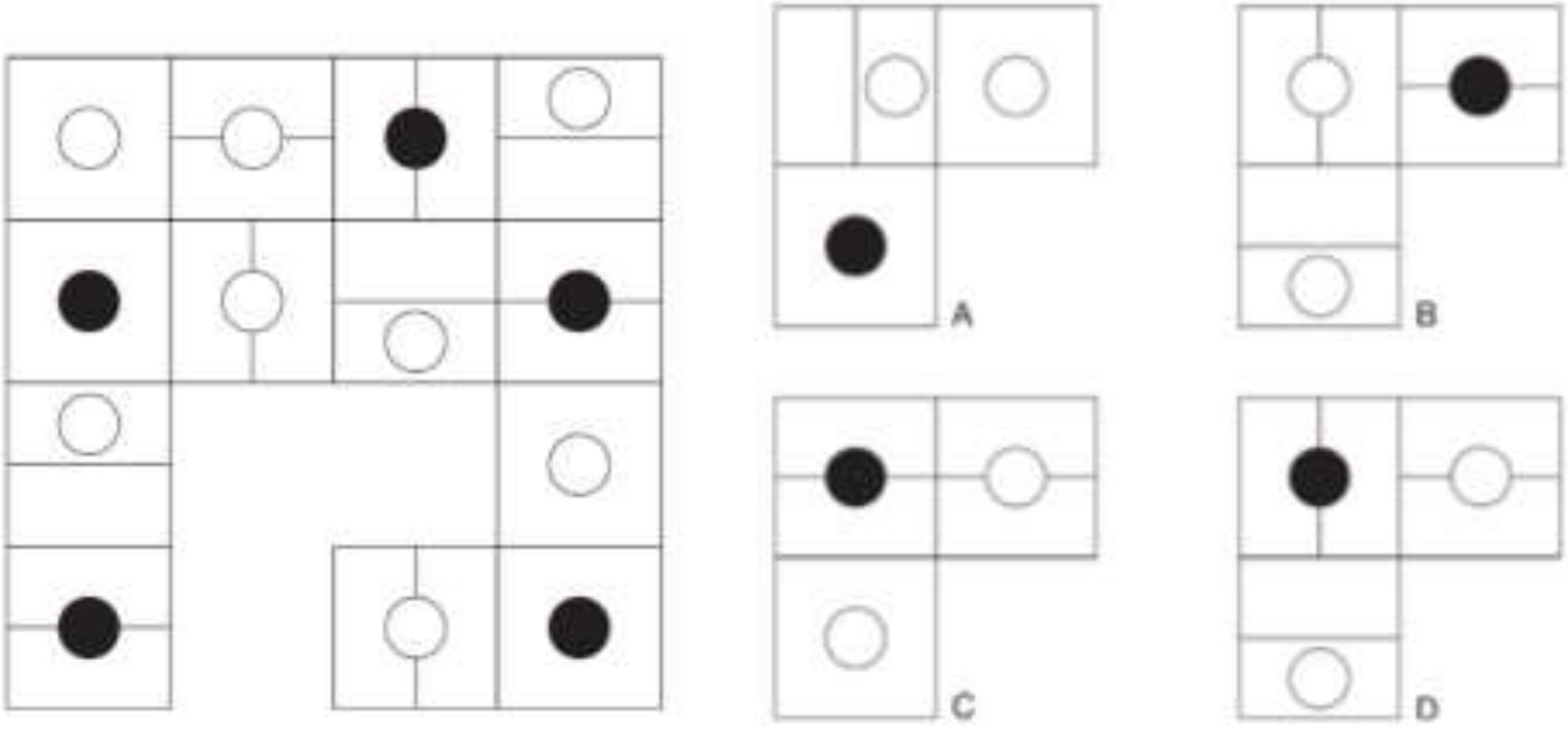

070 តើសញ្ញាសួរ មានតម្លៃប៉ុន្មាន ?

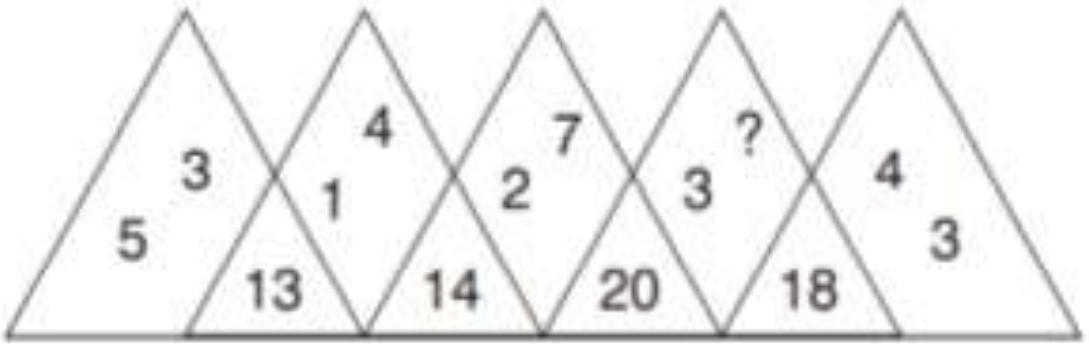

ក. 7

ខ. 8

គ. 5

ឃ. 6

ង. 10

071 តើប្រអប់មួយដែលបត់ចេញពីរូបខាងឆ្វេង ?

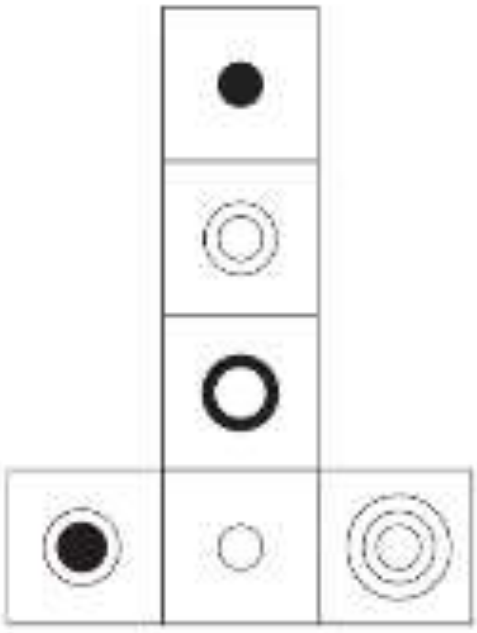

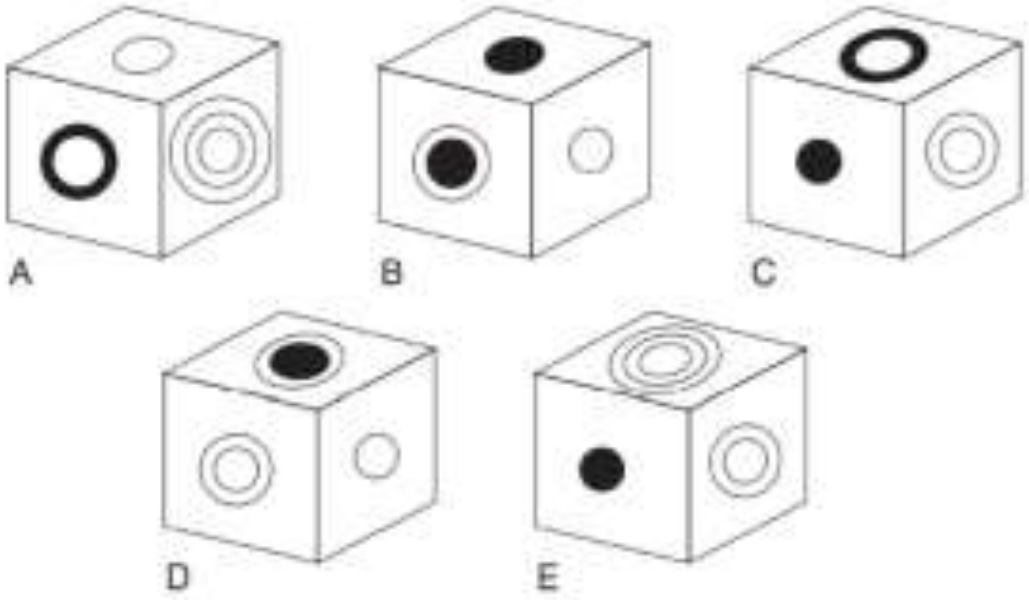

072 ចំនួនចំណុចប្រសព្វអតិបរមានៃ បន្ទាត់ 6 ប្រសព្វគ្នាស្មើនឹង

ក. 15

ខ. 13

គ. 10

ឃ. 17

ង. 12

073 បើ 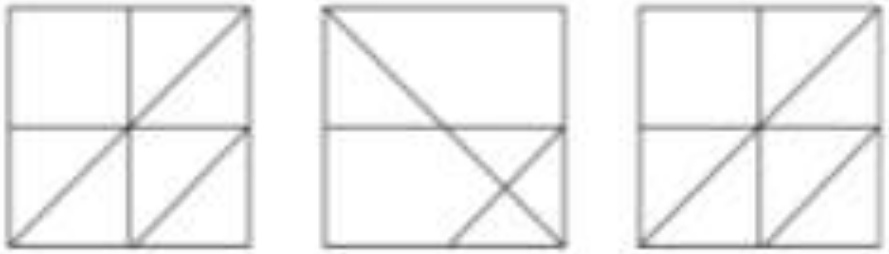 ទៅជា 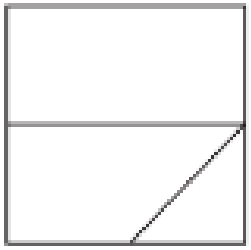

នោះ 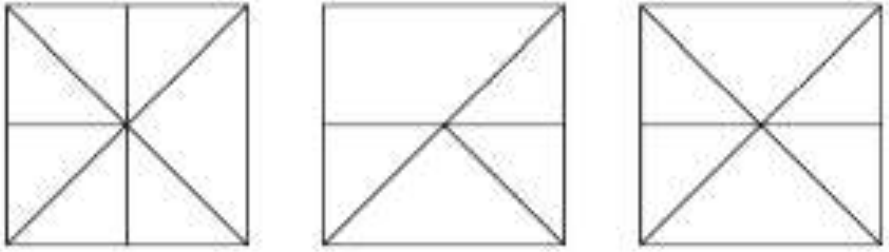 ទៅជា

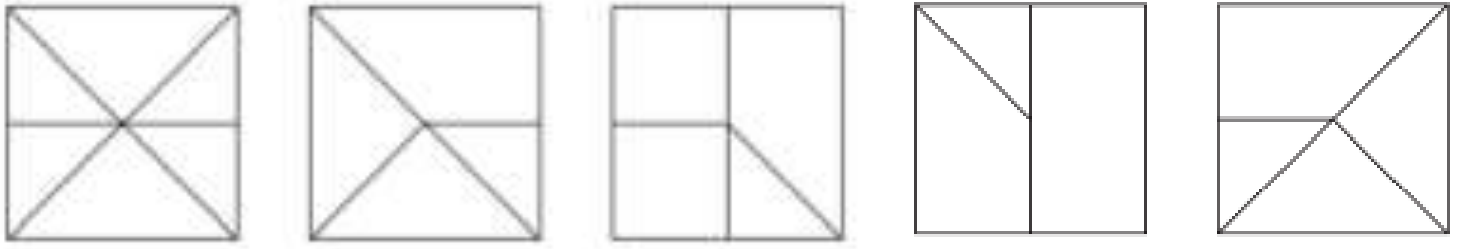

A B C D E

074 ក្នុងចំណោមចំនួនខាងក្រោម តើចំនួនមួយណា ជាចំនួនក្រៅក្រុម ?

462 683 385 198 253 781 594

ក. `462

ខ. 683

គ. 385

ឃ. 198

ង. 594

075

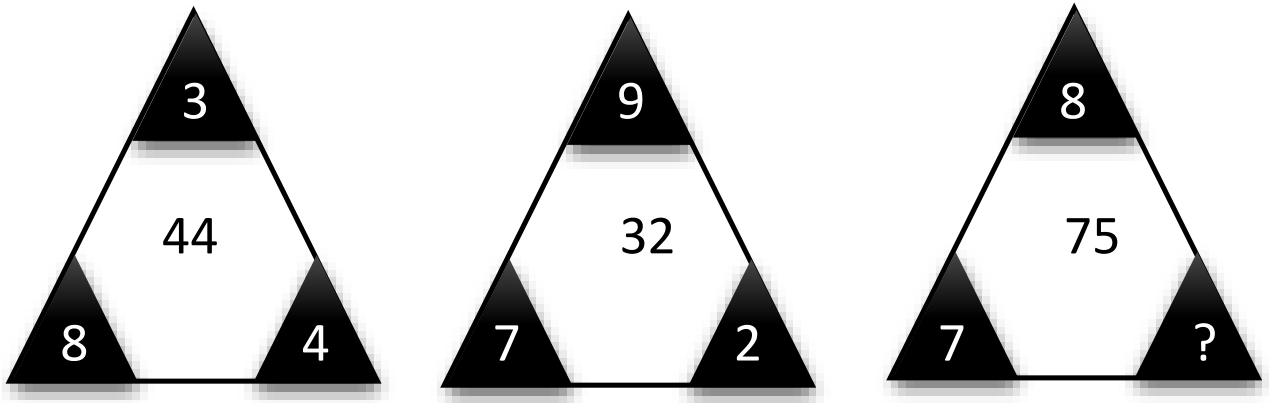

តើសញ្ញាសួរ មានតម្លៃប៉ុន្មាន ?

ក. 9

ខ. 5

គ. 6

ឃ. 8

ង. 10

076

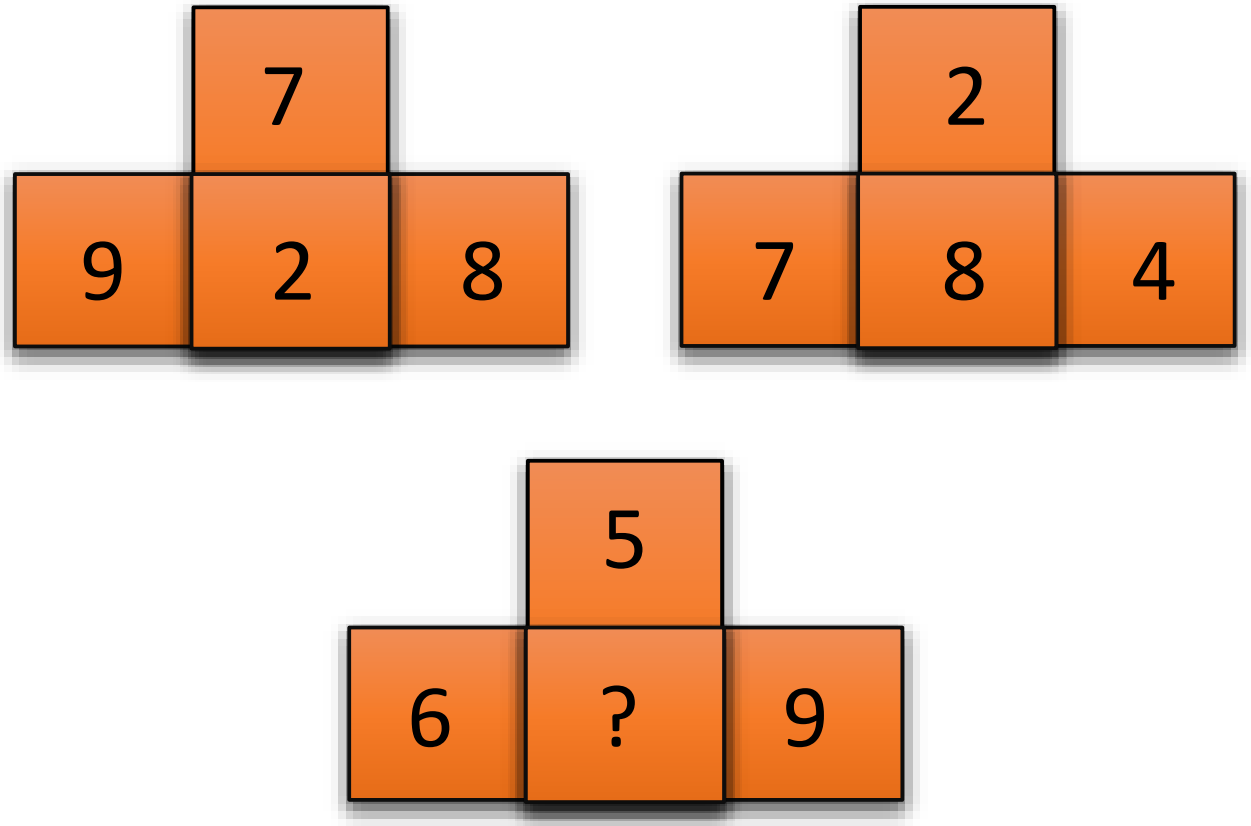

តើសញ្ញាសួរ មានតម្លៃប៉ុន្មាន ?

ក. 4

ខ. 6

គ. 3

ឃ. 8

ង. 7

077 តើសញ្ញាសួរ មានតម្លៃប៉ុន្មាន ?

16 23 19 19 22 15 25 ?

ក. 13

ខ. 11

គ. 15

ឃ. 28

ង. 17

078 តើសញ្ញាសួរ មានតម្លៃប៉ុន្មាន ?

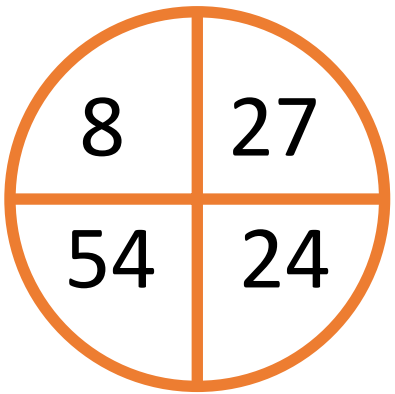

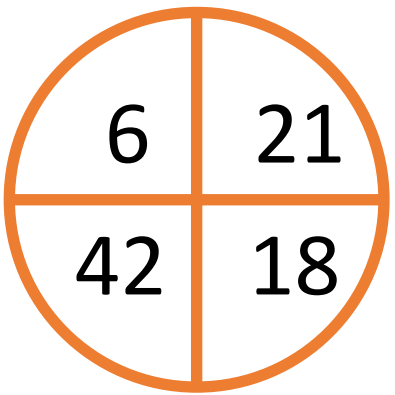

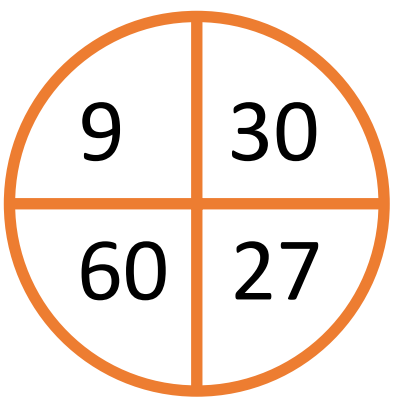

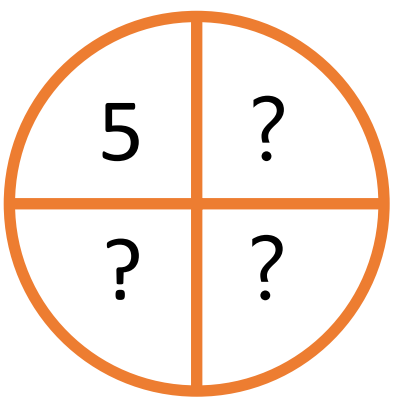

ក. 13 26 10

ខ. 18 15 36

គ. 15 20 40

ឃ. 20 25 50

ង. 10 15 30

079 រកផ្នែកដែលបាត់

3	9	1	2	8	3
9	?	?	2	1	9
1	?	?	3	9	1
2	1	9	3	8	2
8	3	9	1	2	8
3	8	2	1	9	3

A

8	3
8	2

B

3	8
2	8

C

8	2
8	3

D

2	8
3	8

080 តើសញ្ញាសួរ មានតម្លៃប៉ុន្មាន ?

1 50 6 45 11 40 16 35 21 ? ?

ក. 26 30

ខ. 23 25

គ. 23 30

ឃ. 26 35

ង. 25 35

081

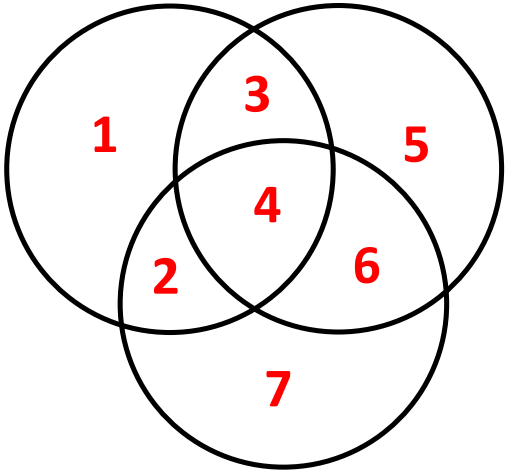

បើរង្វង់ 3 កាត់គ្នា បានតំបន់អតិបរមាចំនួន 7 ។
តើរង្វង់ 6 កាត់គ្នាបានតំបន់អតិបរមាចំនួនប៉ុន្មាន ?

ក. 14

ខ. 31

គ. 43

ឃ. 54

ង. 65

082

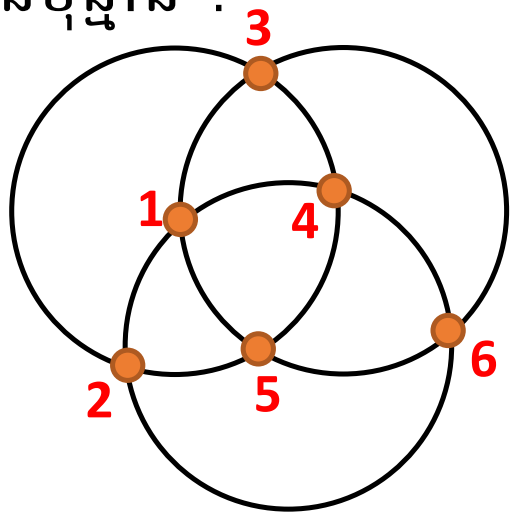

បើរង្វង់ 3 កាត់គ្នា បានចំណុចអតិបរមាចំនួន 6 ។
តើរង្វង់ 6 កាត់គ្នាបានចំណុចអតិបរមាចំនួនប៉ុន្មាន ?

ក. 13

ខ. 30

គ. 42

ឃ. 53

ង. 63

083 បើ $14 = 12$

តើ $24 =$ ប៉ុន្មាន ? ដើម្បីឲ្យ $34 = 38$

ក. 15

ខ. 24

គ. 25

ឃ. 26

ង. 27

084

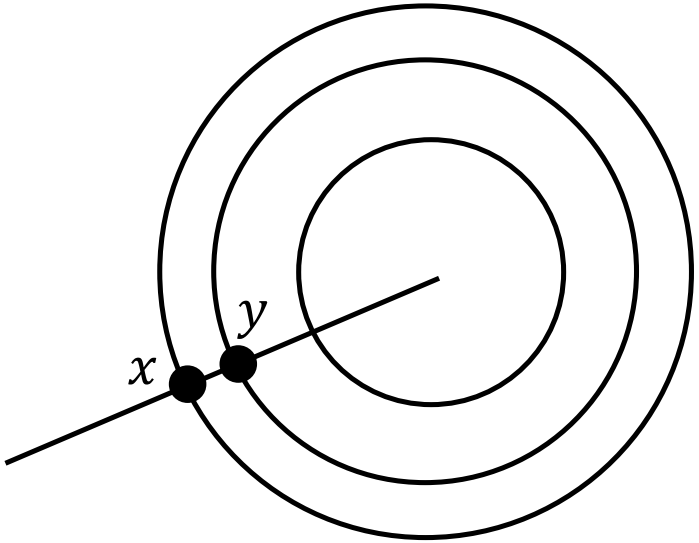

ផ្កាយរណប y ចំណាយពេល 3 ឆ្នាំ ដើម្បីវិលបានមួយជុំ ហើយផ្កាយរណប x ចំណាយពេល 5 ឆ្នាំ ដើម្បីវិលបានមួយជុំ ។
តើប៉ុន្មានឆ្នាំទើបផ្កាយរណបទាំងពីរស្ថិតនៅលើខ្សែតែមួយដូចរូប?

ក. 10

ខ. 15

គ. 17

ឃ. 19

ង. 22

085 តើតួលេខណាមួយដែលមិននៅក្នុងក្រុម ?

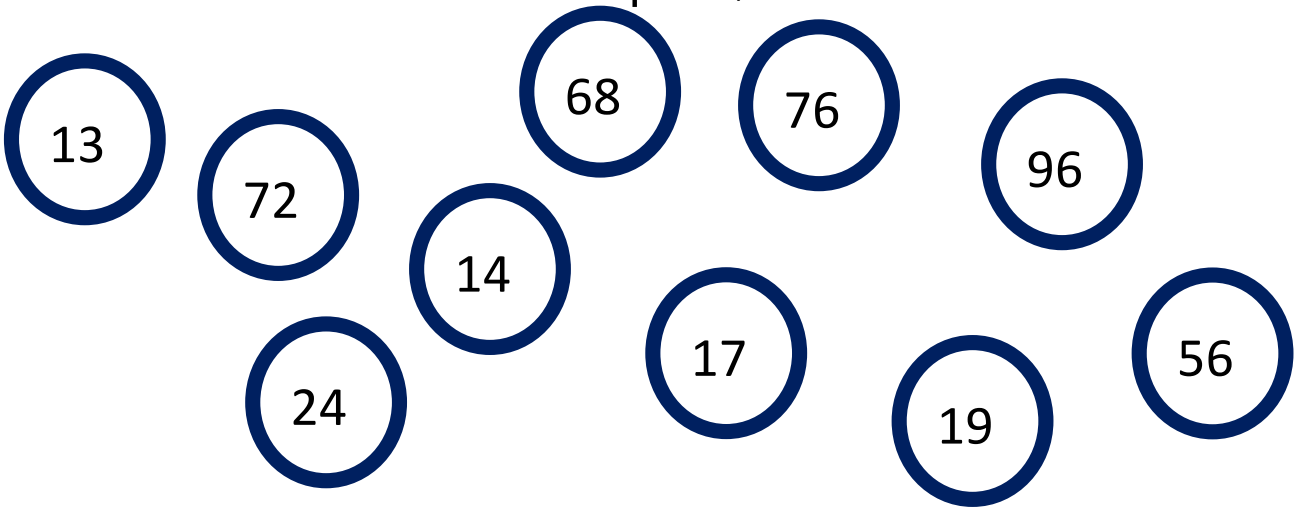

ក. 13

ខ. 14

គ. 17

ឃ. 24

ង. 72

086

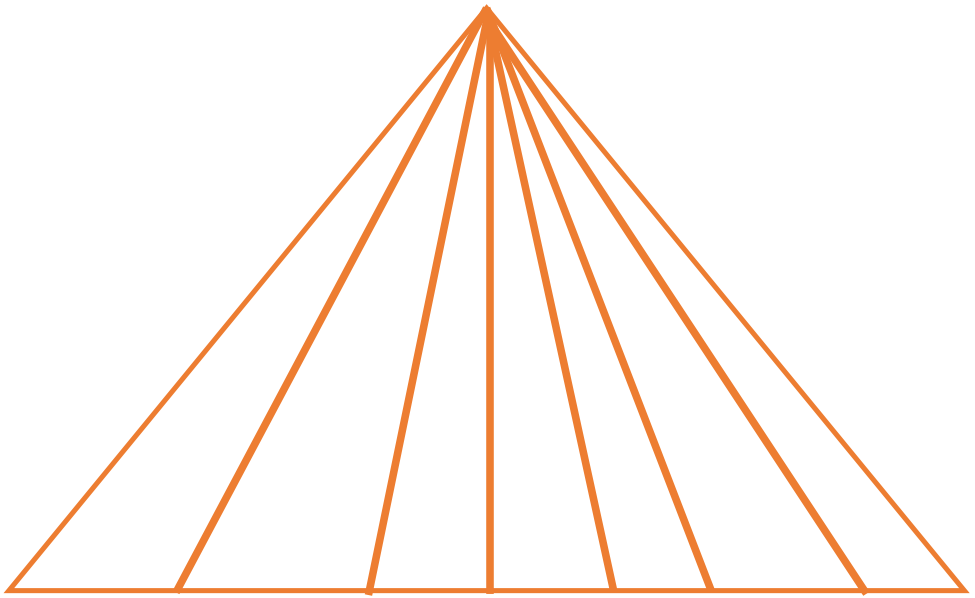

តើរូបខាងក្រោមមានត្រីកោណចំនួនប៉ុន្មាន ?

ក. 19

ខ. 21

គ. 25

ឃ. 17

ង. 30

087

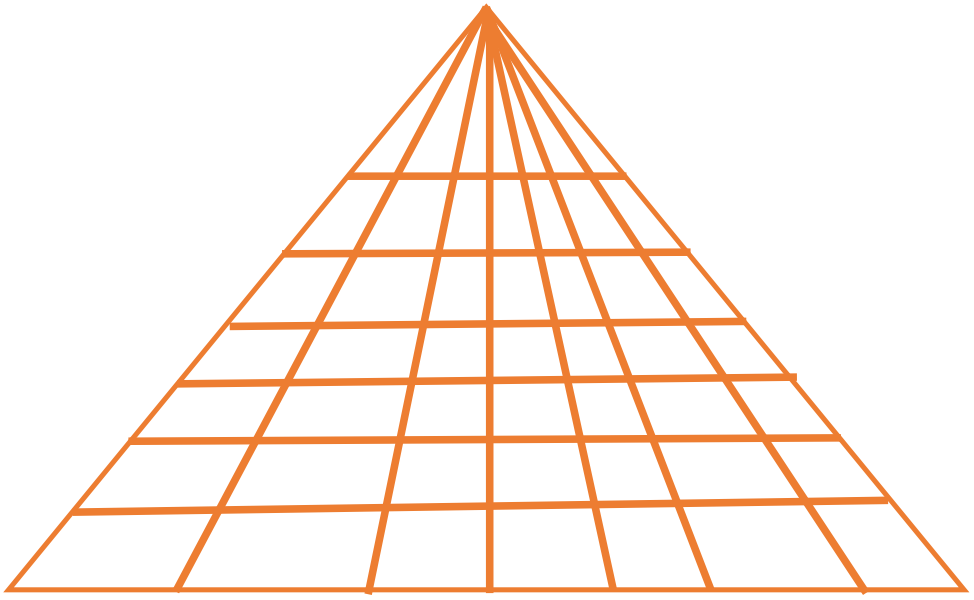

តើរូបខាងក្រោមមានត្រីកោណចំនួនប៉ុន្មាន ?

ក. តិចជាង ឬស្មើ 120

ខ. នៅចន្លោះពី 121 ទៅ 145

គ. នៅចន្លោះពី 146 ទៅ 160

ឃ. នៅចន្លោះពី 161 ទៅ 180

ង. ច្រើនជាង 180

088 តើសញ្ញាសួរ មានតម្លៃប៉ុន្មាន ?

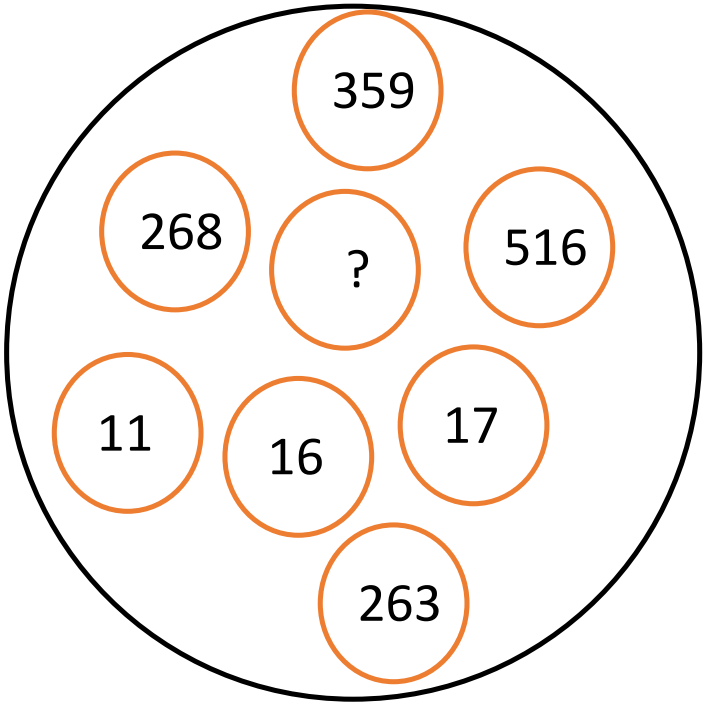

ក. 12

ខ. 14

គ. 13

ឃ. 15

ង. 18

089 តើសញ្ញាសួរ មានតម្លៃប៉ុន្មាន ?

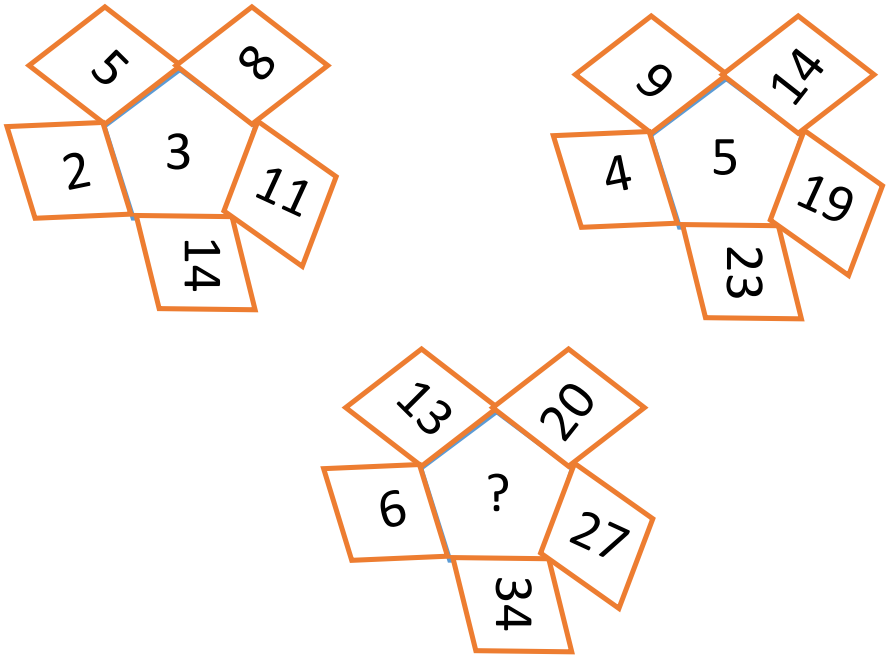

ក. 10

ខ. 6

គ. 7

ឃ. 9

ង. 8

090 បើ 5862 ទៅជា 714

3498 ទៅជា 1113

និង 9516 ទៅជា 156

នោះ 8257 ទៅជា ?

ក. 1012

ខ. 157

គ. 139

ឃ. 814

ង. 1102

091 តើសញ្ញាសួរ មានតម្លៃប៉ុន្មាន ?

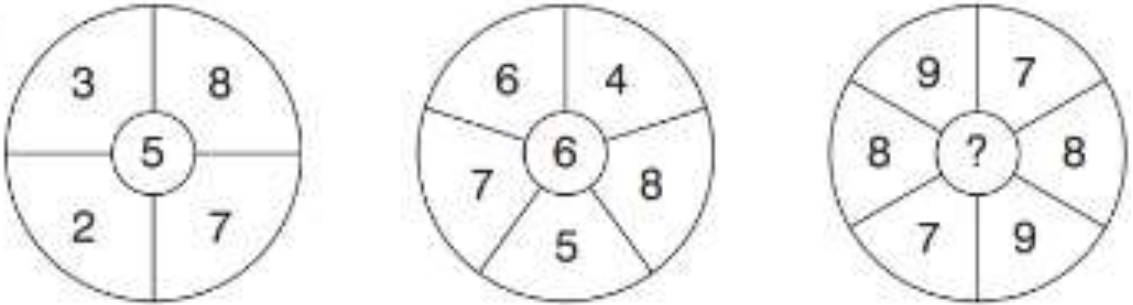

ក. 4

ខ. 7

គ. 9

ឃ. 8

ង. 10

092

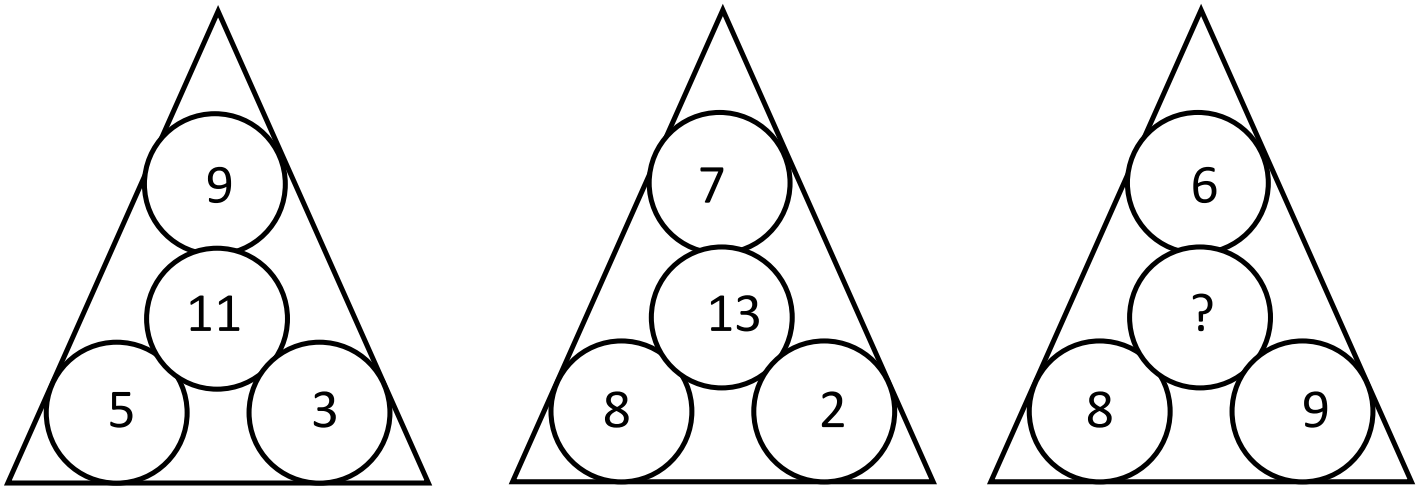

តើសញ្ញាសួរ មានតម្លៃប៉ុន្មាន ?

ក. 5

ខ. 12

គ. 7

ឃ. 10

ង. 14

093 តើសញ្ញាសួរ មានតម្លៃប៉ុន្មាន ?

1 , 3 , 4 , 7 , 11 , 18 , 29 , ?

ក. 47

ខ. 39

គ. 45

ឃ. 36

ង. 43

094 តើប្រអប់មួយដែលបត់ចេញពីរូបខាងឆ្វេង ?

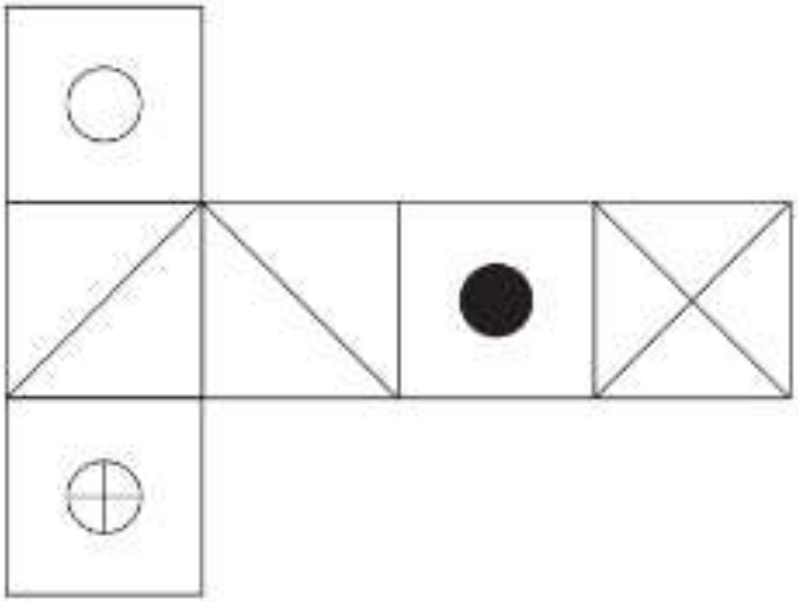

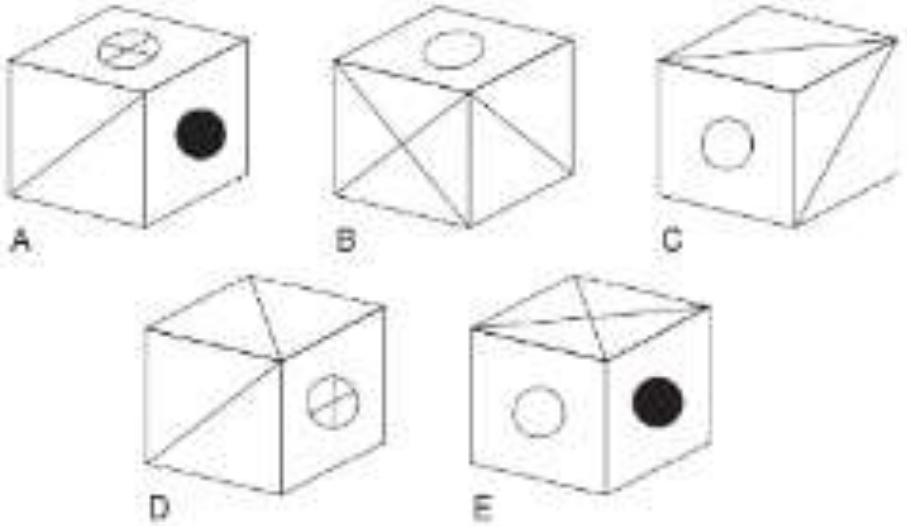

095 រកផ្នែកដែលបាត់

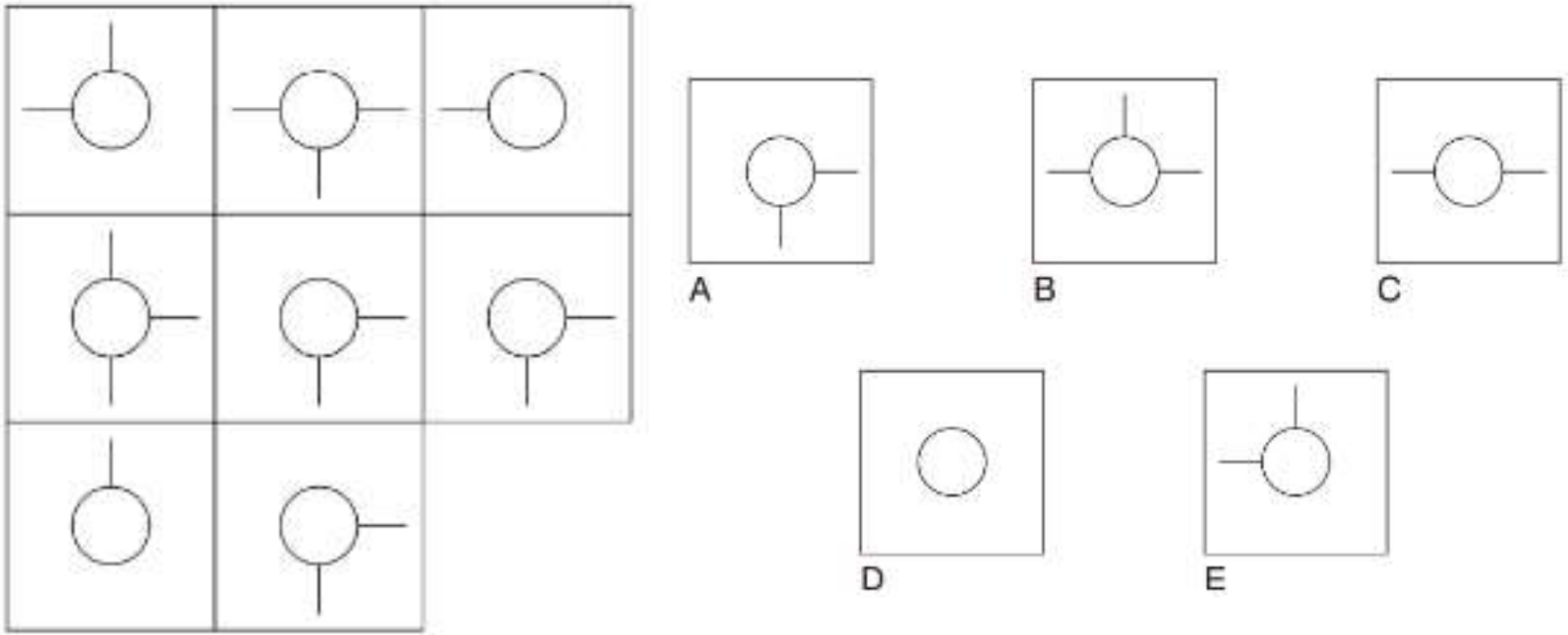

096

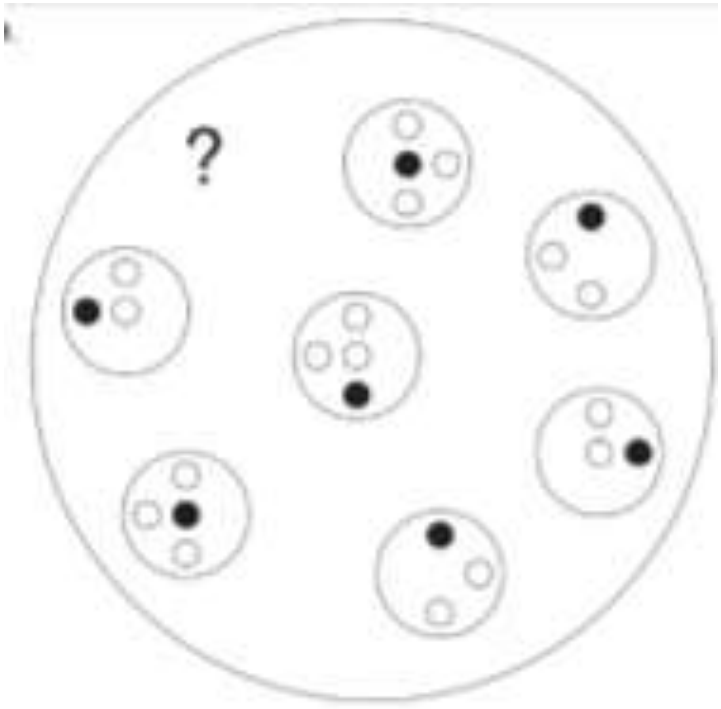

តើរង្វង់មួយណា ដែលត្រូវជំនួស សញ្ញាសួរ ?

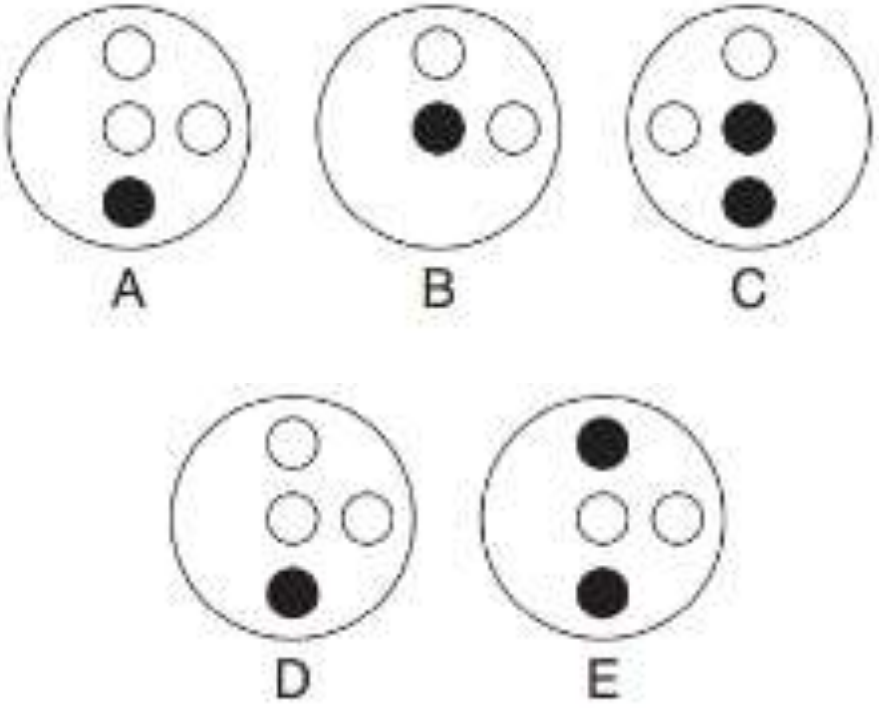

097 តើតម្លៃមួយណា ត្រូវជំនួសសញ្ញាសួរ ?

742 (8710) 138

395 (12167) 972

819 (?) 356

ក. 11615

ខ. 91211

គ. 17615

ឃ. 11615

ង. 17411

098

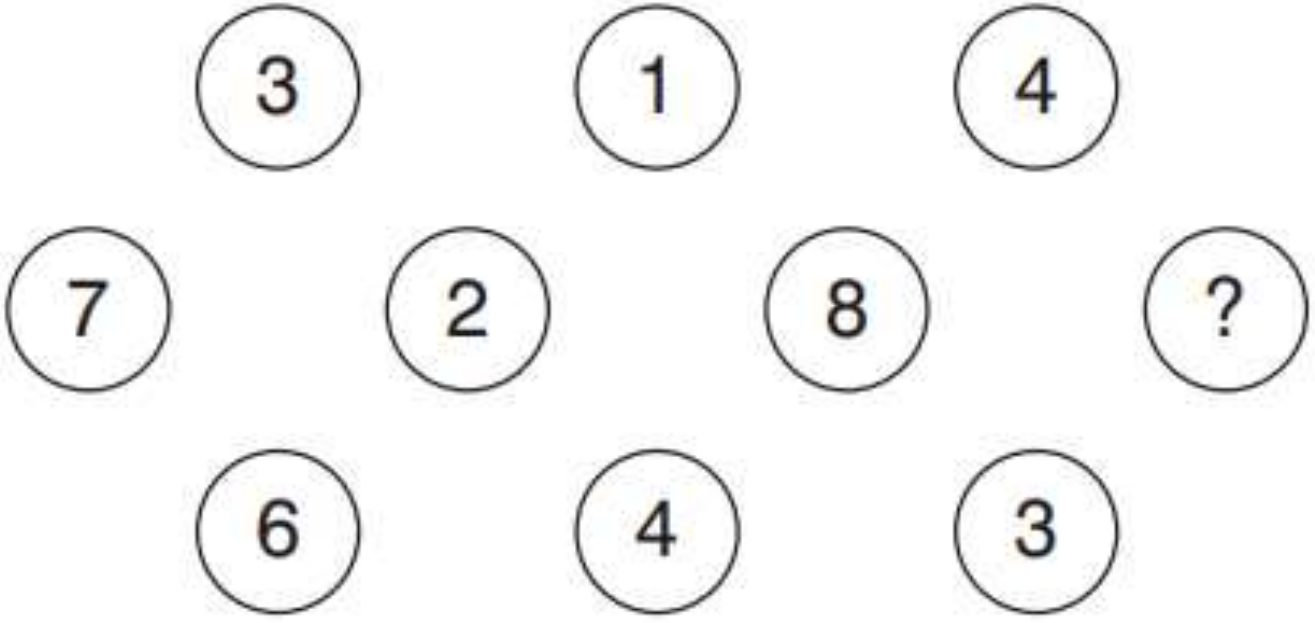

តើតម្លៃមួយណា ត្រូវជំនួសសញ្ញាសួរ ?

ក. 5

ខ. 6

គ. 7

ឃ. 8

ង. 9

099

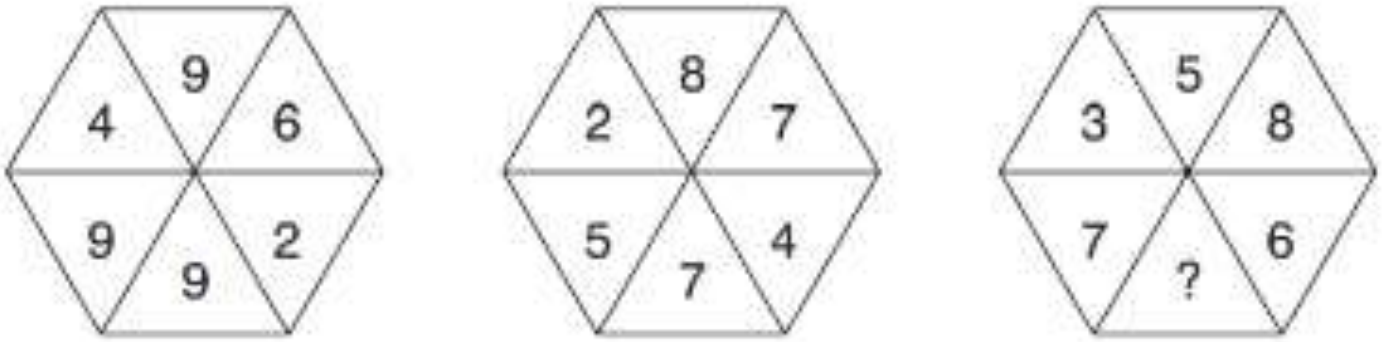

តើតម្លៃមួយណា ត្រូវជំនួសសញ្ញាសួរ ?

ក. 1

ខ. 0

គ. 3

ឃ. 2

ង. 4

100 រករូបភាពដែលកើតឡើងបន្ទាប់

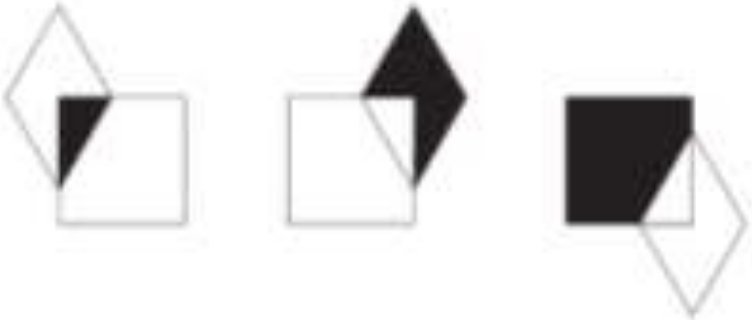

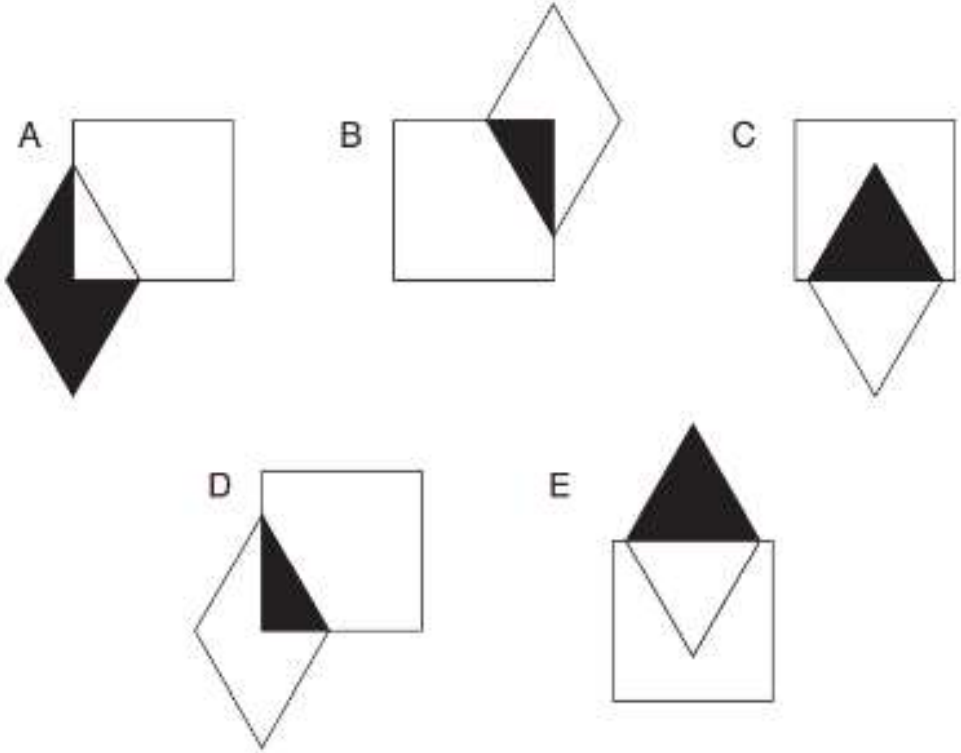