1

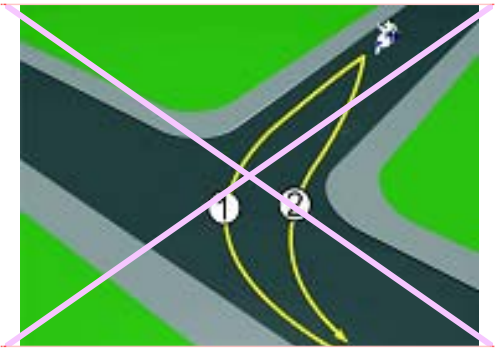

U saobraćajnoj situaciji kao na slici kojom putanjom vozač motocikla mora izvršiti radnju skretanja ulijevo?

- [ ] 1 putanjom broj 2;
- [x] 2 putanjom broj 1.

2

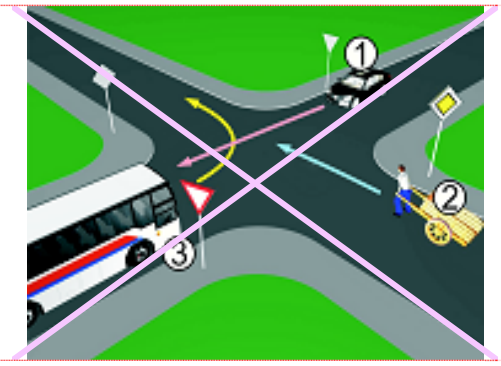

Koji je redoslijed prolaska na raskrsnici u situaciji kao na slici?

- [ ] 1 2 – 3 – 1;
- [ ] 2 2 – 1 – 3;
- [x] 3 1 – 3 – 2.

3

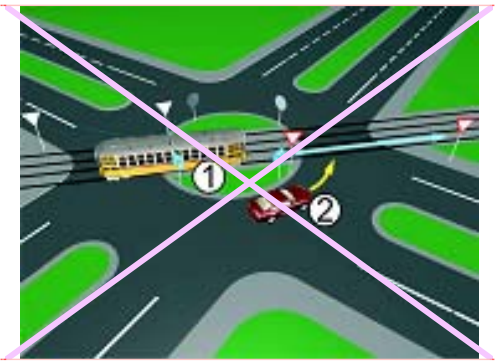

Koji je redoslijed prolaska vozila na raskrsnici u situaciji kao na slici?

- [x] 1 1 – 2;
- [ ] 2 2 – 1.

4

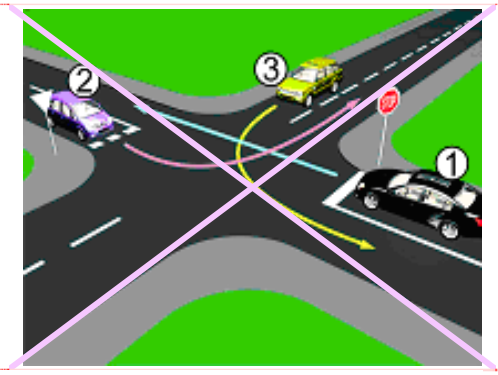

Kako u saobraćajnoj situaciji kao na slici mora postupiti vozač vozila broj 1:

- [x] 1 propustiti vozilo broj 3, a zatim proći prije vozila broj 2;
- [ ] 2 propustiti vozilo broj 3, zatim propustiti vozilo broj 2 i zadnji proći kroz raskrsnicu.

5

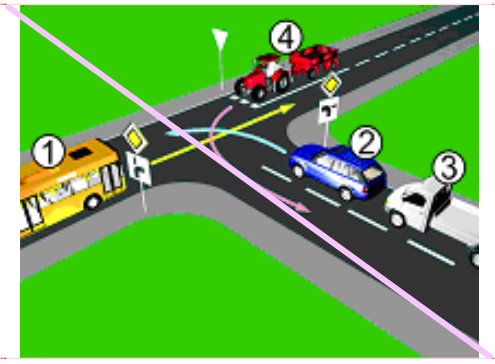

Koji je redoslijed prolaska vozila na raskrsnici u situaciji kao na slici?

- [ ] 1 2 – 3 – 4 – 1;
- [x] 2 2 – 3 – 1 – 4;
- [ ] 3 1 – 2 – 3 – 4.

6

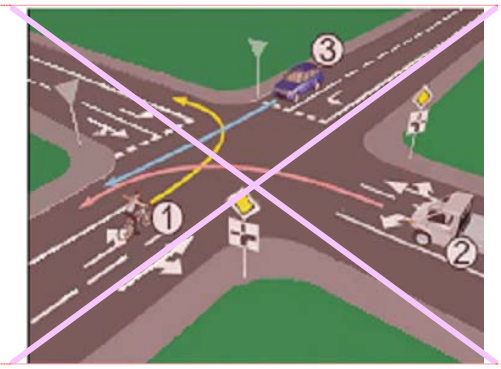

Kako u saobraćajnoj situaciji kao na slici mora postupiti vozač vozila broj 1?

1 proći kroz raskrsnicu prije vozila broj 2, a propustiti vozilo broj 3;

2 propustiti vozilo broj 2, a zatim proći kroz raskrsnicu prije vozila broj 3.

7

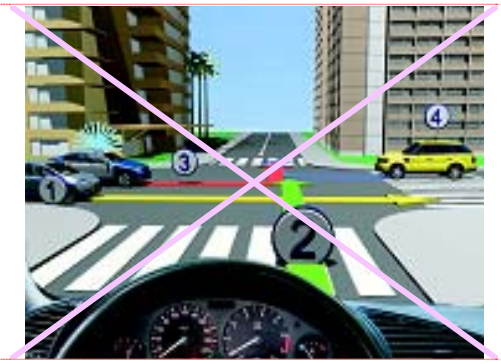

Koji je redoslijed prolaska vozila na raskrsnici u situaciji kao na slici?

1 3 – 1 – 2 – 4;

2 4 – 2 – 1 – 3;

3 3 – 4 – 2 – 1.

8

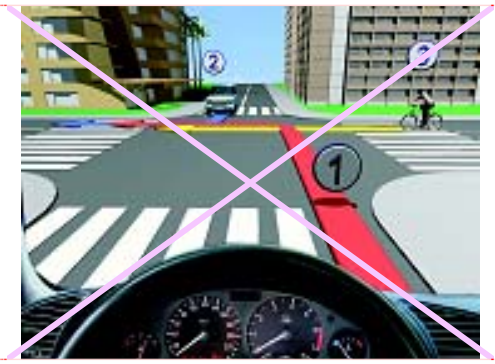

Koji je redoslijed prolaska vozila na raskrsnici u situaciji kao na slici?

1 2 – 3 – 1;

2 2 – 1 – 3;

3 3 – 1 – 2.

9

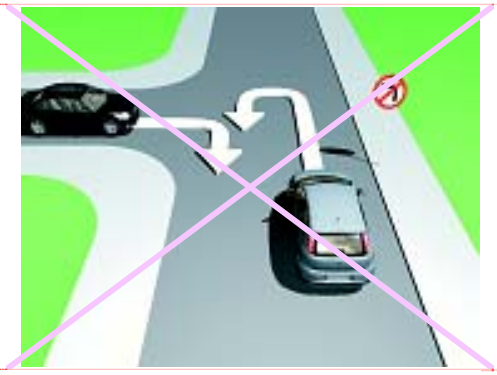

Da li je u saobraćajnoj situaciji kao na slici dozvoljeno izvršiti radnju polukružnog okretanja vozilom?

1 da;

2 ne.

10

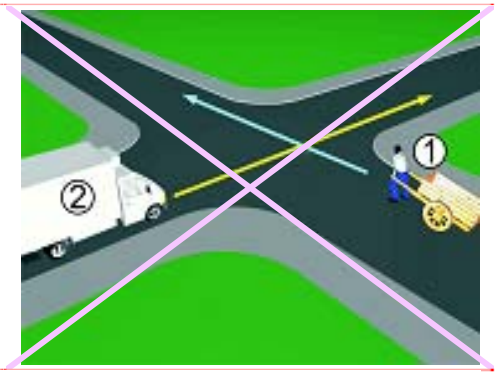

U saobraćajnoj situaciji kao na slici, koji učesnik u saobraćaju mora sačekati i propustiti drugog učesnika?

1 broj 2;

2 broj 1.

11

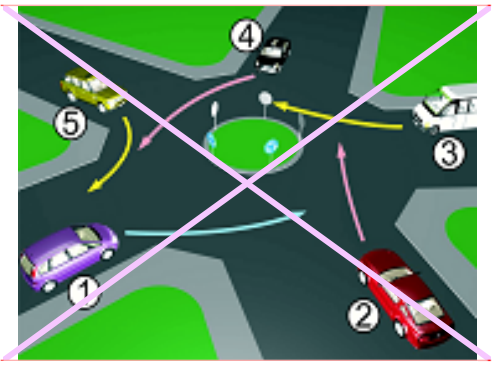

Koji je redoslijed prolaska vozila na raskrsnici u situaciji kao na slici?

- [x] 1 — 5 – 4 – 3 – 2 – 1;
- [ ] 2 — 1 – 2 – 3 – 4 – 5;

12

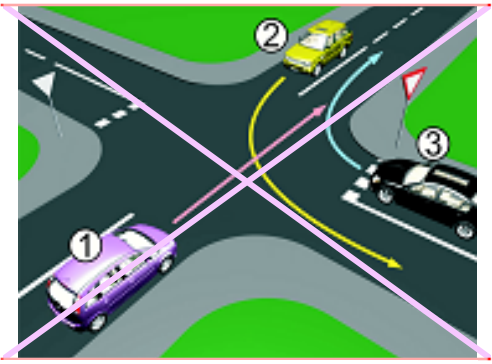

Koji je redoslijed prolaska vozila na raskrsnici u situaciji kao na slici?

- [ ] 1 — 2 – 3 – 1;
- [x] 2 — 1 – 2 – 3;
- [ ] 3 — 3 – 1 – 2.

13

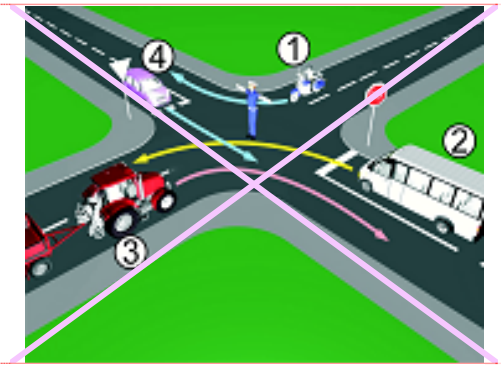

Kojim vozilima u saobraćajnoj situaciji kao na slici nije dozvoljen prolaz na raskrsnici?

- [x] 1 — vozilo broj 1 i broj 3;
- [ ] 2 — vozilo broj 4 i broj 2.

14

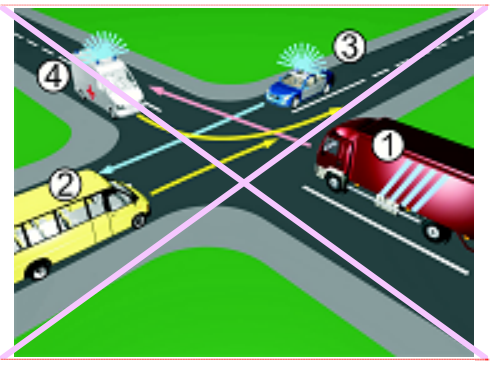

Koji je redoslijed prolaska vozila na raskrsnici u situaciji kao na slici?

- [x] 1 — 4 – 3 – 1 – 2;
- [ ] 2 — 3 – 4 – 1 – 2;
- [ ] 3 — 4 – 3 – 2 – 1.

15

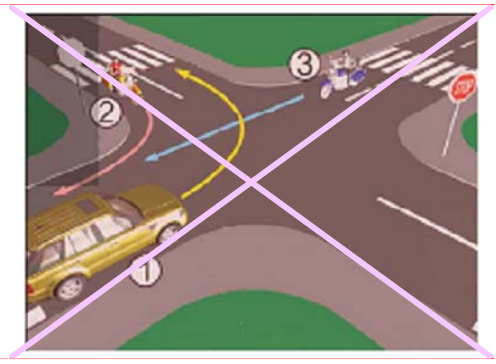

Koji je redoslijed prolaska vozila na raskrsnici u situaciji kao na slici?

- [ ] 1 — 1 – 2 – 3;
- [ ] 2 — 2 – 3 – 1;
- [x] 3 — 3 – 1 – 2.

16

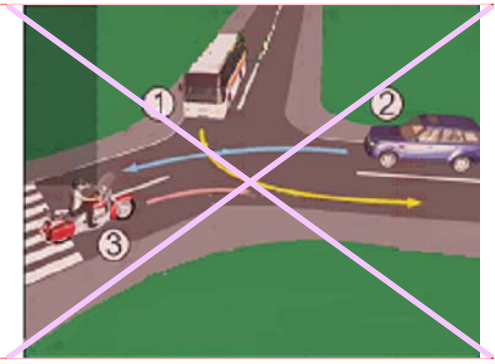

Koji je redoslijed prolaska vozila na raskrsnici u situaciji kao na slici?

1. 2 – 3 – 1;
2. 3 – 1 – 2;
3. 1 – 3 – 2.

17

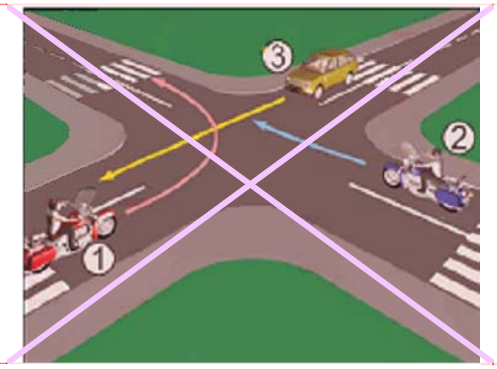

Koji je redoslijed prolaska vozila na raskrsnici u situaciji kao na slici?

1. 1 – 2 – 3;
2. 3 – 2 – 1;
3. 2 – 1 – 3.

18

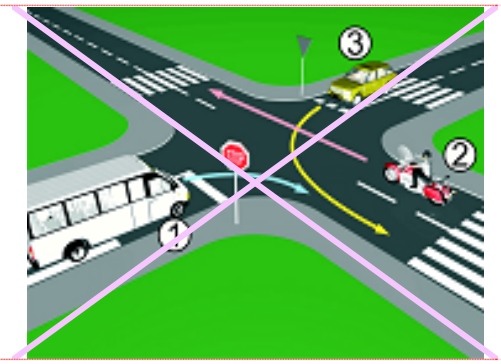

Koji je redoslijed prolaska vozila na raskrsnici u situaciji kao na slici?

1. 1 – 3 – 2;
2. 2 – 3 – 1;
3. 2 – 1 – 3.

19

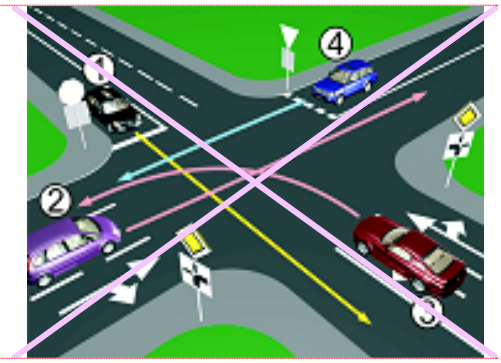

Koji je redoslijed prolaska vozila na raskrsnici u situaciji kao na slici?

1. 1 – 3 – 2 – 4;
2. 3 – 2 – 1 – 4;
3. 3 – 1 – 2 – 4;
4. 1 – 4 – 2 – 3.

20

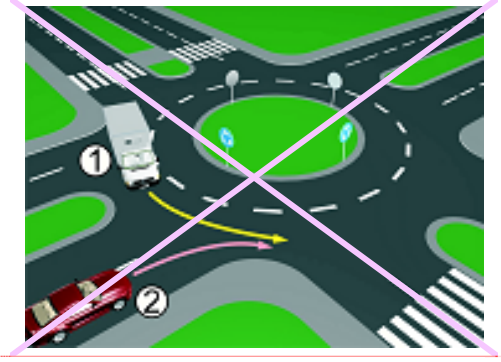

Kako u saobraćajnoj situaciji kao na slici mora postupiti vozač vozila broj 2?

1. zaustaviti se i propustiti vozilo broj 1;
2. proći prije vozila broj 1.

21

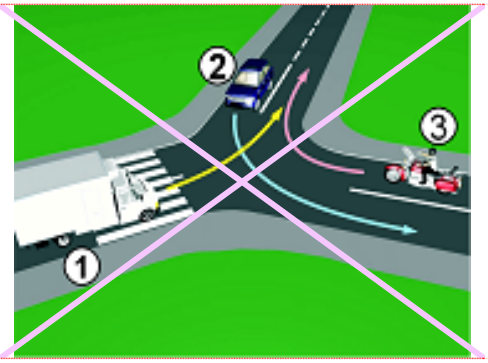

Koji je redoslijed prolaska vozila na raskrsnici u situaciji kao na slici?

1 2 – 1 – 3;
2 3 – 1 – 2;
3 1 – 2 – 3.

22

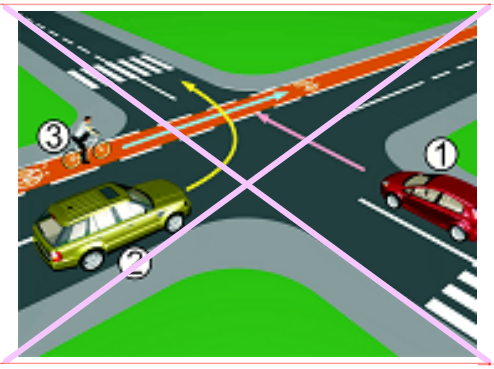

Koji je redoslijed prolaska vozila na raskrsnici u situaciji kao na slici?

1 1 – 2 – 3;
2 1 – 3 – 2;
3 3 – 1 – 2.

23

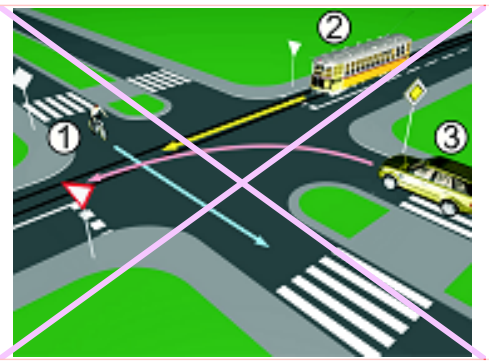

Koji je redoslijed prolaska vozila na raskrsnici u situaciji kao na slici?

1 2 – 1 – 3;
2 1 – 3 – 2;
3 3 – 2 – 1.

24

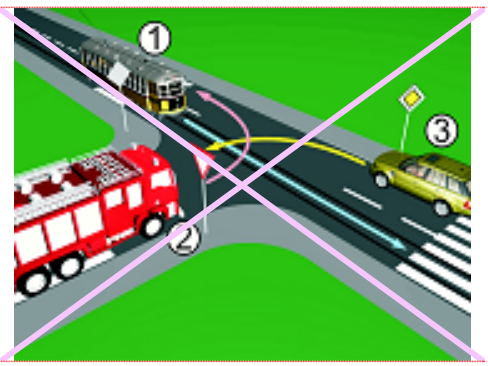

Koji je redoslijed prolaska vozila na raskrsnici u situaciji kao na slici?

1 3 – 2 – 1;
2 1 – 2 – 3;
3 1 – 3 – 2.

25

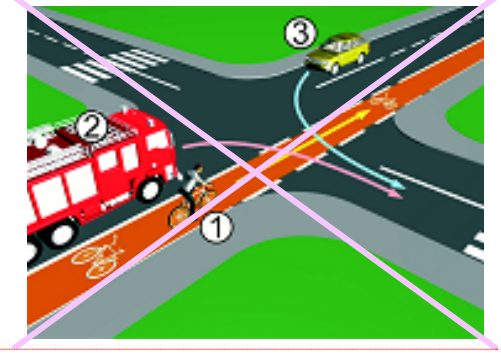

Koji je redoslijed prolaska vozila na raskrsnici u situaciji kao na slici?

1 1 – 2 – 3;
2 2 – 1 – 3;
3 3 – 1 – 2.

26

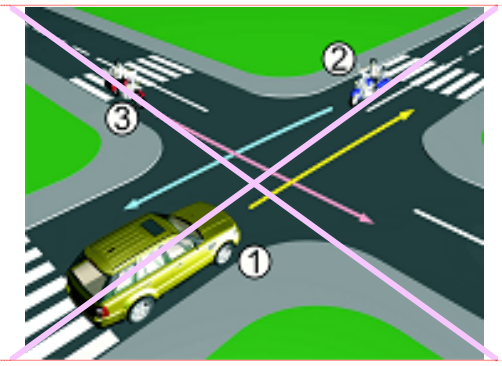

Koji je redoslijed prolaska vozila na raskrsnici u situaciji kao na slici?

- [ ] 1 — 2 – 1 – 3;
- [ ] 2 — 3 – 2 – 1;
- [x] 3 — 1 – 3 – 2.

27

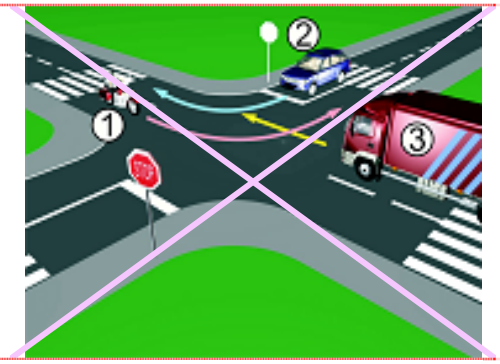

Koji je redoslijed prolaska vozila na raskrsnici u situaciji kao na slici?

- [ ] 1 — 1 – 2 – 3;
- [ ] 2 — 2 – 1 – 3;
- [x] 3 — 3 – 1 – 2.

28

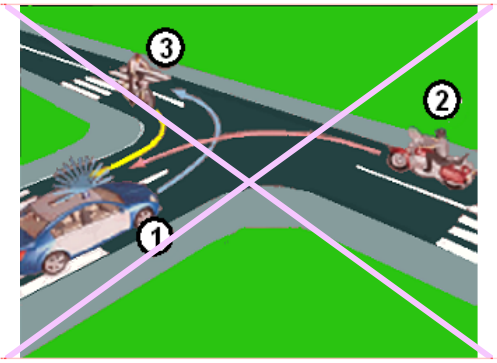

Koji je redoslijed prolaska vozila na raskrsnici u situaciji kao na slici?

- [ ] 1 — 3 – 2 – 1;
- [ ] 2 — 2 – 1 – 3;
- [x] 3 — 1 – 3 – 2.

29

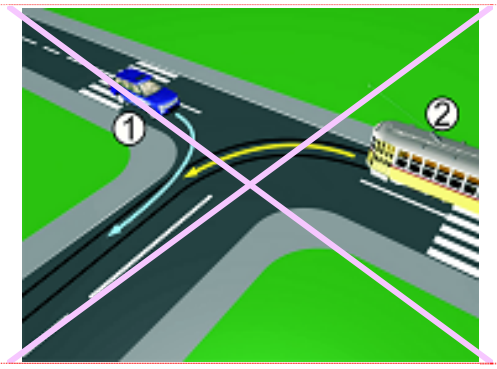

Kako u saobraćajnoj situaciji kao na slici mora postupiti vozač vozila broj 2?

- [ ] 1 — propustiti vozilo broj 1;
- [x] 2 — proći prije vozila broj 1.

30

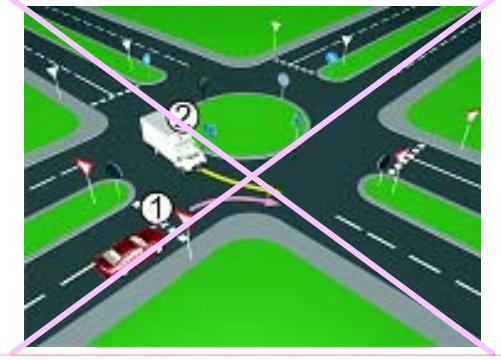

Kako u saobraćajnoj situaciji kao na slici mora postupiti vozač vozila broj 2?

- [x] 1 — proći prije vozila broj 1;
- [ ] 2 — propustiti vozilo broj 1.

31

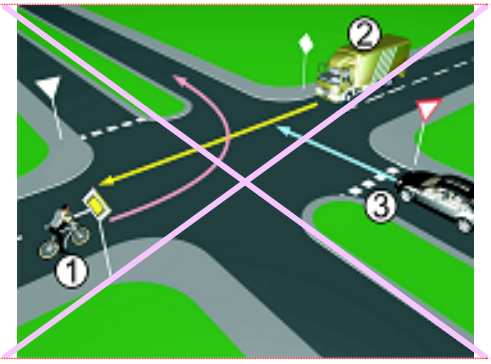

Koji je redoslijed prolaska vozila na raskrsnici u situaciji kao na slici?

- [x] 1 — 2 – 1 – 3;
- [ ] 2 — 3 – 1 – 2;
- [ ] 3 — 3 – 2 – 1.

32

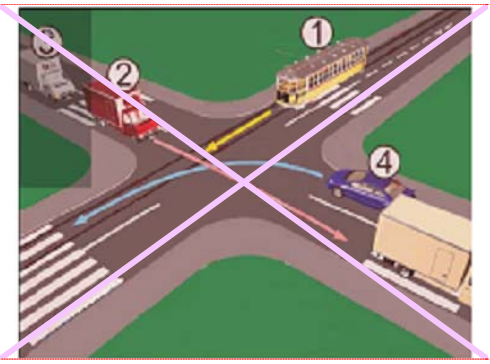

Koji je redoslijed prolaska vozila na raskrsnici u situaciji kao na slici?

- [x] 1 — 1 – 2 – 3 – 4;
- [ ] 2 — 4 – 1 – 2 – 3;
- [ ] 3 — 2 – 3 – 4 – 1.

33

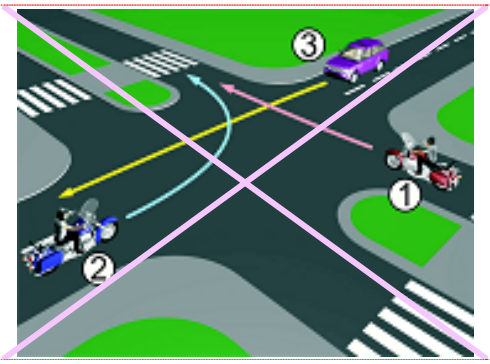

Koji je redoslijed prolaska vozila na raskrsnici u situaciji kao na slici?

- [x] 1 — 3 – 1 – 2;
- [ ] 2 — 2 – 1 – 3;
- [ ] 3 — 1 – 2 – 3.

34

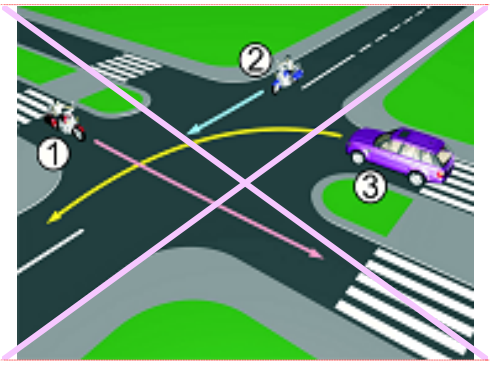

Koji je redoslijed prolaska vozila na raskrsnici u situaciji kao na slici?

- [ ] 1 — 3 – 2 – 1;
- [x] 2 — 1 – 2 – 3;
- [ ] 3 — 2 – 1 – 3.

35

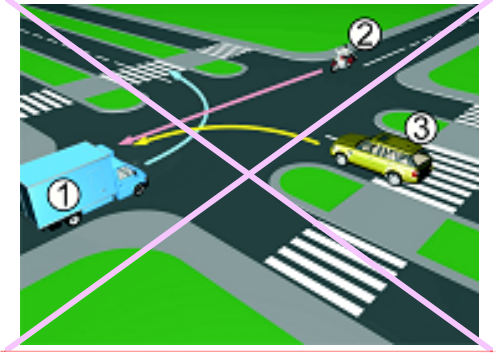

Koji je redoslijed prolaska vozila na raskrsnici u situaciji kao na slici?

- [ ] 1 — 1 – 3 – 2;
- [x] 2 — 2 – 3 – 1;
- [ ] 3 — 3 – 2 – 1.

36

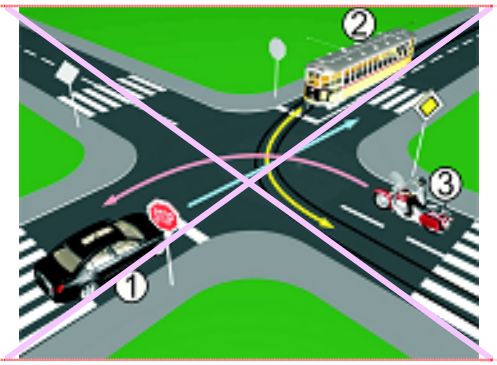

Koji je redoslijed prolaska vozila na raskrsnici u situaciji kao na slici?

1 2 – 3 – 1;
~~2~~ 3 – 2 – 1;
3 3 – 1 – 2.

37

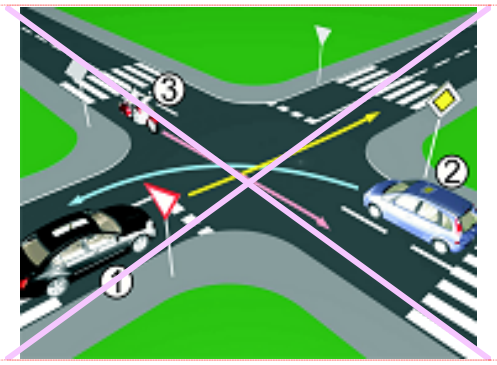

Koji je redoslijed prolaska vozila na raskrsnici u situaciji kao na slici?

~~1~~ 3 – 2 – 1;
2 1 – 2 – 3;
3 2 – 1 – 3.

38

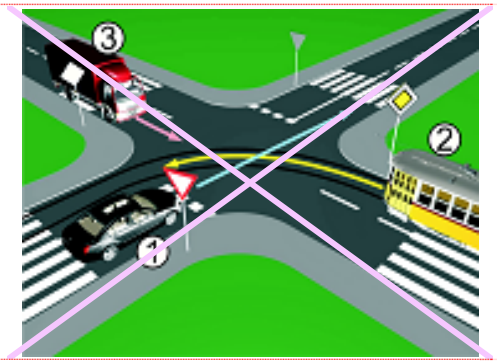

Koji je redoslijed prolaska vozila na raskrsnici u situaciji kao na slici?

1 3 – 2 – 1;
~~2~~ 2 – 3 – 1;
3 1 – 2 – 3.

39

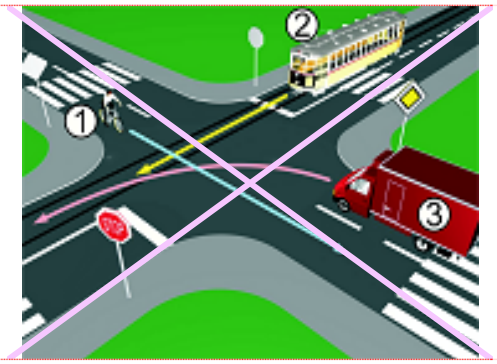

Koji je redoslijed prolaska vozila na raskrsnici u situaciji kao na slici?

1 2 – 3 – 1;
~~2~~ 1 – 3 – 2;
3 1 – 2 – 3.

40

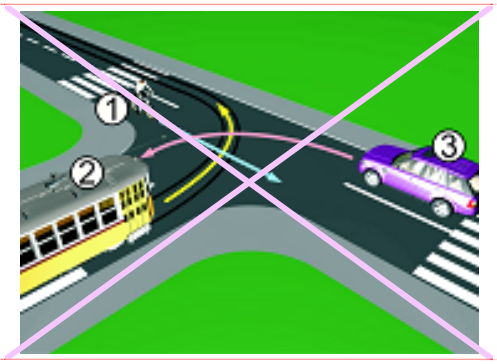

Koji je redoslijed prolaska vozila na raskrsnici u situaciji kao na slici?

1 3 – 2 – 1;
~~2~~ 2 – 1 – 3;
3 1 – 2 – 3.

41

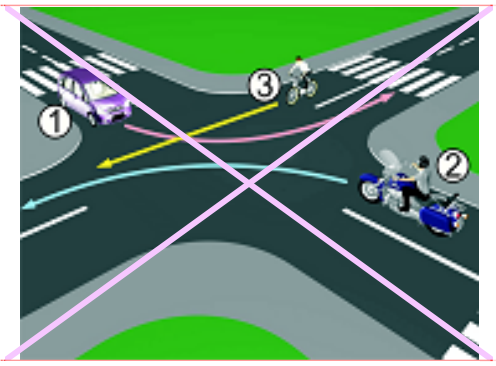

Koji je redoslijed prolaska vozila na raskrsnici u situaciji kao na slici?

- [ ] 1 2 – 3 – 1;
- [x] 2 1 – 3 – 2;
- [ ] 3 2 – 1 – 3.

42

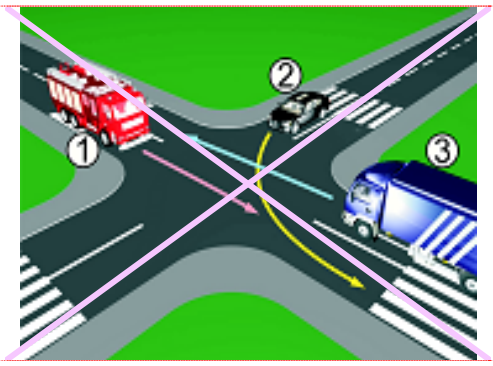

Koji je redoslijed prolaska vozila na raskrsnici u situaciji kao na slici?

- [ ] 1 3 – 2 – 1;
- [ ] 2 3 – 1 – 2;
- [x] 3 1 – 2 – 3.

43

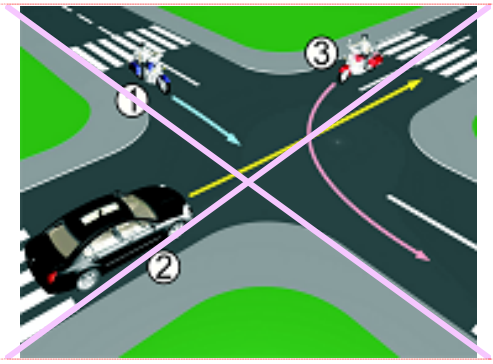

Koji je redoslijed prolaska vozila na raskrsnici u situaciji kao na slici?

- [ ] 1 1 – 2 – 3;
- [ ] 2 3 – 1 – 2;
- [x] 3 2 – 1 – 3.

44

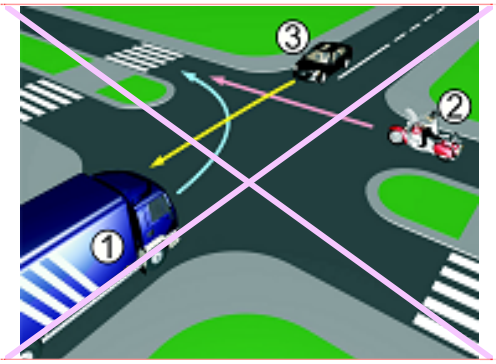

Koji je redoslijed prolaska vozila na raskrsnici u situaciji kao na slici?

- [x] 1 3 – 2 – 1;
- [ ] 2 2 – 1 – 3;
- [ ] 3 1 – 2 – 3.

45

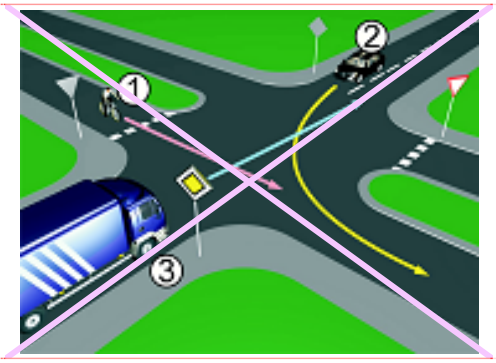

Koji je redoslijed prolaska vozila na raskrsnici u situaciji kao na slici?

- [x] 1 3 – 2 – 1;
- [ ] 2 2 – 1 – 3;
- [ ] 3 1 – 3 – 2.

46

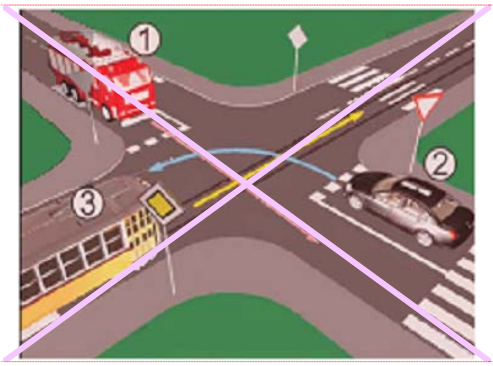

Koji je redoslijed prolaska vozila na raskrsnici u situaciji kao na slici?

- [x] 1 – 3 – 1 – 2;
- [ ] 2 – 2 – 1 – 3;
- [ ] 3 – 1 – 3 – 2.

47

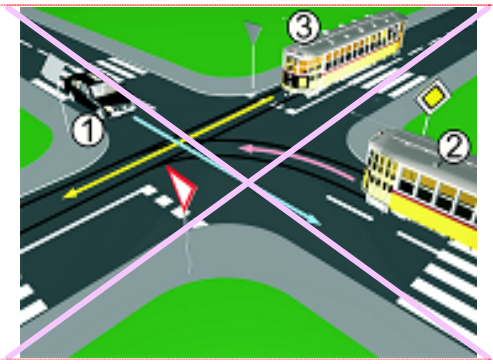

Koji je redoslijed prolaska vozila na raskrsnici u situaciji kao na slici?

- [x] 1 – 2 – 1 – 3;
- [ ] 2 – 3 – 2 – 1;
- [ ] 3 – 1 – 3 – 2.

48

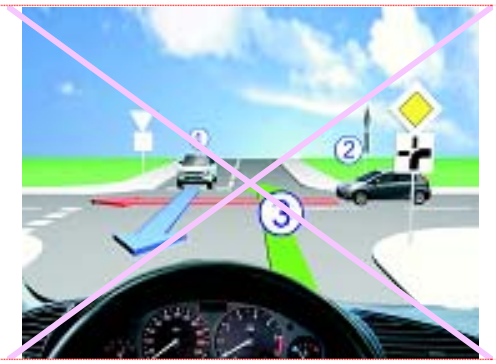

Koji je redoslijed prolaska vozila na raskrsnici u situaciji kao na slici?

- [ ] 1 – 1 – 2 – 3;
- [x] 2 – 2 – 3 – 1;
- [ ] 3 – 3 – 2 – 1.

49

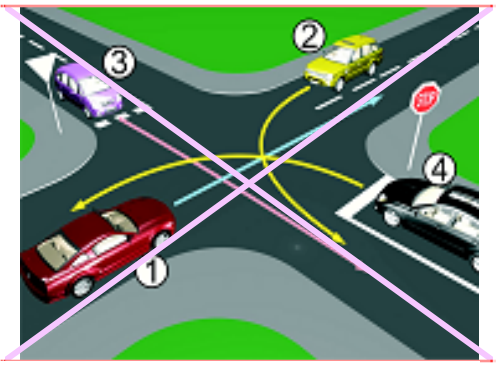

Koji je redoslijed prolaska vozila na raskrsnici u situaciji kao na slici?

- [ ] 1 – 2 – 1 – 3 – 4;
- [x] 2 – 1 – 2 – 3 – 4;
- [ ] 3 – 1 – 2 – 4 – 3.

50

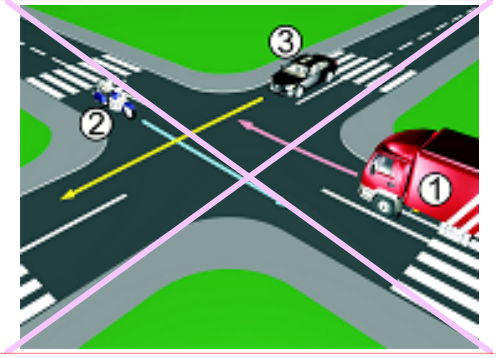

Koji je redoslijed prolaska vozila na raskrsnici u situaciji kao na slici?

- [ ] 1 – 1 – 3 – 2;
- [ ] 2 – 3 – 2 – 1;
- [x] 3 – 2 – 3 – 1.

51

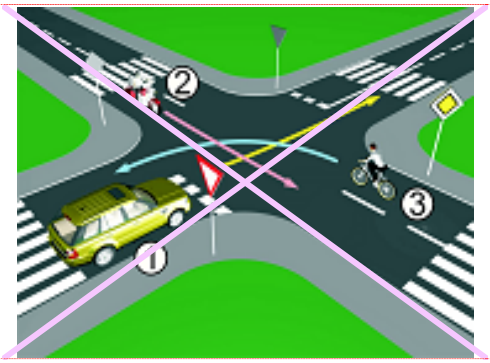

Koji je redoslijed prolaska vozila na raskrsnici u situaciji kao na slici?

- [x] 1 – 2 – 3 – 1;
- [ ] 2 – 2 – 1 – 3;
- [ ] 3 – 3 – 1 – 2.

52

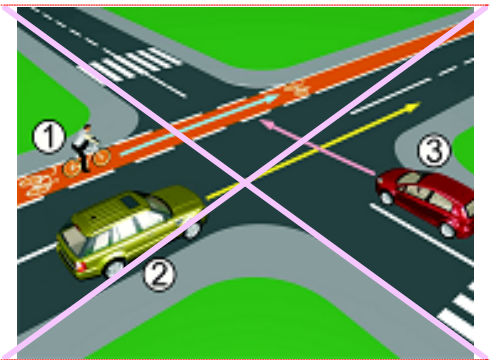

Koji je redoslijed prolaska vozila na raskrsnici u situaciji kao na slici?

- [ ] 1 – 3 – 2;
- [x] 2 – 3 pa 2 i 1 istovremeno;
- [ ] 3 – 2 i 1 istovremeno pa 3.

53

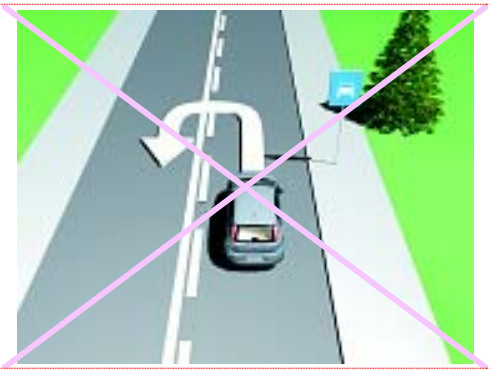

Da li je u saobraćajnoj situaciji kao na slici dozvoljeno izvršiti radnju polukružnog okretanja vozilom kojim upravljate?

- [ ] 1 – da;
- [x] 2 – ne.

54

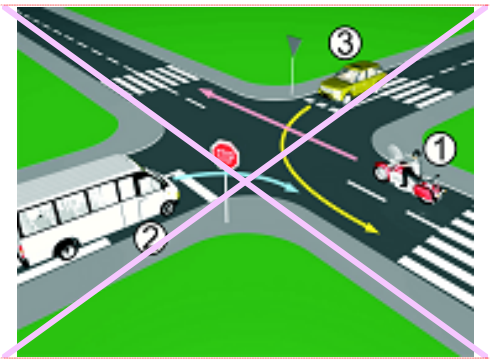

Koji je redoslijed prolaska vozila na raskrsnici u situaciji kao na slici?

- [ ] 1 – 3 – 2;
- [x] 2 – 1 – 2 – 3;
- [ ] 3 – 3 – 1 – 2.

55

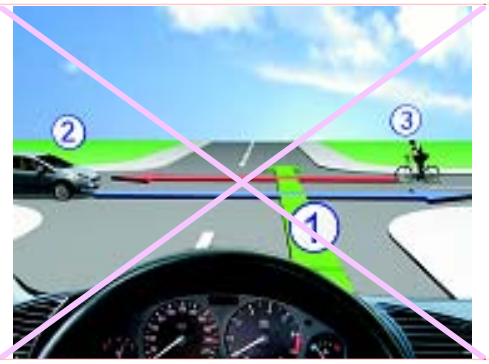

Redoslijed prolaska na raskrsnici je:

- [ ] 1 – 3 – 2;
- [x] 2 – 3 – 1 – 2;
- [ ] 3 – 2 – 3 – 1.

56

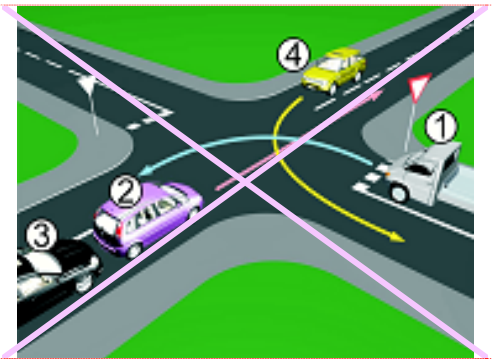

Koji je redoslijed prolaska vozila na raskrsnici u situaciji kao na slici?

1 4 – 1 – 2 – 3;
2 2 – 3 – 4 – 1;
3 2 – 3 – 1 – 4.

57

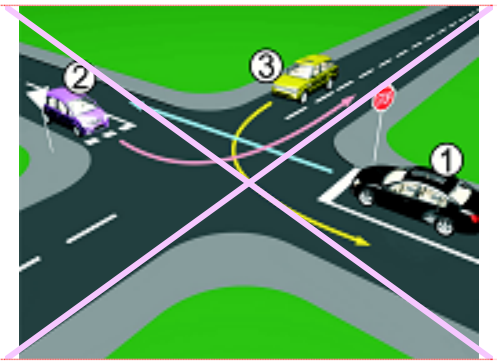

Koji je redoslijed prolaska vozila na raskrsnici u situaciji kao na slici?

1 3 – 2 – 1;
2 3 – 1 – 2;
3 2 – 3 – 1.

58

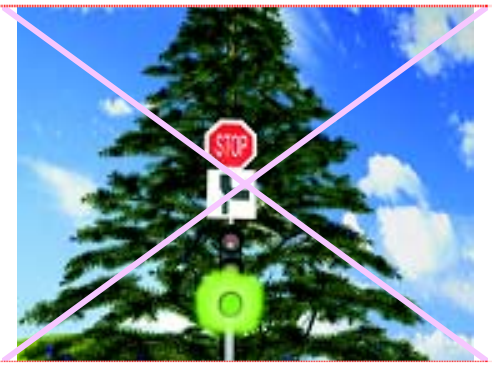

Kako ćete postupiti na raskrsnici na kojoj je saobraćaj regulisan svjetlosnom saobraćajnom signalizacijom kao na slici?

1 obavezno zaustaviti vozilo jer se uključujem sa sporednog puta;
2 obavezno zaustaviti vozilo zbog znaka „STOP“;
3 nastaviti kretanje vozilom.

59

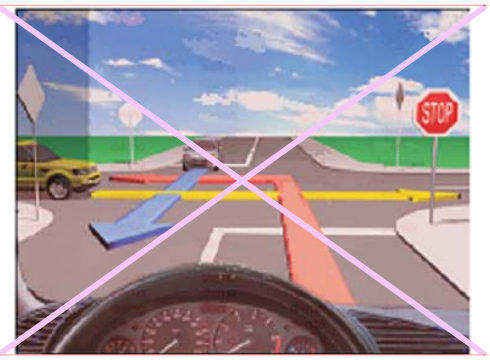

Kako ćete postupiti na raskrsnici u saobraćajnoj situaciji kao na slici?

1 nastaviti kretanje vozilom jer nema niko sa desne strane;
2 proći drugi jer ste žutom vozilu sa desne strane;
3 zaustaviti se i propustiti oba vozila;

60

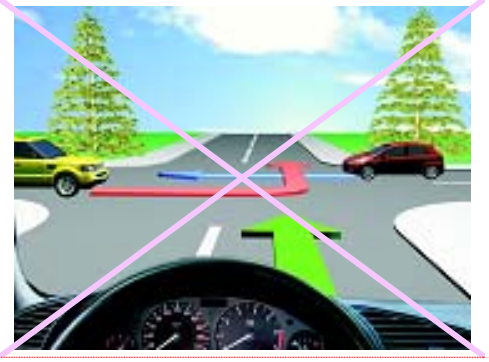

Kako ćete postupiti na raskrsnici u saobraćajnoj situaciji kao na slici?

1 proći prvi kroz raskrsnicu;
2 propustiti crveno vozilo;
3 zaustaviti se i propustiti oba vozila;
4 proći kroz raskrsnicu prije žutog vozila.

61

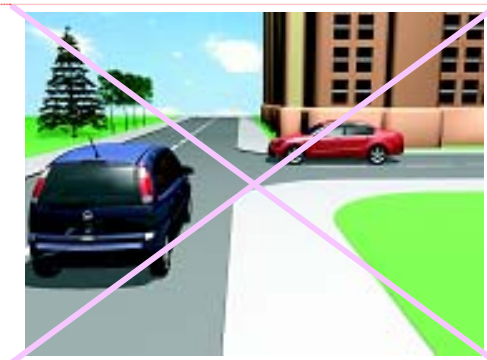

Kako ćete postupiti u saobraćajnoj situaciji kao na slici ako upravljate plavim automobilom?

1 proći prvi jer sam sa desne strane;

2 proći prvi jer skrećem udesno;

3 zaustaviti se i propustiti crveno vozilo.

62

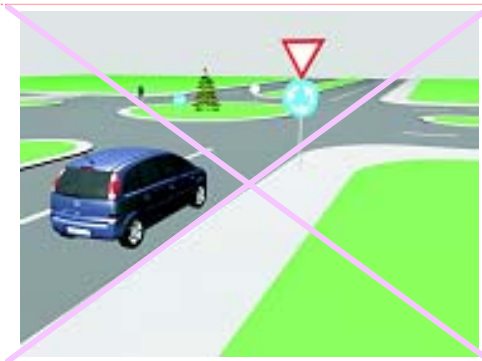

Kako ćete postupiti u saobraćajnoj situaciji kao na slici ako imate namjeru proći raskrsnicu?

1 obavezno se zaustaviti, bez obzira ima li vozila sa lijeve strane u raskrsnici;

2 nastaviti kretanje bez zaustavljanja jer me vozači vozila u raskrsnici moraju propustiti;

3 zaustaviti se po potrebi, radi propuštanja vozila koja su već u raskrsnici, a potom proći kroz raskrsnicu.

63

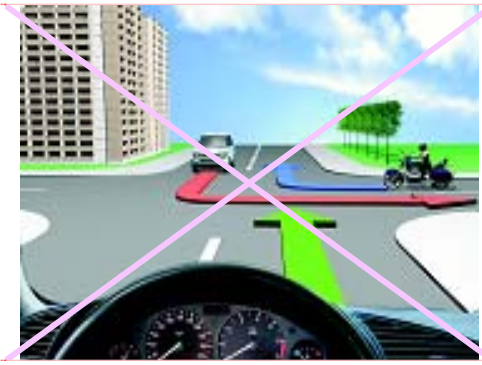

Kako ćete postupiti u saobraćajnoj situaciji kao na slici prilikom dolaska na raskrsnicu?

1 nastaviti kretanje jer ne mijenjam smjer kretanja vozila;

2 propustiti motocikl;

3 proći prije vozila koje dolazi iz suprotnog smjera.

64

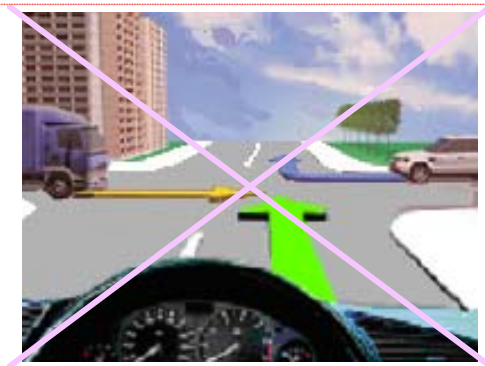

Kako trebate postupiti u saobraćajnoj situaciji kao na slici prilikom dolaska na raskrsnicu?

1 proći prvi kroz raskrsnicu;

2 proći drugi kroz raskrsnicu, nakon propuštanja bijelog vozila;

3 proći posljednji kroz raskrsnicu.

65

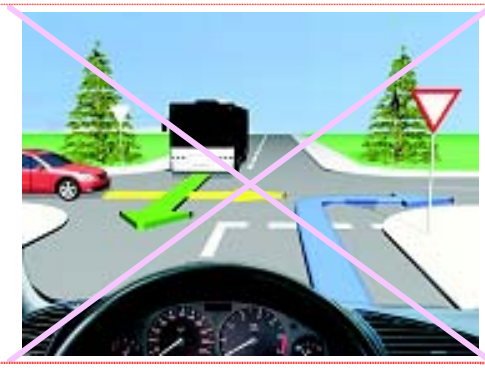

Kako trebate postupiti u saobraćajnoj situaciji kao na slici prilikom dolaska na raskrsnicu?

1 zaustaviti se i propustiti oba vozila;

2 proći prvi kroz raskrsnicu jer sam cvenom vozilu sa desne strane;

3 propustiti crveno vozilo, a zatim proći kroz raskrsnicu istovremeno sa autobusom.

66

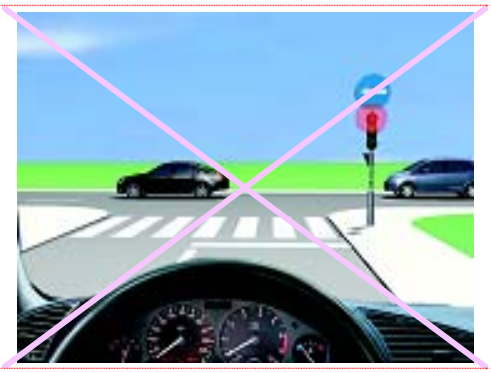

Kako trebate postupiti u saobraćajnoj situaciji kao na slici?

1 obavezno se zaustaviti;

2 nastaviti kretanje vozilom ulijevo, nakon propuštanja vozila koja dolaze sa desne strane;

3 nakon što se na semaforu upali zeleno svjetlo, nastaviti kretanje vozilom ulijevo;

4 nakon što se na semaforu upali zeleno svjetlo, nastaviti kretanje udesno.

67

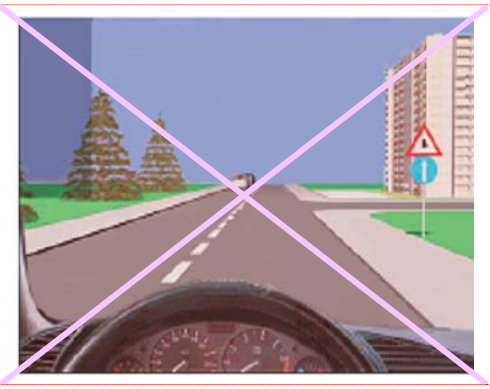

Kako Kako ćete postupiti u saobraćajnoj situaciji kao na slici?

1 povećati pažnju zbog nailaska na ukrštanje odnosno spajanje puta sa prednošću prolaska sa sporednim putem;

2 obavezno nastaviti kretanje vozilom pravo;

3 skrenuti udesno na sporedni put ili nastaviti kretanje vozilom pravo.

68

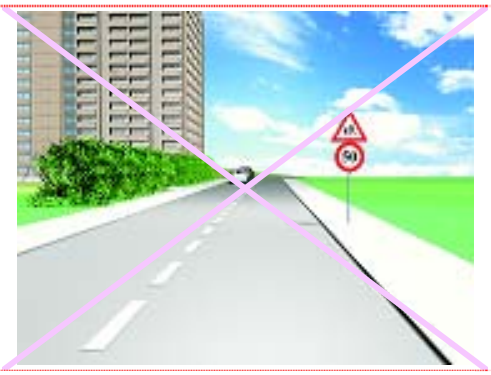

Kako ćete postupiti u saobraćajnoj situaciji kao na slici?

1 obratiti pažnju na moguću djecu na putu ili u blizini puta, a brzinu kretanja vozila prilagoditi trenutnim uslovima saobraćaja, s tim da brzina ne smije biti veća od brzine određene saobraćajnim znakom;

2 obratiti pažnju samo ako se djeca nalaze na putu, a brzinu prilagoditi trenutnim uslovima saobraćaja.

69

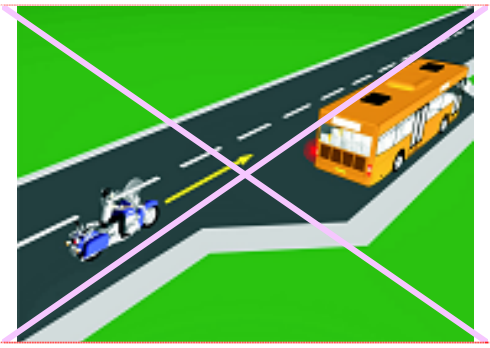

Kako treba postupiti vozač motocikla u saobraćajnoj situaciji kao na slici, ako je na vozilu javnog gradskog prevoza putnika uključen lijevi pokazivač smjera?

1 nije dužan omogućiti autobusu uključivanje u saobraćaj;

2 dužan je omogućiti autobusu uključivanje u saobraćaj;

3 nije dužan omogućiti autobusu uključivanje u saobraćaj jer se autobus nalazi na sporednom putu.

70

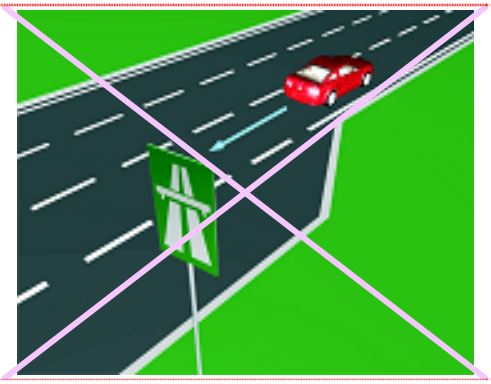

U saobraćajnoj situaciji kao na slici vozač putničkog automobila:

1 ne smije da izvrši radnju kretanja vozilom unazad, jer čini prekršaj;

2 smije izvršiti radnju kretanja vozilom unazad, jer se nalazi neposredno uz mjesto za zaustavljanje vozila.

71

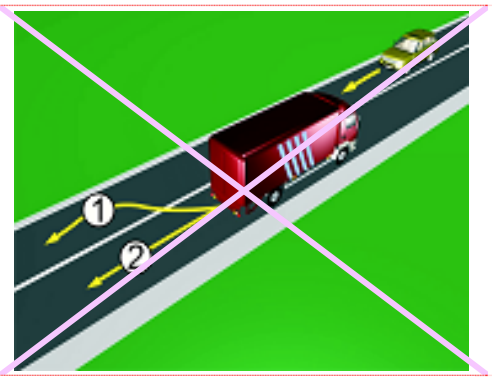

U saobraćajnoj situaciji kao na slici, vozač kamiona prilikom vršenja radnje kretanja vozilom unazad mora da se kreće:

1 linijama broj 1 i broj 2;
2 linijom broj 2;
3 linijom broj 1.

72

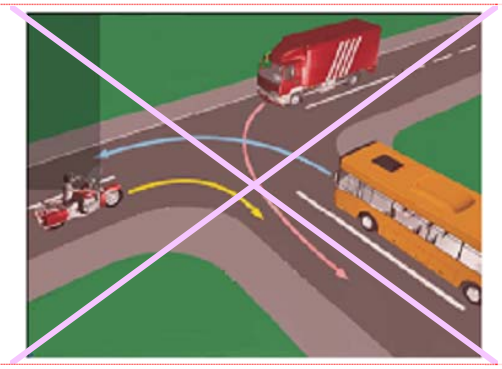

Koji je redoslijed prolaska vozila na raskrsnici u situaciji kao na slici?

1 autobus, kamion, motocikl;
2 motocikl, autobus, kamion;
3 motocikl i kamion istovremeno, pa autobus;
4 motocikl, kamion, autobus.

73

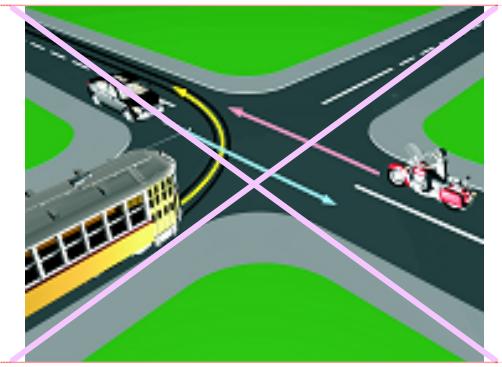

Koji je redoslijed prolaska vozila na raskrsnici u situaciji kao na slici?

1 tramvaj, motocikl, putnički automobil;
2 tramvaj pa istovremeno putnički automobil i motocikl;
3 motocikl, putnički automobil, tramvaj;
4 motocikl, tramvaj, putnički automobil.

74

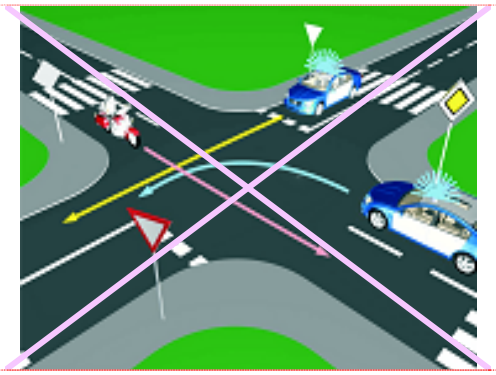

Koje vozilo će u saobraćajnoj situaciji kao na slici posljednje proći kroz raskrsnicu?

1 motocikl;
2 policijsko vozilo koje drugom policijskom vozilu dolazi sa desne strane;
3 policijsko vozilo koje se nalazi na putu s prvenstvom prolaza

75

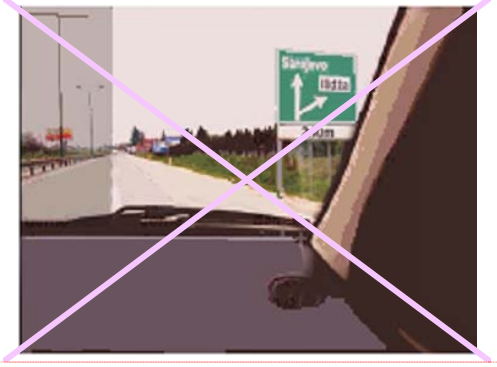

Kojoj vrsti saobraćajnih znakova pripada postavljeni saobraćajni znak na slici?

1 znakovima opasnosti;
2 znakovima obavještenja;
3 znakovima izričitih naredbi.

76

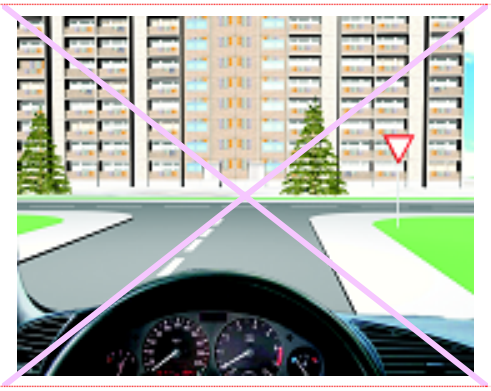

Kako treba postupiti u saobraćajnoj situaciji kao na slici?

1 obavezno se zaustaviti pa nastaviti kretanje vozilom ulijevo ili udesno;

2 nastaviti kretanje vozilom nakon propuštanja vozila koja dolaze samo sa desne strane;

3 nastaviti kretanje vozilom ulijevo ili udesno nakon propuštanja svih vozila koja se kreću putem na koji se uključujem.

77

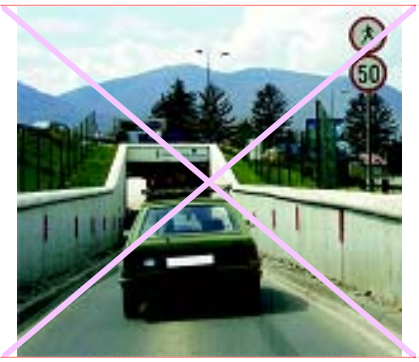

Kako treba postupiti u saobraćajnoj situaciji kao na slici ako vozilom prolazite pored dva postavljena saobraćajna znaka?

1 prilagoditi brzinu kretanja vozila tako da ona ne prelazi 50 km/h;

2 obratiti pažnju na pješake, jer saobraćajni znak ukazuje na blizinu pješačkog prelaza;

3 nastaviti kretanje vozilom uz prethodno propuštanje pješaka.

78

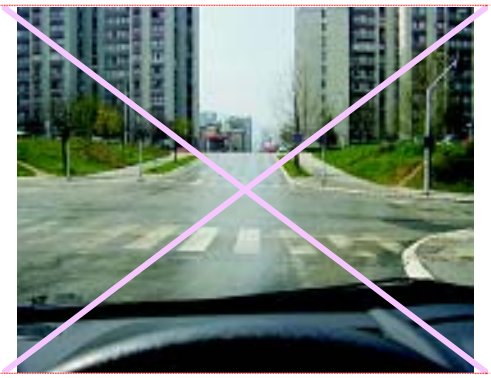

Kako ćete postupiti u saobraćajnoj situaciji kao na slici ako kretanje vozilom nastavljate pravo, na raskrsnici puteva iste važnosti na kojoj uređaji za davanje svjetlosnih saobraćajnih znakova nisu u funkciji?

1 pažljivo proći kroz raskrsnicu;

2 propustiti vozila koja dolaze i sa lijeve i sa desne strane;

3 propustiti vozila koja dolaze samo sa desne strane;

4 propustiti vozila iz suprotnog smjera koja namjeravaju skrenuti lijevo.

79

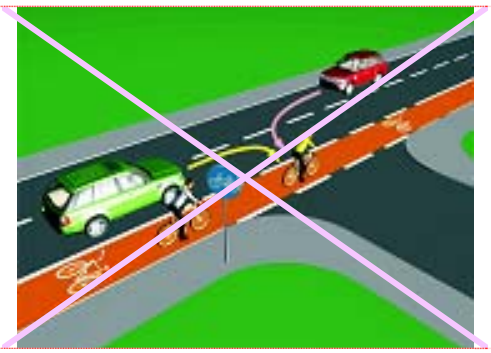

U saobraćajnoj situaciji kao na slici učesnici u saobraćaju će proći kroz raskrsnicu sljedećim redoslijedom:

1 oba bicikla, crveni automobil, zeleni automobil;

2 zeleni automobil, crveni automobil, pa bicikli;

3 oba bicikla, zeleni automobil, crveni automobil.

80

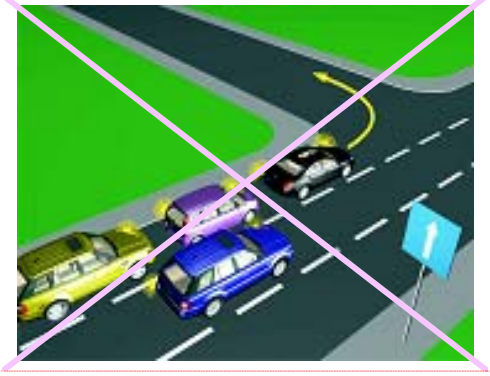

U saobraćajnoj situaciji kao na slici vozač vozila koje se nalazi u srednjoj saobraćajnoj traci:

1 mora nastaviti kretanje vozilom pravo, jer nije pravovremeno izvršio radnju prestrojavanja;

2 ne smije izvršiti radnju skretanja ulijevo, jer čini prekršaj;

3 sačekaće sva vozila da skrenu ulijevo, a potom izvršiti radnju skretanja ulijevo.

81

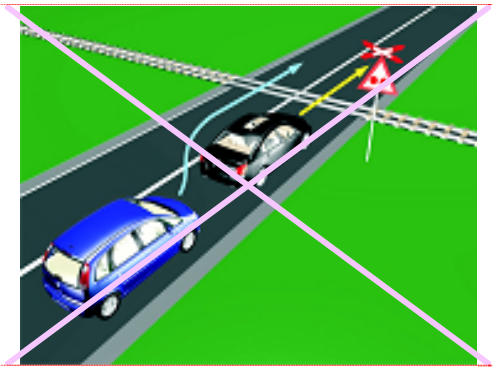

U saobraćajnoj situaciji kao na slici, plavi putnički automobil:

1 ne čini prekršaj jer je prelaz preko pruge regulisan svjetlosnim saobraćajnim znakovima;

2 čini prekršaj;

82

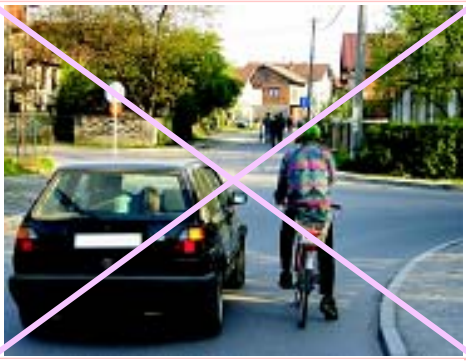

Kako ćete postupiti u saobraćajnoj situaciji kao na slici ukoliko automobilom skrećete udesno?

1 propustiću biciklistu, a zatim vršim radnju skretanja udesno;

2 voziti istovremeno s biciklistom.

83

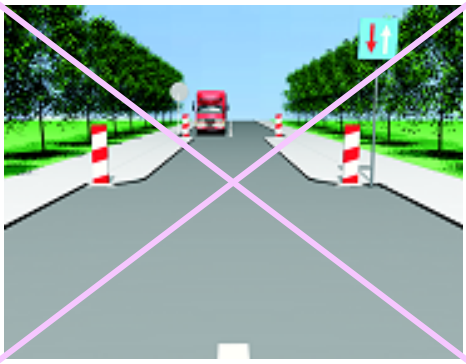

Kako treba postupiti u saobraćajnoj situaciji kao na slici?

1 povećati brzinu kretanja vozila;

2 obratiti pažnju na postupke vozača vozila iz suprotnog smjera;

3 povećati pažnju i prije vozila iz suprotnog smjera proći dionicu na kojoj je suženje puta.

84

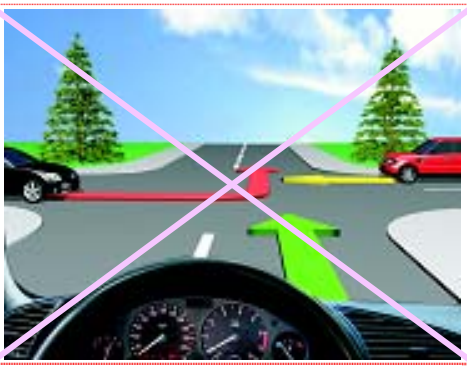

Kako ćete postupiti u saobraćajnoj situaciji kao na slici?

1 propustiti crveni automobil;

2 proći kroz raskrsnicu prije crnog automobila;

3 proći kroz raskrsnicu prije crvenog automobila.

85

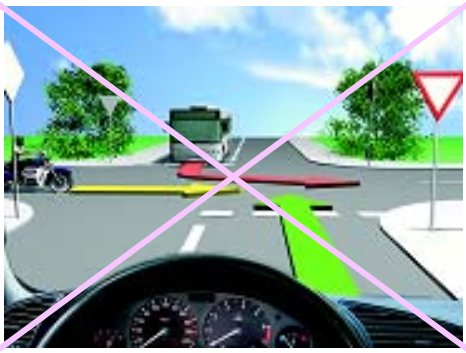

Kako ćete postupiti u saobraćajnoj situaciji kao na slici?

1 propustiti autobus;

2 propustiti motocikl;

3 proći kroz raskrsnicu prije autobusa.

86

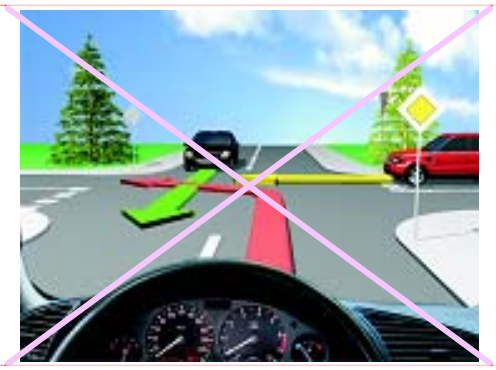

Kako ćete postupiti u saobraćajnoj situaciji kao na slici?

1 proći prvi kroz raskrsnicu;
2 proći zadnji kroz raskrsnicu;
3 proći prije crvenog vozila kroz raskrsnicu;
4 propustiti vozilo koje dolazi iz suprotnog smjera.

87

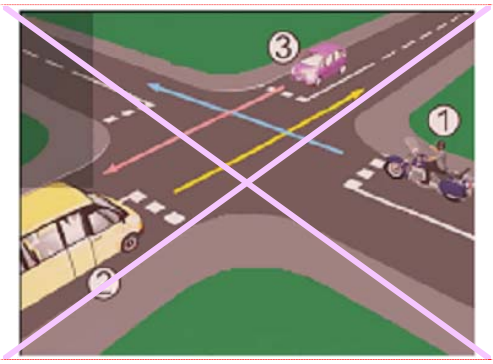

Koji je redoslijed prolaska vozila na raskrsnici u situaciji kao na slici?

1 1 – 2 – 3;
2 2 – 3 – 1;
3 3 – 1 – 2.

88

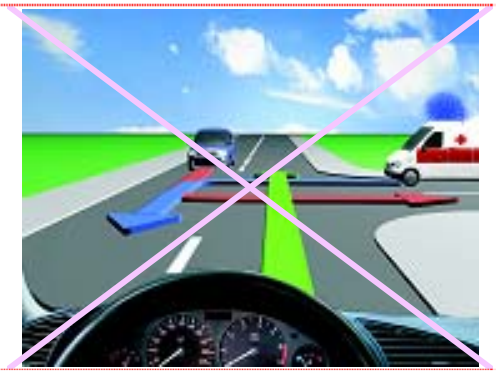

Kako ćete postupiti u saobraćajnoj situaciji kao na slici?

1 proći prvi kroz raskrsnicu jer imate prednost;
2 propustiti oba vozila i zadnji proći kroz raskrsnicu;
3 propustiti vozilo hitne pomoći koje daje svjetlosne znakove, a zatim proći kroz raskrsnicu.

89

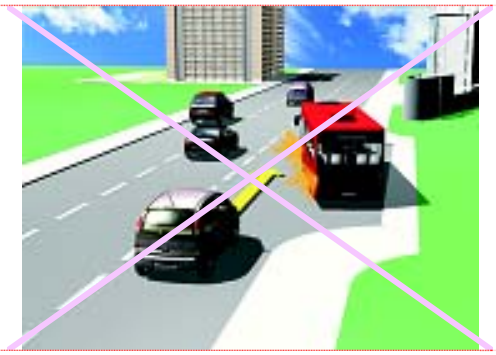

Kako treba postupiti vozač putničkog automobila u saobraćajnoj situaciji kao na slici ako ako se vozač autobusa uključuje u saobračaj sa stajališta?

1 smanjuje brzinu kretanja i omogućuje uključivanje autobusa u saobraćaj;
2 zvučnim znakom upozorava vozača autobusa da ga propusti jer ima prvenstvo prolaza;
3 prolazi pored autobusa jer ima prednost.

90

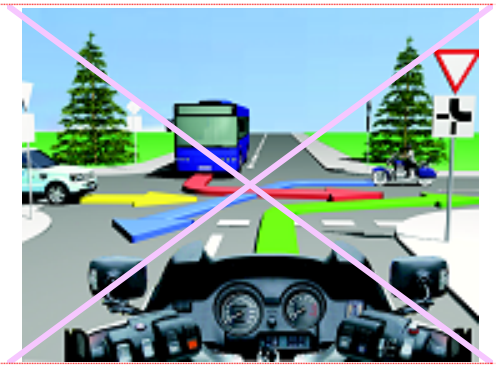

Kako treba postupiti u saobraćajnoj situaciji kao na slici?

1 proći prvi kroz raskrsnicu;
2 propustiti autobus;
3 proći kroz raskrsnicu prije vozila sa lijeve strane;
4 proći kroz raskrsnicu prije autobusa, jer vrši radnju skretanja ulijevo.

91

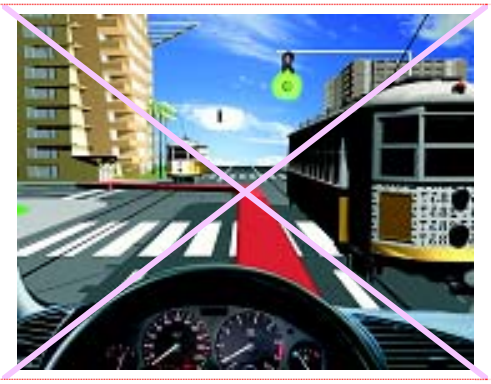

Kako ćete postupiti u saobraćajnoj situaciji kao na slici ako na raskrsnici skrećete ulijevo dok je na semaforu upaljeno zeleno svjetlo?

1 zaustaviti se prije raskrsnice;
2 propustiti tramvaj koji dolazi iz suprotnog smjera;

92

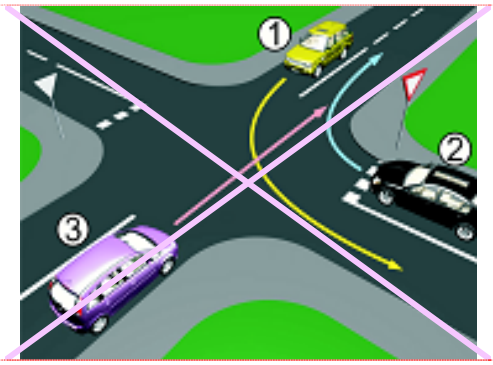

Koji je redoslijed prolaska vozila na raskrsnici u situaciji kao na slici?

1 1 – 2 – 3;
2 3 – 1 – 2;
3 2 – 1 – 3.

93

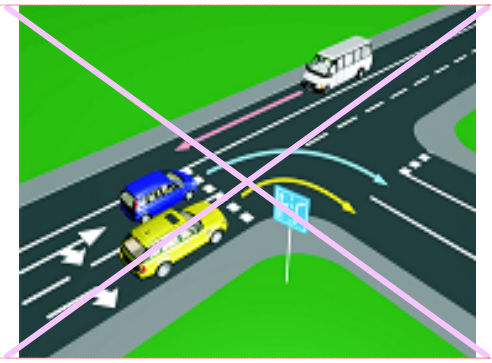

U saobraćajnoj situaciji kao na slici pravilno skretanje udesno vrši:

1 samo žuto vozilo
2 samo plavo vozilo
3 nijedno vozilo
4 oba vozila

94

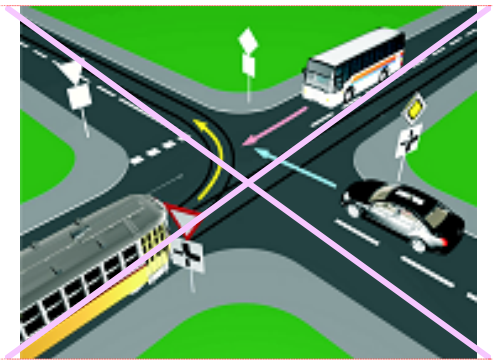

Koji je redoslijed prolaska vozila na raskrsnici u situaciji kao na slici?

1 tramvaj, autobus, putnički automobil;
2 autobus, tramvaj, putnički automobil;
3 autobus, putnički automobil, tramvaj.

95

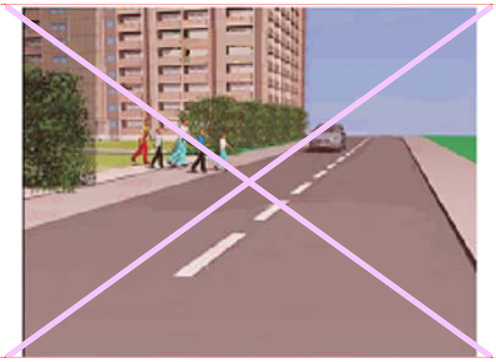

Kako ćete postupiti ako se za vrijeme upravljanja vozilom nađete u saobraćajnoj situaciji kao na slici?

1 zaustaviti vozilo;
2 zvučnim znakom upozoriti pješake na opasnost;
3 nastaviću kretanje jer nema obilježenog pješačkog prelaza.

96

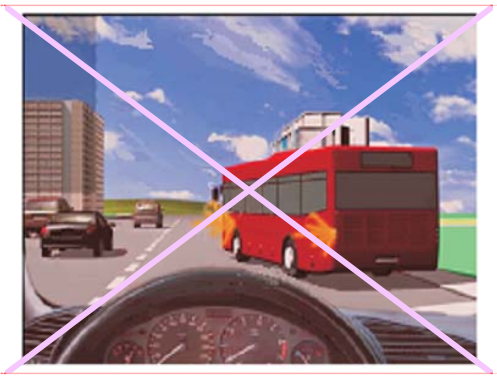

Kako ćete postupiti u saobraćajnoj situaciji kao na slici ako se vozač autobusa uključuje sa autobuskog stajalista u saobraćaj.

1. smanjiti brzinu kretanja vozila;
2. povećati brzinu kretanja vozila i proći prije autobusa;
3. po potrebi zaustaviti vozilo i omogućiti vozaču autobusa da se bezbjedno uključi u saobraćaj;

97

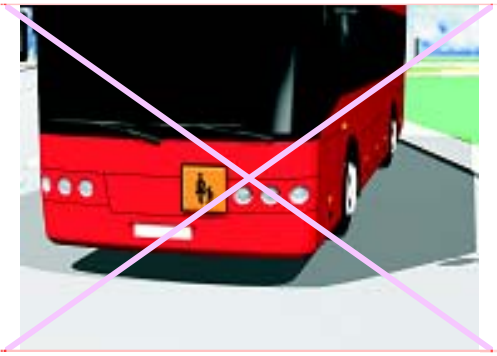

Kako ćete postupiti, ako je autobus, označen kao na slici, zaustavljen na kolovozu zbog ulaska i izlaska djece?

1. ako se krećem vozilom iza autobusa, zaustaviti se;
2. ako se krećem vozilom iza autobusa, nastaviti kretanje;
3. ako se krećem vozilom u susret autobusu, nastaviti kretanje vozilom;
4. ako se krećem vozilom u susret autobusu, zaustaviti se.

98

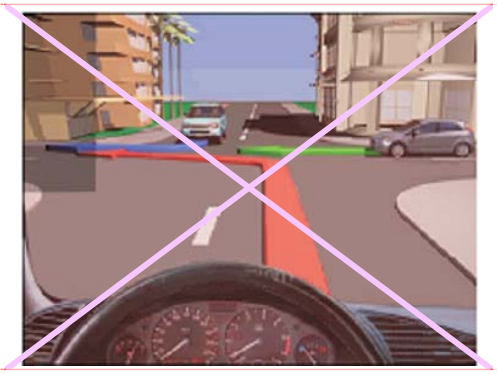

Kako trebate postupiti u saobraćajnoj situaciji kao na slici prilikom približavanja raskrsnici?

1. propustiti vozilo koje dolazi iz suprotnog smjera kretanja, i ima namjeru izvršiti radnju skretanja udesno;
2. proći prvi kroz raskrsnicu;
3. proći drugi kroz raskrsnicu;
4. propustiti vozilo koje dolazi sa desne strane.

99

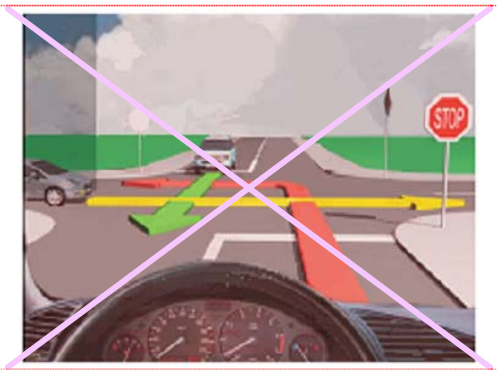

Kako trebate postupiti u saobraćajnoj situaciji kao na slici?

1. proći prvi kroz raskrsnicu jer nemate nikoga sa desne strane
2. propustiti vozilo koje dolazi sa lijeve strane;
3. propustiti vozilo koje dolazi iz suprotnog smjera kretanja;
4. proći drugi kroz raskrsnicu.

100

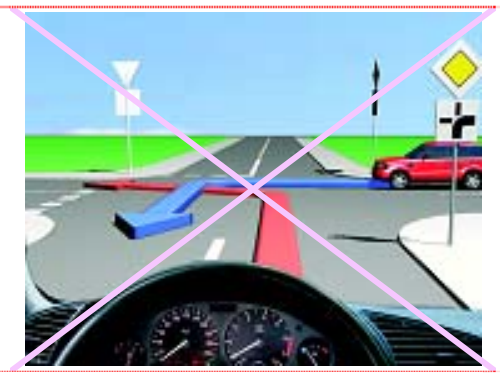

Kako trebate postupiti u saobraćajnoj situaciji kao na slici?

1. propustiti crveno vozilo;
2. proći kroz raskrsnicu prije crvenog vozila;
3. proći istovremeno sa crvenim vozilom kroz raskrsnicu.

101

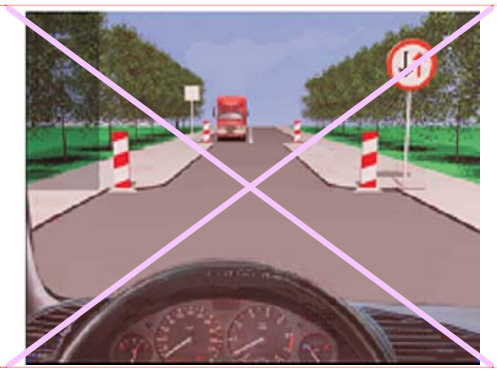

Kako trebate postupiti u saobraćajnoj situaciji kao na slici?

1 povećati brzinu kretanja vozila;

2 obratiti pažnju na postupke vozača vozila iz suprotnog smjera;

3 propustiti vozilo iz suprotnog smjera, a zatim proći dionicu na kojoj je suženje puta.

102

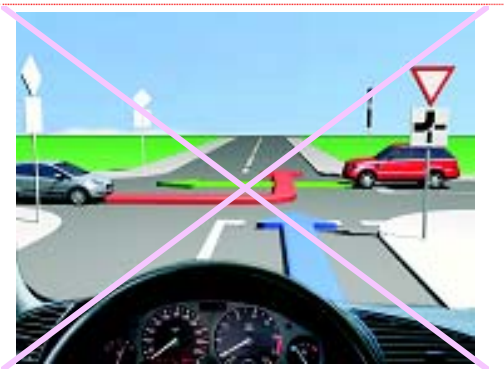

Kako trebate postupiti u saobraćajnoj situaciji kao na slici?

1 proći prvi kroz raskrsnicu jer nastavljate kretanje vozilom pravo;

2 propustiti oba vozila;

3 proći drugi kroz raskrsnicu;

4 propustiti samo crveni automobil.

103

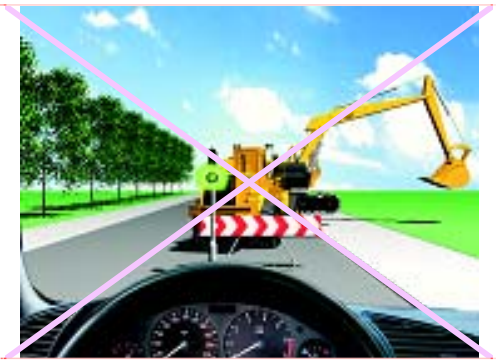

Kako ćete postupiti ako se krećete putem na kome se izvode radovi u saobraćajnoj situaciji kao na slici?

1 zaustaviti se jer se izvode radovi na saobraćajnoj traci kojom se krećem vozilom;

2 nastaviti kretanje vozilom jer je na semaforu upaljeno zeleno svjetlo.

104

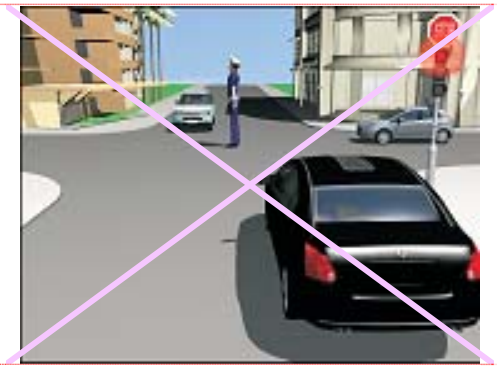

Kako ćete postupiti u saobraćajnoj situaciji kao na slici ukoliko upravljate crnim utomobilom?

1 obavezno se zaustaviti;

2 nastaviti kretanje vozilom uz povećani oprez;

3 obavezno izvršiti radnju skretanja udesno.

105

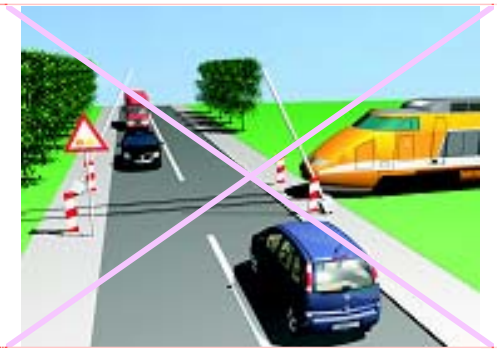

Kako ćete postupiti u saobraćajnoj situaciji kao na slici na prelazu puta preko željezničke pruge u istom nivou kada se crvena svjetla počinju naizmjenično da pale?

1 nastaviti kretanje vozilom dok se polubranik još nije spustio;

2 zaustaviti vozilo ispred pružnog prelaza i sačekati prolazak voza.

106

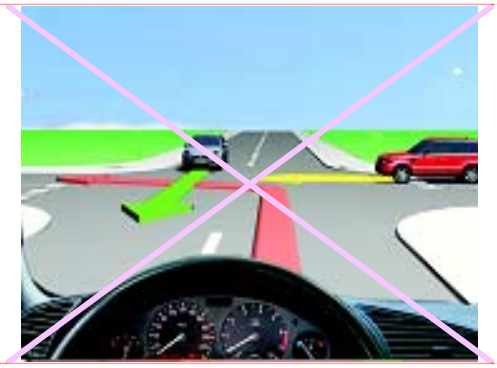

Kako ćete postupiti u saobraćajnoj situaciji kao na slici?

- [x] 1 propustiti oba vozila;
- [ ] 2 propustiti samo crveno vozilo;
- [ ] 3 proći prvi kroz raskrsnicu.

107

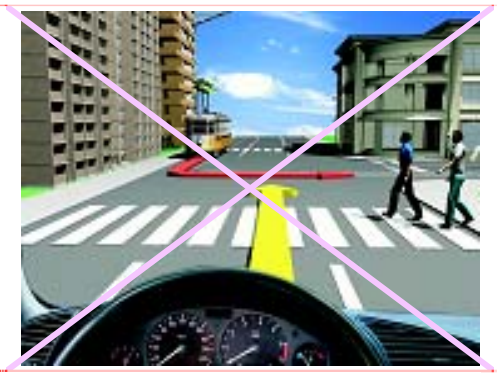

Kako ćete postupiti u saobraćajnoj situaciji kao na slici?

- [x] 1 propustiti pješake koji prelaze preko pješačkog prelaza;
- [ ] 2 proći prije pješaka;
- [x] 3 propustiti tramvaj koji dolazi iz suprotnog smjera.

108

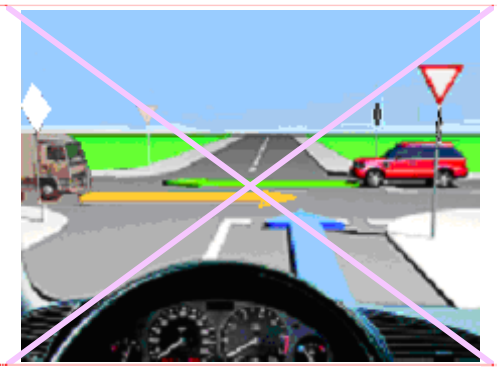

Kako ćete postupiti na raskrsnici u saobraćajnoj situaciji kao na slici?

- [ ] 1 proći prvi kroz raskrsnicu;
- [x] 2 propustiti oba vozila;
- [ ] 3 propustiti samo crveno vozilo.

109

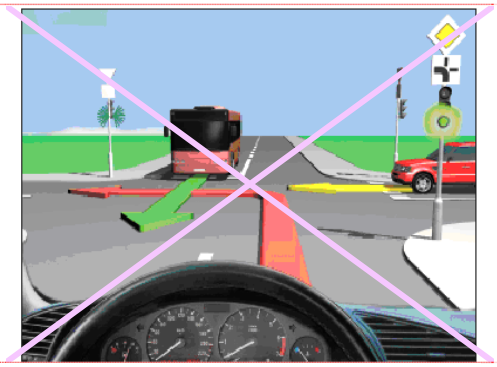

Kako ćete postupiti na raskrsnici u saobraćajnoj situaciji kao na slici?

- [x] 1 propustiti autobus;
- [ ] 2 proći kroz raskrsnicu prije autobusa.

110

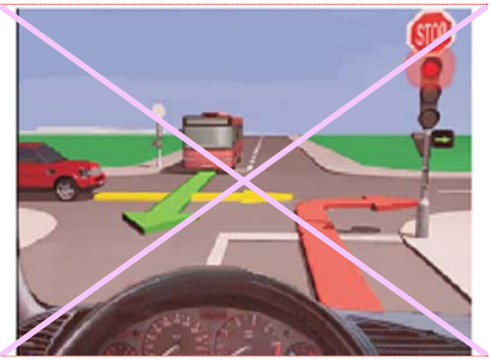

Kako ćete postupiti u saobraćajnoj situaciji kao na slici ako je na semaforu upaljeno crveno svjetlo i dopunska strelica za skretanje udesno?

- [x] 1 propustiti crveno vozilo koje dolazi sa lijeve strane;
- [ ] 2 proći kroz raskrsnicu prije crvenog vozila;
- [x] 3 izvršiću radnju skretanja udesno nakon crvenog vozila.