Fungsi

A. PENDAHULUAN

- **Relasi** adalah suatu hubungan perkawanan antara daerah asal dan daerah kawan.
- **Fungsi** (pemetaan) adalah relasi yang memasangkan setiap anggota daerah asal dengan tepat satu anggota daerah kawan.
- **Istilah-istilah** dalam fungsi:
  1) Daerah asal/domain (Df)
  2) Daerah kawan/co-domain (Cf)
  3) Daerah hasil/range (Rf)
- **Bentuk penyajian** relasi dan fungsi:
  1) **Diagram panah**

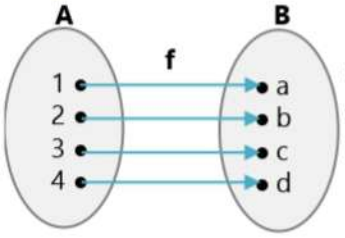

Df = {1, 2, 3, 4}
Cf = {a, b, c, d}
Rf = {a, b, c, d}

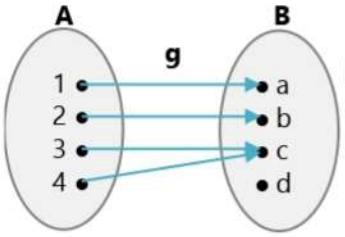

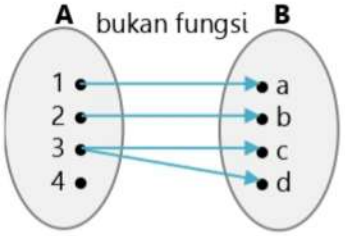

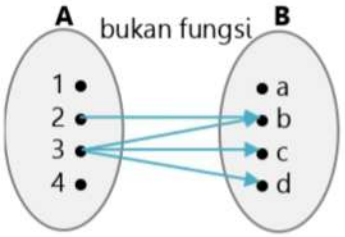

Dg = {1, 2, 3, 4}
Cg = {a, b, c, d}
Rg = {a, b, c}

  2) **Pasangan berurutan**

f = {(1, a)(2, b)(3, c)(4, d)}
Df = {1, 2, 3, 4}
Cf = {a, b, c, d}
Rf = {a, b, c, d}

g = {(1, a)(2, b)(3, c)(4, c)}
Dg = {1, 2, 3, 4}
Cg = {a, b, c}
Rg = {a, b, c}

h = {(2, 1)(2, 2)(3, 2)(4, 4)} (bukan fungsi)
Dh = {2, 3, 4}
Ch = {1, 2, 4}
Rh = {1, 2, 4}

  3) **Rumus fungsi**

Dituliskan dalam bentuk:

$f : x \rightarrow a$ atau $f(x) = a$

  4) **Grafik fungsi**

Pada grafik, sumbu x merupakan domain, dan sumbu y merupakan kodomain.

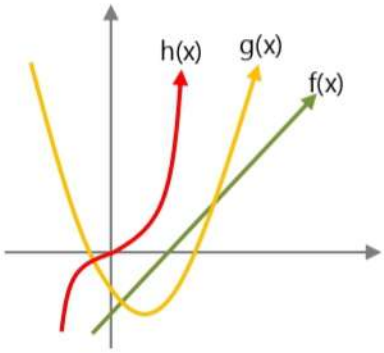

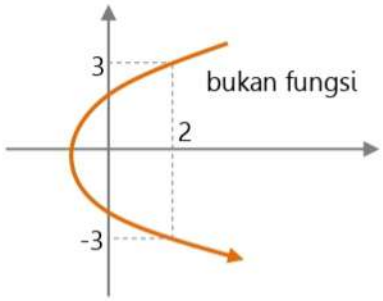

Grafik yang merupakan fungsi adalah grafik yang tidak membalik sejajar sumbu x (kanan atau kiri).

Grafik di atas bukan fungsi, karena grafik membalik, sehingga ada dua titik yang memiliki nilai x (domain) yang sama.

B. JENIS-JENIS FUNGSI

- **Jenis fungsi** secara umum:
  1) **Fungsi injektif (satu-satu)**

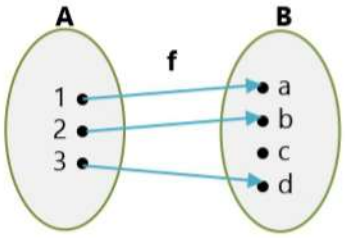

Merupakan fungsi yang anggota ko-domainnya hanya mempunyai satu pasangan dari anggota domain.

Pada grafik, fungsi injektif adalah fungsi yang grafiknya tidak membalik.

Contoh:

Tentukan domain alami dan range fungsi berikut:

a. $f(x) = \frac{x+4}{x-3}$ b. $f(x) = x^2 + 4x - 1$

Jawab:

a. Df : $x - 3 \neq 0$, jadi $\underline{x \neq 3}$

Rf : $f(x) = y = \frac{x+4}{x-3}$

$xy - 3y = x + 4$

$xy - x = 3y + 4$

$x(y - 1) = 3y + 4$

$x = \frac{3y+4}{y-1}$, jadi $\underline{y \neq 1}$

b. Df : $\underline{x \in R}$

$x = -\frac{b}{2a} = \frac{4}{-2(1)}$ $x = -2$ (titik puncak)

Rf: $f(x) = y = (-2)^2 + 4(-2) - 1 = -5$

grafik terbuka ke atas, jadi $\underline{y \geq -5}$

C. NILAI FUNGSI

- **Nilai fungsi** dapat dicari dengan mengganti variabel domain dengan harga lain.
- **Karena** domain merupakan x, maka seluruh rumus fungsi yang mengandung variabel x juga diubah menjadi harga yang sesuai dengan pengganti domain.

Soal 1: Tentukan nilai fungsi dari $f(x) = x^2 - 9$ berikut:

a. **x = 2** $f(2) = 2^2 - 9$

$\underline{f(2) = -5}$

b. **f(3 – x)** $f(3 - x) = (3 - x)^2 - 9$

$f(3 - x) = 9 - 6x + x^2 - 9$

$\underline{f(3 - x) = x^2 - 6x}$

Soal 2: Tentukan nilai fungsi dari $g(x) = 2x - 3\sqrt{x}$ berikut!

a. **g(8)** $g(8) = 2(8) - 3\sqrt{8}$

$g(8) = 16 - 3.2\sqrt{2}$

$\underline{g(8) = 16 - 6\sqrt{2}}$

b. **$g(x^2)$** $g(x^2) = 2(x^2) - \sqrt{x^2}$

$\underline{g(x^2) = 2x^2 - x}$

Soal 3: Jika $f(x) = x^2+5$, dan nilai $f(a - 1) = 14$, tentukan a!

$f(a - 1) = (a - 1)^2 + 5 = 14$

$a^2 - 2a + 1 + 5 = 14$

$a^2 - 2a - 8 = 0$ $(a + 2)(a - 4) = 0$

$\underline{a = -2 \ \vee \ a = 4}$

Soal 4: Jika $f(2x - 2) = 4x^2 - 8x + 16$, tentukan f(x)!

Kita gunakan permisalan:

$2x - 2 = b$ $x = \frac{b+2}{2}$

Maka: $f(b) = 4\left(\frac{b+2}{2}\right)^2 - 8\left(\frac{b+2}{2}\right) + 16$

$f(b) = 4\left(\frac{b^2 + 4b + 4}{4}\right) - 4b - 8 + 16$

$f(b) = b^2 + 4b + 4 - 4b - 8 + 16$

$f(b) = b^2 + 12$, jadi $\underline{f(x) = x^2 + 12}$

Soal 5: Jika $f(5 - x^2) = 55 - 20x^2 + 2x^4$, tentukan f(x)!

Kita harus menyamakan domain dengan kodomain:

$5 - x^2 = 55 - 20x^2 + 2x^4$

$(5 - x^2)^2 = 55 - 20x^2 + 2x^4$ dipangkat 2

$2(5 - x^2)^2 = 55 - 20x^2 + 2x^4$ dikali 2

$2(5 - x^2)^2 + 5 = 55 - 20x^2 + 2x^4$ ditambah 5

sehingga kedua ruas sama.

Dengan mengubah $5 - x^2$ menjadi x, maka:

$\underline{f(x) = 2x^2 + 5}$

D. FUNGSI GENAP DAN GANJIL

- **Suatu fungsi** disebut **fungsi genap** apabila:
  - Nilai $f(-x) = f(x)$.
  - Fungsi dengan x berpangkat genap.
  - Fungsi dengan grafik simetris terhadap sumbu y.
  - Fungsi trigonometri berupa cosinus, secan, dan cotangen.

Buktikan bahwa $f(x) = \frac{x^2 + 1}{x^2 - 5}$ adalah fungsi genap!

$f(1) = \frac{(1)^2 + 1}{(1)^2 - 5} = \frac{2}{-4} = -\frac{1}{2}$

$f(-1) = \frac{(-1)^2 + 1}{(-1)^2 - 5} = \frac{2}{-4} = -\frac{1}{2}$

- **Suatu fungsi** disebut **fungsi ganjil** apabila:
  - Nilai $f(-x) = -f(x)$.
  - Fungsi dengan x berpangkat ganjil.
  - Fungsi dengan grafik simetris terhadap titik pusat.
  - Fungsi trigonometri berupa sinus, cosecan dan tangen.

Buktikan bahwa $f(x) = 3x - x^3$ adalah fungsi ganjil!

$f(1) = 3(1) - (1)^3 = 2$

$f(-1) = 3(-1) - (-1)^3 = -2$

- **Fungsi** dapat bukan merupakan fungsi genap maupun fungsi ganjil apabila:
  - Nilai $f(-x) \neq f(x)$.
  - Nilai $f(-x) \neq -f(x)$.

Buktikan bahwa fungsi berikut bukan fungsi genap maupun ganjil!

a. $f(x) = x^3 - x^2$ b. $f(x) = |2x + 4| + 5$

Jawab:

a. $f(1) = (1)^3 - (1)^2 = 0$

$f(-1) = (-1)^3 - (-1)^2 = -2$

b. $f(1) = |2(1) + 4| + 5 = 11$

$f(-1) = |2(-1) + 4| + 5 = 7$

2)

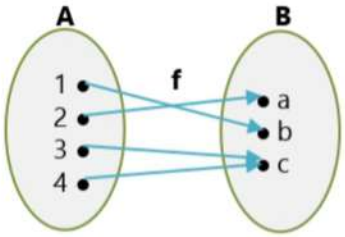

Fungsi surjektif/onto

Merupakan fungsi yang seluruh anggota kodomainnya terpasang dengan anggota domain (Rf = Cf).

Pada grafik, fungsi surjektif adalah fungsi yang grafiknya tidak berujung.

3)

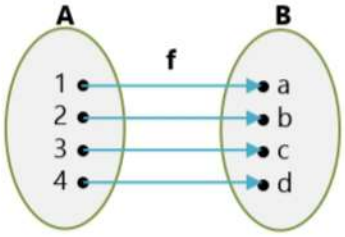

Fungsi bijektif (korespondensi satu-satu)

Merupakan fungsi injektif dan fungsi surjektif.

Pada grafik, fungsi bijektif adalah fungsi yang grafiknya tidak membalik dan tidak berujung.

4) **Fungsi into**

Bukan fungsi injektif, surjektif maupun bijektif.

Pada grafik, fungsi into adalah fungsi yang grafiknya membalik dan berujung.

- **Jenis fungsi lain** menurut rumus beserta domain alaminya:

1)

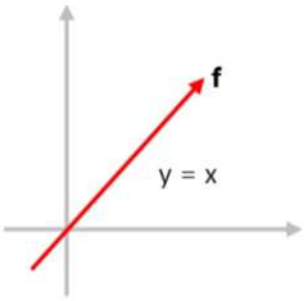

Fungsi identitas (I)

$\mathbf{I = f(x) = x}$ Df: $x \in R$

2)

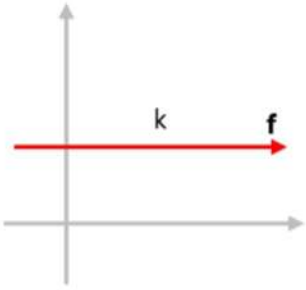

Fungsi konstan

$\mathbf{f(x) = k}$ Df: $x \in R$

3)

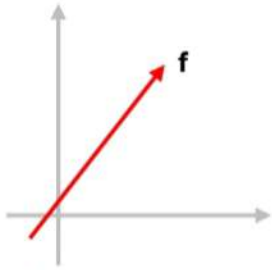

Fungsi linear

Fungsi dengan pangkat terbesar satu.

$\mathbf{f(x) = ax + b}$ Df: $x \in R$

4)

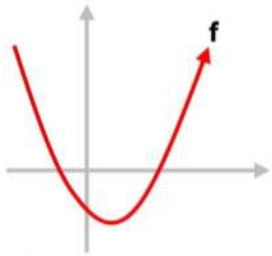

Fungsi kuadrat

Fungsi dengan pangkat terbesar dua.

$\mathbf{f(x) = ax^2 + bx + c}$ Df: $x \in R$

5) **Fungsi pecahan**

Fungsi dengan bentuk pecahan.

$\mathbf{f(x) = \frac{a}{b}}$ $b \neq 0$

6) **Fungsi polinomial dan eksponen**

Fungsi dengan x berpangkat atau pangkat yang mengandung x.

$\mathbf{f(x) = ax^n}$ $x \in R$

$\mathbf{f(x) = a^{x+b}}$ $x \in R$

7) **Fungsi akar kuadrat**

Fungsi dengan bentuk akar kuadrat.

$\mathbf{f(x) = \sqrt{a}}$ $a \geq 0$

8) **Fungsi logaritma**

Fungsi dengan x yang berada dalam bentuk logaritma.

$\mathbf{f(x) = {}^{a}\log c}$ $a \neq 1 \neq 0$ $c > 0$

9) **Fungsi bersyarat**

Rumus fungsi tiap nilai x berbeda-beda.

$$\mathbf{f(x)} = \begin{cases} \mathbf{x^2 + 1}, \text{ jika } x \geq 2 \\ \mathbf{2x - 5}, \text{ jika } -1 \leq x < 2 \\ \mathbf{x^3}, \text{ jika } x < -1 \end{cases} \qquad x \in R$$

10)

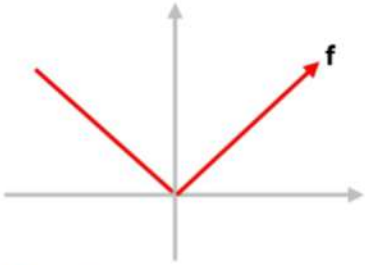

Fungsi modulus

Fungsi dengan x yang berada dalam tanda |x| (mutlak).

$\mathbf{f(x) = |a|}$ $x \in R$

$$\mathbf{f(x)} = \begin{cases} \mathbf{-a}, \text{ jika } a < 0 \\ \mathbf{a}, \text{ jika } a \geq 0 \end{cases}$$

$\mathbf{g(x) = |a| + b}$

$$\mathbf{g(x)} = \begin{cases} \mathbf{-a + b}, \text{ jika } a < 0 \\ \mathbf{a + b}, \text{ jika } a \geq 0 \end{cases}$$

11)

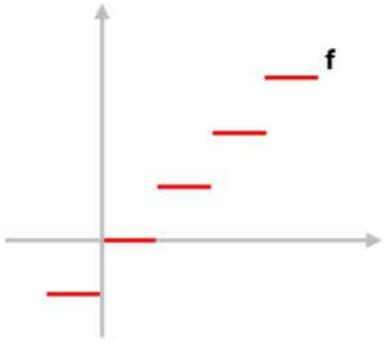

Fungsi tangga

Merupakan fungsi yang grafiknya berbentuk interval-interval yang sejajar/tangga.

Merupakan nilai bilangan bulat terbesar sebelum harga di dalam tanda ||x||.

Contoh:

Jika f(x) = ||x||, maka:

f(1,20) = 1 f(4) = 4

f(-2,35) = -3 f(3,9) = 3

f(x) = ||a||

$$f(x) = \begin{cases} -2, \text{ jika } -2 \le x < -1 \\ -1, \text{ jika } -1 \le x < 0 \\ 0, \text{ jika } 0 \le x < 1 \\ 1, \text{ jika } 1 \le x < 2 \end{cases}$$

12) **Fungsi trigonometri** (dipelajari di Matematika 3)

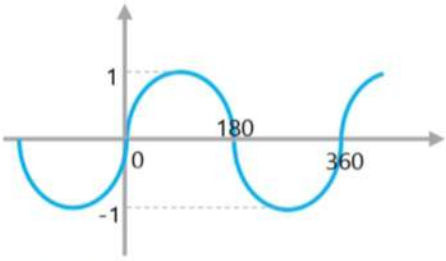

Fungsi sinus

f(x) = sin x x ∈ R

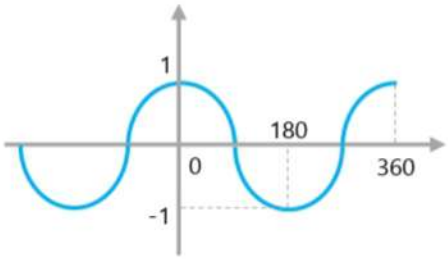

Fungsi cosinus

f(x) = cos x x ∈ R

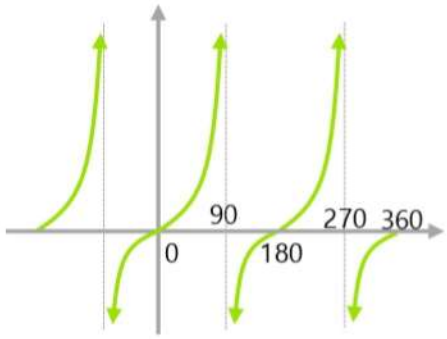

Fungsi tangen

f(x) = tan x x ∈ R

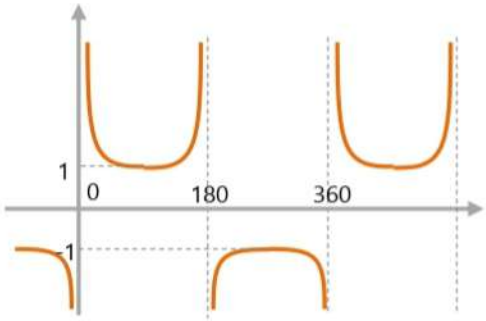

Fungsi cosecan

f(x) = cosec x x ∈ R

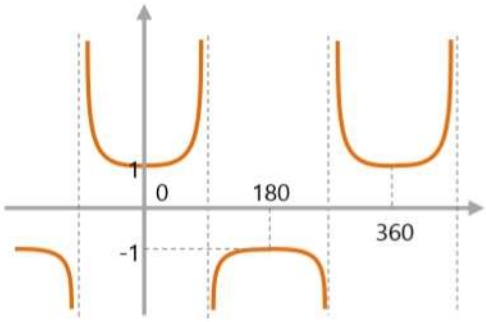

Fungsi secan

f(x) = sec x x ∈ R

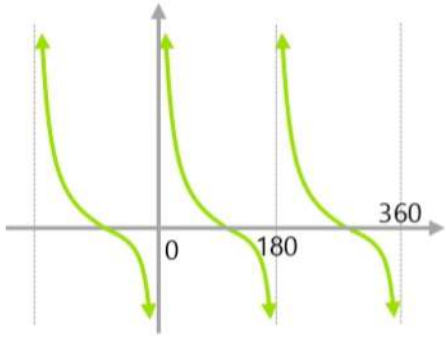

Fungsi cotangen

f(x) = cot x x ∈ R

- **Domain alami dan range** fungsi berbeda-beda tiap fungsi.
- **Domain alami dan range** dapat ditentukan dari ketentuan dari masing-masing jenis fungsi, sehingga tidak terbentuk bilangan tidak terdefinisi, tak terhingga atau imajiner.