(1)

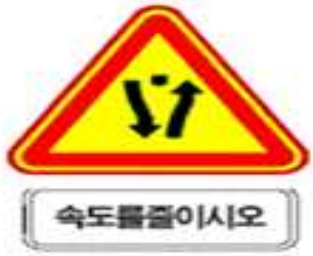

在设有以下安全标志的道路上行驶时，最安全的驾驶方法是？

① 前方有两侧方向通行道路，需减速行驶。

② 前方有障碍物，需减速行驶。

③ 前方有中央隔离带开始的道路，需减速行驶。

④ 前方有双方向通行的道路，需减速行驶。

■ 정답: 3

(2)

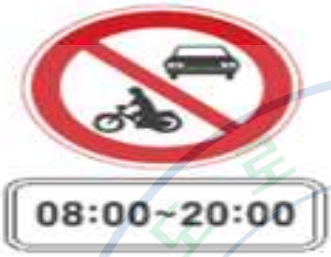

符合以下安全标志说明的是？

① 汽车和摩托车在21:00 ~ 07:00时间段内禁止通行的标志

② 汽车、摩托车和电动自行车在08:00 ~ 20:00时间段内禁止通行的标志

③ 汽车、摩托车和电动自行车在08:00 ~ 20:00时间段内禁止通行的标志

④ 汽车和自行车在08:00 ~ 20:00时间段内禁止通行的标志

■ 정답: 2

(3)

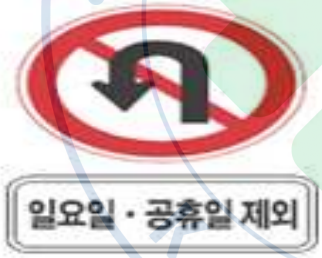

符合以下安全标志说明的是？

① 在星期日和公休日可掉头。

② 除星期日和公休日以外可掉头。

③ 在星期日和公休日不可掉头。

④ 在任何情况下都不可掉头。

■ 정답: 1

(4)

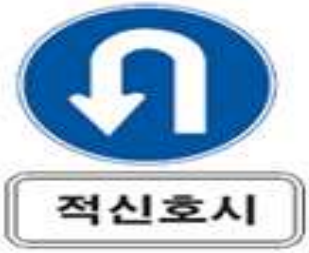

符合以下安全标志说明的是？

① 行驶方向的交通信号为红色时，可横穿过去。

② 行驶方向的交通信号为红色时，可掉头。

③ 行驶方向的交通信号为红色时，可向右转弯。

④ 行驶方向的交通信号为红色时，可向左转弯。

■ 정답: 2

(5)

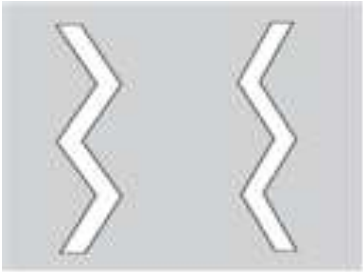

符合以下安全标志说明的是？

① 设置在儿童保护区域、人行横道周围等要缓慢行驶的地段。

② 路滑道路的注意标志。

③ 隆起式人行横道的路面标志。

④ 电动自行车可缓慢行驶变换车道。

■ 정답: 1

(6)

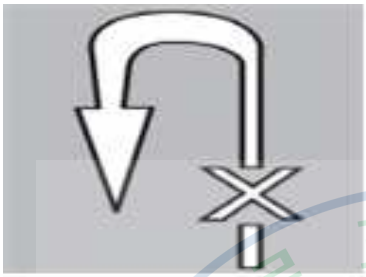

符合以下安全标志说明的是？

① 此为禁止掉头的路面标志，不可掉头。

② 此为禁止左转弯的路面标志，不可向左转弯。

③ 此为掉头路面标志，根据顺序可安全掉头。

④ 此为禁止掉头的路面标志，但摩托车可掉头。

■ 정답: 1

(7)

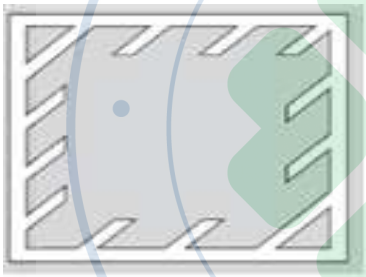

符合以下安全标志说明的是？

① 禁止停车地带的路面标志。

② 安全地带的路面标志。

③ 直角停车的路面标志。

④ 直角人行横道的路面标志。

■ 정답: 1

(8)

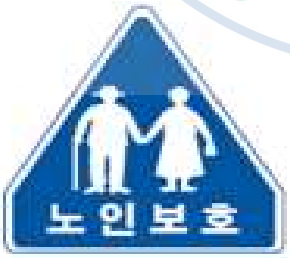

符合以下安全标志说明的是？

① 设置在老人保护区域(老人保护区域内)开始的地方。

② 仅可设置在老人保护区域的道路右侧方。

③ 仅可设置在老人保护区域的道路左侧方。

④ 根据道路交通法规定，老人指60岁以上的人。

■ 정답: 1

(9)

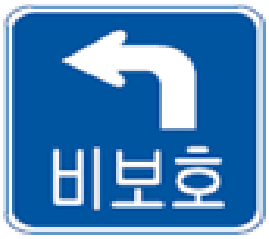

在设有以下安全标志的道路上行驶时，最安全的驾驶方法是？

① 仅在行驶方向的交通信号为红色时，才可向左转弯。

② 与行驶方向的交通信号无关，可向左转弯。

③ 仅可在左转弯信号亮起时，才可向左转弯。

도로교통안전 KOROAD

④ 行驶信号亮起时，在不妨碍反方向行驶车辆的情况下，可向左转弯。

■ 정답: 4

(10)

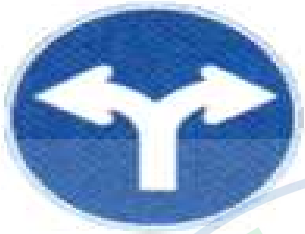

符合以下安全标志说明的是？

① 两侧方向通行指示标志

② 左转弯•右转弯指示标志

③ 中央隔离带开始指示标志

④ 中央隔离带结束指示标志

■ 정답: 2

(11)

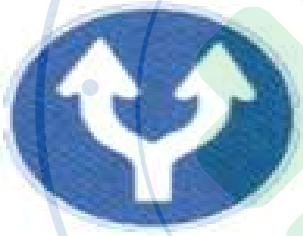

符合以下安全标志说明的是？

① 两侧方向通行指示标志

② 禁止两侧方向通行的指示标志

③ 中央隔离带开始指示标志

④ 中央隔离带结束指示标志

■ 정답: 1

(12)

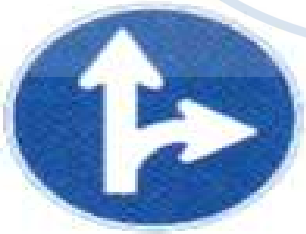

符合以下安全标志说明的是？

① 直行与右转弯指示标志

② 环形交叉路口指示标志

③ 左转弯指示标志

④ 绕行道指示标志

■ 정답: 1

(13)

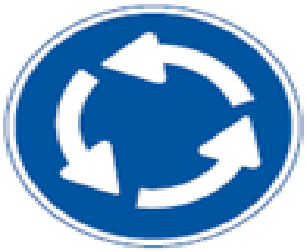

符合以下安全标志说明的是？

① 右侧道通行指示标志

② 绕行道指示标志

③ 环形交叉路口指示标志

도로교통안전 KOROAD

④ 椭圆形导向指示标志

■ 정답: 3

(14)

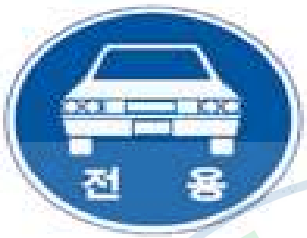

符合以下安全标志说明的是？

① 故障车辆专用道路指示标志。

② 汽车专用道路指示标志。

③ 轿车专用道路指示标志。

④ 应急车辆专用道路指示标志。

■ 정답: 2

(15)

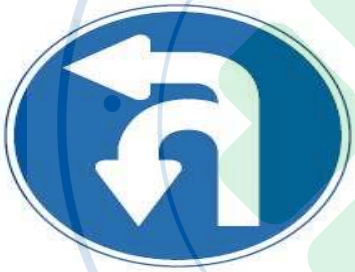

符合以下安全标志含义的是？

① 双重弯曲道路标志

② 左转弯和掉头标志

③ 掉头优先标志

④ 左转弯优先标志

■ 정답: 2

(16)

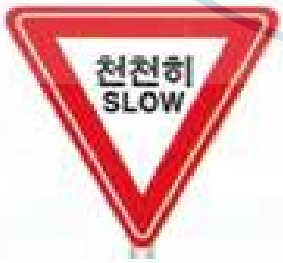

符合以下安全标志说明的是？

① 告知道路正在施工的注意标志。.

② 设置在破路的顶部附近或道路弯曲的地方等。

③ 告知出现交叉路口的注意事项。

④ 告知出现铁路平交道的注意标志。

■ 정답: 2

(17)

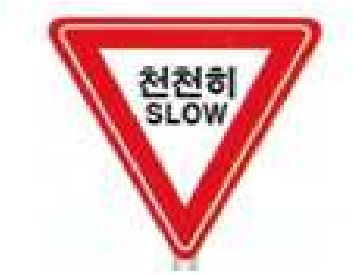

符合以下安全标志说明的是？

① 告知道路正在施工的注意标志。

② 设置在破路的顶部附近或道路弯曲的地方等。

③ 告知出现交叉路口的注意事项。

도로교통안전 KOROAD

④ 告知出现铁路平交道的注意标志。

■ 정답: 2

(18)

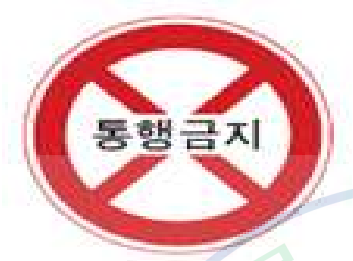

符合以下安全标志说明的是？

① 行人可通行。

② 行人和所有车马都不能通行。

③ 行人和所有车马都不能通行。

④ 行人和所有车马都不能通行。

■ 정답: 2

(19)

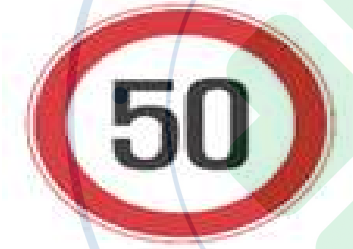

在设有以下安全标志的道路上行驶时，最安全的驾驶方法是？

① 此为表示前方50米有危险物的管制标志，行驶时需多加注意。

② 此为防止与前车碰撞的车间距离管制标志，需保持50米以上的车间距离。

③ 此为限制最低速度的管制标志，需以时速50公里以上的速度行驶。

④ 此为限制最高速度的管制标志，需以时速50公里以下的速度行驶。

■ 정답: 4

(20)

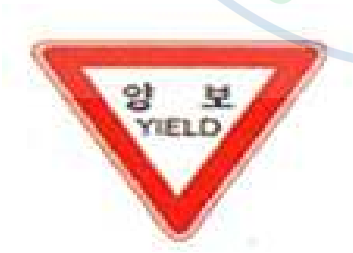

符合以下安全标志说明的是？

① 表示应急车辆优先的指示标志

② 设置在道路变窄或汇合地点等

③ 设置在人行横道前的路面标志

④ 行人优先指示标志

■ 정답: 2

(21)

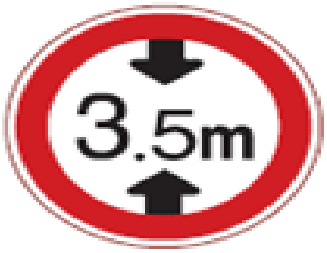

符合以下安全标志说明的是？

① 限制车宽的管制标志

② 限制车高的管制标志

③ 保持车间距离的管制标志

④ 限制车长的管制标志

■ 정답: 2

(22)

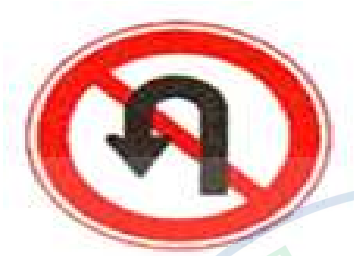

符合以下安全标志说明的是？

① 禁止掉头的管制标志

② 禁止左转弯的管制标志

③ 禁止直行的管理标志

④ 掉头指示标志

■ 정답: 1

(23)

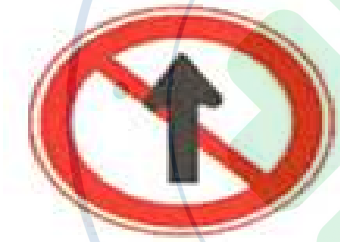

符合以下安全标志说明的是？

① 表示左右转弯优先的管制标志

② 直线道路管制标志

③ 直线道路管制标志

④ 禁止直行的管制标志

■ 정답: 4

(24)

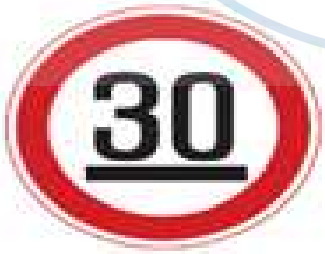

符合以下安全标志说明的是？

① 保持车间距离的管制标志

② 30号高速公路指路标志

③ 30号国道指路标志

④ 限制最低速度的管制标志

■ 정답: 4

(25)

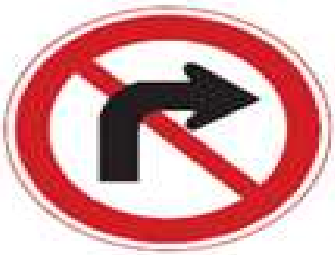

符合以下安全标志说明的是？

① 禁止右转弯的管制标志

② 右侧弯曲道路注意标志

③ 表示右侧车道消失的注意标志

도로교통안전 KOROAD

④ 右转弯指示标志

■ 정답: 1

(26)

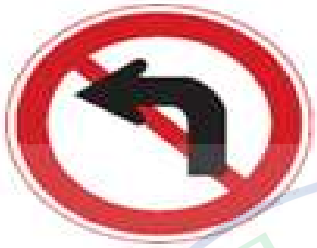

符合以下安全标志说明的是？

① 左转弯指示标志

② 表示左侧车道消失的注意标志

③ 左侧弯曲道路注意标志

④ 禁止左转弯的管制标志

■ 정답: 4

(27)

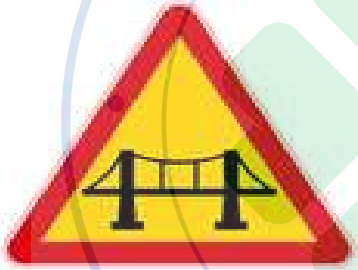

符合以下安全标志含义的是？

① 铁路标志

② 桥梁标志

③ 限制高度标志

④ 文物保护标志

■ 정답: 2

(28)

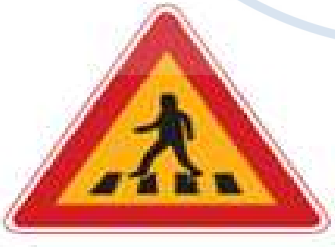

在设有以下安全标志的道路上行驶时，最安全的驾驶方法是？

① 因有人行横道，驾驶员加速行驶。

② 人行横道在200米的前方，边按车喇叭边行驶。

③ 此为禁止行人横穿的标志，所以驾驶员可安全行驶。

④ 此为人行横道注意标志，驾驶员应注意行人的安全。

■ 정답: 4

(29)

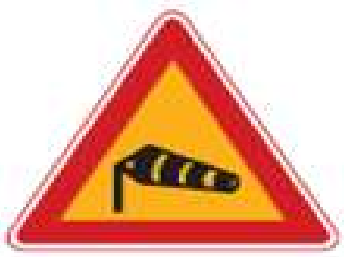

符合以下安全标志说明的是？

① 设置在经常起雾的道路上。

② 设置在经常出现候鸟的道路上。

③ 设置在桥梁或可能会刮强风或横向风的道路上。

④ 设置在行人通行较多的道路上。

■ 정답: 3

(30)

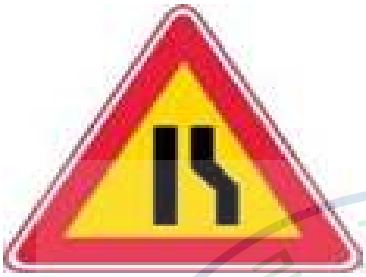

符合以下安全标志说明的是？

① 左侧通行注意标志。

② 右汇合道路注意标志。

③ 道路宽度变窄注意标志。

④ 右侧车道消失注意标志。

■ 정답: 4

(31)

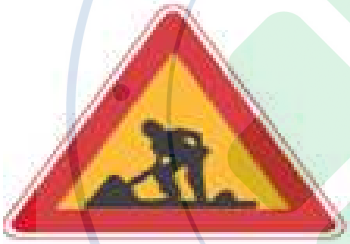

符合以下安全标志说明的是？

① 暴雪路段注意标志。

② 道路施工中的注意标志。

③ 行人保护区域注意标志。

④ 落石道路注意标志。

■ 정답: 2

(32)

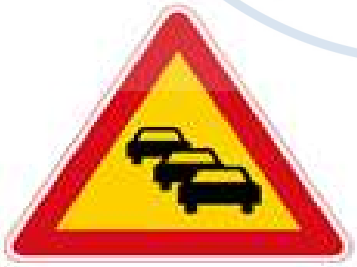

符合以下安全标志含义的是？

① 单列停车标志

② 经常堵车路段标志

③ 夜间通行注意标志

④ 车道线变换地段标志

■ 정답: 2

(33) 摩托车驾驶员在道路上( )以上在无正当理由的情况下共同前后行驶两辆以上摩托车时，不得向他人造成危害。以下哪项符合( )中的内容？

① 1名 ② 2名 ③ 3名 ④ 4名

■ 정답: 2

(34) 根据道路交通法规定，摩托车在单向2车道普通道路上的最高速度是多少？

① 时速60公里以内 ② 时速70公里以内

③ 时速80公里以内　　④ 时速90公里以内

■ 정답: 3

(35) 驾驶摩托车时一定要戴上头盔的原因是什么？

① 为了减少行驶中的犯困现象和疲劳感

② 为了在行驶中保持适当的安全距离

③ 为了在行驶中确保广阔的视野

④ 为了在行驶中发生交通事故时保护头部

■ 정답: 4

(36) 以下是有关摩托车驾驶和管理检查的说明，其中哪项不正确？

① 排气量为125毫升的摩托车也要挂上车牌照。

② 驾驶员和同乘者都要戴上头盔。

③ 最好养成出发后检查轮胎和燃料状态等事项的习惯。

④ 因过度疲劳等原因，身体很劳累时，最好不要驾驶。

■ 정답: 3

(37) 摩托车在夜间驾驶比白天驾驶危险的原因是什么？

① 相对稳定的速度感觉带来的安全驾驶

② 集中力和危险对应能力提高

③ 物体识别的速度和正确性提高

④ 很难识别物体以及识别能力降低

■ 정답: 4

(38) 摩托车在行驶中，进入可忽然发生强风或旋风的地段时，最安全的驾驶方法是？

① 加快速度迅速穿过隧道入口、桥上等地段比较安全。

② 刮强风时，摩托车有可能会脱离车道，应让摩托车随风行驶。

③ 由于韩国没有刮强风的道路，所以无需太在意。

④ 驾驶员要绝对减速，并应集中精力安全驾驶。

■ 정답: 4

(39) 摩托车在雪地或结冰的道路上行驶中忽然滑动时，最安全的驾驶方法是？

① 快速踩刹车。

② 把排挡放在高挡上。

③ 朝滑动的方向转动车把手。

④ 朝滑动的反方向转动车把手。

■ 정답: 3

(40) 摩托车在行驶中发现前方有人在推着自行车过马路。这时，最安全的驾驶方法是？

① 没有保护自行车擅自横穿马路的义务。

② 保持安全距离后，暂时停止，让其安全穿过马路。

③ 与自行车保持安全距离，快速通过。

④ 一边注意自行车，一边缓慢行驶。

■ 정답: 2

(41) 摩托车在行驶中，前方有自行车在前行时，最安全的驾驶方法是？

① 由于自行车速度慢，赶快超越前行。

② 由于自行车会歪倒，所以保持充分的安全距离。

③ 由于自行车无特别的危险，所以不太在意。

④ 行驶时，一直按车喇叭。

■ 정답: 2

(42) 摩托车进入无信号灯的交叉路口时，发现了要从右侧道路进入交叉路口的自行车。这时，最安全的驾驶方法是？

① 摩托车因比自行车速度快，认为自行车会让路，所以继续行驶。

② 首先进入交叉路口，快速通过交叉路口。

③ 在进入交叉路口前，暂时停止，自行车经过交叉路口后，再行驶。

④ 按车喇叭，引起注意后行驶过去。

■ 정답: 3

(43) 摩托车超越自行车时，需要保持充分距离和空间的最大理由是？

① 因为自行车不会忽然歪倒

② 因为自行车不会忽然停止

③ 因为自行车不会左右晃动

④ 因为自行车会忽然改变方向

■ 정답: 4

(44) 摩托车在高速公路或汽车专用道路上行驶时，正确的处罚内容是？(紧急摩托车除外)

① 6万韩元违章罚款的通报处理对象。

② 10万韩元罚款的征收对象。

③ 30万韩元以下罚金或拘留的对象。

④ 无相应处罚规定。

■ 정답: 3

(45) 以下哪项不是摩托车驾驶员在普通道路上应遵守的速度？

① 法定速度 ② 限制速度 ③ 最高速度 ④ 最低速度

■ 정답: 4

(46) 在大雾天，摩托车在能见度为100米以内的道路上行驶时，最安全的驾驶方法是？

① 以减少最高速度的百分之二十的速度行驶。

② 因很难确认前方，所以紧跟前车行驶。

③ 为了确认前方，前照灯调整为远光灯。

④ 打开前照灯或雾灯，根据情况打开应急灯。

■ 정답: 4

(47) 以下哪项不适合当做摩托车的乘车用头盔？

① 在头盔后面带有反射体的头盔

② 具有缓震性、耐穿透性的头盔

③ 不对听力造成明显障碍的头盔

④ 重量在两公斤以上的头盔

■ 정답: 4

(48) 以下哪项不是摩托车驾驶员义务中的禁止行为？

① 在醉酒状态中驾驶的行为

② 在醉酒状态中驾驶的行为

③ 在疲劳的状态中驾驶的行为

④ 打开前照灯驾驶的行为

■ 정답: 4

(49) 以下是摩托车驾驶员应遵守的通行方法相关的说明，其中哪项说明不正确？

① 横穿人行道时，应减速缓慢行驶。

② 在划分人行道和车道的道路上，应在车道上通行。

③ 在划分人行道和车道的道路上，应在车道上通行。

④ 应在道路中央的右侧部分通行。

■ 정답: 1

(50) 摩托车在石子路或凹凸不平的道路上行驶时，最安全的驾驶方法是？

① 项最好最大幅度操作车把手。

② 把提前加速，把排挡放在高挡。

③ 把只需注意车身的平衡。

④ 身把排挡放在低挡，维持恒速。

■ 정답: 4

(51) 以下是摩托车在雨中高速行驶时发现前车停止的情况后，急刹车时发生的现象。其中哪项说明正确？

① 急刹车时，轮胎和路面的摩擦抵抗变大，因此不会滑倒。

② 在雨中，道路的摩擦力变小，制动距离变长。

③ 在雨中，道路的摩擦抵抗变小，滑动的距离变短。

④ 与干燥的路面相比，摩擦抵抗变大，车把手更易操作。

■ 정답: 2

(52) 摩托车在道路上行驶时，最安全的驾驶方法是？

① 摩托车尽量在安全地带停车较为安全。

② 超车时，在前车右车道路边缘上通行。

③ 黄灯亮起时，为了遵守交通信号，在交叉路口停下。

④ 为了应对前车急刹车，保持可避免碰撞的距离。

■ 정답: 4

(53) 以下是摩托车在起雾地段行驶时的安全驾驶行为，其中哪项说明不正确？

① 打开前照灯和应急灯，可充分减速，但不要紧急加速或紧急减速。

② 以前车的车尾灯、车道线、护栏等为标准，保持安全距离。

③ 在隧道入口、江边道路和河流附近道路上应更加注意。

④ 能见度为100米以内时，以减少最高速度的百分之二十的速度行驶。

■ 정답: 4

(54) 在以下有关摩托车驾驶员安全驾驶的说明中，哪项内容正确？

① 人行横道上有行人时，应缓慢行驶。

② 持有1类特殊驾照时，可驾驶126毫升以上的摩托车。

③ 安全地带中有行人时，应保持安全距离，缓慢行驶。

④ 若为超过125毫升的摩托车，只需驾驶员戴上头盔即可。

■ 정답: 3

(55) 摩托车在行驶中发现要超越自己的车辆时，最安全的驾驶方法是？

① 加速行驶，互相竞争。

② 挡住超车车辆的前方。

③ 不断按车喇叭，让对方注意。

④ 与前车保持充分的安全距离。

■ 정답: 4

(56) 摩托车要超越前车时，最安全的情况是？

① 摩托车要超越前车时，最安全的情况是？

② 前车为了向左转弯，向左侧变换车道的时候。

③ 前车要超越其他车辆的时候。

④ 前车与其他车辆保持充分距离的时候。

■ 정답: 4

(57) 在以下有关摩托车制动距离的说明中，哪项内容正确？

① 装载货物时，制动距离变短。

② 空走距离指从开始刹车到车辆停止的距离。

③ 制动距离指空走距离加上制动距离之和。

④ 制动距离指从驾驶员踩刹车到刹车实际开始操作为止行驶的距离。

■ 정답: 3

(58) 摩托车驾驶员看到行人在横穿没有人行横道的道路时，应采取哪种行动？

① 保持安全距离，缓慢行驶。

② 保持安全距离，暂时停止。

③ 按车喇叭，缓慢行驶。

④ 减速，在行人后面缓慢行驶。

■ 정답: 2

(59) 无法使用地下通道或天桥过马路的肢体残疾人过马路时，对于摩托车驾驶员来说，最恰当的方法是？

① 缓慢通过。

② 应暂时停止。

③ 快速躲开，行驶通过。

④ 按车喇叭，边提醒过路人边通过。

■ 정답: 2

(60) 根据道路交通法规定，摩托车在单向1车道普通道路上的行驶速度是多少？

① 时速60公里以内

② 时速70公里以内

③ 时速80公里以内

④ 时速90公里以内

■ 정답: 1

(61) 摩托车的装载容量不能超出道路交通法规定的安全标准。以下哪项说明不符合该安全标志？

① 高度为从地面起3米高。

② 长度为在乘车装置的长度或装载装置的长度上加上30厘米的距离。

③ 宽度为装载货物的高度比后视镜高度低时，可确认其货物的范围。

④ 宽度为装载货物的高度比后视镜高度高时，可确认后方的范围。

■ 정답: 1

(62) 摩托车夜间在道路行驶时，应打开哪个车灯？

① 前照灯、位置灯

② 前照灯、车尾灯

③ 前照灯、牌照灯

④ 前兆灯、雾灯

■ 정답: 2

(63) 摩托车停止时，对空走距离造成影响的情况是？

① 下雨天驾驶的情况

② 下雪天驾驶的情况

③ 刹车装置不良的状态下驾驶的情况

④ 在驾驶员疲劳的状态下驾驶的情况

■ 정답: 4

(64) 摩托车在非保护左转弯交叉路口要向左转弯时，最危险的因素是？

① 在反向道路上暂停车的自卸货车

② 在反向道路上直行的摩托车

③ 在反向道路上直行的摩托车

④ 在反向道路上向左转弯的客车

■ 정답: 2

(65) 摩托车在交叉路口向右转弯时，最大的危险因素是？

① 反向道路的直行车辆

② 右侧道路的直行车辆

③ 反向道路的左转车辆

④ 反向道路的右转车辆

■ 정답: 3

(66) 以下是摩托车在道路拐角或弯曲道路上行驶时的注意事项，其中哪项说明不正确？

① 在到达前的直线道路上充分减速后，再缓慢通过。

② 急转向或急刹车将造成翻倒或滑倒。

③ 对面车辆越过中心线时，预测情况，加速通过。

④ 注意不要被卷入同方向朝右转的车辆内轮差。

■ 정답: 3

(67) 在以下有关摩托车行驶中变换车道的说明中，哪项内容正确？

① 即使在禁止变换车道的路段，摩托车也可变换车道。

② 由于摩托车只能使用最右侧的车道，所以无法从前车的左侧超车。

③ 在弯曲的道路上，可从前车的右侧超车。

④ 摩托车行驶中要变换车道时，同时确认用后视镜看不到的空间的安全。

■ 정답: 4

(68) 以下是驾驶摩托车前的检查事项，其中哪项说明不正确？

① 摩托车的结构和装置不符合安全标准时，不驾驶该摩托车。

② 摩托车只有长时间空转，出发时才会顺畅，并有助于节省燃料。

③ 在驾驶摩托车之前，检查轮胎的气压和磨损状态等事项。

④ 在驾驶摩托车之前，为了看到后方行驶的车辆，调节好后视镜。

■ 정답: 2

(69) 以下是摩托车行驶中的制动方法，其中最安全的驾驶方法是？

① 只操作前轮制动器的方法比较安全。

② 只操作后轮制动器的方法比较安全。

③ 同时操作前轮和后轮制动器的方法比较安全。

④ 先操作后轮制动器，再操作前轮制动器的方法比较安全。

■ 정답: 3

(70) 以下是摩托车驾驶员的遵守事项，其中哪项说明不正确？

① 不紧急出发或忽然加速。

② 不把车辆的发动机动力传达到车轮上，不增加旋转数。

③ 夜间为了确保视野清晰，不戴头盔。

④ 左右并排通行时，不导致交通危险。

■ 정답: 3

(71) 摩托车要变换车道时，最安全的驾驶方法是？

① 与后方车辆有一定的距离时，维持原来速度变换车道。

② 与后方车辆有一定的距离时，加速变换车道。

③ 后方车辆正在靠近时，紧急减速，变换车道。

④ 后方车辆正在靠近时，紧急变换车道。

■ 정답: 1

(72) 以下是摩托车车道相关的通行分类，其中哪项说明正确？

① 在单向3车道的普通道路上，在第2车道行驶。

② 在单向4车道的普通道路上，在第3车道行驶。

③ 车道的顺序从道路中心线一方的车道起为第1车道。

④ 应在道路中心的左侧部分通行。

■ 정답: 3

(73) 以下是摩托车驾驶员相关的注意事项，哪项说明不正确？

① 因在汽车驾驶员眼中很不显眼，应更加注意。

② 在维持车身平衡上应多加注意。

③ 因摩托车的车轮为两个，所以比轿车的制动力更好。

④ 为了驾驶员的安全，一定要戴上头盔。

■ 정답: 3

(74) 在以下有关摩托车超车方法的说明中，哪项内容正确？

① 摩托车可从前车的左侧超车。

② 在行驶方向聚集多辆车时，可在车辆中间超车。

③ 在要超车的方向行驶来其他车辆时，可进行超车。

④ 车辆堵塞时，可在道路边缘区域超车。

■ 정답: 1

(75) 以下是2人乘坐摩托车时的注意事项。其中哪项说明不正确？

① 2人乘坐时，很难维持平衡，发生交通事故的危险会更高。

② 与单独乘车驾驶时相比，减速行驶，不进行急刹车。

③ 后座位乘车人朝旁边坐下时，易于维持平衡。

④ 道路因雨雪变滑时，不实施2人乘车行驶。

■ 정답: 3

(76) 在以下有关摩托车特征的说明中，哪项说明不恰当？

① 摩托车无保护膜，很难维持平衡。

② 摩托车在夜间看不清楚。

③ 不会从汽车驾驶员的视野中消失。

④ 在弯曲的道路上急刹车时，有可能会滑动。

■ 정답: 3

(77) 对于被称为“移动的红灯”的儿童的行动特征中，哪项说明最不恰当？

① 儿童具有想起来就马上行动的倾向。

② 妈妈在马路对面呼唤时，不确认左右情况，经常马上跑过去。

③ 步行信号亮起时，在人行横道上经常只看前方，就马上跑过去。

④ 儿童具有行动非常缓慢、犹豫不决的倾向。

■ 정답: 4

(78) 摩托车驾驶员在交叉路口附近的最外侧车道上跟随在自行车后面。这时，最安全的驾驶方法是哪项？

① 在自行车到达交叉路口之前，超越自行车。

② 向自行车闪烁前照灯。

③ 减速，与自行车保持安全距离。

④ 从左侧超越自行车。

■ 정답: 3

(79) 摩托车在朝右的弯道上，跟随在右侧前方自行车的后面。这时，最安全的驾驶方法是？

① 行驶时，缩小转弯半径。

② 为了防止碰撞到自行车，加速超越自行车。

③ 按车喇叭，快速行驶。

④ 为了防止碰撞到自行车，保持安全距离，缓慢行驶。

■ 정답: 4

(80) 以下哪项不属于道路交通法规定的“车”？

① 自行车 ② 火车 ③ 摩托车 ④ 电动自行车

■ 정답: 2

(81) 撞到横穿无行人信号灯的人行横道的小学生，小学生出现轻伤时，以下哪项说明最正确？

① 属于交通事故处理特例法规定的处罚特例的例外情况，将受到刑事处罚。

② 若加入了综合保险，将不受到刑事处罚。

③ 由于受害者是儿童，所以只需与其家属联系即可。

④ 无需告诉受害者自己的基本信息。

■ 정답: 1

(82) 在以下有关更改摩托车结构的说明中，哪项内容最正确？

① 更改摩托车的结构时，应向警察局长申报。

② 在任何情况下都不可更改摩托车的结构。

③ 非法改造摩托车的结构时，将成为处罚对象。

④ 无需获得摩托车持有人的同意，就可直接更改结构。

■ 정답: 3

(83) 在驾驶中因与前车碰撞，出现了腰部受伤的伤员。这时，采取哪项措施最恰当？

① 马上从车中移出，护送到医院。

② 与受害者的家属联系后，等待家属的到来。

③ 立即拨打119等，请求专业救护人员的帮助。

④ 看上去受伤情况轻微，一直等待警车的到来。

■ 정답: 3

(84) 除了交通事故处理特例法规定的处罚特例以外的11个项目中，属于超速事故的是？

① 超过该道路限速5公里时

② 超过该道路限速10公里时

③ 超过该道路限速15公里时

④ 超过该道路限速20公里时

■ 정답: 4

(85) 在无信号灯的交叉路口发生了摩托车和轿车碰撞的事故。以下哪项说明最恰当？

① 在无信号灯的交叉路口发生了摩托车和轿车碰撞的事故。以下哪项说明最恰当？

② 因事故发生地是交叉路口，所以轿车是受害者。

③ 因事故发生地是交叉路口，所以轿车是加害人。

④ 因事故发生地是交叉路口，所以摩托车是受害者。

■ 정답: 1

(86) 驾驶员在无正当理由的情况下，发出对他人造成伤害的噪音时，哪种情况不属于处罚的对象？

① 紧急出发或紧急加速时发出噪音的情况。

② 不向车轮传达动力，而增加原动机旋转数的行为。

③ 反复或连续按车喇叭的行为。

④ 发现擅自横穿马路的儿童后，按车喇叭的行为。

■ 정답: 4

(87) 在以下有关道路上安全地段的说明中，哪项内容最正确？

① 为了让在道路上通行的自行车暂停车，用安全标志等标示出的道路路段。

② 为了让在道路上通行的摩托车暂停车，用安全标志等标示出的道路路段。

③ 为了过马路的行人或通行的车马的安全，用安全标志等标示的道路路段。

④ 为了让在道路上通行的汽车暂停车，用安全标志等标示的道路路段。

■ 정답: 3

(88) 摩托车轻微撞到了前面在交叉路口正在等待信号灯信号的车辆的保险杠。这时，谁是加害人？

① 前后车辆的驾驶员

② 前车的驾驶员

③ 后车的驾驶员

④ 谁都不是加害人。

■ 정답: 3

(89) 交通事故肇事者向警察公务员申报时，在以下要申报的内容中哪项最不恰当？

① 事故发生地

② 伤亡人数与受伤程度

③ 损毁的物品与损毁程度

④ 伤员的经济能力与学历

■ 정답: 4

(90) 对于妨碍交通事故肇事者的举报行为的人，以下哪项说明正确？

① 若为目击者，将不会受到处罚。

② 若为受害者，将不会受到处罚。

③ 不管是谁都将受到处罚。

④ 无相关处罚条款。

■ 정답: 3

(91) 违反交通法规或导致发生交通事故时，将被扣除罚分。在以下说明中，哪项是受到驾驶执照停止处分的情况？

① 导致发生交通事故，被扣40分罚分的情况。

② 违法交通法规，被扣30分罚分的情况。

③ 违反交通法规，被扣20分罚分的情况。

④ 因酒后驾车造成人身事故的情况。

■ 정답: 1

(92) 因交通事故出现颈部严重受伤的伤员，以下哪项是最恰当的紧急救护方法？

① 亲自对伤员实施救护措施。

② 为了确认伤员的状态，移动到路边。

③ 为了预防事后的事故，快速把车辆移动到第1车道上。

④ 不随便移动伤员，与紧急救护中心联系。

■ 정답: 4

(93) 根据道路交通法规定，在哪个场所一定要暂时停止？

① 根据道路交通法规定，在哪个场所一定要暂时停止？

② 绿灯亮起的交叉路口

③ 交通繁杂的桥上或隧道内

④ 道路的弯曲路段或坡道的顶部路段

■ 정답: 1

(94) 以下哪项属于道路交通法规定的“驾驶”？

① 在农用道路上，在血液酒精浓度为0.05%的状态中移动拖拉机的情况。

② 无驾照的人在公寓地下停车场停车的情况。

③ 吸毒后，在很难正常驾驶的状态下，把轿车停在旅馆停车场的情况。

④ 在市内道路上，在油门关闭的状态下，双手抓住125毫升摩托车的把手推动前行的情况。

■ 정답: 3

(95) 在突然看不到前方70米的起雾地区行驶时，最安全的驾驶方法是？

① 打开前照灯，快速通过起雾地区。

② 打开前照灯和应急灯，缓慢行驶。

③ 只打开应急灯，加速行驶。

④ 跟随前方车辆行驶。

■ 정답: 2

(96) 在以下有关环保驾驶、经济驾驶的说明中，哪项内容最正确？

① 最好习惯于充分掌握信息的驾驶。

② 使用假燃料时，可节省燃料。

③ 最好装满行李。

④ 仅在远程行驶或节日时检查轮胎。

■ 정답: 1

(97) 在以下环保驾驶、经济驾驶的方法中，哪项说明最正确？

① 遵守经济速度。

② 紧急加速，紧急转弯。

③ 仅在更换消耗品时检查摩托车。

④ 在上坡和下坡路上实施惰力行驶和惯性行驶。

■ 정답: 1

(98) 在以下有关环保驾驶、经济驾驶的说明中，哪项内容最正确？

① 早晨出发前，每次空转3分钟。

② 到达目的地之后，空转5分钟。

③ 暂停车时，排挡放在空挡(N)位置。

④ 紧急出发，缓慢停止。

■ 정답: 3

(99) 可有效提高摩托车燃料节省效果的最恰当的方法是？

① 尽量不要紧急出发或紧急停止。

② 轮胎的气压始终维持不足状态。

③ 在到达目的地之前，加速快速行驶。

④ 在到达目的地之前，加速快速行驶。

■ 정답: 1

(100) 在以下有关道路上中心线的说明中，哪项说明不恰当？

① 中心线是为了明确划分车马的通行方法。

② 可标示为黄色实线或黄色虚线等的安全标志。

③ 可设置中央隔离带或栅栏等。

④ 不可出现在可变车道的道路上。

■ 정답: 4

(101) 交叉路口的信号灯为黄灯时，最正确的驾驶方法是？

① 缓慢行驶，向左转弯。

② 缓慢行驶，掉头行驶。

③ 加速后，快速通过停止线。

④ 在停止线前停止。

■ 정답: 4

(102) 对于根据交通信号采取的驾驶行动，以下哪项说明最正确？

① 驾驶员按照交通信号器的信号行驶。

② 驾驶员按照反方向的交通信号行驶。

③ 摩托车无需遵守可变车道的可变交通信号。

④ 跟随前方车辆行驶是安全驾驶的方法。

■ 정답: 1

(103) 摩托车在道路上可在以下哪个路段掉头？

① 中心线呈黄色实线的道路

② 中心线呈白色实线的道路

③ 中心线呈白色虚线的道路

④ 中心线呈蓝色实线的道路

■ 정답: 3

(104) 有关安全标志中的路面标志的说明中，哪项内容最正确？

① 白色虚线是可变换车道的车道线。

② 白色实线是在安全时，可注意安全变换车道的车道线。

③ 黄色虚线(中心线)表示虽不可超车，但可变换车道。

④ 黄色实线(中心线)是车道变换限制线。

■ 정답: 1

(105) 摩托车驾驶员在应急车辆靠近时，应( )暂时停止。以下哪项符合( )中的内容？

① 缓慢行驶

② 在道路的右侧或道路边缘

③ 打开应急灯

④ 在安全地区

■ 정답: 2

(106) 摩托车在以下哪种情况下可进入铁路平交道？

① 平交道的断路器放下来的情况

② 平交道的断路器要放下来的情况

③ 平交道的警报器响起的情况

④ 按照交通信号等显示信号行动的情况

■ 정답: 4

(107) 在以下有关自行车通行方法的说明中，哪项不正确？

① 自行车也属于车类。

② 在人行道骑自行车时，也属于征收违章罚款的对象。

③ 不得不经过人行横道时，应推着自行车经过。

④ 自行车在交叉路口闯红灯也无妨。

■ 정답: 4

(108) 有关交通信号的说明中最正确的是？

① 黄灯闪烁 – 车马注意其他交通或安全标志，暂时停止后，可行驶。

② 红灯亮起 – 行人注意四周，可穿过人行横道。

③ 绿色箭头亮起 – 车马可朝箭头方向行驶。

④ 黄灯亮起 – 车马已进入交叉路口时，应在交叉路口内停止。

■ 정답: 3

(109) 摩托车驾驶员在交叉路口，红灯时超过了停止线。这时，可管制的法规是？

① 转弯违章 ② 车道违章 ③ 交叉路口通行方法违章 ④ 闯红灯

■ 정답: 4

(110) 用语定义相关的概念中，哪项说明正确？

① 幼儿指未满6岁的人。

② 儿童指7岁以上~未满12岁的人。

③ 青少年指12岁以上~未满20岁的人。

④ 老人或高龄人指66岁以上的人。

■ 정답: 1

(111) 哪项是老人保护区域的指定人？

① 老人大学校长 ② 大韩老人协会会长

③ 广域市以外的郡的郡守 ④ 警察厅长

■ 정답: 3

(112) 在缓慢行驶时，以下哪项是最正确的手信号方法？

① 摩托车驾驶员无法做出手信号。

② 胳膊伸出车身以外，呈45度角向下伸展。

③ 胳膊伸出车身以外，呈45度角向下伸展，上下晃动。

④ 右手臂或左手臂水平伸出车身左侧或右侧，前后晃动手。

■ 정답: 3

(113) 以下是有关儿童校车条件、运营和运行等的说明，哪项内容不正确？

① 儿童校车指在以儿童为教育对象的设施中，用于接送儿童的汽车。

② 运营儿童校车的人只在搭载儿童时，在儿童校车内放置警察局长签发的申报证书。

③ 对于标示"儿童或幼儿车内乘坐"标志的在道路上通行的儿童校车，所有车辆的驾驶员即使在安全的情况下，也不可超车。

④ 运营儿童校车的人在儿童校车上搭载儿童或幼儿时，也应一同搭载监护人。

■ 정답: 2

(114) 在儿童保护区域违反交通法规时，不属于加重处罚罚分或违章罚款的是？

① 超车违章 ② 闯红灯、指示违章 ③ 限速违章 ④ 妨碍行人通行

■ 정답: 1

(115) 以下哪项不是可在儿童保护区域内设置的安全设施？

① 防护栏 ② 模型人行横道

③ 减速带 ④ 儿童保护区域道路标志

■ 정답: 2

(116) 以下哪一人不是儿童保护区域的指定人？

① 特别市长 ② 广域市长 ③ 广域市以外的郡的郡守 ④ 警察厅长

■ 정답: 4

(117) 摩托车正在运送有生命危险的患者时，为了被认证为应急车辆，应采取哪项措施？

① 应获得管辖警察局长的许可。

② 行驶时，打开前照灯或应急灯。

③ 因是在运送有生命危险的患者，所有无需采取特别的措施。

④ 一定要在其他汽车的护送下行驶。

■ 정답: 2

(118) 驾驶员在道路上行驶时，紧急车辆正在靠近。这时，驾驶员的哪项措施最正确？

① 超出法定速度，快速行驶，躲避应急车辆。

② 躲避到道路的右侧边缘，以让路为原则。

③ 不采取任何特别措施，继续在道路上行驶。

④ 躲避到道路的左侧边缘，以让路为原则。

■ 정답: 2

(119) 在摩托车的超车方法中，哪项说明正确？

① 白天在隧道中可超车。

② 超车时，无需区分前车的左侧或右侧。

③ 交叉路口是禁止超车的地段，因此不可超车。

④ 从前车的右侧安全超车。

■ 정답: 3

(120) 摩托车按如下说明进行了行驶。根据道路交通法规定，哪种情况不属于限速违章？

① 在路面冰冻上的单向1车道的普通道路上，以时速60公里行驶。

② 下雪天，在堆积有未满20毫米积雪的单向2车道的普通道路上，以时速50公里行驶。

③ 下雨天，在路面潮湿的单向1车道的普通道路上，以时速60公里行驶。

④ 起雾天，在能见度为100米以内的单向1车道的普通道路上，以时速50公里行驶。

■ 정답: 2

(121) 在夜间，摩托车在道路上暂停车或停车时，应打开哪个车灯？

① 前照灯 ② 位置灯 ③ 车尾灯 ④ 牌照灯

■ 정답: 3

(122) 在倾斜度较大的单向2车道上坡上行驶时，最安全的驾驶方法是？

① 前方货车挡住视野时，快速变换车道。

② 把排挡放在高挡，在上坡上行驶。

③ 若为低速车辆，在第2车道行驶。

④ 若为高速车辆，再次加速行驶。

■ 정답: 3

(123) 以下是有关共同危险行为的说明，哪项最正确？

① 若为摩托车，一定要搭载同乘者。

② 同乘者在任何情况下都不会受到惩罚。

③ 只有发生交通事故，才能进行处罚。

④ 同乘者不得主导共同危险行为。

■ 정답: 4

(124) 对于摩托车速度相关的安全距离的说明，最恰当的是？

① 始终保持5米左右的安全距离。

② 始终保持10米左右的安全距离。

③ 即使前车紧急停止，由于可躲避到旁边车道，所以无需保持安全距离。

④ 保持可躲避与前车发生冲撞的充分距离较为合适。

■ 정답: 4

(125) 在堵塞的交叉路口中要向左转弯时，最正确的方法是？

① 尽量跟随前车进入。

② 在绿灯信号时，进入也无妨。

③ 即使是红灯信号，只要有空间就进入。

④ 即使是绿灯信号，若无空间，也不进入。

■ 정답: 4

(126) 要进入交叉路口时，警察公务员用手信号指示停止。这时，哪种驾驶方法最安全？

① 在停止线前暂时停止。

② 急刹车停止。

③ 打开应急灯。

④ 慢慢进入交叉路口。

■ 정답: 1

(127) 在以下有关摩托车驾驶员遵守速度的说明中，哪项最正确？

① 在普通道路上也可不遵守法定速度。

② 与法定行驶速度相比，应优先遵守安全标志指定的限制速度。

③ 法定行驶速度和安全标志指定速度不同时，遵守任一速度都无妨。

④ 与安全标志的指定速度相比，法定行驶速度更优先。

■ 정답: 2

(128) 在以下有关道路边缘区域的说明中，哪项内容最正确？

① 为了确保行人的安全，用安全标志标示分界的地段。

② 在划分人行道和车道的道路上，为自行车设置的地段。

③ 为了让行人横穿道路，用安全标志标示的地段。

④ 摩托车或电动自行车行驶的地段。

■ 정답: 1

(129) 在道路上驾驶时，最安全的驾驶行为是？

① 应急车辆从后方开来时，加速行驶。

② 在儿童保护区域内，事故危险性较高，因此快速通过。

③ 行人擅自横穿马路时，暂时停止，保护行人。

④ 要超越前方车辆时，在前车的右侧通行。

■ 정답: 3

(130) 摩托车驾驶员在亮起红灯时，在人行横道和交叉路口前应( )。以下哪项符合( )中的内容？

① 减速 ② 缓慢行驶 ③ 停止 ④ 行驶

■ 정답: 3

(131) 以时速50公里在市内道路上行驶时，发现了正在擅自过马路的行人。这时最恰当的措施是？

① 因行人正在过马路，所以先急刹车，暂时停下。

② 预测行人的行动，在其之间行驶。

③ 缓慢行驶，打开应急灯告诉后方车辆，然后安全停下。

④ 按车喇叭，提醒行人，略微加速通过。

■ 정답: 3

(132) 在划分人行道和车道的道路上，行人的通行方法中哪项说明正确？

① 多人一同通行时，可在车道上通行。

② 人行道因施工禁止通行时，可在车道上通行。

③ 做跑步等类似运动时，可在车道上通行。

④ 通行时，无需区分人行道和车道。

■ 정답: 2

(133) 老人正在过马路时，最正确的驾驶方法是？

① 按行驶的速度经过。

② 保持安全距离，暂时停止。

③ 使用反向车道，安全行驶。

④ 按车喇叭，急刹车。

■ 정답: 2

(134) 在有关道路交通法规定的行人保护的说明中，哪项最正确？

① 拖着自行车走的人不属于行人。

② 摩托车始终可优先于行人通行。

③ 地方警察厅长为了保护行人的通行，可以在道路上设置行人专用道路。

④ 在行人专用道路上无法推着婴儿车走。

■ 정답: 3

(135) 摩托车驾驶员在桥上行驶时，最安全的驾驶方法是？

① 因强风车身可能会晃动，应减速驾驶。

② 因是交通事故危险地区，所以快速行驶。

③ 为了确保视野清晰，不戴头盔。

④ 因在桥上行驶很危险，所以使用人行道。

■ 정답: 3

(136) 所有车辆的驾驶员要通过铁路平交道时，在平交道前应( )。以下选项中符合( )的内容是？

① 缓慢行驶 ② 暂停车后再停车 ③ 暂时停止 ④ 超车

■ 정답: 3

(137) 摩托车驾驶员要进行非保护左转弯时，正确的驾驶方法是？

① 驾驶方向的信号灯为绿色时，无法向左转弯。

② 只有行驶方向的信号灯为红色时，才可向左转弯。

③ 摩托车不顾行驶方向的信号灯信号，快速向左转弯。

④ 注意反向车道上直行的车辆。

■ 정답: 4

(138) 在以下有关驾驶员的疲劳对驾驶造成的影响中，哪项说明正确？

① 对于周围的刺激，反应动作更快。

② 视力降低，视野变广。

③ 知觉和驾驶操作能力降低。

④ 表现出仔细又有计划的驾驶行为。

■ 정답: 3

(139) 在以下有关饮酒对驾驶能力造成的影响中，哪项说明最正确？

① 让反应更加灵敏。

② 增加认知能力。

③ 降低集中力。

④ 提高驾驶能力。

■ 정답: 3

(140) 在道路上的安全驾驶方法中，哪项说明最正确？

① 为了让儿童知道车辆经过，边按车喇叭边经过。

② 铁路平交道断路器要放下时，快速通过。

③ 向右转弯时，先缓慢行驶到道路的右侧边缘，然后再向右转弯。

④ 在夜间，为了对面车辆的驾驶员，打开远光灯。

■ 정답: 3

(141) 在单向1车道道路的前方，市内公交车在暂停车。这时，最安全的驾驶方法是？

① 按车喇叭，提醒对方，继续行驶。

② 加速后，快速行驶到道路中间。

③ 因超越市内公交车很危险，所以等待后再行驶。

④ 为了躲避行人等的危险，在反向车道上行驶。

■ 정답: 3

(142) 在以下有关照顾行人的驾驶内容中，哪项说明最正确？

① 始终照顾行人，采取防御性驾驶。

② 无行人时，在人行横道上不减速，继续行驶。

③ 无需保护擅自横穿马路的行人。

④ 在胡同道路，摩托车比行人优先。

■ 정답: 1

(143) 在道路上的安全驾驶方法中，最正确的说明是？

① 在瓶颈路段，紧跟在前车后方驾驶。

② 与行人一同安全行驶在人行横道上。

③ 在儿童保护区域遵守限速规定。

④ 在行人信号灯信号改变的瞬间，马上快速通过。

■ 정답: 3

(144) 轻微伤员正在流血。最正确的急救方法是？

① 轻微出血时，用干净的纱布或碎布按住。

② 使用止血带时，在离心脏较远处捆绑止血。

③ 出血部位应在心脏以下的地方。

④ 因是轻微受伤，所以继续驾驶。

■ 정답: 1

(145) 在以下有关谦让驾驶的说明中，哪项最正确？

① 低速行驶时，躲到道路左侧边缘，谦让车道。

② 应急车辆从后方行驶过来时，紧急停止。

③ 在交叉路口应不顾优先顺序，向其他车辆让路。

④ 设有让路标志时，向在其他道路上行驶的车辆让路。

■ 정답: 4

(146) 在道路上变换车道时，哪种驾驶方法最安全？

① 在车道变换区间白色实线上快速变换车道。

② 打开应急灯，变换车道。

③ 打开方向灯，告诉对方后，再安全变换车道。

④ 其他车辆变换车道时一同变换。

■ 정답: 3

(147) 看到行驶方向信号灯信号改变时，需要决定是停止在停止线上还是继续行驶的区间被称为什么？

① 两难区 ② 禁止停车区 ③ 速度区 ④ 停止线区

■ 정답: 1

(148) 试图超越黄色中心虚线超车时，其他车辆从反向车道快速开来。这时，哪种驾驶方法最安全？

① 停止超车，回到刚才行驶的车道上。

② 打开前照灯，按车喇叭，引导大型车让路，继续超车。

③ 尽量加速，快速超越到前车的前方。

④ 原地停止或躲到路边。

■ 정답: 1

(149) 与白天相比，夜间驾驶时危险性最高的是？

① 安全驾驶 ② 视野的限制和识别性的降低

③ 粗暴驾驶 ④ 超速驾驶

■ 정답: 2

(150) 夜间行驶时，后方车辆的前照灯灯光反射在后视镜上，很闪眼时，最恰当的解决方法是？

① 左右移动身体，避开灯光。

② 紧急停止，告诉后方车辆的驾驶员。

③ 即使很闪眼，也继续驾驶。

④ 略微转动后视镜，不让灯光闪眼。

■ 정답: 4

(151) 在交通事故伤员的急救方法中，最正确的行动是哪项？

① 伤员神志不清时，让其扒下，去除异物。

② 伤员神志清醒时，安慰伤员，让其稳定心绪。

③ 呼吸道中有异物时，首先实施心脏按摩。

④ 出血严重时，用手施加强大压力。

■ 정답: 2

(152) 在以下有关摩托车安全标准的说明中，哪项最正确？

① 在除去侧斗的空车状态下，长度不得超过2.5米。

② 在除去侧斗的空车状态下，宽度不得超过1.5米，高度不得超过2.5米。

③ 其他类摩托车的车辆总重量不得超过500公斤。

④ 特殊类摩托车的车辆总重量不得超过700公斤。

■ 정답: 1

(153) 在以下有关检查摩托车轮胎的说明中，哪项最正确？

① 始终用肉眼检查气压。

② 轮胎的磨损状态与安全驾驶无关。

③ 轮胎的气压较少时，制动效果会更优越。

④ 定期检查轮胎，有助于安全驾驶。

■ 정답: 4

(154) 驾驶摩托车时，发动机自检灯亮起的话，哪种行动最恰当？

① 立即向路过的人申报故障。

② 立即与检修处联系，接受检查。

③ 发动机自检灯与故障无关，继续行驶。

④ 因是制动设备出现问题，所以低速行驶。

■ 정답: 2

(155) 申请使用摩托车时，一定要加入的保险是？

① 综合保险 ② 意外事故保险 ③ 责任保险 ④ 驾驶员保险

■ 정답: 3

(156) 以下哪项属于环保驾驶？

① 无需适当维持轮胎的压力。

② 习惯于恒速行驶，不经常踩刹车。

③ 加满油，以防燃料不足。

④ 为了保护发动机，习惯于空转。

■ 정답: 2

(157) 在节省燃料的驾驶方法中，哪项最正确？

① 始终超过最高速度，超速行驶。

② 在下坡路上关闭油门行驶。

③ 降低轮胎气压。

④ 不进行紧急出发或紧急刹车。

■ 정답: 4

(158) 取得2类小型驾照的人(65岁以上人士除外)的更新时间是？

① 3年 ② 5年 ③ 7年 ④ 10年

■ 정답: 4

(159) 丢失驾驶执照或或因破旧无法使用时，补发驾驶执照的人是？

① 郡守 ② 市长 ③ 道知事 ④ 地方警察厅长

■ 정답: 4

(160) 在驾驶员应遵守的事项中，哪项说明正确？

① 为了不让其他车辆开到自己车辆的前面，缩短与前车的距离。

② 在没有信号灯的人行横道上，因没有过马路的人而快速通过。

③ 夜间驾驶的过程中犯困时，在道路上休息后再驾驶。

④ 在儿童保护区域内，遵守限速，安全驾驶。

■ 정답: 4

(161) 在以下有关驾驶执照取得资格限制的说明中不正确的是？

① 未满19周岁的人无法应试2类小型驾照考试。

② 在可造成交通性危险和障碍的精神患者中，总统令指定的人。

③ 在可造成交通性危险和障碍的癫痫病患者中，总统令指定的人。

④ 在可造成交通性危险和障碍的毒品、大麻、依赖性药品的中毒者中，总统令指定的人。

■ 정답: 1

(162) 2类小型驾照持有人可驾驶哪种车辆？

① 3吨以下的铲车

② 轿车

③ 电动自行车

④ 3轮轿车

■ 정답: 3

(163) 持有2类小型驾照不可驾驶的车辆是？

① 排气量为100毫升的摩托车

② 排气量为125毫升的摩托车

③ 排气量为250毫升的摩托车

④ 排气量为800毫升的微型轿车

■ 정답: 4

(164) 持有电动自行车驾照的人要取得2类小型驾照时，哪项不是免考的考试？

① 适应性 ② 技能 ③ 技能 ④ 检查

■ 정답: 2

(165) 根据道路交通法规定，可取得2类小型驾照的年龄是？

① 16岁以上 ② 17岁以上 ③ 18岁以上 ④ 19岁以上

■ 정답: 3

(166) 以下是针对被无人限速装置判定为违反限制车速而受处罚的情况。正确的是？

① 与违章车种和速度无关，处以相同的罚金或罚款。

② 在罚款的同时另受罚分处罚。

③ 在实施违章行为的驾驶者被通报的情况下，受罚款处分。

④ 在规定期限内未缴纳罚款的情况下，最高收取77%的滞纳金。

■ 정답: 4

(167) 符合取消驾照事由的是？

① 自定期适应性检查期间结束后次日起，未接受适应性检查超过6个月的情形

② 驾驶员因向管制公务员（警察公务员，市、郡、区公务员）实施暴力而被刑事指控羁押的情形

③ 机动车注册后未安装机动车注册号牌行驶的情形

④ 第二类普通驾照未更新超过2年的情形

■ 정답: 2

(168) 发生交通事故的以下情形中，应最先采取的应急处理方法是？

① 在确认伤员状态之前，首先将其转移至安全位置。

② 对伤员采取急救措施时，最先实施人工呼吸。

③ 在对伤员采取急救措施之前，首先确认车辆是否损坏。

④ 首先确认是否有意识，丧失意识时首先确保呼吸顺畅。

■ 정답: 4

(169) 发生交通事故时，应即刻转移至安全处的患者是？

① 大腿骨折的受伤患者

② 撞上电线杆具有触电危险的患者

③ 横穿马路中被车辆撞到而失去意识的患者

④ 身体疼痛并表示想待在原地的患者

■ 정답: 2

(170) 下列最符合交通事故发生时应即刻向救助队报告的事项是？

① 事故车辆内的全部物品及损坏程度

② 事故发生地点的车流量及周边简图

③ 伤亡者数量及受伤程度

④ 伤亡者的职业及家庭关系

■ 정답: 3

(171) 发生交通事故时最恰当的处理方法是？

① 在发生轻微事故的情况下，不理会伤员直接开走也可以。

② 在复杂的交叉路口处将车停在原地争论是非。

③ 立即停车，发现伤亡时提供救护措施。

④ 当车无法移动时，将车停放在路上而不做任何处理。

■ 정답: 3

(172) 夜间驾驶时最安全的驾驶方法是？

① 即使太阳落山、天色逐渐变暗，如果驾驶员能够确保视野清晰，也可以不开启前照灯。

② 夜间与白天相比视力下降视野变窄，因此减速驾驶。

③ 尾随至前照灯灯光能够照射到前车后部的距离驾驶。

④ 将视线集中在尽可能近处，以便于发现障碍物。

■ 정답: 2

(173) 行驶下坡路的过程中刹车无法制动时，最恰当的处理方法是？

① 即刻关闭发动机熄火。

② 改为低挡变速后从车上跳下。

③ 左右操作方向盘以减慢车速。

④ 改为低挡变速以减慢车速后，使车体撞向护栏或墙壁。

■ 정답: 4

(174) 在道路急转弯处行驶时最安全的驾驶方法是？

① 在道路急转弯处快速转动方向盘并踩刹车减慢车速通过。

② 在道路急转弯处之前的直行道路上充分减慢车速。

③ 由于道路急转弯处是危险区间，因此紧急加速迅速通过。

④ 在道路急转弯处未设置禁止超车标志的情况下迅速超车。

■ 정답: 2

(175)

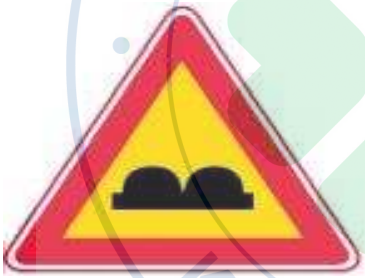

以下安全标志代表的含义是？

① 单向2车道的隧道

② 连续减速带

③ 路面不平

④ 弯曲的漫水桥

■ 정답: 3

(176)

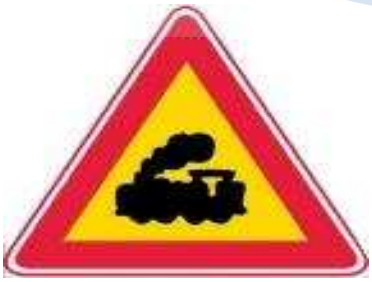

在设有以下安全标志的道路上安全的驾驶方法是？

① 交通信号灯行驶信号亮起时，缓慢驶入通过。

② 在栏杆正在放下的过程中快速驶入通过。

③ 在栏杆处于抬起状态时快速通过。

④ 在栏杆正在抬起的过程中，频繁换挡通过。

■ 정답: 1

(177)

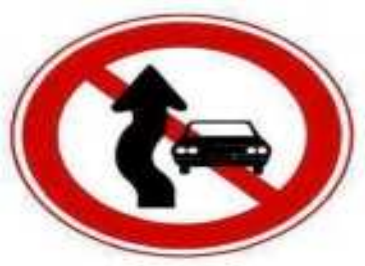

以下禁令标志所代表的含义是？

① 注意弯道

② 禁止机动车进入

③ 禁止超车

④ 设置减速带区域

■ 정답: 3

(178)

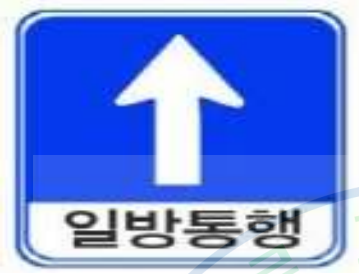

以下安全标志所代表的含义是？

① 左侧道路为单向通行道路。

② 右侧道路为单向通行道路。

③ 全部道路为单向通行道路。

④ 直行道路为单向通行道路。

■ 정답: 4

(179)

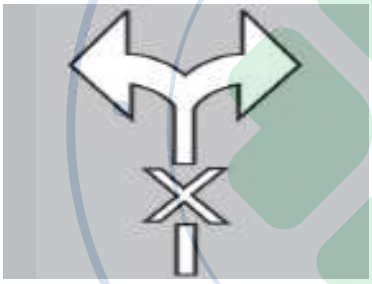

以下路面标志所代表的含义是？

① 驾驶员禁止左右转弯。

② 驾驶员应观察左右路况驾驶。

③ 驾驶员只可左右转弯。

④ 驾驶员只可右转弯。

■ 정답: 1

(180)

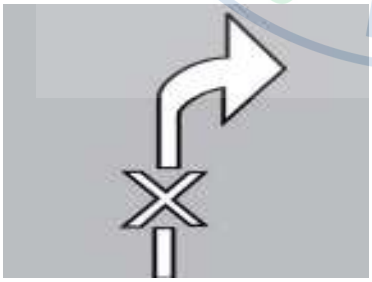

以下路面标志所代表的含义是？

① 禁止右转弯标志，不可调头。

② 禁止右转弯标志，不可右转弯。

③ 禁止右侧通行标志，不可直行。

④ 禁止左右转弯标志，不可左右转弯。

■ 정답: 2

(181)

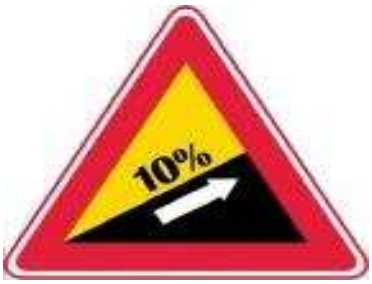

设置以下安全标志的道路上，正确的驾驶方法是？

① 积雪路面的情况下使用高挡位变速器。

② 积雪路面的情况下不在中途紧急停车。

③ 使用比平时高挡位的变速器。

④ 紧随装载较多货物的车辆。

■ 정답: 2

(182)

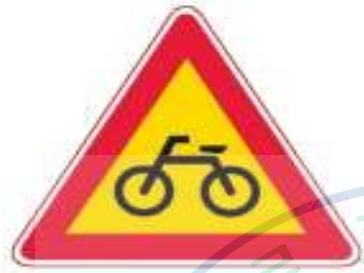

以下安全标志代表的含义是？

① 自行车通行较多处

② 自行车横道

③ 自行车停车场

④ 自行车专用道路

■ 정답: 1

(183)

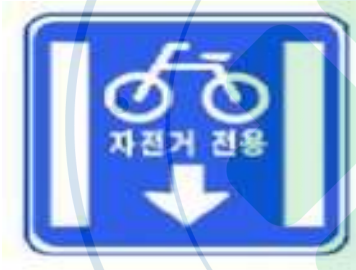

以下安全标志所代表的含义是？

① 自行车专用道路。

② 机动车专用道路。

③ 自行车优先通行道路。

④ 自行车禁止通行道路。

■ 정답: 1

(184) 以下各项中《道路交通法》中规定禁止停放车辆的地点是？

① 根据《停车场法》跨越机动车道和人行道设置的地面停车场

② 人行道与机动车道分开的道路上的停放车辆区域

③ 交叉路口路边或道路路旁

④ 住宅前未划分车道道路上的居住者优先停放车辆区域

■ 정답: 3

(185) 在交叉路口右转弯的过程中，当消防车闪灯鸣笛驶来的情况下，最安全的驾驶方法是？

① 通过交叉路口后，在道路右侧边缘暂时停车。

② 马上在当前位置停车。

③ 减速慢行并以手势信号引导其超车。

④ 快速通过交叉路口后继续行驶。

■ 정답: 1

(186) 交叉路口处，前方有自行车正在等待信号。信号变更情况下安全的驾驶方法是？

① 比自行车先行出发。

② 给自行车以足够的时间和空间。

③ 沿右侧行驶的同时给自行车以空间。

④ 在鸣笛以引起注意的同时先行驶出。

■ 정답: 2

(187) 环形交叉路口通行方法中正确的是？

① 进入交叉路口时快速进入。

② 在交叉路口处必须开启应急灯进入。

③ 进入交叉路口的机动车应当避让转弯中的机动车。

④ 交叉路口处应以中央环岛为中心顺时针方向转弯。

■ 정답: 3

(188) 以下场合中可以超车的是？

① 交叉路口

② 黄色实线国道

③ 隧道内

④ 黄色虚线地方道路

■ 정답: 4

(189) 下列说明中正确的是？

① 隧道内、桥上、道路转弯处是危险路段，因此限制变更车道的情形较多。

② 限制变更车道的路段，以白色虚线车线标示。

③ 因道路破损或道路施工等设置障碍物而阻止通行时，也不可以在禁止变更车道路段变更车道。

④ 虽然是禁止变更车道路段，但只要是安全地变更车道，就不违反法规。

■ 정답: 1

(190) 以下对安全距离的说明中最恰当的是？

① 在前车突然停车的情况下，能够避免与该车发生碰撞的距离

② 当自行车在车辆后方跟随时，自行车能够避免追尾的距离

③ 发现危险并启动刹车，至车辆停止时的距离

④ 当相邻车道上的车辆并线进入时，能够避免碰撞的距离

■ 정답: 1

(191) 以下场合中应暂时停车的是？

① 隧道内及桥梁上

② 未设置交通信号灯的交通繁忙交叉路口

③ 险峻的海岸公路的下坡路

④ 道路转弯处附近

■ 정답: 2

(192) 下列驾驶员中实施最安全的驾驶的是？

① 在行人横穿未设置人行横道的道路的情况下，留意并从行人身旁驶过。

② 在陡峭的海边上坡路上提高车速行驶。

③ 在未实施交通管制且不能确认左右两侧路况的交叉路口处暂时停车。

④ 在发现儿童可能面临交通事故危险的情况下，鸣笛向儿童示意危险。

■ 정답: 3

(193) 为确保紧急服务车辆优先通行，普通车辆驾驶员必须遵守的事项中正确的是？

① 在交叉路口附近有紧急服务车辆接近时，应在交叉路口的右侧路边暂时停车。

② 在一般通行的道路上，在不得已的情况下可以躲避至左侧路边。

③ 应以接近紧急服务车辆或更快的车速躲避至道路左侧。

④ 听到警笛声直接停在原地等待，直至紧急服务车辆经过。

■ 정답: 2

(194) 为确保行人安全、树立步行文化，行人的通行方法中正确的是？

① 以左侧通行为原则

② 以右侧通行为原则

③ 在中间部分通行

④ 哪一侧都可以。

■ 정답: 2

(195) 对驾驶员的驾驶状态产生影响的因素中相关性最高的是？

① 取得驾照的方法

② 驾驶员的学历

③ 驾照的种类

④ 驾驶员的身体状况

■ 정답: 4

(196) 驾驶员的驾驶行为操作过程，连接正确的是？

KOROAD 도로교통공단

① 确认(Identify) → 决定(Decision) → 预测(Predict) → 操作(Execute)

② 确认(Identify) → 预测(Predict) → 决定(Decision) → 操作(Execute)

③ 预测(Predict) → 确认(Identify) → 决定(Decision) → 操作(Execute)

④ 确认(Identify) → 预测(Predict) → 操作(Execute) → 决定(Decision)

■ 정답: 2

(197) 目击交通事故时，驾驶员最应该采取的行动是？

① 不管伤者的伤势如何，转移伤者。

② 与我无关，迅速离开现场。

③ 如有车辆逃逸，跟随追踪并进行检举。

④ 向警察局或急救单位申报时，说明伤员的负伤情况。

■ 정답: 4

(198) 以下是变换车道时有关交通信号的说明，其中最正确的是哪项？

① 变换车道时，即使不打开转向信号，只要没有妨碍其他交通，就无法被看做是违反交通法规。

② 应在变换车道后的较长时间一直维持转向信号，向其他交通告知意向。

③ 只需在变换车道时打开转向信号即可，在变换车道的过程中应终止信号。

④ 一直打开转向信号，直到车道更换结束为止，变换车道后，应马上终止信号。

■ 정답: 4

(199) 关于在交叉路口向左向右转弯的方法，最正确的说明是？

① 决定右转弯时，车辆应随着信号的指示停车，并且边注意通行的行人及自行车，边迅速通行。

② 决定左转弯的时候，车辆应经常在交叉路口中心的外围通行。

③ 决定右转弯的时候，车辆应提前沿着右侧道路边缘地带行驶。

④ 在没有信号灯的交叉路口处决定左转弯时，如果行人正在过马路的话，就应在其前面快速通过。

■ 정답: 3

(200) 在隧道内通行时，若目击机动车事故引起的火灾，则最应采取的行动是？

① 虽然车辆可以通行，但是停车更为安全。

② 在车辆无法通行的情况下，停车后在车内等待灭火。

③ 车辆无法通行时，把车停好后拔出钥匙后进行躲避。

④ 当浓烟较多时，尽量降低身子，跟着指示灯向发出浓烟的相反方向移动。

■ 정답: 4

(201) 对于停止距离的说明中，正确的是？

① 从驾驶员踩刹车踏板后，到车子最终停稳的距离。

② 前方车辆急停车时，能够避免与前方车辆追尾的距离。

③ 从看到前方车辆急刹车时，开始踩刹车踏板，到车子实际停稳的距离。

④ 驾驶员感到危险后开始踩刹车踏板，到制动系统实际开始发挥作用时的距离。

■ 정답: 3

(202)

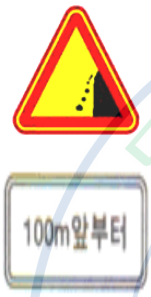

下列安全标志牌的含义正确的是？

① 前方100米起是危险的悬崖，因此注意行驶。

② 前方100米起是施工区，因此注意行驶。

③ 前方100米起是江边公路，因此注意行驶。

④ 前方100米起会有落石危险，因此注意行驶。

■ 정답: 4

(203) 要通过没有信号灯的人行横道时，最安全的行驶方法是？

① 就算没有人过马路，也要仔细点观察前方慢行。

② 因没有人过马路，所以保持原速行驶。

③ 没有人过马路时，应快速通行。

④ 因可能有人过马路，所以鸣笛后保持原速行驶。

■ 정답: 1

(204) 从单向2车道向1车道变道的儿童校车，做出有儿童乘坐的标示时，最安全的行驶方法是？

① 即使2车道空着也不超车。

② 向2车道超车行驶。

③ 鸣笛告知前方要求让开行驶道路。

④ 观察对面车道状况后越过中央线超车。

■ 정답: 1

(205) 通过铁路路口的方法中正确的是？

① 必须在铁路路口前暂停确定安全后通行。

② 若没有火车通过可以快速通行。

③ 在铁路断路器阻快放下来时应快速通行。

④ 就算按照信号灯等标识信号的指示，也必须先停下来。

■ 정답: 1

(206) 因累计扣分超过限度而被取消驾照，这一基准是？

① 1年100分以上

② 2年191分以上

③ 3年271分以上

④ 5年301分以上

■ 정답: 3

(207) 下列关于儿童保护区域的说明当中，正确的是？

① 可以设置在在幼儿园或是初中的前面。

② 市长等可以限制或是禁止车辆通行。

③ 在儿童保护区域内的儿童是指未满12岁的儿童。

④ 车辆的行驶速度不能限制在每小时30公里以内。

■ 정답: 2

(208) 驾驶员准备从路边的建筑物等驶入道路时，最安全的驾驶方法是？

① 如果前方视野内看不到车辆的话，尽量迅速进入。

② 先打开左转向灯之后再慢慢进入。

③ 先停车之后确认安全与否，同时缓慢行驶。

④ 确认是否安全之后再迅速进入。

■ 정답: 3

(209) 在夜间的道路上，最容易发生暂时看不到行人或是物体的“蒸发现象”的位置是？

① 反方向车道的边缘地带

② 行驶车道的右侧部分

③ 道路中央线附近

④ 道路右侧的边缘地带

■ 정답: 3

(210) 下列关于保护行人的义务的说明，正确的是？

① 不必保护违法横穿马路的醉酒行人。

② 在未进行交通整理的道路上，过马路的行人即使妨碍了交通也没有关系。

③ 在步行信号灯闪烁着绿色的情况下，车辆也可以行驶。

④ 在进行交通整理的交叉路口处右转弯的时候，不能妨碍按照信号灯指示步行的行人。

■ 정답: 4

(211) 设置在道路的边缘地带的黄色虚线的意义是？

① 既可以驻车也可以停车。

② 禁止驻车但是可以停车。

③ 可以驻车但是不能停车。

④ 禁止驻车也禁止停车。

■ 정답: 2

(212) 下列选项中，可以变更车道的区域是？

① 车线是白色虚线的区域

② 车线是黄色实线的区域

③ 交叉路口设有白色虚线的区域

④ 隧道内设有白色实线的区域

■ 정답: 1

(213) 在进入交叉路口的前方设有让行标志。下列关于通过交叉路口的驾驶方法，描述正确的是？

① 缓慢行驶通过路口。

② 不在停止线前停车，直接通过路口。

③ 让其他车辆先行通过之后再通过路口。

④ 打开应急灯后通过路口。

■ 정답: 3

(214) 下列适用于无照驾驶的情况是？

① 持罚金交纳通知单驾驶时

② 收到颁发的驾驶执照后驾驶时

③ 在受到停止驾驶处分的期间驾驶时

④ 持有临时驾驶执照驾驶时

■ 정답: 3

(215) 通过未正进行交通整理的交叉路口的正确驾驶方法是？

① 在无法确认左右两侧情况的时候，必须减速慢行。

② 在准备直行的情况下，必须让路给准备左转弯的车辆。

③ 在准备直行的情况下，必须让路给准备右转弯的车辆。

④ 在交叉路口的道路宽度比正在行驶中的道路更宽的情况下，必须要减速缓行。

■ 정답: 4

(216)

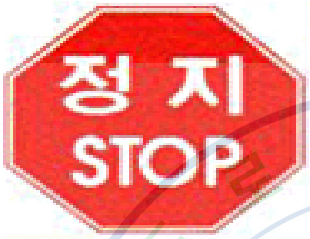

在设有下面标志的道路上行驶时，正确的驾驶方法是？

① 只在有车辆驶来时，才可以停车。

② 即使道路上没有车辆，也必须要停车。

③ 只有在儿童过马路时才要停车。

④ 只有在红灯亮着的时候才停车。

■ 정답: 2

(217) 下列发生交通事故时的注意事项中，正确的是？

① 双方必须协商好之后才能报警。

② 通报保险公司与报警具有同样的效力。

③ 与双方的想法无关，马上将车辆移至安全的胡同停放车辆后再处理事故。

④ 发生有轻微物质损失的事故时，当事人之间亲笔记录下事故内容和各自的联系方式后，互相交换。

■ 정답: 4

(218) 对车辆在人行便道上的驻车的时候，伤到正在通行的行人而发生事故的情况，所进行的处理是？

① 在加入综合保险或相关互助组织的情况下，是没有公诉权的事故。

② 不管是否加入了综合保险或是相关互助组织，都会受到刑事处分。

③ 与受害者协调和解的话，不会受到刑事处分。

④ 不符合交通事故处理特别法当中11个重大违法事故的标准。

■ 정답: 2

(219) 驾驶途中驾驶员突然出现眩晕的现象，下列解释正确的是？

① 经常发生眩晕现象的驾驶者，主要是因为视力低下。

② 晕眩现象只发生在高速公路。

③ 主要因为同方向的车辆而造成。

④ 行驶中驾驶者经常发生眩晕现象是导致事故危险性增大的主要因素之一。

■ 정답: 4

(220) 发生交通事故时，在确认受伤者有无意识的方法中，应该最先做的是？

① 确认受伤者是否有脉搏。

② 与之交谈或轻轻的摇晃肩膀。

③ 检查是否有大面积出血。

④ 检查口中食道处是否有异物。

■ 정답: 2

(221) 在交通事故中对失去意识的负伤者，最先做的应急措施应该是？

① 人工呼吸

② 心脏急救（CPR）

③ 检查呼吸道

④ 出血部位止血

■ 정답: 3

(222)

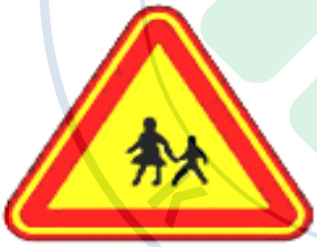

对以下安全标志说明中，叙述正确的是？

① 幼儿园附近禁止车辆行驶。

② 有儿童通行或人行横道。

③ 安装在距学校的大门的2公里处。

④ 告知儿童此处不可以过马路。

■ 정답: 2,

(223)

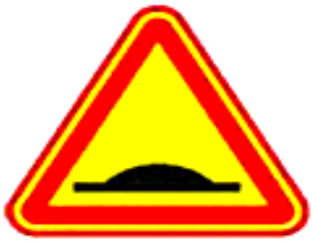

以下安全标志的含义是？

① 提醒路面不平坦

② 提醒有隧道

③ 提醒有减速路障

④ 提醒前方路滑

■ 정답: 3,

(224) 在没有交通警察的十字路口处左转弯时，正确的方法是？

① 行驶于一般公路时，在距离试图左转弯的位置20米以外的地点打开方向指示灯。

② 提前沿着公路的中央车线慢行，在交叉路中心的外部左转弯。

③ 就算是地方警察长官下令也不可以利用交叉路中心的外部左转弯。

④ 有责任慢行但不是总有责任停车。

■ 정답: 4

(225) 在没有交通警察的十字路口处左转弯时，正确的方法是？

① 小心的跟随先行车辆左转。

② 向路况较宽的车道让路。

③ 向直行的车让路但比右转弯的车有优先权。

④ 提前沿着道路的中央线慢行，在交叉路中心以外处左转。

■ 정답: 2

(226) 在没有信号灯的交叉路口处，在对有抢道左转弯车辆时的说明中，正确的是？

① 行驶时注意直行的车辆。

② 右转弯的车辆应徐行。

③ 直行车辆与右转弯车辆都应向左转弯车辆让路。

④ 从路面较窄的公路驶来的车辆应先徐行通过。

■ 정답: 3

(227)

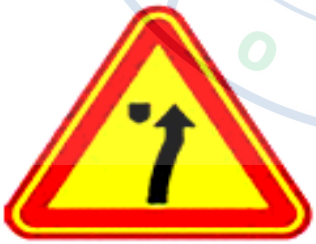

在有下列安全标志时的安全行驶方法是？

① 因路上有障碍物，应小心靠右侧通行。

② 公路中央开始有隔离带，小心通行。

③ 公路中央隔离带结束，小心通行。

④ 前方有隧道，打开前照灯小心通行。

■ 정답: 1

(228)

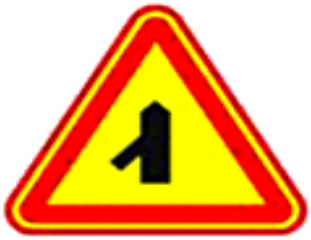

以下安全标志的含义是？

① 提示有 ┤ 字形交叉路

② 提示有Y字形交叉路

③ 提示左面有车道并入

④ 提示有优先道路

■ 정답: 3,

(229) 校车在单向2车道上暂时停车，并有儿童上下车时，驾驶者的操作中正确的是？

① 与校车保持一定距离暂时停车，确定安全后缓慢驶离。

② 从暂时停车的校车左侧通行。

③ 警告校车驾驶员把车移动到安全地点。

④ 在不妨碍儿童上下车的前提下，越过中央车线缓慢驶离。

■ 정답: 1

(230) 在没有信号灯的交叉路口右转时正确的是？

① 以最快的速度加速右转。

② 首先进入交叉路的车辆通行后右转。

③ 跟对面有先行左转车辆的后面小心的右转。

④ 从宽路向窄路右转弯时，不必在意其他车辆。

■ 정답: 2

(231) 交叉口右转弯时的正确行驶方法是？

① 当红色信号灯亮时慢行右转。

② 即便有暂停标志，没有车辆时可以慢行右转。

③ 地面上有让步标志时，一定要停车后小心右转。

④ 地面上有让步标志时，不可妨碍其他车辆通行。

■ 정답: 4

(232) 有关水膜现象的原因及预防措施中，描述正确的是？

① 即使出现水膜现象，方向盘的操作结果同平时相比没有差异。

② 越是新的轮胎出现水膜现象的可能性越大。

③ 轮胎与路面之间的接触面越小，产生水膜现象的可能性越大。

④ 为了防止此现象发生，最重要的是在雨天减速行驶。

■ 정답: 4

(233) 在雨天的道路上发生交通事故时，有很多交通事故是因急刹车而导致车辆侵犯中央线或是脱离道路。以下选项中最能直接导致事故的是？

① 车身总重量是最大的变数。

② 超速是最大的原因。

③ 内侧及外侧的轮胎荷重（压力）差是最大的原因。

④ 是因为不容易操作方向盘。

■ 정답: 2

(234) 车辆为了进入加油站或商场需穿过人行横道时，最正确的驾驶方法是？

① 闪烁前照灯通行。

② 鸣笛通行。

③ 在不妨碍到行人的前提下加速通行。

④ 暂停确定安全后通行。

■ 정답: 4

(235) 道路交通法规所规定的，禁止酒后驾车的酒精含量标准为？

① 血液中酒精含量为0.05%以上时

② 血液中酒精含量为0.07%以上时

③ 血液中酒精含量为0.09%以上时

④ 血液中酒精含量为0.1%以上时

■ 정답: 1

(236) 需要暂时停车的地方是？

① 弯曲的道路附近

② 陡峭的下坡路

③ 陡峭的坡路顶端附近

④ 没有警察站岗，交通往来穿梭频繁的交叉路口

■ 정답: 4

(237) 因浓雾可视距离缩短时，最安全的驾驶方法是?

① 驾驶时打开前照灯或雾灯来告知自己的位置。

② 缩短与前车的距离，跟随前车行驶。

③ 再看不清前方时，可越过中央线行驶。

④ 在浓雾地带，加快速度迅速通过。

■ 정답: 1

(238) 车马的正确通行方法是？

① 车马在道路中央车线左侧通行。

② 车马在道路中央车线右侧通行。

③ 驶入或者是驶离道路时，应慢行通过人行道。

④ 限制地带等禁止通行的地点，应先暂时停车然后通行。

■ **정답:** 2

(239) 要进入没有交通警察进行交通管制的交叉路口时，应在最后通行的车辆是？

① 开往较宽道路的车辆。

② 路宽相同时左转弯车辆。

③ 路宽相同时在交叉路右侧道路的车辆。

④ 路宽相同时准备右转弯的车辆。

■ **정답:** 2

(240) 发生交通事故时，现场驾驶员应该采取的顺序是？

① 确保现场证据 → 报警 → 救护受伤者

② 报警 → 救护受伤者 → 确保现场证据

③ 马上停车 → 救护受伤者 → 报警

④ 马上停车 → 报警 → 救护受伤者

■ **정답:** 3

(241) 关于交通事故处理特例法的目的，叙述正确的是？

① 是针对故意引起交通事故的驾驶员进行处罚的法律。

② 是为了帮助被拘留的肇事者可以迅速的回到社会而设定的法律。

③ 为因过失造成交通事故的驾驶员可以迅速备受处罚而设定的法律。

④ 以快速从因交通事故获得的损害中恢复过来，增进国民生活的便利为目的而设定的法律。

■ **정답:** 4

(242) 下列选项中，属于违规超车的是？

① 在单向2车道坡路上，越过白色虚线超车。

② 观察对面路况后，超越黄色实线的中央车线超车。

③ 行驶于未铺道路时，由前面车辆的左边超车。

④ 中央车线是黄色虚线时，观察路况后超车。

■ 정답: 2

(243) 中央线是画有黄色虚线与黄色实线的复线时，对于超车的解释中正确的是？

① 不管是黄色实线还是黄色虚线都不可越过中央线超车。

② 可以在黄色虚线处越过中央线超车。

③ 确认安全后，不管是黄色实线还是黄色虚线都可以超车。

④ 可以在黄色实线处越过中央线超车。

■ 정답: 2

(244) 在交叉路口内，从前方车辆的左侧进行了超车。违反的内容是？

① 未履行让步优先权的规定

② 违反禁止超车区的规定

③ 违法侵犯中央线

④ 超车方法不当

■ 정답: 2

(245) 可以超车的情况是？

① 前面车辆超车时

② 前面车辆左边有车辆并行时

③ 前面车辆准备向右变道而打开转向灯时

④ 前面车辆在交叉路口慢行时

■ 정답: 3

(246) 对于隧道内超车的说明中正确的是？

① 必须从左侧超车。

② 必须打开前照灯后超车。

③ 必须在法定速度以内超车。

④ 不可以超车。

■ 정답: 4

(247) 车辆行驶中发生故障时的说明中，叙述正确的是？

① 发动机突然熄火时，刹车功能与平常是相同的。

② 发动机突然熄火时，动力方向盘与平常是相同的。

③ 防止与身后车辆发生追尾，设置紧急三脚架。

④ 与隧道外边相比隧道内更安全，所以应在隧道内停车。

■ 정답: 3

(248) 下列说明中，叙述正确的是？

① 白色虚线的车线是禁止夹塞线。

② 白色实线的车线设置在可以变道的地方。

③ 白色实线的车线代表公交车专用路。

④ 白色实线的车线是变道限制线。

■ 정답: 4

(249) 根据道路交通法，初学者驾驶员是指从第一次领到驾驶执照之日起几年以内的人？

① 6个月 ② 1年 ③ 2年 ④ 3年

■ 정답: 3

(250) 对空走距离的说明中，正确的是？

① 酒后驾车会使空走距离加长。

② 雨天行驶时，停止距离比空走距离要短。

③ 为避免发生交通事故，必须维持在空走距离的程度。

④ 感到危险时，从踩刹车踏板到车辆停稳为止的距离被称为空走距离。

■ 정답: 1

(251) 下列选项中，可以超车的情况是？

① 前方车辆正在超车时。

② 前方车辆为防止发生危险而停车或慢行时。

③ 前方车辆的左侧其他车辆与前方车辆并行时。

④ 前方车辆慢速行驶并与其他车辆保持安全距离时。

■ 정답: 4

(252) 在交叉路口左转弯时，最正确的通行方法是？

① 沿着中央线慢行，向交叉路中心内侧左转弯。

② 沿着中央线快行，向交叉路中心内侧左转弯。

③ 沿着中央线快行，向交叉路中心外侧左转弯。

④ 沿着中央线慢行，在驾驶员方便的地方左转弯。

■ 정답: 1

(253) 决定在交叉路口右转弯时，有行人正在人行横道上通行时，最安全的行驶方法是？

① 首先如果判断为可以右转弯的好，就赶紧右转弯。

② 若人行横道的信号为红色的话，就可以无条件通行。

③ 慢行让行人先过。

④ 就算是信号灯已从从绿色变为红色，也应停车等行人完全通行。

■ 정답: 4

(254) 在道路边缘地带暂时停车后再出发时，最安全的驾驶方法是？

① 不打开转向灯，直接驶入公路中心。

② 打开转向灯后，在变道结束之前关掉转向灯。

③ 打开转向灯后慢速驶入。

④ 打开转向灯后马上驶入。

■ 정답: 3

(255)

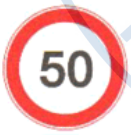

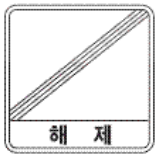

下列安全标志的正确含义是？

① 解除最低车速限制

② 解除最高车速为50公里/时的限制

③ 前方50米起解除时速限制

④ 解除车辆间距离50米的限制

■ 정답: 2

(256)

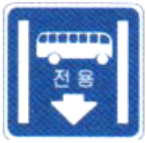

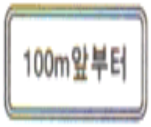

下列安全标志的含义中正确的是？

① 前方100米起是客车专用路。

② 前方100米起是公交车专用路。

③ 前方100米起是多人乘用车辆专用路。

④ 前方100米起是车辆专用路。

■ 정답: 2

(257) 超车时车速说明中正确的是？

① 超车时没有车速要求。

② 可提高相关公路的法定速度最高车速的50%。

③ 按照驾驶者的驾驶能力，可以没有速度限制。

④ 需在所行驶的公路的最高限速内超车。

■ 정답: 4

(258) 在没有设置中央车线的公路上，当与儿童校车迎面行驶时，正确的行驶方法是？

① 若闪烁着代表有儿童乘坐的紧急灯时，直接通行。

② 若闪烁着代表有儿童乘坐的紧急灯时，应慢行。

③ 若闪烁着代表有儿童乘坐的紧急灯时，暂停确保安全后慢行。

④ 若闪烁着代表有儿童乘坐的紧急灯时，加速通行。

■ 정답: 3

(259) 没有在铁道道口前暂停而直接通行后，与火车相撞造成人员伤亡时，驾驶员会受到怎样的处罚？

① 若有加入综合保险或与被害者达成协议时，不会受到刑事处罚。

② 只接受公路交通法规上规定的处罚，不接受其他的刑事处罚。

③ 违反通过铁道道口的方法，而造成人力伤害事故，因此接受行驶处罚。

④ 公路交通法及交通事故处理特例法，不包括在铁道道口所发生的事故。

■ 정답: 3

(260) 车辆驾驶员使用手机受到限制的情况是？

① 在报警等有紧急需要的情况下

② 在使用免提功能进行通话的情况下

③ 在车辆正在移动当中的情况下

④ 在驾驶紧急车辆的情况下

■ 정답: 3

(261) 必须要接受特别交通安全教育的人是？

① 笔试合格的人

② 因为酒后驾车而被吊销驾照的人

③ 因精神分裂需要多次接受检查的人

④ 刚刚取得驾照的人

■ 정답: 2

(262) 道路交通法规上规定，为了交通事故危险当中老年人的安全和保护,而指定的区域是？

① 高龄者保护区域

② 老年人福利区域

③ 老年人保护区域

④ 老年人安全区域

■ 정답: 3

(263) 能够降低二氧化碳排放量的汽车驾驶方法当中最正确的是？

① 降低轮胎中的气压。

② 随时补充燃料，加的满满的。

③ 尽量将变速器置于低挡行驶。

④ 车上不装载不必要的行李。

■ 정답: 4

(264) 燃料使用效率最高的驾驶方法是？

① 以最高速度行驶。

② 以最低速度行驶。

③ 以经济速度行驶。

④ 以安全速度行驶。

■ 정답: 3

(265) 下列汽车燃料中，引起大气污染的按照从多到少的顺序进行排列的是？

① 电力, LPG, 汽油

② LPG, 汽油, 电力

③ 汽油, LPG, 电力

④ LPG, 电力, 汽油

■ 정답: 3,

(266) 在夜间，由迎面驶来的车辆发出的前照灯光线会十分耀眼，正确避免这种耀眼现象的方法是？

① 不直视前照灯的灯光，而是看着本车车道的正下方。

② 不直视前照灯的灯光，而是看着道路右侧的边缘地带。

③ 眯起眼睛，看着本车车道的正下方。

④ 眯起眼睛，看着右侧的边缘地带。

■ 정답: 2

(267) 在服用药物后进行驾驶的情况下，对此的说明正确的是？

① 感冒药对于安全驾驶没有任何障碍。

② 医生的处方药绝对不会有异常。

③ 镇静剂不会妨碍安全驾驶。

④ 服用毒品等药物进行驾驶的话，会受到刑事处罚。

■ 정답: 4

(268) 下面是道路交通法上规定的必须缓慢行驶的场所的是？

① 正在进行交通整理的交叉路口

② 在弯道附近的道路

③ 坡道的上坡路

④ 在交通频繁的隧道内

■ 정답: 2,

(269) 在下面的选项当中，提高燃料消耗的驾驶方法是？

① 紧急加速。

② 定速行驶。

③ 紧急制动。

④ 将变速器置于低挡行驶。

■ 정답: 2

(270) 违反《交通事故处理特例法》上限定的儿童保护区域内的车速而造成儿童受伤的情况，应受到的处罚中，正确的是？

① 只有在受害者提出刑事处分要求的情况下，才予以刑事处罚。

② 与受害者的处罚意向无关，进行刑事处罚。

③ 在加入综合保险的情况下，不受刑事处罚。

④ 如果与受害者协商和解的话，不受刑事处罚。

■ 정답: 2

(271) 关于区分了车道和人行横道的道路上的停车方法，正确的是？

① 必须在车道右侧边缘地带停车。

② 必须把车停在与车道的右侧边缘地带距离50厘米以上的区域。

③ 必须把车停在与车道的右侧边缘地带距离1米以外的区域。

④ 必须要停在车道上方便的地方。

■ 정답: 1

교통마당 KOROAD

(272) 下面关于停放车辆及暂时停车的方法中，正确的说明是？

① 夜间在道路上停放车辆的时候，可以不按照安全标志的指示进行。

② 在按照交通警察的指示进行的时候，即使妨碍到了其他交通也可以停放车辆及暂时停车。

③ 在未区分车道和人行横道的道路上停放车辆时，可以在安全地带停放车辆。

④ 巴士在公交车站内让乘客上车的情况下，可以暂时停车但是不能停放车辆。

■ 정답: 2

(273) 在未区分机动车道和人行道的道路上停车时，从道路右侧的边缘地带向道路中央方向延伸50厘米以上，为什么要留出这一距离？

① 为了自行车的通行

② 为了两轮摩托车的通行

③ 为了行人的通行

④ 为了车辆的通行

■ 정답: 3

(274) 关于能够在道路中央通行的人或者队列的说法，正确的是？

① 举行社会性的重要活动时的行进队列

② 带着马、牛等大型动物过马路的人

③ 因道路的清扫或是维修等而在道路上进行作业的人

④ 携带旗帜或者横幅等的葬礼队列

■ 정답: 1

(275) 关于道路交通法上安全距离的说明，下列选项当中正确的是？

① 是正在行驶当中的车辆在紧急停车的情况下，打滑造成的距离。

② 是行驶当中的车辆的空行距离。

③ 是在前方车辆突然停车的情况下，可以避免发生追尾的距离。

④ 是行驶当中的车辆的制动距离。

■ 정답: 3

(276) 下面是关于通过交叉路口的方法的说明。正确的是？

① 进入交叉路口时，缩短与前方车辆的距离行驶。

② 进入交叉路口时，鸣笛并且缓慢行驶。

③ 即使交通信号是绿灯，如果交叉路口处于停滞状态的话，应在停止线前停车。

④ 在信号灯与警察公务员的指挥信号不相同的情况下，应当遵从信号灯的信号。

■ 정답: 3

(277) 下列选项当中属于道路交通法上的共同危险行为的是？

① 2名高中生骑1辆摩托车飞车的行为。

② 1辆汽车超速行驶的行为。

③ 3辆汽车和1辆摩托车妨碍车辆通行的行为。

④ 数十辆摩托车在停车场停放车辆的行为。

■ 정답: 3

(278) 通过交叉路口的正确方法是？

① 在红灯一闪一闪的情况下，缓慢行驶。

② 在黄灯一闪一闪的情况下，临时停车。

③ 不在交叉路口超车。

④ 接近交叉路口时，打开前照灯调到上向灯行驶。

■ 정답: 3

(279)

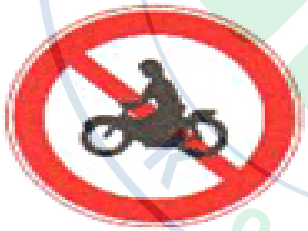

关于下面安全标志的说明，最正确的是？

① 禁止两轮机动车以及自行车的通行。

② 禁止两轮机动车以及电动车的通行。

③ 除了两轮机动车以及自行车之外的车马随时可以通行。

④ 除了两轮机动车以及电动车以外的其他车马随时可以通行。

■ 정답: 2

(280)

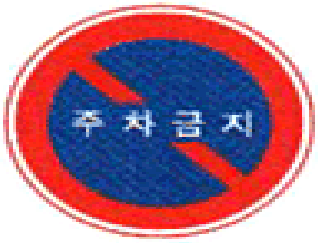

关于下面的安全标志的说明正确的是？

① 为了装载货物，可临时停车。

② 为了让乘客下车，可临时停车。

③ 设置在禁止驻停车区域。

④ 两轮机动车可以停车。

■ 정답: 2

(281) 在过弯道时一定要减速。下列必须减速的地点中，最正确的一项是？

① 通过弯道后

② 进入弯道后

③ 绕出弯道时

④ 进入弯道前

■ 정답: 4

(282) 最环保经济的驾驶情况是？

① 即使不发生交通拥堵，也应匀速行驶。

② 为延长车辆寿命，平时应分别在出发前和到达后空转5分钟。

③ 为增加轮胎的接地面积，减少胎压5%左右。

④ 为确保行驶稳定性，在后备箱中始终保留10千克左右的货物。

■ 정답: 1

(283) 以下强风或暴风状况下最恰当的驾驶方法是？

① 两手紧握方向盘以保持车道。

② 与风无关地提高车速。

③ 在广告牌或信号灯、林荫树附近停放车辆。

④ 在山区或桥上、隧道出口及入口处，几乎不存在强风带来的危险。

■ 정답: 1

(284) 发生地震时，安全的应对方法是？

① 发生地震时，加速行驶脱离地震区。

② 保持充分的车距后，在公路右侧停车。

③ 需要弃车避难时，把车保持在发动状态。

④ 不必在意地震，继续行驶。

■ 정답: 2

(285) 行驶于较长的下坡路时，使用发动机制动的理由中正确的是？

① 为防止给发动机带来损害。

② 为了节省燃料。

③ 为防止制动装置发生制动性能下降（FAD）现象。

④ 为防止缩短车辆寿命。

■ 정답: 3,

(286) 疲劳对驾驶员的身体所造成的影响中正确的是？

① 提高危急情况时的应对能力。

② 视野变小。

③ 反应时间缩短。

④ 提高判断力。

■ 정답: 2

(287) 在交叉路左转弯时，最安全的驾驶方法是？

① 不用管对面直行的车辆。

② 只把注意力放在从对面右转来的车辆。

③ 注意在相同方向右转的车辆。

④ 注意一同左转的车辆。

■ 정답: 4

(288) 在交叉口右转弯时，最安全的驾驶方法是？

① 在靠近交叉口附近时打开方向指示灯。

② 路上若画有白色实线应小心的向右车道变道。

③ 靠行驶方向左边行驶，不影响驶来车辆的前提下右转。

④ 注意交通路况，迅速的右转弯。

■ 정답: 3

(289) 由交通事故而引起火灾时，驾驶员的正确行为是？

① 急救队开始急救时必须一起参与急救。

② 为了舒缓紧张情绪，可以吸烟。

③ 若是与运送危险物品的车辆发生碰撞，应离开事故现场。

④ 即使有火灾发生，也千万不可碰负伤者。

■ 정답: 3

(290) 可以被看作是紧急车辆的是？

① 为修理故障正开向汽车修理厂的消防车

② 运送急救患者后归队的救护车

③ 执行公务的汽车

④ 地方警察所长任命执行无线电监测服务任务的汽车

■ 정답: 4

(291) 对于因疲劳过度，开车时犯困的说明中，叙述正确的是？

① 在由道路环境以及驾驶操作单调的情况下的驾驶，与是否睡眠不足无关，有可能会引发驾驶时犯困的现象。

② 在变化很少且很少发生危险的道路上会提高注意力，防止开车时犯困。

③ 疲劳或犯困时，换车道的次数越多在危险情况下的反应越敏感。

④ 酒后驾驶时，大脑活跃降低开车犯困现象发生的可能性。

■ 정답: 1

(292) 必须以比规定的相关道路上的最高限速低20%的速度行驶的状况是？

① 因暴雨、暴雪可视距离不足100米时

② 因下雨路面潮湿时

③ 因下雪路面结冰时

④ 积雪覆盖路面20mm以上时

■ 정답: 2

(293) 通过坡道的顶端附近时，最安全的驾驶方法是？

① 跟着前方车辆迅速通过坡顶。

② 因为不能看清对面的情况，所以一边多加注意，一边缓慢行驶通过坡顶。

③ 因为与反方向道路无关，所以只注意前方车道的同时通过坡顶。

④ 因为危险，所以缩短与前方的距离跟在后面通过坡顶。

■ 정답: 2

(294) 在前方车辆打开制动灯的时候，采取的最正确的措施是？

① 鸣喇叭。 ② 减速。

③ 变更车道。 ④ 超车。

■ 정답: 2

(295) 下列关于可以停车的地点的描述，正确的是？

① 从交叉路口的边缘地带起向外扩展5米，在这以内的地方停车。

② 从人行横道起向外扩展10米，在这以内的地方停车。

③ 从消防栓起向外扩展5米，在这以内的地方停车。

④ 从安全地带的四边起各自向外扩展10米，在这之内的地方停车。

■ 정답: 3

(296) 下列选项中，能够驻车的地方是？

① 从人行横道起7米的地方

② 从火灾报警器起5米的地方

③ 从消防栓起4米的地方

④ 从安全地带起7米的地方

■ 정답: 2,

(297) 下面关于儿童保护区域的说明正确的是？

① 儿童保护区域是指从小学的主要出入门起向外延伸100米，这以内的道路上的一定区域。

② 在儿童保护区域内，可以限定汽车的行驶速度在每小时40公里以内。

③ 设置在儿童保护区域内的信号灯的步行时间是以儿童最快的步行速度为基准而进行制定的。

④ 在儿童保护区域内，可以禁止车辆的通行。

■ 정답: 4

(298) 进入设有交通信号灯的交叉路口时，最安全的驾驶方法是？

① 在加速的同时，迅速进入路口。

② 保持与前方车辆的距离，进入路口。

③ 缩短与前方车辆的距离并进入路口。

④ 注意跟在后方驶来的车辆，同时进入交叉路口。

■ 정답: 2

(299) 夜间，车辆正在僻静的地区行驶。下列选项当中最安全的驾驶方法是？

① 在跟在前方车辆的后面的时候，前照灯一定要切换到上方。

② 即使车流量少，在变更车道的时候也必须要打开转向灯。

③ 如果车流量少的话，停车的时候，可以不打开宽幅灯和尾灯。

④ 在僻静的道路上，救护车经过的时候，可以不让出道路。

■ 정답: 2

(300) 在道路上设置减速路障的目的是？

① 为了节约燃料

② 为了降低车速促使慢行

③ 为了削减交通量

④ 为了管制违反车辆

■ **정답:** 2

확 인

문제번호를 클릭하시면 수정화면으로 이동합니다.

도로교통공단 KOROAD