INFO-F101 : Programmation
Syllabus d'exercices

Réalisé par l'équipe du cours INFO-F101

Département d'Informatique, Faculté des Sciences
Université libre de Bruxelles

Édition 2015–2016

Remerciements et historique

Édition 2015–2016 (édition « UPyLab & co »). Thierry Massart.

Édition 2013–2014 (réorganisation des exercices, création de nouveaux exercices). Liran Lerman, Luciano Porretta et Nikita Veshchikov (coordinateur du chantier), Mohamed Amine Youssef.

Édition 2012–2013 (réorganisation des exercices, création d'exercices préparatoires, passage à Python 3). Liran Lerman, Markus Lindström (coordinateur du chantier), Luciano Porretta et Nikita Veshchikov. Merci également à Marie Boulvain (conseillère pédagogique du Centre de Didactique Supérieure de l'Académie universitaire Wallonie-Bruxelles) pour l'aide à la rédaction de la préface.

Édition 2011–2012 (création chapitre « Instructions de base » et compléments sur complexité et invariants). Stéphane Fernandes Medeiros, Markus Lindström, Naïm Qachri et Alessia Violin.

Édition 2010–2011 (« Big Bang » : passage de C++ à Python 2). Stéphane Fernandes Medeiros, Naïm Qachri et Jérôme Vervier. Relecture par Markus Lindström et Alessia Violin. Remerciements également à Hadrien Mélot (UMons) pour nous avoir laissé nous inspirer des exercices de son cours pour réaliser cette édition.

Les exercices du chapitre « Instructions de base » introduit dans l'édition 2011–2012 ont été inspirés par le syllabus du cours de Programmation (anciennement « Algorithmique et Programmation ») des éditions précédentes, orientées vers le langage C++, auquel ont contribué Nadjet Benseba, Emmanuel Dall'Olio, Martin De Wulf, Gilles Geeraerts, Joël Goossens, Christophe Macq, Olivier Markowitch, Thierry Massart et Patrick Meyer. Cet ouvrage a également servi de base principale pour les chapitres « Complexité » et « Logique et invariants ».

Informations importantes

Les séances d'exercices de programmation servent plusieurs objectifs pédagogiques :
- Maîtriser les bases du langage de programmation Python dans des mises en situation ;
- Développer l'esprit logique et la capacité à réaliser des algorithmes ;
- Mettre en pratique quelques bases d'informatique théorique (complexité, logique et invariants) ;
- Inciter l'étudiant à travailler régulièrement.

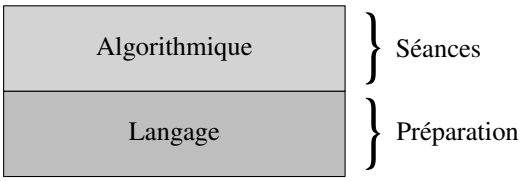

Chaque chapitre du présent syllabus est séparé en deux parties :

Préparation. Chaque chapitre exige l'étude préalable de *prérequis* (typiquement, de la matière vue au cours, ou éventuellement vue en secondaire) ainsi que la résolution éventuelle *d'exercices préparatoires*. Ceux-ci forment une base pour la réalisation des exercices en séance. L'objectif de la préparation est de faire acquérir à l'étudiant les éléments nécessaires de *syntaxe* et de *sémantique* du langage de programmation utilisé.

Séance(s). Les exercices en séance sont encadrés par des assistants. Ces derniers constateront si l'étudiant a correctement préparé chaque séance et s'ils peuvent dès lors proposer des problèmes *d'algorithmique* (c'est-à-dire, étant donné les outils fournis par le langage de programmation et leur mise en œuvre, comment peut-on résoudre efficacement un problème donné ?).

Les motivations sous-jacentes à cette découpe sont multiples :
- L'expérience nous a montré que si les étudiants ne maîtrisent pas la syntaxe et la sémantique du langage utilisé, ils ne sont d'une part pas en mesure d'écrire des algorithmes dans ce langage, mais d'autre part ne sont pas non plus armés pour comprendre les explications fournies par les enseignants vu l'absence de vocabulaire commun.
- Les rappels théoriques autrefois donnés en début de TP ne semblaient pas servir d'objectif concret : les étudiants ayant déjà compris la matière perdaient leur temps, tandis que les autres avaient souvent trop de lacunes que pour pouvoir utiliser efficacement l'information fournie. La préparation de la matière avant chaque séance d'exercices devrait pallier ce problème, tout en permettant aux assistants de réduire le temps passé pour des rappels théoriques et d'ainsi pouvoir se concentrer sur la résolution d'exercices et l'acquisition de compétences en algorithmique.

– La préparation individuelle des chapitres confronte l'étudiant à l'interpréteur Python et lui permet de tester son comportement réel, condition *sine qua non* pour la réalisation d'exercices et la réussite du cours.

Les séances sont construites autant que possible pour que les exercices aient une difficulté croissante. Les exercices dénotés par une astérisque * sont réputés de niveau examen, tandis que ceux dénotés par deux astérisques ** sont de difficulté supérieure à ce qui serait demandé à un examen. Ces derniers exercices ont pour but de permettre aux étudiants le souhaitant de se dépasser.

Règles du jeu

L'étudiant est tenu de préparer chaque chapitre de ce syllabus de manière individuelle en s'aidant du cours théorique. Les exercices préparatoires forment un prérequis nécessaire à la compréhension et à la participation aux séances d'exercices. Si l'étudiant rencontre des difficultés qu'il estime insurmontables dans le cadre des exercices préparatoires, il est invité à contacter l'assistant de son groupe par courrier électronique au moins 24 heures avant la séance (compter un jour ouvrable).
Il est demandé à l'étudiant de respecter le travail de ses condisciples aux séances.
Les corrections d'exercices ne seront pas systématiquement fournies, cela afin d'éviter que l'étudiant vienne aux séances uniquement pour recopier les solutions. L'étudiant aura à sa disposition une plateforme interactive d'apprentissage, nommée *UpyLaB*, lui permettant de tester pour chaque exercice fourni son propre programme et d'avoir une indication sur la validité de ce dernier. La plateforme est accessible à l'adresse suivante :

`http://upylab.ulb.ac.be/`

UpyLaB permettra également à l'équipe enseignante de suivre vos progrès et, s'il est insuffisant, vous demander une remise à niveau. Notez qu'*UpyLaB* ne renvoie pas a priori les résulats de votre programme, mais teste ce dernier par rapport à une solution de référence.

Coordonnées des assistants

L'étudiant peut toujours contacter l'assistant de son groupe en dehors des séances d'exercices en fixant un rendez-vous préalable par courriel. Les coordonnées des assistants sont données par chacun d'eux lors de la première séance et sont également disponibles sur l'Université Virtuelle :

`http://uv.ulb.ac.be/`

Des versions électroniques du présent syllabus d'exercices ainsi que des supports de cours et d'anciens examens sont disponibles à cette même adresse.

Guidances

Des guidances sont à disposition de l'étudiant à partir du mois d'octobre. Toutes les informations relatives à ce service sont disponibles à l'adresse suivante :

`http://www.ulb.ac.be/di/guidances/`

Table des matières

1 Séance introductive **1**

2 Contrôle de flux **4**

3 Fonctions **11**

4 Chaînes de caractères **16**

5 Listes **21**

6 Matrices et tableaux **26**

7 Dictionnaires **30**

8 Complexité **35**

9 Logique et invariants **41**

10 Récursivité **47**

11 Fichiers et exceptions **49**

12 Introduction aux classes **52**

13 Révision **56**

A Swampy Turtle **63**

B Python Imaging Library **66**

Chapitre 1

Séance introductive

Exercices préparatoires

Matière à réviser :
– les variables ;
– les fonctions `print()` et `type()` ;
– les opérateurs `+`, `-`, `*`, `% /`, `//`, `**`, `=`, `+=`, `-=`, `*=`, `/=`, `//=` ;
– les commandes en terminal `ls` et `cd`.
Lisez le *Mode d'emploi introductif pour les salles du NO4 et NO3* partie 1 « Introduction » et la partie 2 « La console Linux » (seulement 2.1, commandes `ls` et `cd`).

Exercices en séance

Ex. 1.1. Allez dans le menu Applications et lancez l'application *Terminal* située dans l'onglet Accessoires. Lancez *Python 3* en tapant la commande `python3` dans le Terminal.

Ex. 1.2. Entrez les expressions suivantes dans l'interpréteur et regardez le résultat :

1. `5`
2. `5 + 1`
3. `x = 5`
4. `x + 1`
5. `x = x + 1`
6. `x`

Ex. 1.3. Utilisez l'interpréteur pour afficher les textes suivants (rappel : `print()`) :

1. `Hello World`
2. `Aujourd'hui`
3. `C'est "Dommage!"`
4. `Hum \0/`

Allez dans le menu Applications et lancez l'éditeur de texte (voir Mode d'emploi des salles informatiques) située dans l'onglet Accessoires (alternativement, lancez l'éditeur dans le terminal). (Sur une machine Mac, utilisez TextWrangler). Créez un fichier avec les commandes que vous avez tapées pour les exercices précédents dans le terminal. Lancez encore un terminal et

exécutez le programme que vous venez d'écrire à l'aide de la commande `python3 nom_de_fichier.py` (positionnez-vous d'abord dans le bon dossier à l'aide des commandes `cd` et `ls`).
Exemple d'un tel fichier :

```
# Mon fichier Python
commande1
commande2
...
commandeN
```

Ex. 1.4. Évaluez (à la main) les expressions suivantes et essayez de deviner le type du résultat. Utilisez ensuite l'interpréteur Python pour vérifier vos réponses (rappel : `type()`). Résolvez les exercices avec divisions en utilisant l'opérateur `/`, puis l'opérateur `//`.

1. 14 - 14
2. 1 + 6.9
3. 1.0 + 2.0
4. $\frac{18}{7+1}$
5. $\frac{(3+2)*2.5}{4*2}$
6. 0 * 0.0
7. $4^{0.5}$
8. $\frac{5}{8}$
9. $-\frac{1}{2}$
10. $3^{-\frac{1}{2}}$

Ex. 1.5. Certaines des lignes de code suivantes contiennent des erreurs. Il peut s'agir d'erreurs syntaxiques ou sémantiques et certaines lignes génèrent des exceptions. Indiquez pour chacune d'entre elles le type d'erreur (s'il y en a) ou le résultat et expliquez brièvement. Vérifiez ensuite à l'aide de l'interpréteur. Le résultat désiré par le programmeur est indiqué en gras.

1. `print (''Bonjour')`
   `Bonjour`
2. `'bla' * 3.0`
   `'blablabla'`
3. `((1 + 4) / (6 * 2)`
   `0.4166666666666667`
4. `int(''14'')`
   `14`
5. `int('3+4')`
   `7`
6. `'3 * 3' * 3 ** 2`
   `81`
7. `3 + 2 / 0 + 2`
   `2`
8. `(print 'Il y a 31 jours en janvier')`
   `Il y a 31 jours en janvier`

9. `print ("Chuck Norris was born in " + 1940)`
   `Chuck Norris was born in 1940`

Ex. 1.6. Résolvez les problèmes suivants en écrivant des petits programmes dans des fichiers séparés. Créez d'abord toutes les variables nécessaires, tapez ensuite la formule en une seul ligne et affichez le résultat :

1. Le volume d'une sphère de rayon r est donné par $\frac{4}{3}\pi r^3$. Quel est le volume d'une sphère de rayon 5 ? Et de rayon 8 ?
2. Le prix affiché d'un livre est de 24.95 €, mais vous bénéficiez d'une réduction de 40 %. Par ailleurs, les frais d'envoi sont de 3 €. Quel est le prix total pour 60 livres ? Quel est le prix total de 50 livres si les frais d'envoi sont de 5 € et que vous bénéficiez d'une réduction de 43 % ?
3. Si vous parcourez 10 kilomètres en 43 minutes et 30 secondes, quelle est votre vitesse moyenne en miles par heure ? Quelle est votre vitesse moyenne en miles par heure si vous parcourez 10 kilomètres en 45 minutes ? Pour rappel : 1,61 km = 1 mile, 1 heure = 60 minutes et 1 minute = 60 secondes.
4. L'édition complète de la série « *Les comptes de Chuck Norris* » est composée de 3486 volumes et se trouve dans ses armoires numérotées dans l'ordre. Si chaque armoire peut contenir au plus 89 livres, dans laquelle se trouve le volume numéro 1024 ? Dans quelle armoire se trouverait le volume 404 si chacune pouvait contenir 91 livres ?

Ex. 1.7. Supposez que vous ayez quatre variables : a, b, c et d. Comment pourriez-vous vous y prendre pour inverser l'ordre des valeurs qu'elles réfèrent sans utiliser l'assignation multiple comme `a,b,c,d = d,c,b,a` ? Par exemple, si à l'initialisation, a = 1, b = "2", c = 3.0 et d = True, comment obtenir `"True 3.0 2 1"` à l'écran en entrant `print(a,b,c,d)` ?

Ex. 1.8. ** Même question que dans l'exercice 1.7 en supposant que les 4 variables sont de type `int`. Vous ne pouvez pas utiliser d'autres variables que `a`, `b`, `c` et `d`.

Ex. 1.9. Allez sur le site Python.org et cherchez dans la documentation du langage (« language reference ») de l'aide à propos de `print`. Comparez avec le résultat obtenu dans l'interpréteur lorsque vous entrez `help('print')`. Cherchez à vous renseigner sur d'autres aspects de Python vus au cours (`int`, `str`, les opérateurs, ...).

Chapitre 2

Contrôle de flux

Exercices préparatoires

Matière à réviser :
- les variables ;
- l'indentation ;
- les fonctions prédéfinies `input()`, `print()`, `range()` ;
- les types `int`, `float`, `bool` ;
- les opérateurs de comparaison et connecteurs logiques (>, <, ==, `!=`, `and`, `or`, etc.) ;
- les instructions de branchement conditionnel `if-else`, `if-elif-else` ;
- les boucles `for` et `while`.

Faites tous les exercices préparatoires sur papier et ensuite vérifiez vos réponses à l'aide de l'interpréteur `python3`.

Prép. 2.1. Qu'écrit sur *output* le programme suivant quand on lui fournit en *input* les valeurs 2 et 6 ?

```
a = int(input())
a *= 2
b = int(input())
b += a
print(a)
print(b)
```

Prép. 2.2. Qu'écrit sur *output* le programme suivant quand on lui fournit en *input* les valeurs 2, 6 et 4 ?

```
a = int(input())
b = int(input())
a = b
b = int(input())
b += a
print(a,b)
```

Prép. 2.3. Qu'écrit sur *output* le programme suivant quand on lui fournit en *input* les valeurs 2 et 6 ?

```
b = int(input())
a = int(input())
a = b+1
```

```
print(a)
a = b+1
print(a)
a += 1
print(a,a+1)
```

Prép. 2.4. Qu'écrit sur *output* le programme suivant quand on lui fournit en *input* :

1. les valeurs 2 et 6 ?
2. les valeurs 8 et 3 ?
3. les valeurs 3 et 3 ?

```
a = int(input())
b = int(input())
if a > b:
  print(a)
  a = b
print(a)
```

Prép. 2.5. Qu'écrit sur *output* le programme suivant quand on lui fournit en *input* :

1. les valeurs 2 et 6 ?
2. les valeurs 8 et 3 ?
3. les valeurs 3 et 3 ?

```
a = int(input())
b = int(input())
if a > b:
  print(a)
  a = b
  print(a)
```

Prép. 2.6. Donnez la valeur des variables `a`, `b`, `c`, `arret`, `test1`, `test2` et `test3` après chacune des instructions ci-dessous :

```
a = 2
b = 3
c = 4
test1 = True
test2 = (b>=a) and (c>=b)
test3 = test1 or test2
arret = test3 and (not test2)
a += 1
b -= 1
c -= 2
test1 = True
test2 = (b>=a) and (c>=b)
test3 = test1 or test2
arret = arret or test2
```

Prép. 2.7. Qu'écrit sur *output* le programme suivant quand on lui fournit en *input* :

1. les valeurs 1 et 6 ?

2. les valeurs -8 et 2.5 ?

```
a = float(input())
b = float(input())
test = (a >= b)
if test or a < 0:
  print("Oui!")
else:
  print("Non!")
```

Prép. 2.8. Que fait cette suite d'instructions ?

```
a = 1
while a <= 5:
  print(a, end=' ')
  a += 1
print(a)
```

Prép. 2.9. Que fait cette suite d'instructions ?

```
a = 1
while a < 5:
  a += 1
  print(a, end=' ')
print(a)
```

Prép. 2.10. Que fait cette suite d'instructions ?

```
i = 0
for j in range(10):
  i += j
print(i)
```

Prép. 2.11. Quelle est la différence entre les quatre instructions suivantes ? Expliquez ce qu'elles font et essayez de les utiliser avec une boucle `for`.

```
range(42)
range(42,69)
range(42,69,3)
range(42,-69,-1)
```

Exercices en séance

Ex. 2.1. Écrire un programme qui affiche a^{17} (a lu sur *input*) en employant le moins de multiplications possibles, sans utiliser l'opérateur $\star\star$ ni de boucle.

Ex. 2.2. Écrire un programme qui affiche $18 \times a$ (a lu sur *input*) uniquement grâce à des additions, assignations et print (pas d'opérateurs $\star$ ni de boucle), en employant le moins d'additions possible.

Branchements conditionnels

Ex. 2.3. Écrire un programme qui lit 3 nombres, et qui, si au moins deux d'entre eux ont la même valeur, imprime cette valeur (le programme n'imprime rien dans le cas contraire).

Ex. 2.4. Pour chacune des 4 instructions d'affichage (`print`), donner l'ensemble des valeurs de a pour lesquelles celles-ci seront exécutées.

```
a = int(input())
if a > 0:
  if a > 1:
    if a > 2:
      print(a-2)
    else:
      print(a-1)
  else:
    print(a)
else:
  print("Erreur")
```

Ex. 2.5. Écrire le morceau de code qui si, a est supérieur à 0, teste si a vaut 1, auquel cas il imprime « a vaut 1 » et qui, si a n'est pas supérieur à 0, imprime « a est inférieur ou égal à 0 ».

Ex. 2.6. Écrire le programme qui lit en input trois entiers a, b et c. Si l'entier c est égal à 1, alors le programme affiche sur output la valeur de $a + b$; si c vaut 2 alors le programme affiche la valeur de $a - b$; si c est égal à 3 alors l'output sera la valeur de $a \times b$. Enfin, si la valeur 4 est assignée à c, alors le programme affiche la valeur de $a^2 + b \times a$. Si c contient une autre valeur, le programme affiche un message d'erreur.

Ex. 2.7. Écrire un programme qui imprime la moyenne arithmétique ($\frac{a+b}{2}$) de deux nombres lus sur input.

Ex. 2.8. Écrire un programme qui imprime la moyenne géométrique ($\sqrt{ab}$) de deux nombres positifs de type float lus sur input. Si un des deux nombres est négatif, imprime "Erreur".

Ex. 2.9. Écrire un programme qui lit deux nombres a et b sur input et qui calcule et affiche le nombre c tel que b soit la moyenne arithmétique de a et c.

Boucles simples

Ex. 2.10. Regarder dans le tutoriel Python sur le site python.org, comment fonctionne l'instruction `break`. Écrire l'équivalent des instructions suivantes sans instruction `break` :

```
i=0
while i < 10:
  if i >5:
    break
  print(i)
  i=i+1
```

Ex. 2.11. Écrire l'équivalent des instructions suivantes sans instruction `pass` :

```
i=0
while i < 10:
  if i == 5:
    pass
  elif i == 9:
    pass
  pass
  print(i)
  i=i+1
```

Ex. 2.12. Regarder dans le tutoriel Python sur le site python.org, comment fonctionne l'instruction `continue`. Écrire l'équivalent des instructions suivantes sans instruction `continue` :

```
for i in range(11):
  if i%2 == 0:
    print(str(i)+" est pair")
    continue
  print(str(i)+" est impair")
```

Ex. 2.13. Écrire l'équivalent des instructions suivantes avec une boucle `while` :

```
a = int(input())
b = int(inout())
for i in range(a,b+1):
  print(i)
```

Ex. 2.14. Remplacez la boucle `while` une boucle `for` dans le code ci-dessous :

```
a = int(input())
i = 1
while i < a:
  print(i)
  i += 1
```

Ex. 2.15. Pour cet exercice vous ne pouvez pas utiliser d'instruction `if`. Écrire un programme qui lit un nombre naturel n sur input et qui affiche successivement tous les nombres naturels :

1.a. entre 0 et n, bornes non comprises, de manière croissante (utilisez la boucle `for`) ;

1.b. idem 1.a. mais utilisez la boucle `while` ;

2.a. entre 0 et n compris, de manière croissante (utilisez la boucle `for`) ;

2.b. idem 2.a. mais utilisez la boucle `while` ;

3.a. entre 0 et n compris, de manière décroissante (utilisez la boucle `for`) ;

3.b. idem 3.a. mais utilisez la boucle `while` ;

4.a. pairs entre 0 et n compris, de manière croissante (utilisez la boucle `for`) ;

4.b. idem 4.a. mais utilisez la boucle `while` ;

5. multiples de 7 entre 0 et n bornes non compris, de manière croissante (utilisez la boucle `for`) ;

6. multiples de 5 entre 0 et n compris, de manière décroissante (utilisez la boucle `for`) ;

Ex. 2.16. Écrire un programme qui calcule la taille moyenne (en nombre de personnes) des Petites et Moyennes Entreprises de la région, les tailles étant données en input, la fin des données étant signalée par la valeur sentinelle -1 (on suppose aussi que la suite des tailles contient toujours au moins un élément).
Exemple d'exécution :

```
11
8
14
5
-1
La moyenne est de 9.5
```

Ex. 2.17. Écrivez un mini jeu : le programme choisit un nombre naturel (nombre secret) entre 0 et 100 de manière aléatoire, le joueur doit deviner ce nombre en utilisant le moins d'essais possibles. A chaque tour le joueur peut faire un essai et le programme doit répondre si le nombre secret est plus grand ou plus petit. Si le joueur trouve le nombre secret, alors le programme doit afficher `"Bravo !"` ainsi que le nombre d'essais utilisés par le joueur.
Le joueur a maximum 6 essais ; s'il ne devine pas le secret après 6 essais, le programme s'arrête en écrivant `"Vous avez perdu !"`.
Pour générer des nombres aléatoires importez le module `random`. Pour générer un entier aléatoire dans intervalle $[0; n]$ utilisez la fonction `randint(0,n)`.
Exemple d'exécution :

```
J'ai choisi un nombre secret !
Quel est le secret ? 50
Non, le secret est plus petit !
Quel est le secret ? 25
Non, le secret est plus grand !
Quel est le secret ? 37
Bravo !
Le secret (37) est trouve en 3 essais.
```

Ex. 2.18.* On peut calculer approximativement le sinus de x en effectuant la sommation des n premiers termes de la série (c'est-à-dire la somme infinie)

$$\sin(x) = x - \frac{x^3}{3!} + \frac{x^5}{5!} - \frac{x^7}{7!} + \cdots$$

où x est exprimé en radians.
Réécrivez cette somme sous la forme

$$\sin(x) = \sum_{i=0}^{\infty} f(i, x)$$

On vous demande donc de trouver $f(i, x)$. Écrivez ensuite le code calculant de cette manière la valeur de $\sin(x)$ où x est lu sur input. Continuez l'addition des termes successifs dans la série jusqu'à ce que la valeur d'un terme devienne inférieur (en valeur absolue) à une constante ε (par exemple, $\varepsilon = 10^{-5}$, noté `1e-5` en Python).

Boucles imbriquées

Ex. 2.19. Écrire un programme qui lit sur input une valeur naturelle n et qui affiche à l'écran un carré de n caractères `X` de côté, comme suit (pour $n = 6$) :

```
X X X X X X
X X X X X X
X X X X X X
X X X X X X
```

```
X X X X X X
X X X X X X
```

Ex. 2.20. Variante de l'exercice 2.19, afficher le triangle supérieur droit, comme suit (pour $n = 6$) :

```
X X X X X X
  X X X X X
    X X X X
      X X X
        X X
          X
```

D'autres variantes :
- afficher uniquement le bord du carré ;
- afficher le triangle inférieur gauche (supérieur gauche, inférieur droit) ;
- afficher un rectangle.

Ex. 2.21. Refaire l'exercice 2.19 en supposant que n est impair et en dessinant des `O` sur les deux diagonales principales à la place des `X`. Par exemple, pour $n = 7$:

```
O X X X X X O
X O X X X O X
X X O X O X X
X X X O X X X
X X O X O X X
X O X X X O X
O X X X X X O
```

Ex. 2.22. Refaire l'exercice 2.21 sans utiliser de branchement conditionnel (pas de `if-else`).

Chapitre 3

Fonctions

Exercices préparatoires

Pour les exercices sur le module « droite », veuillez revoir la géométrie euclidienne de base, en particulier la manipulation de droites de la forme analytique $y = ax + b$.

Prép. 3.1. Quel est l'effet des instructions suivantes ?

```
a, b = 1, 3.5
x, y = a, b
a, b = b, a
```

Prép. 3.2. Y a-t-il une différence sémantique entre les instructions suivantes ?

```
x,y = a,b
x,y = (a,b)
(x,y) = a,b
(x,y) = (a,b)
```

Prép. 3.3. Que vous donnent pour résultat les instructions suivantes ? Expliquez.

```
(1,2,3,4) <= (1,2,3,4,0)
(1,2,3,4) <= (1,1,8,4,-10)
(1,2,3,4) <= (1)
(1,2,3,4) <= (1,)
```

Prép. 3.4. Essayez l'instruction suivante :

```
a,b,c = input('Entrez trois chiffres')
```

avec les données suivantes comme entrées :
- 123
- 1 2 3
- abc
- 1b3
- 1

Prép. 3.5. Que fait le code suivant ?

```
t = tuple(range(10))
for x in t:
  print(x)
```

Prép. 3.6. En supposant que `x` et `y` sont des variables bien définies, la boucle suivante est-elle susceptible de changer leur valeur ? Expliquez.

```
for e in (x,y):
%  e.foo()
   e = 4
```

Prép. 3.7. Le code suivant est-il correct ?

```
def plus2(x):
  """Renvoie la valeur donnee augmentee de 2"""
  return x+2 # On renvoie x+2
```

Prép. 3.8. Le code suivant est-il correct ?

```
def plus2(x):
  """Renvoie la valeur donnee augmentee de 2."""
  return x+2 """On renvoie x+2"""
```

Prép. 3.9. Entrez la fonction de l'exercice 3.7 dans l'interpréteur et entrez la commande `help(plus2)`. Expliquez ce qui se passe. Quid si vous tapez `help(bar)` ? Pourquoi y a-t-il une différence en tapant plutôt `help("bar")` ?

Prép. 3.10. Qu'affiche le code suivant ? Justifiez votre réponse.

```
def f(x):
  x = 3

x = 4
f(x)
print(x)
```

Prép. 3.11. Qu'aurait affiché le code de l'exercice 3.10 si la fonction `f` était plutôt :

```
def f(x):
  x = 3
  return x
```

Prép. 3.12. Qu'aurait-il fallu faire dans les exercices 3.10 et 3.11 pour que la variable `x` du code principal prenne la valeur 3 après l'appel à cette dernière fonction `f` ?

Prép. 3.13. Que fait la fonction suivante ?

```
def f(x,*args):
  print(len(args))
  print("x =", x)
  for arg in args:
    print(arg)
```

Essayez d'appeler cette fonction avec divers paramètres, par exemple `f()`, `f(4)`, `f(1,2,3,4,5)`.

Prép. 3.14. Le code suivant est-il syntaxiquement correct ? Quelle est sa sémantique ?

```
qdef f(x,y):
  return (x//y)/(x/y)

print(f(y=3,x=4))
```

Exercices en séance

Ex. 3.1. Ecrivez une fonction `swap(a,b)` qui renvoie `(b, a)`, afin de pouvoir l'utiliser comme suit : `a,b = swap(a,b)`.

Ex. 3.2. Ecrivez une fonction `distancePoints()` qui, étant donnés deux points (x_1, y_1) et (x_2, y_2) reçus en paramètres sous forme de tuples, calcule et renvoie la distance euclidienne entre ces deux points.

Ex. 3.3. Ecrivez une fonction `longueur(*points)` qui prend en paramètres un nombre arbitraire de points de coordonnées (x, y) et calcule la longueur du trait correspondant. Pour calculer la longueur, il faut effectuer la somme de la longueur des segments qui composent le trait. Un segment de droite est composé de deux points consécutifs passés en paramètre. Pour rappel, la distance entre deux points (x_1, y_1) et (x_2, y_2) se calcule comme suit :

$$\text{dist} = \sqrt{(x_2 - x_1)^2 + (y_2 - y_1)^2}$$

Ex. 3.4. Ecrivez une fonction `parallelogramme` qui reçoit quatre points du plan en paramètres et renvoie le périmètre du parallélogramme correspondant. Les points (x_1, y_1), (x_2, y_2), (x_3, y_3) et (x_4, y_4) correspondent au coin supérieur gauche, au coin supérieur droit, au coin inférieur droit et au coin inférieur gauche. La fonction renvoie `None` si les côtés ne sont pas égaux deux à deux.

Ex. 3.5. Soit l'équation du second degré $\alpha x^2 + \beta x + \gamma = 0$ avec les paramètres α, β et γ sont des valeurs réelles entrées par l'utilisateur. Ecrivez une fonction `rac_eq_2nd_deg` qui calcule et renvoie la ou les solutions s'il y en a. Le résultat sera `None` s'il n'y a pas de solution réelle, une liste avec une ou deux velaurs s'il y a respectivement une ou deux solutions réelles.

Ex. 3.6. Dans le module `random`, la fonction `randint(a, b)` renvoie un nombre aléatoire compris entre a et b (inclus). Ecrivez une fonction `alea_dice` qui génère 3 nombres aléatoires représentant 3 dés à jouer (à six faces) et qui renvoie `True` si les dés forment un 421, `False` sinon.

Ex. 3.7. Considérons les billets et pièces de valeurs suivantes : 20 €, 10 €, 5 €, 2 €, 1 €. Ecrivez une fonction `rendreMonnaie` qui prend en paramètres un entier *prix* et un 5-uple $(x_{20}, x_{10}, x_5, x_2, x_1)$ d'entiers représentant le nombre de billets et de pièces de chaque sorte que donne un client pour payer l'objet dont le prix est mentionné. La fonction doit renvoyer un 5-uple représentant la somme qu'il faut rendre au client, décomposée en billets et pièces (dans le même ordre que précédemment). La décomposition doit être faite en utilisant le plus possible de billets et pièces de grosses valeurs. S'il manque de l'argent, la fonction renverra `None`.

Ex. 3.8. Ecrivez une fonction `duree` qui prend deux paramètres `debut` et `fin`. Ces derniers sont des couples dont la première composante représente une heure et la seconde composante représente les minutes. Cette fonction doit calculer le nombre d'heures et de minutes qu'il faut pour passer de `debut` à `fin`.

Exemple : un appel à `duree((14, 39), (18, 45))` renvoie `(4, 6)`. Notez qu'un appel à `duree((6, 0), (5, 15))` renvoie `(23, 15)` et non `(0, 45)` !

Ex. 3.9. Même exercice mais sans utiliser les instructions conditionnelles.

Ex. 3.10. Ecrivez une fonction `appliquer(a, b, f)` qui prend 2 entiers et une fonction `f(a,b)` en paramètre et qui renvoie le résultat de la fonction `f(a,b)` appliquée aux deux paramètres a et b si ce résultat est un entier, None sinon.

Ex. 3.11. Ecrivez une fonction `sum(a, b)` qui prend 2 valeurs et renvoie la somme de a et de b. Par défaut, la valeur de a est 0 et la valeur de b est 1.

Ex. 3.12.* Le n-ième nombre de Bell, noté B_n, est le nombre de partitions possibles d'un ensemble de n éléments. Il se calcule à partir de la formule suivante :

$$B_n = \sum_{k=1}^{n} \frac{1}{k!} \sum_{i=1}^{k} (-1)^{k-i} \frac{k!}{i!(k-i)!} i^n$$

On vous demande d'écrire la fonction `bell(n)` qui renvoie le n-ième nombre de Bell. Vous ne pouvez pas faire appel aux fonctions du module `math`. Nous demandons également que le code soit le plus efficace possible.

Module « droite »

Pour cette série d'exercices, nous allons créer un ensemble de fonctions permettant de manipuler des droites (non verticales) dans le plan euclidien. Nous allons placer ces fonctions dans un *module*. Veuillez créer un script (fichier) nommé `droite.py` et placez-y l'implémentation des fonctions décrites ci-dessous. Pour rappel, vos fonctions peuvent se servir des autres fonctions déjà implémentées.

Notations : Nous représentons une droite d dans le plan euclidien $\mathbb{R}^2$ par le tuple $(a, b) \in \mathbb{R}^2$ de telle manière à ce que :

$$d \equiv y = ax + b$$

De plus, nous représentons un point du plan euclidien $\mathbb{R}^2$ par un couple de réels.
Implémentez les fonctions suivantes en supposant que toutes les droites traitées sont telles que $a \neq 0$ (droites ni horizontales, ni verticales) :

Ex. 3.13. `droite(p1, p2)`
Entrée : Deux points distincts `p1` et `p2`.
Sortie : Un tuple (a,b) représentant la droite passant par `p1` et `p2`, `None` si les deux points ont la même abscisse.
Rappel : $a = \frac{y_2 - y_1}{x_2 - x_1}$ et $b = y_1 - ax_1 = y_2 - ax_2$.

Ex. 3.14. `appartient(d, p)`
Entrée : Une droite `d` et un point `p`.
Sortie : `True` si `p` $\in$ `d`, `False` sinon.
Rappel : vérifier si $y_p = ax_p + b$.

Ex. 3.15. `coefficient_angulaire(d)`
Entrée : Une droite `d`.
Sortie : Le coefficient angulaire de la droite `d`.
Rappel : a est le coefficient angulaire d'une droite $y = ax + b$.

Ex. 3.16. `intersection_abscisses(d)`
Entrée : Une droite `d`.
Sortie : Le point intersection de `d` avec l'axe des abscisses.
Rappel : $(-\frac{b}{a}, 0)$.

Ex. 3.17. `paralleles(d1, d2)`
Entrée : Deux droites `d1` et `d2`.
Sortie : `True` si `d1` et `d2` sont parallèles, `False` sinon.
Rappel : vérifier si les coefficients angulaires sont identiques.

Ex. 3.18. `confondues(d1, d2)`
Entrée : Deux droites `d1` et `d2`.
Sortie : `True` si `d1` et `d2` sont confondues, `False` sinon.
Rappel : vérifier si les coefficients angulaires et les termes indépendants sont indentiques.

Ex. 3.19. `intersection(d1, d2)`
Entrée : Deux droites `d1` et `d2`.
Sortie : Un point d'intersection de `d1` et `d2` s'il existe, `None` sinon.
Rappel : Si les droites sont confondues, choisir un point quelconque d'une des droites. Si elles ne sont pas confondues mais parallèles, alors il n'y a pas d'intersection. Sinon, l'abscisse de l'intersection est donnée par $x_\cap = \frac{b_2-b_1}{a_1-a_2}$ et l'ordonnée par $y_\cap = a_1x_\cap + b_1 = a_2x_\cap + b_2$.

Ex. 3.20. `droite_normale(d, p)`
Entrée : Une droite `d` et un point `p`.
Sortie : La droite perpendiculaire à `d` passant par `p`.
Rappel : $y = -\frac{x}{a} + (y_p + \frac{x_p}{a})$.

Ex. 3.21. `droite_parallele(d, p)`
Entrée : Une droite `d` et un point `p`.
Sortie : La droite parallèle à `d` passant par `p`.
Rappel : $y = ax + (y_p - ax_p)$.

Ex. 3.22. `distance_droite(d, p)`
Entrée : Une droite `d` et un point `p`.
Sortie : La distance entre `d` et `p`.
Rappel : distance euclidienne entre p et le point p' qui est l'intersection entre la droite d et la droite normale à d passant par p.

Ex. 3.23. `symetrie_orthogonale(d, p)`
Entrée : Une droite `d` et un point `p`.
Sortie : Le point qui est l'image de `p` par la symétrie orthogonale d'axe `d`.
Rappel : Soit p' l'intersection entre la droite d et la droite perpendiculaire à d passant par p. Alors la symétrie orthogonale de p par d est le point $p'' = (x_p + 2(x_{p'} - x_p), y_p + 2(y_{p'} - y_p))$.

Ex. 3.24. ** **(pour les férus de maths)** Vous pouvez généraliser ces fonctions à des droites quelconques dans le plan euclidien, mêmes verticales, en supposant plutôt que les droites sont représentées par un triplet (a, b, c) de réels qui correspondent à une équation $ax + by + c = 0$. Ecrivez dès lors les fonctions précédentes en tenant compte de la possibilité d'avoir des droites verticales et horizontales.

Chapitre 4

Chaînes de caractères

Exercices préparatoires

Prép. 4.1. Pourquoi les instructions suivantes ne donnent-elles pas le même résultat ?

```
"0199" < "187"
int("0199") < int("187")
```

Prép. 4.2. Que fait l'instruction suivante ?

```
"Tim" in "Castle Aaaaargh"
```

Prép. 4.3. Que fait le code suivant ?

```
txt = "Antioch"
for i in range(len(txt)):
  print(txt[i])
```

Prép. 4.4. Que fait le code suivant ?

```
for k in "Caerbannog":
  print(k,end=k)
```

Prép. 4.5. Que fait le code suivant ?

```
mon_string = "bonjour"
for k in range(10):
    print(mon_string[k:])
```

Prép. 4.6. Expliquez pourquoi la seconde instruction du code suivant provoque une erreur.

```
msg = "Caerbannog"
msg[0] = "K"
```

Prép. 4.7. Quelle est la différence entre la chaîne vide `""` et `None` ?

Prép. 4.8. En supposant que le fichier `test.txt` existe et est bien accessible, que fait le code suivant ? Expliquez pourquoi on fait appel à la méthode `strip()`.

```
fd = open("test.txt")
for i in fd:
  print(i.strip())
fd.close()
```

Prép. 4.9. En supposant que le fichier `test.txt` existe et est bien accessible, que fait le code suivant ?

```
fd = open("test.txt")
s = fd.readlines()
fd.close()
for i in s:
  print(i.strip())
```

Prép. 4.10. En supposant que le fichier `test.txt` existe et est bien accessible, que fait le code suivant ?

```
fd = open("test.txt")
s = fd.read()
while s != '':
  print(s.strip())
  s = fd.read()
fd.close()
```

Prép. 4.11. Expliquez, en termes de consommation de mémoire, quelles méthodes d'accès de fichier parmi celles montrées aux préparations 4.8 à 4.10 sont efficaces et inefficaces.

Exercices en séance

Ex. 4.1. Écrivez les fonctions suivantes sous la forme d'un module appelé `stringmanip`. Dans tous les cas de figure, vos fonctions doivent admettre des indices positifs et négatifs.

1. Une fonction `caractere(s, i)` qui renvoie le i^{e} caractère de la chaîne de caractères `s`. Si ce caractère n'existe pas, la fonction renvoie la chaîne vide.
2. Une fonction `caracteres(s, i, j)` qui renvoie une chaîne de caractères contenant les caractères compris entre la position `i` et la position `j` (bornes incluses). Si ces bornes sont invalides, la fonction renvoie la chaîne vide.
3. Une fonction `change_caractere(s, i, a)` qui renvoie une chaîne de caractères identique à `s` dans laquelle le `i`^{e} caractère a été remplacé par le caractère stocké dans `a`. Si cette position est invalide ou que `a` contient plus d'un caractère, la fonction renvoie la chaîne vide.
4. Une fonction `change_caracteres(s, i, j, t)` qui renvoie une chaîne de caractères identique à `s` dans laquelle les caractères situés entre la position `i` et `j` (bornes incluses) ont été remplacés par la chaîne de caractères stockée dans `t`. Si les bornes `i` et `j` sont invalides, la fonction renvoie la chaîne vide.
5. Une fonction `trouve_caractere(s,a)` qui parcourra la chaîne `s` lettre par lettre et renverra la position (positive) de la première lettre identique à `a` rencontrée dans la chaîne. S'il n'y aucune lettre `a` dans la chaîne de caractère, la fonction renvoie -1. Ecrivez une fonction `trouve_caractere_avec_find(s,a)` similaire mais qui utilise la méthode `find()` (ici `a` peut être un string quelconque).

Ex. 4.2. Écrivez les fonctions suivantes (prenant toutes une chaîne de caractères en paramètre) sous la forme d'un module appelé `userinput` :

1. `convert_to_int` qui, si la chaîne de caractères représente un nombre entier, effectue la conversion et renvoie l'entier correspondant. Si cette chaîne représente tout autre chose, la fonction renverra `None`.

   Conseil : utilisation de la méthode `isdigit()` appartenant au type chaîne de caractères.

2. `convert_to_float` qui, si la chaîne de caractères représente un nombre réel (sans partie exposant), renvoie le nombre réel. Si cette chaîne représente tout autre chose, la fonction renverra `None`. Vous ne pouvez pas utiliser la fonction `float()`.

   Conseil : Pour rappel, un nombre entier est aussi un nombre réel dont la partie décimale est égale à 0. Les autres nombres réels (qui ne sont pas entiers) peuvent s'écrire sous la forme *partie_entière.partie_décimale* (pensez à la méthode `split()` sur les chaînes de caractères).

3. `is_one_word` est une fonction qui prend un paramètre ; si celui-ci est une chaîne de caractères qui contient un seul mot, renvoie `True`. Sinon, la fonction renvoie `False`.

4. `is_one_letter` est une fonction prenant un paramère ; si celui-ci est une chaîne de caractères renvoie `True` si la chaîne de caractères représente une seule lettre. Sinon, la fonction renvoie `False`.

Ex. 4.3. Écrivez une fonction `plus_grand_bord(w)` qui, étant donné un mot `w`, renvoie le plus grand bord de ce mot. On dit qu'un mot `u` est un bord de `w` si `u` est à la fois un préfixe strict (c'est-à-dire non vide) de `w` et un suffixe strict (c'est-à-dire non vide) de `w`. Si `w` n'a pas de bord, la fonction renvoie la chaîne vide. Exemple : *'a'* et *'abda'* sont des bords de *'abdabda'*. Le plus grand bord est *'abda'*.

Ex. 4.4. Écrivez une fonction `anagrammes(v, w)` qui renvoie `True` si et seulement si les mots `v` et `w` sont des anagrammes, c'est-à-dire des mots qui comprennent les mêmes lettres mais pas nécessairement dans le même ordre. Par exemple, *'marion'* et *'romina'* sont des anagrammes.

Ex. 4.5. Écrivez une fonction `intersection(v, w)` qui calcule l'intersection entre deux chaînes de caractères `v` et `w`. On définit l'intersection de deux mots comme étant la plus grande partie commune à ces deux mots. Par exemple, l'intersection de « *programme* » et « *grammaire* » est « *gramm* ».

Ex. 4.6. Ecrire une fonction `trans(text, replaceA, replaceB)` (replaceA est un tuple `(oldA, newA)` et replaceB est un tuple `(oldB, newB)`), qui reçoit trois paramètres, et renvoie le résultat de la transformation suivante : chaque occurrence du symbole `oldA` dans la chaîne `text` est remplacée par la chaîne `newA`, et chaque occurrence du symbole `oldB` est remplacée par la chaîne `newB`.
Exemple :

```
>>> print(trans('ABBAB', ('A','AB'), ('B','BA')))
>>> 'ABBABAABBA'
```

Ex. 4.7. La méthode de chiffrement par décalage est une des premières techniques utilisées pour chiffrer un message. On appelle aussi cette technique le « chiffre césarien ». Dans cette méthode, on décale chaque lettre du message de k unités. Par exemple, si $k = 3$, la lettre « A » devient « D » par chiffrement. De même, si l'on considère le mot « BONJOUR », nous obtenons avec un décalage de trois unités le mot « ERQMRXU ». Le décalage est circulaire : un décalage de trois unités sur la lettre « X » a par exemple pour résultat la lettre « A ». Nous considérons pour cet exercice que les messages ne sont composés que de caractères alphabétiques majuscules et non accentués.
Pour effectuer ce genre de décalages, nous pouvons utiliser la correspondance entre lettres et leur valeur numérique dans un encodage particulier, par exemple l'ASCII. La Table 4.1 reprend la correspondance entre les majuscules de « A » à « Z » et leur valeur numérique dans l'encodage

ASCII. Il est important de remarquer que les valeurs se suivent en séquence ; en d'autres termes, pour obtenir la valeur numérique correspondant à la lettre « D », il suffit d'ajouter 3 à la valeur numérique de la lettre « A ».

Lettre	**Valeur ASCII**
A	65
B	66
⋮	⋮
Y	89
Z	90

TABLE 4.1 – Correspondances entre majuscules et leur valeur dans l'encodage ASCII.

La fonction `ord()` en Python permet d'obtenir, pour une lettre donnée passée en paramètre, sa valeur numérique dans l'encodage ASCII. Par exemple, `ord('A')` renverra la valeur 65. La fonction `chr()` prend quant à elle une valeur numérique de l'encodage ASCII et renvoie la lettre correspondante : `chr(67)` renverra la lettre « C ».
À l'aide de ces deux fonctions, écrivez les fonctions suivantes :
- `caesar(mot, k)` qui renvoie le résultat du décalage de `k` unités du mot `mot`, reçu en paramètre (une chaîne de caractères).
- `canonique(mot)` qui renvoie une version canonique d'un mot. On définit la version canonique d'un mot comme étant l'unique décalage de ce mot donnant un mot débutant par la lettre « A ».
- Expliquez comment il serait possible de déchiffrer un message chiffré et quelle information devrait être transmise entre l'expéditeur et le destinataire pour que ce dernier comprenne bien le message.

Ex. 4.8.* **(Examen de janvier 2012)** Le *chiffre de Vigenère* est une version améliorée du chiffre césarien vu à l'exercice 4.7. Dans cet algorithme, la clef n'est plus un simple décalage dans l'alphabet mais est un texte à part entière de longueur arbitraire.

	A	B	C	D	E	…	Z
A	A	B	C	D	E	…	Z
B	B	C	D	E	F	…	A
C	C	D	E	F	G	…	B
D	D	E	F	G	H	…	C
E	E	F	G	H	I	…	D
⋮	⋮	⋮	⋮	⋮	⋮	⋱	⋮
Z	Z	A	B	C	D	…	Y

TABLE 4.2 – Extrait de la table de Vigenère. Les lignes correspondent à une lettre du texte clair, les colonnes à une lettre de la clef, et les cases du tableau aux lettres correspondantes du texte chiffré.

Pour chiffrer un texte clair à la main, on utilise la *table de Vigenère* dont un extrait est donné dans la Table 4.2. Supposons que la clef choisie soit « ABBA » et que nous voulions chiffrer le texte clair « ZED CAB ». Dans un premier temps, nous étendons la clef en la concaténant à elle-même jusqu'à ce qu'elle ait la même longueur que le texte clair (en tronquant les éventuels caractères

Texte clair	Z	E	D		C	A	B
Clef	A	B	B	A	A	B	B
Texte chiffré	Z	F	E		C	B	C

FIGURE 4.1 – Chiffrement par l'algorithme de Vigenère.

superflus) ; la clef « ABBA » devient donc « ABBAABB » car le texte clair est de longueur 7. Si la clef était plus longue que le texte clair de longueur n, on la tronque pour ne garder que les n premiers caractères. Ensuite, pour chaque caractère du texte clair, nous consultons la ligne correspondante dans la table, dans la colonne du caractère de la clef à la même position, et nous en tirons une lettre qui sera la lettre correspondante dans le chiffré. La première lettre du texte clair, « Z », restera donc « Z » dans le chiffré car chiffrer par la lettre « A » revient à ne rien changer si nous consultons le tableau. La seconde lettre du texte clair, « E », se fera chiffrer par la lettre « B » ; la table nous indique que le caractère dans le chiffré correspondant sera donc « F ». La Figure 4.1 vous donne le chiffrement complet de « ZED CAB » par la clef « ABBA ».
Nous vous demandons d'écrire une fonction `vigenere()` prenant deux paramètres : une chaîne de caractères `plaintext` ainsi qu'une chaîne de caractères `key`. Cette fonction devra lire et chiffrer le texte clair donné par `plaintext` en utilisant la clef fournie, et renvoyer le texte chiffré. Vous pouvez supposer que le texte clair ne contient que des lettres majuscules ainsi que des symboles de ponctuation et des espaces. Notez que si on rencontre autre chose que des lettres, on laisse le caractère intact dans le chiffré (voir comportement vis-à-vis d'un caractère espace en Figure 4.1).
Vous pouvez utiliser les fonctions `ord()` et `chr()` vues à l'exercice 4.7. Nous vous encourageons à écrire des fonctions supplémentaires si cela peut vous aider ou clarifier votre code. Nous vous demandons d'utiliser parcimonieusement la mémoire ; évitez par exemple si possible de construire la table de Vigenère en mémoire.

Chapitre 5

Listes

Exercices préparatoires

Prép. 5.1. Quelle est la différence entre un tuple et une liste ? Pour vous aidez, exécutez en mode interactif le code suivant :

```
a=(4,2,1)
a[1]=9
print(a[1])
b=[4,2,1]
b[1]=9
print(b[1])
```

Prép. 5.2. Que réalise chaque ligne du code suivant :

```
a = []
a.append(1)
print(a)
a.append(2)
print(a)
a.append([3])
print(a)
a=a+[4,5,6,7]
print(a)
print(a[1:3])
print(a[3:])
print(a[:2])
```

Prép. 5.3. Que donne le code suivant ?

```
print([1,2,3,4,5,6,7][3:6][1])
```

Prép. 5.4. **(Examen de janvier 2012)** Que donne le code suivant ?

```
x = [1]
x[1] = 2
print(x)
```

Prép. 5.5. **(Examen de janvier 2012)** Que donne le code suivant ? Utilisez des diagrammes d'état pour décrire l'état du programme durant les phases d'exécutions.

```
def foo(v):
  v = [3,4]
x = [0,1,2]
foo(x)
print(x)
```

Prép. 5.6. **(Examen de janvier 2012)** Que donne le code suivant ? (Utilisez des diagrammes d'état)

```
x = [0,1,2]
y = x
y[:] = [3,4]
print(x,y)
```

Prép. 5.7. Construisez une liste L contenant un entier quelconque compris entre 1 et 10. Multipliez le par 2, ajoutez 8 et divisez le par 2. Soustrayez le nombre que vous avez choisi au départ à ce nouveau nombre. Verifiez que le résultat vaut 4.

Prép. 5.8. Expliquez pourquoi le programme suivant affiche deux fois le même résultat.

```
L1 = []
L2 = L1
L1.extend([1,2])
L2.extend([3,4])
print(L1, L2, sep='\n')
```

Prép. 5.9. Quel résultat affiche ce code ? Expliquez pourquoi.

```
L1 = []
L2 = L1
print(L1 == L2)
print(L1 is L2)
```

Prép. 5.10. Quel résultat affiche ce code ? Expliquez pourquoi.

```
L1 = []
L2 = []
print(L1 == L2)
print(L1 is L2)
```

Prép. 5.11. En supposant que `L1` et `L2` soient des listes vides distinctes, quel est le résultat des opérations suivantes ? Expliquez la différence entre les deux.

```
L1.append('hello')
L2.extend('hello')
```

Prép. 5.12. Que donne le code suivant ? Justifiez votre réponse et décrivez la situation et son évolution grâce à des diagrammes d'état.

```
x = y = [0,2,4,6]
z = x[1:3]
x[1:] = y
t = y[:]
print(x)
print(y)
print(z)
print(t)
```

Prép. 5.13. Que donne le code suivant ?

```
x = [0, 2, 4, 6]
y = ['a', 'b', 'c']
x[0:0] = y
print(x)
x[0] = y
print(x)
```

Prép. 5.14. Que donne le code suivant (exécutez le en mode interactif pour vous en assurer) ? Expliquez leur comportement.

```
s =  ['a','b','c','d']
print(s[1])
print(s[1:1])
s[0] = 'zoo'
print(s)
s[0:0] = ['boo']
print(s)
s[0:0] = 'HOO'
print(s)
s[100:1000] = ['x','y','z']
print(s)
s[-100:-1000] = ['A','B']
print(s)
print(s[100])
print(s[-100])
```

Exercices en séance

Ex. 5.1. Ecrivez une fonction `bornes(nombres)` qui reçoit en paramètre une liste de nombres et renvoie un tuple comprenant le maximum et le minimum des valeurs entières présentes dans cette liste. Votre code doit utiliser les fonctions prédéfinies `min` et `max`.

Ex. 5.2. Comme pour l'exercice précédant, écrivez une fonction `bornes(nombres)` qui reçoit en paramètre une liste de nombres et renvoie un tuple comprenant le maximum et le minimum des valeurs entières présentes dans cette liste. Ici, votre code **ne peut pas** utiliser les fonctions prédéfinies `min` et `max`.

Ex. 5.3. Ecrivez une fonction `my_pow` qui prend comme paramètres un nombre entier `max` et un nombre flottant `b` et qui renverra une liste contenant les `max` premières puissances de `b`, c'est-à-dire une liste contenant les éléments allant de $\mathtt{b}^0$ à $\mathtt{b}^{\mathtt{max}-1}$. Si le type des paramètres n'est pas celui attendu, votre fonction renverra la valeur `None`

Ex. 5.4. Ecrivez une fonction `prime_numbers` qui prend comme paramètre un nombre entier `nb` et qui renverra une liste contenant les `nb` premiers nombres premiers. Nous vous demandons de penser aux différents cas pouvant intervenir dans l'exécution de la fonction.
Pour rappel, un nombre premier b est un entier naturel qui admet que deux diviseurs distincts entiers et positifs : b et 1. En d'autres termes, b est premier si il n'existe pas d'entiers naturels c et d différents de b et de 1 tel que $b = c \times d$. Mathématiquement, on peut définir un nombre premier b comme étant un nombre tel que

$$(b \geq 2) \wedge \left(\nexists a \cdot (1 < a < b) \wedge (b \bmod a = 0)\right)$$

Ex. 5.5. Ecrivez une fonction `my_insert` qui prend une liste triée `sorted_list` et un entier `n` en paramètres. La fonction devra renvoyer une liste correspondant à la liste reçue, triée par ordre non décroissant, où `n` a été insérée tout en la maintenant triée. Vous pouvez supposer que la liste est bien formée de valeurs entières triées. Essayez de tester les autres cas d'erreur et dans ce cas renvoyez `None`.

Ex. 5.6. Même exercice que le précédent, mais ici la fonction modifie la liste donnée en paramètre et renvoie <`None`. Quelle version entre celle-ci et celle de l'exercice précédant est la plus "propre" au niveau du style de programmation ?

Ex. 5.7. Ecrivez une fonction `my_count` qui prend une liste `lst` et un élément `e` en paramètres. La fonction doit renvoyer le nombre de fois que l'élément `e` apparaît dans la liste. N'oubliez pas de tester tous les cas possibles.

Ex. 5.8. Ecrivez une fonction `my_remove` qui prend une liste `lst` et un élément `e` en paramètre et qui effacera la première apparition de l'élément `e` dans la liste. N'oubliez pas de tester tous les cas possibles. Définissez une version qui modifie `lst` et renvoie `None` et une autre qui ne modifie pas `lst` et renvoie la liste modifiée.

Ex. 5.9. Ecrivez une fonction `my_map` qui prend une liste `lst` et une fonction `f` en paramètres et qui renverra une nouvelle liste où un élément à la i^e position contiendra la valeur de retour de la fonction `f` appliquée au i^e élément de la liste `lst`. A nouveau, n'oubliez pas de tester tous les cas possibles.

Ex. 5.10. Ecrivez une fonction `my_filter` qui prend une liste `lst` et une fonction `f` en paramètres. Cette fonction renverra une nouvelle liste constituée des éléments de la liste `lst` pour lesquels la fonction `f` renvoie `True`.

Ex. 5.11. Ecrivez une fonction `my_enumerate` qui prend une liste `lst` en paramètre. Cette fonction renverra une liste de tuples à deux composantes. Chaque tuple devra avoir en premier élément l'indice i et en deuxième élément le i^e élément de la liste `lst`. Veuillez tester votre programme et repérer clairement ses limites d'utilisation.

Ex. 5.12. Ecrivez une fonction `reduce` qui prend en paramètres une liste `lst`, une fonction `f` (à deux paramètres) et un élément `e`. La fonction devra être initialement appliquée à l'élément `e` et au premier élément de la liste `lst`. Ensuite, il faudra successivement appliquer la fonction `f` sur le résultat du précédent appel de fonction et l'élément suivant de la liste. Si la liste est vide le résultat est `e`.
Exemple : `reduce(somme, [1,2,3,4] ,0)` où `somme` est défini par

```
def somme(a,b):
   return a+b
```

renverra 10 $((((0+1)+2)+3)+4))$

Ex. 5.13. Ecrivez une fonction `my_print` qui prend en paramètres une liste `lst` et un tuple `separator` de taille 3. Les éléments de la liste devront être des nombres entiers. La fonction devra afficher une chaîne de caractères contenant dans l'ordre :

1. le premier élément de `separator` ;
2. chaque élément de la liste `lst` en insérant, entre chaque élément, le deuxième élément de `separator` ;
3. le troisième élément de `separator`.

Exemple : `>>> my_print([1, 2, 3, 4], ('[', '->', ']'))` affichera `[1->2->3->4]`

Ex. 5.14. Ecrivez une fonction `my_invert` qui inverse (en place) l'ordre des éléments dans une liste `lst` qui lui est donnée en paramètre sans utiliser une autre structure telle qu'une autre liste.
Exemple : `my_invert([1, 2, 3, 4])` renverra `[4,3,2,1]`

Ex. 5.15. On se donne une liste qui encode une séquence t. Chaque élément de cette liste est un tuple de deux éléments : le nombre de répétitions successives de l'élément x dans t, et l'élément x lui-même. Les éléments successifs répétés forment la séquence t.

Ecrivez une fonction `decompresse`, qui reçoit une telle liste en paramètre et renvoie la séquence t sous forme d'une nouvelle liste.

Exemple :

```
>>> ll = [(4, 1), (2, 2), (2, 'test'), (3, 3), (1, 'bonjour')]
>>> decompresse (ll)
[1, 1, 1, 1, 2, 2, 'test', 'test', 3, 3, 3, 'bonjour']
```

Chapitre 6

Matrices et tableaux

Exercices préparatoires

Prép. 6.1. Qu'affiche le code suivant :

```
L = [0,0,0]
M = [L,L,L]
L[0] = 2
print(M)
```

Prép. 6.2. Qu'affiche le code suivant :

```
M = [[0]*3]*3
M[0][0] = 2
print(M)
```

Exercices en séance

Ex. 6.1. Écrivez une fonction `init_mat(m,n)` qui construit une matrice d'entiers initialisée à la matrice nulle et de dimension $m \times n$.

Ex. 6.2. Écrivez une fonction `print_mat(M)` qui prend une matrice en paramètre et affiche son contenu.

Ex. 6.3. Écrivez une fonction `trace(M)` qui prend en paramètre une matrice `M` de taille $n \times n$ et qui calcule sa trace de la manière suivante :

$$\mathrm{tr}(A) = \sum_{i=1}^{n} A_{ii}$$

Ex. 6.4. Une matrice $M = \{m_{ij}\}$ de taille $n \times n$ est dite antisymétrique lorsque pour toute paire d'indices i, j, on a $m_{ij} = -m_{ji}$. Ecrire une fonction booléenne `antisymétrique` qui teste si une matrice est antisymétrique.

Ex. 6.5. Écrivez une fonction `produit_matriciel(A,B)` qui calcule le produit matriciel C (de taille $m \times \ell$) entre les matrices A (de taille $m \times n$) et B (de taille $n \times \ell$). Le produit matriciel se calcule comme suit :

$$C_{ij} = \sum_{k=0}^{n-1} A_{ik} B_{kj}$$

Ex. 6.6. Écrivez une fonction `xor_matriciel(A,B)` qui prend en paramètres deux matrices A et B de même dimensions (de taille $m \times n$), et qui renvoie une matrice résultant C contenant les éléments de A xorés aux éléments de B. Cette fonction opère comme suit :

$$C_{ij} = A_{ij} \oplus B_{ij}, \forall i,\ j : 0 \leqslant i < n \ et \ \leqslant j < m$$

Ex. 6.7. Écrivez une fonction `rotation_gauche(A)` qui prend en paramètre une matrice A sur laquelle elle effectue des rotations gauche sur chaque ligne. Le nombre de déplacements effectués par la rotation est fonction du numéro de la ligne en question ; Autrement dit, la ligne i subit une rotation de i positions.
Comment adapteriez-vous cette fonction pour effectuer une rotation droite ?

Ex. 6.8.*

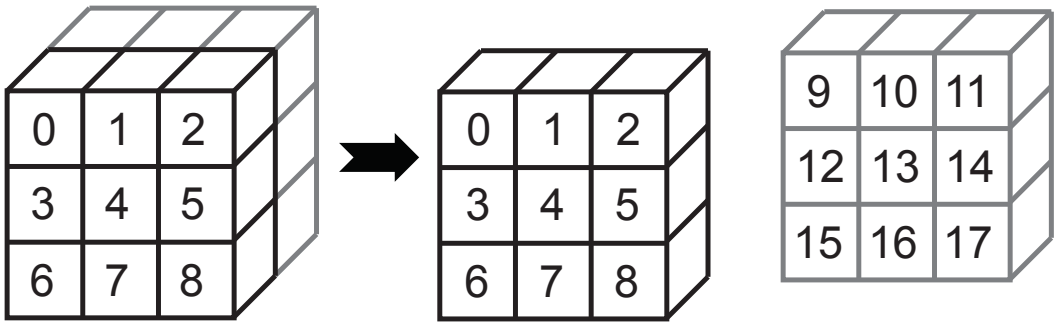

FIGURE 6.1 – Positions des différents éléments dans un tableau cubique.

(Examen de juin 2012) Soit un tableau A à 3 dimensions (plans, lignes colonnes) de taille $m \times n \times q$ contenant des entiers quelconques et un tableau P de même taille contenant des entiers compris entre 0 et $m \times n \times q - 1$, tous distincts. On vous demande de réorganiser le tableau A de la manière suivante : l'élément à l'indice (a, b, c) du tableau A d'origine devra, après réorganisation, se trouver à la *position* numéro $P[a][b][c]$ du tableau A. le tableau P est appelée *tableau de permutation* des éléments du tableau A. Chaque élément du tableau P à *l'indice* (a, b, c) contient la *position* où se trouvera l'élément (a, b, c) de A après l'ensemble des permutations.
On définit la *position* d'un élément comme l'*indice* qu'aurait cet élément dans un vecteur qui serait constitué des éléments de A mis côte-à-côte. Plus précisément, la Figure 6.1 vous montre les positions des différents éléments se trouvant dans un tableau A de dimension $3 \times 3 \times 2$. On y voit par exemple que l'élément $A[0][2][1]$ (c'est-à-dire premier plan, troisième ligne, deuxième colonne) contient l'entier 7 et est donc en position 7. L'élément $A[1][1][0]$ quant à lui est à la position 12.

On vous demande d'écrire un programme en Python qui permutera les éléments d'un tableau A en fonction d'un tableau de permutation P. Le traitement doit être effectué sans utiliser de structure intermédiaire (c'est-à-dire pas de dictionnaire, pas de nouvelle liste ou de tableau, etc.). En d'autres mots, vous avez le droit de modifier le tableau A, le tableau P ainsi que d'utiliser des variables ne contenant que des entiers.

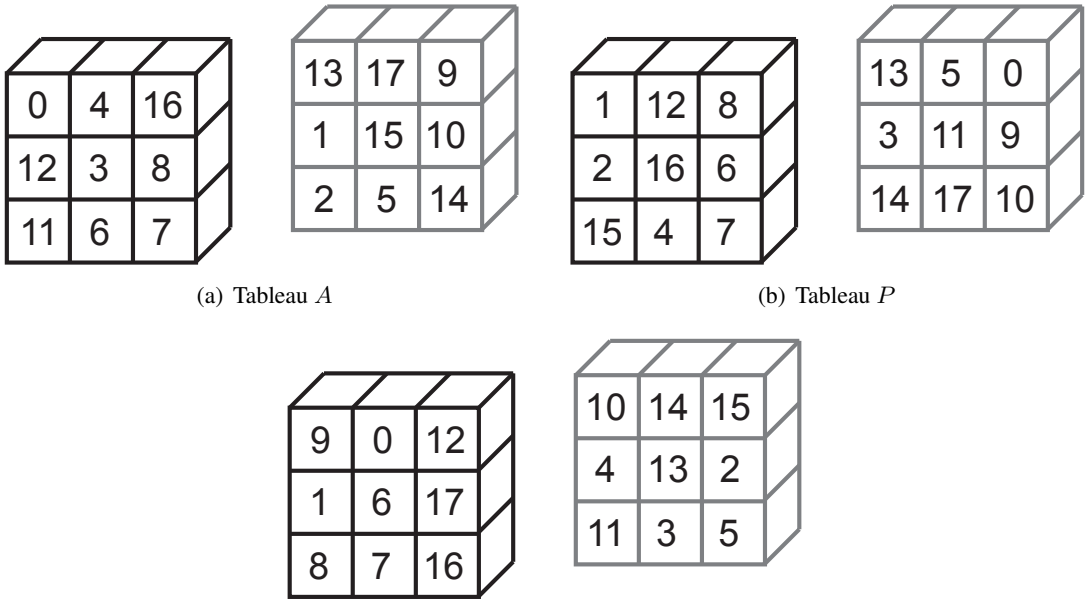

La Figure 6.2 vous montre un exemple de tableau A, de tableau P et enfin d'un tableau A' qui est le tableau A après permutation des éléments grâce au tableau P. On y voit que l'entier 9 en position $(1, 0, 2)$ dans le tableau A (i.e. A[1][0][2]) doit se trouver en position 0 dans le tableau A après réorganisation (donc en A[0][0][0]).

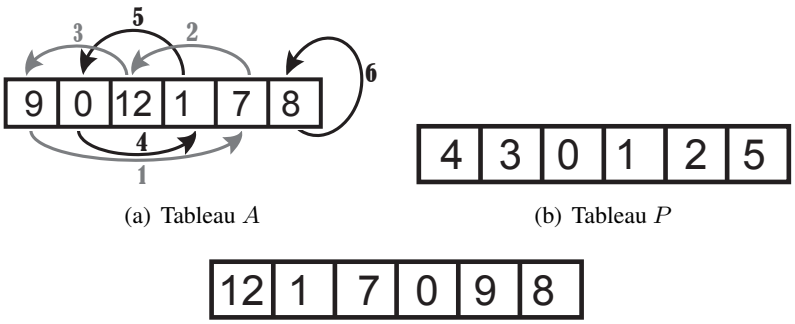

La Figure 6.3 vous affiche un autre exemple de tableau A, d'un tableau P et enfin d'un tableau A' qui est le tableau A après permutation des éléments grâce au tableau P. Les flèches mises

(a) Tableau A (b) Tableau P

(c) Tableau A'

FIGURE 6.2 – Exemple de tableau A (figure a), de tableau P (figure b) et de tableau A' (figure c) représentant l'application de la permutation P sur A.

dans la Figure 6.3(a) vous permettent de voir comment sont permutées les valeurs dans le tableau A. On y voit que :

1. la valeur de A à l'indice 0 est placée dans la case de A' à l'indice 4,
2. puis la valeur de A à l'indice 4 est placée dans la case de A' à l'indice 2,
3. puis la valeur de A à l'indice 2 est placée dans la case de A' à l'indice 0,
4. puis la valeur de A à l'indice 1 est placée dans la case de A' à l'indice 3,
5. puis la valeur de A à l'indice 3 est placée dans la case de A' à l'indice 1,
6. et enfin la valeur de la dernière case n'est pas déplacée.

(a) Tableau A (b) Tableau P

(c) Tableau A'

FIGURE 6.3 – Exemple de tableau A (figure a), de tableau P (figure b) et de tableau A' (figure c) représentant l'application de la permutation P sur A.

Ex. 6.9.* Écrivez une fonction `rotation(M)` qui effectue une rotation, en place, de +90 degrés (dans le sens trigonométrique) d'une matrice carrée `M` de taille $n \times n$.

Ex. 6.10. **(mini-projet)** Le jeu du Morpion est un jeu dans lequel s'opposent deux joueurs. Le but dans ce jeu est d'aligner 5 fois un même jeton dans la grille de taille 5×5 de départ. Il vous est demandé d'implémenter une version du Morpion en suivant les consignes suivantes :

- Créez une fonction `create_morpion(n)` qui crée et renvoie une grille de taille $n \times n$ sur laquelle les joueurs seront amenés à jouer.
- Créez une fonction `next_turn(morpion, player, i, j)` qui simule l'ajout d'un jeton en position i, j par le joueur `player` (1 ou 2). Cette fonction renvoie une nouvelle grille correspondant à l'ajout du jeton sur la grille morpion passée en paramètre. Si le coup joué n'est pas valide (mauvaises positions, position déjà complète, etc.), cette fonction renvoie explicitement `None`.
- Créez une fonction `finished(morpion,i,j)` qui renvoie -1 si la partie n'est pas terminée, 0 si la grille correspond à une situation de match nul, 1 si le joueur ayant placé le dernier pion a gagné la partie. Un joueur emporte la partie s'il y a une ligne, une colonne ou une (des deux) diagonale qui ne contient que des jetons de ce joueur.
- Créez une fonction `play_morpion()` qui demande à l'utilisateur la taille de la grille, et propose à deux joueurs d'effectuer une partie du Morpion.

Chapitre 7

Dictionnaires

Exercices préparatoires

Matière à réviser :
- syntaxe du dictionnaire (`d[clef] = valeur`);
- fonctions `len()`, `values()`, `keys()`, `items()`, `clear()`, `copy()`, `get()`;
- opérateur `in`;
- l'exercice 4.7 (p. 18).

Prép. 7.1. Parmi les instructions suivantes, quelles sont celles qui engendrent une erreur ? Sans ces instructions erronées, que contient le dictionnaire `d` à la fin ?

```
d = {}
d[1] = 22
d[3.14] = 24
b = 4.5
d[b] = 90
d['b'] = 25
d[(1,2)]'X'
d[[3,4]] = 32
d[2] = (3,4)
d[5,4] = [5,4]
```

Prép. 7.2. Devinez le résultat de l'opération suivante :

```
sum( set( [1,1,1,2,1,1,2,3,5,8] ) )
```

Expliquez.

Exercices en séance

Ex. 7.1. Dans un texte, il nous arrive souvent de remplacer des mots par des abbréviations (exemple : « bonjour » par « bjr »). Nous allons utiliser un dictionnaire pour contenir les abbréviations et leur signification.
Nous vous demandons d'écrire une fonction `substitue(message,abbreviation)` qui va renvoyer une copie de la chaîne de caractères `message` dans laquelle les mots qui figurent dans le dictionnaire `abbreviation` (comme clé) sont remplacés par leur signification (valeur). Exemple d'utilisation :

```
abbrev = {'C.' : 'Chuck',
          'N.' : 'Norris',
          'cpt' : 'counted',
          '2' : '2 times',
          'inf' : 'infinity'}
print(substitue('C. N. cpt 2 to inf', abbrev))
```

Ex. 7.2. Ecrivez trois fonctions :
– `addition(a,b)` : qui renvoie la somme de `a` et `b`
– `soustraction(a,b)` : qui renvoie la différence entre `a` et `b`
– `multiplication(a,b)` : qui renvoie le produit de `a` et `b`
Nous vous demandons aussi de rédiger un script permettant à l'utilisateur d'agir avec ces fonctions selon son désir :

```
Entrez deux valeurs :
a : 5
b : 6
Choississez :
- (A)dditionner a et b
- (M)ultiplier a par b
- (S)oustraire a a b
- (Q)uitter
```

Suivant la lettre entrée au clavier par l'utilisateur pour son choix (clé), on effectuera alors l'appel de la fonction correspondante en la sélectionnant dans un dictionnaire de fonctions (valeurs).

Ex. 7.3. Reprenez l'exercice 4.7 (p. 18) et écrivez une fonction `equiv_canonique()` prenant un nombre arbitraire de mots en paramètres. Votre fonction devra renvoyer un dictionnaire où chaque clef est une forme canonique et où la valeur correspondante est la sous-liste des mots passés en paramètres respectant cette forme. Par exemple,
`equivalence_canonique('BBB', 'CCC', 'BABA', 'ABBA')`
devra renvoyer un dictionnaire de la forme :
`{'AAA': ['BBB', 'CCC'], 'AZAZ': ['BABA'], 'ABBA': ['ABBA']}`.

Ex. 7.4. Ecrivez une fonction `values(dico)` qui doit fournir, à partir du dictionnaire donné en paramètre, une liste des valeurs du dictionnaire telles qu'elles soient triées sur base de la clef du dictionnaire. Vous pouvez supposer que les clefs du dictionnaire sont des strings et vous pouvez utiliser la méthode `sort()` sur les listes pour vous aider.

Ex. 7.5. Ecrivez une fonction `primes_odds_numbers(numbers)` qui reçoit une liste de nombres et qui renvoie un couple d'ensembles contenant respectivement les nombres impairs de cette liste ainsi que les nombre premiers. Votre fonction doit faire appel à deux autres fonctions
– `even(max)` qui renvoie l'ensemble des entiers pairs inférieurs à `max`
– `prime_numbers(max)` qui renvoie l'ensemble des nombres premiers inférieurs à `max`
que vous devez également coder.

Ex. 7.6. Ecrivez une fonction `store_email(liste_mails)` qui reçoit en paramètre une liste d'adresse e-mail et qui renvoie un dictionnaire avec comme clefs le domaine des adresses e-mail et comme valeurs les listes d'utilisateurs correspondantes. Par exemple, la liste d'adresse suivante :

```
[ "jvervier@lit.ulb", "andre.colon@stud.ulb", "thierry@profs.ulb",
  "info@lit.ulb", "eric.ramzi@stud.ucl", "bernard@profs.ulb",
  "jean@profs.ulb" ]
```

donnerait le dictionnaire suivant :

```
{ "lit.ulb" : ["jvervier", "info"]
  "stud.ulb" : ["andre.colon"]
  "profs.ulb" : ["thierry", "bernard", "jean"]
  "stud.ucl" : ["eric.ramzi"] }
```

Ex. 7.7.

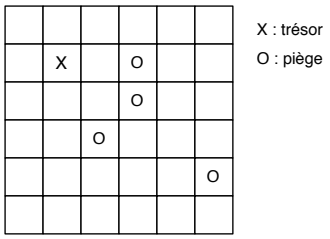

FIGURE 7.1 – Exemple de tableau

(mini-projet) Un dictionnaire peut nous permettre de stocker un tableau partiel, c'est-à-dire uniquement les cases remplies du tableau avec comme valeur le contenu de la case en question. Voici un exemple :

Le tableau ci-dessus peut être implémenté de la manière suivante :

```
MY_PRESIOUS = 1
TRAP = -1
map = {}
map[(1,1)] = MY_PRESIOUS
map[(2,3)] = TRAP
map[(4,5)] = TRAP
map[(1,3)] = TRAP
map[(3,2)] = TRAP
```

On vous demande d'implémenter les fonctions suivantes :

- `create_map(size, trapsNbr)` qui reçoit en paramètres deux nombres naturels `size` et `trapsNbr` supérieurs ou égaux à 2 et qui renvoie un dictionnaire représentant une carte de taille $size \times size$ dans laquelle on place `trapsNbr` pièges et un trésor de manière aléatoire (utilisez le module `random`).
- `play_game(mapSize, map)` qui reçoit une carte de taille $mapSize \times mapSize$ sous la forme d'un dictionnaire tel que décrit précédemment dans laquelle un certain nombre de pièges et un trésor ont été placés de manière aléatoire. La fonction demande à l'utilisateur d'entrer une coordonnée. Elle doit demander des coordonnées à répétition jusqu'à ce que l'utilisateur trouve le trésor (gagné) ou tombe sur un piège (perdu).

Ex. 7.8.*

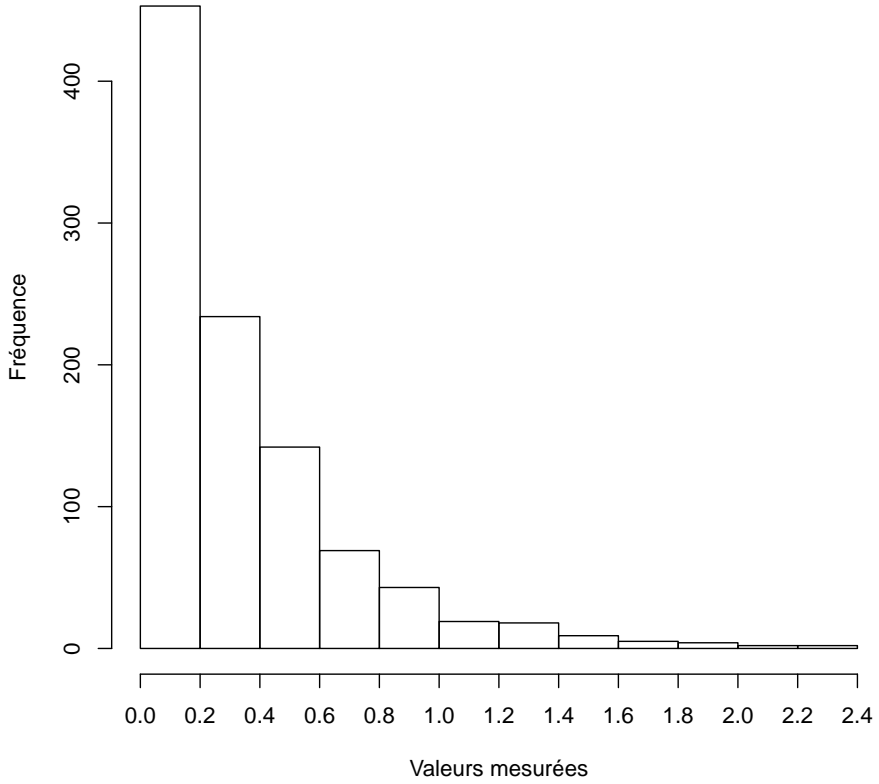

(Examen de juin 2011) Dans les sciences expérimentales ainsi que dans bien d'autres domaines, on ne peut pas simplement se contenter d'effectuer des mesures mais il est également important de pouvoir caractériser celles-ci, comme par exemple via le calcul de moyenne, médiane, variance, etc. Un outil particulièrement utile dans ce contexte est *l'histogramme* dont le rôle est de pouvoir étudier la distribution de valeurs récoltées. Sa représentation la plus typique est sous forme d'un graphique en bâtons (voir Figure 7.2).
Etant donnée une liste L de valeurs (supposées réelles), nous pouvons représenter un histogramme par un dictionnaire qui associe, pour des gammes de valeurs données, le nombre de valeurs présentes dans L et ayant une valeur comprise dans cette gamme. Une application particulière d'un histogramme serait par exemple d'étudier les points d'étudiants à un examen

FIGURE 7.2 – Exemple d'histogramme illustré sous forme graphique sur base d'une liste de 1000 valeurs. Il peut par exemple être vu que plus de 400 valeurs mesurées se trouvaient dans l'intervalle $[0.0, 0.2)$.

donné ; l'histogramme pourrait alors décrire combien d'étudiants ont eu une note entre 0 et 4, entre 5 et 9, entre 10 et 14 et entre 15 et 20 par exemple. Notez que le nombre de catégories (c'est-à-dire de gammes de valeurs) est arbitraire.
Nous vous demandons d'écrire une fonction `histogramme()` qui prendra deux paramètres : une liste `L` de valeurs réelles (éventuellement négatives) ainsi qu'une liste `I` d'au moins deux valeurs réelles distinctes et triées dans l'ordre croissant. La liste `I` donne les bornes d'intervalles successifs sur la droite réelle. Par exemple, si cette liste est `[-5,2,9.5]`, elle symbolise deux intervalles : les valeurs entre -5 (inclus) et 2 (non inclus) ainsi qu'entre 2 (inclus) et 9.5 (non inclus).
Votre fonction `histogramme()` doit renvoyer un dictionnaire où chaque clef est un string de la forme `"[a,b)"` si l'on suppose que a est la borne inférieure (incluse) de l'intervalle et que b est la borne supérieure (non incluse) ; la valeur associée à chaque clef sera un entier qui dira combien de valeurs de la liste L sont incluses dans l'intervalle considéré.
Dans un second temps, nous vous demandons d'écrire une fonction `intervalles()` qui prendra trois paramètres : deux réels `inf` et `sup` (il est supposé que `sup` $>$ `inf`) ainsi qu'un entier strictement positif `n`. La fonction devra renvoyer une liste triée tel qu'utilisée par la fonc-

tion `histogramme()` et qui correspond à `n` intervalles de même taille telles que la borne inférieure du premier intervalle est `inf` et que la borne supérieure du dernier intervalle est `sup`. Un exemple possible d'exécution (en mode interactif) serait le suivant :

```
>>> L = [-1, 0, 3, -10, 0.5, 9, 8, 12]
>>> I = intervalles(-7, 9.5, 4)
>>> histogramme(L, I)
{ '[-7,-2.875)': 0, '[-2.875,1.25)': 3,
 '[1.25,5.375)': 1, '[5.375,9.5)': 2 }
```

Vous ne pouvez pas utiliser la fonction `sort()` pour vous aider.

Chapitre 8

Complexité

Exercices préparatoires

Révisez le chapitre complexité du cours.

Prép. 8.1. Trouvez la complexité au pire cas du code suivant :

```
i = 0
while i < n :
  t[i] = 0
  i += 3
```

Prép. 8.2. Trouvez la complexité au pire cas de la fonction suivante (`a`, `b` et `c` sont des vecteurs de taille `n*n`) :

```
def somme(c,a,b,n):
  for i in range(n):
    for j in range(n):
      c[i][j] = a[i][j] + b[j][i]
```

Prép. 8.3. Trouvez la complexité au pire cas du code suivant :

```
for j in range(4):
  for i in range(n):
    t[i] *= t[i]
```

Prép. 8.4. **(Examen de janvier 2010)** Donnez la complexité des opérations suivantes sur une liste Python en justifiant vos réponses.

- accéder à un élément d'un indice donné (`x = t[i]`)
- ajouter un élément en fin de liste (`t.append(3)`)
- insérer un élément (`t.insert(0,8)`)
- supprimer un élément (`t.remove(4)`)
- copier une liste
- concaténer 2 listes
- rechercher un élément dans une séquence (`x in s`)

Exercices en séance

Ex. 8.1. Trouvez la complexité au pire cas de la fonction suivante (`a`, `b` et `c` sont des vecteurs de taille `n*n`) :

```
def produit(c,a,b,n):
  for i in range(n):
    for j in range(n):
      c[i][j] = 0
      for k in range(n):
         c[i][j] += a[i][k] * b[k][j]
```

Ex. 8.2. Trouvez la complexité au pire cas du code suivant :

```
i = 0
j = 0

while j < n:
  t[j*n+i] = i
  if i == n-1:
    j += 1
    i = 0
  else:
    i += 1
```

Ex. 8.3. En faisant l'hypothèse que `n` est positif, donnez la complexité au pire cas du code suivant :

```
c = 0

i = n * n
while i > 0:
  j = n
  while j > 0:
    c += 1
    j = j//4
  i = i//2
print c
```

Ex. 8.4. Trouvez la complexité au pire cas de la fonction suivante (`a` est un vecteur de taille `n*n`) :

```
def symetrie(a,n):
  sym = True
  i = 0
  while i < n and sym:
    j = 0
    while j < i and sym:
      if a[i][j] != a [j][i]:
        sym = False
      j += 1
    i += 1
  return sym
```

Ex. 8.5. Trouvez les complexités au pire cas et minimale du code suivant, en supposant que la fonction `boolrand` renvoie `True` ou `False` avec la même probabilité et qu'elle est de complexité constante.

```
for i in range(n):
  v[i] = True
for i in range(n-1):
  w[i] = boolrand()
w[n-1] = False
flag = True
j = 1
while flag:
  if v[j] == w[j] :
    for i in range(j,n-1) :
      w[i] = boolrand()
  else :
    flag = False
  j += 1
```

Ex. 8.6.* **(Examen d'août 2010)** On se donne deux fonctions, `expobeta` et `expo`, qui calculent toutes les deux la valeur du paramètre x élevée à la puissance n. On suppose x et n strictement positifs, et on ignore les problèmes de débordement.

1. Donnez les complexités aux pire et meilleur cas de ces deux fonctions sous la forme d'un grand $\mathcal{O}$ en fonction du paramètre n.
2. La fonction `expo` est-elle plus efficace ? Expliquez.

```
def expobeta(x,n):
  x1 = x
  for i in range(1,n):
    x *= x1
  return x

def expo(x,n):
  x1 = x
  i = 1
  while 2*i <= n:
    x = x*x
    i = 2*i
  while i < n:
    x *= x1
    i += 1
  return x
```

Ex. 8.7.* **(Examen d'août 2009)** Donnez la complexité au pire cas, en fonction de n et en utilisant la notation $\mathcal{O}$, des fonctions suivantes.

```
def f(V):
  n = len(V)
  i = 0
  j = 0
  while i < n:
    while j < i:
      V[j] *= i - j
      j += 1
    i += 3
```

```
def g(V):
  n = len(V)
  i = n - 1
  while i >= 0:
    V[i] = 0
    for j in range(i+1):
      V[i] += j
    i -= 1

def h(V):
  n = len(V)
  for i in range(n):
    V[i] = 0
    j = n
    while j > 1:
      V[i] += i*j
      j //= 2
```

Ex. 8.8. * **(Examen de juin 2010)**
Donnez la complexité de la fonction `fuse`, en tenant compte des différentes opérations et en justifiant vos réponses.

```
def fuse(t1, t2):
    if len(t1) == 0:
        return t2
    elif len(t2) == 0:
        return t1
    elif t1[0] < t2[0]:
        return [t1[0]] + fuse(t1[1:], t2)
    else:
        return [t2[0]] + fuse(t1, t2[1:])
```

Ex. 8.9. * **(Examen de janvier 2012)**

– Donnez la complexité du code suivant où n est un paramètre et mat une matrice de dimension $n \times n$ dont chaque élément contient un string de taille n :

```
sum = 0
for i in range(n):
   for j in range(n):
     if "a" in mat[i][j]:
       sum = sum + 1
```

– Donnez la complexité du code suivant où n est un paramètre :

```
i = 2
while i < n ** n:
   i = i * i
```

Ex. 8.10. * **(Examen de juin 2012)** Donnez la complexité au pire cas de l'algorithme suivant en fonction de N.

```
def incseq(V):
  N = len(V)
  i = 0
  k = 0
  maxseq = 0

  while i < N-1:
    seq = 1
    j = i
    done = False
    while j < N-1 and not done:
      if V[j] > V[j+1]:
        done = True
      else:
        seq += 1
      j += 1
    if seq > maxseq:
      maxseq = seq
      k = i
    i += seq

  return k
```

Ex. 8.11. * **(Examen de août 2015)**
Pour chacun des codes suivants, en supposant que x et n sont des paramètres de type entier naturel strictement positifs, donnez les complexités moyennes et maximales en terme de $\mathcal{O}()$ des codes suivants en justifiant précisément vos réponses :

1. ```
   t = []
   for i in range(n*n):
      t=t+[i]
   for i in t:
      j=0
      while j < i:
         print(t[j], end= ' ')
         j = j+1
      print('*')
   ```

2. ```
   i=1
   while i < n:
      print(i)
      i += i
   ```

3. ```
   i=2
   while i < n:
      print(i)
      i = i*i
   ```

4. ```
   def power(x,n):
      """precondition: x >= 0 and  n >=0
      postcondition: renvoie  x^{n}"""
      result = 1
   ```

```
    while n != 0:
        if n % 2 != 0:
            result = result * x
            n = n - 1
        x = x * x
        n = n // 2
    return result
```

5. Sachant que `prefixe` est initialement un string vide et `"s"` un string à n caractères :

```
def Permutations(prefixe, s):
   if len(s) == 0:
      print(prefixe)
   else:
      for i in range(len(s)):
         Permutations(prefixe + s[i], s[:i]+s[i+1:])
```

6. Sachant que `graphe` est un dictionnaire de n noms de *personnes* sous forme de strings de longueur maximale de 10 caractères, où la valeur correspondante à chaque personne est une liste de ses amis (listes de noms de personnes), et `x` est un nom de personne dans `graphe`, donnez la complexité moyenne et maximale de la fonction `connaissance_indirecte`. Rappel : les méthodes `add` et `pop` respectivement ajoute et enlève un élément, le dernier renvoyant sa valeur.

```
def connaissance_indirecte(graphe,x):
   s = set(x)
   to_do = set(x)
   while len(to_do) > 0:
      z = to_do.pop()
      for y in graphe[z]:
        if y not in s:
           s.add(y)
           to_do.add(y)
   return s - {x}
```

Exemple :

```
graphe = { "Jean"       : ["Germaine"] ,
           "Germaine"   : ["Catherine"],
           "Catherine"  : ["Jean"] ,
           "Luc"        : [],
           "Michel"     : ["Luc"],
           "Bernadette" : ["Luc", "Michel", "Jules"],
           "Jules"      : ["Bernadette"] }
x = "Bernadette"
```

Chapitre 9

Logique et invariants

Exercices préparatoires

Révisez la matière concernée vue au cours ainsi que la logique de base telle que vue au cours de mathématiques. Nous vous invitons également à déjà essayer de réaliser l'exercice 9.1 du mieux que vous pouvez.

Rappels théoriques

Rappels de logique :

1. $\nexists i \cdot \phi(i) \iff \forall i \cdot \neg\phi(i)$ où ϕ est une formule logique fonction de i ;
2. $a \to b \to c \iff (a \wedge b) \to c$;
3. Priorité des opérateurs logiques : $\neg, \wedge, \vee, \to, \leftrightarrow$;
4. $\to$ est associatif à droite : $a \to b \to c$ est équivalent à $a \to (b \to c)$.

Formes à retenir :

1. $\forall i \cdot (0 \leqslant i < n) \to (\ldots)$
2. $\exists i \cdot (0 \leqslant i < n) \wedge (\ldots)$

Propriétés à respecter pour qu'un invariant Inv d'une boucle de condition C soit correct :

1. $Pre\ \{init\} \implies Inv$
2. $Inv \wedge C\ \{boucle\} \implies Inv$
3. $Inv \wedge \neg C\ \{fin\} \implies Post$

Preuve partielle : prouver que l'invariant d'une boucle est correct.

Preuve de terminaison : prouver qu'avec les préconditions et initialisations, la boucle se termine toujours.

Preuve totale : preuve partielle + preuve de terminaison.

Exercices en séance

Logique du premier ordre

Ex. 9.1. Exprimez en logique du premier ordre les affirmations suivantes (vous supposerez que tous les vecteurs sont de taille n) :

1. La variable `v` est positive ou nulle.
2. La variable `v` contient une valeur comprise entre 5 et 8 (bornes incluses).
3. Si la variable `v` est positive, alors la variable `w` est négative ou nulle.
4. Le vecteur `V` ne contient que des valeurs positives ou nulles.
5. Au moins une case du vecteur `V` contient une valeur supérieure ou égale à 5.
6. La variable `v` contient la somme des éléments du vecteur `W`.
7. La variable `v` contient la somme des `i` premiers éléments du vecteur `W`.
8. Les `i` premiers éléments du vecteur `V` sont inférieurs à 6.
9. Tous les éléments du vecteur `V` sont inférieurs ou égaux à `max`.
10. `max` est la valeur maximale contenue dans le vecteur.
11. Le vecteur `V` contient toutes des valeurs différentes.
12. Le vecteur `V` est trié (de façon croissante).
13. Les `i` premières cases du vecteur `V` sont triées (de façon decroissante).
14. Les cases comprises entre les indices k_1 et k_2 du vecteur `V` sont triées (de façon non-decroissante).
15. Si la variable `i` est positive, les `i` premières cases du vecteur `V` sont triées de façon non-decroissante ; sinon, le vecteur `V` est initialisé à 0.
16. La partie du vecteur `V` comprise entre les indices k_1 et k_2 est triée, et il n'existe pas de plus grande partie (en terme de nombre de cases) du vecteur qui soit triée.

Ex. 9.2.* **(Examen d'août 2010)** Exprimez en logique du premier ordre que le vecteur V à n composantes entières d'indices $\{0, 1, \ldots, n-1\}$:

1. est tel que toutes ses composantes (exceptée celle d'indice 0) ont une valeur qui est un multiple de la composante précédente.
2. est tel que chacune de ses composantes a une valeur qui est un multiple de son indice correspondant.

Ex. 9.3.* **(Examen de janvier 2010)** Pour le code suivant, sachant que les valeurs lues dans la matrice `M` de dimensions `MAX` $\times$ `MAX` sont toutes dans l'intervalle $[0, \texttt{MAX} \times \texttt{MAX} - 1]$, exprimez en logique du premier ordre la condition sur le contenu de `M` pour que le code renvoie un résultat vrai. Donnez aussi la complexité au pire cas de l'algorithme. Justifiez vos réponses.

```
def condition(M):
  MAX = len(M)
  V = [False] * (MAX*MAX)
  for i in range(MAX):
    for j in range(MAX):
      V[M[i][j]] = True
  n = 0
  while n < MAX*MAX and V[n]:
    n += 1
  return n == MAX*MAX
```

Ex. 9.4. * **(Examen de janvier 2010)** Pour le code suivant, sachant que les valeurs lues dans la matrice `M` de dimensions `MAX` $\times$ `MAX` sont toutes dans l'intervalle $[0, \texttt{MAX} \times \texttt{MAX} - 1]$, exprimez en logique du premier ordre la condition sur le contenu de `M` pour que le code renvoie un résultat vrai. Donnez aussi la complexité au pire cas de l'algorithme. Justifiez vos réponses.

```
def condition(M):
  MAX = len(M)
  found = True
  k = 0
  while k < MAX*MAX and found:
    found = False
    i = 0
    while i < MAX and not found:
      j = 0
      while j < MAX and not found:
        found = (M[i][j] == k)
        j += 1
      i += 1
    k += 1
  return found
```

Ex. 9.5. * **(Examen de juin 2010)** Soit une liste d'entiers V à n éléments (n strictement positif). Exprimez en logique du premier ordre que

1. V ne contient pas deux éléments de valeur égale ;
2. V est tel que ses éléments de **valeur** paire sont triés par ordre croissant et ses éléments d'**indice** impair sont triés par ordre décroissant.

Ex. 9.6. * **(Examen de juin 2010)** Pour le code suivant, où n est une constante entière strictement positive et en ayant des valeurs entières quelconques dans la matrice M (carrée de côté n), exprimez en logique du premier ordre la condition sur le contenu de M pour que le code renvoie un résultat vrai. Donnez également la complexité au pire cas de l'algorithme.

```
def condition(M):
  n = len(M)
  found = True
  i = 0
  while found and i < n:
    found = False
    j = 0
    while not found and j < n-1:
      k = j+1
      while not found and k < n:
        found = (M[i][j] == M[i][k])
        k += 1
      j += 1
    i += 1
  return found
```

Ex. 9.7. * **(Examen d'août 2009)** La fonction `test` ci-dessous reçoit un vecteur en paramètre et vérifie si celui-ci satisfait une certaine propriété. Donnez, d'abord en français puis sous forme d'une formule logique, la propriété testée. En d'autres termes, exprimez une condition nécessaire et suffisante sur le vecteur pour que la fonction `test` renvoie la valeur `True`.

```
def test(V):
  n = len(V)
  stop = False
  if n < 3:
    return True
  diff = V[1] - V[0]
  i = 1

  while not stop and i < n-1:
    nvdiff = V[i+1] - V[i]
    stop = (diff > nvdiff)
    diff = nvdiff
    i += 1

  return not stop
```

Ex. 9.8. * **(Examen de juin 2011)** L'algorithme suivant fusionne 2 listes triées.

1. Exprimez en logique des prédicats, les préconditions (hypothèses sur les paramètres) et la postcondition (résultats) de la fonction `fuse`.
2. Donnez la complexité (au pire cas) de la fonction `fuse`, en tenant compte des différentes opérations et en justifiant vos réponses (sans justification, la réponse est nulle).

```
def fuse(t1, t2):
  if len(t1) == 0:
    return t2
  elif len(t2) == 0:
    return t1
  elif t1[0] < t2[0]:
    return [t1[0]] + fuse(t1[1:], t2)
  else:
    return [t2[0]] + fuse(t1, t2[1:])
```

Invariants

Ex. 9.9. Vérifiez que $(0 \leqslant \mathtt{i} \leqslant \mathtt{n}) \wedge (\mathtt{j} = \mathtt{i} \times \mathtt{m})$ est un invariant correct pour la boucle suivante (on suppose que `m` et `n` sont positifs) :

```
i = 0
j = 0
while i != n:
  j += m
  i += 1
```

Ex. 9.10. Soit le morceau de code suivant (on suppose que n est strictement positif et que V et W sont des vecteurs d'entiers de dimension n) :

```
i = 0
s = 0
while i < n:
  s += V[i]*W[i]
  i += 1
```

1. Expliquez en français ce que fait cette boucle.

2. Exprimez à l'aide d'une formule logique les précondition et postcondition de la boucle.
3. Démontrez que

$$(0 \leqslant i \leqslant n) \wedge \left(s = \sum_{j=0}^{i-1} (V[j] \times W[j]) \right)$$

est un invariant correct pour la boucle.

4. Servez-vous de ces informations pour démontrer que la boucle fait bien ce que vous aviez prévu (en supposant qu'elle se termine).

Ex. 9.11. À quoi sert la boucle suivante ?

```
q = 0
r = j1
while r >= j2:
  q += 1
  r -= j2
```

Démontrez que cette boucle est correcte (qu'elle fait bien ce que vous venez de prédire) en supposant que `j1` soit un entier positif et `j2` un entier strictement positif. Pour ce faire, vérifiez que $Inv \equiv (\mathtt{r} + \mathtt{q} \times \mathtt{j2} = \mathtt{j1}) \wedge (q \in \mathbb{N}) \wedge (r \in \mathbb{N})$ est un invariant, et donnez la postcondition du `while`.

Ex. 9.12. Voici la fonction $plus$:

```
def plus (x,y):
  while y>0:
    x += 1
    y -= 1
  return x
```

Démontrez que cette boucle calcule bien la somme de `x` et `y` dans `x`. Pour ce faire, montrez que l'invariant du `while` est $Inv \equiv (\mathtt{y} \geqslant 0) \wedge (\mathtt{x} + \mathtt{y} = x_0 + y_0)$, où x_0 et y_0 dénotent les valeurs initiales de x et y respectivement, et montrez la terminaison de la fonction. On suppose initialement que $y \geqslant 0$.

Ex. 9.13. La boucle suivante est censée imprimer la valeur maximale de `v`. Démontrez que $Inv \equiv \forall j \cdot (0 \leqslant j \leqslant i < n) \rightarrow (V[i] \geqslant V[j])$ est un invariant correct pour la boucle.

```
i = 0
while i < n-1 :
  if v[i] > v[i+1] :
    v[i],v[i+1] = v[i+1],v[i]
  i += 1
print(v[n-1])
```

Ex. 9.14.* (**Question de janvier 2003**) On se donne la fonction suivante, qui fait l'hypothèse que le vecteur `V` passé en paramètre est trié.

```
def f(V,x):
  n = len(V)
  bi = 0
  bs = n - 1
  m = (n - 1) // 2
```

```
while (bs >= bi) and (V[m] != x) :
  if V[m] < x :
    bi = m + 1
  else :
    bs = m - 1
  m = (bi + bs) // 2

if x != V[m] :
  m = -1

return m
```

1. Quelle est l'utilité de cette fonction ?
2. Montrez que

$$\Big(\big(\exists i \cdot 0 \leqslant i < n \wedge V[i] = x\big) \rightarrow bi \leqslant i \leqslant bs\Big)$$
$$\wedge (0 \leqslant bi < n+1) \wedge (-1 \leqslant bs < n) \wedge m = \left\lfloor \frac{bi+bs}{2} \right\rfloor$$

   est un invariant correct pour la boucle.
3. Démontrez la terminaison de la boucle.

Ex. 9.15. * **(Examen de janvier 2005)** Soit le code suivant qui suppose que `n` est une constante entière strictement positive.

```
def test(V):
  n = len(V)
  delta = 0
  i = 0
  while i < n-1 and V[i] + delta <= V[i+1]:
    delta = V[i+1] - V[i]
    i += 1
  return i == n-1
```

1. Exprimez en français et en logique du premier ordre la condition nécessaire et suffisante sur le vecteur V pour que la fonction `test` renvoie la valeur *True*.
2. Montrez que

$$\forall j \cdot (0 \leqslant j < i-1) \rightarrow \big(V[j+1] - V[j] \leqslant V[j+2] - V[j+1]\big)$$

   est un invariant correct pour la boucle.
3. Démontrez la terminaison de la boucle.

Chapitre 10

Récursivité

Exercices préparatoires

Matière à réviser :
- la gestion de mémoire (*stack frames*) ;
- les fonctions.

Prép. 10.1. Une fonction `S(n)` qui calcule la somme des `n` premiers entiers (i.e. $S_n = \sum_{i=1}^{n} i$).

Prép. 10.2. Une fonction `F(n)` qui calcule la n-ème valeur de la suite F_n où $F_0 = 0$, $F_1 = 1$ et $F_n = F_{n-2} + F_{n-1}$.

Prép. 10.3. Expliquez les avantages et inconvénients des procédures récursives (c'est-à-dire où on empile des appels récursifs de fonctions) vis-à-vis des procédures itératives (boucles).

Exercices en séance

Écrivez les fonctions suivantes de manière récursive :

Ex. 10.1. Une fonction `ackermann(m,n)` qui implémente la fonction d'Ackermann $A(m, n)$ définie comme suit :

$$A(m,n) = \begin{cases} n+1 & \text{si } m = 0 \\ A(m-1,1) & \text{si } m > 0 \text{ et } n = 0 \\ A(m-1, A(m, n-1)) & \text{si } m > 0 \text{ et } n > 0. \end{cases}$$

Vérifiez que `ackermann(3,6)` donne 509. Que se passe-t-il pour de plus grandes valeurs ? Pourquoi ?

Ex. 10.2. Une fonction `pgcd(x,y)` qui calcule le plus grand commun diviseur de deux entiers positifs `x` et `y`. Pour cela, utilisez la méthode d'Euclide. Cette méthode se base sur l'observation que si r est le reste de la division de x par y, alors le pgcd de x et y est égal au pgcd de y et r. Considérez comme cas de base que le pgcd de x et 0 est x.

Ex. 10.3. Une fonction `factorielle(n)` qui calcule et renvoie la factorielle de `n` (noté $n!$). Pour rappel : $n! = 1 \times 2 \times 3 \ldots \times n$.

Ex. 10.4. Une fonction `puissance(x,n)` qui calcule et renvoie la n-ième ($n \in \mathbb{N}$) puissance de `x` sans utiliser l'opérateur `**`.

Ex. 10.5. Une fonction `triangle_pascal(i,j)` qui, étant donné deux entiers positifs `i` et `j`, renvoie la valeur située à la i^e ligne et la j^e colonne du triangle de Pascal. Le triangle de Pascal (voir Figure 10.1) est construit comme suit :
- La valeur en $(0, 0)$ vaut 1.
- Pour toute case du triangle, la valeur de cette case est la somme de la valeur située au-dessus et de celle située au-dessus à gauche.
- Pour toutes les autres « cases », considérez une valeur nulle.

	0	1	2	3	4	5
0	1					
1	1	1				
2	1	2	1			
3	1	3	3	1		
4	1	4	6	4	1	
5	...					

FIGURE 10.1 – Triangle de Pascal

Ex. 10.6. Une fonction `contient(n,d)` qui renvoie `True` si et seulement si l'entier positif représenté par `n` contient le chiffre $d \in \{0, \ldots, 9\}$ représenté par `d` (astuce : utilisez la division entière et le modulo).

Ex. 10.7. Une fonction `inverse(n)` qui renvoie le miroir d'un entier positif n. Par exemple le miroir de 475 est 574.

Ex. 10.8. Une fonction `est_multiple(n,d)` qui renvoie `True` si et seulement si l'entier positif `n` est un multiple de l'entier positif `d`. Vous ne pouvez pas utiliser les opérateurs `//`, ni `/`, ni `%`.

Ex. 10.9. Une fonction `div_entiere(n,d)` qui renvoie la division entière entre n et d (i.e. $n//d$) sans utiliser l'opérateur $//$.

Ex. 10.10.* Une fonction `concatenation(L1,L2)` qui renvoie une liste `L` - la concatenation de listes `L1` et `L2`. par exemple : si `L1 = [1,2]` et `L2 = [3,4]`, alors la fonction `concatenation(L1,L2)` doit renvoyer la liste `[1,2,3,4]`. Vous ne pouvez pas utiliser l'opérateur +, ni la méthode `extend()`.

Chapitre 11

Fichiers et exceptions

Exercices préparatoires

Matière à réviser :
- la fonction `open(file,mode)` avec modes d'ouverture *read*, *write* et *append* ;
- les méthodes `close()`, `write()`, `read()`, `readline()`, `readlines()`, `seek()` sur les objets fichiers ;
- le module `os` et la notion de chemins *absolus* et *relatifs* ;
- les exception plus fréquentes : `ValueError`, `TypeError`, `IndexError`, `IOError` ;
- lever une exception via `raise` ;
- gérer des exceptions via `try-except` ;
- les fonctions `ord()` et `chr()` (voir exercice 4.7, p. 18).

Lisez le *Mode d'emploi introductif pour les salles du NO4 et NO3*, partie « la console Linux ».

Prép. 11.1. Écrivez une fonction `lecture(nomFichier)` qui affiche le contenu du fichier.

Prép. 11.2. Écrivez une fonction `ecriture(nomFichier,chaine)` qui crée un fichier vide portant le nom `nomFichier` (ou, s'il existe, vide ce fichier) et écrit la chaîne de caractères `chaine` dans celui-ci.

Prép. 11.3. Écrivez une fonction `ajouter(nomFichier,chaine)` qui ajoute la chaîne de caractères `chaine` à la fin du fichier dont le nom est la chaîne de caractères `nomFichier`.

Prép. 11.4. Les fonctions manipulant des fichiers lèvent, en cas de problème, une exception de type `IOError`. Écrivez un code principal utilisant la fonction écrite à l'exercice préparatoire 11.1 et qui gère correctement cette exception. Ainsi, si on tente d'ouvrir un fichier inexistant en lecture, votre code devra le signaler par un message d'erreur à l'utilisateur plutôt que de faire planter l'interpréteur.

Prép. 11.5. Montrez quels seront les résultats du code ci-dessous. Expliquez brièvement ce que doit contenir le fichier lu pour déclencher chacun des cas d'exception.

```
try:
  f = open('myfile.txt')
  s = f.readline()
  i = int(s.strip())
except IOError:
  print("I/O error.")
except ValueError:
```

```
  print("Could not convert data to an integer.")
except:
  print("Unexpected error.")
  raise
```

Exercices en séance

Ex. 11.1. Écrivez une fonction `wc(nomFichier)` qui doit ouvrir le fichier en question et renvoyer le nombre de caractères (sans compter les caractères de retour à la ligne), le nombre de mots et le nombre des lignes du fichier. Nous définissons ici un mot comme étant une chaîne de caractères (maximale) répondant *True* à la méthode `isalnum()`.

Ex. 11.2. Écrivez une fonction `replace(in_path, out_path, pattern, subst)` qui doit ouvrir le fichier dont le chemin est `in_path` et remplacer dans ce dernier toutes les occurrences du string `pattern` par `subst`. Le résultat de cette modification devra être écrite dans le fichier de chemin `out_path`.

Ex. 11.3. À l'aide d'un dictionnaire, écrivez les fonctions suivantes :

- `file_histogram(fileName)` qui prend en paramètre le nom, sous forme d'une chaîne de caractères, d'un fichier texte et qui renvoie un dictionnaire contenant la fréquence absolue (c'est-à-dire le nombre d'occurrences) de chaque lettre dans le texte contenu dans le fichier.
- `vowels_histogram(fileName)` qui prend en paramètre le nom, sous forme d'une chaîne de caractères, d'un fichier texte et qui renvoie un dictionnaire contenant la fréquence absolue des chaque suite de voyelles (par exemple : « i », « e », « oe », « oui », « eui », « you », etc.). Notez que si on trouve « oe » par exemple, il ne faut pas compter une occurrence de « o » ni de « e ». *Vous ne comptabiliserez pas les voyelles avec accent, ... (uniquement les suites de « a », « e », « i », « o », « u », « y »).*
- `words_by_length(fileName)` qui prend en paramètre le nom, sous forme d'une chaîne de caractères, d'un fichier texte et qui renvoie un dictionnaire associant à une valeur entière ℓ qui correspond à une longueur d'un mot de `fileName`, l'ensemble des mots dans le fichier de longueur ℓ. *Ici, vous supposerez qu'un mot est une séquence de caractères alphabétiques (utilisez la méthode isalpha(). De plus mettez vos résultats en minuscules grâce à la méthode* `lower`).

Ex. 11.4. `belongs_to_dictionary` est une fonction prenant en paramètre une chaîne de caractères et vérifie si elle représente un mot qui figure dans la liste des mots contenus dans le fichier `words.txt`, auquel cas elle renverra `True`. Sinon, la fonction renvoie `False`. Attention : les mots du fichier `words.txt` seront stockés ligne par ligne dans le fichier.

Ex. 11.5. Reprenez la fonction `trace(M)` écrite à l'exercice 6.3 (p. 26) et ajoutez-y la capture avec une ou plusieurs exceptions des erreurs pouvant survenir dans le cas où la matrice ne serait pas adaptée pour le calcul de trace (c'est-à-dire quand elle n'est pas carrée ou que les éléments de la diagonale ne peuvent être sommés, par exemple si on a un mélange de nombres et de chaînes de caractères).

```
def trace(M):
  dimension = len(M)
  if dimension != len(M[0]):
    res = None
  else:
    res = 0
```

```
  for i in range(dimension):
    res += M[i][i]
return res
```

Chapitre 12

Introduction aux classes

Exercices préparatoires

Matière à réviser :
- notions de classe, instance, attribut,
- différence entre fonction pure et méthode d'instance,
- méthode : `__init__`, `__str__`, `__repr__`,
- surcharge d'opérateur.

Prép. 12.1. Que fait le code suivant ? Expliquez.

```
class A:
  def __init__(self,msg="bright"):
    self.attr = msg

  def __repr__(self):
    return self.attr

  def set(self, msg):
    self.attr = msg

x = A()
print(x)
y = A("side of life")
print(y)
y.set(x.attr)
print(y)
```

Prép. 12.2. Ecrivez une classe `Point` qui va définir un point dans un espace de dimension 3. Nous vous demandons de définir un constructeur avec valeurs par défaut, de définir la méthode `__repr__(self)` de la classe pour pouvoir utiliser `print()` sur vos objets Point et de définir la méthode `distance(self, point)` qui prend un objet de type Point en entrée et qui renvoie la distance entre les deux points.

Exercices en séance

Ex. 12.1. Ecrivez une classe `StopWatch` qui modélise un chronomètre. Cette classe doit contenir les méthodes suivantes :
- `__init__` qui crée un nouveau chronomètre et le démarre.

- `__repr__` qui renvoie une représentation de type sting du chronomètre sous le format “StopWatch(time1, time2)” où time1 donne le moment de la création ou du dernier lancement (start) du chronomètre, et time2, le moment du dernier arrêt du chronomètre et le string None si le chronomètre n’a pas encore été arrêté.
- `__str__` qui renvoie la même information que `__repr__` (`__str__` est utilisé lors des print),
- `get_start_time` qui renvoie l’heure à laquelle le chronomètre a été lancé (pour la dernière fois).
- `get_end_time` qui renvoie l’heure à laquelle le chronomètre a été arrêté. Une exception sera levée s’il est en train de tourner.
- `start` qui relance le chronomètre (qu’il soit arrêté ou non).
- `stop` qui arrête le chronomètre.
- `get_elapsed_time` qui renvoie le temps écoulé en secondes depuis le dernier lancement du chronomètre (s’il est en train de tourner), ou le temps écoulé entre le dernier départ et le dernier arrêt si le chronomètre a été arrêté.

Contrainte : utilisez le module `time` fourni par Python, en particulier pour initialiser vos chronomètres, utilisez la méthode `time.time()`.

Ex. 12.2. Ecrivez une classe `Monome`. Un monôme est un polynôme composé d’un seul terme. Par exemple, $3x^4$ ou $7x^5$ ou encore 8 sont des monômes. Un monôme est caractérisé par deux attributs :
- son `coefficient` de type flaot et
- son `degré` de type naturel.

Votre classe devra donc comporter
- deux attributs,
- une méthode d’initialisation `__init__(coefficient, degre)`,
- deux méthodes d’accès, respectivement `get_coefficient` et `get_degre` qui renvoient les valeurs des attributs.
- Enfin, les méthodes `__repr__` et `__str__`.

Votre classe devra donc comporter deux attributs, une méthode d’initialisation avec valeurs par défaut ainsi que deux méthodes d’accès (*getters*) qui renvoient les valeurs des attributs.

Ex. 12.3. Définissez les méthodes suivantes :
- `__add__`, `__sub__`, `__mul__`, `__truediv__`, `__floordiv__`,
- `__lt__`, `__le__`, `__gt__`, `__ge__`, `__eq__`

pour la classe `Monome` définie précédemment en respectant les contraintes suivantes :
- le méthode `__add__`, `__sub__`, `__mul__`, `__truediv__`, doivent renvoyer un monôme ;
- si les monômes ont des degrés différents, les méthodes `__add__` et `__sub__`, doivent lever une exception ;
- nous souhaitons que la relation d’ordre entre deux monômes soit la suivante : $a^x \ \langle op \rangle \ b^y \iff x \ \langle op \rangle \ y$, où $\langle op \rangle$ est un opérateur de l’ensemble $\{<, \leq, =, \geq, >\}$.

  Exemple : $2x^5 > 3x^4$ est vrai .

Ex. 12.4. Ecrivez une classe `Polynome` qui va définir un polynôme. Un polynôme est une somme finie de monômes ; nous pouvons donc représenter un polynôme par une liste de monômes et utiliser la définition de la classe `Monome` de l’exercice précédant. Aucun coefficient de monôme ne sera nul excepté pour le polynôme 0.0 qui contient dans sa liste le seul `Monome(0.0,0)`. Deux Monômes d’un Polynôme n’ont jamais le même degré. Si deux ou

plusieurs Monômes introduits lors de l'initialisation ou comme résultat d'une méthode sont de même degré, votre méthode doit fusionner ceux-ci en les additionnant. Un polynôme contient toujours au moins un monôme ; par défaut le monôme unique $0.0x^0$. Nous vous demandons d'écrire les méthodes

- `__init__` qui crée un Polynome à partir des monômes passés en paramètre : votre méthode doit trier les Monomes par degré croissant et s'assurer que deux Monomes du Polynôme n'ont jamais le même degré et qu'il y ai au moins un Monôme dans le polynôme créé.
- `__repr__` qui donne, pour un polynôme p, une représentation normalisée de p dans le format `Polynome(Monome_1, Monome_2, ...)` où les `Monome_i` sont les représentations (repr) des monômes de p par ordre *croissant* de degré.
- `__str__` qui formate l'affichage du polynôme en utilisant le formatage de l'impression de Monome par ordre *décroissant* de degré.

```
>>> p = Polynome(Monome(-2.0,4), Monome(3.0,5),
...     Monome(9.0,0), Monome(-11.0,1))
>>> print(p)
+3.0 x^ 5 -2.0 x^ 4 -11.0 x +9.0
>>> p
Polynome(Monome(9.0, 0), Monome(-11.0, 1), Monome(-2.0, 4), Monome(3.0, 5))
>>> q = Polynome(Monome(-2.0,4), Monome(2.0,4))
>>> print(q)
+0.0
>>> q
Polynome(Monome(0.0, 0))
>>> q = Polynome(Monome(-2.0,4),Monome(2.0,4),Monome(35.0,1))
>>> print(q)
+35.0 x +0.0
>>> q
Polynome(Monome(0.0, 0), Monome(35.0, 1))
>>> r=Polynome()
>>> r
Polynome(Monome(0.0, 0))
>>>
```

Conseil : Pour la définition de la méthode `__init__`, un *gather* peut être utile.

Ex. 12.5.* Définissez les méthodes `__add__` et `__mult__` sur la classe `Polynome` qui permettent de faire l'addition et la multiplication entre deux polynômes.

```
>>> p1 = Polynome(Monome(2,4), Monome(3,5), Monome(9,0))
>>> p2 = Polynome(Monome(2,5), Monome(4,0), Monome(10,1))
>>> p3 = p1 + p2
>>> p4 = p1 * p2
>>> print(p3)
+5.0 x^ 5 +2.0 x^ 4 +10.0 x +13.0
>>> print(p4)
+6.0 x^ 10 +4.0 x^ 9 +30.0 x^ 6 +50.0 x^ 5 +8.0 x^ 4 +90.0 x +36.0
```

Ex. 12.6. Ecrivez une classe `Rational` qui va définir un nombre rationnel. Un nombre rationnel est un nombre qui peut s'exprimer comme le quotient de deux entiers $\frac{a}{b}$, où a et b sont deux entiers (avec b non nul). On appelle a le numérateur et b le dénominateur. Votre classe

devra avoir deux champs attributs et définir les méthodes suivantes : (`__init__`, `__repr__`, `__str__`, `__add__`, `__sub__`, `__mul__`, `__div__`).

Ex. 12.7. ** Ajoutez à la classe `Polynome` la méthode `composition` qui va faire la composition entre deux polynômes.

Exemple : Si pour tout réel x :

$$\begin{array}{rcl} f(x) & = & -3.x^2 + 4.x - 2 \\ g(x) & = & 4.x - 1 \end{array}$$

alors le polynôme $f \circ g$ est le polynôme défini pour tout réel x par :

$$\begin{array}{rcl} (f \circ g)(x) & = & f\big(g(x)\big) \\ & = & -3.[\ g(x)\ ]^2 + 4.[\ g(x)\ ] - 2 \\ & = & -3.[\ 4.x - 1\ ]^2 + 4.[\ 4.x - 1\ ] - 2 \\ & = & -3.[\ 16.x^2 - 8.x + 1\ ] + 4.[\ 4.x - 1\ ] - 2 \\ & = & -48.x^2 + 24.x - 3 + 16.x - 4 - 2 \\ & = & -48.x^2 + 40.x - 9 \end{array}$$

Par contre, $g \circ f$ est le polynôme défini pour tout réel x par :

$$\begin{array}{rcl} (g \circ f)(x) & = & g\big(f(x)\big) \\ & = & 4.[\ f(x)\ ] - 1 \\ & = & 4.[\ -3.x^2 + 4.x - 2\ ] - 1 \\ & = & -12.x^2 + 16.x - 8 - 1 \\ & = & -12.x^2 + 16.x - 9 \end{array}$$

Chapitre 13

Révision

Exercices préparatoires

Prép. 13.1. Revoir toute la matière :-)

Exercices en séance

Ex. 13.1. Écrivez une fonction `multiple9` qui prend un paramètre entier $n \in \{1, \ldots, 9\}$ et qui renvoie le produit de n par 9 sous forme d'une chaîne de caractères, sans utiliser l'opérateur de multiplication ni de boucles.

Ex. 13.2. Ecrivez une fonction `compress` correspondante à l'exercice 5.15

Ex. 13.3. **Pendu (mini-projet)** Nous vous demandons de développer un jeu du pendu. Dans ce dernier, le joueur essaie de deviner en un nombre limité de tentatives, lettre par lettre, un mot choisi par l'ordinateur. Ce dernier choisira au hasard un des mots contenu dans le fichier `dictionary.txt`. Le joueur n'a droit qu'à dix tentatives infructueuses (à la 10e erreur, le joueur a perdu). À chaque étape, un récapitulatif de l'état du jeu (c'est-à-dire le nombre restant de tentatives infructueuses, les lettres déjà jouées, ainsi que le mot à deviner dans lequel chaque lettre encore non trouvée est représentée par une astérisque) doit être affiché avant le choix suivant de lettre du joueur.
À chaque fois que le joueur entrera une lettre, le programme vérifiera si ce dernier est dans le mot caché. Si c'est le cas, il ajoute les nouvelles lettres dévoilées, sinon le nombre de tentatives restantes est décrémenté. Si le nombre de tentatives restantes atteint 0, le joueur a perdu. Si l'entièreté du mot est dévoilé, la partie est gagnée et le score est affiché. Ce dernier est calculé à l'aide de la formule suivante :

$$\text{score} = \ell + r$$

où ℓ est la longueur du mot et r le nombre de tentatives restantes. Pour le choix au hasard du mot, nous vous demandons d'utiliser la bibliothèque `random` et `randint()` plus particulièrement.

Ex. 13.4. **Checksum (mini-projet)** Les donnes peuvent parfois être perdu ou corrompu pendant leur transmission. On vous demande d'implémenter un *code détecteur d'erreur* et un *code correcteur d'erreur*. Ces codes permettent de détecter de de corriger les erreurs éventuelles de transmission.
Dans ce mini-projet supposez que le fichier texte ne contient que des caractères 0 et des caractères 1 et que tous les lignes ont la même longueur.

Code détecteur L'idée de ce code est d'ajouter des informations redondantes dans le message. Nous allons diviser le fichier en blocs et ajouter un bit à chaque bloc pour que le nombre de bits à 1 soit impaire. Tous les nouveaux bits (les bits de parité) qu'on calcule ainsi constituent un *checksum*.

1. Écrivez une fonction $addChecksum(filename)$ qui lit le contenu d'un fichier, calcule le checksum et l'ajoute à la fin de fichier. Prenez donc une ligne pour un bloc, voir exemple 13.1.
2. Écrivez une fonction $verifyChecksum(filename)$ qui lit un fichier avec le checksum et vérifie si le checksum est correcte (renvoie $True$ si c'est le cas).

File :

```
1 0 1 1
0 0 0 1
1 0 1 0
```

Les bits de parité qu'il faut ajouter : 0 (ligne 1), 0 (ligne 2), 1 (ligne 3).
Apres l'execution de addChecksum :

```
1 0 1 1
0 0 0 1
1 0 1 0
0 0 1
```

FIGURE 13.1 – Exemple addChecksum(filename).

Code correcteur L'idée de ce code est de modifier le code détecteur, pour pouvoir aussi corriger des erreurs. On va donc ajouter les bits de parité pour chaque ligne et pour chaque colonne, voir l'exemple Figure 13.2 . Ce code permet de corriger au plus une erreur.

1. Ecrivez une fonction $addChecksumCorr(filename)$ qui lit le contenu d'un fichier, calcule le checksum et l'ajoute à la fin de fichier.
2. Ecrivez une fonction $verifyAndCorrect(filename)$ qui lit un fichier avec le checksum, verifie si le checksum est correcte et corrige le fichier si le fichier est corrompu.

Ex. 13.5. ** Faites l'exercice 13.4 sans supposer que le fichier contient que des 1 et des 0 et sans supposer que tous les lignes ont la même longueur.

Ex. 13.6. Écrivez une fonction `deepprint(dico, depth)`, qui va afficher les éléments d'un dictionnaire en précisant pour chaque élément du dictionnaire la clé et sa valeur. Si la valeur est elle-même un dictionnaire, il faudra effectuer récursivement son affichage en indentant l'affichage ; le paramètre `depth` est en entier qui permet de préciser à quel niveau d'indentation on se situe (0 signifie pas d'indentation, 1 signifie qu'on a un niveau d'indentation, etc.). Voici un exemple d'affichage :

```
Nom: Pierre-Paul
Pr\'enom: Jacques
Age: 26
Cours:
```

File :

```
1 0 0 1
0 0 0 1
1 0 1 0
```

Calcule de bits de parité :

```
1 0 0 1  1
0 0 0 1  0
1 0 1 0  1

1 1 0 1
```

Fichier apres l'execution de addChecksumCorr :

```
1 0 1 1
0 0 0 1
1 0 1 0
1 0 1
1 1 0 1
```

FIGURE 13.2 – Exemple addChecksum(filename).

```
  INFO-F-101:
    NoteFinale: 14
    InterroJanvier: 12
    Projets: 10
  INFO-F-102: 17
Matricule: 372910
```

Ex. 13.7. On stocke dans un fichier le nom et l'adresse de différentes personnes (une personne et son adresse par ligne). Par exemple :

```
David Roman#Rue des chateaux, 123#1100 Youplala#Belgique
Eric Degeers#Avenue de l'avenue, 13#11800 Mouahahah#France
John Meersman#Route de la vie, 55#1000 Forest#Belgique
...
```

Vous devez réaliser un programme qui permettra à l'utilisateur d'afficher ces informations selon différents tris :
– En fonction du nom, puis du code postal, puis du pays
– En fonction du pays, puis de la rue, puis du nom
– En fonction du code postal, puis du nom
Le programme devra continuellement demander à l'utilisateur comment il veut afficher les informations jusqu'à ce que ce dernier demande de stopper le programme.

Ex. 13.8. On vous demande d'implémenter la fonction `tassement` qui prends en argument une liste `L` (qui contient des nombres naturels). La fonction doit modifier la liste `L` pour que tous les éléments 0 se retrouvent à la fin de la liste. On vous demande d'implémenter cette fonction de deux façons (voir les exemaples) :
– L'ordre de tous les éléments différents de 0 peut être modifié (`tassementNonOrd`)
– L'ordre de tous les éléments différents de 0 ne dois pas changer (`tassementOrd`),

Exemple :

```
>>> L = [1,4,2,0,4,0,3,2,0,0,1]
>>> tassementOrd(L)
>>> print(L)
>>> [1,4,2,4,3,2,1,0,0,0,0]
>>> L = [1,4,2,0,4,0,3,2,0,0,1]
>>> tassementNonOrd(L)
>>> print(L)
>>> [1,4,2,1,4,2,3,0,0,0,0]
```

Ex. 13.9. Écrivez une fonction `appartient` qui prend deux arguments, le premier est une chaîne de caractères, le deuxième est une liste de chaînes de caractères. La fonction vérifie l'appartenance de chaque élément de la liste dans le premier argument. Si le test est vérifié l'élément est ajouté à une première liste, sinon il est ajouté dans une autre liste. La fonction renvoie ensuite les deux listes crées. (Note : la fonction ne peut pas faire appel à la fonction `find`)

Ex. 13.10. (Examen Septembre 2006, Info-f-206)
Un *nombre parfait* est un nombre entier naturel qui est égal à la somme de ses diviseurs, y compris 1, mais excepté lui-même. On vous demande d'écrire une fonction `nombre_parfait(nbr)` qui renvoie la valeur booléenne `true` si nbr est un nombre parfait et la valeur `false` sinon.
Exemples de nombres parfaits :

```
6  =  1 + 2 + 3\\
28  =  1 + 2 + 4 + 7 + 14\\
496 =  1 + 2 + 4 + 8 + 16 + 31 + 62 + 124 + 248
```

Ex. 13.11. (Examen bidon 2012, Info-f-206)
On considère des chaînes de caractères dans l'alphabet $\{A, C, G, T\}$, représentant des séquences ADN. Une telle chaîne est dite *complémentaire* d'une autre, si on obtient la deuxième en remplaçant chaque occurrence de la lettre A par T, T par A, G par C, et C par G dans la première. Par exemple, les séquences $ACCGAT$ et $TGGCTA$ sont complémentaires.

Ecrire une fonction qui reçoit en paramètre une liste de telles chaînes, et renvoie une nouvelle liste dans laquelle les paires complémentaires sont éliminées. Pour chaque paire complémentaire présente dans la liste de départ, seule la seconde chaîne de la paire sera conservée dans la liste résultat. Par exemple, la liste suivante :

```
['ATCC', 'ACGG', 'TGCC', 'ACC', 'TAGG']
```

contient deux paires complémentaires : `'ACGG'` et `'TGCC'` d'une part, et `'ATCC'` et `'TAGG'` d'autre part. On doit éliminer la première chaîne (dans l'ordre de la liste) de chaque paire. La liste renvoyée par la fonction sera donc :

```
['TGCC', 'ACC', 'TAGG']
```

On supposera que toutes les chaînes de la liste de départ sont distinctes.

Ex. 13.12.* (Examen Janvier 2013)
On vous demande d'implémenter la fonction `alphaCount()` qui prend en argument une chaîne de caractères `text`. Vous devez implémenter la fonction `alphaCount()` de deux façons différentes :

1. vous avez le droit d'utiliser tous les outils fournis par *Python*,
2. vous ne pouvez pas utiliser :
   – l'operateur `in`,
   – les fonctions `set()`, `list()`, `str()`,
   – les méthodes sur des strings, sur des sets ou sur des listes.

La fonction `alphaCount()` doit renvoyer un entier – le nombre de lettres différentes utilisées dans la chaîne `text`. La fonction `alphaCount()` ne doit pas compter les espaces, les nombres, ni les symboles de ponctuation. Les majuscules et les minuscules sont considérées comme la même lettre (e.g. les symboles "b" et "B" représentent la même lettre). Voir les exemples sur la Figure 13.3.

```
>>> alphaCount("bonjour")
>>> 6
>>> alphaCount("acacia")
>>> 3
>>> alphaCount("AaAaAa")
>>> 1
>>> alphaCount("Buvez de ce whisky que le patron juge fameux.")
>>> 26
>>> alphaCount("Monsieur Jack, vous dactylographiez bien mieux que votre ami Wolf!")
>>> 26
>>> alphaCount("Python 3 : alphaCount()")
>>> 10
```

FIGURE 13.3 – Exemple : les appels de la fonction `alphaCount()`.

Notez qu'il est possible d'implémenter la fonction `alphaCount()` avec une complexité en $O(len(text))$.
Vous pouvez supposer que tous les caractères sont en `ASCII` et que `text` ne contient pas de caractères accentués.

Ex. 13.13.* (Examen Janvier 2012)
La notation polonaise est aussi connue sous le nom de *notation préfixée*. L'idée de cette notation est simple : on écrit d'abord l'opérateur et ensuite les deux opérandes (par exemple « + 2 3 »), par opposition à la notation classique dite *infixe* où l'opérateur est placé entre les deux opérandes (par exemple « 2 + 3 »), voir Figure 13.4.
On vous demande d'écrire une fonction `evaluate` qui prend en paramètre une liste `expression` et qui renvoie un entier `result`, résultat de l'évaluation de l'expression représentée par `expression`.
La liste `expression` est structurée de la façon suivante :
– chaque élément est un *string* ;
– chaque élément représente soit un entier, soit un opérateur ;
– les éléments se trouvent dans la liste suivant l'ordre de la notation polonaise (en d'autres termes, nous supposons que la liste est une expression valide).
Voici la liste des opérations possibles avec leurs représentations dans la liste :
– `"+"` : somme
– `"-"` : différence
– `"*"` : produit
– `"/"` : division entière
– `"%"` : reste de la division

```
Expression :
12 + 3 - 4 * 2
Notation polonaise correspondante :
- + 12 3 * 4 2
Représentation sous forme de liste :
["-", "+", "12", "3", "*", "4", "2"]
Résultat: 7
```

FIGURE 13.4 – Exemple : notation polonaise, représentation de l'expression sous forme d'une liste.

Vous pouvez supposer que la liste est correctement structurée, c'est-à-dire que l'ordre et le nombre d'éléments sont corrects. Votre fonction devra toutefois signaler par le biais d'une exception l'éventualité d'une division par zéro.
Essayez d'utiliser le moins de `if-else` possible.
Vous ne pouvez pas utiliser la fonction `eval()` de Python.
Vous pouvez définir d'autres fonctions et écrire du code en plus pour simplifier le code de la fonction `evaluate()`.
Voici encore quelques exemples de liste `expression` :

```
Expression:
1 + 1 + 1 + 1 + 1
Représentation sous forme d'une liste:
["+","+","+","+", "1", "1", "1", "1", "1"]
Résultat: 5

Expression:
((5 - 3) + (1 % 2)) * 8
Représentation sous forme d'une liste:
["*", "+", "-", "5", "3", "%", "1", "2", "8"]
Résultat: 24
```

FIGURE 13.5 – Exemples.

Ex. 13.14.* (Examen Janvier 2013)
Le problème de partition consiste à découper un ensemble d'entiers L en deux partitions L_1 et L_2 tel que la somme des éléments du premier ensemble soit égale à la somme des éléments du second.
Par exemple, supposons que L vaut `[10,4,9,5,3,7]`. Dans ce cas, une solution au problème de partition appliqué à L est L_1 qui vaut `[10,9]` et L_2 qui vaut `[4,5,3,7]`. En effet, la somme des éléments de L_1 est la même que la somme des éléments de L_2. Plus précisément la somme est égale à 19 dans les deux partitions.
On vous demande d'écrire une fonction partition qui résout le problème de partition. Plus précisément, votre fonction prendra en entrée une liste d'entiers L et renverra deux listes L_1 et L_2 à l'aide d'un tuple. L_1 et L_2 formeront une partition de L. De plus, la somme des éléments de L_1 devra être égale à la somme des éléments de L_2.
Notez que chaque ensemble d'éléments L n'a pas forcément de solution. Par exemple la liste `[4,5]` n'a pas de solution. Nous supposerons que la liste L donnée en entrée de votre fonction

contient une solution.

Annexe A

Swampy Turtle

Exercices préparatoires

Matière à réviser :
- géométrie euclidienne de base ;
- angles supplémentaires, complémentaires ;
- périmètre d'un polygône, circonférence d'un cercle ;
- somme des angles dans un polygône régulier ;
- angles d'un polygône régulier.

Exercices en séance

Pour cette séance, vous devez d'abord télécharger *Swampy* pour Python 3 sur le site :

`http://swampy.googlecode.com/files/swampy.1.4.python3.zip`

Une fois le dossier décompressé, créez-y un fichier <*filename*>*.py*. Pour commencer, tapez le code suivant dans le fichier que vous venez de créer :

```
import turtle

turtle.reset()
```

Ce morceau de code ne fait que créer un monde et une tortue. Dans Turtle, chaque tortue peut avancer (`forward`), tourner à gauche (`left`) ou tourner à droite (`right`). De plus, sous chaque tortue se trouve un crayon permettant de tracer un trait si le crayon est baissé. La commande `up` permet de lever le crayon alors que la commande `down` permet de le baisser. Les fonctions `left` et `right` prennent un paramètre qui représente l'angle de rotation : `turtle.left(45)` fera tourner la tortue de 45 degrés vers la gauche.
Pour tracer un angle droit, il faut ajouter (après avoir créé la tortue `turtle`) le code suivant :

```
turtle.forward(100)
turtle.left(90)
turtle.forward(100)
```

Vérifiez que ces commandes dessinent bien un angle droit.

Ex. A.1. Modifier les commandes de sorte à dessiner un carré.

Ex. A.2. Écrivez une fonction `square` qui prend en paramètre une tortue `myTurtle` et qui lui fait dessiner un carré. Appelez ensuite cette fonction en lui passant la tortue `turtle` en paramètre.

Ex. A.3. Modifiez la fonction `square` en lui ajoutant un paramètre `length` qui représentera la longueur des côtés du carré. Testez votre fonction avec différentes longueurs.

Ex. A.4. Faites une copie de la fonction `square` et nommez-la `polygon`. Cette fonction prendra un paramètre supplémentaire `n` et devra dessiner un polygône régulier à `n` côtés.

Ex. A.5. Écrivez une fonction `circle` qui prend en paramètres une tortue `myTurtle` et un rayon `r`. Cette fonction dessinera un cercle de manière approximative à l'aide de la fonction `polygon` (astuce : faites en sorte que length $\times$ n = circonférence).

Ex. A.6. Écrivez une version plus spécifique de `circle`, appelée `arc`, qui prend un paramètre supplémentaire `angle` exprimé en degrés et déterminant la portion de cercle à tracer.

Ex. A.7. * **(Examen de juin 2011)** Il pourrait être utile, pour certaines applications, de pouvoir utiliser la tortue en précisant plutôt une liste de points dans le plan par laquelle elle doit passer. Notamment, une telle fonctionnalité permettrait de plus aisément utiliser Turtle pour dessiner des figures mathématiques décrites plus facilement sous forme d'équation polaire (reliant un rayon à un angle) que sous forme cartésienne (reliant une abcisse à une ordonnée), tels des cercles ou des spirales.
Nous vous demandons en premier lieu d'écrire une fonction `relier_points()` qui prendra en paramètres une tortue t ainsi qu'un nombre arbitraire de tuples de deux entiers (x_1, y_1), (x_2, y_2), ..., (x_n, y_n) représentant des points dans le plan. L'idée de cette fonction sera de considérer que la position courante de la tortue est l'origine $(0, 0)$ et d'ensuite la faire passer dans l'ordre par tous les points (x_1, y_1), (x_2, y_2), etc. Pour ce faire, l'algorithme suivant peut être utilisé :

1. Soit $i = 0$
2. Considérer le point (x_i, y_i) dans la liste L avec $x_0 = y_0 = 0$
3. Calculer $(\Delta x, \Delta y) = (x_{i+1} - x_i, y_{i+1} - y_i)$
4. Calculer $d = \sqrt{(\Delta x)^2 + (\Delta y)^2}$
5. Si $\Delta x > 0$, calculer $\alpha = \mathrm{arctg}(\frac{\Delta y}{\Delta x})$. Si $\Delta x < 0$, calculer $\alpha = \mathrm{arctg}(\frac{\Delta y}{\Delta x}) + \pi$. Sinon (si $\Delta x = 0$), il y a trois autres cas à considérer : si $\Delta y = 0$, alors $\alpha = 0$; si $\Delta y > 0$, alors $\alpha = \frac{\pi}{2}$; sinon $\alpha = -\frac{\pi}{2}$.
6. Faire tourner la tortue de $\frac{360\alpha}{2\pi}$ degrés vers la gauche (`left`)
7. Avancer la tortue d'une distance d (`forward`)
8. Faire tourner la tortue de $\frac{360\alpha}{2\pi}$ degrés vers la droite (`rt`)
9. Incrémenter i et recommencer à l'étape 2 si $i \leqslant n$

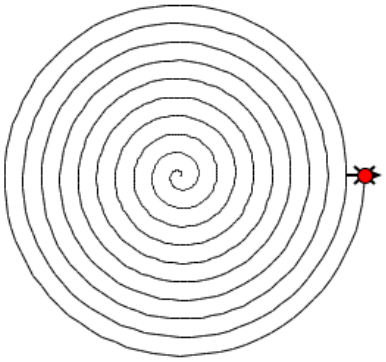

FIGURE A.1 – Spirale d'Archimède ($k = 2$) avec Turtle.

Dans un second temps, nous vous demandons d'implémenter une fonction `spirale()` d'un seul paramètre k et qui renverra une liste de points permettant d'approximer une *spirale d'Archimède*. Celles-ci se caractérisent par une équation en coordonnées polaires de la forme $\rho(\theta) = k\theta$ où ρ est le rayon, θ est l'angle et k est un nombre réel strictement positif qui caractérise la spirale. Une propriété de ces objets mathématiques est d'avoir une distance partout égale à $2k\pi$ entre les bras de la spirale (formellement, $\rho(\theta + 2\pi) = \rho(\theta) + 2k\pi$). Pour obtenir une liste de points (partielle) à partir d'une équation quelconque en coordonnées polaires $\rho(\theta)$, l'algorithme suivant peut être utilisé :

1. Soit $\theta = 0$
2. Calculer $d = \rho(\theta)$

3. Calculer le point (x, y) correspondant par les relations $x = d \cos \theta$ et $y = d \sin \theta$
4. Augmenter θ de $\frac{\pi}{42}$ et recommencer à l'étape 2 jusqu'à ce que $\theta > 20\pi$.

Nous vous demandons enfin d'écrire une fonction `dessin_spirale()` ayant deux paramètres (une tortue t et le paramètre k de la spirale) et qui utilise les deux fonctions précédentes pour dessiner une spirale d'Archimède de paramètre k. La Figure A.1 montre à quoi ressemble le dessin d'une spirale d'Archimède de paramètre $k = 2$.
Pour vous assister, vous pouvez bien entendu faire appel aux objets adéquats du module `math` de Python, à savoir les fonctions `cos`, `sin` et `atan` (qui implémente arctg) ainsi que la constante `pi`. N'oubliez pas que les fonctions trigonométriques travaillent en radians et non en degrés.

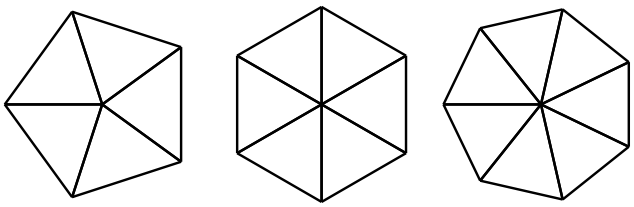

Ex. A.8. ** Écrivez une fonction permettant de dessiner des figures telles :

Ex. A.9. ** Écrivez une fonction permettant de dessiner des figures telles :

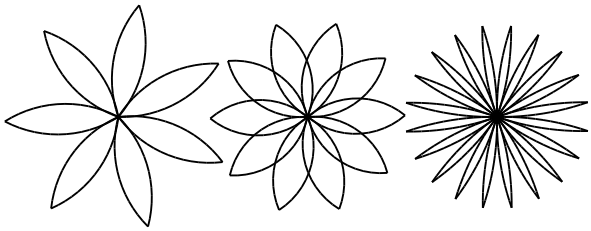

Annexe B

Python Imaging Library

Exercices préparatoires

Matière à réviser :
– les commandes en terminal (`ls`, `cd`, `mkdir`, `cp`, `rm`, `rmdir` et autres).
– *Mode d'emploi introductif pour les salles du NO4 et NO3*, partie « console Linux ».

La bibliothèque PIL ne supporte pas encore Python 3, on travaillera donc avec la version 2 de Python : lancez `python2` plutôt que `python3` dans le terminal. Notez qu'en Python 2, la syntaxe de la fonction `print()` est légèrement différente : on écrit par exemple `print "Hello!"` au lieu de `print("Hello!")`. Une autre différence est le mode de fonctionnement de la division : en Python 3, l'opérateur `//` n'existe pas, le seul opérateur de division est `/`. Si les deux opérandes (numérateur et dénominateur) sont de type `int`, alors la division est entière (comme `//` en Python 3) ; si au moins un des deux opérandes est de type `float`, alors l'opérateur `/` effectue une division réelle (comme `/` en Python 3).

Prép. B.1. En utilisant l'interpréteur `python2`, faites l'exercice 1.3.

Prép. B.2. En utilisant l'interpréteur `python2`, faites l'exercice 1.4.

Prép. B.3. En utilisant l'interpréteur `python2`, faites l'exercice 1.6.

Prép. B.4. Pour cette séance, vous allez avoir besoin de plusieurs images en format `png`. A l'aide de votre éditeur d'images préféré, créez des images en format `png`. Par exemple, GIMP est un excellent logiciel libre d'édition d'images. Entre autres, préparez des images de tailles 500×500 pixels, 800×800 pixels, 800×600 pixels, 600×800 pixels et 100×100 pixels. N'oubliez pas d'apporter ces images au TP.

Prép. B.5. Que fait le code suivant ? Utilisez la fonction `help()` pour vous renseigner sur les fonctions utilisées.

```
import os

def test(x):
  return os.path.isfile(x) and x.split(".")[-1] == "png"

L = os.listdir(".")
L = list(filter(test, L))
print L
```

B.1 Notions de base

Nous allons vous demander de vous familiariser avec une bibliothèque qui vous permet de créer des programmes de traitement d'images. Pour importer la bibliothèque, ouvrir une image et l'afficher, il suffit d'effectuer la suite d'instructions suivantes :

```
>>> import Image
>>> picture = Image.open(nom_de_fichier)
>>> picture.show()
```

Ex. B.1. Créez un dossier de travail pour la séance, mettez-y des images ; ouvrez et affichez celles-ci via l'interpréteur. Utilisez des images en `.png`. Vous remarquerez que le principe est le même que pour l'ouverture d'un fichier via la fonction `open()`.

Ex. B.2. Les images possèdent des informations comme leur taille, leur mode de couleur, leur format, etc. Pour les récupérer, il suffit de faire :

```
>>> picture.size
(2446, 3720)
```

Consultez de la même manière les attributs `mode`, `format`, `format_description`, `filename` et déterminez à quoi correspondent ces informations.

Ex. B.3. Les images sont enregistrées avec la méthode `save`, comme montré dans l'exemple suivant :

```
>>> picture.save(nom_de_fichier, format_du_fichier)
```

On peut créer ce qu'on appelle des *thumbnails* (c'est-à-dire des miniatures) sur base d'un tuple déterminant la taille de la miniature.

```
>>> size = (94,94)
>>> picture.thumbnail(size)
```

Écrivez une fonction `traitement_par_lots(liste_noms, directory)` qui prend en paramètres une liste de noms de fichiers et un string contenant le chemin d'un dossier. La fonction devra ouvrir chaque fichier et en créer un *thumbnail* de taille 128×128 qui sera sauvegardé dans le dossier dont le chemin est fourni par `directory`.

B.2 Modifications et transformations géométriques

Vous pouvez également découper une image à partir d'un rectangle défini par les points supérieurs gauches et inférieurs droits. Ce rectangle est défini par un tuple contenant quatre valeurs `(x1,y1,x2,y2)` et doit être passé en paramètre à la méthode `crop(rectangle)`. Vous pouvez redimensionner l'image avec `resize(tuple)` et lui appliquer une rotation avec `rotate(degree)`. Vous pouvez appliquer des symétries orthogonales avec les appels à la méthode `transpose()` en lui passant, selon que vous désirez une symétrie d'axe vertical ou horizontal respectivement, `Image.FLIP_LEFT_RIGHT` ou `Image.FLIP_TOP_BOTTOM`. Voici un exemple :

```
>>> rectangle = (65,65,800,800)
>>> picture = picture.crop(rectangle)
>>> picture = picture.rotate(90)
>>> picture = picture.transpose(Image.FLIP_TOP_BOTTOM)
```

Ex. B.4. Écrivez une fonction `traitement_miroir(liste_noms)` qui prend en paramètre une liste de noms de fichiers. Vous avez fait une séance de shooting photo, malheureusement l'angle de vue était faite sur un miroir, l'appareil incliné de 30 degrés. Nous vous demandons de traiter toutes ces photos dont la liste des fichiers est passée en paramètre. Ces photos doivent être recadrées avec un rectangle `(30,30,500,500)`, doivent être inversées par rapport à l'axe vertical et subir une rotation permettant de redresser l'image. Le résultat de ces manipulations pour chaque photo doivent remplacer le fichier d'origine.

B.3 Filtres

Vous pouvez également appliquer différents filtres d'image à l'aide du module `ImageFilter`, dont voici un exemple :

```
import ImageFilter

picture2 = picture.filter(ImageFilter.BLUR)
```

Il existe beaucoup d'autres modules de retouche. Si vous voulez aller plus loin, vous pouvez vous documenter sur la bibliothèque disponible à l'adresse suivante :

`http://www.pythonware.com/library/pil/`

Ex. B.5. Jouez maintenant avec la documentation et les différents filtres. Étudiez les modules `ImageFont` et `ImageDraw` ; essayez de les utiliser pour ajouter du texte dans une image.