Ejercicio en clase “IDENTIFICACION DE ELEMENTOS DE UN ARBOL 🎄 ”

.5

Fernando Miguel Olera Juárez

ESTRUCTURA DE DATOS — GTID141

Sara Lizbeth Serna Rodríguez — 21-11-25

Ejercicio 1

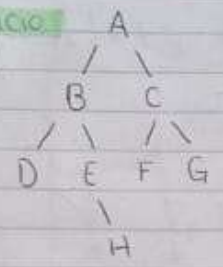

Los nodos sin hijos son hojas, la raíz es donde desciende todo el arbol y tiene hijos y estos a su vez tienen hijos, a parte de hijos son padres

1. A
2. B, C
3. D, H, F, G
4. {B, C} {D, E} {F, G}
5. E
6. D, E

Ejercicio 4

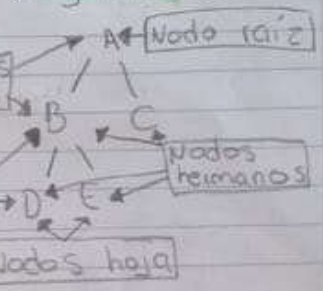

Ejercicio 5

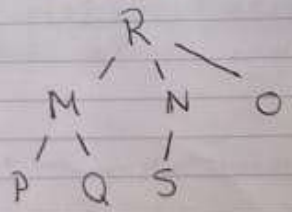

1. P, Q, S, O
2. M, O
3. P, Q
4. M
5. R

Ejercicio 2

1. RAÍZ
2. Hoja
3. Hijo
4. Padre
5. Hermanos
6. Subarbol

Ejercicio 3

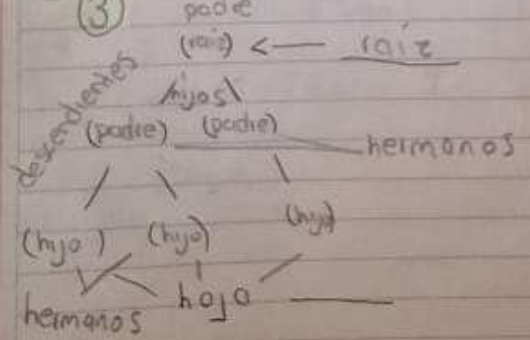