Nom :

Les fractions

Compétences	Évaluation
Écrire une fraction correspondant à une aire.	
Représenter une fraction donnée.	
Lire et écrire des fractions simples.	
Trouver la fraction d'une quantité.	

1 Écris la fraction que représente la partie colorée de chaque figure.

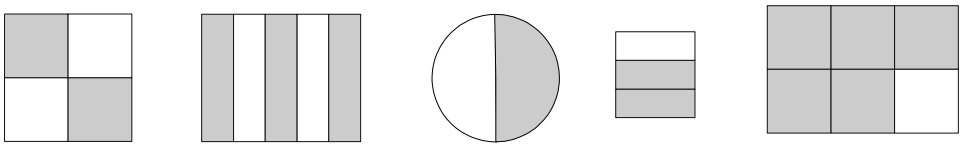

....

2 Colorie la partie de la figure indiquée par la fraction.

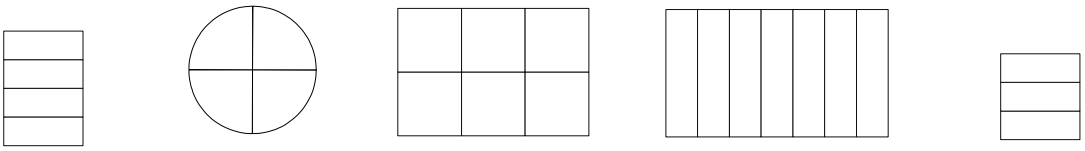

$\frac{3}{4}$ $\frac{2}{4}$ $\frac{4}{6}$ $\frac{5}{7}$ $\frac{1}{3}$

3 Complète le tableau : écris en chiffres.

trois quarts :		quatre dixièmes :	
cinq huitièmes :		un demi :	
deux tiers :		six septièmes :	
un sixième :		Trois neuvièmes :	
Quatre cinquièmes :		Vingt-cinq centièmes :	

مجموعة مدارس قيابي
Groupe Scolaire QIABI