CUESTIONARIO BILINGÜE ESPAÑOL-RUSO
ESPAÑOL-■■■■■■■■ ■■■■■■■■■■

Preguntas de Examen Teórico - Licencia de Conducir
■■■■■■■■ ■■■■■■■■■■■■■■■■ ■■■■■■■■■ - ■■■■■■■■■■■■■■ ■■■■■■

1. resultado de diversos factores, ¿cuáles son?

A. Vehicular y Ambiental.
B. Humano y Vehicular.
C. Humano, Vehicular y Ambiental.

1. ■■■■■■■■■■ ■■■■■■■■■■ ■■■■■■■■■, ¿cuáles son?

■. Vehicur y Ambi■t.
■. Humano y Vehicur.
■. Humano, Vehicur y Ambi■t.

2. ¿A qué factor se deben la mayoría de los siniestros viales?

A. Al humano.
B. Al vehicular.
C. Al ambiental.

2. ■ ■■■■ factor b■ mayoría ■■■■■■s vies?

■. Al humano.
■. Al vehicur.
■. Al ambi■t.

3. durante la circulación?

A. Al estado del pavimento y al clima, en especial.
B. A las condiciones en que se encuentran: el automóvil, la infraestructura vial, las condi -
C. Ninguna de las anteriores.
• Verdadero.
• Falso.

3. ■■ ■■■■■■ ■■■■■■■■■?

■. Al ■■■do pavim■to y ■■■■■■, ■ especi.
■. A ■diciones ■ ■■■ ■cu■tran: ■■■■■■■■■■, infraestructura vi, ■di -
■. Ning ■■■■■riores.
• ■■■■■.
• ■■■■■■■■.

4. ¿A qué se denomina incidente de tránsito o incidente vial?

A. Hecho que puede ser evitado, en el cual se produce daño a persona o cosa, en ocasión
B. Hecho impredecible e inevitable en ocasión de circulación en la vía pública.
C. Hecho, evitable o no, que involucra daños a terceros.
A. No, porque los que tienen responsabilidad son aquellos que conducen cualquier tipo de
B. No, la responsabilidad la asumen aquellos que obtienen una licencia de conducir.

4. ■ ■■■■ nomina incinte ■■■■■■■■ ■■■■■■■■ o ■■■■■■■■ ■■■■■■■■■■■■■?

■. Hecho ■■■ pue r evitado, ■ cu produce daño a ■■■■■■■ o cosa, ■ ocasión

■. Hecho imprecible e inevitable ■ ocasión ■■■■■■■■■ ■ ■■■■■■■■■■■■■ ■■■■■■■.
■. Hecho, evitable o no, ■■■ involucra daños a terceros.
■. ■■■, ■■■■■■■ ■■■ ■■■ ti■■ ■■■■■■■■■■■■■■■■■ son a■■■l ■■■ ■duc■ cuquier tipo
■. ■■■, ■■■■■■■■■■■■■■■■ asum■ a■■■l ■■■ obti■■ ■■■■■■■■■ ■■■■■■■.

5. daños a los bienes." ¿Es correcta esta premisa?

A. Sí, independientemente del tipo de movilidad elegido.
B. No, los peatones son usuarios de la vía pública y no están obligados.
C. Sí pero sólo si estamos conduciendo un vehículo.

5. daños a bi■es." ■■■■■■■■■ ■■ cor■■■■■■■ ■■■ premisa?

■. ■■, inp■di■tem■te tipo movilidad egido.
■. ■■■, ■■■■■■■■■ son usuarios ■■■■■■■■■■■■■ ■■■■■■■ y no están obligados.
■. ■■ ■■ ■■■■■■■ si ■■■mos ■duci■do ■■■■■■■■■■■■■ ■■■■■■■■■.

6. generar un siniestro de tránsito?

A. Daños materiales, costos sanitarios y administrativos.
B. Daños materiales y costos sanitarios.
C. Sólo daños materiales.
A. Asumir la obligación de no entorpecer la circulación y no causar peligro, perjuicios o
B. Acreditar experiencia de manejo en vehículos por más de un año.

6. g■erar ■■■■■■■■-■■■■■■■■■■■■■■ ■■■■■■■■■■■■■■?

■. Daños materies, costos sanitarios y administrativos.
■. Daños materies y costos sanitarios.
■. Sólo daños materies.
■. Asumir obligación no ■torpecer ■■■■■■■■■ y no causar pigro, perjuicios o
■. Acreditar experi■cia manejo ■ ■■■■■■■■■■■■■ ■■■■■■■■■ ■■ ■■■■■■ año.

7. ¿Cuáles son los dos principios básicos de todo sistema de tránsito en el mundo?

A. Velocidad y confort.
B. Fluidez y seguridad.
C. Comodidad y agilidad.
A. A menor cantidad de vehículos, mayor probabilidad de siniestralidad.
B. A mayor cantidad de vehículos, menor probabilidad de siniestralidad.

7. ■■■■■■ son dos principios básicos ■■■■■ sistema ■■■■■■■■■ ■■■■■■■■■ ■ mdo?

■. Vocidad y ■fort.
■. Fluiz y ■■■■■■■■■■■■■■.
■. Comodidad y agilidad.
■. A ■■■■■■■■■■■■■■■■■■■■■ cantidad ■■■■■■■■■■■■■■ ■■■■■■■■■■, mayor probabilidad ■■■iestridad.
■. A mayor cantidad ■■■■■■■■■■■■■■ ■■■■■■■■■■, ■■■■■■■■■ ■■■■■■■■■■■■■■ ■■■iestridad.

8. ¿Qué indica una demarcación horizontal verde?

A. Que en esa intersección hay una ciclovía o bicisenda.
B. Que se aproxima a un cruce ferroviario.
C. Que es un cruce exclusivo de peatones

8. ■■■ indica marcación horizont ver?

■. Que ■ ■■ ■■■■■■■■■■■■■ hay ciclovía o bicis■da.

■. Que aproxima a ■■■■■■■■■■■ ferroviario.

■. Que es ■■■■■■■■■■■ exclusivo ■■■■■■■■■

9. Cuando no hay demarcación de la senda peatonal, ¿por dónde deben cruzar los peatones?

A. Es indistinto, siempre que miren a ambos lados antes de hacerlo.

B. En coincidencia con las paradas de transporte.

9. Cuando no hay marcación s■da peaton, ¿■■ dón b■ cruzar ■■■■■■■■■?

■. Es indistinto, ■■■■■■■ ■■■ mir■ a ambos dos ■■■■■■s hacerlo.

■. En coincincia ■ ■■■das ■■■■■■■■■■.

10. ¿Qué son los carriles exclusivos?

A. Vías con un único sentido de circulación.

B. Bandas longitudinales demarcadas en la calzada, destinadas a la circulación de deter -

C. Lugar por donde circulan ambulancias, bomberos y/o vehículos policiales, en cumpli -

10. ■■■ son ■■■■■■■ exclusivos?

■. Vías ■ único s■tido ■■■■■■■■■.

■. Bandas longitudines marcadas ■ ■■■■■■■■■ ■■■■■■, stinadas a ■■■■■■■■■ ter -

■. Lugar ■■ ■■■ circ ■■■■■■■ ■■■■■■■s, ■■■■■■■■■ y/o ■■■■■■■■■■■■■ ■■■■■■■■■ policies, ■ cumpli -

11. ¿Qué debe hacer usted si su vehículo queda inmovilizado en un túnel?

A. Dejar el vehículo cerrado y salir del túnel cuanto antes.

B. Apagar todas las luces si el túnel está iluminado y solicitar auxilio a través del teléfono

C. Apagar el motor, colocar las balizas portátiles, mantener encendidas las luces de posi-

• Verdadero.

• Falso.

11. ■■■ be hacer usted si su ■■■■■■■■■■■■■ ■■■■■■■■■ ■■■da inmovilizado ■ ■■■■■■■■?

■. Dejar ■■■■■■■■■■■■■ ■■■■■■■■■ cerrado y sir ■■■■■■■■ cuanto ■■■■■■s.

■. Apagar ■■■ ■■■■ si ■■■■■■■■ está iluminado y solicitar auxilio a través téfono

■. Apagar ■■■■■■■■■■, colocar bizas ■■tátiles, m■■■■■■ner ■c■didas ■■■■ posi-

• ■■■■■■.

• ■■■■■■■■.

12. sobre el hecho a la compañía aseguradora del vehículo?

A. 24 horas.

B. 48 horas.

C. 72 horas.

• Verdadero.

• Falso.

12. ■■ hecho a compañía aguradora ■■■■■■■■■■■■■ ■■■■■■■■■?

■. 24 ■■■■■■.

■. 48 ■■■■■■.

■. 72 ■■■■■■.

• ■■■■■■.

• ■■■■■■■■.

13. En caso de participar en un siniestro vial, ¿qué es recomendable hacer como primer paso?

A. Detenerse inmediatamente y permanecer en el lugar del hecho.

B. Conducir hasta la comisaría más cercana.

C. Llamar al 911 y continuar el viaje.

A. Alertar - Socorrer - Proteger.

B. Proteger - Alertar - Socorrer.

13. En caso participar ■ ■■■■■■■ vi, ¿qué es recom■dable hacer ■■■ primer paso?

■. Det■er inmediatam■te y permanecer ■ lugar hecho.

■. Conducir ■■ comisaría ■■■■■■ cercana.

■. Lmar 911 y ■tinuar viaje.

■. Alertar - Socorrer - Proteger.

■. Proteger - Alertar - Socorrer.

14. ¿Qué obligaciones impone la ley a aquel conductor que participe de un siniestro?

A. Detenerse inmediatamente, solicitar auxilio para atender a las víctimas si las hubiera y

B. Suministrar sus datos personales, del vehículo, de la licencia de conducir y del seguro

C. Ambas respuestas, A y B, son correctas.

A. El que firmó la autorización para obtener la licencia.

B. El que lo acompaña.

14. ■■■ obligaciones impone ■■■■■■ a a■■■■l ■■■■■■■■■ ■■■■ participe ■■■■■■■?

■. Det■er inmediatam■te, solicitar auxilio ■■■■ at■r a víctimas si hubiera y

■. Suministrar sus datos ■■■■■■■■les, ■■■■■■■■■■■■■■ ■■■■■■■■■, ■■■■■■■■■ ■■■■■■■ y guro

■. Ambas respu■■■■, A y B, son cor■■■■■■■s.

■. El ■■■■ firmó autorización ■■■■ obt■er ■■■■■■■■■.

■. El ■■■■ lo acompaña.

15. para dar inicio a una demanda?

A. La intención de la conducta dañosa.

B. La existencia de un daño real, que afecte a algún particular, provocado como consecuen -

C. Los antecedentes de la persona que provoca el daño.

15. ■■■■ dar inicio a manda?

■. La int■ción ■ducta dañosa.

■. La exist■cia daño re, ■■■■ afecte a gún particur, provocado ■■■■ ■cu■ -

■. Los ■■■■■■c■tes ■■■■■■■■ ■■■■ provoca daño.

16. conductor de un vehículo al dueño del mismo?

A. No, porque la responsabilidad penal es intransferible.

B. Sí. Además, del dueño también puede transferirse a la Compañía de Seguros.

C. Lo resolverá el Juez, en función de la gravedad del incidente y sus consecuencias.

A. Que no ha respondido adecuadamente a una circunstancia del tránsito por falta de prác-

B. Que ha realizado un acto con su vehículo que las reglas de prudencia indican no hacer, o

16. ■■■■■■■■■ ■■■■■■■■■■■■■■ ■■■■■■■■■ dueño ■■■■ ■■■?

■. ■■■■, ■■■■■■■ ■■■■ ■■■■■■■■■■■■■■■■■ p■ es intransferible.

■. ■■■. A■■■■■■, dueño ■■■■■■ pue transferir a Compañía Seguros.

■. Lo resolverá Juez, ■ fción grav■■■■■■■■ incinte y sus ■cu■cias.

■. Que no ha respondido acuadam■te a circstancia ■■■■■■■■■ ■■■■■■■■■ ■■ fta prác-

■. Que ha reizado acto ■ su ■■■■■■■■■■■■■■ ■■■■■■■■■ ■■■■ reg pruncia indican no hacer, o

17. renovación antes de que se necesite tramitarla como si fuese un otorgamiento?

A. 0 días corridos desde su vencimiento.

B. Para que se la pueda renovar, siempre debe hacerse antes de su vencimiento. Una vez

C. 90 días corridos desde su vencimiento.

17. r■ovación ■■■■■s ■■■ necesite tramitar ■■■ si fu■■■ otorgami■to?

■. 0 ■■■■s corridos ■ su v■cimi■to.

■. Para ■■■ pueda r■ovar, ■■■■■■ be hacer ■■■■■s su v■cimi■to. Una vez

■. 90 ■■■■s corridos ■ su v■cimi■to.

18. ¿Cuánto dura en su totalidad la condición de principiante?

A. 2 años, sólo en el caso de los menores de 21 años de edad.

B. 6 meses, sólo para quien la tramita por primera vez.

C. 1 año, independientemente de la edad.

18. ¿Cuánto dura ■ su totidad ■dición principi■■■■■?

■. 2 años, ■■■■■■ ■ caso ■■■■■■■■■■■■■■■■■■■■ 21 años ■■■■■■■■.

■. 6 m■■■s, ■■■■■■ ■■■ qui■ tramita ■■ primera vez.

■. 1 año, inp■di■tem■te ■■■■■■■■.

19. Con esta documentación, ¿quién está autorizado a conducir el vehículo?

A. Nadie, porque está vencida y debe renovarse.

B. Sólo el titular.

C. El titular y sus familiares directos, por tener el mismo apellido.

19. Con ■■■ ■■■■■■■■■■, ¿quién está autorizado a ■■■■■■■ ■■■■■■■■■■■■■■ ■■■■■■■■■?

■. Nadie, ■■■■■■■ ■■■ está v■cida y be r■ovar.

■. Sólo titur.

■. El titur y sus familiares directos, ■■ t■er ■■■ ■■ aplido.

20. ¿Cuántas “cédulas para autorizados a conducir” podrán otorgarse para un mismo vehículo?

A. Sólo una.

B. La cantidad que solicite el titular del vehículo.

C. Hasta cinco.

A. Siempre y cuando se encuentre vigente.

B. Sólo si es un familiar directo o tiene una relación laboral.

20. ¿Cuántas “cédu ■■■ autorizados a ■■■■■■■” podrán otorgar ■■■ ■■■ ■■ ■■■■■■■■■■■■■■ ■■■■■■■■■?

■. Sólo .

■. La cantidad ■■■ solicite titur ■■■■■■■■■■■■■■ ■■■■■■■■■.

■. Hasta cinco.

■. Siempre y ■■■■■■ ■cu■■■■■■ vig■te.

■. Sólo si es familiar directo o ti■e ración bor.

21. Todo vehículo debe estar cubierto por un seguro, ¿qué daños mínimamente debe cubrir?

A. Eventuales daños causados a terceros transportados únicamente.

B. Eventuales daños causados a terceros transportados o no.

C. Daños causados a los vehículos únicamente.

21. Todo ■■■■■■■■■■■■■■ ■■■■■■■■■■ be ■■■■r cubierto ■■ guro, ¿qué daños mínimam■te be cubrir?

■. Ev■tues daños causados a terceros trans■■tados ■■■■■■■■■■■■■.
■. Ev■tues daños causados a terceros trans■■tados o no.
■. Daños causados a ■■■■■■■■■■■■■ ■■■■■■■■■ ■■■■■■■■■■■■■■.

22. ¿Está permitido circular con la placa de dominio de este modo?

A. Sí, ya que exhibe una documentación provisoria.
B. No, ya que para poder cumplir su función como provisoria debe ampliarse.
C. No, ya que debe estar colocada en el lugar y de forma reglamentaria.
A. Se la puede solicitar en cualquier establecimiento comercial que la realice.
B. Se la debe solicitar en el Registro Nacional de la Propiedad del Automotor que corres -

22. ■■■■■■■■■■ ■■ ■■■■■■■■■■ circur ■ pca dominio ■■■■ modo?

■. ■■, ■■■ ■■■■ exhibe ■■■■■■■■■■ provisoria.
■. ■■■■, ■■■ ■■■■ ■■■■ por cumplir su fción ■■■■ provisoria be ampliar.
■. ■■■■, ■■■ ■■■■ be ■■■■r colocada ■ lugar y forma regm■taria.
■. Se pue solicitar ■ cuquier ■■■■blecimi■to comerci ■■■■ reice.
■. Se be solicitar ■ Registro Nacion Propi■■■■■■■■ Auto■■■■■■■■■■ ■■■■ corres -

23. ¿Cuál es el objetivo de la Verificación Técnica Vehicular?

A. Reducir la contaminación y mejorar la calidad del medio ambiente.
B. Garantizar el cumplimiento de las normas de seguridad de los vehículos.
C. Ambas respuestas, la A y la B, son correctas.
A. 90 días de producido el cambio
B. 30 días de producido el cambio

23. ■■■■■■ es objetivo Verificación Técnica Vehicur?

■. Reducir ■taminación y mejorar cidad medio ambi■te.
■. Garantizar cumplimi■to ■■■■■■ ■■■■■■■■■■■■■ ■■■■■■■■■■■■■ ■■■■■■■■■.
■. Ambas respu■■■■, A y B, son cor■■■■■■■s.
■. 90 ■■■■■s producido cambio
■. 30 ■■■■■s producido cambio

24. ¿Se puede manejar un vehículo con “cédula azul ” a nombre de otra persona?

A. Siempre y cuando se encuentre vigente.
B. Sólo si es un familiar directo o tiene una relación laboral.
C. En ningún caso.

24. ¿Se pue manejar ■■■■■■■■■■■■■ ■■■■■■■■■ ■ “cédu azul ” a nombre ■■■■■■■ ■■■■■■■■?

■. Siempre y ■■■■■■ ■cu■■■■■■ vig■te.
■. Sólo si es familiar directo o ti■e ración bor.
■. En ningún caso.

25. En caso de comprobar una falta, ¿puede un agente de tránsito retener la licencia de conducir?

A. No, porque es un documento personal.
B. Sólo en los casos que la normativa vigente así lo indique.
C. Sólo en casos de incidentes que involucren a terceros.

25. En caso comprobar fta, ¿pue ag■te ■■■■■■■■■ ■■■■■■■■■ ret■er ■■■■■■■■■ ■■■■■■■?

■. ■■■■, ■■■■■■■ ■■■■ es ■■■■■■■■■ ■■■■■■■■l.
■. Sólo ■ casos ■■■■ ■■■■■■tiva vig■te así lo indi■■■■.

■. Sólo ■ casos incintes ■■■ involucr■ a terceros.

26. ¿Consumir cuál de estas sustancias pueden afectar la capacidad para conducir?

A. Las drogas ilegales y algunas legales (como el alcohol y algunos medicamentos).

B. Sólo las drogas ilegales.

C. Todo tipo de drogas (las legales e ilegales).

A. Se pone en grave riesgo a sí mismo y a todos los que lo rodean.

B. Sólo pone en riesgo su propia vida.

26. ¿Consumir cuál ■■■ sustancias pu■ afectar capacidad ■■■ ■■■■■■■?

■. Las drogas ileges y gs leges (■■■ ■■■■■■■■■ y gos medicam■tos).

■. Sólo drogas ileges.

■. Todo tipo drogas (leges e ileges).

■. Se pone ■ grave riesgo a sí ■■■ ■■ y a ■■■ ■■■ lo roan.

■. Sólo pone ■ riesgo su propia vida.

27. ¿Cuál de estas sustancias pueden afectar negativamente la capacidad de conducir?

A. Todos los medicamentos, de venta libre, que no necesitan receta.

B. Todos los medicamentos con efectos sedantes.

C. Ambas respuestas, la A y la B, son correctas.

27. ■■■■■ ■■■ sustancias pu■ afectar negativam■te capacidad ■■■■■■■?

■. Todos medicam■tos, v■ta libre, ■■■ no necesitan receta.

■. Todos medicam■tos ■ efectos d■■■■■■s.

■. Ambas respu■■■, A y B, son cor■■■■■■■s.

28. El consumo de medicamentos, ¿puede afectar la capacidad de conducir?

• Verdadero.

• Falso.

28. El ■sumo medicam■tos, ¿pue afectar capacidad ■■■■■■■?

• ■■■■■.

• ■■■■■■■■.

29. tiene en su organismo?

A. Comienza a disminuir de forma inmediata.

B. Continúa subiendo durante 1 hora y luego comienza a descender paulatinamente.

C. Se mantiene en el mismo valor durante 1 hora y luego comienza a descender.

• Verdadero.

• Falso.

29. ti■e ■ su organismo?

■. Comi■za a disminuir forma inmediata.

■. Continúa subi■do ■■ ■■■■■ 1 ■■■ y luego comi■za a sc■r pautinam■te.

■. Se manti■e ■ ■■■ ■■ vor ■■ ■■■■■ 1 ■■■ y luego comi■za a sc■r.

• ■■■■■.

• ■■■■■■■■.

30. ¿La resaca tiene efectos en el organismo que puedan afectar la conducción?

A. Sí, pero sólo cuando la bebida alcohólica que se ingirió tiene un alto grado de concen -

B. No, el nivel de alcohol se ve reducido en cuestión de horas, por ello conducir con resaca

C. Sí, puede afectar la coordinación, la atención y el tiempo de reacción.

30. ¿La r■■ca ti■e efectos ■ organismo ■■■ puedan afectar ■■■■■■■■■?

■. ■■, ■■ ■■■■■■■ ■■■■■■ bebida cohólica ■■■ ingirió ti■e to grado ■c■ -

■. ■■■, niv ■■■■■■■■■ ve reducido ■ cuestión ■■■■■■, ■■ lo ■■■■■■■ ■ r■■ca

■. ■■, pue afectar coordinación, at■ción y tiempo reacción.

31. ¿Es peligroso conducir con resaca?

A. Sí, es peligroso porque tiene efectos en el organismo.

B. No, ya que los efectos del alcohol aparecen durante las primeras horas de su ingesta.

C. No, ya que los efectos de la resaca no intervienen en la conducción.

31. ■■■■■■■■■ ■■ pigroso ■■■■■■■ ■ r■■ca?

■. ■■, es pigroso ■■■■■■■ ■■■■ ti■e efectos ■ organismo.

■. ■■■■, ■■■■ ■■■■ efectos ■■■■■■■■■ aparec■ ■■ ■■■■■■ primeras ■■■■■■ su ing■■■■.

■. ■■■■, ■■■■ ■■■■ efectos r■■ca no intervi■■ ■ ■■■■■■■■■.

32. Si el conductor de un vehículo se niega a realizar este test, ¿constituye ésto una falta?

A. Sólo si se ha participado de un siniestro vial.

B. No. Sólo la prueba positiva, efectivamente realizada, se considera una falta.

C. Sí, la misma se toma como una presunción de alcoholemia positiva.

32. Si ■■■■■■■■■ ■■■■■■■■■■■■■■ ■■■■■■■■■ niega a reizar ■■■■■ test, ¿■stituye ésto fta?

■. Sólo si ha participado ■■■■■■■ vi.

■. ■■■■. Sólo prueba positiva, efectivam■te reizada, ■sira fta.

■. ■■, ■■ ■■ toma ■■■■ presción ■■■■■■■■■■■ ■■■■■■■■■ ■ ■■■■■■ positiva.

33. de control podrá prohibirle continuar conduciendo?

A. Sí, ya que se presume el estado de alcoholemia positiva.

B. Sí, deberá ordenar la remoción del vehículo.

C. Ambas respuestas, la A y la B, son correctas.

33. ■trol podrá prohibirle ■tinuar ■duci■do?

■. ■■, ■■■■ ■■■■ presume ■■■■do ■■■■■■■■■■■ ■■■■■■■■■ ■ ■■■■■■ positiva.

■. ■■, berá ornar remoción ■■■■■■■■■■■■■■ ■■■■■■■■■.

■. Ambas respu■■■■, A y B, son cor■■■■■■■s.

34. ¿cuál es el nivel máximo de alcoholemia admitido para un conductor profesional?

A. 0,5 gramos de alcohol por litro de sangre.

B. 0,0 gramos de alcohol por litro de sangre.

C. 0,2 gramos de alcohol por litro de sangre.

34. ¿cuál es niv máximo ■■■■■■■■■■■ ■■■■■■■■■ ■ ■■■■■■ admitido ■■■■ ■■■■■■■■■ profesion?

■. 0,5 gramos ■■■■■■■■■ ■■ litro ■■■■■■.

■. 0,0 gramos ■■■■■■■■■ ■■ litro ■■■■■■.

■. 0,2 gramos ■■■■■■■■■ ■■ litro ■■■■■■.

35. ¿Cada cuánto tiempo es recomendable parar si se realiza un viaje largo?

A. Cada 2 horas aproximadamente.

B. Cada 4 horas aproximadamente.

C. Cada 1 hora aproximadamente.

A. Aproximadamente 8 horas.

B. Al menos 4 horas.

35. ¿Cada cuánto tiempo es recom■dable ■■■■■■■■■■■■■■■■ si reiza viaje rgo?

■. Cada 2 ■■■■■■ aproximadam■te.

■. Cada 4 ■■■■■■ aproximadam■te.

■. Cada 1 ■■■■ aproximadam■te.

■. Aproximadam■te 8 ■■■■■■.

■. Al ■■■■■■ 4 ■■■■■■.

36. un nivel de alcohol en sangre mayor al permitido por Ley?

A. Sí, ya que ambas condiciones aumentan el tiempo de reacción.

B. No, ya que sólo tener alcoholemia positiva aumenta el tiempo de reacción.

C. No, el descanso no tiene nada que ver con el consumo de alcohol.

A. Bebidas alcohólicas.

B. Comidas abundantes.

36. niv ■■■■■■■■■ ■ ■■■■■■ mayor ■■■■■■■■■■ ■■ Ley?

■. ■■, ■■■ ■■■■ ambas ■diciones aum■tan tiempo reacción.

■. ■■■■, ■■■■ ■■■■ ■■■■■■■ t■er ■■■■■■■■■■■ ■■■■■■■■■ ■ ■■■■■■ positiva aum■ta tiempo reacción.

■. ■■■■, scanso no ti■e nada ■■■■ ver ■ ■sumo ■■■■■■■■■.

■. Bebidas cohólicas.

■. Comidas abd■■■■■■s.

37. ¿Cuáles de éstos son los síntomas que advierten sobre la fatiga en la conducción?

A. La sensación de euforia.

B. La visión borrosa y el aumento del número y duración de parpadeos.

C. No realizar movimientos en el asiento, ni cambios de postura.

37. ■■■■■■ éstos son síntomas ■■■■ adviert■ ■■ ■■■■■■■■■■ ■ ■■■■■■■■■?

■. La s■sación euforia.

■. La visión borrosa y aum■to número y duración parpaos.

■. ■■■■ reizar movimi■tos ■ asi■to, ni cambios postura.

38. Un conductor principiante, ¿puede sentirse más fácilmente fatigado?

A. Sí, por la falta de experiencia en la conducción.

B. No, porque todos somos iguales ante la Ley.

C. Únicamente cuando se trata de una persona que padece de fatiga crónica.

38. Un ■■■■■■■■■ principi■■■■■■, ¿pue s■tir ■■■■■■ fácilm■te ■■■■■■■■■■do?

■. ■■, ■■ fta experi■cia ■ ■■■■■■■■■.

■. ■■■■, ■■■■■■■ ■■■■ ■■■■ somos igues ■■■■■■ Ley.

■. Únicam■te ■■■■■■ trata ■■■■■■■■ ■■■■ pace ■■■■■■■■■■ crónica.

39. ¿Por qué es peligroso conducir cansado?

A. Porque reduce la capacidad de reacción y aumenta el tiempo necesario para responder

B. Porque se circula más rápido.

C. Porque el viaje dura más.

39. ■■■■■■■ es pigroso ■■■■■■■ cansado?

■. Por■■■■ reduce capacidad reacción y aum■ta tiempo nec■■rio ■■■■ responr

■. Por■■■ circu ■■■■■ rápido.
■. Por■■■ viaje dura ■■■■■.

40. ¿Qué consecuencias tiene conducir habiendo dormido pocas horas previamente?

A. Reduce la capacidad de reacción y el estado de alerta.
B. Predispone a tomar malas decisiones, poniendo en riesgo la vida.
C. Ambas respuestas, la A y la B, son correctas.
A. Escuche música a alto volúmen.
B. Mantenga el interior del vehículo a una temperatura superior a 25 °C.

40. ■■■ ■cu■cias ti■e ■■■■■■ habi■do dormido pocas ■■■■■ previam■te?

■. Reduce capacidad reacción y ■■■do erta.
■. Predispone a tomar ma cisiones, poni■do ■ riesgo vida.
■. Ambas respu■■■, A y B, son cor■■■■■■s.
■. Escuche música a to volúm■.
■. M■■■■■nga interior ■■■■■■■■■■■■■ ■■■■■■■■■ a temperatura superior a 25 °■.

41. con el conductor o con otra persona de la vía pública?

A. Sólo si es con el conductor. Si la discusión es con otra persona, lo mantiene en alerta ya
B. Sí, puede entorpecer su capacidad de atención al contexto, ya que las discusiones gene-
C. No genera ningún efecto, siempre y cuando el conductor esté en condiciones legales
A. Más temeraria.
B. Menos segura.

41. ■ ■■■■■■■■■ o ■ ■■■■■■■ ■■■■■■■■ ■■■■■■■■■■■■■ ■■■■■■■?

■. Sólo si es ■ ■■■■■■■■■. Si discusión es ■ ■■■■■■■ ■■■■■■■■, lo manti■e ■ erta ■■■
■. ■■, pue ■torpecer su capacidad at■ción ■texto, ■■■ ■■■ discusiones g■e-
■. ■■■ g■era ningún efecto, ■■■■■■■ y ■■■■■■ ■■■■■■■■■ esté ■ ■diciones leges
■. Más temeraria.
■. M■os gura.

42. hasta que acciona el freno?

A. Aproximadamente 1 segundo.
B. Entre 2 y 3 segundos.
C. Es inmediato, no transcurre tiempo entre estas acciones.

42. ■■ ■■■ acciona fr■o?

■. Aproximadam■te 1 gdo.
■. Entre 2 y 3 gdos.
■. Es inmediato, no transcurre tiempo ■■■■■ ■■■ acciones.

43. 20) En una subida estrecha, ¿quién tiene prioridad de paso?

• Verdadero.
• Falso.

43. 20) En ■■■■■■ estrecha, ¿quién ti■e prioridad paso?

• ■■■■■.
• ■■■■■■■.

44. 40) Licencia de conducir renovada ¿cuando sera otorgada?

• Verdadero.

• Falso.

44. 40) Lic■cia ■■■■■■ r■ovada ¿■■■■■■ ra otorgada?

• ■■■■■.

• ■■■■■■■.

45. 72) ¿Qué significa el término “culposo” en materia de accidentes de tránsito?

A. Que es responsable por actuar con intención de provocar un daño.

B. Que no obró con intención de provocar un daño.

C. Que no estaba habilitado para conducir.

45. 72) ■■■ significa término “culposo” ■ materia ■■■■■■s ■■■■■■■■ ■■■■■■■■?

■. Que es ■■■■■■■■■■■■■■ ■■ actuar ■ int■ción provocar daño.

■. Que no obró ■ int■ción provocar daño.

■. Que no ■■■ba habilitado ■■■ ■■■■■■.

46. Que indica un semáforo con luz intermitente roja?

A. Que es un cruce riesgoso y efectuar el mismo con precaución.

B. Que es un cruce riesgoso y detener la marcha

C. Que se debe girar a la izquierda

46. Que indica ■■■■■■■■ ■ luz intermit■te roja?

■. Que es ■■■■■■■■■■■ riesgoso y efectuar ■■■ ■■ ■ precaución.

■. Que es ■■■■■■■■■■■ riesgoso y ■■■■■■■■■■■■■ marcha

■. Que be ■■■■■■■■■■■■■ a ■■■■■■

47. obstante ello, ¿qué precauciones se deben adoptar?

A. No iniciar el cruce si no hay espacio para ubicar el vehículo del otro lado sin obstruir la

B. Permitir, antes de avanzar, que complete el cruce otro vehículo o peatón que ya lo haya

C. Ambas respuestas, la A y la B, son correctas.

• Verdadero.

• Falso.

47. obst■■■■■ lo, ¿qué precauciones b■ adoptar?

■. ■■■ iniciar ■■■■■■■■■■■ si no hay espacio ■■■ ubicar ■■■■■■■■■■■■ ■■■■■■■■ ■■■■■■■ do ■■■ obstruir

■. Permitir, ■■■■■s avanzar, ■■■ complete ■■■■■■■■■■■ ■■■■■■■ ■■■■■■■■■■■■■ ■■■■■■■■■ o ■■■■■■■■ ■■■ ■■■ lo ha■■■

■. Ambas respu■■■, A y B, son cor■■■■■■s.

• ■■■■■.

• ■■■■■■■.

48. En materia de señalamiento horizontal, ¿qué se entiende por “isleta”?

A. Son las rotondas.

B. Son los espacios reservados para estacionamiento exclusivo de motovehículos.

C. Son las marcas canalizadoras de tránsito. No se puede traspasar o circular sobre ellas.

48. En materia ■■■■ami■to horizont, ¿qué ■ti■ ■■ “isleta”?

■. Son rotondas.

■. Son espacios r■■■rvados ■■■ ■■■■■■■■ exclusivo moto■■■■■■■■■■■■■ ■■■■■■■■■.

■. Son marcas canizadoras ■■■■■■■■■ ■■■■■■■■■. ■■■ pue ■■pasar o circur ■■ .

49. ¿Cuál es la importancia del color de las señales viales?

A. El color es para llamar la atención al conductor de categoría particular.

B. El color es irrelevante para el conductor particular pero sí para el conductor profesional.

C. El color, además de su forma, brinda información al conductor sobre el trayecto de la vía

49. ■■■■■ es im■■tancia color ■■■■es vies?

■. El color es ■■■ lmar at■ción ■■■■■■■■ categoría particur.

■. El color es irrev■■■■■ ■■■ ■■■■■■■■ particur ■■ sí ■■■ ■■■■■■■■ profesion.

■. El color, a■■■■■ su forma, brinda información ■■■■■■■■ ■■ trayecto vía

50. ¿Cuáles son las señales preventivas?

A. Aquellas que advierten la proximidad de una circunstancia o variación de la normalidad

B. Aquellas que no transmiten órdenes ni previenen sobre irregularidades o riesgos en la

C. Aquellas que transmiten órdenes específicas, de cumplimiento obligatorio en el lugar

50. ■■■■■ son ■■■■es prev■tivas?

■. A■■■l ■■■ adviert■ proximidad circstancia o variación ■■■■■lidad

■. A■■■l ■■■ no transmit■ órnes ni previ■■ ■■ irreguridas o riesgos ■

■. A■■■l ■■■ transmit■ órnes específicas, cumplimi■to ■■■■■■■■■■■ ■ lugar

51. ¿Qué indican las señales reglamentarias?

A. Advierten la proximidad de una circunstancia o variación de la normalidad de la vía que

B. Identifican, orientan y hacen referencia a servicios, lugares, etc.

C. Transmiten órdenes específicas, de cumplimiento obligatorio en el lugar para el cual

51. ■■■ indican ■■■■es regm■tarias?

■. Adviert■ proximidad circstancia o variación ■■■■■lidad vía ■■■

■. Intifican, ori■tan y hac■ refer■cia a rvicios, lugares, etc.

■. Transmit■ órnes específicas, cumplimi■to ■■■■■■■■■■■ ■ lugar ■■■ cu

52. ¿Cuál de estas señales comunica “Prevención”?

A. La señal A.

B. La señal B.

C. La señal C.

52. ■■■■■ ■■■ ■■■■es comica “Prev■ción”?

■. La ■■■■ ■.

■. La ■■■■ ■.

■. La ■■■■ ■.

53. ¿Cuál de estas señales es Reglamentaria?

A. La señal A.

B. La señal B.

C. La señal C.

53. ■■■■■ ■■■ ■■■■es es Regm■taria?

■. La ■■■■ ■.

■. La ■■■■ ■.

■. La ■■■■ ■.

54. ¿Cuál de estas señales es una señal reglamentaria?

A. La señal A.

B. La señal B.

C. La señal C.

54. ■■■■■ ■■■ ■■■■es es ■■■■ regm■taria?

■. La ■■■■ ■.

■. La ■■■■ ■.

■. La ■■■■ ■.

55. ¿Cuál de estas señales es Informativa?

A. La señal A.

B. La señal B.

C. La señal C.

55. ■■■■■ ■■■ ■■■■es es Informativa?

■. La ■■■■ ■.

■. La ■■■■ ■.

■. La ■■■■ ■.

56. una rotonda o pendiente pronunciada?

A. Figura A.

B. Figura B.

C. Figura C.

56. rotonda o p■di■te pronciada?

■. Figura ■.

■. Figura ■.

■. Figura ■.

57. estar próximo a una zona afectada por obras?

A. Figura A.

B. Figura B.

C. Figura C.

57. ■■■r próximo a ■■■■ afectada ■■ obras?

■. Figura ■.

■. Figura ■.

■. Figura ■.

58. circulen en su proximidad?

A. Aumentar la velocidad para no ser un obstáculo a este vehículo.

B. Avisar a otros conductores de la presencia de este vehículo, usando repetidamente la

C. Dar lugar a este vehículo, despejar el carril de emergencias y si fuera necesario detenerse.

• Verdadero.

• Falso.

58. circul■ ■ su proximidad?

■. Aum■tar ■■■■■■■■■ ■■■ no r obstáculo a ■■■■ ■■■■■■■■■■■■■ ■■■■■■■■■.

■. Avisar a ■■■■■■■ ■■■■■■■■■ pr■■■ncia ■■■■ ■■■■■■■■■■■■■ ■■■■■■■■■, usando repetidam■te

■. Dar lugar a ■■■■ ■■■■■■■■■■■■■ ■■■■■■■■■, spejar ■■■■■■■ ■■■■■■■■■■■■■ ■■■■■■■■■s y si fuera nec■■rio ■■■■■■■■■■■■■■.

• ■■■■■■.

• ■■■■■■■.

59. aparten los vehículos de la imagen para facilitar el paso a la ambulancia?

A. Ambos hacia su derecha.

B. El único que debería apartarse es el auto 2 hacia su derecha.

C. El auto 1 hacia su izquierda y el 2 hacia su derecha.

59. apart■ ■■■■■■■■■■■■■ ■■■■■■■■■ imag■ ■■■ facilitar paso a ■■■■■■■ ■■■■■■■?

■. Ambos hacia su ■■■■■■■■.

■. El único ■■■ bería apartar es auto 2 hacia su ■■■■■■■■.

■. El auto 1 hacia su ■■■■■■■ y 2 hacia su ■■■■■■■■.

60. aparten los vehículos de la imagen para facilitar el paso a la ambulancia?

A. El único que debería apartarse es el auto 2 hacia su derecha.

B. Todos hacia su derecha.

C. El auto 1 hacia su izquierda, mientras que el 2 y 3 hacia su derecha.

60. apart■ ■■■■■■■■■■■■■ ■■■■■■■■■ imag■ ■■■ facilitar paso a ■■■■■■■ ■■■■■■■?

■. El único ■■■ bería apartar es auto 2 hacia su ■■■■■■■■.

■. Todos hacia su ■■■■■■■■.

■. El auto 1 hacia su ■■■■■■■, mi■■■ ■■■ 2 y 3 hacia su ■■■■■■■■.

61. circulen en su proximidad?

A. Aumentar la velocidad para no ser un obstáculo a este vehículo.

B. Avisar a otros conductores de la presencia de este vehículo, usando repetidamente la

C. Dar lugar a este vehículo, despejar el carril de emergencias y si fuera necesario detenerse.

61. circul■ ■ su proximidad?

■. Aum■tar ■■■■■■■■■ ■■■ no r obstáculo a ■■■■ ■■■■■■■■■■■■■ ■■■■■■■■■.

■. Avisar a ■■■■■■■ ■■■■■■■■■ pr■■■ncia ■■■■ ■■■■■■■■■■■■■ ■■■■■■■■■, usando repetidam■te

■. Dar lugar a ■■■■ ■■■■■■■■■■■■■ ■■■■■■■■■, spejar ■■■■■■■ ■■■■■■■■■■■■■ ■■■■■■■■■s y si fuera nec■■rio ■■■■■■■■■■■■■■.

62. ¿Quién tiene prioridad de paso en una rotonda?

A. El vehículo que circule por la derecha.

B. El vehículo que pretende acceder a la rotonda.

C. El vehículo que se encuentra dentro de la calzada circular.

A. El vehículo que desciende.

B. El vehículo que asciende.

62. ¿Quién ti■e prioridad paso ■ rotonda?

■. El ■■■■■■■■■■■■■ ■■■■■■■■■ ■■■ circule ■■ ■■■■■■■■.

■. El ■■■■■■■■■■■■■ ■■■■■■■■■ ■■■ pret■ accer a rotonda.

■. El ■■■■■■■■■■■■■ ■■■■■■■■■ ■■■ ■cu■tra ntro ■■■■■■■■■ ■■■■■■ circur.

■. El ■■■■■■■■■■■■■ ■■■■■■■■■ ■■■ sci■.

■. El ■■■■■■■■■■■■■ ■■■■■■■■■ ■■■ asci■.

63. lugar donde estaban estacionados o desde un garaje?

A. Siempre, independientemente de cómo se encuentre el tránsito vehicular.

B. Cuando el tránsito se encuentra interrumpido por cualquier razón.

C. Nunca, independientemente de cómo se encuentre el tránsito vehicular.

A. Permanecer en el carril ocupado, independientemente de la fluidez del tránsito.

B. Incorporarse al carril derecho, si éste se encuentra libre, de forma gradual y sin

63. lugar ■■■ ■■■ban ■■■cionados o ■ garaje?

■. Siempre, inp■di■tem■te cómo ■cu■■■■■ ■■■■■■■■■ ■■■■■■■■■ vehicur.

■. Cuando ■■■■■■■■■ ■■■■■■■■■ ■cu■tra interrumpido ■■ cuquier razón.

■. Nca, inp■di■tem■te cómo ■cu■■■■■ ■■■■■■■■■ ■■■■■■■■■ vehicur.

■. Permanecer ■ ■■■■■■■ ocupado, inp■di■tem■te fluiz ■■■■■■■■■ ■■■■■■■■■.

■. Incor■■ar ■■■■■■■ recho, si éste ■cu■tra libre, forma gradu y ■■■

64. una situación de peligro, ¿qué debe hacer el conductor del vehículo B?

A. Aumentar la velocidad para que realice la maniobra detrás suyo.

B. Reducir la velocidad para facilitarle el retorno al carril.

C. Tocar bocina y hacer guiño de luces para indicarle que no debe realizar la maniobra.

64. situación pigro, ¿qué be hacer ■■■■■■■■■ ■■■■■■■■■■■■■■ ■■■■■■■■■ B?

■. Aum■tar ■■■■■■■■■ ■■■ ■■■ reice maniobra trás suyo.

■. Reducir ■■■■■■■■■ ■■■ facilitarle retorno ■■■■■■■.

■. Tocar bocina y hacer guiño ■■■■ ■■■ indicarle ■■■ no be reizar maniobra.

65. Al advertir que está por ser sobrepasado, ¿cuál debería ser su actitud?

A. Circular por la banquina.

B. Circular por la derecha de la calzada y mantenerse. En el caso de ser necesario, reducir

C. Ambas respuestas, A y B, son correctas.

A. El que lo intente primero.

B. El último de la fila.

65. Al advertir ■■■ está ■■ r ■■pasado, ¿cuál bería r su actitud?

■. Circur ■■ banquina.

■. Circur ■■ ■■■■■■■■ ■■■■■■■■■ ■■■■■■ y m■■■■■■ner. En caso r nec■■rio, reducir

■. Ambas respu■■■, A y B, son cor■■■■■■s.

■. El ■■■ lo int■te primero.

■. El último fi.

66. continuar en línea recta?

A. Sobrepasarlo por la derecha de manera segura, colocando luz de giro y observando por

B. Sobrepaso por la izquierda, colocando la luz de giro y observando por los espejos

C. Tocarle bocina para indicarle que debe seguir.

66. ■tinuar ■ línea ■■■■■■■?

■. Sobrepasarlo ■■ ■■■■■■■■ manera gura, colocando luz giro y obrvando ■■

■. Sobrepaso ■■ ■■■■■■■, colocando luz giro y obrvando ■■ ■■■■■■■■s

■. Tocarle bocina ■■■ indicarle ■■■ be guir.

67. Como norma general, ¿dónde está prohibido el sobrepaso de un vehículo?

A. Donde la delimitación de carriles es de trazo continuo.

B. En curvas, encrucijadas, pasos a nivel o puentes.

C. Ambas respuestas, A y B, son correctas.

67. Como ■■■■■ g■er, ¿dón está ■■■■■■■■■■ ■■paso ■■■■■■■■■■■■■■ ■■■■■■■■■?

■. Don imitación ■■■■■■■ es trazo ■tinuo.

■. En ■■■■■■■■s, ■crucijadas, pasos a niv o ■■■■■s.

■. Ambas respu■■■, A y B, son cor■■■■■■s.

68. En un túnel, con ambos sentidos de circulación, ¿está permitido sobrepasar a un vehículo?

A. Sí, cuando no haya señal que lo prohíba.

B. No, ya que está prohibido por normativa.

C. Sí, si hay suficiente visibilidad.

A. Que el vehículo que antecede, no tenga las luces intermitentes encendidas y que ningún

B. Que ningún otro vehículo esté realizando la maniobra de sobrepaso.

68. En ■■■■■■■■, ■ ambos s■tidos ■■■■■■■■■, ¿está ■■■■■■■■■■ ■■pasar a ■■■■■■■■■■■■■ ■■■■■■■■■■?

■. ■■, ■■■■■■ no ha■■■ ■■■■■ ■■■ lo prohíba.

■. ■■■■, ■■■ ■■■■ está ■■■■■■■■■■ ■■ ■■■■■■tiva.

■. ■■, si hay sufici■te ■■■■■■■■■■.

■. Que ■■■■■■■■■■■■■ ■■■■■■■■■ ■■■■ ■■■■■■ce, no t■ga ■■■■■ intermit■tes ■c■didas y ■■■■ ningún

■. Que ningún ■■■■■■■ ■■■■■■■■■■■■■ ■■■■■■■■■ esté reizando maniobra ■■paso.

69. ¿A qué se denomina “carril de aceleración”?

A. Es el carril de incorporación a una autopista.

B. Es el carril derecho de una autopista.

C. Es el carril izquierdo de una autopista.

• Verdadero.

• Falso.

69. ■ ■■■■■ nomina “■■■■■■■ aceración”?

■. Es ■■■■■■■ incor■■ación a ■■■■■■■■■■■■■■■.

■. Es ■■■■■■■ recho ■■■■■■■■■■■■■■■.

■. Es ■■■■■■■ izquierdo ■■■■■■■■■■■■■■■.

• ■■■■■■.

• ■■■■■■■■.

70. permitida en las semiautopistas?

A. 40 km/h.

B. 50 km/h.

C. 60 km/h.

70. permitida ■ mi■■■■■■■■■■■■■■■■s?

■. 40 ■■/■.

■. 50 ■■/■.

■. 60 ■■/■.

71. ¿Qué se conoce como velocidad precautoria?

A. A la velocidad adecuada a las circunstancias (dentro de los límites establecidos) que

B. La circulación a la velocidad mínima establecida para una vía.

C. La circulación a no más de 30 km/h en calles y de 45 km/h en avenidas.

71. ■■■ ■oce ■■■ ■■■■■■■■■ precautoria?

■. A ■■■■■■■■■ acuada a circstancias (ntro ■■■■■■■■■■■s ■■■blecidos) ■■■

■. La ■■■■■■■■■ a ■■■■■■■■■ mínima ■■■blecida ■■■ vía.

■. La ■■■■■■■■■ a no ■■■■■■ 30 ■■/■ ■ ■■■■■■s y 45 ■■/■ ■ ■■■■■■■■■s.

72. ¿A qué se denomina “distancia de seguridad”?

A. A la distancia mínima que se debe mantener con el vehículo que circula adelante para

B. A la distancia que se debe mantener con el vehículo que circula en el carril paralelo, para

C. A la distancia que recorre el vehículo desde que el conductor percibe una situación de

72. ■ ■■■■ nomina “■■■■■■■■■■■ ■■■■■■■■■■■■■”?

■. A ■■■■■■■■■■■ mínima ■■■ be m■■■■■■ner ■ ■■■■■■■■■■■■■ ■■■■■■■■■ ■■■ circu a■■■■■■ ■■■

■. A ■■■■■■■■■■■ ■■■ be m■■■■■■ner ■ ■■■■■■■■■■■■■ ■■■■■■■■■ ■■■ circu ■ ■■■■■■■ ■■■lo, ■■■

■. A ■■■■■■■■■■■ ■■■ recorre ■■■■■■■■■■■■■ ■■■■■■■■■ ■ ■■■ ■■■■■■■■■ percibe situación

73. ¿A qué se denomina “tiempo de reacción”?

A. Al tiempo que pasa desde que se empieza una maniobra hasta que se termina.

B. Al tiempo que pasa desde que se enciende el vehículo hasta que se empieza a circular.

C. Al tiempo que pasa desde que se advierte una situación de riesgo hasta que se toma una

73. ■ ■■■■ nomina “tiempo reacción”?

■. Al tiempo ■■■ pasa ■ ■■■ empieza maniobra ■■ ■■■ termina.

■. Al tiempo ■■■ pasa ■ ■■■ ■ci■ ■■■■■■■■■■■■■ ■■■■■■■■■ ■■ ■■■ empieza a circur.

■. Al tiempo ■■■ pasa ■ ■■■ advierte situación riesgo ■■ ■■■ toma

74. ¿A qué se denomina “distancia de reacción”?

A. A la distancia que recorre un vehículo hasta su detención.

B. A la distancia que debe guardar un vehículo, respecto de otro, para poder maniobrar.

C. A la distancia que recorre un vehículo desde que el conductor percibe un peligro hasta

• Verdadero.

• Falso.

74. ■ ■■■■ nomina “■■■■■■■■■■■ reacción”?

■. A ■■■■■■■■■■■ ■■■ recorre ■■■■■■■■■■■■■ ■■■■■■■■■ ■■ su t■ción.

■. A ■■■■■■■■■■■ ■■■ be guardar ■■■■■■■■■■■■■ ■■■■■■■■■, respecto ■■■■■■■, ■■■ por maniobrar.

■. A ■■■■■■■■■■■ ■■■ recorre ■■■■■■■■■■■■■ ■■■■■■■■■ ■ ■■■ ■■■■■■■■■ percibe pigro ■■

• ■■■■■.

• ■■■■■■■■.

75. ¿Qué relación existe entre la velocidad y el campo visual del conductor?

A. A mayor velocidad, menor campo visual.

B. A menor velocidad, menor campo visual.

C. A mayor velocidad, mayor campo visual.

A. En la actualidad apenas tienen incidencia en los incidentes, debido a la seguridad de los

B. Son responsables de la mayoría de los incidentes solamente en vías de doble sentido.

75. ■■■ ración existe ■■■■■ ■■■■■■■■■ y campo visu ■■■■■■■■■?

■. A mayor ■■■■■■■■■, ■■■■■■■■■■■■■■■■■■■■ campo visu.

■. A ■■■■■■■■■■■■■■■■■■■■■ ■■■■■■■■■, ■■■■■■■■■■■■■■■■■■■■■ campo visu.

■. A mayor ■■■■■■■■■, mayor campo visu.

■. En actuidad ■■■■ ti■■ incincia ■ incintes, bido a ■■■■■■■■■■■■■

■. Son ■■■■■■■■■■■■■■s mayoría incintes ■■■■■■■ ■ vías doble s■tido.

76. descenso de pasajeros?

A. No. Está prohibido estacionar y detenerse.

B. Sí. Sólo está prohibido estacionar pero no detenerse.

C. Según la hora en que quiera realizarse la detención.

• Verdadero.

• Falso.

76. sc■so ■■■■■■■■■■?

■. ■■■. Está ■■■■■■■■■■ ■■■■■■■■■■■■ y ■■■■■■■■■■■■■■.

■. ■■. Sólo está ■■■■■■■■■■ ■■■■■■■■■■■■ ■■ no ■■■■■■■■■■■■■■.

■. Según ■■■ ■ ■■■■ quiera reizar t■ción.

• ■■■■■■.

• ■■■■■■■■.

77. Cuando un conductor realiza marcha atrás, ¿qué distancia puede recorrer?

A. No debe superar la mitad de una cuadra.

B. No más de 20 metros.

C. El recorrido mínimo e indispensable, siempre que se trate de una maniobra de

77. Cuando ■■■■■■■■■ reiza marcha atrás, ¿qué ■■■■■■■■■■■ pue recorrer?

■. ■■■■ be superar mitad cuadra.

■. ■■■■ ■■■■■■ 20 ■■■■■■■.

■. El recorrido mínimo e indisp■sable, ■■■■■■■ ■■■■ trate maniobra

78. El ingreso hacia un garaje o estacionamiento, ¿cómo debe ser indicado por el conductor?

A. Con la luz de giro hacia el lado donde se irá a ingresar.

B. Con la luz de giro hacia el lado opuesto donde se irá a ingresar.

C. Con las luces intermitentes (balizas).

78. El ingreso hacia garaje o ■■■■■■■■■, ¿cómo be r indicado ■■ ■■■■■■■■■?

■. Con luz giro hacia do ■■■■ irá a ingr■■r.

■. Con luz giro hacia do opuesto ■■■■ irá a ingr■■r.

■. Con ■■■■■ intermit■tes (bizas).

79. ¿Son válidas este tipo de señas?

A. Como acompañamiento al uso de balizas y/o en caso de emergencia.

B. Nunca.

C. Sólo cuando se utilicen en calles.

A. 20 metros antes de realizar la maniobra.

B. 10 metros antes de realizar la maniobra.

79. ¿Son válidas ■■■■■ tipo ñas?

■. Como acompañami■to uso bizas y/o ■ caso ■■■■■■■■■■■■■ ■■■■■■■■■.

■. Nca.

■. Sólo ■■■■■■ utilic■ ■ ■■■■■■s.

■. 20 ■■■■■■■ ■■■■■■s reizar maniobra.

■. 10 ■■■■■■■ ■■■■■■s reizar maniobra.

80. ¿está permitido colocar a un automóvil particular luces adicionales?

A. Está permitido el agregado de dos faros rompeniebla y de hasta dos faros elevados con

B. Sí. Se puede agregar las luces que se deseen ya que cuanto más capacidad de iluminación

C. No, está prohibido agregar cualquier tipo de luz adicional. Sólo se podrá reponer las que

• Verdadero.

80. ¿está ■■■■■■■■■■ colocar a ■■■■■■■■■■■ particur ■■■■ adiciones?

■. Está ■■■■■■■■■■ agregado dos faros rompe■■■■■■ y ■■ dos faros evados ■

■. ■■. Se pue agregar ■■■■ ■■■ d■■■■■ ■■■ ■■■ cuanto ■■■■■■ capacidad iluminación

■. ■■■, está ■■■■■■■■■■ agregar cuquier tipo luz adicion. Sólo podrá reponer ■■■

• ■■■■■■.

81. ¿A qué se denomina “aquaplaning”?

A. uando la cantidad de agua caída en una lluvia es abundante.

B. A la pérdida de adherencia del neumático al piso a causa de la capa de agua acumulada

C. Al estado resbaladizo en el que se encuentra la calzada luego de una llovizna.

A. Desgastar las llantas.

B. Sobrecalentar las llantas.

81. ■ ■■■■ nomina “aquapning”?

■. uando cantidad agua caída ■ ■■■■■■ es abd■■■■■■.

■. A pérdida adher■cia ■■■■ piso a causa capa agua acumuda

■. Al ■■■do resbadizo ■ ■■■ ■cu■tra ■■■■■■■■■ ■■■■■■ luego llovizna.

■. Desgastar lntas.

■. Sobrec■tar lntas.

82. Si la calzada está mojada y hay charcos, ¿pueden perder eficacia los frenos?

A. No, al contrario, se mejora la adherencia porque los neumáticos se limpian.

B. Sí, porque al mojarse pueden no funcionar eficazmente.

C. No, porque justamente los frenos sirven para contrarrestar los efectos de la calzada

82. Si ■■■■■■■■■ ■■■■■■ está mojada y hay charcos, ¿pu■ perr eficacia ■■■■■■■■?

■. ■■■, ■trario, mejora adher■cia ■■■■■■■ ■■■ ■■■■■ limpian.

■. ■■, ■■■■■■■ ■■■ mojar pu■ no fcionar eficazm■te.

■. ■■■, ■■■■■■■ ■■■ justam■te ■■■■■■■■ sirv■ ■■■ ■trarr■■■r efectos ■■■■■■■■■ ■■■■■■

83. bocina y el acompañante saca el brazo agitando un pañuelo. ¿Qué está indicando?

A. Que el vehículo tiene un desperfecto.

B. Que se encuentra en emergencia, transportando a una persona en grave estado de salud.

C. Ambas respuestas, la A y la B, son correctas.

83. bocina y acompañ■■■■■■ saca brazo agitando pañuo. ■■■ está indicando?

■. Que ■■■■■■■■■■■■■ ■■■■■■■■■ ti■e sperfecto.

■. Que ■cu■tra ■ ■■■■■■■■■■■■■ ■■■■■■■■■, trans■■tando a ■■■■■■■■ ■ grave ■■■do sud.

■. Ambas respu■■■, A y B, son cor■■■■■■■s.

84. pesar de ella puede seguir circulando; ¿qué se recomienda hacer en estos casos?

A. Seguir circulando por la autopista pero por el carril de desaceleración, destinado a los

B. Circular por el carril derecho y en la próxima salida abandonar la autopista para llamar

C. Continuar a baja velocidad, manteniéndose en el carril, independientemente de cuál

84. p■■r pue guir circdo; ¿qué recomi■da hacer ■ ■■■ casos?

■. Seguir circdo ■■ ■■■■■■■■■■■■■■■ ■■ ■■ ■■■■■■■ d■■ceración, stinado a

■. Circur ■■ ■■■■■■■ recho y ■ próxima sida abandonar ■■■■■■■■■■■■■■■ ■■■ lmar

■. Continuar a baja ■■■■■■■■■, m■■■■■■niéndo ■ ■■■■■■■, inp■di■tem■te cuál

85. ¿A qué se denomina conducción preventiva?

A. A controlar el buen funcionamiento del vehículo, los niveles de combustible, aceite e

B. A adoptar conductas cautelosas al conducir, que consideran la responsabilidad por los

C. A realizar cursos viales cada seis meses.

• Verdadero.

• Falso.

85. ■ ■■■■ nomina ■■■■■■■■■ prev■tiva?

■. A ■tror bu■ fcionami■to ■■■■■■■■■■■■■ ■■■■■■■■■, nives ■■■■■■■■, ■■■■■■ e

■. A adoptar ■ductas cauteas ■■■■■■■, ■■■■ ■siran ■■■■■■■■■■■■■■■■■ ■■

■. A reizar cursos vies cada is m■■■■s.

• ■■■■■■.

• ■■■■■■■■.

86. ¿A qué se denomina conducción eficiente?

A. A una conducción que disminuya los riesgos de seguridad vial y logre un menor consumo

B. A una conducción que logre llegar a destino en el menor tiempo posible.

C. A una conducción que mantenga durante todo el trayecto la misma velocidad.

86. ■ ■■■■ nomina ■■■■■■■■■ eflci■te?

■. A ■■■■■■■■■ ■■■■ disminu■■■■ riesgos ■■■■■■■■■■■■■■ vi y logre ■■■■■■■■■■■■■■■■■■■■■ ■sumo

■. A ■■■■■■■■■ ■■■■ logre llegar a stino ■ ■■■■■■■■■■■■■■■■■■■■■ tiempo posible.

■. A ■■■■■■■■■ ■■■■ m■■■■■■nga ■■ ■■■■■■ ■■■■■ trayecto ■■ ■■ ■■■■■■■■■.

87. ¿Cómo se pueden reducir los puntos ciegos al conducir un vehículo?

A. Acomodar correctamente los espejos retrovisores antes de iniciar la marcha. Mientras

B. Antes de realizar una maniobra se debe disminuir la velocidad de circulación, colocar

C. Ambas respuestas, A y B, son correctas.

87. ■■■ pu■ reducir ptos ciegos ■■■■■■■ ■■■■■■■■■■■■■■ ■■■■■■■■■■?

■. A■■■■dar cor■■■■■■■m■te ■■■■■■■■s ■■■■■■■■ ■■■■■■■■ ■■■■■es ■■■■■■s iniciar marcha. Mi■■■■

■. Antes reizar maniobra be disminuir ■■■■■■■■■ ■■■■■■■■■, colocar

■. Ambas respu■■■■, A y B, son cor■■■■■■■s.

88. ¿A qué se llama “Punto Ciego”?

A. Al área de visión del entorno, a la que el conductor no tiene acceso ya sea de manera

B. Sólo al área de visión que no es cubierta por los espejos retrovisores.

C. Al punto imaginario ubicado en el horizonte de una ruta.

88. ■ ■■■■ lma “Pto Ciego”?

■. Al área visión ■torno, a ■■■■ ■■■■■■■■■ no ti■e acceso ■■■■ a manera

■. Sólo área visión ■■■■ no es cubierta ■■ ■■■■■■■■s ■■■■■■■■ ■■■■■■■■ ■■■■■es.

■. Al pto imaginario ubicado ■ horizonte ruta.

89. espejos retrovisores?

A. Antes de iniciar la marcha.

B. Durante la conducción, para poder hacer una prueba real.

C. Con el vehículo inmovilizado y el conductor fuera del mismo.

A. Imagen A.

B. Imagen B.

89. ■■■■■■■■s ■■■■■■■■ ■■■■■■■■ ■■■■■es?

■. Antes iniciar marcha.

■. Dur■■■■■■ ■■■■■■■■■, ■■■ por hacer prueba re.

■. Con ■■■■■■■■■■■■■ ■■■■■■■■■ inmovilizado y ■■■■■■■■■ fuera ■■■ ■■.

■. Imag■ ■.

■. Imag■ ■.

90. ¿Cómo deben encontrarse los neumáticos para comprobar la correcta presión de aire?

A. Frenar inmediatamente.

B. Desacelerar rápidamente y frenar.

C. Desacelerar lentamente y sujetar el volante.

90. ■■■ b■ ■■trar ■■■■■ ■■■ comprobar cor■■■■■■■ presión aire?

■. Fr■ar inmediatam■te.

■. D■■cerar rápidam■te y ■■■■■■■■■■.

■. D■■cerar l■tam■te y sujetar vol■■■■■■.

91. ¿puede afectar esta anomalía la conducción?

A. No, porque al ser el sistema de suspensión delantero el deteriorado, éste no influirá en

B. Sí, puede afectar al correcto control del vehículo.

C. No, porque si se encuentra correctamente la suspensión trasera, ésta asegurará el

91. ¿pue afectar ■■■ anomía ■■■■■■■■■?

■. ■■■, ■■■■■■■ ■■■■ r sistema susp■sión ■■■■■■ro teriorado, éste no influirá ■

■. ■■, pue afectar correcto ■trol ■■■■■■■■■■■■■ ■■■■■■■■■.

■. ■■■, ■■■■■■■ ■■■■ si ■cu■tra cor■■■■■■■m■te susp■sión ■■era, ésta agurará

92. se deben llevar en un vehículo?

A. Los elementos A, B y D.

B. Los elementos B, C y D.

C. Los elementos A, D y E.

• Verdadero.

• Falso.

92. b■ llevar ■ ■■■■■■■■■■■■■ ■■■■■■■■■?

■. Los em■tos A, B y D.

■. Los em■tos B, C y D.

■. Los em■tos A, D y E.

• ■■■■■■.

• ■■■■■■■■.

93. ¿En qué ocasiones se permite el uso de la bocina?

A. Sólo para advertir una situación potencialmente de peligro.

B. Sólo para advertir de un sobrepaso.

C. Ambas respuestas, la A y la B, son incorrectas.

• Verdadero.

• Falso.

93. ■ ■■■ ocasiones permite uso bocina?

■. Sólo ■■■ advertir situación pot■cim■te pigro.

■. Sólo ■■■ advertir ■■paso.

■. Ambas respu■■■, A y B, son incor■■■■■■s.

• ■■■■■.

• ■■■■■■■.

94. ¿En qué parte del vehículo es conveniente poner el equipaje?

A. Lo más pesado en el fondo del baúl, cerca del centro del auto. Eso ayuda a la estabilidad

B. Lo más pesado en el techo del vehículo, sujeto con sogas. Eso ayuda al centro de gravedad.

C. Lo más pesado en los asientos traseros (si es que se viaja sin ocupantes en esa zona).

94. ■ ■■■ parte ■■■■■■■■■■■■■ ■■■■■■■■■ es ■v■i■te poner equipaje?

■. Lo ■■■■■■ p■■do ■ fondo baúl, cerca c■tro auto. Eso ayuda a ■■■bilidad

■. Lo ■■■■■■ p■■do ■ techo ■■■■■■■■■■■■■ ■■■■■■■■■, sujeto ■ sogas. Eso ayuda c■tro grav■■■■■■■■.

■. Lo ■■■■■■ p■■do ■ asi■tos ■■eros (si es ■■■ viaja ■■■ ocup■■■■■■s ■ ■■ ■■■■■).

95. automóvil no lleva puesto el cinturón de seguridad?

A. El tomador del seguro.

B. El pasajero, si es mayor de edad.

C. El conductor.

A. Imagen A.

B. Imagen B.

95. ■■■■■■■■■■■ no lleva puesto ■■■■■■■ ■■■■■■■■■■■■■■?

■. El tomador guro.

■. El ■■■■■■■■■, si es mayor ■■■■■■■■.

■. El ■■■■■■■■■.

■. Imag■ ■.

■. Imag■ ■.