பட்டா எண்: 471.

..... வடார்காடு மாவட்டம் ..வேலூர்.... வட்டம் கீழ் சித்தூர் முஸ்லீம் கிராமத்தில்

..... கிளையூப் இஸ்லாம் பேகம் ..... க்கு கொடுக்கப்பட்ட பட்டா

நிலத்தீர்வை தவணை — இந்த பட்டாவில் கண்ட தீர்வையை பக்கத்தில் கண்டிருக்கிற வரிவிகிதப்படி கிராம நிர்வாக அலுவலரிடம் செலுத்தவேண்டியது. ஆனால் உத்தரவினறி செய்த சாகுபடிக்கு விதிக்கப்பட்ட தீர்வையை அது விதிக்கப்பட்ட விவரம் உமகுத் தெரிவிக்கப்பட்ட 30 தினங்களுக்குள் செலுத்தி விடவேண்டியது.

பிரிவு 1 கைப்பற்று நிலத்தின் புலவாரி விவரங்கள்

குறிப்பு :- இந்தப் பட்டாவில் குறிப்பிடப்பட்டிருக்கும் தீர்வை மேல்சாகுபடியின் மாகூலின் சர்க்கார் விதித்தின் மொத்த விலையை மாததிரம காட்டுகிறது. ஷை நிலங்களில் உலோகங்கள் கண்டுபிடிக்கப்பட்டு வேலை நடத்தப்பட்டிருந்தால் அவைகளுக்காக அதிகத் தீர்வை செலுத்த வேண்டியதாக இருக்கும்.

பசலி ஆண்டும் விவரங்களும் பட்டா நெம்பரும் 1	புலத்தின் எண்ணும் உட்பிரிவும் 2	புன்செய் பரப்பு 3		புன்செய் தீர்வை 4		நன்செய் பரப்பு 5		நன்செய் தீர்வை 6		மொத்தத் தீர்வை 7	
		ஹெ.	ஏர்.	ரூ.	பை.	ஹெ.	ஏர்.	ரூ.	பை.	ரூ.	பை.
1396ம் பசலி	200/6		001.0		006					0.06	
கைப்பற்றிலுள்ள	11		0050		013					0.13	
விவரங்கள	40		014.5		038					0.38	
மொத்தம்			0205		057					0.57	

100 செண்ட் = 1 ஏக்கர்
1 ஏக்கர் = 40.5 ஏர்
1 ஏர் = 2.47 செண்ட்
100 ஏர் = 1 ஹெக்டேர்
1 ஹெக்டேர் = 2.47 ஏக்கர்

தனி வட்டாட்சியர்
நிலஉடைமைப் பதிவு மேம்பாட்டுத் திட்டம்
அலகு 2, வேலூர்-8.

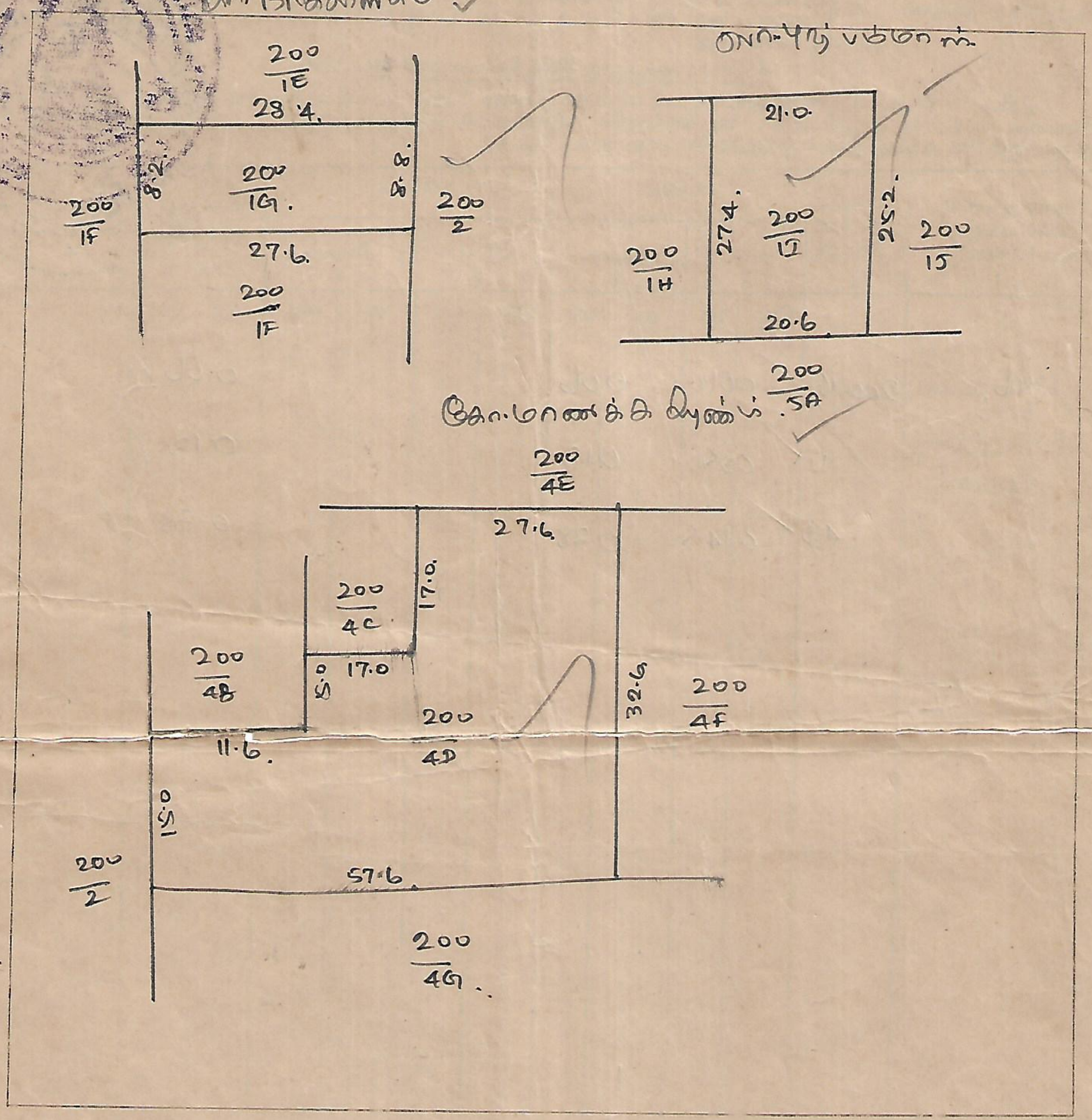

பட்டாதாரருக்குச் சொந்தமான நிலத்தின் / நிலங்களின் புலப்பட நகல்

1) அளவுகள் மீட்டரில் குறிக்கப்பட்டுள்ளன
2) இப்புலப்படம் ஸ்கேலுக்கு வரையப்பட்டதல்ல ஆனால் அளவுகள் சரியானவை
3) புலப்படத்தின் வடக்குபக்கத்திலுள்ள பட்டாதாரர் பெயர் குறிக்கப்பட்டுள்ளது.
4) நிலஉடமையாளரால் பராமரிக்கப்படவேண்டிய நில அளவைக் கற்கள் பச்சை மையினால் குறிக்கப்பட்டுள்ளது.

வரைதல்

சரிபார்த்தல்

5.) முதல் பக்கத்தில் பட்டாதாரின் பெயர் குறிக்கப்பட்டுள்ளது 2 வது பக்கத்தில் அவருக்கு சொந்தமான நிலங்களின் வரைபடங்கள் கொடுக்கப்பட்டுள்ளன. பட்டாதாரரு நிலத்திற்கு வடக்கு பக்கத்திலுள்ள நிலங்களுக்கான பெயர் பட்டாதார் தனது நிலங்களை எனுதிய அளவுகளுள்ளவை ஒன்றென குறிக்கப்பட்டுள்ளது.

ஆய்வாளர்
நிலஉடைமைப் பதிவு மேம்பாட்டுத் திட்டம்
அலகு 2, வேலூர்-8

பட்டா எண்: 1156

வடமாகாணம் மாவட்டம் இலவூர் வட்டம் 85: சீந்துயேமநுந்லம் கிராமத்தில்
திஷ்ட கவுண்டர் மகன் மணி (1) இகாபால் கவுண்டர்
க்கு கொடுக்கப்பட்ட பட்டா

நிலத்தீர்வை தவணை { இந்த பட்டாவில் கண்ட தீர்வையை பக்கத்தில் [illegible] வரிவிகிதப்படி கிராம நிர்வாக அலுவலரிடம் செலுத்தவேண்டியது. ஆனால் [illegible] செய்த சாகுபடிக்கு விதிக்கப்பட்ட தீர்வையை அது விதிக்கப்பட்ட விவரம் [illegible] 30 தினத்திற்குள் செலுத்தி விடவேண்டியது.

மகன் அந்த இலவன் -(2)

பிரிவு 1 கைப்பற்று நிலத்தின் [illegible] விவரங்கள்

குறிப்பு :- இந்தப் பட்டாவில் குறிப்பிடப்பட்டிருக்கும் தீர்வை [illegible] சாகுபடியின் மாதாந்த சர்க்கார் வீதத்தின் ரொக்க விலையை மாத்திரம் காட்டுகிறது. [illegible] நிலங்களில் உலோகாதிகள் கண்டுபிடிக்கப்பட்டு [illegible] நடத்தப்பட்டிருந்தால் அவைகளுக்காக அதிகத் தீர்வை செலுத்த வேண்டியதாக இருக்கும்.

பசலி ஆண்டும் விவரங்களும் பட்டா நெம்பரும் 1	புலத்தின் எண்ணும் உட்பிரிவும் 2	புன்செய் பரப்பு 3		புன்செய் தீர்வை 4		நன்செய் பரப்பு 5		நன்செய் தீர்வை 6		மொத்தத் தீர்வை 7		குறிப்பு 8
		ஹெ.	ஏர்.	ரூ.	பை.	ஹெ.	ஏர்.	ரூ.	பை.	ரூ.	பை	
1396 ம் பசலி கைப்பற்றிலுள்ள விவரங்கள்	இலவனயுதம் மகன் மணி (3) காசி (4) ரூனேந்திரன் (5) கதிரேசன் (6) ரூங்கசாமி கவுண்டர் மகன் அப்பமணி கவுண்டர் (7) சோனையப்ப கவுண்டர் மகன் நாகலிங்கம் (8) நாகப்பன் (9) பிரபாண்டிசாமி கவுண்டர் மகன் இகாபால் (10) இலவனயுதகவுண்டர் மகன் தியாகராஜன் (11) ரூங்கு (12) ~~[illegible]~~ மகன் (13)											
	200/1A	0	02	0	06					0	06	
	-1C	0	07	5	20					0	20	
மொத்தம்		0	09	5	26					0	26	

100 செண்ட் = 1 ஏக்கர்
1 ஏக்கர் = 40.5 ஏர்
1 ஏர் = 2.47 செண்ட்
100 ஏர் = 1 ஹெக்டேர்

தனிவட்டாட்சியர்
நிலஉடைமைப் பதிவு மேம்பாட்டுத் திட்டம்

அறை 2, வேலூர்-8

200/1A, 1E

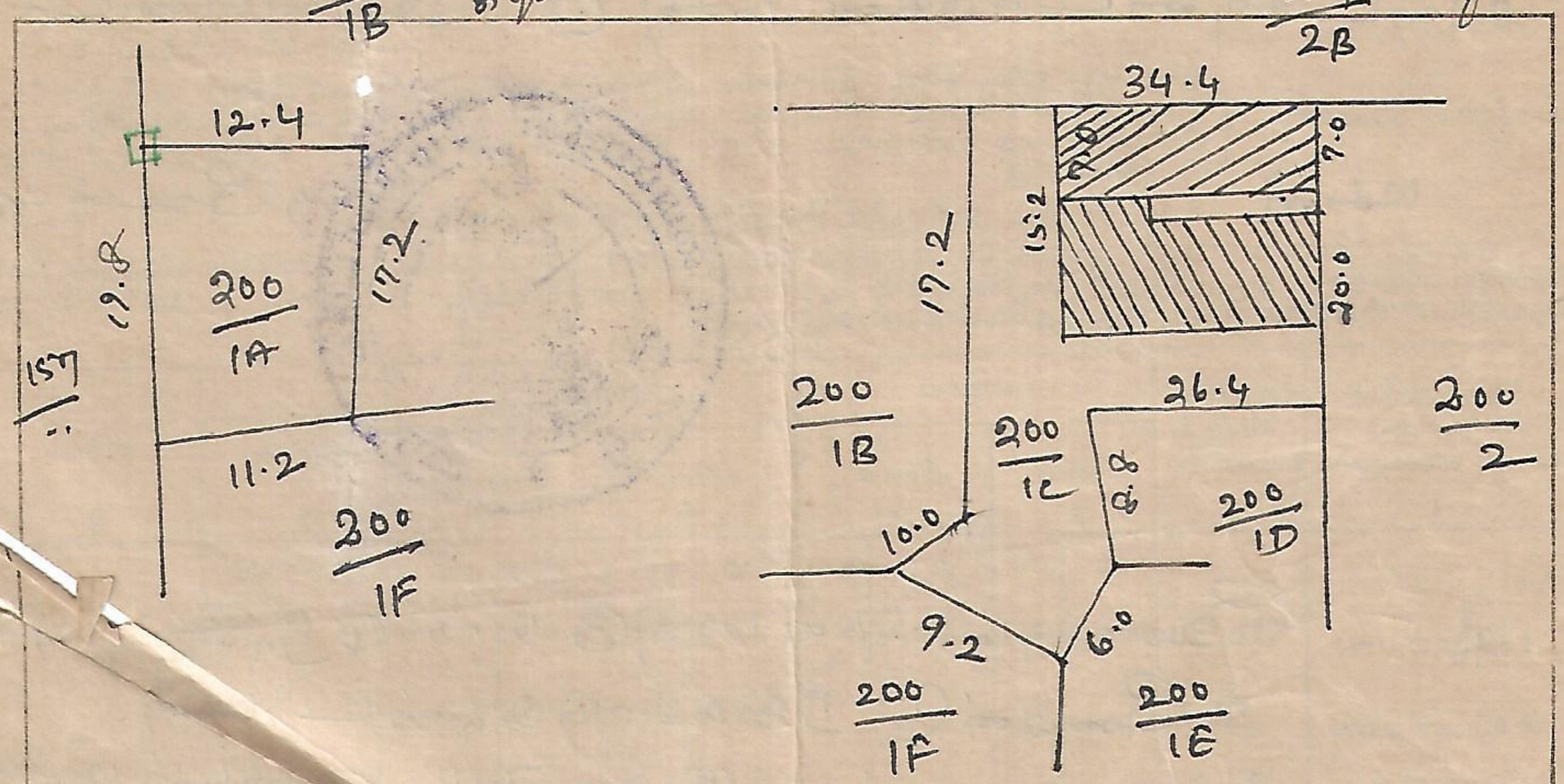

பட்டாதாரருக்குச் சொந்தமான நிலத்தின் / நிலங்களின் புலப்பட நகல்

குறிப்பு: முதல் பக்கத்தில் பட்டாதாரரின் பெயர் குறிக்கப்பட்டுள்ளது 2 வது பக்கத்தில் அவருக்கு [illegible] வரைபடங்கள் கொடுக்கப்பட்டுள்ள[illegible] திற்கு வடக்கு பக்கத்திலுள்ள [illegible] பட்டாதார் தனது நிலங்களை எளிதாக அடையாளங்காண்பதற்கென குறிக்கப்பட்டுள்ளது.

1) அளவுகள் மீட்டரில் குறிக்கப்பட்டுள்ளன
2) இப்புலப்படம் ஸ்கேலுக்கு வரையப்பட்டதல்ல ஆனால் அளவுகள் சரியானவை
3) புலப்படத்தின் வடக்குபக்கத்திலுள்ள பட்டாதாரர் பெயர் குறிக்கப்பட்டுள்ளது.
4) நிலஉடமையாளரால் பராமரிக்கப்படவேண்டிய சில அளவைக் கற்கள் பச்சை மையினால குறிககப்பட்டுள்ளது.

வரைதல்

சரிபார்த்தல்

ஆய்வாளர்
நில உடைமைப் பதிவு மேம்பாட்டுத் திட்டம்
அலகு 2, வேலூர்-8.