Web 04. Grid System & Responsive Web

| Background

- ✓ Bootstrap Grid System
- ✓ Bootstrap Responsive Web

| Goal

- ✓ Grid System의 활용
- ✓ Responsive Web의 이해

| Problem

1. 기본 그리드 레이아웃

각 문항의 지시에 따라 **01_grid.html** 파일에 정답을 작성하시오.

1) 제시된 3개의 컬럼이 `container`를 가득 채우도록 클래스를 추가 작성하시오.
   단, 각 컬럼의 너비는 동일하도록 작성하시오.
2) 제시된 2개의 컬럼이 `container`를 가득 채우도록 클래스를 변경하시오.
   단, 각 컬럼의 너비는 동일하도록 작성하시오.
3) 제시된 12개의 컬럼이 3칸, 6칸, 3칸씩 차지하도록 마크업과 클래스를 변경하시오.
4) 제시된 3개의 컬럼이 2칸, 7칸, 3칸씩 차지하도록 클래스를 변경하시오.

2. 반응형 그리드

각 문항의 지시에 따라 **02_grid.html** 파일에 정답을 작성하시오.

1) Viewport 너비가 576px 미만인 경우, 각 컬럼이 4칸, 4칸, 4칸씩 차지하고
   576px 이상인 경우, 2칸, 5칸, 5칸씩 차지하도록 클래스를 추가하시오.
2) Viewport 너비가 768px 미만인 경우, 각 컬럼이 1칸, 3칸, 4칸, 1칸, 3칸씩 차지하고
   768px 이상인 경우, 2칸, 3칸, 3칸, 2칸, 2칸씩 차지하도록 클래스를 추가하시오.
3) Viewport 너비가 576px 미만인 경우, 각 컬럼이 4칸, 6칸, 2칸씩 차지하고
   576px 이상인 경우, 3칸, 3칸, 6칸씩 차지하며
   768px 이상인 경우, 6칸, 6칸, 12칸을 차지하도록 클래스를 추가하시오.
4) Viewport 너비가 768px 미만인, 경우 각 컬럼이 12칸, 12칸, 12칸씩 차지하고
   768px 이상인 경우, 4칸, 4칸. 4칸씩 차지하며
   1200px 이상인 경우, 2칸, 2칸씩 차지하고 12칸을 차지하는 컬럼이 그 다음에
   내려오도록 클래스를 추가하시오.

[본 문서의 저작권은 ㈜멀티캠퍼스의 소유이므로 무단전재나 재배포를 금합니다.]

3. 그리드 심화

각 문항의 지시에 따라 **03_grid.html** 파일에 정답을 작성하되 `offset` 클래스를 적절한 상황에 사용하여 작성하시오.

1)

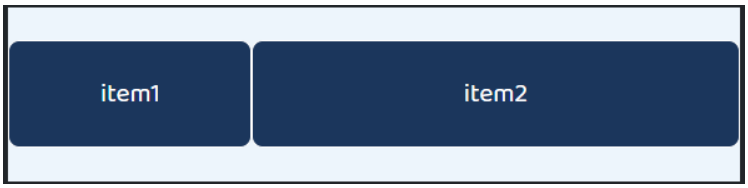

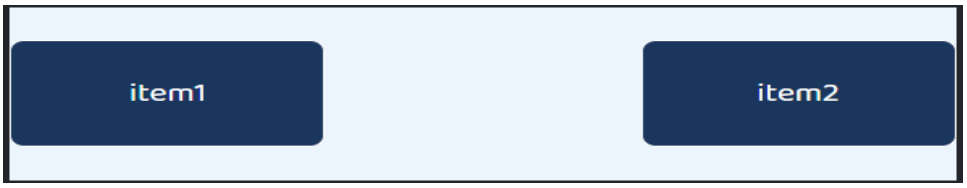

Viewport가 768px 미만인 경우, 각 컬럼이 4칸, 8칸씩 차지하도록 하고, 768px 이상인 경우, 각 컬럼이 4칸, 4칸을 양 끝에서 차지하며 가운데 4칸의 빈 공간이 생기도록 클래스를 추가하시오.

2)

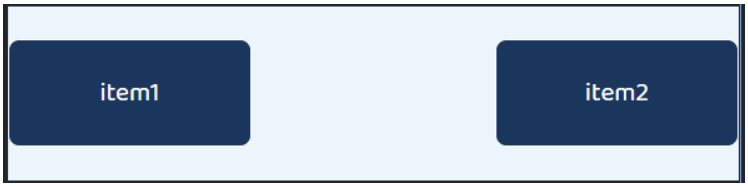

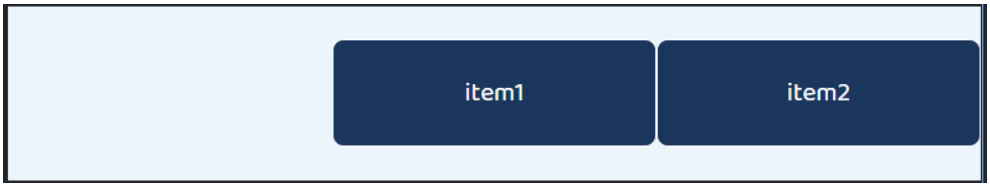

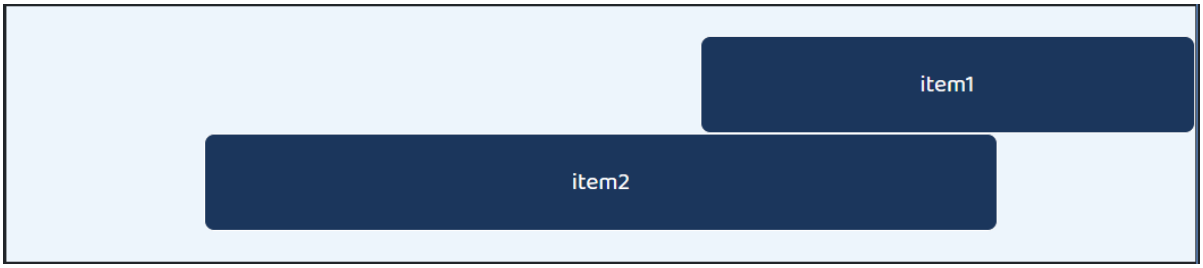

Viewport가 768px 미만인 경우, 각 컬럼이 4칸, 4칸을 양 끝에서 차지하며 가운데 4칸의 빈 공간이 생기도록 하고, 992px 미만인 경우, 4칸의 빈 공간이 앞에 있고 4칸, 4칸의 컬럼이 뒤쪽에 위치하며 992px 이상인 경우, 앞에 7칸의 빈 공간이 있고 뒤에 5칸의 공간을 차지하는 컬럼과 그 아래 줄에 앞뒤 2칸의 빈 공간 사이에 8칸을 차지하는 컬럼이 위치하도록 클래스를 추가하시오.

[본 문서의 저작권은 ㈜멀티캠퍼스의 소유이므로 무단전재나 재배포를 금합니다.]

3) 주어진 조건에 부합하도록 코드를 작성하시오.

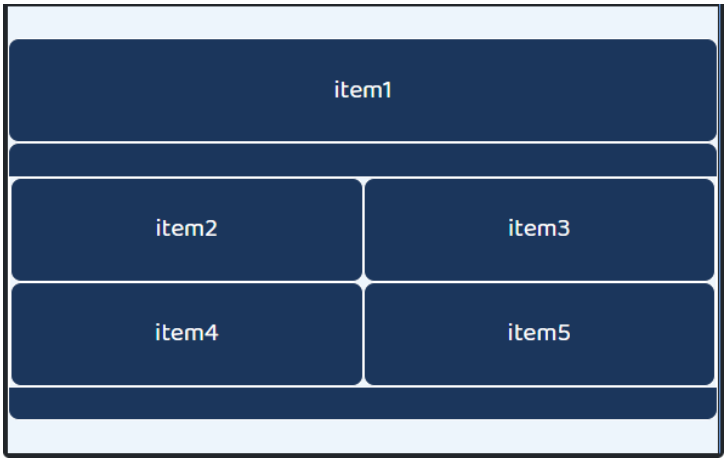

Viewport 너비가 768px 미만인 경우, item1은 12칸을 차지하도록 하고 4개의 item을 감싸고 있는 박스는 12칸, 박스 내부의 item2, item3, item4, item5는 박스 너비를 12칸으로 보았을 때 각각 6칸씩 차지하도록 작성하시오.

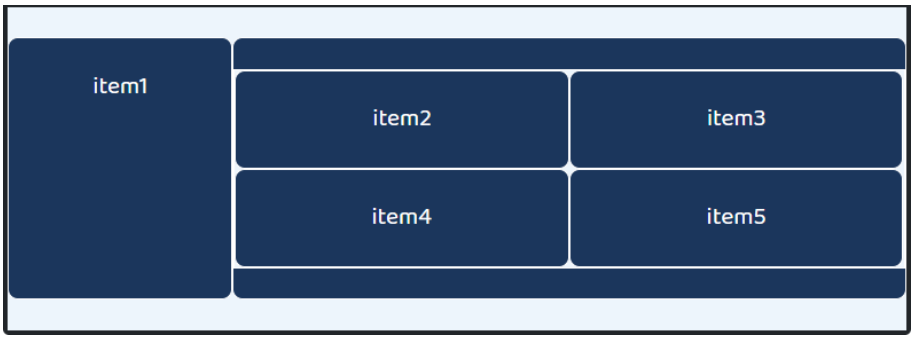

Viewport 너비가 768px 이상 992px 미만인 경우, item1은 3칸을 차지하도록 하고 4개의 item을 감싸고 있는 박스는 9칸, 박스 내부의 item2, item3, item4, item5는 박스 너비를 12칸으로 보았을 때 각각 6칸씩 차지하도록 작성하시오.

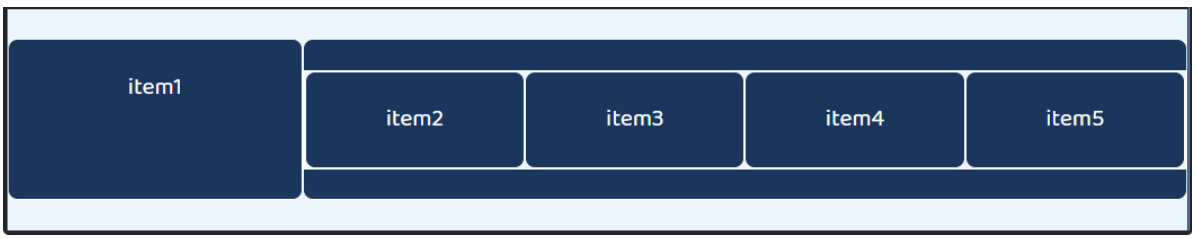

Viewport 너비가 992px 이상인 경우, item1은 3칸을 차지하도록 하고 4개의 item을 감싸고 있는 박스는 9칸, 박스 내부의 item2, item3, item4, item5는 박스 너비를 12칸으로 보았을 때 각각 3칸씩 차지하도록 작성하시오.

[본 문서의 저작권은 ㈜멀티캠퍼스의 소유이므로 무단전재나 재배포를 금합니다.]