ОСВІТА.UA

Завдання 1–20 мають по чотири варіанти відповіді, з яких лише один правильний. Виберіть правильний, на Вашу думку, варіант відповіді.

1. Прочитайте уривок джерела.
«*Ми з Богом зібрані на черговім соборі в Бересті, у соборній церкві святого Миколая, Митрополит і єпископи грецького обряду, нижче підписані, на вічну пам'ять проголошуємо, щоб найвищий пастир Вселенської Католицької церкви прийняв нас під свій послух…*»
Коли відбулася подія, про яку йдеться в уривку?

А 1596 р.
Б 1620 р.
В 1632 р.
Г 1649 р.

2. Діяльність якого гетьмана так характеризував історик Михайло Грушевський: «*...записавши військо в братство, дав йому не тільки право, але й обов'язок виступати в усіх братських справах у ролі його членів, зв'язав братство як… козацьке представництво в церковних і національних справах...*»?

А Д. Вишневецького (Байди)
Б П. Конашевича-Сагайдачного
В Т. Федоровича (Трясила)
Г К. Косинського

3. Прочитайте уривок джерела.
«*У Московщині панує найогидніше рабство. Там немає і бути не може нічого власного, бо все є власністю царя. Московські бояри титулують себе "рабами царськими". Увесь народ московський є рабом. У Московії продають людей на базарі, як у нас худобу. Приєднатися до такого народу – це гірше, як скочити живим у вогонь…*»
Такими словами аргументував полковник Іван Богун свою позицію щодо недоцільності укладання

А «Березневих статей».
Б Гадяцьких пунктів.
В Зборівського договору.
Г Віленського перемир'я.

ОСВІТА.UA

4.

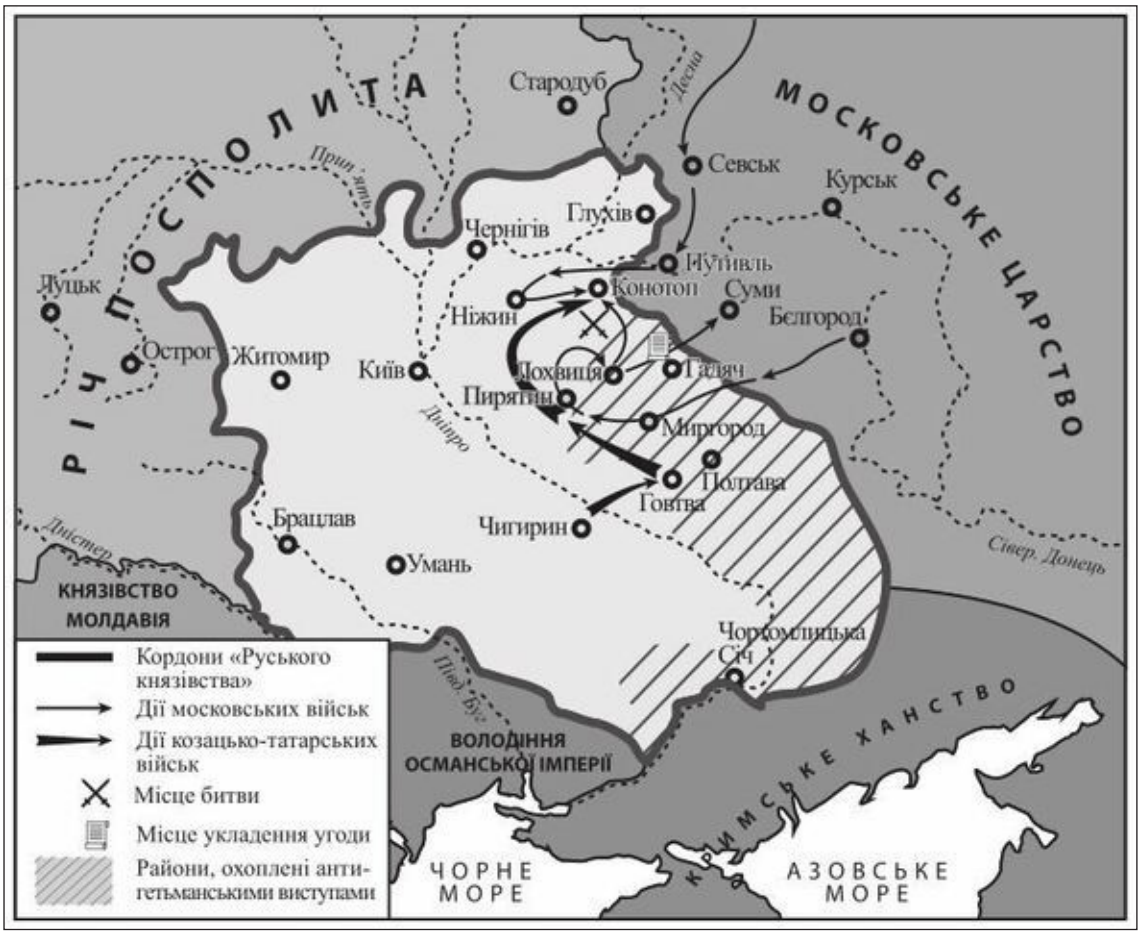

Наведена картосхема дає змогу визначити райони, охоплені повстанням проти гетьмана

А П. Тетері.
Б І. Виговського.
В І. Брюховецького.
Г Д. Многогрішного.

5. «*Люди в ньому [Батурині] …вирубані, церкви зруйновані, будинки розграбовані й спалені…*» – такий погром міста влаштували 1708 року війська

А московські.
Б турецькі.
В шведські.
Г польські.

ОСВІТА.UA

6.

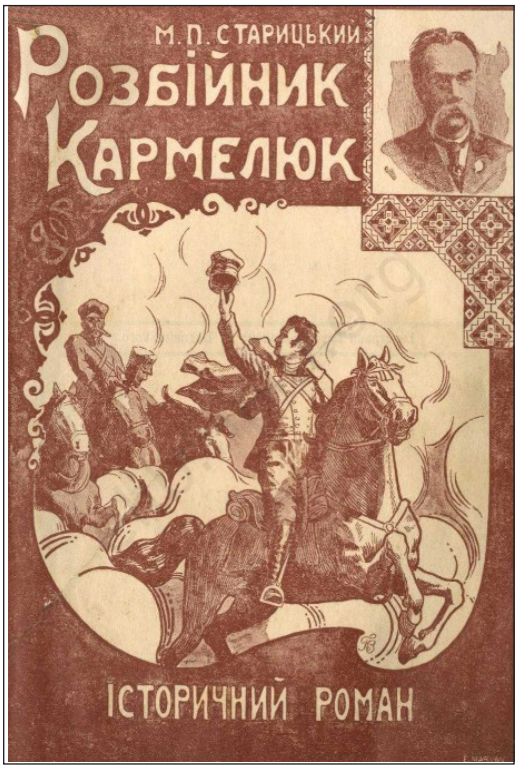

Книгу, зображену на фото, присвячено історичним подіям на

А Слобожанщині.
Б Прикарпатті.
В Поділлі.
Г Лівобережжі.

7. Створення і діяльність освітнього товариства галицьких греко-католицьких священників і «Руської трійці» свідчили про

А початок національного відродження на західноукраїнських землях.
Б політизацію українського руху в межах Австрійської імперії.
В розгортання національного руху під релігійними гаслами.
Г переорієнтацію українського руху на Російську імперію.

8.

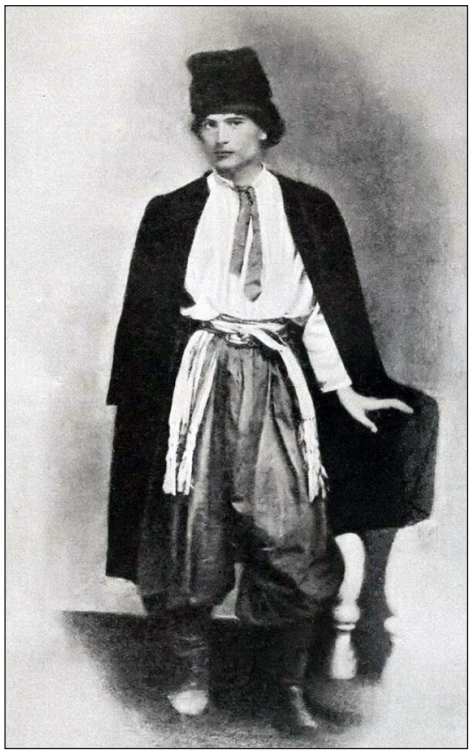

Яку постать провідника українського руху другої половини XIX ст. увічнено на світлині?

А Івана Котляревського
Б Тараса Шевченка
В Павла Чубинського
Г Володимира Антоновича

ОСВІТА.UA

9.

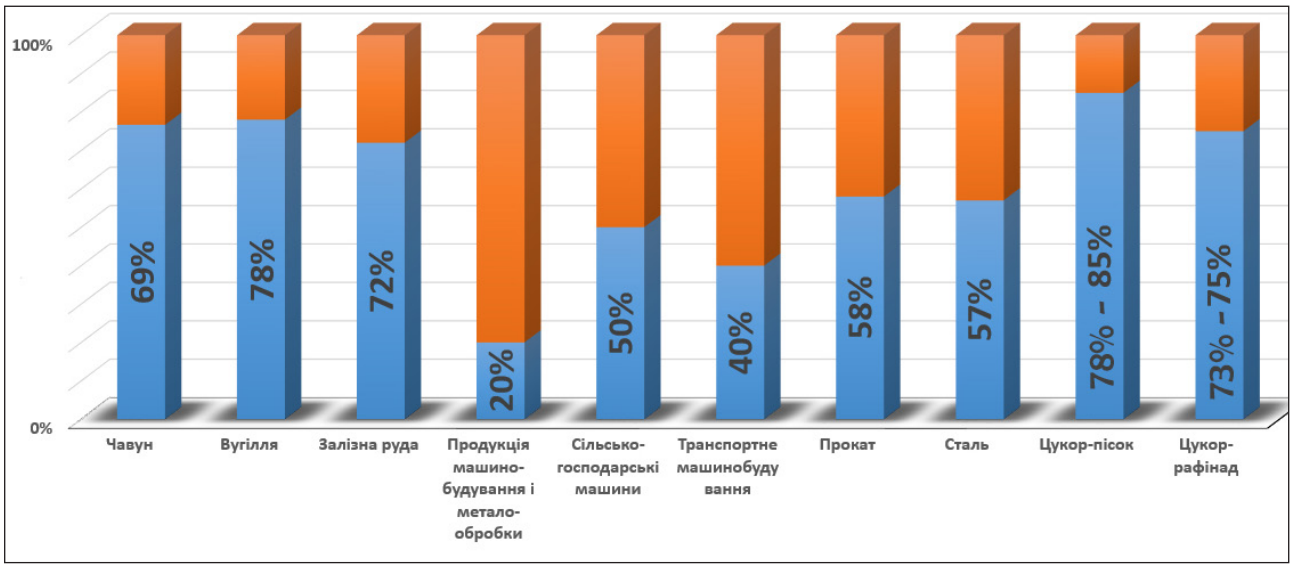

Для якого регіону українських земель характерне виготовлення основних видів продукції, частки яких відображено на діаграмі, порівняно із загальноімперським 1913 р.?

А Галичини
Б Закарпаття
В Волині
Г Наддніпрянщини

10. Українська Центральна Рада існувала протягом

А 1905–1907 рр.
Б 1914–1916 рр.
В 1917–1918 рр.
Г 1919–1922 рр.

11. Що зумовило появу газетного повідомлення, уривок якого наведено:
«*У Київ очікується приїзд професора М. Грушевського, засланого в адміністративному порядку в Симбірськ… Ужиті заходи зі звільнення греко-католицького митрополита Шептицького, а також із повернення з Далекого Сходу всіх українців-галичан. Відновлюється закрите адміністрацією українське товариство “Просвіта”…*»?

А початок Першої світової війни
Б більшовицький переворот у Росії
В ухвалення Акту Злуки УНР і ЗУНР
Г початок Української революції

12.

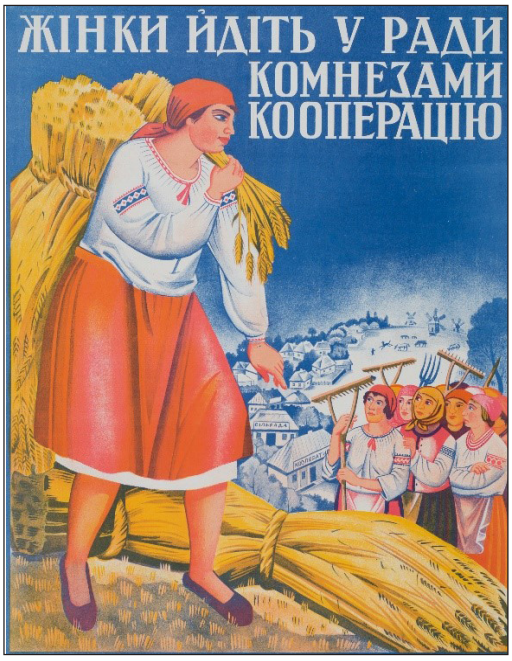

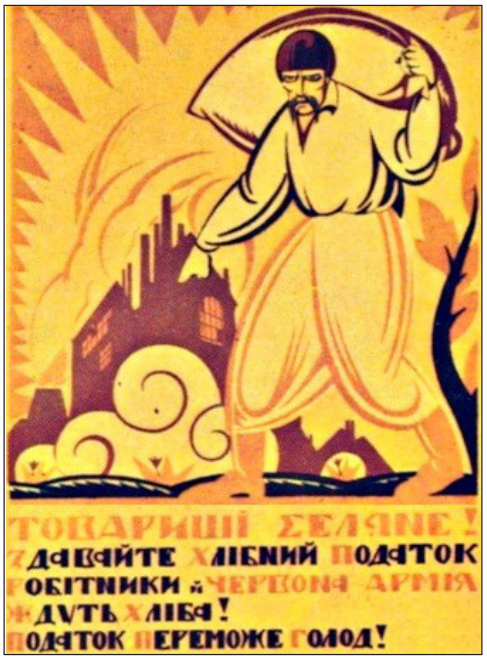

Гасла, відображені на радянських агітаційних плакатах, були невід'ємною складовою реалізації

А «воєнного комунізму».
Б нової економічної політики.
В «Великого перелому».
Г «Великого терору».

13.

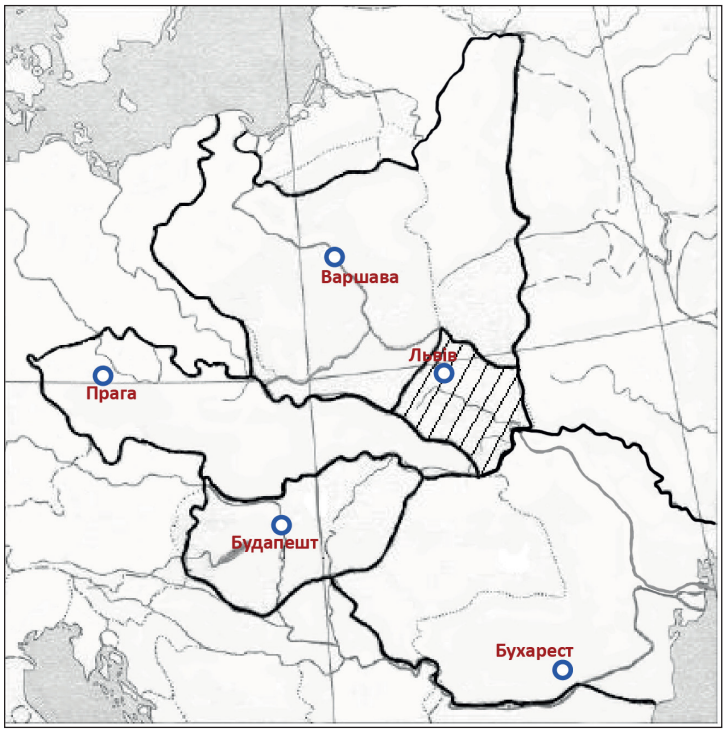

Якого року після Першої світової війни було визначено статус території, позначеної на картосхемі штрихуванням?

А 1918 р.
Б 1919 р.
В 1921 р.
Г 1923 р.

14. Поняття «розстріляне відродження» використовують, характеризуючи наслідки репресивної політики комуністичного режиму, спрямованої на фізичне знищення

А українського селянства.
Б українського робітництва.
В української творчої інтелігенції.
Г українського партійно-радянського керівництва.

ОСВІТА.UA

15. Якій країні, союзниці Німеччини в Другій світовій війні, в управління було передано частину території України, загарбаної в 1941 р.?

А Італії
Б Угорщині
В Румунії
Г Словаччині

16. «*15 червня 1947 р. село було оточене військом. Чотири години на підготовку – і в дорогу. Куди? За що? Благали, просили – нічого не допомагало. Вивезли…*», – так житель Холмщини Яків Самощук коротко згадує про операцію

А «Вісла».
Б «Захід».
В «Хвиля».
Г «Ост».

17. Створення 1957 року на території УРСР «раднаргоспів» є свідченням

А прагнення позбавити компартію можливості втручатися в управління економікою.
Б пошуку ефективної моделі управління промисловістю та сільським господарством.
В успіхів у відбудові промисловості та сільського господарства республіки.
Г продовження політики колективізації селянських господарств у республіці.

18. У якому уривку оцінено політичний курс перебудови?

А «*Він, підвищивши рівень життя населення західноєвропейських країн, зміцнив політичну стабільність у регіоні та створив абсолютно нову, небачену досі, атмосферу співробітництва, взаємодопомоги й підтримки у відносинах між Західною Європою і Сполученими Штатами…*»

Б «*Проголошення цього курсу – важлива віха в історії. Він змінив життя сотень мільйонів громадян Радянського Союзу й країн Східної Європи. Найважливішим його надбанням стало знищення тоталітаризму, який упродовж 74 років сковував радянське суспільство…*»

В «*Цей курс виявився лише спробою відійти від жорсткої тоталітарної системи з її жахіттями кривавого терору, однак… лібералізація в жодному разі не зачіпала основ політичного устрою Радянського Союзу та підвалин його суспільного буття…*»

Г «*Він ствердив виключне право СРСР в умовах, коли виникає загроза справі соціалізму в країнах Східної Європи, загроза безпеці соціалістичної співдружності в цілому, на втручання у внутрішні справи країн, уключно з використанням військової сили…*»

ОСВІТА.UA

19.

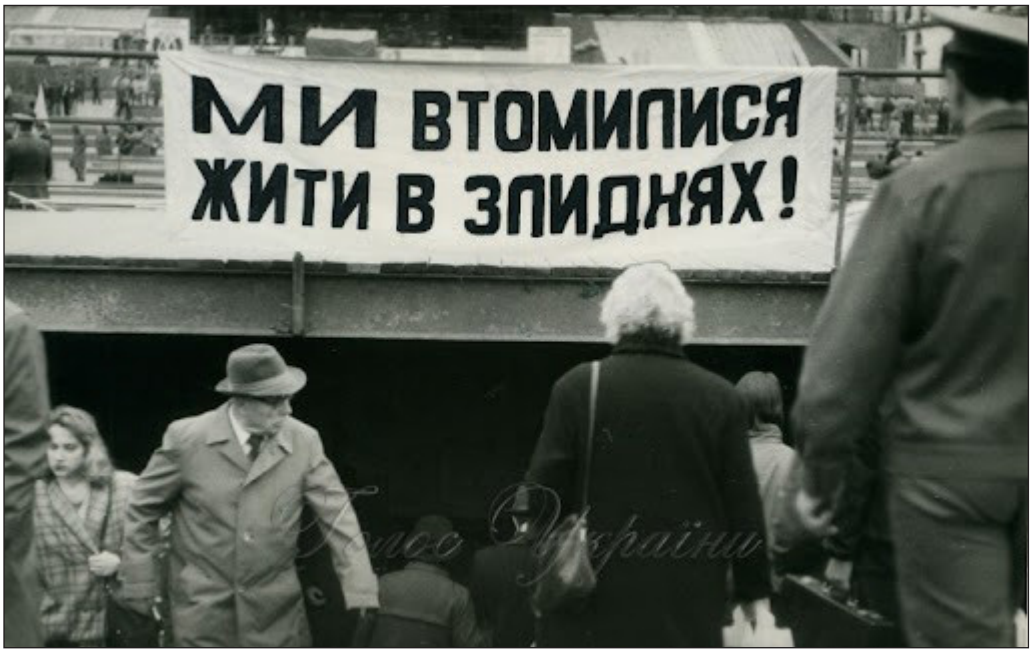

Які проблеми 1990-х рр. відображено на фото?

А політичні
Б соціально-економічні
В культурно-освітні
Г релігійні

20.

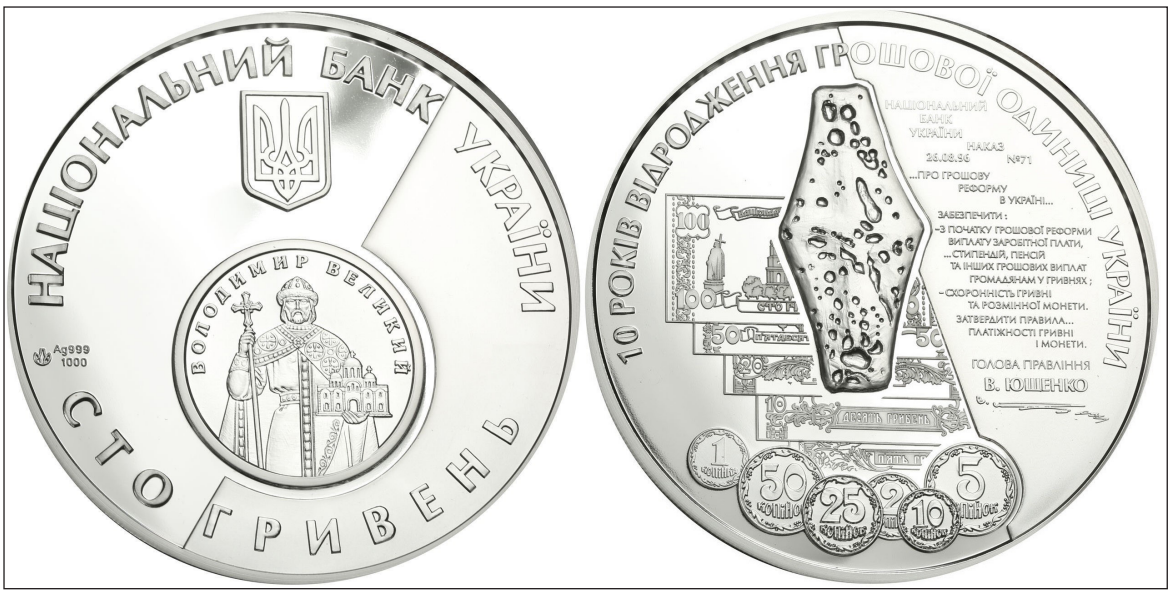

У якому році Національним банком України випущено монету, зображену на фото?

А 2001 р.
Б 2006 р.
В 2010 р.
Г 2012 р.

ОСВІТА.UA

У завданнях 21–24 до кожного із чотирьох фрагментів інформації, позначених цифрами, доберіть один правильний, на Вашу думку, варіант відповіді, позначений буквою.

21. Узгодьте подію другої половини XVI – першої половини XVII ст. (1–4) з її наслідком для українських земель (А – Д).

1 утворення Речі Посполитої
2 укладення Берестейської унії
3 заснування перших православних братств у Львові
4 обрання П. Могили Київським митрополитом

А реформування православної церкви
Б масове покозачення селянства
В поширення фільварків
Г започаткування книгодрукування
Д розкол православної церкви

	А	Б	В	Г	Д
1					
2					
3					
4					

22. Узгодьте назву видання (1–4) з його характеристикою (А – Д).

1 «Історія Русів»
2 «Основа»
3 «Громада»
4 «Самостійна Україна»

А перший український суспільно-політичний і літературно-мистецький журнал, що видавала в Петербурзі українська громада в 1861–1862 рр.

Б український громадсько-політичний і науково-літературний збірник, що видавав у Женеві М. Драгоманов у 1878–1879 рр. та 1882 р.

В одна з найвизначніших пам'яток української історичної та суспільно-політичної думки другої половини XVIII – початку XIX ст., у якій обстоювали ідею самостійного державного розвитку України

Г публіцистичний твір, написаний 1900 року М. Міхновським як програма Революційної української партії

Д щомісячний історико-етнографічний і літературний часопис, який видавали в Києві російською й українською мовами протягом 1882–1906 рр.

	А	Б	В	Г	Д
1					
2					
3					
4					

ОСВІТА.UA

23. Визначте авторство (А – Д) зображених на фото картин (1–4).

1

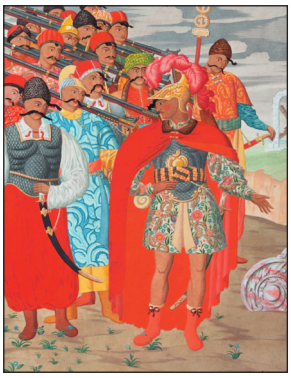

2

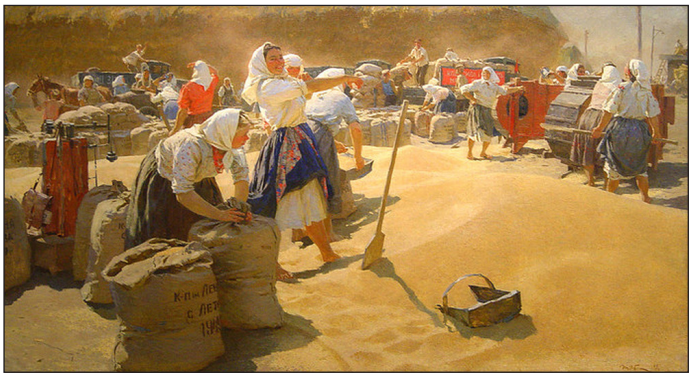

3

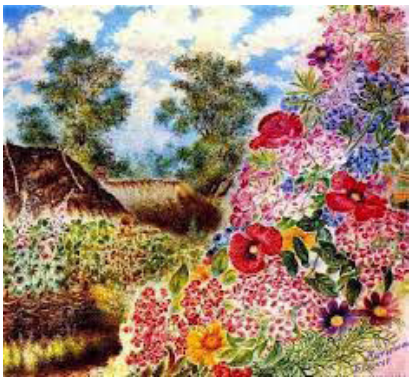

4

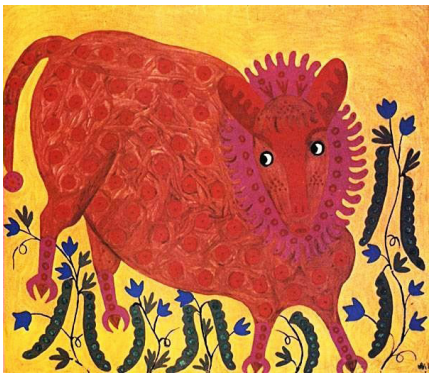

А Т. Яблонська
Б К. Білокур
В М. Примаченко
Г В. Касіян
Д Г. Нарбут

	А	Б	В	Г	Д
1					
2					
3					
4					

24. Узгодьте історичний період (1–4) із подією (А – Д).

1 Україна в перші повоєнні роки (1945 – початок 1950-х рр.)

2 Україна в умовах десталінізації (1953–1964 рр.)

3 Україна в період загострення кризи радянської системи (1965–1985 рр.)

4 Відновлення незалежності України (1985–1991 рр.)

А депортація частини населення західних областей України внаслідок здійснення операції «Захід»

Б утворення Народного комісаріату закордонних справ УРСР

В повстання політичних в'язнів у сталінських концтаборах, ліквідація Головного управління таборів (ГУТабу)

Г утворення Української громадської групи сприяння виконанню Гельсінських угод (УГГ)

Д проведення альтернативних виборів до Верховної Ради УРСР

	А	Б	В	Г	Д
1					
2					
3					
4					

ОСВІТА.UA

У завданнях 25–27 розташуйте події в хронологічній послідовності. Цифрі 1 має відповідати вибрана Вами перша подія, цифрі 2 – друга, цифрі 3 – третя, цифрі 4 – четверта.

25. Установіть послідовність подій на західноукраїнських землях першої половини XIX ст.

А створення освітнього товариства галицьких греко-католицьких священників
Б початок діяльності «Руської трійці»
В видання першої українськомовної газети «Зоря Галицька»
Г видання альманаху «Русалка Дністровая»

	А	Б	В	Г
1				
2				
3				
4				

26.

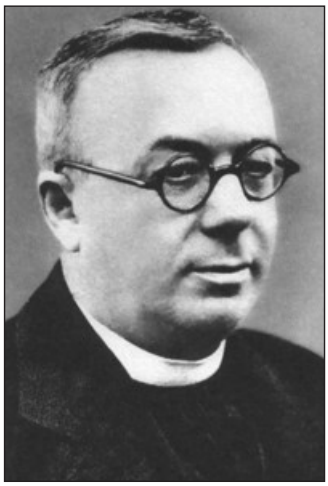

Установіть послідовність фактів біографії діяча, зображеного на фото.

А президент Карпатської України
Б в'язень радянських тюрем
В засновник Учительської громади Підкарпатської Руси
Г ректор Українського вільного університету в Празі

	А	Б	В	Г
1				
2				
3				
4				

27. Установіть послідовність подій періоду розпаду Радянського Союзу й відродження незалежності України.

А ухвалення Декларації про державний суверенітет України
Б утворення Народного руху України за перебудову
В катастрофа на Чорнобильській АЕС
Г перші альтернативні вибори до Верховної Ради УРСР

	А	Б	В	Г
1				
2				
3				
4				

ОСВІТА.UA

Завдання 28–30 мають по сім варіантів відповіді, з яких лише три правильні. Виберіть три цифри, що позначають правильні, на Вашу думку, відповіді.

28. У яких твердженнях схарактеризовано життя і діяльність митрополита Петра Могили?

1 Єрусалимський патріарх Феофан 1620 р. висвятив його на Київського митрополита
2 брав участь у заснуванні Богоявленського братства в Києві
3 домігся від польської влади визнання відновлення вищої православної церковної ієрархії
4 був автором богослужебної книги «Требник»
5 був соратником гетьмана Б. Хмельницького під час Національно-визвольної війни
6 до обрання митрополитом був архімандритом Києво-Печерської лаври
7 визнав право московського патріарха на Київську митрополію

29. Укажіть країни, із арміями та збройними формуваннями яких Українська повстанська армія (УПА) вела боротьбу в 1943–1947 рр.

1 Німеччина
2 Польща
3 Радянський Союз
4 Чехословаччина
5 Румунія
6 Велика Британія
7 Югославія

30. Що було характерним для розвитку сільського господарства УРСР у перші повоєнні роки?

1 запровадження орендних відносин на селі
2 колективізація в західних областях України
3 створення владою чергового масового штучного голоду
4 суттєве збільшення розмірів присадибних ділянок колгоспників
5 упровадження системи закупівель сільськогосподарської продукції
6 відновлення репресивної політики щодо селянства
7 насичення колгоспів різноманітною сільськогосподарською технікою