Nie tylko matematyka, ale też spostrzegawczość.

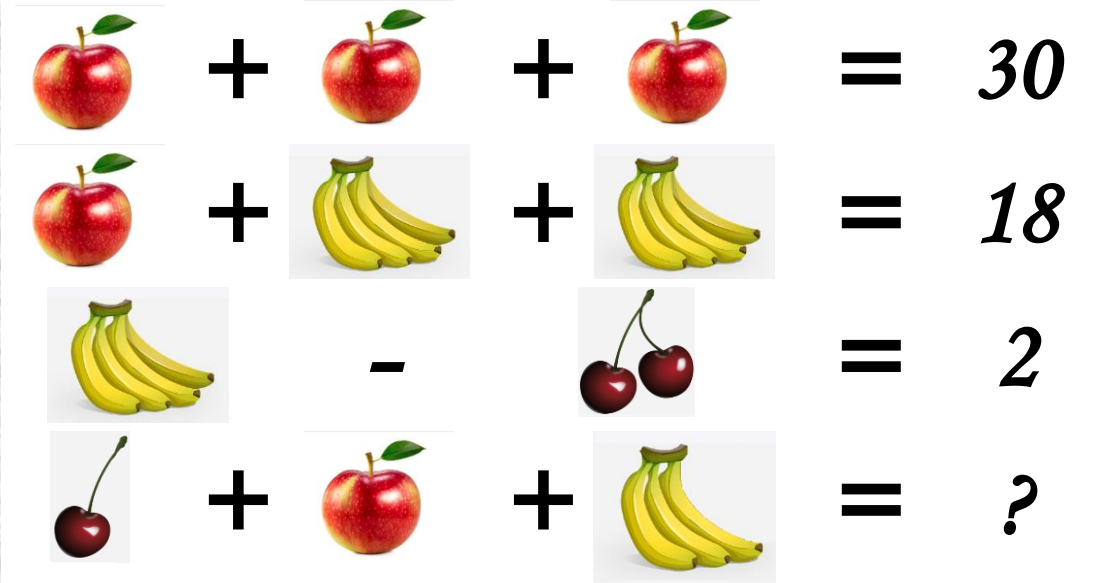

Jaki jest wynik tego równania??