Participant ID	
Participant Name	
Test Center Name	
Test Date	01/07/2023
Test Time	8:30 AM - 10:30 AM
Subject	Constable Cook

Section : General Intelligence and Reasoning

Q.1

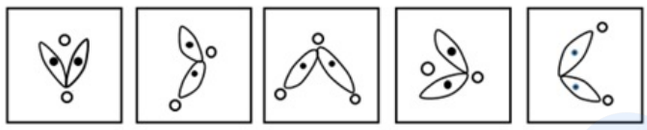

पांच आकृति दी गई हैं, जिनमें से चार किसी न किसी रूप में एकसमान हैं और एक असमान है। उस आकृति का चयन कीजिए जो असमान है।

(1) (2) (3) (4) (5)

Ans
✔ 1. 3
✘ 2. 2
✘ 3. 1
✘ 4. 4

Question ID : 63068084072
Option 1 ID : 630680325842
Option 2 ID : 630680325841
Option 3 ID : 630680325840
Option 4 ID : 630680325843
Status : Answered
Chosen Option : 1

Q.2

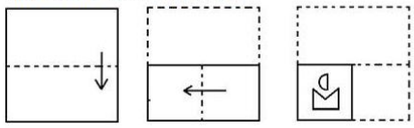

कागज के एक टुकड़े को मोड़ने का क्रम और मोड़े गए कागज को काटने का तरीका निम्नलिखित आकृतियों में दिखाया गया है। खोलने पर यह कागज कैसा दिखेगा?

Ans

✗ 1.

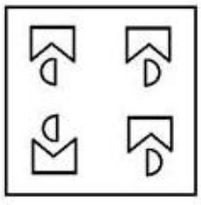

✗ 2.

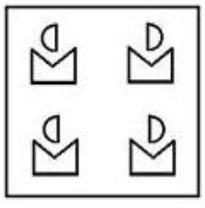

✓ 3.

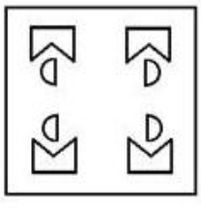

✗ 4.

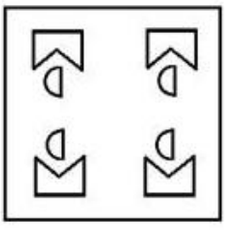

Question ID : 63068058612
Option 1 ID : 630680226095
Option 2 ID : 630680226096
Option 3 ID : 630680226094
Option 4 ID : 630680226097
Status : Answered
Chosen Option : 3

Q.3 एक बाइकर 3.4 घंटे में 99.1 km की दूरी तय करता है। 1 घंटे में बाइकर द्वारा तय की गई औसत दूरी कितनी है?

Ans

✗ 1. 31.21 km

✓ 2. 29.14 km

✗ 3. 36.23 km

✗ 4. 28.19 km

Question ID : 630680109111
Option 1 ID : 630680423261
Option 2 ID : 630680423262
Option 3 ID : 630680423263
Option 4 ID : 630680423260
Status : Answered
Chosen Option : 1

Q.4

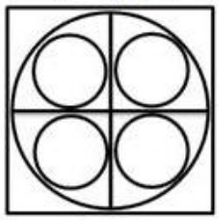

दी गई आकृति में कितने वृत्त हैं?

Ans
✗ 1. 4
✗ 2. 6
✓ 3. 5
✗ 4. 8

Question ID : 63068049478
Option 1 ID : 630680190342
Option 2 ID : 630680190344
Option 3 ID : 630680190343
Option 4 ID : 630680190345
Status : Answered
Chosen Option : 3

Q.5

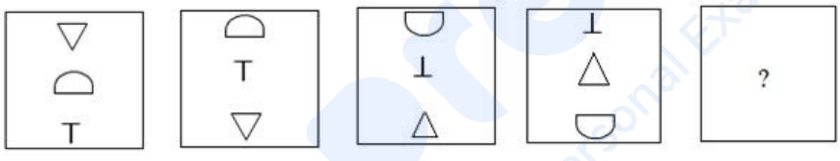

दिए गए विकल्पों में से उस आकृति का चयन कीजिए जो निम्नलिखित श्रृंखला में प्रश्न चिह्न (?) को प्रतिस्थापित कर सकती है।

Ans

✓ 1.
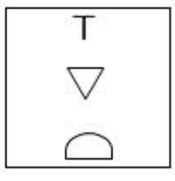

✗ 2.
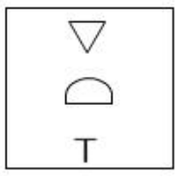

✗ 3.
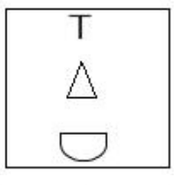

✗ 4.
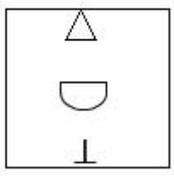

Question ID : 63068057465
Option 1 ID : 630680221703
Option 2 ID : 630680221702
Option 3 ID : 630680221705
Option 4 ID : 630680221704
Status : Answered
Chosen Option : 1

Q.6

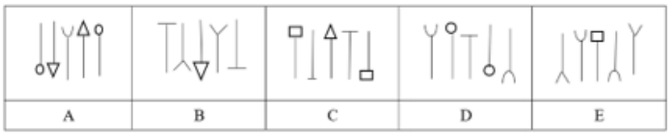

पांच आकृतियां दी गयी हैं, जिनमें से चार किसी न किसी रूप में एक समान हैं और एक भिन्न है। भिन्न आकृति का चयन करें।

Ans
✔ 1. B
✘ 2. C
✘ 3. E
✘ 4. D

Question ID : 63068011 1487
Option 1 ID : 630680431744
Option 2 ID : 630680431745
Option 3 ID : 630680431742
Option 4 ID : 630680431743
Status : Answered
Chosen Option : 1

Q.7 एक निश्चित कूट भाषा में,
'A + B' का अर्थ है 'A, B का पिता है',
'A − B' का अर्थ है 'A, B का भाई है',
'A x B' का अर्थ है 'A, B की पत्नी है', और
'A ÷ B' का अर्थ है 'A, B की बहन है'।
यदि 'P + Q x R + S ÷ T' है, तो P का T से क्या संबंध है?

Ans
✘ 1. चाचा/ताऊ
✔ 2. नाना
✘ 3. पिता
✘ 4. भाई

Question ID : 63068075789
Option 1 ID : 630680293269
Option 2 ID : 630680293270
Option 3 ID : 630680293271
Option 4 ID : 630680293272
Status : Answered
Chosen Option : 3

Q.8

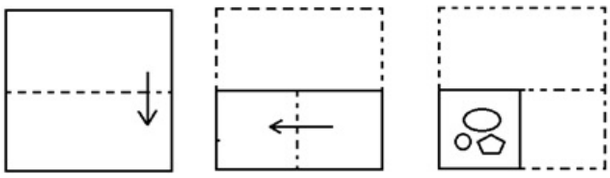

नीचे दी गई आकृतियों में कागज़ के एक टुकड़े को मोड़ने का क्रम और उसे काटने का तरीका दर्शाया गया है। खोले जाने पर यह कागज़ कैसा दिखेगा?

Ans

✗ 1.

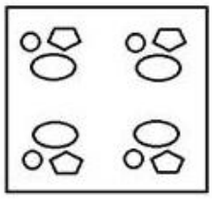

✗ 2.

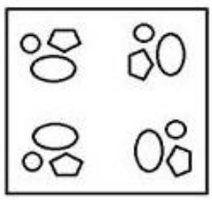

✓ 3.

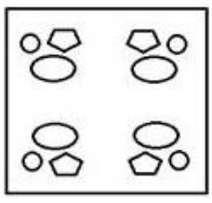

✗ 4.

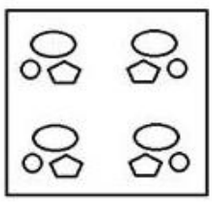

Question ID : 63068063322
Option 1 ID : 630680244455
Option 2 ID : 630680244456
Option 3 ID : 630680244457
Option 4 ID : 630680244454
Status : Answered
Chosen Option : 3

Q.9 A&B का अर्थ है A, B की बहन है।
A!B का अर्थ है A, B का भाई है।
A%B का अर्थ है A, B की पुत्री है।
A>B का अर्थ है A, B का पुत्र है।
A=B का अर्थ है A, B का पिता है।
A~B का अर्थ है A, B का पति है।
निम्नलिखित में से किसका अर्थ है कि B, A की माता है?

Ans
✔ 1. A&C % D ~ B
✘ 2. A >C ~ D & B
✘ 3. B ! D ~ A % C
✘ 4. A~D!C>B

Question ID : 630680102765
Option 1 ID : 630680399320
Option 2 ID : 630680399321
Option 3 ID : 630680399319
Option 4 ID : 630680399322
Status : Answered
Chosen Option : 1

Q.10

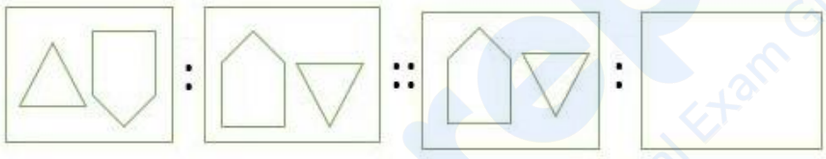

उस विकल्प का चयन कीजिए जो तीसरी आकृति से उसी प्रकार संबंधित है जिस प्रकार दूसरी आकृति पहली आकृति से संबंधित है।

Ans

✘ 1.
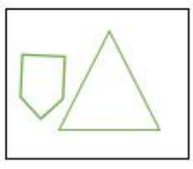

✔ 2.
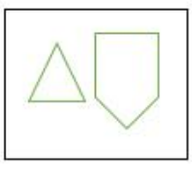

✘ 3.
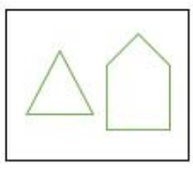

✘ 4.
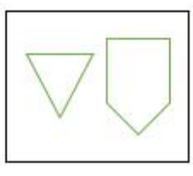

Question ID : 63068083323
Option 1 ID : 630680323140
Option 2 ID : 630680323141
Option 3 ID : 630680323142
Option 4 ID : 630680323143
Status : Answered
Chosen Option : 2

Q.11

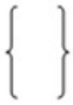

उस विकल्प का चयन कीजिए जिसमें दी गई आकृति (X) सन्निहित है (घुमाने की अनुमति नहीं है)।

(X)

Ans

✔ 1.

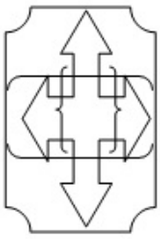

✘ 2.

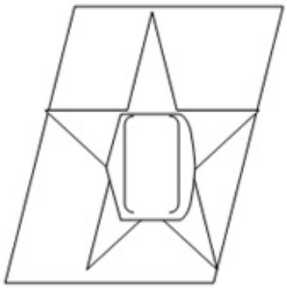

✘ 3.

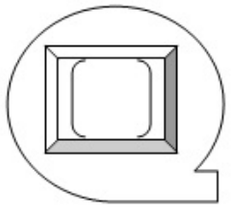

✘ 4.

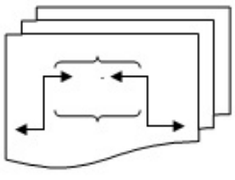

Question ID : 630680160258
Option 1 ID : 630680620406
Option 2 ID : 630680620407
Option 3 ID : 630680620404
Option 4 ID : 630680620405
Status : Answered
Chosen Option : 1

Q.12

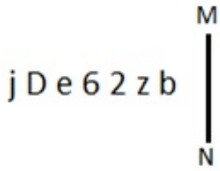

जब दर्पण को MN पर रखा जाता है तो दी गई आकृति के सही दर्पण प्रतिबिंब का चयन कीजिए।

Ans

✔ 1. 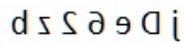

✘ 2. 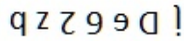

✘ 3. 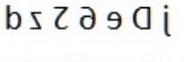

✘ 4. 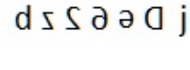

Question ID : 630680176005
Option 1 ID : 630680682268
Option 2 ID : 630680682271
Option 3 ID : 630680682269
Option 4 ID : 630680682270
Status : Answered
Chosen Option : 1

Q.13

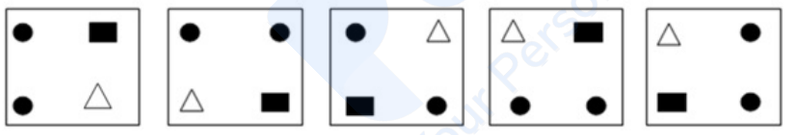

निम्नलिखित पांच आकृतियों में से चार एक निश्चित तरीके से समान हैं और इस प्रकार एक समूह बनाती हैं। उस आकृति का चयन करें जो उस समूह से संबंधित नहीं है।

A B C D E

Ans

✘ 1. D

✔ 2. C

✘ 3. B

✘ 4. A

Question ID : 63068083894
Option 1 ID : 630680325169
Option 2 ID : 630680325170
Option 3 ID : 630680325171
Option 4 ID : 630680325168
Status : Answered
Chosen Option : 1

Q.14

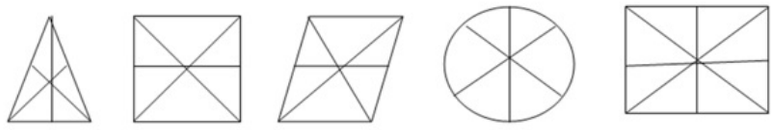

निम्नलिखित पांच आकृतियों में से चार एक निश्चित तरीके से समान हैं और इस प्रकार एक समूह बनाती हैं। उस आकृति का चयन करें जो उस समूह से संबंधित नहीं है।

A B C D E

Ans
1. D
2. B
3. A
4. E

Question ID : 63068083899
Option 1 ID : 630680325190
Option 2 ID : 630680325191
Option 3 ID : 630680325189
Option 4 ID : 630680325188
Status : Answered
Chosen Option : 4

Q.15 सिम्हा उत्तर की ओर कार चलाना शुरू करता है। 30 मी ड्राइव करने के बाद, वह दक्षिण की ओर मुड़ता है और 40 मी ड्राइव करता है। फिर वह पूर्व की ओर मुड़ता है और 20 मी ड्राइव करता है और फिर 10 मीटर उत्तर की ओर ड्राइव करता है। वह प्रारंभिक बिंदु से कितनी दूर है?

Ans
1. 30 मी
2. 20 मी
3. 40 मी
4. 10 मी

Question ID : 63068062300
Option 1 ID : 630680240449
Option 2 ID : 630680240446
Option 3 ID : 630680240448
Option 4 ID : 630680240447
Status : Answered
Chosen Option : 2

Q.16 निम्नलिखित श्रृंखला को जारी रखने के लिए प्रश्न चिह्न (?) के स्थान पर कौन-सी आकृति आनी चाहिए?

R	T	=	8	□	R	R	U	T	=	A	R	?
U	□	8	=	A	U	□	A	=	T	8	□	
	A			T			8			U		

Ans

✗ 1.

R	=	A
□	T	8
	U	

✗ 2.

U	□	=
A	8	T
	R	

✓ 3.

R	□	U
A	8	T
	=	

✗ 4.

R	□	U
A	T	8
	=	

Question ID : 630680214409
Option 1 ID : 630680831670
Option 2 ID : 630680831668
Option 3 ID : 630680831667
Option 4 ID : 630680831669
Status : Not Attempted and Marked For Review
Chosen Option : --

Q.17 E, Q के दक्षिण में पांच फुट है। K, Q के पश्चिम में 5 फुट है। L, Q के पूर्व में है। V, E के पश्चिम में 5 फुट है। I, E के पूर्व में 15 फुट है। I से V तक पहुँचने के लिए एक व्यक्ति को कितनी दूर और किस दिशा में चलना चाहिए?

Ans
✓ 1. 20 फुट; पश्चिम
✗ 2. 20 फुट; पूर्व
✗ 3. 10 फुट; पश्चिम
✗ 4. 20 फुट; दक्षिण-पश्चिम

Question ID : 630680104927
Option 1 ID : 630680407841
Option 2 ID : 630680407839
Option 3 ID : 630680407840
Option 4 ID : 630680407842
Status : Answered
Chosen Option : 1

Q.18

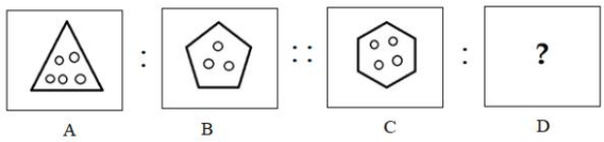

उस विकल्प का चयन करें जो तीसरी आकृति से उसी प्रकार संबंधित है जैसे दूसरी आकृति पहली आकृति से संबंधित है।

Ans

✗ 1. 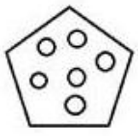

✗ 2. 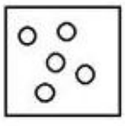

✗ 3. 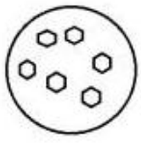

✓ 4. 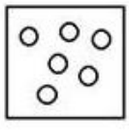

Question ID : 63068058838
Option 1 ID : 630680226975
Option 2 ID : 630680226977
Option 3 ID : 630680226974
Option 4 ID : 630680226976
Status : Answered
Chosen Option : 4

Q.19

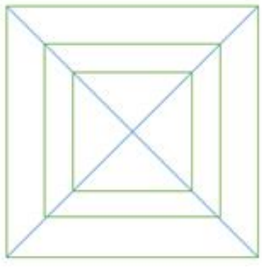

दी गई आकृति में त्रिभुजों की संख्या ज्ञात कीजिए।

Ans
✗ 1. 26
✗ 2. 30
✗ 3. 28
✓ 4. 24

Question ID : 63068082594
Option 1 ID : 630680320380
Option 2 ID : 630680320383
Option 3 ID : 630680320382
Option 4 ID : 630680320381
Status : Not Attempted and Marked For Review
Chosen Option : --

Q.20

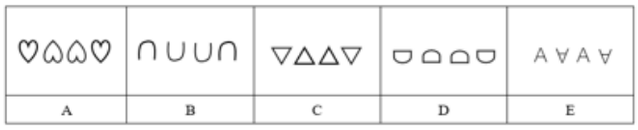

पांच आकृतियां दी गयी हैं, जिनमें से चार किसी न किसी रूप में एक समान हैं और एक भिन्न है। भिन्न आकृति का चयन करें।

Ans
✔ 1. E
✘ 2. B
✘ 3. A
✘ 4. D

Question ID : 6306801111475
Option 1 ID : 6306804316 97
Option 2 ID : 6306804316 94
Option 3 ID : 6306804316 96
Option 4 ID : 6306804316 95
Status : Answered
Chosen Option : 1

Q.21 रिया 20 M दक्षिण की ओर चलती है, फिर बाएं मुड़ती है और 60 M चलती है। फिर वह दाएं मुड़ती है और 100 M चलती है। रिया ने कुल कितनी दूरी तय की?

Ans
✘ 1. 240 M
✔ 2. 180 M
✘ 3. 100 M
✘ 4. 120 M

Question ID : 6306805731 5
Option 1 ID : 6306802211 02
Option 2 ID : 6306802211 03
Option 3 ID : 6306802211 05
Option 4 ID : 6306802211 04
Status : Answered
Chosen Option : 2

Q.22

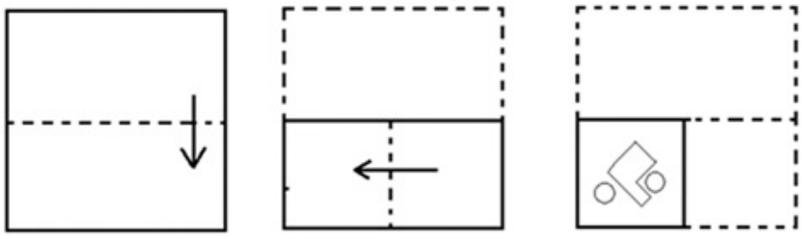

एक कागज को मोडने का क्रम और मोड़े गए कागज को काटने का तरीका नीचे दिखाया गया है। दिए गए विकल्पों में से उस आकृति का चयन करें जो कागज के खुले हुए रूप से सबसे अधिक मिलती-जुलती हो?

Ans

✔ 1.

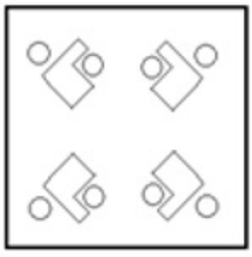

✘ 2.

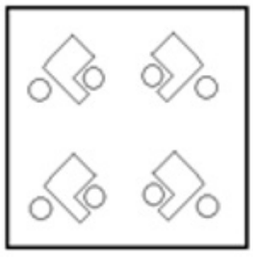

✘ 3.

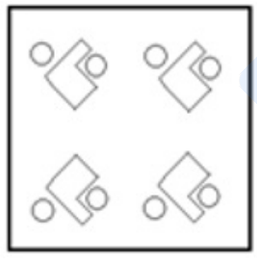

✘ 4.

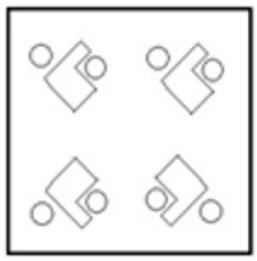

Question ID : 630680157525
Option 1 ID : 630680609630
Option 2 ID : 630680609629
Option 3 ID : 630680609631
Option 4 ID : 630680609628
Status : Answered
Chosen Option : 1

Prepp
Your Personal Exams Guide

Q.23 यदि M + N का अर्थ है कि 'M, N का पिता है'
M − N का अर्थ है कि 'M, N की माँ है'
M × N का अर्थ है कि 'M, N का भाई है'
M ÷ N का अर्थ है कि 'M, N की बहन है'
तो, इनमें से किसका अर्थ है कि 'P, R का दादा है'?

Ans
✗ 1. P − Q + R
✗ 2. P + Q × R
✓ 3. P + Q + R
✗ 4. R × S + P

Question ID : 63068056490
Option 1 ID : 630680217929
Option 2 ID : 630680217928
Option 3 ID : 630680217926
Option 4 ID : 630680217927
Status : Answered
Chosen Option : 3

Q.24 रोहन अपने कार्यालय से 6 किमी दक्षिण की ओर जाता है और फिर दायें मुड़ता है और 4 किमी चलता है। वहां से वह बाएं मुड़ता है और 2 किमी की दूरी तय करता है और वह फिर से बाएं मुड़ता है और 8 किमी की दूरी तय करने के बाद रुक जाता है। वह अभी कार्यालय से किस दिशा में है?

Ans
✗ 1. पूर्व
✗ 2. पश्चिम
✗ 3. उत्तर-पश्चिम
✓ 4. दक्षिण-पूर्व

Question ID : 63068057836
Option 1 ID : 630680223118
Option 2 ID : 630680223121
Option 3 ID : 630680223120
Option 4 ID : 630680223119
Status : Answered
Chosen Option : 4

Prepp
Your Personal Exam Guide

Q.25

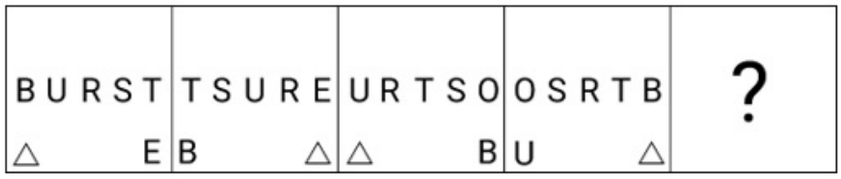

निम्नलिखित श्रृंखला को जारी रखने के लिए प्रश्न चिह्न (?) के स्थान पर कौन-सी आकृति आनी चाहिए?

Ans

✗ 1.

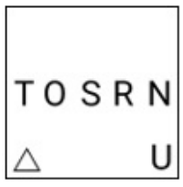

✓ 2.

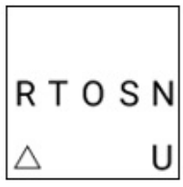

✗ 3.

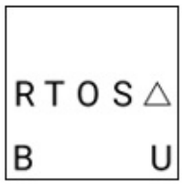

✗ 4.

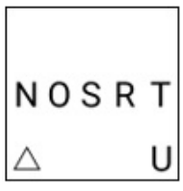

Question ID : 630680214410
Option 1 ID : 630680831671
Option 2 ID : 630680831673
Option 3 ID : 630680831672
Option 4 ID : 630680831674
Status : Not Attempted and Marked For Review
Chosen Option : --

Section : General Knowledge and General Awareness

Q.1 भारत का निम्नलिखित में से कौन-सा राज्य भूमध्य रेखा के सबसे नजदीक स्थित है?

Ans

✓ 1. तमिलनाडु

✗ 2. तेलंगाना

✗ 3. आंध्र प्रदेश

✗ 4. गोवा

Question ID : 630680090188
Option 1 ID : 630680349528
Option 2 ID : 630680349526
Option 3 ID : 630680349527
Option 4 ID : 630680349529
Status : Answered
Chosen Option : 3

Prepp
Your Personal Exams Guide

Q.2 भारत की सबसे बड़ी प्रायद्वीपीय नदी कौन-सी है?

Ans
✗ 1. तापी
✓ 2. गोदावरी
✗ 3. नर्मदा
✗ 4. महानदी

Question ID : 630680090187
Option 1 ID : 630680349525
Option 2 ID : 630680349522
Option 3 ID : 630680349523
Option 4 ID : 630680349524
Status : Not Attempted and Marked For Review
Chosen Option : --

Q.3 दिल्ली के निम्नलिखित में से किस सुल्तान ने मंगोल आक्रमण पर जीत और सुरक्षा के लिए एक मजबूत और विशाल स्थायी सेना की स्थापना की?

Ans
✓ 1. अलाउद्दीन खिलजी
✗ 2. मुहम्मद बिन तुगलक
✗ 3. जलाल-उद-दीन खिलजी
✗ 4. गयासुद्दीन बलबन

Question ID : 630680214209
Option 1 ID : 630680830885
Option 2 ID : 630680830886
Option 3 ID : 630680830883
Option 4 ID : 630680830884
Status : Answered
Chosen Option : 1

Q.4 निम्नलिखित में से किसे कोशिका की आत्मघाती थैली कहा जाता है?

Ans
✗ 1. सूत्रकणिका
✓ 2. लाइसोसोम
✗ 3. गॉल्जी सम्मिश्र
✗ 4. केंद्रक

Question ID : 630680209078
Option 1 ID : 630680810530
Option 2 ID : 630680810527
Option 3 ID : 630680810529
Option 4 ID : 630680810528
Status : Answered
Chosen Option : 3

Q.5 भाजा में कितनी शैलकर्तित (रॉक-कट) गुफाएँ हैं?

Ans
✗ 1. 16
✗ 2. 30
✓ 3. 22
✗ 4. 34

Question ID : 630680157807
Option 1 ID : 630680610758
Option 2 ID : 630680610757
Option 3 ID : 630680610759
Option 4 ID : 630680610756
Status : Answered
Chosen Option : 3

Q.6 गयासुद्दीन तुग़लक़ ने तुगलक राजवंश की स्थापना कौन-सी शताब्दी में की थी?

Ans
1. तेरहवीं शताब्दी
2. पंद्रहवीं शताब्दी
3. चौदहवीं शताब्दी
4. बारहवीं शताब्दी

Question ID : 63068092826
Option 1 ID : 630680359995
Option 2 ID : 630680359997
Option 3 ID : 630680359996
Option 4 ID : 630680359998
Status : Answered
Chosen Option : 2

Q.7 करक्यूमिन नामक यौगिक जो विभिन्न प्रकार की जैविक गतिविधियों को दर्शाता है, कहां से निकाला जा सकता है?

Ans
1. टमाटर से
2. अदरक के पौधा
3. हल्दी के पौधे से
4. चंदन के पौधे से

Question ID : 63068056781
Option 1 ID : 630680219061
Option 2 ID : 630680219059
Option 3 ID : 630680219058
Option 4 ID : 630680219060
Status : Answered
Chosen Option : 3

Q.8 श्री गोविंदजी मंदिर और सेकटा टीला दिए गए राज्यों में से किस राज्य में स्थित हैं?

Ans
1. मणिपुर
2. त्रिपुरा
3. सिक्किम
4. असम

Question ID : 63068011532 1
Option 1 ID : 630680446636
Option 2 ID : 630680446637
Option 3 ID : 630680446634
Option 4 ID : 630680446635
Status : Answered
Chosen Option : 1

Q.9 _____ को आरबीआई द्वारा सूक्ष्म वित्त क्षेत्र के लिए एक स्व-विनियामक संगठन (SRO) के रूप में मान्यताप्रदान की गई है।

Ans
1. सा-धन
2. सब-धन
3. जन-धन
4. सा-जन

Question ID : 63068054964
Option 1 ID : 630680211886
Option 2 ID : 630680211889
Option 3 ID : 630680211887
Option 4 ID : 630680211888
Status : Answered
Chosen Option : 3

Prepp
Your Personal Exams Guide

Q.10 जनवरी 2019 में, युवा विज्ञानी कार्यक्रम (YUVIKA) का शुभारंभ निम्नलिखित में से किस संगठन द्वारा किया गया था, जिसका उद्देश्य युवाओं को अंतरिक्ष प्रौद्योगिकी, अंतरिक्ष विज्ञान और अंतरिक्ष अनुप्रयोगों का आधारभूत ज्ञान प्रदान करना था?

Ans
✗ 1. बार्क (BARC)
✓ 2. इसरो (ISRO)
✗ 3. सीएसआईआर (CSIR)
✗ 4. आईएआरआई (IARI)

Question ID : 630680100112
Option 1 ID : 630680389144
Option 2 ID : 630680389145
Option 3 ID : 630680389146
Option 4 ID : 630680389147
Status : Answered
Chosen Option : 3

Q.11 निम्नलिखित में से कौन-सा राजस्व व्यय का उदाहरण है?

Ans
✗ 1. सार्वजनिक क्षेत्र की कंपनी में निवेश
✗ 2. सरकार द्वारा जमीन की खरीद
✗ 3. सरकारी परियोजना के लिए मशीनरी की खरीद
✓ 4. सरकारी कर्मचारियों को वेतन भुगतान

Question ID : 630680209001
Option 1 ID : 630680810220
Option 2 ID : 630680810219
Option 3 ID : 630680810222
Option 4 ID : 630680810221
Status : Answered
Chosen Option : 3

Q.12 सिंधु घाटी सभ्यता के किस स्थल पर विशाल धान्यागार पाया गया था?

Ans
✗ 1. लोथल स्थल
✓ 2. मोहनजोदड़ो स्थल
✗ 3. बनावली स्थल
✗ 4. कालीबंगा स्थल

Question ID : 630680133920
Option 1 ID : 630680518610
Option 2 ID : 630680518611
Option 3 ID : 630680518613
Option 4 ID : 630680518612
Status : Answered
Chosen Option : 2

Q.13 निम्नलिखित में से कौन-सी हड़प्पा सभ्यता की एक उल्लेखनीय वास्तुशिल्प संरचना है?

Ans
✗ 1. विशाल स्टेडियम
✓ 2. विशाल स्नानागार
✗ 3. विशाल उद्यान
✗ 4. विशाल सभागार

Question ID : 63068090946
Option 1 ID : 630680352543
Option 2 ID : 630680352542
Option 3 ID : 630680352544
Option 4 ID : 630680352545
Status : Answered
Chosen Option : 2

Q.14 दिसंबर 2021 में, प्रधान मंत्री नरेंद्र मोदी ने _____ के दीक्षांत समारोह में ब्लॉकचेन-आधारित डिजिटल डिग्री का शुभारंभ किया।

Ans
✗ 1. आईआईटी बॉम्बे
✗ 2. आईआईटी हैदराबाद
✓ 3. आईआईटी कानपुर
✗ 4. आईआईटी रुड़की

Question ID : 6306801 12010
Option 1 ID : 630680433768
Option 2 ID : 630680433767
Option 3 ID : 630680433766
Option 4 ID : 630680433769
Status : Answered
Chosen Option : 3

Q.15 मुहम्मद बिन तुगलक ने दिल्ली से राजधानी कहाँ स्थानांतरित की थी?

Ans
✓ 1. दौलताबाद
✗ 2. अहमदाबाद
✗ 3. आगरा
✗ 4. लाहौर

Question ID : 6306801 13616
Option 1 ID : 630680440001
Option 2 ID : 630680440000
Option 3 ID : 630680439999
Option 4 ID : 630680439998
Status : Answered
Chosen Option : 1

Q.16 भारतीय कैलेंडर के अनुसार, 'वसंत (स्प्रिंग)' का मौसम किन महीनों में होता है?

Ans
✓ 1. चैत्र-वैशाख
✗ 2. मार्गशीर्ष-पौष
✗ 3. माघ-फाल्गुन
✗ 4. श्रवण-भाद्र

Question ID : 6306808 7512
Option 1 ID : 630680339435
Option 2 ID : 630680339434
Option 3 ID : 630680339433
Option 4 ID : 630680339436
Status : Answered
Chosen Option : 3

Q.17 परिवर्ती अनुपात के नियम में, नति परिवर्तन बिंदु कहाँ होता है?

Ans
✗ 1. जहाँ कुल उत्पाद बढ़ती दर से घटने लगता है
✗ 2. जहाँ कुल उत्पाद बढ़ती दर से बढ़ने लगता है
✓ 3. जहाँ कुल उत्पाद घटती दर से बढ़ने लगता है
✗ 4. जहाँ कुल उत्पाद घटती दर से घटने लगता है

Question ID : 63068020 9017
Option 1 ID : 630680810283
Option 2 ID : 630680810285
Option 3 ID : 630680810286
Option 4 ID : 630680810284
Status : Answered
Chosen Option : 2

Q.18 भारत में चक्रवार्ती तूफान 'ताउते' कब आया?

Ans
✗ 1. मई 2020
✓ 2. मई 2021
✗ 3. अप्रैल 2021
✗ 4. जुलाई 2020

Question ID : 630680216300
Option 1 ID : 630680839177
Option 2 ID : 630680839175
Option 3 ID : 630680839176
Option 4 ID : 630680839178
Status : Answered
Chosen Option : 3

Q.19 स्तूप की संरचना में 'प्रदक्षिणा-पथ' क्या है?

Ans
✓ 1. प्रदक्षिणा पथ
✗ 2. बालकनी जैसी संरचना
✗ 3. समृद्ध नक्काशीदार प्रवेश द्वार
✗ 4. अर्धवृत्ताकार टीला

Question ID : 630680213906
Option 1 ID : 630680829673
Option 2 ID : 630680829671
Option 3 ID : 630680829672
Option 4 ID : 630680829674
Status : Answered
Chosen Option : 3

Q.20 भारत के संविधान के अनुच्छेद 51A में कितने मौलिक कर्तव्यों का उल्लेख किया गया है?

Ans
✗ 1. 12
✗ 2. 13
✓ 3. 11
✗ 4. 10

Question ID : 630680132033
Option 1 ID : 630680511308
Option 2 ID : 630680511309
Option 3 ID : 630680511307
Option 4 ID : 630680511306
Status : Answered
Chosen Option : 2

Q.21 निम्नलिखित में से किसने तारीख-ए-फ़िरोज़ शाही लिखी है?

Ans
✗ 1. अमीर खुसरो
✓ 2. ज़ियाउद्दीन बरनी
✗ 3. अल-बिरूनी
✗ 4. फ़िरिश्ता

Question ID : 630680214208
Option 1 ID : 630680830881
Option 2 ID : 630680830879
Option 3 ID : 630680830880
Option 4 ID : 630680830882
Status : Not Attempted and Marked For Review
Chosen Option : --

Q.22 कौन सा दिल्ली सुल्तान 'दूसरा सिकंदर' बनना चाहता था?

Ans
✗ 1. इल्तुतमिश
✗ 2. गयास-उद-दीन बलबन
✗ 3. मुहम्मद तुगलक
✓ 4. अलाउद्दीन खिलजी

Question ID : 63068090830
Option 1 ID : 630680352094
Option 2 ID : 630680352097
Option 3 ID : 630680352096
Option 4 ID : 630680352095
Status : Not Attempted and Marked For Review
Chosen Option : --

Q.23 दिसंबर 2021 की एमपीसी समिति की समीक्षा के बाद सीमांत स्थायी सुविधा दर क्या है?

Ans
✗ 1. 4.00%
✓ 2. 4.25%
✗ 3. 4.50%
✗ 4. 3.50%

Question ID : 63068090266
Option 1 ID : 630680349838
Option 2 ID : 630680349841
Option 3 ID : 630680349839
Option 4 ID : 630680349840
Status : Not Attempted and Marked For Review
Chosen Option : --

Q.24 विश्व का एकमात्र तैरता हुआ राष्ट्रीय उद्यान (कीबुल लामजाओ) भारत की किस झील में स्थित है?

Ans
✗ 1. संगेस्तर
✗ 2. उमियाम
✗ 3. शिलोई
✓ 4. लोकतक

Question ID : 63068087528
Option 1 ID : 630680339499
Option 2 ID : 630680339498
Option 3 ID : 630680339500
Option 4 ID : 630680339497
Status : Answered
Chosen Option : 3

Q.25 निम्नलिखित में से किस संविधान से भारत ने अपने संविधान में "कानून के शासन" की अवधारणा को अपनाया है?

Ans
✓ 1. ब्रिटिश संविधान
✗ 2. श्रीलंका के संविधान
✗ 3. आयरिश संविधान
✗ 4. स्पेनिश संविधान

Question ID : 630680209095
Option 1 ID : 630680810596
Option 2 ID : 630680810597
Option 3 ID : 630680810595
Option 4 ID : 630680810598
Status : Answered
Chosen Option : 1

Prepp
Your Personal Exams Guide

Section : Elementry Mathematics

Q.1 A और B मिलकर एक काम 12 दिन में कर सकते हैं, B और C मिलकर उसे 15 दिन में कर सकते हैं, C और A मिलकर उसे 20 दिन में कर सकते हैं। A, B और C उस काम को कितने दिन में समाप्त करेंगे, यदि वे सभी एक साथ काम करते हैं?

Ans
✗ 1. 20
✗ 2. 5
✗ 3. 30
✓ 4. 10

Question ID : 630680101778
Option 1 ID : 630680395475
Option 2 ID : 630680395473
Option 3 ID : 630680395474
Option 4 ID : 630680395472
Status : Answered
Chosen Option : 2

Q.2 एक कार पहले घंटे में 60 km और दूसरे घंटे में 40 km की यात्रा करती है। पूरी यात्रा के लिए कार की औसत चाल (km/h में) क्या है?

Ans
✓ 1. 50
✗ 2. 30
✗ 3. 40
✗ 4. 100

Question ID : 630680107370
Option 1 ID : 630680416845
Option 2 ID : 630680416847
Option 3 ID : 630680416844
Option 4 ID : 630680416846
Status : Answered
Chosen Option : 1

Q.3 रवि एक वस्तु को ₹1530 में बेचता है। यदि उसे 15% की हानि हुई है, तो वस्तु का क्रय मूल्य कितना है?

Ans
✗ 1. Rs.1,750
✗ 2. Rs.1,850
✗ 3. Rs.1,700
✓ 4. Rs.1,800

Question ID : 630680108582
Option 1 ID : 630680421284
Option 2 ID : 630680421286
Option 3 ID : 630680421287
Option 4 ID : 630680421285
Status : Answered
Chosen Option : 2

Prepp
Your Personal Exams Guide

Q.4 पायल ने ऊपरी सिरे पर एक गोलार्द्ध गिराव के साथ एक बेलनाकार पक्षी स्नान करने का पात्र बनाया। वृत्ताकार आकार के शीर्ष की त्रिज्या 20 cm और बेलन की ऊंचाई 160 cm है। पक्षी स्नान पात्र का कुल पृष्ठीय क्षेत्रफल ज्ञात कीजिए।

Ans
✗ 1. $3530\pi\ cm^2$
✓ 2. $7200\pi\ cm^2$
✗ 3. $8000\pi\ cm^2$
✗ 4. $4800\pi\ cm^2$

Question ID : 63068056843
Option 1 ID : 630680219304
Option 2 ID : 630680219303
Option 3 ID : 630680219305
Option 4 ID : 630680219302
Status : Not Attempted and Marked For Review
Chosen Option : --

Q.5 एक चोर 3:00 a.m. पर एक कार चुराता है और उसे 50 km/h की चाल से चलाता है। चोर को 4:00 a.m. पर खोजा जाता है और मालिक 75 km/h की चाल से दूसरी कार से उसका पीछा करना शुरू करता है। वह चोर को किस समय पकड़ लेगा?

Ans
✓ 1. 6:00 a.m.
✗ 2. 5:00 a.m.
✗ 3. 5:45 a.m.
✗ 4. 6:00 p.m.

Question ID : 630680119773
Option 1 ID : 630680464173
Option 2 ID : 630680464170
Option 3 ID : 630680464172
Option 4 ID : 630680464171
Status : Answered
Chosen Option : 3

Q.6 If the surface area of the sphere is $616\ cm^2$, then the radius of the sphere is equal to:

Ans
✗ 1. 18.0cm
✓ 2. 7.0cm
✗ 3. 3.5cm
✗ 4. 14.0cm

Question ID : 630680220927
Option 1 ID : 630680857560
Option 2 ID : 630680857558
Option 3 ID : 630680857557
Option 4 ID : 630680857559
Status : Answered
Chosen Option : 1

Q.7 A closed cylindrical tank with a height of 1 m and a base diameter of 140 cm must be constructed from a metal sheet. For the same, how many m^2 of the sheet are required? [Use $\pi = 22/7$]

Ans
✗ 1. $10.56\ m^2$
✓ 2. $7.48\ m^2$
✗ 3. $9.23\ m^2$
✗ 4. $7\ m^2$

Question ID : 63068064880
Option 1 ID : 630680250489
Option 2 ID : 630680250486
Option 3 ID : 630680250487
Option 4 ID : 630680250488
Status : Answered
Chosen Option : 1

Q.8 यदि मिश्रण में रेत और सीमेंट का अनुपात समान रहता है, और मिश्रण के 216 kg में सीमेंट की मात्रा 84 kg है, यदि मिश्रण में रेत की मात्रा 231 kg है, तो मिश्रण की मात्रा क्या होगी?

Ans
✗ 1. 360 kg
✗ 2. 369 kg
✓ 3. 378 kg
✗ 4. 396 kg

Question ID : 630680104285
Option 1 ID : 630680405355
Option 2 ID : 630680405356
Option 3 ID : 630680405357
Option 4 ID : 630680405358
Status : Answered
Chosen Option : 2

Q.9 यदि एक चादर का अंकित मूल्य इसके क्रय मूल्य से 35% अधिक है और उस पर 20% की छूट की घोषणा की जाती है, तो लाभ प्रतिशत ज्ञात करें।

Ans
✓ 1. 8%
✗ 2. 14%
✗ 3. 12%
✗ 4. 10%

Question ID : 630680104351
Option 1 ID : 630680405619
Option 2 ID : 630680405622
Option 3 ID : 630680405621
Option 4 ID : 630680405620
Status : Answered
Chosen Option : 3

Q.10 A rectangular sheet of a paper, 15 cm long and 10 cm wide, has squares of side 2 cm cut from each of its corners. The sheet is then folded to form a tray of depth 2 cm. Find the volume of this tray.

Ans
1. 33 cm^3
2. 136 cm^3
3. 132 cm^3
4. 66 cm^3

Question ID : 63068084440
Option 1 ID : 630680327314
Option 2 ID : 630680327312
Option 3 ID : 630680327313
Option 4 ID : 630680327315
Status : Answered
Chosen Option : 3

Q.11 रवि और सरिता के वेतन का अनुपात 3:5 है। यदि प्रत्येक के वेतन में ₹5,000 की वृद्धि की जाती है, तो नया अनुपात 29:45 हो जाता है। सरिता का वर्तमान वेतन क्या है?

Ans
1. ₹24,000
2. ₹30,000
3. ₹45,000
4. ₹40,000

Question ID : 630680106796
Option 1 ID : 630680414802
Option 2 ID : 630680414803
Option 3 ID : 630680414801
Option 4 ID : 630680414800
Status : Answered
Chosen Option : 3

Q.12 X और Y दो स्टेशन एक दूसरे से 390 km दूर हैं। एक ट्रेन स्टेशन X से सुबह 11 बजे (11 a.m.) शुरू होती है और स्टेशन Y की ओर 65 km/h की चाल से चलती है। एक अन्य ट्रेन स्टेशन Y से दोपहर 12 (12 noon) बजे शुरू होती है और स्टेशन X की ओर 35 km/h की चाल से चलती है। वे दोनों ट्रेनें किस समय मिलती हैं?

Ans
1. 3:25 p.m.
2. 2:15 p.m.
3. 3:15 p.m.
4. 4:15 p.m.

Question ID : 630680108782
Option 1 ID : 630680422043
Option 2 ID : 630680422040
Option 3 ID : 630680422042
Option 4 ID : 630680422041
Status : Answered
Chosen Option : 2

Q.13 पाइप A एक खाली टैंक को 6 h में और पाइप B, 8 h में भर सकता है। यदि दोनों पाइपों को एक ही समय पर खोल दिया जाता है और 2 घंटे के बाद पाइप A को बंद कर दिया जाता है, तो शेष टैंक भरने में अकेले पाइप B को कितना समय लगेगा?

Ans
1. 3 h
2. 4 h
3. $3\frac{1}{3}$ h
4. $\frac{12}{5}$ h

Question ID : 630680101792
Option 1 ID : 630680395530
Option 2 ID : 630680395531
Option 3 ID : 630680395529
Option 4 ID : 630680395528
Status : Answered
Chosen Option : 3

Q.14 तीन उम्मीदवारों P, Q और R ने एक चुनाव में भाग लिया। P को Q से 35% अधिक मत मिलते हैं। R को Q से 25% अधिक मत मिलते हैं। साथ ही P, R को 1250 मतों से पीछे कर देता है। यदि 80% मतदाताओं ने मतदान किया और कोई अमान्य या अवैध मत नहीं डाला गया, तो मतदान सूची में मतदाताओं की संख्या कितनी थी?

Ans
1. 58,280
2. 60,000
3. 51,520
4. 56,250

Question ID : 630680104011
Option 1 ID : 630680404260
Option 2 ID : 630680404262
Option 3 ID : 630680404259
Option 4 ID : 630680404261
Status : Answered
Chosen Option : 3

Q.15 दिए गए समीकरण का मान क्या होगा?

$2^3 - 5^0 = ?$

Ans
1. 3
2. 8
3. 7
4. 1

Question ID : 63068070706
Option 1 ID : 630680273446
Option 2 ID : 630680273447
Option 3 ID : 630680273448
Option 4 ID : 630680273449
Status : Answered
Chosen Option : 2

Q.16 अमृता ने साधारण ब्याज पर ₹21,300 का ऋण उतने ही वर्षों के लिए लिया, जितनी ब्याज दर थी। यदि उसने ऋण अवधि के अंत में ब्याज के रूप में ₹5,325 का भुगतान किया, तो वार्षिक ब्याज की दर प्रतिशत क्या थी?

Ans
1. 4
2. 2
3. 5
4. 3

Question ID : 630680111526
Option 1 ID : 630680431888
Option 2 ID : 630680431886
Option 3 ID : 630680431889
Option 4 ID : 630680431887
Status : Answered
Chosen Option : 3

Q.17 A number when divided by a divisor leaves a remainder of 25. When twice the original number is divided by the same divisor, the remainder is 13. What is the value of the divisor?

Ans
1. 36
2. 37
3. 39
4. 38

Question ID : 63068068354
Option 1 ID : 630680264122
Option 2 ID : 630680264123
Option 3 ID : 630680264125
Option 4 ID : 630680264124
Status : Answered
Chosen Option : 4

Q.18 किरण एक वस्तु को उसके मूल्य से 12% कम मूल्य पर खरीदता है और इसे उसके मूल्य से 12% अधिक मूल्य पर बेचता है। उसका लाभ प्रतिशत ज्ञात कीजिए।

Ans
1. 23.76%
2. 28.83%
3. 25.55%
4. 27.27%

Question ID : 630680109046
Option 1 ID : 630680423047
Option 2 ID : 630680423046
Option 3 ID : 630680423044
Option 4 ID : 630680423045
Status : Answered
Chosen Option : 4

Q.19 एक अर्धगोले और एक शंकु के आधार बराबर हैं। यदि उनकी ऊंचाई भी समान है, तो उनके वक्र पृष्ठीय क्षेत्रफलों के बीच क्या अनुपात है?

Ans
1. √3 : 1
2. √2 : √3
3. 1 : √3
4. √2 : 1

Question ID : 63068079847
Option 1 ID : 630680309413
Option 2 ID : 630680309416
Option 3 ID : 630680309414
Option 4 ID : 630680309415
Status : Not Attempted and Marked For Review
Chosen Option : --

Q.20 छह क्रमागत संख्याओं A, B, C, D, E और F का औसत 62 है। B और F का गुणनफल क्या है?

Ans
1. 3002.25
2. 2002.25
3. 3902.25
4. 2902.25

Question ID : 630680108468
Option 1 ID : 630680420837
Option 2 ID : 630680420839
Option 3 ID : 630680420836
Option 4 ID : 630680420838
Status : Not Attempted and Marked For Review
Chosen Option : --

Q.21 रवि ने 6 महीने के लिए 20% प्रति वर्ष की दर से ₹8,000 का निवेश किया। यदि ब्याज अर्धवार्षिक रूप से चक्रवृद्धि किया जाता है, तो चक्रवृद्धि ब्याज कितना है?

Ans
1. Rs.700
2. Rs.750
3. Rs.850
4. Rs.800

Question ID : 630680108589
Option 1 ID : 630680421315
Option 2 ID : 630680421314
Option 3 ID : 630680421312
Option 4 ID : 630680421313
Status : Answered
Chosen Option : 4

Q.22 32, 18, 95, 52 और 86 संख्याओं का औसत ज्ञात कीजिए।

Ans
1. 57.5
2. 65.2
3. 63.5
4. 56.6

Question ID : 630680108760
Option 1 ID : 630680421952
Option 2 ID : 630680421955
Option 3 ID : 630680421954
Option 4 ID : 630680421953
Status : Answered
Chosen Option : 4

Q.23 3 या 5 से विभाज्य तीन अंकों वाली संख्याओं की कुल संख्या _____है।

Ans
1. 440
2. 300
3. 100
4. 420 ✔

Question ID : 63068068353
Option 1 ID : 630680264118
Option 2 ID : 630680264119
Option 3 ID : 630680264120
Option 4 ID : 630680264121
Status : Answered
Chosen Option : 2

Q.24 मीना और सीनू के बीच Rs.20,000 इस प्रकार से वितरित किए जाने है ताकि सीनू को मीना से Rs.4,000 कम मिले। मीना द्वारा प्राप्त की गयी धनराशि और सीनू द्वारा प्राप्त की गयी धनराशि का अनुपात _____है।

Ans
1. 5 : 3
2. 5 : 2
3. 3 : 5
4. 3 : 2 ✔

Question ID : 630680107286
Option 1 ID : 630680416528
Option 2 ID : 630680416530
Option 3 ID : 630680416531
Option 4 ID : 630680416529
Status : Answered
Chosen Option : 1

Q.25 दो उम्मीदवारों द्वारा लड़े गए चुनाव में, एक उम्मीदवार को डाले गए कुल मतों का 40% प्राप्त हुआ और वह 1000 मतों से हार गया। डाले गए मतों की कुल संख्या ज्ञात कीजिए।

Ans
1. 7000
2. 5000 ✔
3. 1000
4. 3000

Question ID : 630680108764
Option 1 ID : 630680421971
Option 2 ID : 630680421970
Option 3 ID : 630680421968
Option 4 ID : 630680421969
Status : Answered
Chosen Option : 2

Section : English

Prepp
Your Personal Exams Guide

Q.1 The following sentence has been split into four segments. Identify the segment that contains a grammatical error.

Rupa does not / want to go to the / movies hence she / hates the smell of buttered popcorn.

Ans
✗ 1. Rupa does not
✗ 2. want to go to the
✗ 3. hates the smell of buttered popcorn
✓ 4. movies hence she

Question ID : 63068067402
Option 1 ID : 630680260430
Option 2 ID : 630680260431
Option 3 ID : 630680260433
Option 4 ID : 630680260432
Status : Not Answered
Chosen Option : --

Q.2 Select the most appropriate synonym of the underlined word.

Sita practices a lot as she knows that handwork is needed to <u>achieve</u> her goal.

Ans
✗ 1. Make
✓ 2. Attain
✗ 3. Get
✗ 4. Prepare

Question ID : 630680104672
Option 1 ID : 630680406835
Option 2 ID : 630680406838
Option 3 ID : 630680406837
Option 4 ID : 630680406836
Status : Not Answered
Chosen Option : --

Q.3 Select the option that can be used as a one-word substitute for the given group of words.

A collection of wild animals kept in captivity for exhibition

Ans
✗ 1. Hippodrome
✗ 2. Abattoir
✗ 3. Infirmary
✓ 4. Menagerie

Question ID : 630680115467
Option 1 ID : 630680447220
Option 2 ID : 630680447221
Option 3 ID : 630680447218
Option 4 ID : 630680447219
Status : Not Answered
Chosen Option : --

Prepp
Your Personal Exams Guide

Q.4 Sentences of a paragraph are given below in jumbled order. Arrange the sentences in the correct order to form a meaningful and coherent paragraph.
A. Major research has shown that these problems have sprung from unwillingness of people.
B. These people were intolerant of other people's thought and beliefs.
C. Science has influenced human civilisation in a lot of ways.
D. Its major impact is the unveiling of misery of human history.

Ans
✗ 1. DBAC
✗ 2. BACD
✗ 3. ABDC
✓ 4. CDAB

Question ID : 630680204340
Option 1 ID : 630680792443
Option 2 ID : 630680792445
Option 3 ID : 630680792444
Option 4 ID : 630680792446
Status : Not Answered
Chosen Option : --

Q.5 Select the most appropriate ANTONYM of the given word.

Copy

Ans
✗ 1. Cliché
✓ 2. Original
✗ 3. Photo
✗ 4. Reference

Question ID : 630680129562
Option 1 ID : 630680501866
Option 2 ID : 630680501869
Option 3 ID : 630680501868
Option 4 ID : 630680501867
Status : Not Answered
Chosen Option : --

Q.6 Select the most appropriate option that can substitute the underlined segment in the given sentence.

These <u>sanguine</u> expectations were not fully realised.

Ans
✓ 1. optimistic
✗ 2. doubtful
✗ 3. dubious
✗ 4. pessimistic

Question ID : 630680119680
Option 1 ID : 630680463805
Option 2 ID : 630680463803
Option 3 ID : 630680463804
Option 4 ID : 630680463802
Status : Not Answered
Chosen Option : --

Prepp
Your Personal Exams Guide

Q.7 Sentences of a paragraph are given below in jumbled order. Arrange the sentences in the correct order to form a meaningful and coherent paragraph.
A. England wanted a share of the wealth that Spain had been taking from the lands it had claimed in the Americas.
B. Conflict had existed between Spain and England since the 1570s.
C. Elizabeth I, Queen of England, encouraged her staunch admiral of the navy, Sir Francis Drake, to raid Spanish ships and towns.
D. Though these raids were on a small scale, Drake achieved dramatic success, adding gold and silver to England's treasury and diminishing Spain's supremacy.

Ans
✗ 1. ADCB
✗ 2. BDAC
✓ 3. BACD
✗ 4. CDAB

Question ID : 630680204361
Option 1 ID : 630680792529
Option 2 ID : 630680792528
Option 3 ID : 630680792530
Option 4 ID : 630680792527
Status : Not Answered
Chosen Option : --

Q.8 Select the most appropriate option to fill in the blank in the given sentence.
People in the olden days believed that the Earth was _____.

Ans
✗ 1. stationeiry
✓ 2. stationary
✗ 3. stationery
✗ 4. stationiery

Question ID : 630680118358
Option 1 ID : 630680458567
Option 2 ID : 630680458569
Option 3 ID : 630680458568
Option 4 ID : 630680458566
Status : Not Answered
Chosen Option : --

Q.9 Select the INCORRECTLY spelt word.

Ans
✗ 1. Deceive
✗ 2. Dignify
✗ 3. Receive
✓ 4. Amplifi

Question ID : 630680123956
Option 1 ID : 630680480683
Option 2 ID : 630680480685
Option 3 ID : 630680480682
Option 4 ID : 630680480684
Status : Not Answered
Chosen Option : --

Prepp
Your Personal Exams Guide

Q.10 Select the option that can be used as a one-word substitute for the given group of words.
Feeling of unhappiness

Ans
✔ 1. Melancholy
✘ 2. Estrangement
✘ 3. Atrocity
✘ 4. Alienation

Question ID : 630680162047
Option 1 ID : 630680627497
Option 2 ID : 630680627499
Option 3 ID : 630680627496
Option 4 ID : 630680627498
Status : Not Answered
Chosen Option : --

Q.11 Select the most appropriate synonym of the underlined word.

The best that the paparazzi had managed to get was a smudgy <u>silhouette</u> about to board a jet.

Ans
✘ 1. mugshot
✘ 2. selfie
✘ 3. autograph
✔ 4. profile

Question ID : 63068069055
Option 1 ID : 630680266912
Option 2 ID : 630680266910
Option 3 ID : 630680266913
Option 4 ID : 630680266911
Status : Not Answered
Chosen Option : --

Q.12 Sentences of a paragraph are given below in jumbled order. Arrange the sentences in the correct order to form a meaningful and coherent paragraph.
A. Life is not a bed of roses but of thorns.
B. These need to be overcome to get success in life.
C. One should be brave at heart to achieve fame and honour in life.
D. It is full of dangers and difficulties.

Ans
✘ 1. DCBA
✘ 2. CDAB
✔ 3. ADBC
✘ 4. BCDA

Question ID : 630680204344
Option 1 ID : 630680792462
Option 2 ID : 630680792461
Option 3 ID : 630680792459
Option 4 ID : 630680792460
Status : Not Answered
Chosen Option : --

Prepp
Your Personal Exams Guide

Q.13 Sentences of a paragraph are given below in jumbled order. Arrange the sentences in the correct order to form a meaningful and coherent paragraph.
A. Biophobia is a growing phenomenon that seems to be increasing with urban development.
B. This means that growing biophobia could hurt wild ecosystems as well.
C. Existing research already suggests that people who are biophobic are less likely to support conservation efforts.
D. It is being reinforced and proliferated through society, which can have harmful consequences for people's physical and mental health.

Ans
✔ 1. ADCB
✘ 2. CDBA
✘ 3. DABC
✘ 4. ABCD

Question ID : 630680204321
Option 1 ID : 630680792369
Option 2 ID : 630680792368
Option 3 ID : 630680792370
Option 4 ID : 630680792367
Status : Not Answered
Chosen Option : --

Q.14 Select the INCORRECTLY spelt word.

Ans
✘ 1. Immortal
✔ 2. Immediatly
✘ 3. Immense
✘ 4. Immorality

Question ID : 630680126300
Option 1 ID : 630680489808
Option 2 ID : 630680489807
Option 3 ID : 630680489806
Option 4 ID : 630680489809
Status : Not Answered
Chosen Option : --

Q.15 Select the INCORRECTLY spelt word.

Ans
✔ 1. Anology
✘ 2. Amateur
✘ 3. Alimony
✘ 4. Atrocity

Question ID : 630680124908
Option 1 ID : 630680484440
Option 2 ID : 630680484441
Option 3 ID : 630680484438
Option 4 ID : 630680484439
Status : Not Answered
Chosen Option : --

Prepp
Your Personal Exams Guide

Q.16 Select the most appropriate option that can substitute the underlined segment in the given sentence.

The <u>inexorable</u> truth is that Shelley is going to die within six months because she has cancer.

Ans
1. consoling
2. merciless
3. impending
4. gruesome

Question ID : 630680119681
Option 1 ID : 630680463809
Option 2 ID : 630680463808
Option 3 ID : 630680463807
Option 4 ID : 630680463806
Status : Not Answered
Chosen Option : --

Q.17 Select the most appropriate pronoun to fill in the blank.

The computer programmer _____ skills are world renowned will be the chief guest of the online show.

Ans
1. whom
2. his
3. who
4. whose

Question ID : 63068060850
Option 1 ID : 630680234852
Option 2 ID : 630680234853
Option 3 ID : 630680234850
Option 4 ID : 630680234851
Status : Not Answered
Chosen Option : --

Q.18 Select the option that can be used as a one-word substitute for the given phrase.
'A person who practises calligraphy, the art of writing beautifully with a special pen or brush'

Ans
1. Topographer
2. Calligrapher
3. Cartographer
4. Choreographer

Question ID : 630680212280
Option 1 ID : 630680823263
Option 2 ID : 630680823266
Option 3 ID : 630680823265
Option 4 ID : 630680823264
Status : Not Answered
Chosen Option : --

Prepp
Your Personal Exams Guide

Q.19 Select the most appropriate synonym of the underlined word in the given sentence.
Simi could barely carry the pail of water as it was very heavy.

Ans
✔ 1. Bucket
✘ 2. Bowl
✘ 3. Cannister
✘ 4. Glass

Question ID : 630680158484
Option 1 ID : 630680613463
Option 2 ID : 630680613460
Option 3 ID : 630680613462
Option 4 ID : 630680613461
Status : Not Answered
Chosen Option : --

Q.20 Select the option that can be used as a one-word substitute for the underlined group of words.

The chief engineer's excessive concern with minor details or rules is delaying the project quite a bit.

Ans
✘ 1. Orthodox
✘ 2. Sanguine
✔ 3. Pedantic
✘ 4. Herculean

Question ID : 630680115468
Option 1 ID : 630680447222
Option 2 ID : 630680447223
Option 3 ID : 630680447224
Option 4 ID : 630680447225
Status : Not Answered
Chosen Option : --

Prepp
Your Personal Exam Guide

Prepp
Your Personal Exams Guide

Comprehension:

Read the given passage and answer the questions that follow.
The rock-cut caves of Ajanta are world famous for their murals that demonstrate the degree of skill and artistry that Indian craftsmen had achieved several hundred years ago. The site of the caves, situated at a distance of 107 kilometres north of Aurangabad, is an important tourist destination in the world. These caves are excavated in a horse-shoe shaped bend of rock surface almost 76 metres in height, overlooking a narrow stream known as Waghora. The site of this valley once provided a calm and serene environment for the Buddhist monks who retreated there during the rainy season.The site consists of many excavations. A total of thirty excavations were hewn out of rock, including an unfinished one. Many of the caves can be dated to the pre-Christian era, the earliest among them being from the second century BC. It is understood that the art was financed by royal patronage of that time. Professional artists carried out much of the work and each contributed his own individual skill and devotion to this monumental work. The stupa formed the object of worship here and these caves exhibit the imitation of wooden construction to the extent that the rafters and beams are also sculpted, even though they are non-functional.New excavations were made again during the period of Vakatakas, the contemporaries of the imperial Guptas. The caves were made to be excavated by royal benefaction and the feudatories under the Vakatakas, as illustrated by the inscriptions found in the caves. The boom in activities at Ajanta was between the mid-fifth century AD to the mid-sixth century AD. However, Hieun Tsang, the famous Chinese traveller who visited India during the first half of the seventh century AD, has left a vivid and graphic description of the flourishing Buddhist establishments here, even though he did not visit the caves. A solitary Rashtrakuta inscription in one of the caves indicates its use during the eighth-ninth centuries AD.The world-famous paintings at Ajanta can be classified into two broad phases. The first phase is noticed in the form of fragmentary specimens which can be dated to the second century BC. The headgear and the other ornaments of the images of these paintings resemble the bas-relief sculpture of Sanchi and Bharhut.The second phase of paintings started around the fifth-sixth centuries AD, and continued for the next two centuries. The main theme of the paintings centre around Jataka stories, different incidents associated with the life of Buddha, and also contemporary events and social life

SubQuestion No : 21

Q.21 Which of the following statements is NOT true according to the passage?

Ans
✗ 1. Ajanta paintings can be broadly divided into two phases

✗ 2. The Stupa was the object of worship.

✓ 3. The theme of first phase of paintings centres around Jataka Stories.

✗ 4. Vakatakas were contemporaries of the imperial Guptas

Question ID : 630680133621
Option 1 ID : 630680517426
Option 2 ID : 630680517428
Option 3 ID : 630680517427
Option 4 ID : 630680517429
Status : Not Answered
Chosen Option : --

Prepp
Your Personal Exams Guide

Comprehension:

Read the given passage and answer the questions that follow.
The rock-cut caves of Ajanta are world famous for their murals that demonstrate the degree of skill and artistry that Indian craftsmen had achieved several hundred years ago. The site of the caves, situated at a distance of 107 kilometres north of Aurangabad, is an important tourist destination in the world. These caves are excavated in a horse-shoe shaped bend of rock surface almost 76 metres in height, overlooking a narrow stream known as Waghora. The site of this valley once provided a calm and serene environment for the Buddhist monks who retreated there during the rainy season.The site consists of many excavations. A total of thirty excavations were hewn out of rock, including an unfinished one. Many of the caves can be dated to the pre-Christian era, the earliest among them being from the second century BC. It is understood that the art was financed by royal patronage of that time. Professional artists carried out much of the work and each contributed his own individual skill and devotion to this monumental work. The stupa formed the object of worship here and these caves exhibit the imitation of wooden construction to the extent that the rafters and beams are also sculpted, even though they are non-functional.New excavations were made again during the period of Vakatakas, the contemporaries of the imperial Guptas. The caves were made to be excavated by royal benefaction and the feudatories under the Vakatakas, as illustrated by the inscriptions found in the caves. The boom in activities at Ajanta was between the mid-fifth century AD to the mid-sixth century AD. However, Hieun Tsang, the famous Chinese traveller who visited India during the first half of the seventh century AD, has left a vivid and graphic description of the flourishing Buddhist establishments here, even though he did not visit the caves. A solitary Rashtrakuta inscription in one of the caves indicates its use during the eighth-ninth centuries AD.The world-famous paintings at Ajanta can be classified into two broad phases. The first phase is noticed in the form of fragmentary specimens which can be dated to the second century BC. The headgear and the other ornaments of the images of these paintings resemble the bas-relief sculpture of Sanchi and Bharhut.The second phase of paintings started around the fifth-sixth centuries AD, and continued for the next two centuries. The main theme of the paintings centre around Jataka stories, different incidents associated with the life of Buddha, and also contemporary events and social life

SubQuestion No : 22

Q.22 The boom in activities at Ajanta came:

Ans
✗ 1. in the eighth-ninth century AD

✓ 2. between the mid-fifth century AD to the mid sixth century AD

✗ 3. in the period when Hieun Tsang visited India

✗ 4. in the second century BC

Question ID : 630680133617
Option 1 ID : 630680517412
Option 2 ID : 630680517411
Option 3 ID : 630680517410
Option 4 ID : 630680517413
Status : Not Answered
Chosen Option : --

Prepp
Your Personal Exams Guide

Comprehension:

Read the given passage and answer the questions that follow.
The rock-cut caves of Ajanta are world famous for their murals that demonstrate the degree of skill and artistry that Indian craftsmen had achieved several hundred years ago. The site of the caves, situated at a distance of 107 kilometres north of Aurangabad, is an important tourist destination in the world. These caves are excavated in a horse-shoe shaped bend of rock surface almost 76 metres in height, overlooking a narrow stream known as Waghora. The site of this valley once provided a calm and serene environment for the Buddhist monks who retreated there during the rainy season.The site consists of many excavations. A total of thirty excavations were hewn out of rock, including an unfinished one. Many of the caves can be dated to the pre-Christian era, the earliest among them being from the second century BC. It is understood that the art was financed by royal patronage of that time. Professional artists carried out much of the work and each contributed his own individual skill and devotion to this monumental work. The stupa formed the object of worship here and these caves exhibit the imitation of wooden construction to the extent that the rafters and beams are also sculpted, even though they are non-functional.New excavations were made again during the period of Vakatakas, the contemporaries of the imperial Guptas. The caves were made to be excavated by royal benefaction and the feudatories under the Vakatakas, as illustrated by the inscriptions found in the caves. The boom in activities at Ajanta was between the mid-fifth century AD to the mid-sixth century AD. However, Hieun Tsang, the famous Chinese traveller who visited India during the first half of the seventh century AD, has left a vivid and graphic description of the flourishing Buddhist establishments here, even though he did not visit the caves. A solitary Rashtrakuta inscription in one of the caves indicates its use during the eighth-ninth centuries AD.The world-famous paintings at Ajanta can be classified into two broad phases. The first phase is noticed in the form of fragmentary specimens which can be dated to the second century BC. The headgear and the other ornaments of the images of these paintings resemble the bas-relief sculpture of Sanchi and Bharhut.The second phase of paintings started around the fifth-sixth centuries AD, and continued for the next two centuries. The main theme of the paintings centre around Jataka stories, different incidents associated with the life of Buddha, and also contemporary events and social life

SubQuestion No : 23

Q.23 Select an appropriate title for the passage

Ans
✗ 1. Ajanta Caves: Modern art vs Ancient Art

✗ 2. Ajanta Caves: Deterioration and Preservation

✓ 3. Ajanta Caves: A Journey through Time

✗ 4. Ajanta Caves: Merits and Demerits

Question ID : 630680133620
Option 1 ID : 630680517423
Option 2 ID : 630680517424
Option 3 ID : 630680517422
Option 4 ID : 630680517425
Status : Not Answered
Chosen Option : --

Prepp
Your Personal Exams Guide

Comprehension:

Read the given passage and answer the questions that follow.
The rock-cut caves of Ajanta are world famous for their murals that demonstrate the degree of skill and artistry that Indian craftsmen had achieved several hundred years ago. The site of the caves, situated at a distance of 107 kilometres north of Aurangabad, is an important tourist destination in the world. These caves are excavated in a horse-shoe shaped bend of rock surface almost 76 metres in height, overlooking a narrow stream known as Waghora. The site of this valley once provided a calm and serene environment for the Buddhist monks who retreated there during the rainy season.The site consists of many excavations. A total of thirty excavations were hewn out of rock, including an unfinished one. Many of the caves can be dated to the pre-Christian era, the earliest among them being from the second century BC. It is understood that the art was financed by royal patronage of that time. Professional artists carried out much of the work and each contributed his own individual skill and devotion to this monumental work. The stupa formed the object of worship here and these caves exhibit the imitation of wooden construction to the extent that the rafters and beams are also sculpted, even though they are non-functional.New excavations were made again during the period of Vakatakas, the contemporaries of the imperial Guptas. The caves were made to be excavated by royal benefaction and the feudatories under the Vakatakas, as illustrated by the inscriptions found in the caves. The boom in activities at Ajanta was between the mid-fifth century AD to the mid-sixth century AD. However, Hieun Tsang, the famous Chinese traveller who visited India during the first half of the seventh century AD, has left a vivid and graphic description of the flourishing Buddhist establishments here, even though he did not visit the caves. A solitary Rashtrakuta inscription in one of the caves indicates its use during the eighth-ninth centuries AD.The world-famous paintings at Ajanta can be classified into two broad phases. The first phase is noticed in the form of fragmentary specimens which can be dated to the second century BC. The headgear and the other ornaments of the images of these paintings resemble the bas-relief sculpture of Sanchi and Bharhut.The second phase of paintings started around the fifth-sixth centuries AD, and continued for the next two centuries. The main theme of the paintings centre around Jataka stories, different incidents associated with the life of Buddha, and also contemporary events and social life

SubQuestion No : 24

Q.24 The meaning of 'murals' is:

Ans
✗ 1. a piece of artwork created using curved and diagonal lines

✓ 2. a piece of artwork painted or applied directly on a wall

✗ 3. a piece of artwork made using stones and sand

✗ 4. a piece of artwork related to religious themes

Question ID : 630680133619
Option 1 ID : 630680517419
Option 2 ID : 630680517418
Option 3 ID : 630680517421
Option 4 ID : 630680517420
Status : Not Answered
Chosen Option : --

Prepp
Your Personal Exams Guide

Comprehension:

Read the given passage and answer the questions that follow.
The rock-cut caves of Ajanta are world famous for their murals that demonstrate the degree of skill and artistry that Indian craftsmen had achieved several hundred years ago. The site of the caves, situated at a distance of 107 kilometres north of Aurangabad, is an important tourist destination in the world. These caves are excavated in a horse-shoe shaped bend of rock surface almost 76 metres in height, overlooking a narrow stream known as Waghora. The site of this valley once provided a calm and serene environment for the Buddhist monks who retreated there during the rainy season.The site consists of many excavations. A total of thirty excavations were hewn out of rock, including an unfinished one. Many of the caves can be dated to the pre-Christian era, the earliest among them being from the second century BC. It is understood that the art was financed by royal patronage of that time. Professional artists carried out much of the work and each contributed his own individual skill and devotion to this monumental work. The stupa formed the object of worship here and these caves exhibit the imitation of wooden construction to the extent that the rafters and beams are also sculpted, even though they are non-functional.New excavations were made again during the period of Vakatakas, the contemporaries of the imperial Guptas. The caves were made to be excavated by royal benefaction and the feudatories under the Vakatakas, as illustrated by the inscriptions found in the caves. The boom in activities at Ajanta was between the mid-fifth century AD to the mid-sixth century AD. However, Hieun Tsang, the famous Chinese traveller who visited India during the first half of the seventh century AD, has left a vivid and graphic description of the flourishing Buddhist establishments here, even though he did not visit the caves. A solitary Rashtrakuta inscription in one of the caves indicates its use during the eighth-ninth centuries AD.The world-famous paintings at Ajanta can be classified into two broad phases. The first phase is noticed in the form of fragmentary specimens which can be dated to the second century BC. The headgear and the other ornaments of the images of these paintings resemble the bas-relief sculpture of Sanchi and Bharhut.The second phase of paintings started around the fifth-sixth centuries AD, and continued for the next two centuries. The main theme of the paintings centre around Jataka stories, different incidents associated with the life of Buddha, and also contemporary events and social life

SubQuestion No : 25

Q.25 Select the most appropriate ANTONYM of the given word.
Imitation

Ans
✗ 1. Resemblance
✗ 2. Replication
✓ 3. Original
✗ 4. Substitution

Question ID : 630680133618
Option 1 ID : 630680517416
Option 2 ID : 630680517414
Option 3 ID : 630680517417
Option 4 ID : 630680517415
Status : Not Answered
Chosen Option : --

Section : Hindi

Q.1 'संदिग्ध' का पर्यायवाची शब्द निम्न में से है-

Ans
✗ 1. बाध्यकर
✗ 2. भर्त्सक
✗ 3. भर्सन
✓ 4. भ्रामक

Question ID : 630680126202
Option 1 ID : 630680489415
Option 2 ID : 630680489417
Option 3 ID : 630680489414
Option 4 ID : 630680489416
Status : Answered
Chosen Option : 4

Q.2 'कोयले की दलाली में मुँह काला' लोकोक्ति का अर्थ है-

Ans
1. अत्यधिक हानि होना
2. बुरे काम में पड़ने का नतीजा बदनामी
3. किसी की नकल करके नुकसान उठाना
4. उम्मीद से कम लाभ होना

Question ID : 630680203736
Option 1 ID : 630680790144
Option 2 ID : 630680790145
Option 3 ID : 630680790146
Option 4 ID : 630680790143
Status : Answered
Chosen Option : 2

Q.3 निम्नलिखित में से एक शब्द-युग्म द्विगु समास का नहीं है ?

Ans
1. इकन्नी-अठन्नी
2. चवन्नी-त्रिफला
3. मझधार-नीलगाय
4. दुलत्ती-दुधारी

Question ID : 63068064632
Option 1 ID : 630680249496
Option 2 ID : 630680249494
Option 3 ID : 630680249497
Option 4 ID : 630680249495
Status : Answered
Chosen Option : 3

Q.4 निम्न विकल्पों में से 'निश्चल' शब्द का सही संधि विच्छेद अंकित कीजिए।

Ans
1. नीः+चाल
2. निः+चाल
3. नीः+चल
4. निः+चल

Question ID : 63068065886
Option 1 ID : 630680254476
Option 2 ID : 630680254475
Option 3 ID : 630680254474
Option 4 ID : 630680254477
Status : Answered
Chosen Option : 4

Q.5 '(i) मेरे ये मित्र यहाँ किसी काम से आए हैं,/ (ii) उनके ठहरने की/ (iii) कोई व्यवस्था कर दें' वाक्य के जिस खंण्ड में त्रुटि है उसका विकल्प चुनिए अन्यथा 'कोई त्रुटि नहीं' विकल्प चुनिए-

Ans
1. कोई त्रुटि नहीं
2. iii
3. i
4. ii

Question ID : 63068065363
Option 1 ID : 630680252409
Option 2 ID : 630680252408
Option 3 ID : 630680252406
Option 4 ID : 630680252407
Status : Answered
Chosen Option : 3

Q.6 'क्या _____के खाने से शरीर में फास्फोरस की कमी पूरी हो जाती है' निम्नलिखित वाक्य के रिक्त स्थान में कौन सा उचित तद्भव शब्द प्रयोग होगा?

Ans
✔ 1. मछली
✘ 2. म्रक्षण
✘ 3. मधूक
✘ 4. मत्स्य

Question ID : 630680197092
Option 1 ID : 630680764651
Option 2 ID : 630680764654
Option 3 ID : 630680764653
Option 4 ID : 630680764652
Status : Answered
Chosen Option : 1

Q.7 'दुर्निवार्य' शब्द के लिए अनेक शब्दों का वाक्यखंड बताइए।

Ans
✘ 1. जो कठिनाई से प्राप्त हो
✘ 2. जो बुरे रास्ते पर चलता हो
✔ 3. जिसका निवारण करना कठिन है
✘ 4. जिसका कोई शत्रु न हो

Question ID : 630680198535
Option 1 ID : 630680770101
Option 2 ID : 630680770100
Option 3 ID : 630680770102
Option 4 ID : 630680770099
Status : Not Attempted and Marked For Review
Chosen Option : --

Q.8 सर्वनाम की दृष्टि से अशुद्ध वाक्य है-

Ans
✔ 1. हम खा रहा हूँ।
✘ 2. उस थैले में कुछ अवश्य है।
✘ 3. बाहर कौन खड़ा है?
✘ 4. यह घड़ी खराब है।

Question ID : 63068064504
Option 1 ID : 630680248993
Option 2 ID : 630680248990
Option 3 ID : 630680248992
Option 4 ID : 630680248991
Status : Answered
Chosen Option : 1

Q.9 उचित तद्भव शब्द का चयन कर निम्नलिखित वाक्य को पूर्ण करें।
प्रापण का तद्भव होगा _____

Ans
✔ 1. पाना
✘ 2. प्राण
✘ 3. पानी
✘ 4. पापड़

Question ID : 630680197175
Option 1 ID : 630680764984
Option 2 ID : 630680764986
Option 3 ID : 630680764983
Option 4 ID : 630680764985
Status : Answered
Chosen Option : 1

Prepp
Your Personal Exams Guide

Q.10 निम्नलिखित विकल्पों में से कौनसा विकल्प 'पुष्प' का पर्यायवाची शब्द नहीं है।

Ans
✗ 1. फूल
✗ 2. सुमन
✗ 3. कुसुम
✓ 4. रमेश

Question ID : 630680128851
Option 1 ID : 630680499038
Option 2 ID : 630680499040
Option 3 ID : 630680499039
Option 4 ID : 630680499041
Status : Answered
Chosen Option : 4

Q.11 सूरज ने श्याम से कहा कि मैं सूरज बीमार है। दिये गए वाक्य में कौनसा/ कोनसे शब्द में असंगतता पहचानिए?

Ans
✗ 1. कहा कि
✗ 2. श्याम
✗ 3. सूरज
✓ 4. मैं सूरज

Question ID : 63068056098
Option 1 ID : 630680216385
Option 2 ID : 630680216384
Option 3 ID : 630680216382
Option 4 ID : 630680216383
Status : Answered
Chosen Option : 4

Q.12 निम्नलिखित में से एक कौन सा वाक्य शुद्ध है?

Ans
✗ 1. यथाशीघ्र-जितना शीघ्र हो में समाहार द्वंद्व समास है।
✗ 2. प्रतिदिन-एक-एक दिन में द्वंद्व समास है।
✓ 3. गाय-भैंस,गाय-भैंस वगैरह में समाहार द्वंद्व समास है।
✗ 4. यथार्थ-अर्थ के अनुसार में द्वंद्व समास है।

Question ID : 63068064635
Option 1 ID : 630680249508
Option 2 ID : 630680249509
Option 3 ID : 630680249506
Option 4 ID : 630680249507
Status : Not Attempted and Marked For Review
Chosen Option : --

Q.13 निम्नलिखित में से उचित पर्यायवाची हैं -

Ans
✗ 1. सहेली - वामा
✓ 2. अरण्य - अटवी
✗ 3. अचिर - अचर
✗ 4. नीरद - नीरज

Question ID : 630680128901
Option 1 ID : 630680499236
Option 2 ID : 630680499237
Option 3 ID : 630680499235
Option 4 ID : 630680499234
Status : Answered
Chosen Option : 4

Q.14 दिए गए शब्द का उपयुक्त पर्यायवाची शब्द चुनिए-

अकिंचन

Ans
1. आलसी
2. गरीब
3. कृषक
4. ऋणी

Question ID : 630680128714
Option 1 ID : 630680498494
Option 2 ID : 630680498496
Option 3 ID : 630680498497
Option 4 ID : 630680498495
Status : Answered
Chosen Option : 1

Q.15 निम्नलिखित विकल्पों को ध्यानपूर्वक देखें और बताएं कि कौनसा विकल्प 'मूल' शब्द का अर्थ प्रस्तुत नहीं करता।

Ans
1. नींव
2. जड़
3. पत्ता
4. पूँजी

Question ID : 630680197199
Option 1 ID : 630680765080
Option 2 ID : 630680765082
Option 3 ID : 630680765079
Option 4 ID : 630680765081
Status : Answered
Chosen Option : 3

Q.16 मनीष के परिवार में माँस आरम्भ से ही नहीं खाया जाता है।
वाक्य के लिए उपयुक्त शब्द है।

Ans
1. सामिष भोजी
2. शाकाहारी
3. मांसाहारी
4. अल्पहारी

Question ID : 630680126264
Option 1 ID : 630680489664
Option 2 ID : 630680489662
Option 3 ID : 630680489663
Option 4 ID : 630680489665
Status : Answered
Chosen Option : 2

Q.17 'गत्यंतर' शब्द का सर्वाधिक उपयुक्त संधि-विच्छेद है-

Ans
1. गति+अंतर
2. गत्य+अंतर
3. गत+यंतर
4. गत्+अंतर

Question ID : 630680123429
Option 1 ID : 630680478598
Option 2 ID : 630680478599
Option 3 ID : 630680478601
Option 4 ID : 630680478600
Status : Answered
Chosen Option : 4

Q.18 दिए गए शब्द का उपयुक्त पर्यायवाची शब्द चुनिए-

गिरिधर

Ans
1. मनोज
2. नंद
3. गोविंद
4. आनंद

Question ID : 630680128715
Option 1 ID : 630680498500
Option 2 ID : 630680498499
Option 3 ID : 630680498501
Option 4 ID : 630680498498
Status : Answered
Chosen Option : 4

Q.19 निम्न में से किस विकल्प में लोकोक्ति और उसका अर्थ सुमेलित है

Ans
1. आटे के साथ घुन भी पिसता है – दोषियों को दण्ड अवश्य मिलता है।
2. उल्टा चोर कोतवाल को डाँटे – पुलिस का डर समाप्त हो जाना।
3. ऊँची दुकान फीका पकवान – केवल बाहरी दिखावा।
4. आम के आम गुठलियों के दाम – बेईमानी से ज़्यादा पैसे बनाना।

Question ID : 630680197139
Option 1 ID : 630680764839
Option 2 ID : 630680764841
Option 3 ID : 630680764842
Option 4 ID : 630680764840
Status : Not Attempted and Marked For Review
Chosen Option : --

Q.20 निम्नलिखित वाक्यांश के लिए सार्थक शब्द का चयन करें।

जिसे भेदा न जा सके।

Ans
1. अमर
2. अभेद्य
3. भेद्य
4. अपरिमेय

Question ID : 630680128825
Option 1 ID : 630680498934
Option 2 ID : 630680498936
Option 3 ID : 630680498937
Option 4 ID : 630680498935
Status : Answered
Chosen Option : 4

Prepp
Your Personal Exams Guide

Comprehension:

निम्नलिखित गदयांश को ध्यानपूर्वक पढ़े और प्रश्न के उत्तर दीजिये:

हाल के वर्षों में आतंकवाद अंतरराष्ट्रीय स्तर पर एक भयंकर चुनौती के रूप में उभरा है। वह विश्व क्षितिज पर प्रलयंकारी बादलों की भाँति छाया हुआ है और प्रतिपल मानव के लिए संकट का कारण बना हुआ है। न जाने कहाँ और किसके ऊपर उसका वज्रपात हो जाए और विनाशलीला प्रकट हो जाए। इसके कारण मानव हर क्षण संत्रस्त है।वह केवल मूकदर्शक बना हुआ है। आतंकवाद और मानव मूल्यों की बात की जाए तो दोनों ही संपूर्ण रूप से परस्पर विपरीत हैं। आतंकवाद वास्तव में अतिवाद का दुष्परिणाम है। आज के भौतिकवादी युग में आतंकवाद की काली छाया बहुत तेजी से बढ़ रही है। इसके कारण मनुष्य में असंतोष की भावना उत्पन्न हो रही है। इस असंतोष की अभिव्यक्ति के अनेक माध्यम हैं। यह असंतोष, क्रुद्ध युवा पीढ़ी में बुरी तरह फैल रहा है।राजनीतिक स्वार्थपरता की पूर्ति के लिए आतंकवाद आज एक अमोघ अस्त्र बन गया है। हत्या, लूट, बलात्कार, अपहरण आदि इसके सामान्य रूप हैं। अपनी बात मनवाने के लिए आतंक उत्पन्न करने की पद्धति एक सामान्य प्रक्रिया बन गई है। जब कोई शक्तिशाली राष्ट्र निर्बल राष्ट्र के प्रति उपेक्षा का व्यवहार करता है तो प्रायः इसका प्रतिकार आतंकवाद के रूप में सामने आता है। उपेक्षित वर्ग अपनी अस्मिता प्रमाणित करने के लिए आतंकवाद का मार्ग अपनाता है।

SubQuestion No : 21

Q.21 **प्रस्तुत गद्यांश में प्रयोग किए गए 'आतंकवाद' शब्द का शाब्दिक अर्थ क्या है?**

Ans
✗ 1. धार्मिक गतिविधि
✓ 2. हिंसात्मक गतिविधि
✗ 3. राजनीतिक गतिविधि
✗ 4. अहिंसात्मक गतिविधि

Question ID : 63068065864
Option 1 ID : 630680254396
Option 2 ID : 630680254394
Option 3 ID : 630680254397
Option 4 ID : 630680254395
Status : Answered
Chosen Option : 2

Comprehension:

निम्नलिखित गदयांश को ध्यानपूर्वक पढ़े और प्रश्न के उत्तर दीजिये:

हाल के वर्षों में आतंकवाद अंतरराष्ट्रीय स्तर पर एक भयंकर चुनौती के रूप में उभरा है। वह विश्व क्षितिज पर प्रलयंकारी बादलों की भाँति छाया हुआ है और प्रतिपल मानव के लिए संकट का कारण बना हुआ है। न जाने कहाँ और किसके ऊपर उसका वज्रपात हो जाए और विनाशलीला प्रकट हो जाए। इसके कारण मानव हर क्षण संत्रस्त है।वह केवल मूकदर्शक बना हुआ है। आतंकवाद और मानव मूल्यों की बात की जाए तो दोनों ही संपूर्ण रूप से परस्पर विपरीत हैं। आतंकवाद वास्तव में अतिवाद का दुष्परिणाम है। आज के भौतिकवादी युग में आतंकवाद की काली छाया बहुत तेजी से बढ़ रही है। इसके कारण मनुष्य में असंतोष की भावना उत्पन्न हो रही है। इस असंतोष की अभिव्यक्ति के अनेक माध्यम हैं। यह असंतोष, क्रुद्ध युवा पीढ़ी में बुरी तरह फैल रहा है।राजनीतिक स्वार्थपरता की पूर्ति के लिए आतंकवाद आज एक अमोघ अस्त्र बन गया है। हत्या, लूट, बलात्कार, अपहरण आदि इसके सामान्य रूप हैं। अपनी बात मनवाने के लिए आतंक उत्पन्न करने की पद्धति एक सामान्य प्रक्रिया बन गई है। जब कोई शक्तिशाली राष्ट्र निर्बल राष्ट्र के प्रति उपेक्षा का व्यवहार करता है तो प्रायः इसका प्रतिकार आतंकवाद के रूप में सामने आता है। उपेक्षित वर्ग अपनी अस्मिता प्रमाणित करने के लिए आतंकवाद का मार्ग अपनाता है।

SubQuestion No : 22

Q.22 **निम्न विकल्पों में से उपर्युक्त गद्यांश का सही शीर्षक अंकित कीजिए।**

Ans
✗ 1. समाजवाद
✓ 2. आतंकवाद
✗ 3. मार्क्सवाद
✗ 4. प्रगतिवाद

Question ID : 63068065865
Option 1 ID : 630680254399
Option 2 ID : 630680254401
Option 3 ID : 630680254400
Option 4 ID : 630680254398
Status : Answered
Chosen Option : 2

Prepp
Your Personal Exams Guide

Comprehension:

निम्नलिखित गदयांश को ध्यानपूर्वक पढ़े और प्रश्न के उत्तर दीजिये:

हाल के वर्षों में आतंकवाद अंतरराष्ट्रीय स्तर पर एक भयंकर चुनौती के रूप में उभरा है। वह विश्व क्षितिज पर प्रलयंकारी बादलों की भाँति छाया हुआ है और प्रतिपल मानव के लिए संकट का कारण बना हुआ है। न जाने कहाँ और किसके ऊपर उसका वज्रपात हो जाए और विनाशलीला प्रकट हो जाए। इसके कारण मानव हर क्षण संत्रस्त है।वह केवल मूकदर्शक बना हुआ है। आतंकवाद और मानव मूल्यों की बात की जाए तो दोनों ही संपूर्ण रूप से परस्पर विपरीत हैं। आतंकवाद वास्तव में अतिवाद का दुष्परिणाम है। आज के भौतिकवादी युग में आतंकवाद की काली छाया बहुत तेजी से बढ़ रही है। इसके कारण मनुष्य में असंतोष की भावना उत्पन्न हो रही है। इस असंतोष की अभिव्यक्ति के अनेक माध्यम हैं। यह असंतोष, क्रुद्ध युवा पीढ़ी में बुरी तरह फैल रहा है।राजनीतिक स्वार्थपरता की पूर्ति के लिए आतंकवाद आज एक अमोघ अस्त्र बन गया है। हत्या, लूट, बलात्कार, अपहरण आदि इसके सामान्य रूप हैं। अपनी बात मनवाने के लिए आतंक उत्पन्न करने की पद्धति एक सामान्य प्रक्रिया बन गई है। जब कोई शक्तिशाली राष्ट्र निर्बल राष्ट्र के प्रति उपेक्षा का व्यवहार करता है तो प्रायः इसका प्रतिकार आतंकवाद के रूप में सामने आता है। उपेक्षित वर्ग अपनी अस्मिता प्रमाणित करने के लिए आतंकवाद का मार्ग अपनाता है।

SubQuestion No : 23

Q.23 **दिए गए अपठित गद्यांश के सही तथ्य को अंकित कीजिए।**

Ans
✔ 1. आतंकवाद असंतोष की अभिव्यक्ति है।
✘ 2. आतंकवाद अतृप्ति की अभिव्यक्ति है।
✘ 3. आतंकवाद संतोष की अभिव्यक्ति है।
✘ 4. आतंकवाद तृप्ति की अभिव्यक्ति है।

Question ID : 63068065867
Option 1 ID : 630680254407
Option 2 ID : 630680254409
Option 3 ID : 630680254406
Option 4 ID : 630680254408
Status : Answered
Chosen Option : 2

Comprehension:

निम्नलिखित गदयांश को ध्यानपूर्वक पढ़े और प्रश्न के उत्तर दीजिये:

हाल के वर्षों में आतंकवाद अंतरराष्ट्रीय स्तर पर एक भयंकर चुनौती के रूप में उभरा है। वह विश्व क्षितिज पर प्रलयंकारी बादलों की भाँति छाया हुआ है और प्रतिपल मानव के लिए संकट का कारण बना हुआ है। न जाने कहाँ और किसके ऊपर उसका वज्रपात हो जाए और विनाशलीला प्रकट हो जाए। इसके कारण मानव हर क्षण संत्रस्त है।वह केवल मूकदर्शक बना हुआ है। आतंकवाद और मानव मूल्यों की बात की जाए तो दोनों ही संपूर्ण रूप से परस्पर विपरीत हैं। आतंकवाद वास्तव में अतिवाद का दुष्परिणाम है। आज के भौतिकवादी युग में आतंकवाद की काली छाया बहुत तेजी से बढ़ रही है। इसके कारण मनुष्य में असंतोष की भावना उत्पन्न हो रही है। इस असंतोष की अभिव्यक्ति के अनेक माध्यम हैं। यह असंतोष, क्रुद्ध युवा पीढ़ी में बुरी तरह फैल रहा है।राजनीतिक स्वार्थपरता की पूर्ति के लिए आतंकवाद आज एक अमोघ अस्त्र बन गया है। हत्या, लूट, बलात्कार, अपहरण आदि इसके सामान्य रूप हैं। अपनी बात मनवाने के लिए आतंक उत्पन्न करने की पद्धति एक सामान्य प्रक्रिया बन गई है। जब कोई शक्तिशाली राष्ट्र निर्बल राष्ट्र के प्रति उपेक्षा का व्यवहार करता है तो प्रायः इसका प्रतिकार आतंकवाद के रूप में सामने आता है। उपेक्षित वर्ग अपनी अस्मिता प्रमाणित करने के लिए आतंकवाद का मार्ग अपनाता है।

SubQuestion No : 24

Q.24 **उपर्युक्त गद्यांश का वास्तविक जीवन से क्या संबंध हो सकता है?**

Ans
✘ 1. आज के भौतिक जीवन में प्रगतिवाद आतंकवाद की काली छाया के समान तेजी से बढ़ता जा रहा है।
✘ 2. आज के भौतिक जीवन में प्रयोगवाद आतंकवाद की काली छाया के समान तेजी से बढ़ता जा रहा है।
✔ 3. आज के भौतिक जीवन में अतिवाद आतंकवाद की काली छाया के समान तेजी से बढ़ता जा रहा है।
✘ 4. आज के भौतिक जीवन में छायावाद आतंकवाद की काली छाया के समान तेजी से बढ़ता जा रहा है।

Question ID : 63068065868
Option 1 ID : 630680254410
Option 2 ID : 630680254412
Option 3 ID : 630680254411
Option 4 ID : 630680254413
Status : Answered
Chosen Option : 3

Prepp
Your Personal Exams Guide

Comprehension:

निम्नलिखित गदयांश को ध्यानपूर्वक पढ़े और प्रश्न के उत्तर दीजिये:

हाल के वर्षों में आतंकवाद अंतरराष्ट्रीय स्तर पर एक भयंकर चुनौती के रूप में उभरा है। वह विश्व क्षितिज पर प्रलयंकारी बादलों की भाँति छाया हुआ है और प्रतिपल मानव के लिए संकट का कारण बना हुआ है। न जाने कहाँ और किसके ऊपर उसका वज्रपात हो जाए और विनाशलीला प्रकट हो जाए। इसके कारण मानव हर क्षण संत्रस्त है।वह केवल मूकदर्शक बना हुआ है। आतंकवाद और मानव मूल्यों की बात की जाए तो दोनों ही संपूर्ण रूप से परस्पर विपरीत हैं। आतंकवाद वास्तव में अतिवाद का दुष्परिणाम है। आज के भौतिकवादी युग में आतंकवाद की काली छाया बहुत तेजी से बढ़ रही है। इसके कारण मनुष्य में असंतोष की भावना उत्पन्न हो रही है। इस असंतोष की अभिव्यक्ति के अनेक माध्यम हैं। यह असंतोष, क्रुद्ध युवा पीढ़ी में बुरी तरह फैल रहा है।राजनीतिक स्वार्थपरता की पूर्ति के लिए आतंकवाद आज एक अमोघ अस्त्र बन गया है। हत्या, लूट, बलात्कार, अपहरण आदि इसके सामान्य रूप हैं। अपनी बात मनवाने के लिए आतंक उत्पन्न करने की पद्धति एक सामान्य प्रक्रिया बन गई है। जब कोई शक्तिशाली राष्ट्र निर्बल राष्ट्र के प्रति उपेक्षा का व्यवहार करता है तो प्रायः इसका प्रतिकार आतंकवाद के रूप में सामने आता है। उपेक्षित वर्ग अपनी अस्मिता प्रमाणित करने के लिए आतंकवाद का मार्ग अपनाता है।

SubQuestion No : 25

Q.25 **निम्न में से प्रस्तुत गद्यांश का प्रमुख विषय कौनसा है?**

Ans
✗ 1. आतंकवाद का सुखद परिणाम
✓ 2. आतंकवाद का दुष्परिणाम
✗ 3. आतंकवाद का सुपरिणाम
✗ 4. आतंकवाद का कुपरिणाम

Question ID : 63068065866
Option 1 ID : 630680254403
Option 2 ID : 630680254404
Option 3 ID : 630680254402
Option 4 ID : 630680254405
Status : Answered
Chosen Option : 2

Prepp
Your Personal Exam Guide