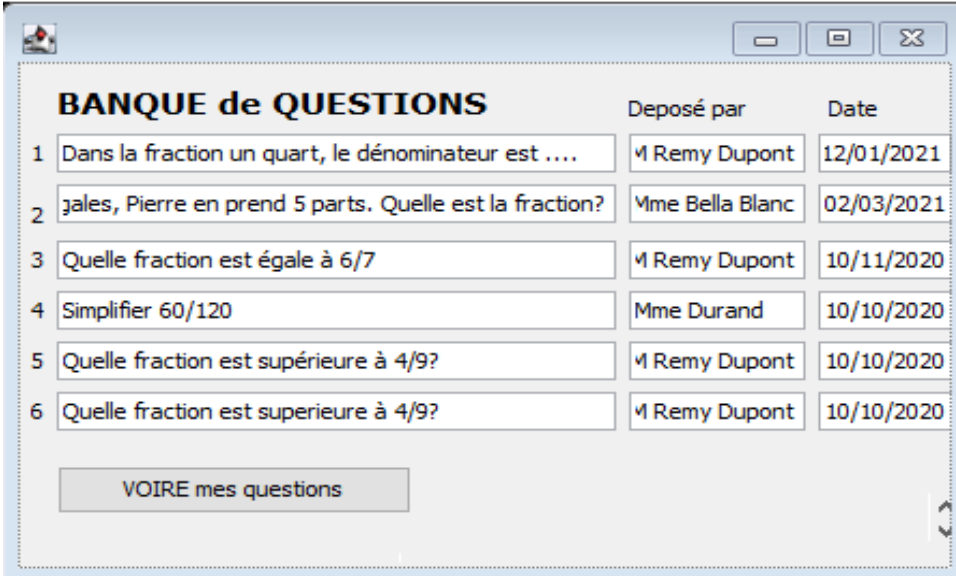
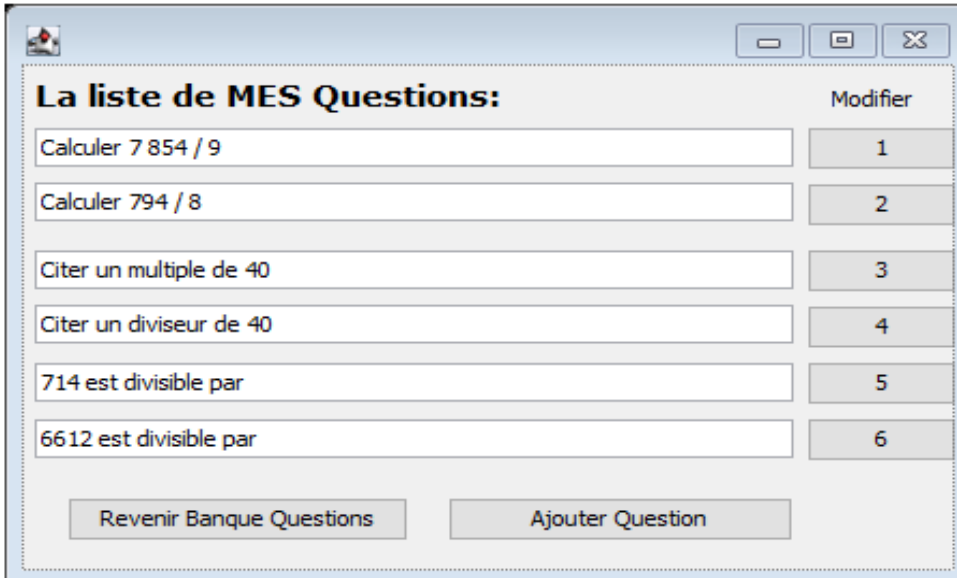


## Fonctionnalités d'un Enseignant



	<b>BANQUE de QUESTIONS</b>	Deposé par	Date
1	Dans la fraction un quart, le dénominateur est ....	M Remy Dupont	12/01/2021
2	Jules, Pierre en prend 5 parts. Quelle est la fraction?	Mme Bella Blanc	02/03/2021
3	Quelle fraction est égale à $\frac{6}{7}$	M Remy Dupont	10/11/2020
4	Simplifier $\frac{60}{120}$	Mme Durand	10/10/2020
5	Quelle fraction est supérieure à $\frac{4}{9}$ ?	M Remy Dupont	10/10/2020
6	Quelle fraction est supérieure à $\frac{4}{9}$ ?	M Remy Dupont	10/10/2020

[VOIRE mes questions](#)



<b>La liste de MES Questions:</b>	Modifier
Calculer $7\,854 / 9$	1
Calculer $794 / 8$	2
Citer un multiple de 40	3
Citer un diviseur de 40	4
714 est divisible par	5
6612 est divisible par	6

[Revenir Banque Questions](#) [Ajouter Question](#)

**Posez Votre Question et Cochez bonne(s) réponse(s):**

Nombre de propositions de Réponse:  difficulté:

Votre Question:


A	<input type="text" value=" Piocher une carte pique"/>	<input type="checkbox"/>
B	<input type="text" value=" Piocher le valet de carreau"/>	<input checked="" type="checkbox"/>
C	<input type="text" value=" Piocher une dame"/>	<input type="checkbox"/>
D	<input type="text" value=" Piocher un nombre"/>	<input type="checkbox"/>

## Fonctionnalités d'un Etudiant

**Repondez aux Questions:**

<input type="text" value="Calculer 794 / 8"/>	<input type="button" value="1"/>
<input type="text" value="Citer un multiple de 40"/>	<input type="button" value="2"/>
<input type="text" value="Citer un diviseur de 40"/>	<input type="button" value="3"/>
<input type="text" value="714 est divisible par"/>	<input type="button" value="4"/>
<input type="text" value="6612 est divisible par"/>	<input type="button" value="5"/>
<input type="text" value="Simplifier 60 / 120"/>	<input type="button" value="6"/>

↑  
↓

 [-] [ ] [X]

**Cochez une ou plusieurs bonnes réponses:**

Q?: Quel événement a le moins de chance de se produire?

A	Piocher une carte pique	<input type="checkbox"/>
B	Piocher le valet de carreau	<input checked="" type="checkbox"/>
C	Piocher une dame	<input type="checkbox"/>
D	Piocher un nombre	<input type="checkbox"/>

