ALUNO(A): _____

DATA: ____/____/_____ 1º ANO - MATEMÁTICA

CONTAGEM E SOMA DAS FLORES

1.

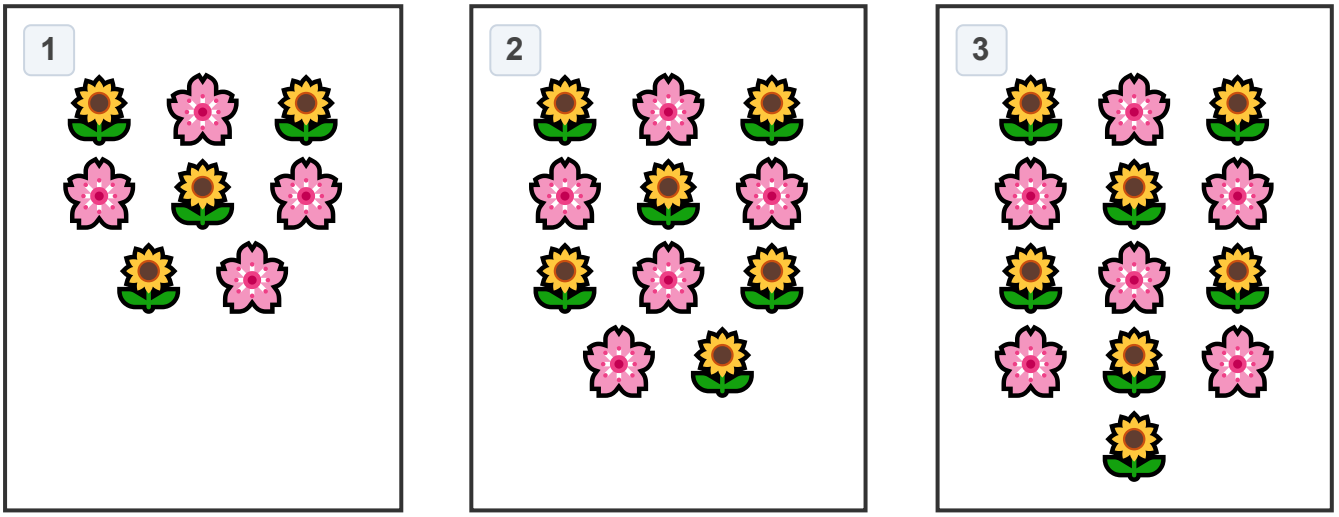

OBSERVE OS QUADRADOS ABAIXO COM ATENÇÃO:

2. RESPONDA ÀS PERGUNTAS ABAIXO:

A) Quantas flores estão presentes no quadro nº 3?

_____

B) Somando as flores do quadro nº 1 com as do quadro nº 2, qual é o resultado?

_____

C) Qual é o total da soma das flores contidas nos três quadros?

_____