まとめテスト　月　日　名前

まとめ ⑰

三角形と　四角形

／50点

① つぎの　数は　いくつですか。

（（　）1つ5点／20点）

① 三角形の　へんは（　）本、ちょう点は（　）こ

② 四角形の　へんは（　）本、ちょう点は（　）こ

② つぎのような　形を　何と　いいますか。

（1もん5点／15点）

① かどが　みんな　直角に　なっている　四角形

（　　）

② 直角の　かどの　ある　三角形

（　　）

③ かどが　みんな　直角で、へんの　長さが　みんな　同じ　四角形

（　　）

③ 図形の　名前を　右から　えらんで　書きましょう。

（（　）1つ5点／15点）

①

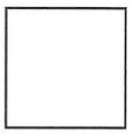

（　　）

②

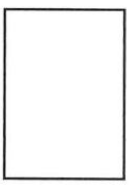

（　　）

③

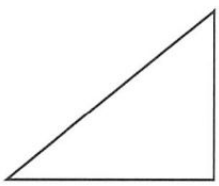

（　　）

- 長方形
- 正方形
- 直角三角形