ใบงานวิทยาการคำนวณ
ประถมศึกษาปีที่ 6

หน่วยการเรียนรู้ที่ 4 ความปลอดภัยในการใช้งานเทคโนโลยีสารสนเทศ
เรื่อง การใช้งานเทคโนโลยีสารสนเทศ (ว 4.2 ป.6/4)

ชื่อ-สกุล : _____ เลขที่ : _____

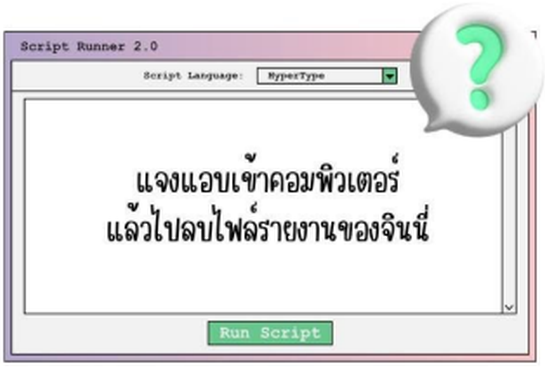

<u>คำชี้แจง</u> ให้นักเรียนพิจารณาสถานการณ์ที่กำหนดให้ แล้วตอบคำถามว่าเป็นการกระทำความผิดตาม พ.ร.บ.คอมพิวเตอร์ข้อใด

.....
.....
.....
.....
.....
.....

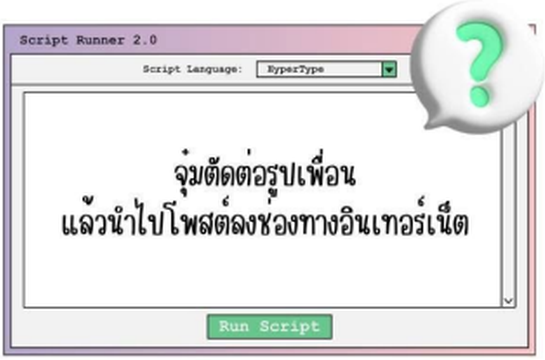

.....
.....
.....
.....
.....
.....

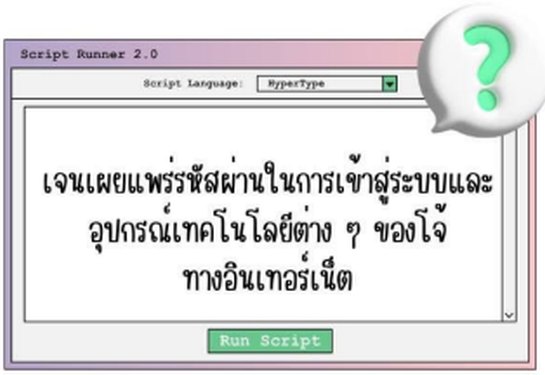

.....
.....
.....
.....
.....
.....

เพจสื่อวิทยาการคำนวณ.com