# Teste 4 (Individual ou em Dupla)

INF-0612 – Análise de Dados

O objetivo deste teste é exercitar os conceitos vistos na disciplina. Nesse teste, iremos trabalhar com a criação de gráficos em R utilizando o pacote `ggplot2`. Todas os dados necessários para a criação dos gráficos estão no arquivo `cepagri.csv`. Este arquivo contém dados sobre horário, temperatura, vento, umidade e sensação térmica que foram coletadas durante o mês de janeiro de 2018 na cidade de Campinas. No arquivo `teste4.R` você encontrará um esboço inicial da leitura de um arquivo CSV, você terá apenas que alterar o diretório onde encontra-se o arquivo CSV em sua máquina. Com o arquivo CSV devidamente carregado, você deve criar quatro gráficos, conforme especificados abaixo.

## (2.

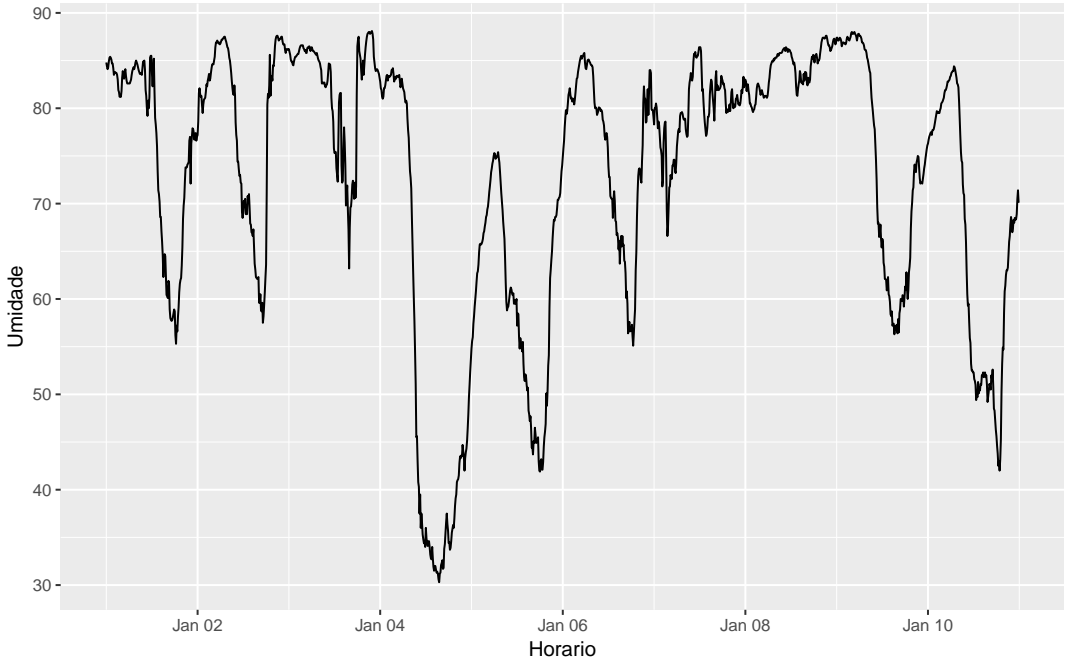

5 pontos) Umidade Relativa do Ar

Crie um gráfico que mostre a umidade relativa do ar entre os dias 01 e 10 de janeiro de 2018. O gráfico deve ser construído em um plano cartesiano onde a dimensão `x` representa o horário e a dimensão `y` representa a umidade relativa do ar. Os pontos desse gráfico devem estar conectados por linhas, então utilize a função "`geom_line()`". A figura a seguir mostra um exemplo do gráfico resultante.

## (2.

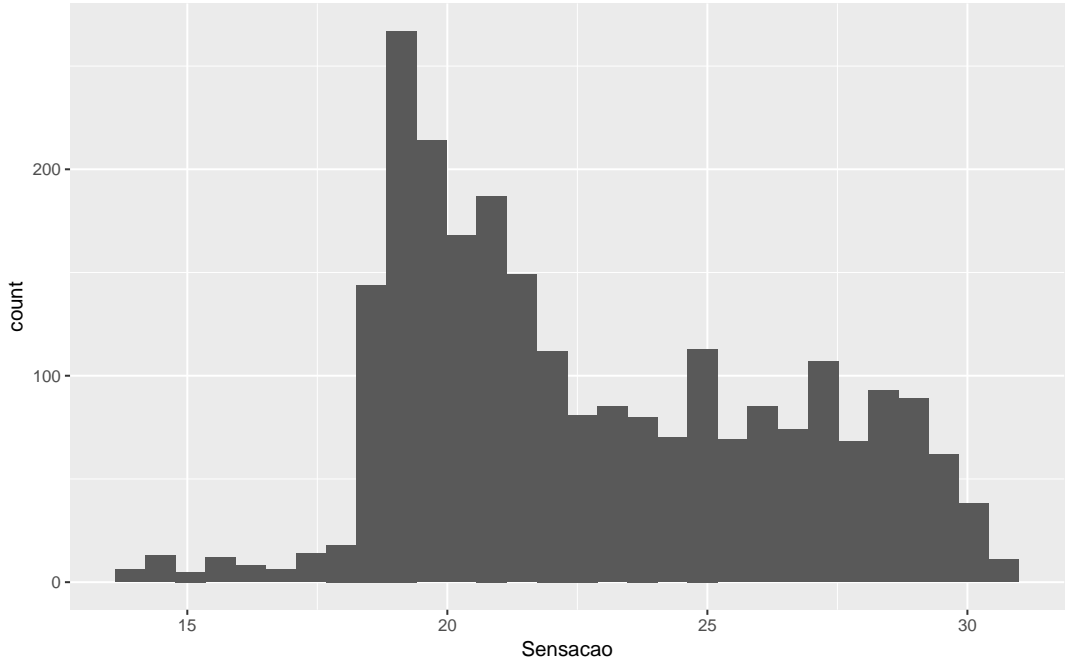

5 pontos) Sensação Térmica da Segunda Quinzena do Mês

Crie um gráfico que mostre um histograma da sensação térmica entre os dias 15 e 31 de janeiro de 2018. Esse histograma deve separar as informações do gráfico em bins (caixas). Para criar esse gráfico utilize a função "`geom_histogram()`" e especifique a quantidade de bins (caixas) como sendo igual a 30. A figura a seguir mostra um exemplo do gráfico resultante.

## (2.

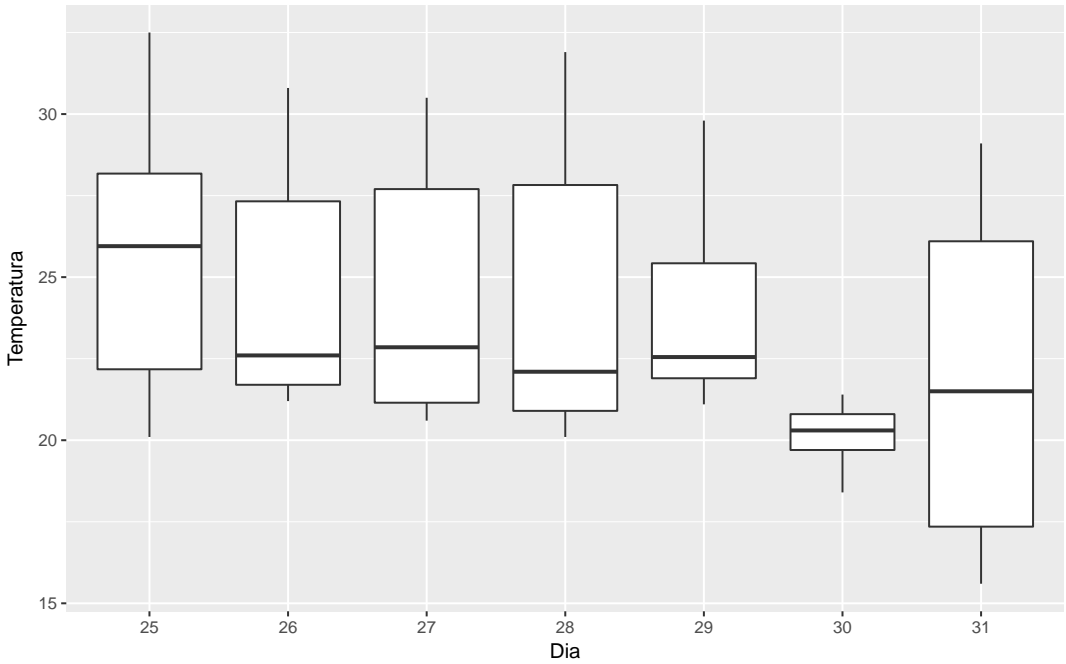

5 pontos) Temperatura dos Últimos Sete Dias do Mês

Crie um gráfico que exiba o boxplot diário das temperaturas registradas entre os dias 25 e 31 do mês de janeiro de 2018. Para criar esse gráfico utilize a função "`geom_boxplot()`". A figura a seguir mostra um exemplo gráfico resultante.

## (2.

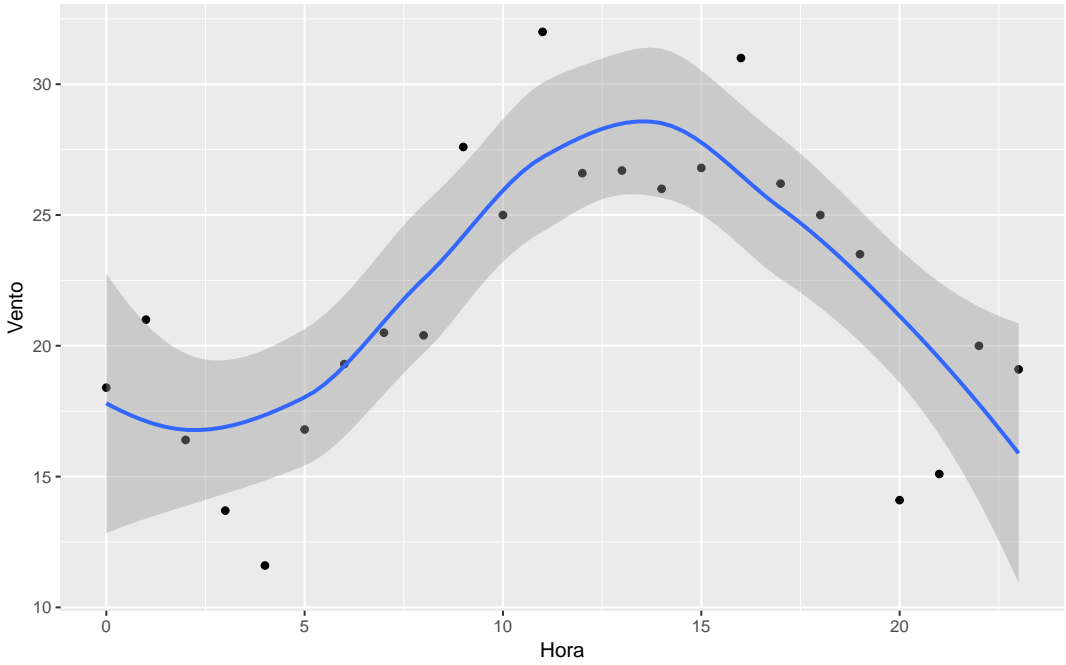

5 pontos) Ventos do Primeiro Dia do Mês

Crie um gráfico que mostre a maior velocidade registrada de vento a cada hora no primeiro dia do mês (01 de janeiro de 2018). O gráfico deve ser construído em um plano cartesiano onde a dimensão `x` representa a hora e a

dimensão `y` representa a velocidade registrada de vento. Os pontos desse gráfico não devem estar conectados por linhas, então utilize a função "`geom_point()`". Além disso, você deve utilizar uma curva de ajuste no gráfico com a função "`geom_smooth()`". A figura a seguir mostra um exemplo do gráfico resultante.

## (1 ponto) Bônus

Existe um erro, diferente dos três tipos de erros apresentados durante a aula, no conjunto de observações fornecido. Você ganhará um ponto extra caso consiga identificá-lo e exibi-lo através de um gráfico.

## Considerações Finais

- Você deve enviar para o Moodle apenas o arquivo `teste4.R` com sua implementação para cada um dos itens desse teste.
- A utilização de qualquer função ou estrutura não vista em sala de aula, ou seja, que não encontram-se nos slides fornecidos no Moodle, acarretará em um desconto de 50% da nota daquele item.
- Você não deve remover qualquer linha já existente no arquivo.
- Para testes realizados em dupla: apenas um membro da dupla deve enviar a solução. Os nomes dos membros devem constar no cabeçalho do arquivo .R.
- Salve o arquivo utilizando o mesmo nome, e o envie no sistema Moodle, clicando no link "`Teste 4`" da Seção "`Avaliações`". Clique em "`Adicionar tarefa`", anexe o arquivo e, por fim, clique em "`Salvar mudanças`". Você voltará para a tela da atividade e deverá constar o status "`Enviado para avaliação`". A qualquer momento, antes do prazo final de submissão, você pode alterar sua submissão clicando em "`Editar envio`".

**Prazo de entrega:** 26 de março de 2018 (segunda-feira) às 23h55.

**Forma de entrega:** via sistema Moodle:

- `https://moodle.lab.ic.unicamp.br/moodle/course/view.php?id=243`

**Pontuação:** Este teste será pontuado de 0 a 10, e corresponderá 20% da nota final.