数学试卷（一）

一、我会算。（8 分）

15－ 8=　　17－ 9=　　90－40=　　16－7=

80＋15=　　76＋20=　　32＋6 =　　64＋30=

二、比一比大小，在○里填上“＞”“＜”或者“”。（12 分）。

例子：20－8 ◯ 10　　15－6 ◯ 10　　10－5 =5

15－6 ◯ 8　　9＋7 ◯ 10　　18－9 ◯ 13

8＋8 ◯ 14　　16－7 ◯ 11　　9＋5 ◯ 14

三、我会照样子子连线。（22 分，每线 2 分）

10－5＋2	10	6＋3－2	3
9－6＋1	5	8－1＋2	5
2＋7－4	8	7－2＋3	4
7－6＋2	4	6＋4－5	9
9－4＋5	3	5＋3－4	8
4＋6－2	7	9－7＋1	7

四、把下列数从大到小排队。（12 分，每空 2 分）

3、8、10、7、13、17、1、20

（ 20 ）>（　 ）>（　 ）>（　 ）>（　 ）>（　 ）>（　 ）>（ 1 ）

五、我会填。（16 分）

（1）

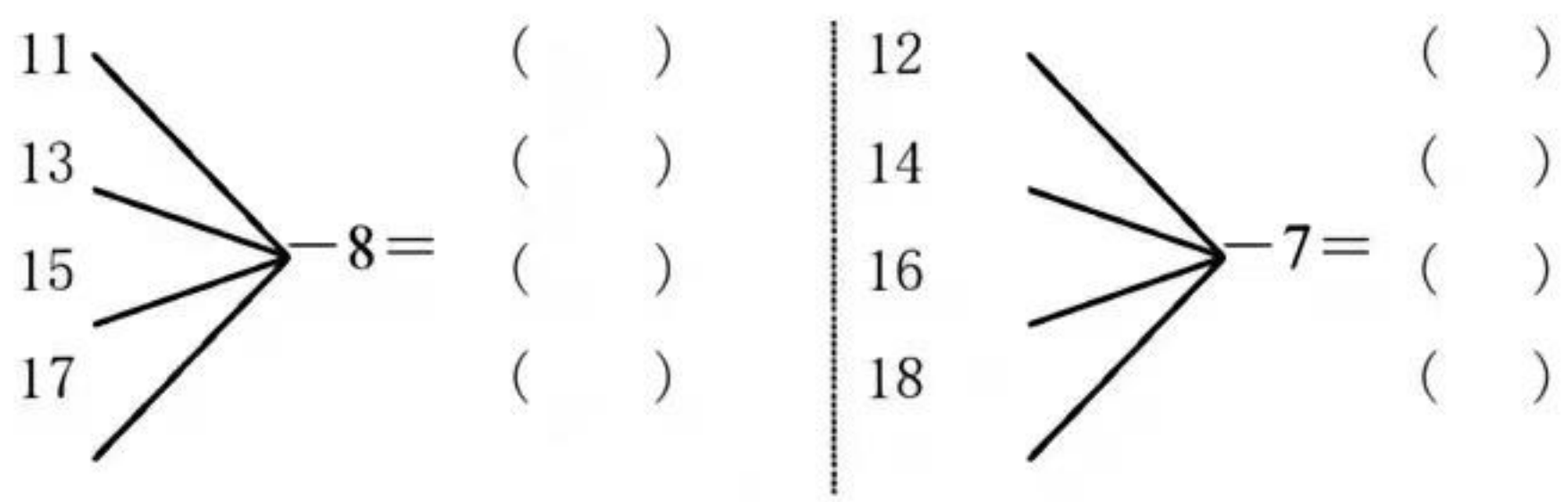

我会算。（8 分）

（2）我会照样子填。（8 分）

抖音号：qianqianlaoshi

数学试卷（二）

一、计算。（30 分）

6＋2＝　　3＋7＝　　18-3＝　　19-2＝　　8-2＝　　5-5=

8-8=　　9-4=　　18-2=　　0+10=　　7+7=　　4+5=

18+2=　　5+6=　　7+3=　　16+3=

二、在 ○填上 ＞ ＜ 或 ＝。（10 分）

4 ○ 4　　4 ○ 3　　3 ○ 4　　10 ○ 0

9 ○ 2　　8 ○ 9　　2 ○ 7　　7 ○ 8

三、在------线上填上多几或少几（10 分）

○ ○ ○ ○

△ △ △

○比 △_____。

☆ ☆ ☆

○ ○ ○ ○

☆比 ○ _____。

四、填空。（10+10+10 分）

①

10		8		6			3		1	
1			4			7		9		

抖音号：qianqianlaoshi

数学试卷（三）

一、直接写得数（17）

14+5=　　19-6=　　0+10=　　5+13=　　10-8=　　19-5=

6+13=　　18-5=　　3+17=　　19-2=　　6+14=　　9-5+4=

19-7=　　8-3+5=　　13+4=　　17-4=　　19-9+10=

二、填空（28）

1、与 10 相邻的两个数分别是（　　）和（　　）。

2、比 9 小比 6 大的数有（　　）。

3、9 个 1 是（　　）　2 个 4 是（　　）5 个 3 是（　　）

4、比 8 少 2 的数是（　　）　　比 5 大 3 的数是（　　）

5、把下面的算式按要求填在括号内。

4+2=　　9-5=　　2+7=　　6+3=　　9-7=　　8+1=

得数相同的有

（　　）。

得数小于 5 的有

（　　）

三、看下面的数按要求填空（10）

0　　4　　8　　6　　5　　3　　9　　10　　7

从左数第 5 个数是（　　），从右数第 6 个数是（　　），一共有（　　）个数，中间的一个数是（　　）第 8 个数是（　　）。

抖音号：qianqianlaoshi

数学试卷（四）

一、 从 1 写到 20。

二、按顺序填数

（ ）5（ ）7（ ）（ ）（ ）（ ）12

（ ）13（ ）11（ ）（ ）（ ）（ ）6 5

三、口算

11+2=	19−11=	16+4=	3+11=	18−3=
17+1=	15−3=	16−2=	15+5=	10−5=
5+14=	3+10=	13−3=	3+14=	17−3=
13−2=	15+3=	11−9=	9+6=	7+6=

6－3－2＝	4＋5－3＝	9－4+5＝	6+3−5=
10+7−3=	15−9+7=	11−2+3=	7+6−8=

抖音号：qianqianlaoshi.

数学试卷（五）

一、 按顺序填数。

	9			6		4			1

		3		5					10

二、

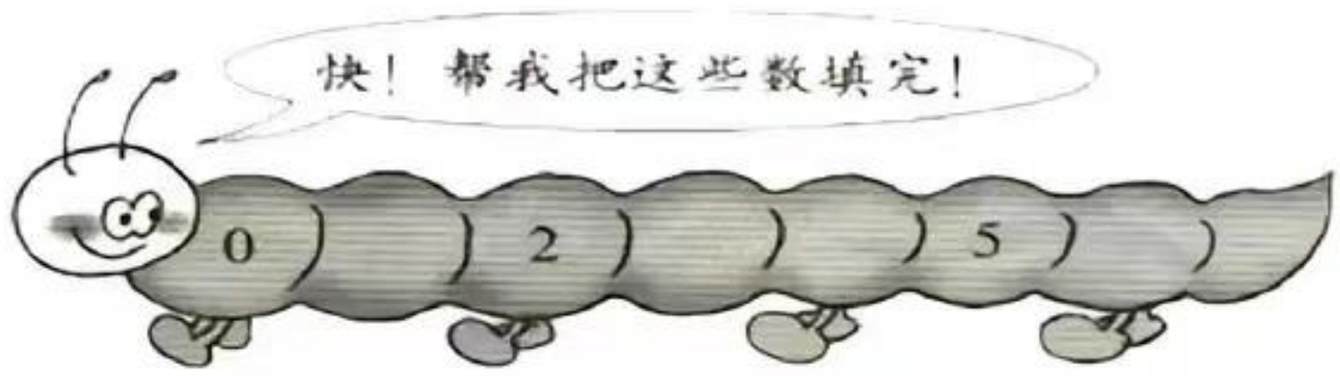

三、 数一数，并写在下面的方框里。

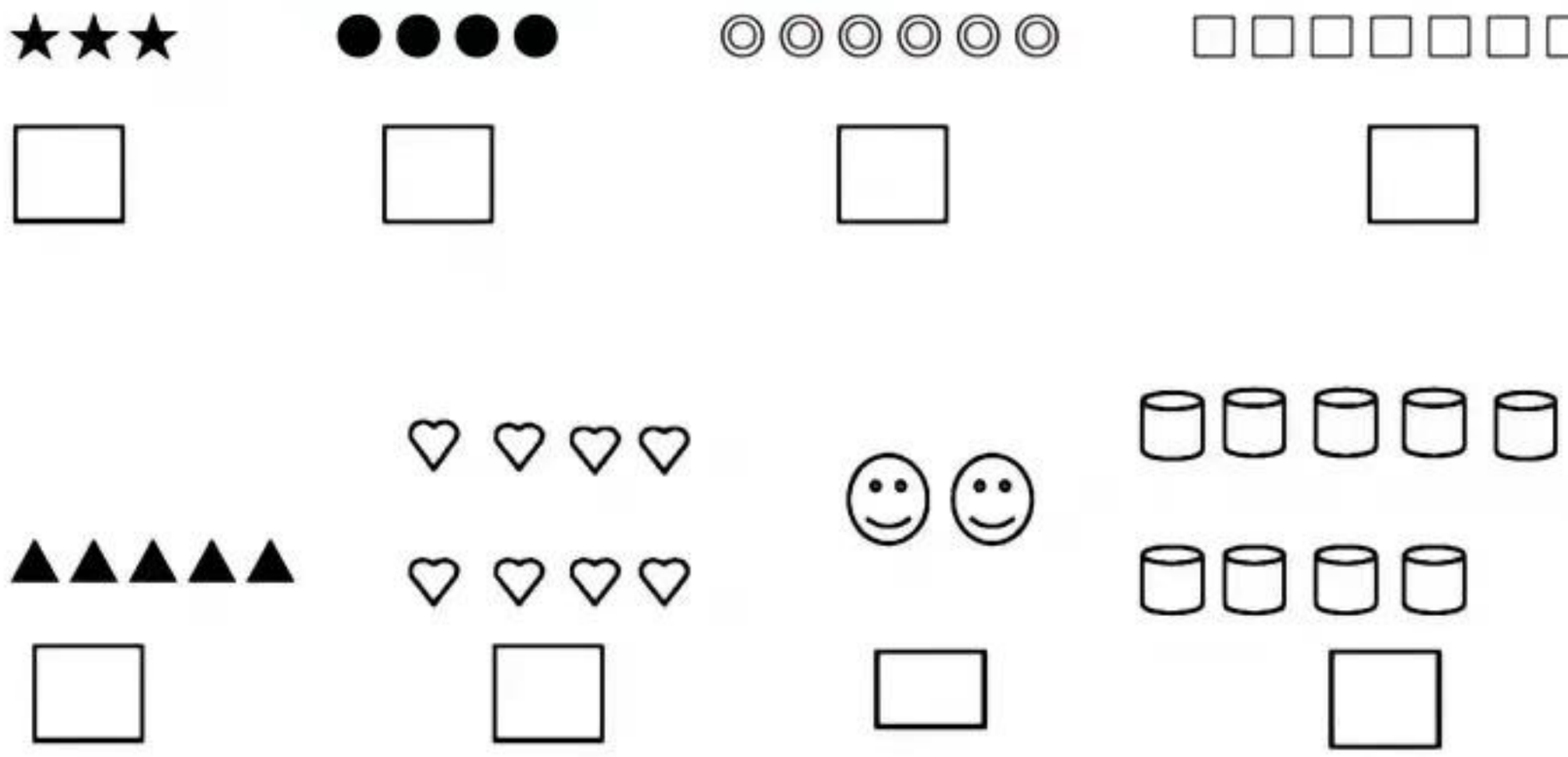

四、 在（　　）里填上合适的数。

4+（　　）=17　　5+15=（　　）　　6+（　　）=20

0+（　　）=14　　17-（　　）=2　　15-（　　）=5

16-（　　）=10　　3+11=（　　）　　5+（　　）=19

抖音号：qianqianlaoshi

数学试卷（六）

1、　看图写数。

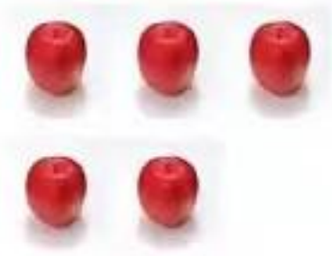

（　　）

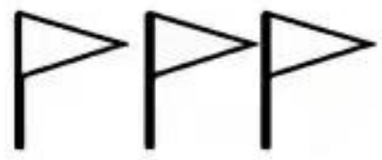

（　　）

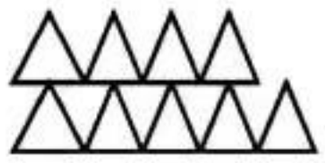

（　　）

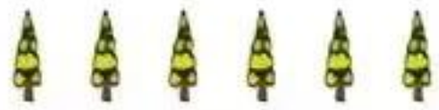

（　　）

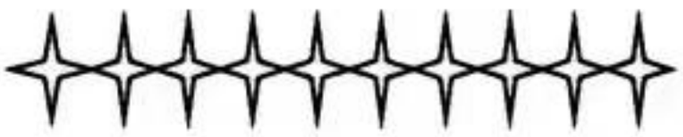

（　　）

2、　填数。

3、　在　　○里填上“>”、“<”或“=”。

10	9		7		5		3		1
1	2		4		6		8		

2○1　6○5　5○5　7○9　3○2　9○6

8○9　6○6　4○5　3○4　7○6　5○9

4、　计算。

15-3=	19-8=	18-1=	16-4=	19-5=	18-6=
15-7=	13-1=	19-4=	18-2=	18-6=	19-7=
17-6=	9-2=	17-1=	19-6=	17-5=	18-4=
19-3=	16-4=	17-3=	4+14=	14+2=	18+2=
15+4=	7+13=	8+11=	9+18=	6+4=	15+5=
9+41=	13+6=	15+2=	4+13=	17+8=	3+15=
5+11=	3+13=	19+9=	7+16=	6+16=	19+7=

抖音号：qianqianlaoshi

数学试卷（七）

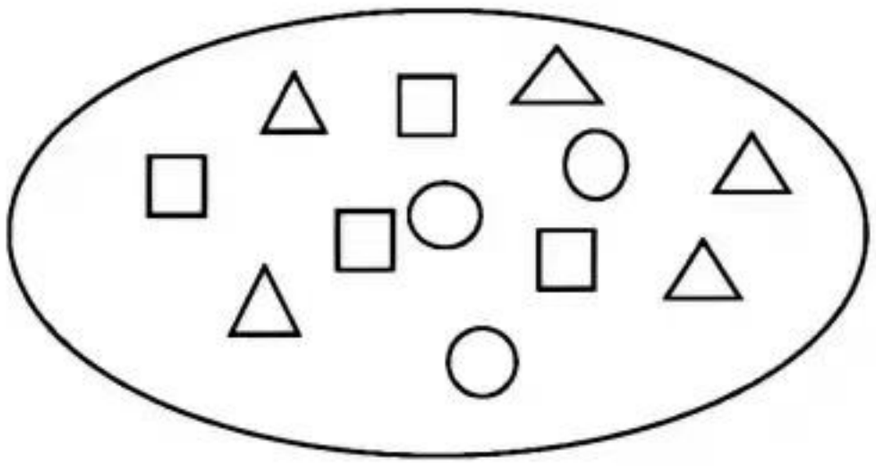

一、数一数，填一填

△ 有（　　）个

○ 有（　　）个

□ 有（　　）个

一共有（　　）个

二、按规律填空

① 2 → （　）→ 4 → 5 → （　）

② 3 → （　）→ 5 → （　）→ 7

③ 5 → 6 → （　）→ 8 → （　）

④ 6 → 7 → （　）→ 9 → （　）

三、画一画

① 8 个○形 _____

② 3 个△形 _____

③ 5 个□形 _____

四、连一连

5 + 5	4 + 4	9 + 1
6 + 3	10	6 + 4
7+ 2	2 + 8	3 + 5

抖音号：qianqianlaoshi

数学试卷（八）

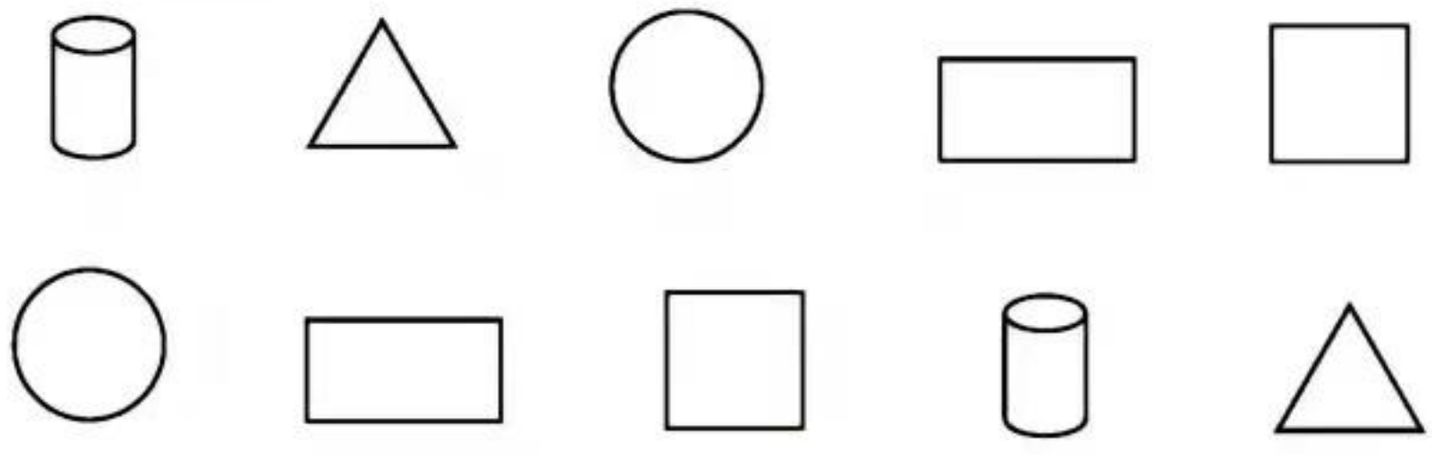

一、找朋友（10 分）

二、计算（36 分）

12＋5=　　3＋17=　　4＋13=　　6＋11=　　12＋8=

17－3=　　10－2=　　14－10=　　18－8=　　19－2=

13－10＋5=　　14－4＋8=　　5＋10－4=　　10＋4－5=

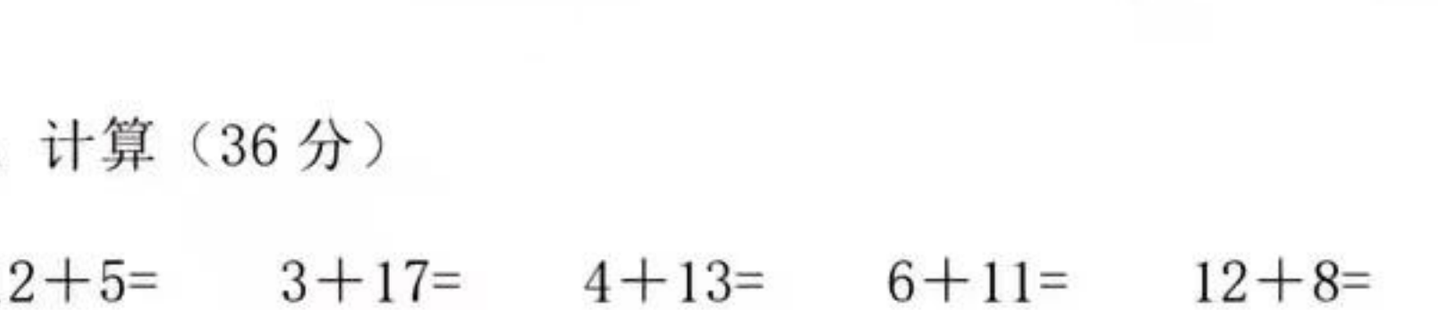

三、填空（34 分）

5＋7=（　　）　　4＋7=（　　）　　6＋8=（　　）

（　）＋（　）=（　）　（　）＋（　）=（　）　（　）＋（　）=（　）

（　）－（　）=（　）　（　）－（　）=（　）　（　）－（　）=（　）

（　）－（　）=（　）　（　）－（　）=（　）　（　）－（　）=（　）

抖音号：qianqianlaoshi

数学试卷（九）

一、填写（每空 1 分，共 25 分）

1、 ○　　○○　　○○○○○　　○○○

○ ○　　○○　　○○○○○　　○○○

（　）（　　）　　（　　）　　（　　）

2			5			8			11

20			17			14			11

2、15 比 16 少（　　），17 比 15 多（　　）

3、14 相邻的两个数是（　　）和（　　）。

4、18 有（　　）个十和（　　）个一组成。

5、1 个十和 9 个一是（　　）。

6、比 15 多 2 的数是（　　），比 17 少 2 的数是（　　）。

二、计算（每题 1 分，共 15 分）

16－8=　　15－5=　　18－9=　　19－12=

7+2+7=　　6+2+6=　　5+7+3=　　8+6+4=

17－5－5=　　18－6－6=　　19－7－5=

18－7－5=　　8+7－9=　　19—6+2=　　9+6－7=

抖音号：qianqianlaoshi

数学试卷（十一）

一、看图填空（1、2 题每空 1 分，共 20 分）

1、横行、竖行上的三个数相加各得多少？

	3	
2	5	7
	4	

（　）

（　）

1	6	3
4	2	2
2	1	5

（　）（　）（　）

（　）

2、按顺序填空

（　）-5-（　）-3-（　）　　（　）-6-（　）-（　）-9-（　）

15-（　）-（　）-30　　（　）-55-60-（　）-70-（　）

二、在○里填上“+”或“-”（每空 1 分，共 12 分）

6（　）1 = 5　　4（　）2 = 6　　10（　）5 =15

6（　）2 = 4　　3（　）3 = 6　　10（　）3 = 13

6（　）5 = 1　　5（　）2 = 3　　56（　）4 = 52

6（　）3 = 3　　3（　）3 = 0　　32（　）8 =40

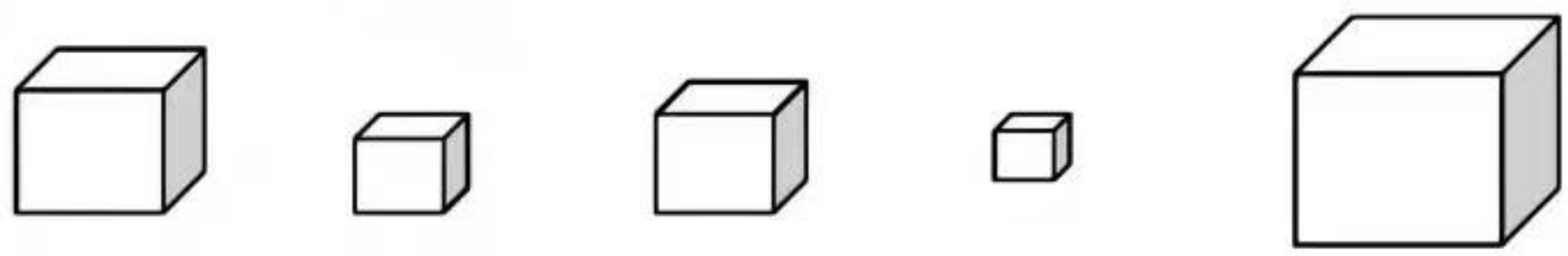

三、把下列图形按从小到大排列（每空 1 分，共 5 分）

（　）　（　）　（　）　（　）　（　）

四、看图列式（每题 1.5 分，共 3 分）

1、 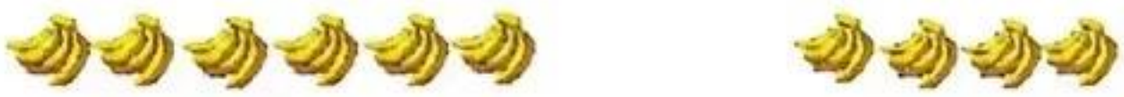

□○□=□

2、 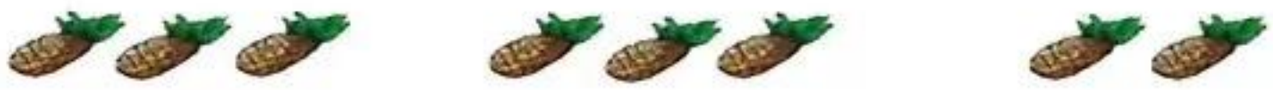

□○□○□=□

抖音号：qianqianlaoshi.

数学试卷（十二）

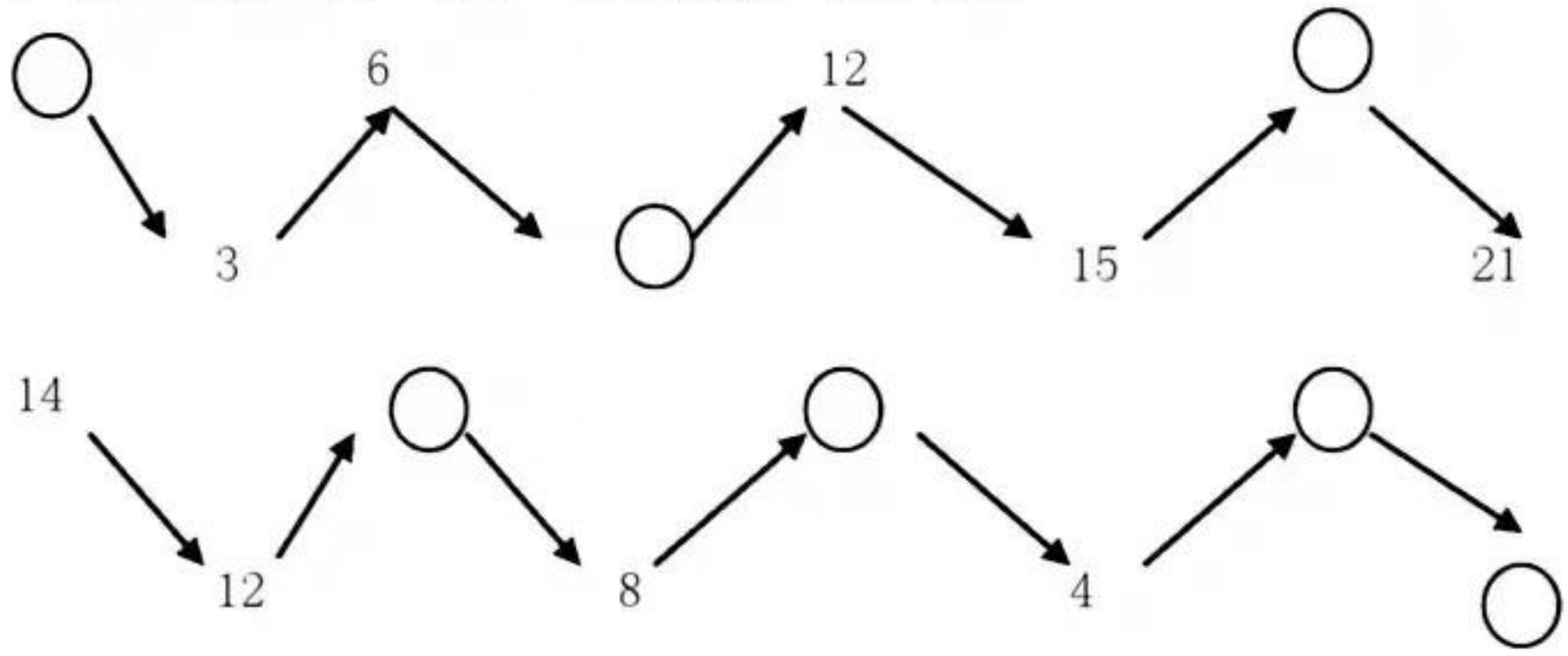

一、想一想，在 ○ 里填数。（12 分）

二、把下列各图形按要求分成几等分，并涂上颜色。（8 分）

①

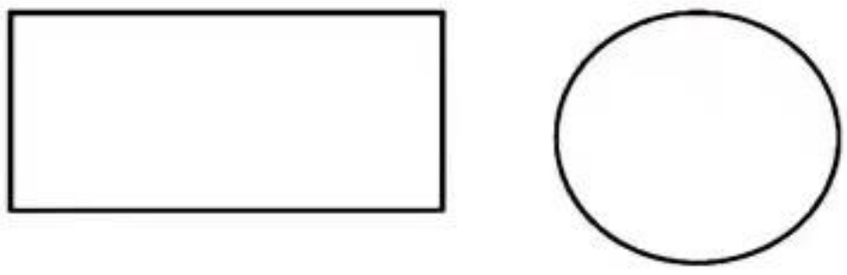

只涂二分之一

② 只涂四分之一

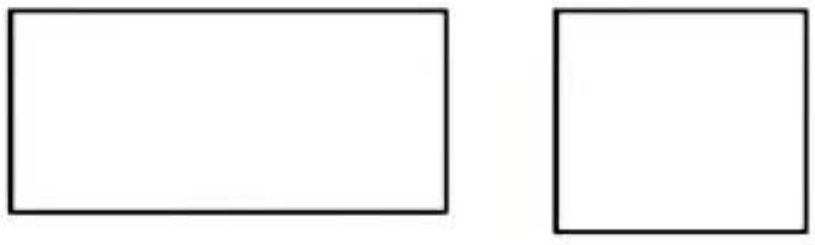

三、请按书上缺少的数字，把树上缺少的苹果画在树上，并在空格里填上相应的数字。（16 分）

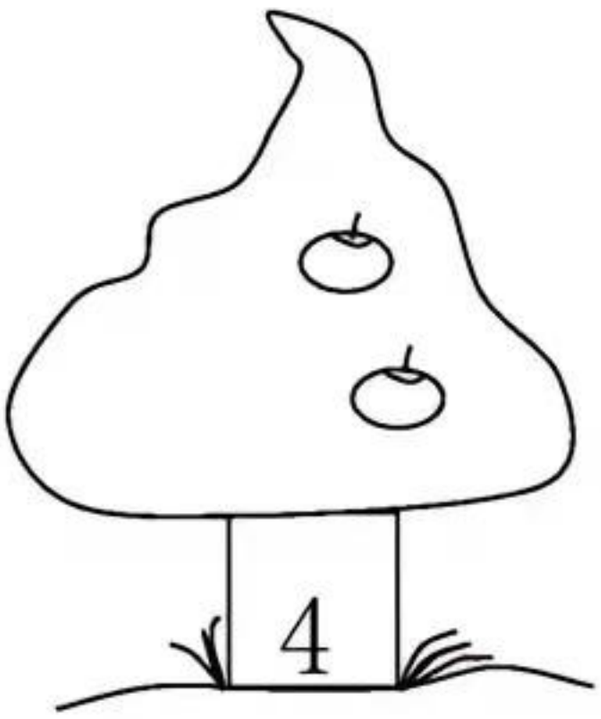

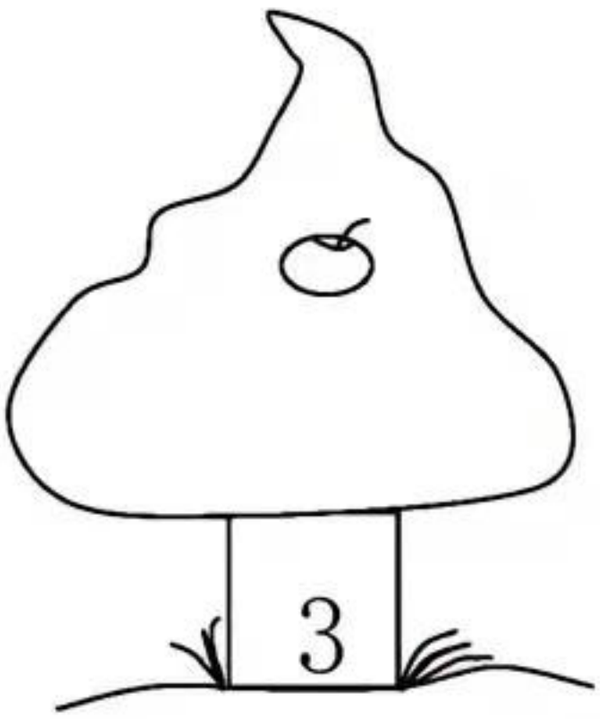

抖音号：qianqianlaoshi.

单元过关测试卷(10以内的加减法<一>)

学前基础测试　　班级：_____　姓名：_____

题号	一	二	三	四	五	六	七	八	九	总分
分数										

一、在□里填上合适的数。（8分）

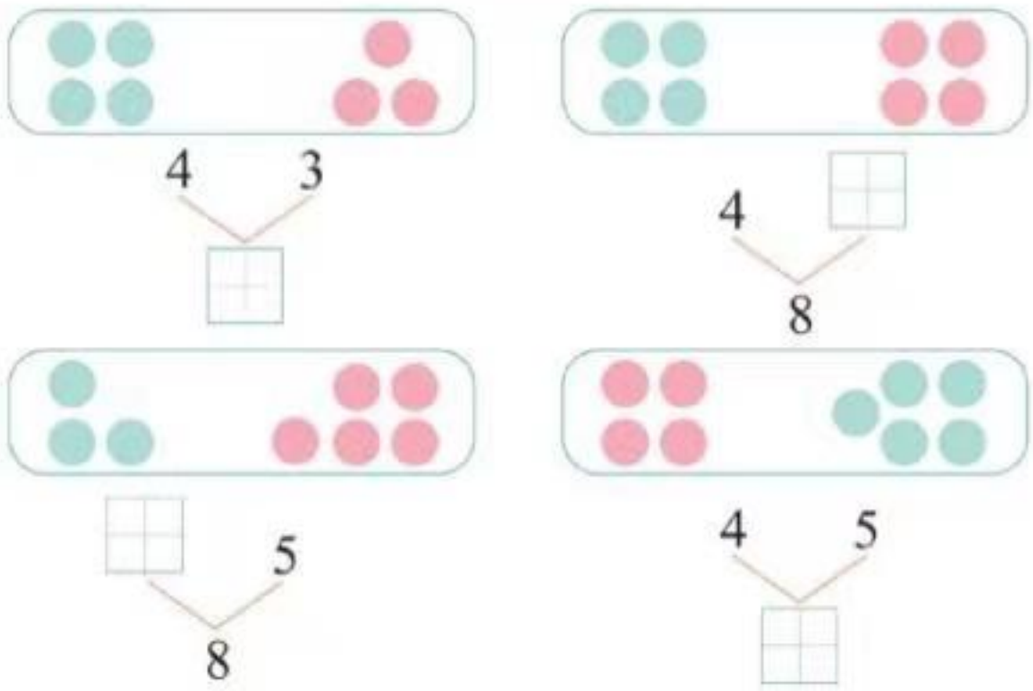

二、照样子，填一填。（12分）

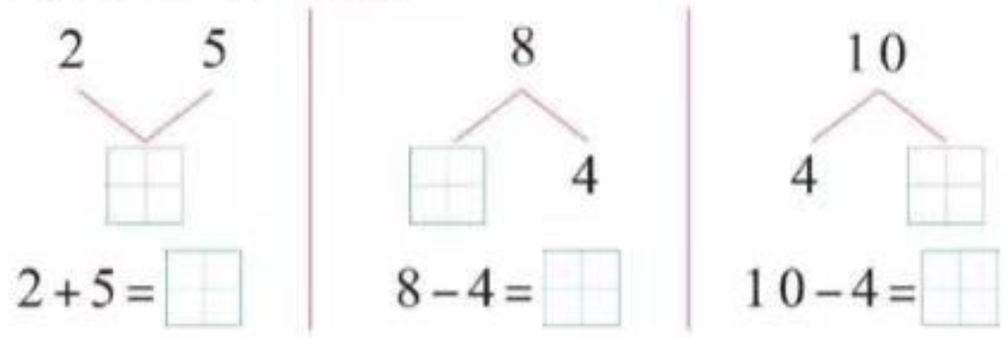

三、在□上填上合适的数。（8分）

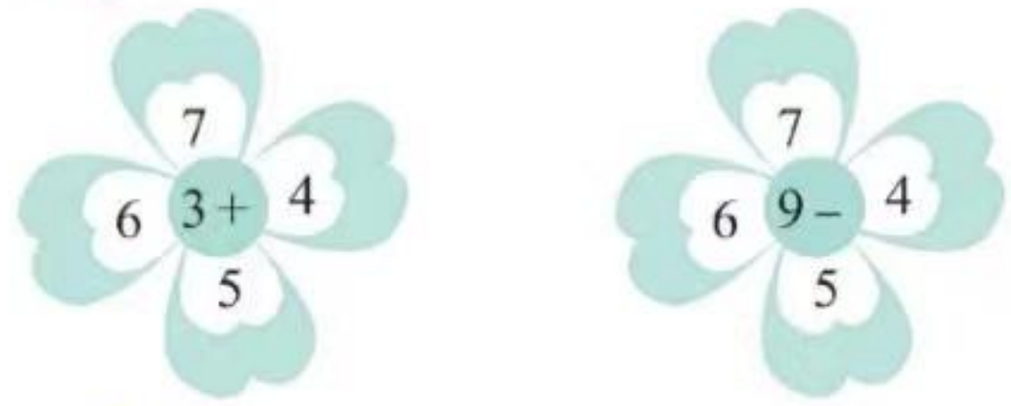

四、在□里填上适当的数。（18分）

3+4=□　2+7=□　9-5=□

8-7=□　5+2=□　6-4=□

5+4=□　9-7=□　8+1=□

五、在□里填上“+”或“-”。（18分）

7 □ 1=8　9 □ 3=6　5 □ 2=7

8 □ 1=7　6 □ 2=8　3 □ 6=9

3 □ 3=6　9 □ 7=2　4 □ 2=6

关注微信公众号“捷思课堂”获取更多学习资料！

六、把上、下两个数相加之和为8的□和□连在一起吧！(5分)

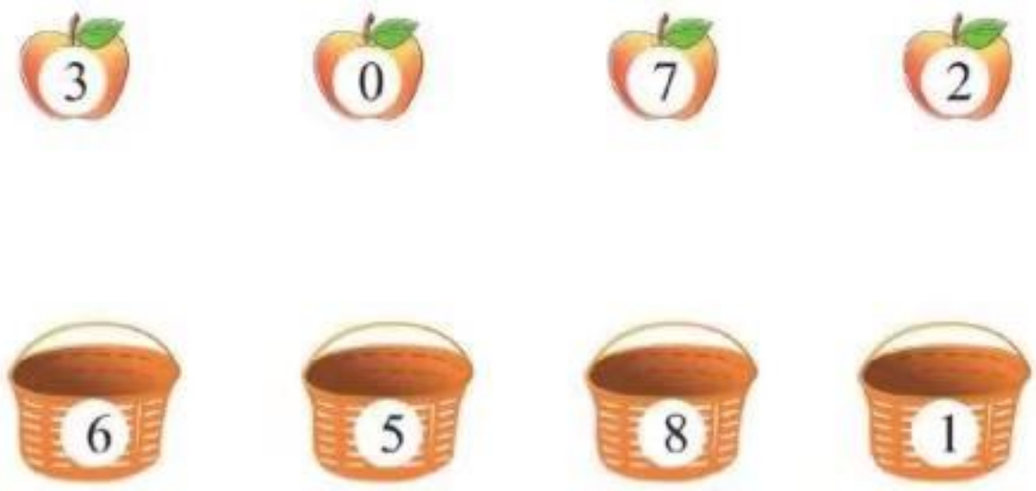

七、算一算，并圈出相应数量的物品。（10分）

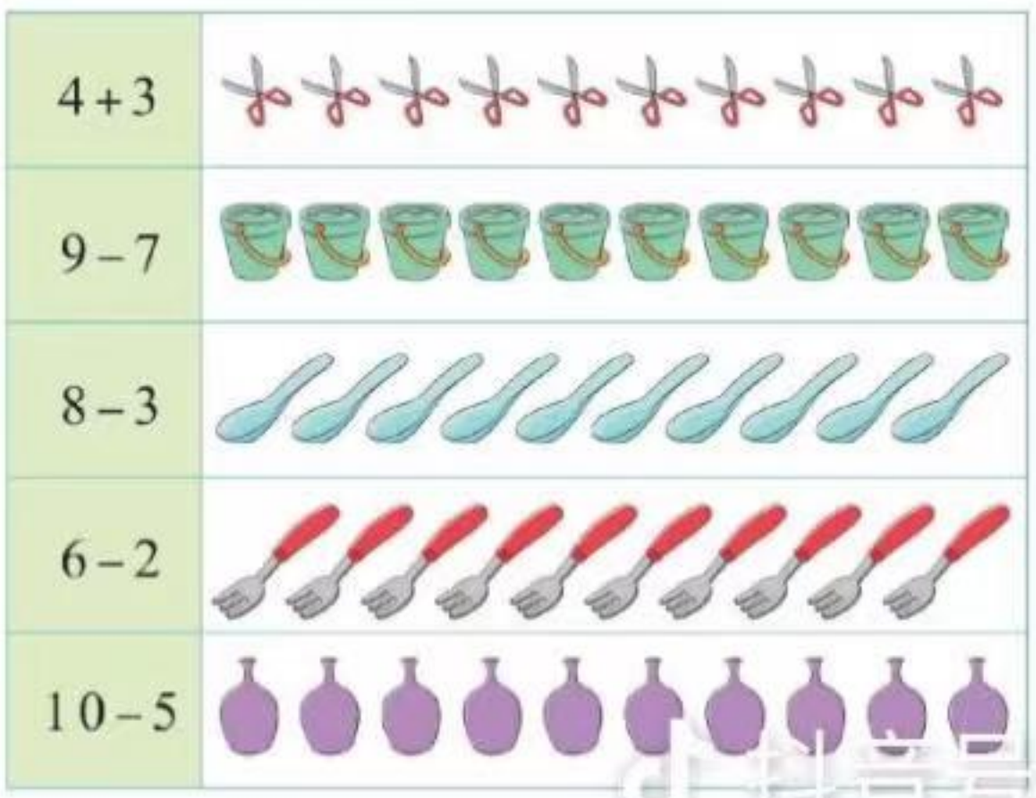

八、算一算，把每组得数相同的水果涂上相同的颜色。（9分）

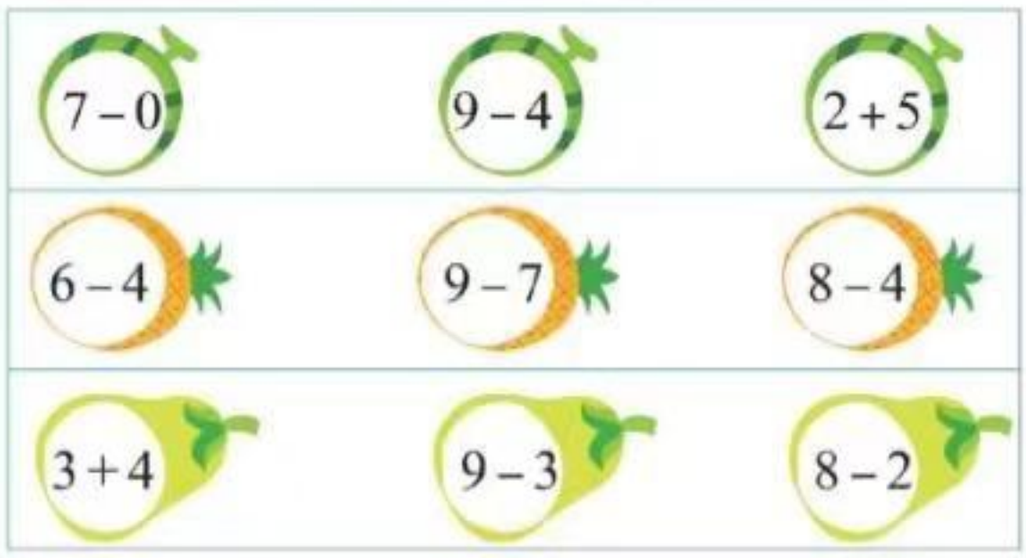

九、看图列式计算。（12分）

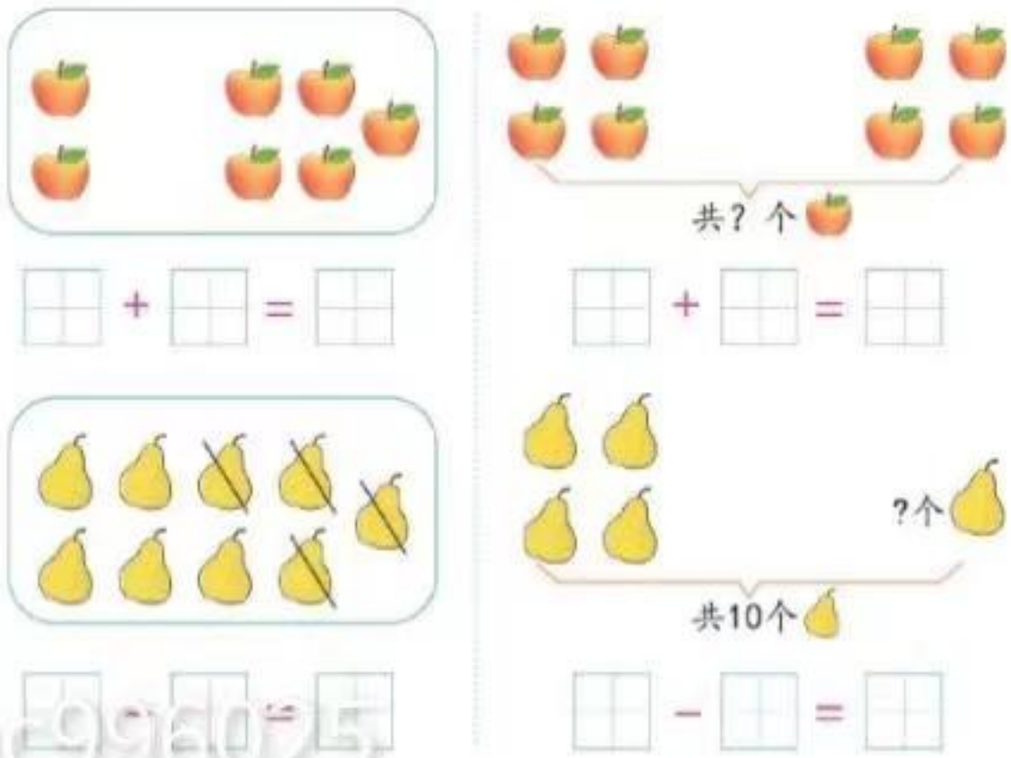

抖音号：he998025

单元过关测试卷(6-10的认识)

学前基础测试　　班级:_____　姓名:_____

题号	一	二	三	四	五	六	七	八	九	总分
分数										

一、看图写数。（8分）

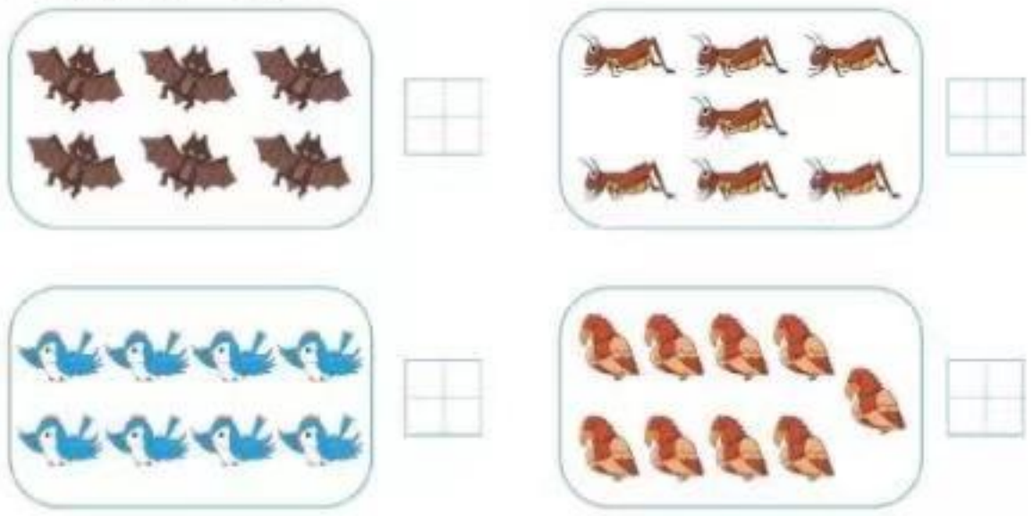

二、按数涂色。（9分）

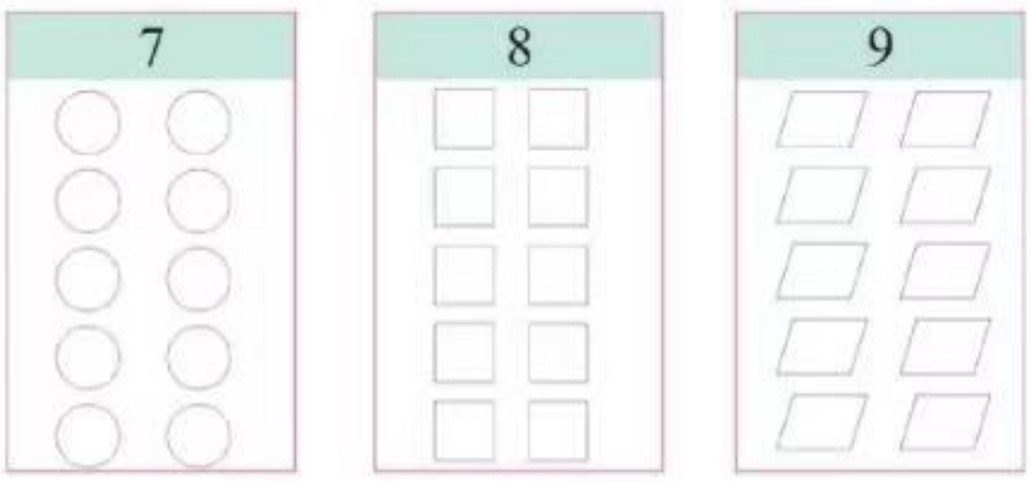

关注微信公众号“捷思课堂”获取更多学习资料!

三、看图写数，并比较多少。（12分）

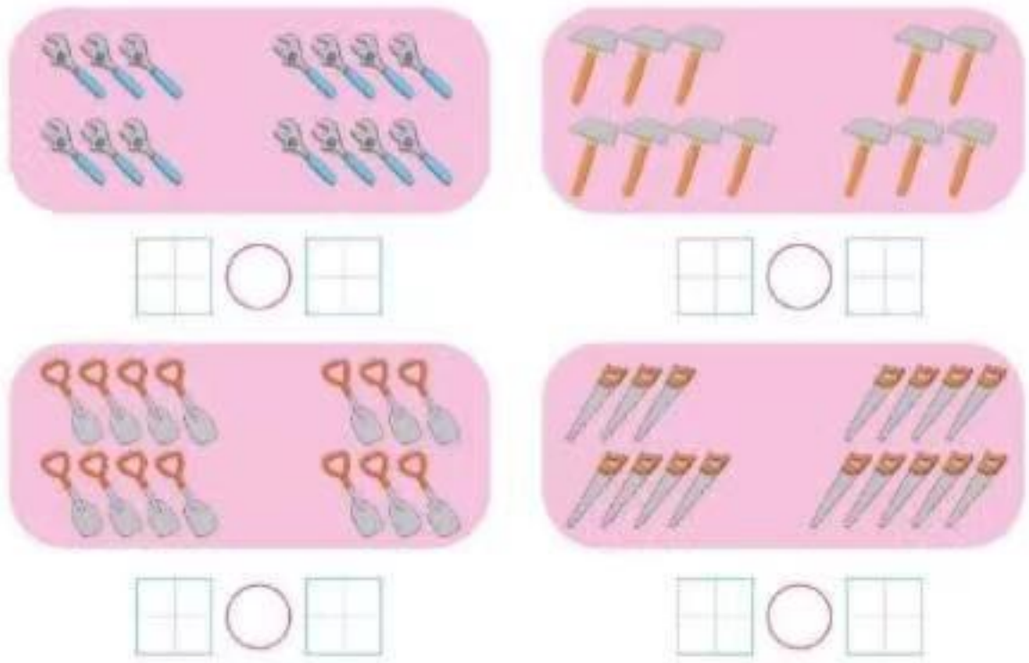

四、数一数，连一连。（12分）

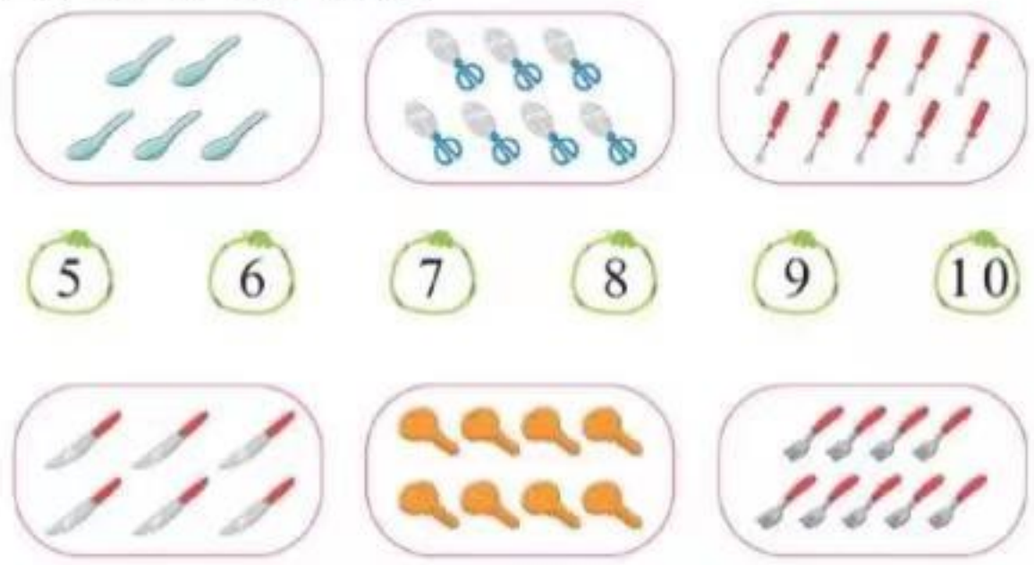

五、圈出对应数量的物品。（9分）

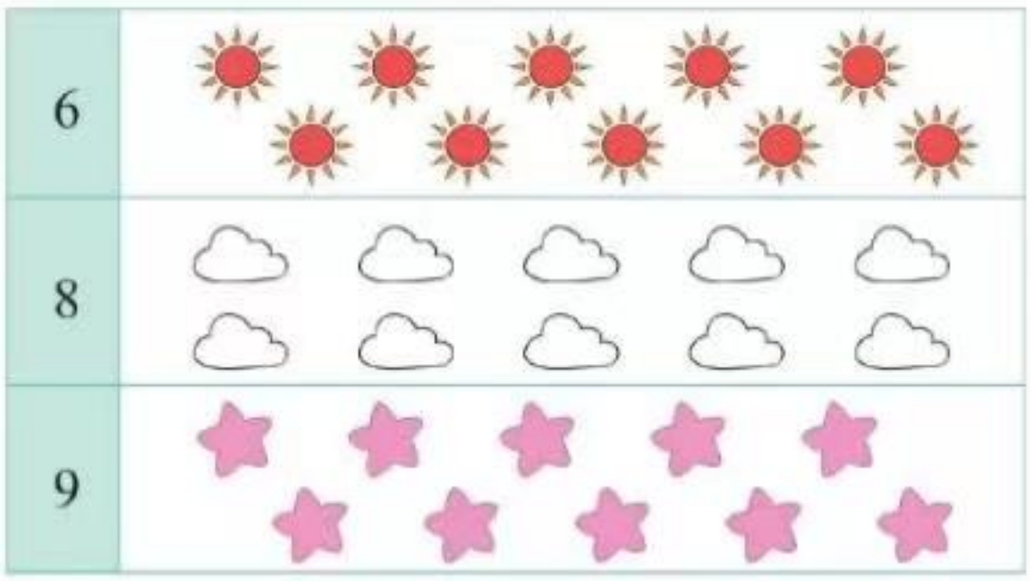

六、把下列各数按从小到大的顺序排列起来。（10分）

1. 3　8　7　6　5　4

_____

2. 7　6　10　9　8　5

_____

七、填写相邻数。（12分）

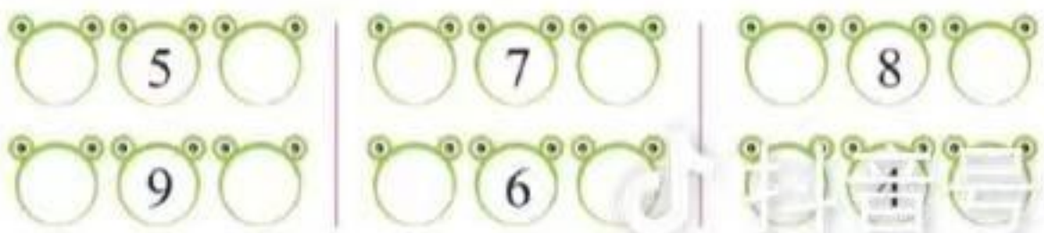

八、照样子，划掉对应数量的物品。（12分）

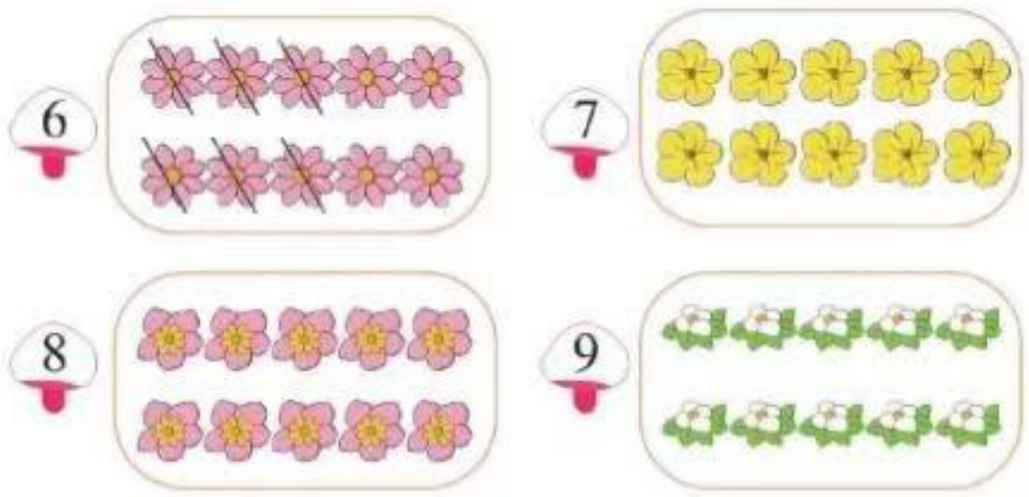

九、数一数，做一做。（16分）

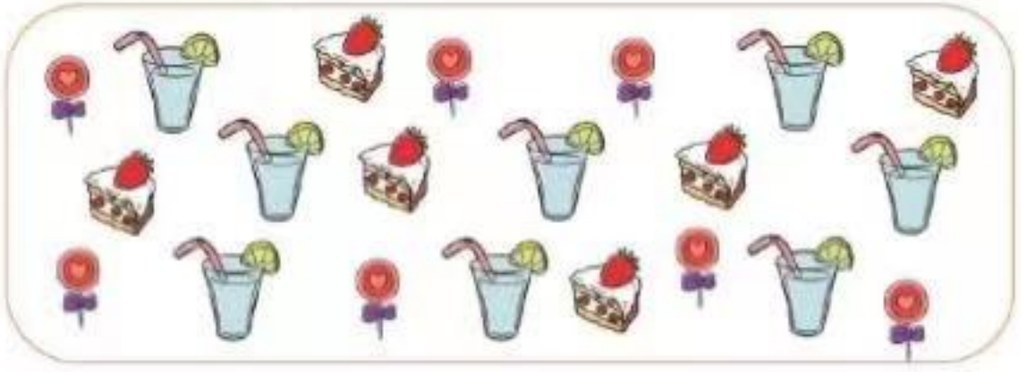

1. 有（　　）个，有（　　）杯。有（　　）个。

2.

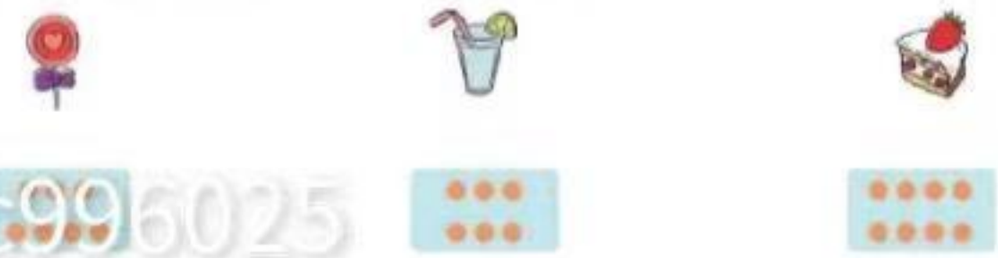

将数与美食对应的点卡连一连。

公众号：hc996025

单元过关测试卷(复习<二>)

学前基础测试　　班级:_____　姓名:_____

题号	一	二	三	四	五	六	七	八	总分
分数									

一、按要求画一画。(12分)

2个三角形	
3个正方形	
1个圆形	
4个长方形	

二、请把下面每组不是同类的物品圈起来。(12分)

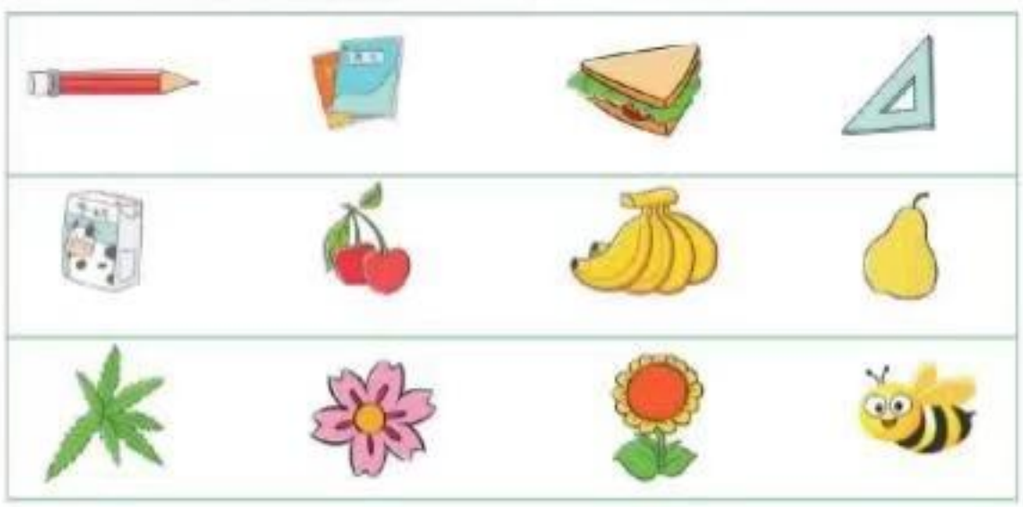

三、按照要求进行排序(填序号)。(10分)

1.

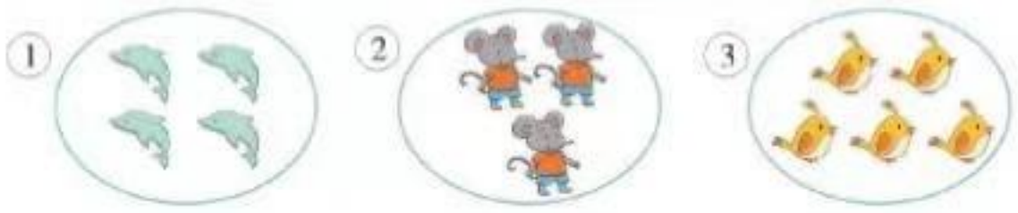

按照小动物数量由多到少的顺序排列。(填序号)

2.

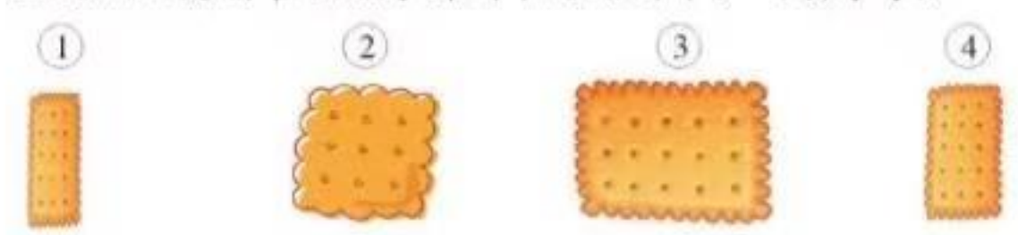

按照从宽到窄的顺序排列下面的饼干。(填序号)

四、填一填,圈一圈。(12分)

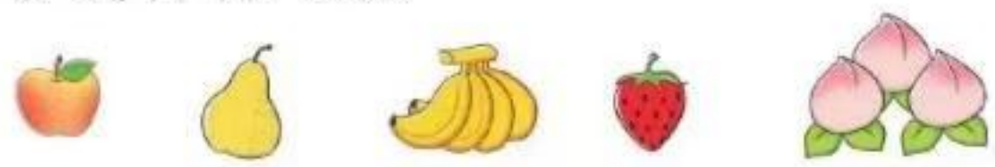

1. 从左边数 排第_____位, 排_____位。

2. 和 中间是( )。

3. 从右边数,排第四位的是( )。

关注微信公众号“捷思课堂”获取更多学习资料!

五、把上、下两组能组成完整图形的图案连起来。(12分)

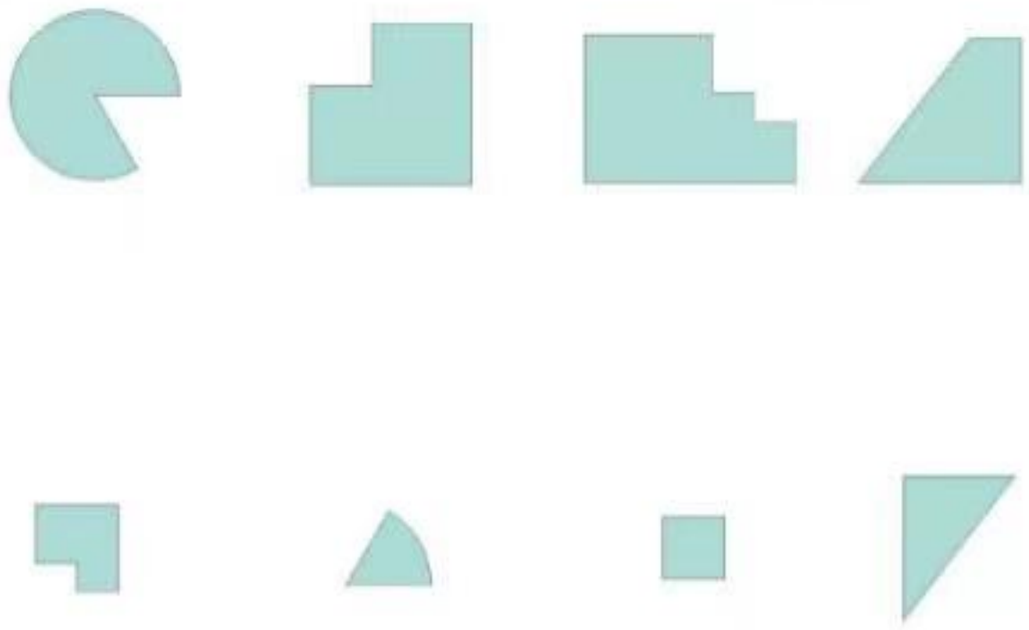

六、画一画,填一填。(16分)

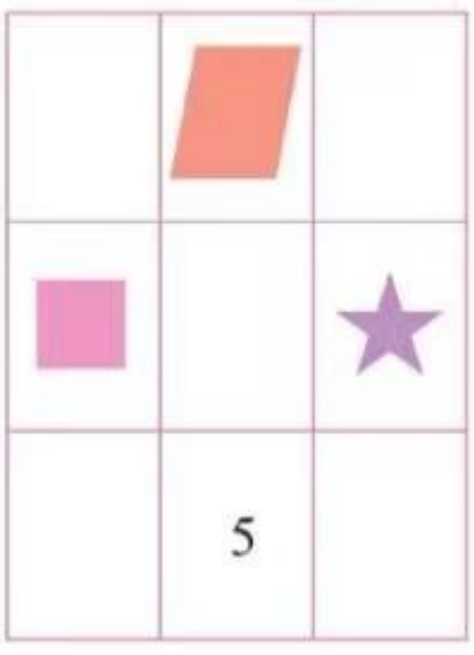

1. 在★下面写上数字4,
   上面写上数字3。
2. 在 下面画上 。
3. 在 下面画上 。
4. 在 左边画上 。

七、你知道下列每行空格应该填什么吗?请圈出来。(10分)

1. ( )

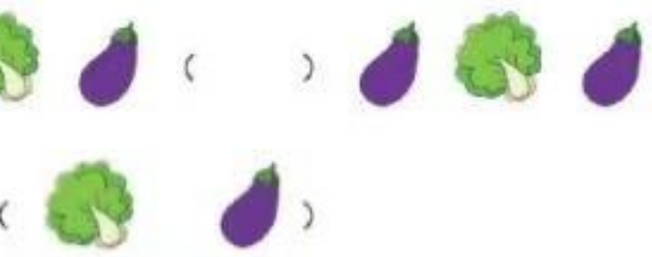

2. ( )

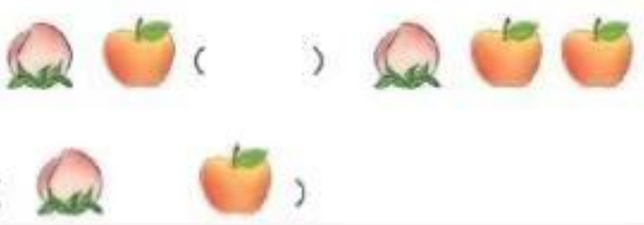

八、看图圈一圈。(16分)

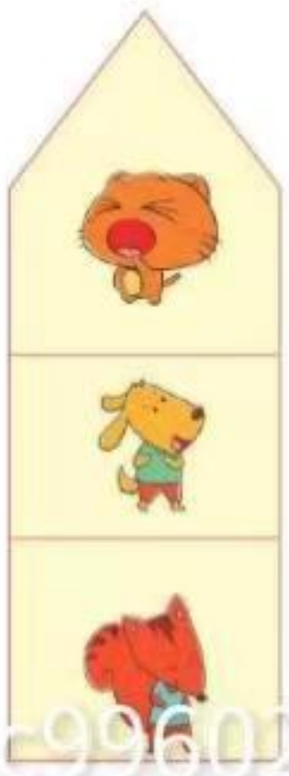

1. 的上面是( )。
2. 楼层中间住的是( )。
3. ( )住在最下面。
4. ( )住在三楼。

抖音号: hc996025

单元过关测试卷（分类与排列）

学前基础测试　　班级：_____　姓名：_____

题号	一	二	三	四	五	六	七	八	总分
分数									

一、把每行中不属于同一类的物品圈出来。（16分）

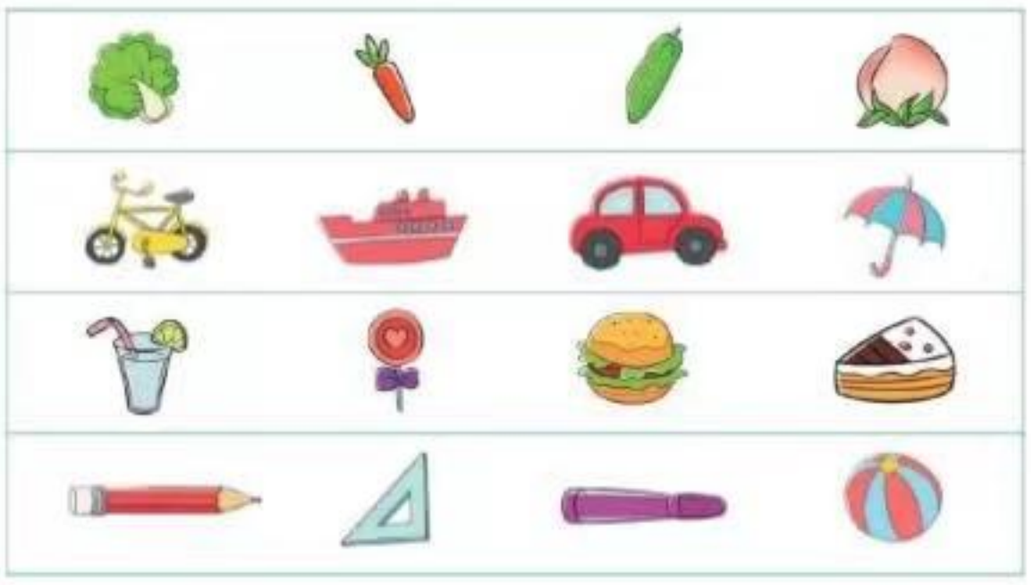

二、把下面的数字按照从小到大的顺序排列。（10分）

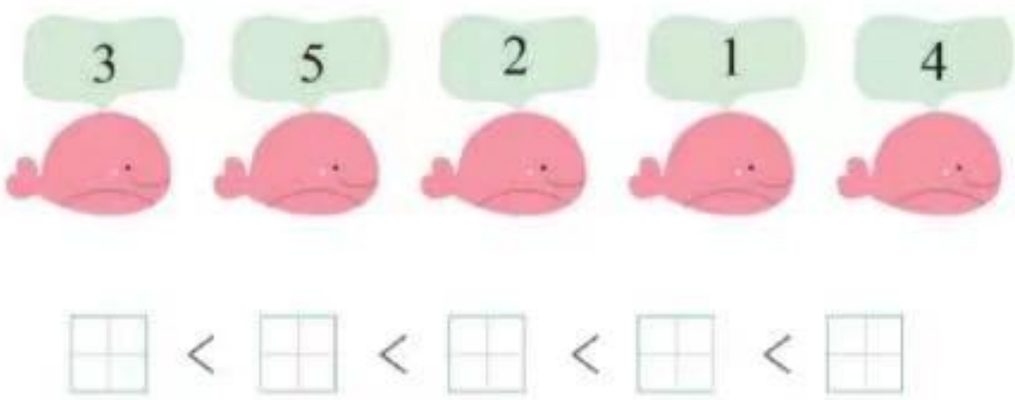

三、把水果和蔬菜分别放在各自的里（填序号）。（10分）

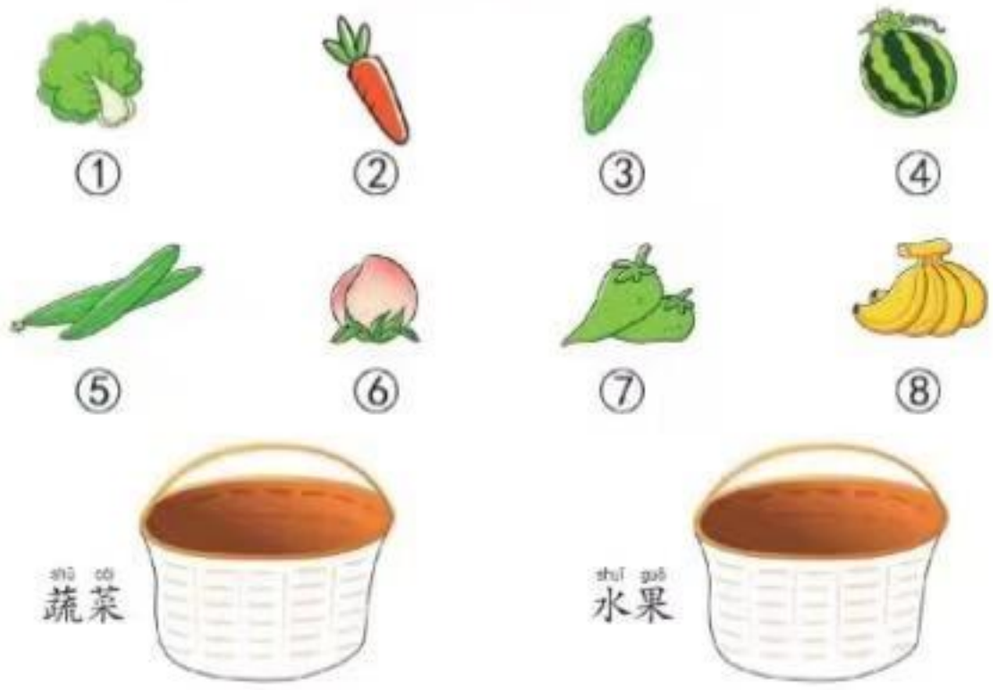

四、按要求圈一圈。（10分）

1.

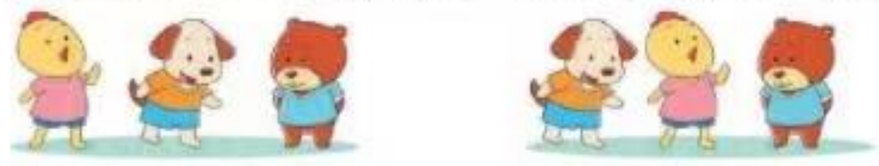

请你找出最左边是小狗，最右边是小熊的图，把它圈起来。

2.

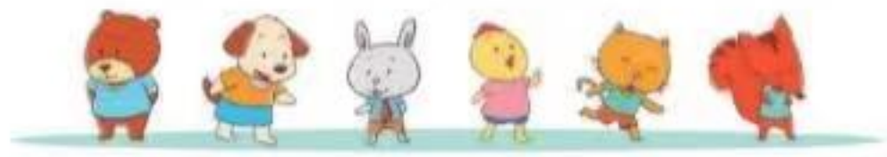

请你找出从右边数排第2位的小动物，把它圈出来。

关注微信公众号“捷思课堂”获取更多学习资料！

五、找到有关联的两项并连在一起。（9分）

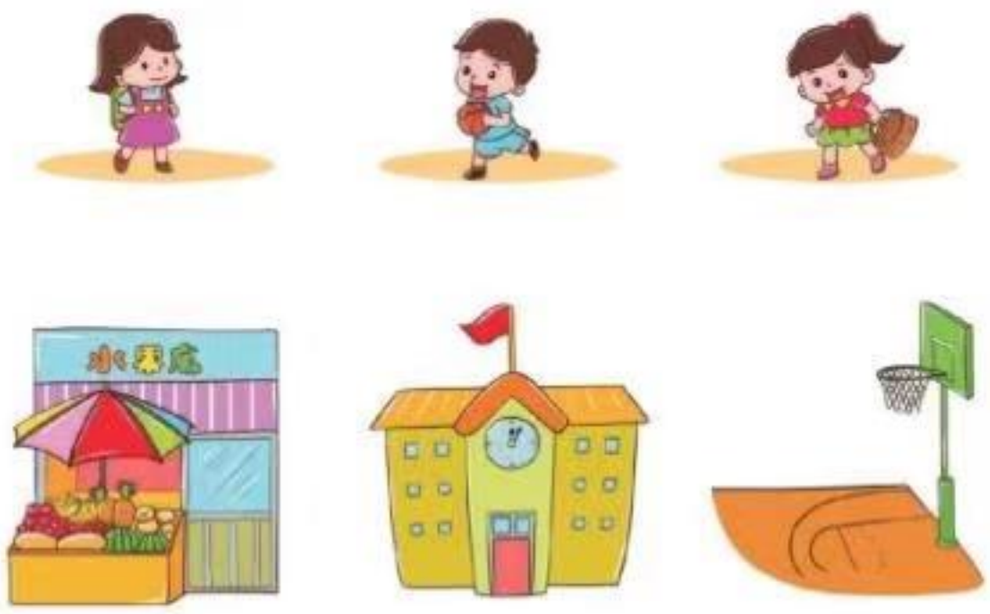

六、看图回答问题。（12分）

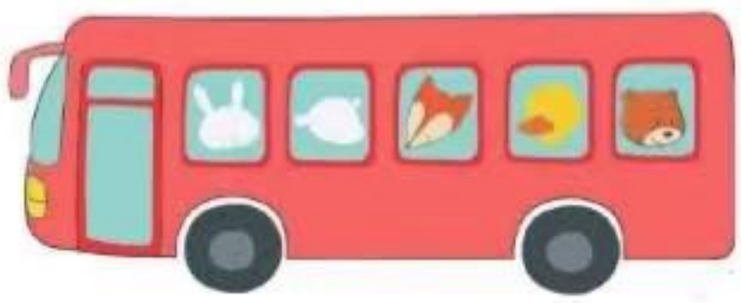

1. 汽车上一共有（　）只小动物。
2. 坐在前面的是（、、）。
3. 坐在从左边数第（　）个座位。
4. 坐在后面的是（、、）。

七、请在植物下面的（　）里画“□”，在动物的下面画“△”。（18分）

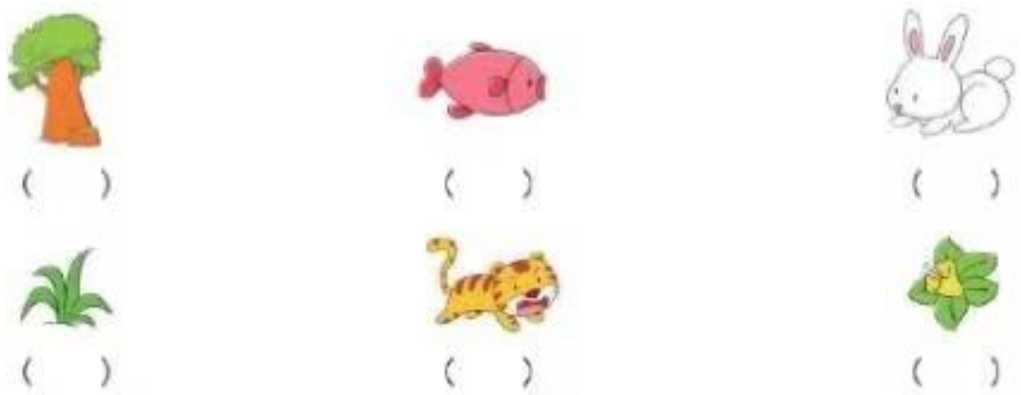

八、飞行比赛，给下面的飞机按飞行的快慢用①②③④⑤在里排名次。（15分）

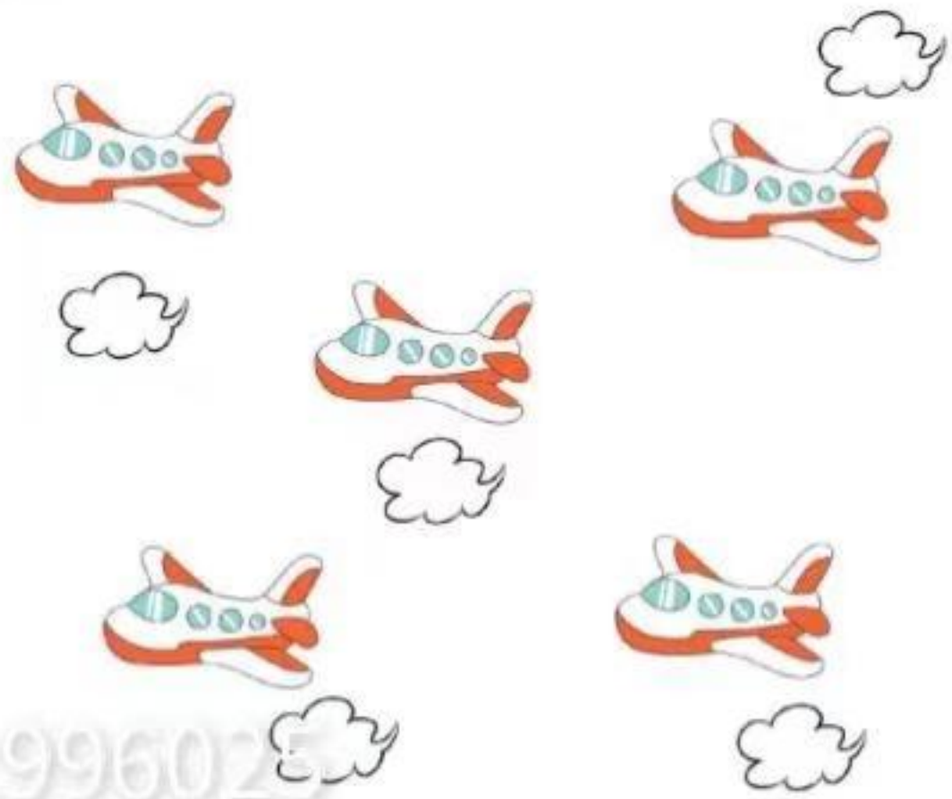

抖音号：hc996025

单元过关测试卷（认识物体和图形）

学前基础测试　　班级：_____　姓名：_____

题号	一	二	三	四	五	六	七	八	总分
分数									

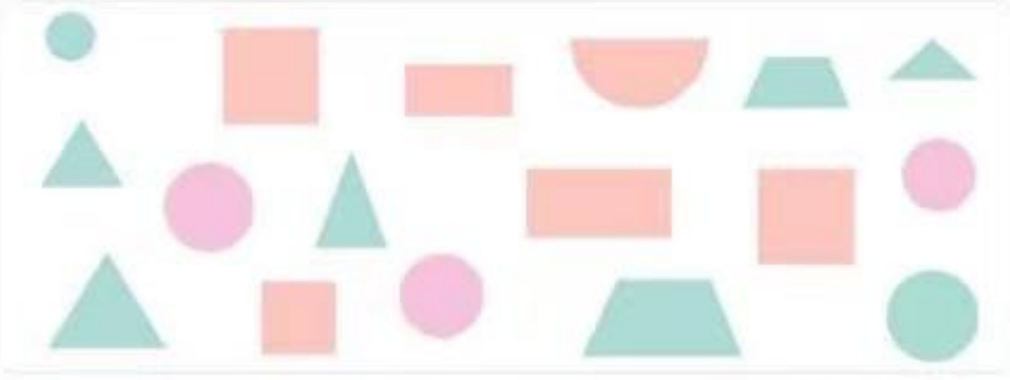

一、数一数，写一写。（18分）

●（　　）个　　▬（　　）个　　■（　　）个

▲（　　）个　　▬（　　）个　　◡（　　）个

二、数一数，下面每组中有几个 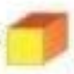 ，写在（　　）里。（9分）

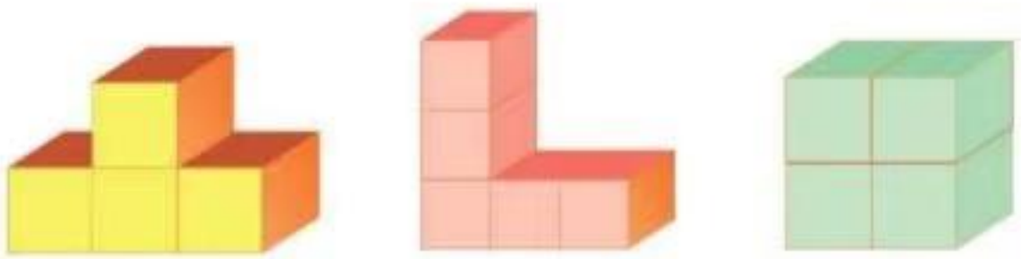

（　　）个　　（　　）个　　（　　）个

三、找一找，下面每组图形中哪一个与其他的不同，请把它圈出来。（9分）

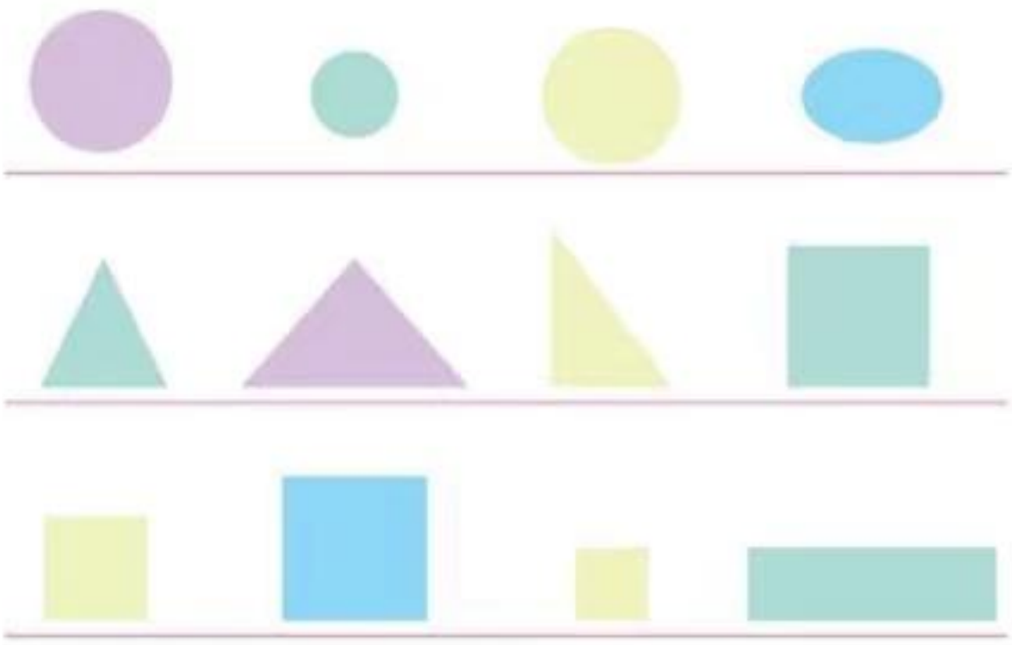

四、连一连，把形状相似的物品连起来。（12分）

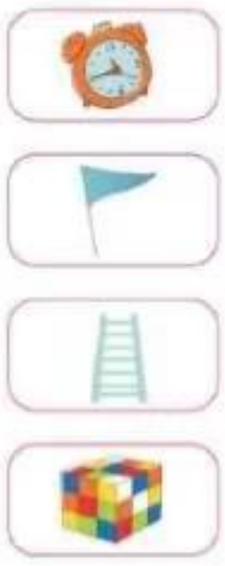

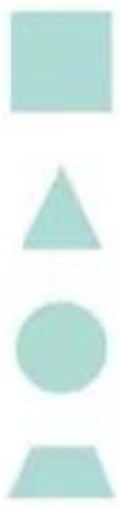

关注微信公众号“捷思课堂”获取更多学习资料！

五、下面图形，都缺少了一部分，请你连一连。（8分）

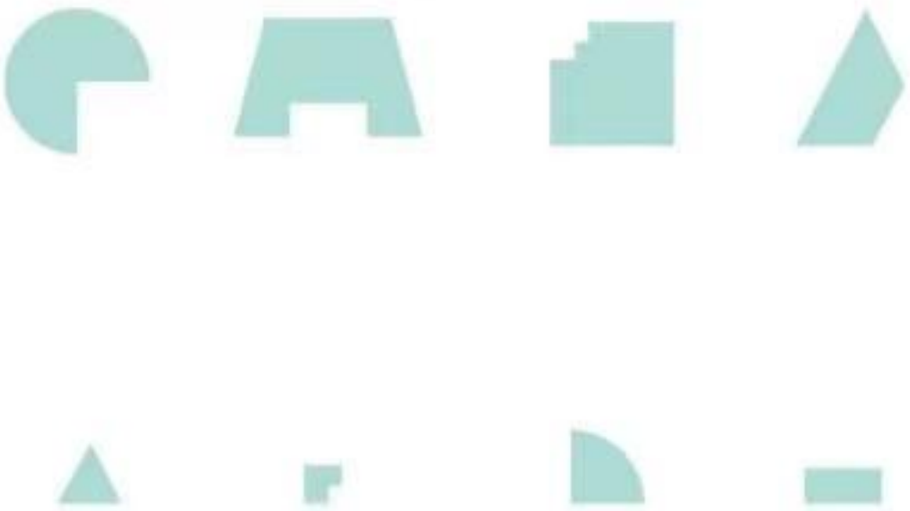

六、找出两组中共有的图形，在对应的（　　）里画“√”。（18分）

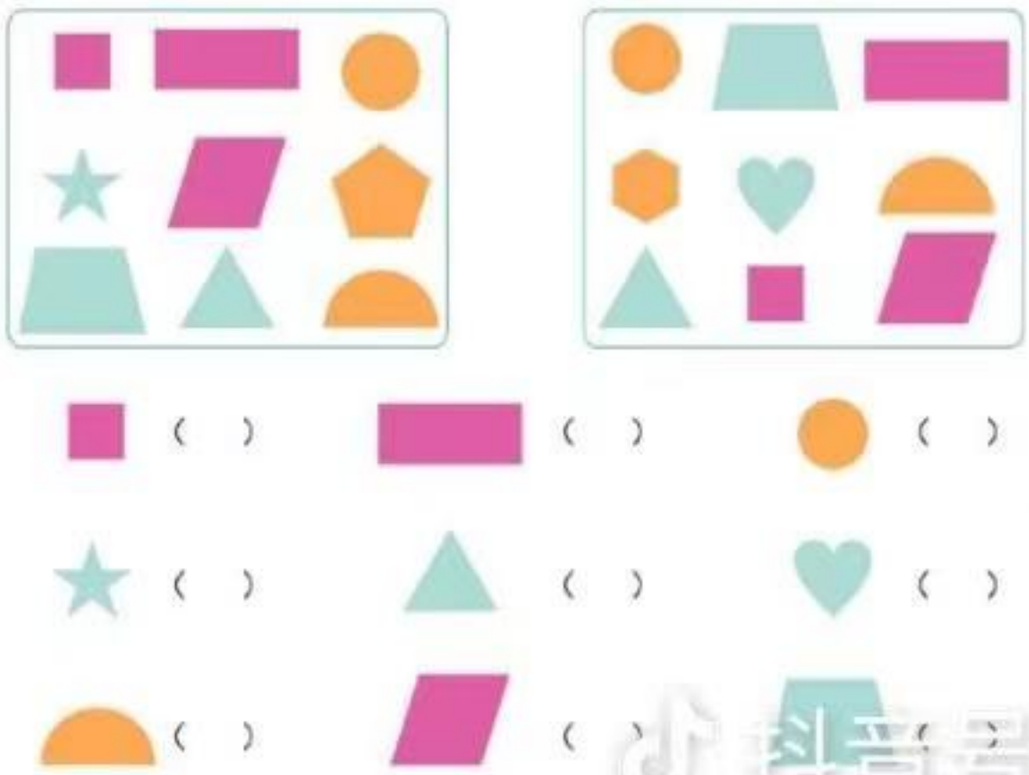

■（　）　▬（　）　●（　）

★（　）　▲（　）　♥（　）

◡（　）　▰（　）　▱（　）

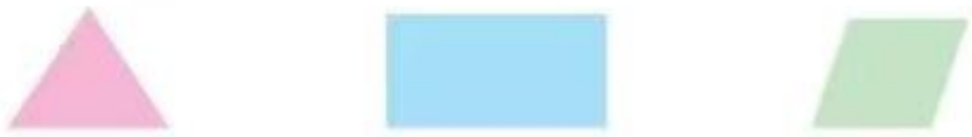

七、数一数，填一填。（10分）

1. ▲是由_____条边围成。

2. ▬是由_____条边围成，▬比▲多_____条边。

3. ▱是由_____条边围成，▲比▱少_____条边。

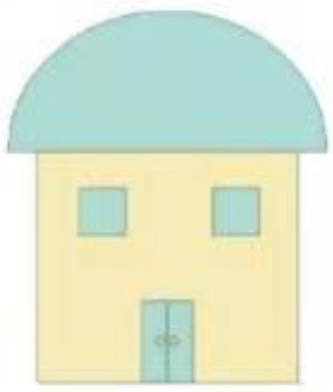

八、请小朋友认真观察下面图形，并填空。（16分）

◡有（　　）个

□有（　　）个

▭有（　　）个

○有（　　）个

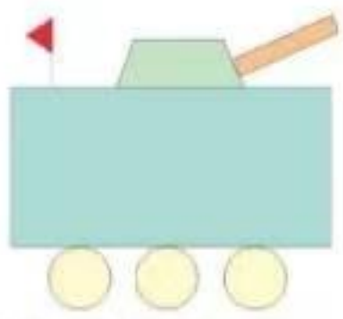

△有（　　）个

▭有（　　）个

⏢有（　　）个

○有（　　）个

抖音号：hc996025

关注微信公众号“捷思课堂”获取更多学习资料！

单元过关测试卷（复习<一>）

学前基础测试　　班级：_____　姓名：_____

题号	一	二	三	四	五	六	七	八	九	十	总分
分数											

一、数一数，写出对应的数字。（8分）

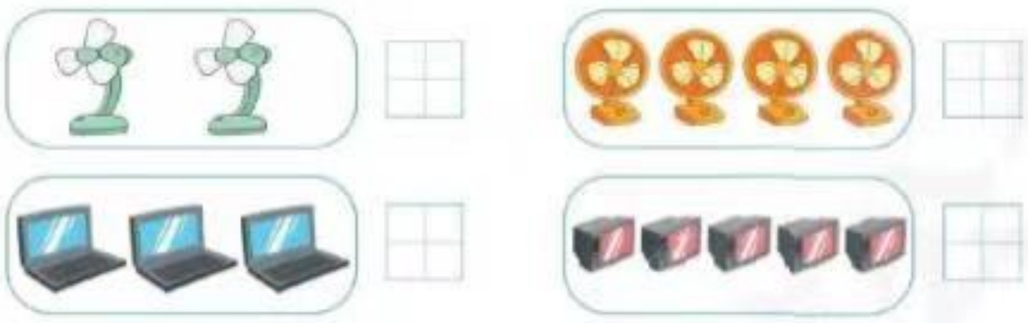

二、比一比。（8分）

1.

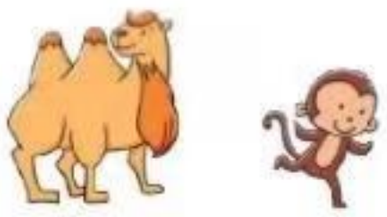

圈出较高的小动物。

2.

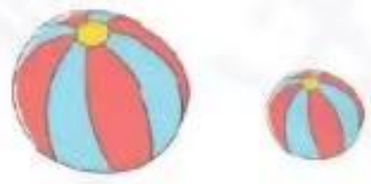

圈出较大的皮球。

3.

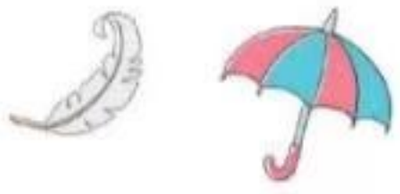

圈出较轻的物品。

4.

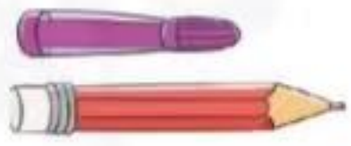

圈出较长的物品。

三、按顺序给 填上号码。（4分）

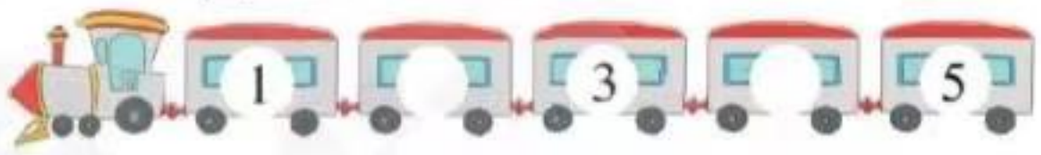

四、数一数，将每种小动物的数量与对应的点卡连起来。（6分）

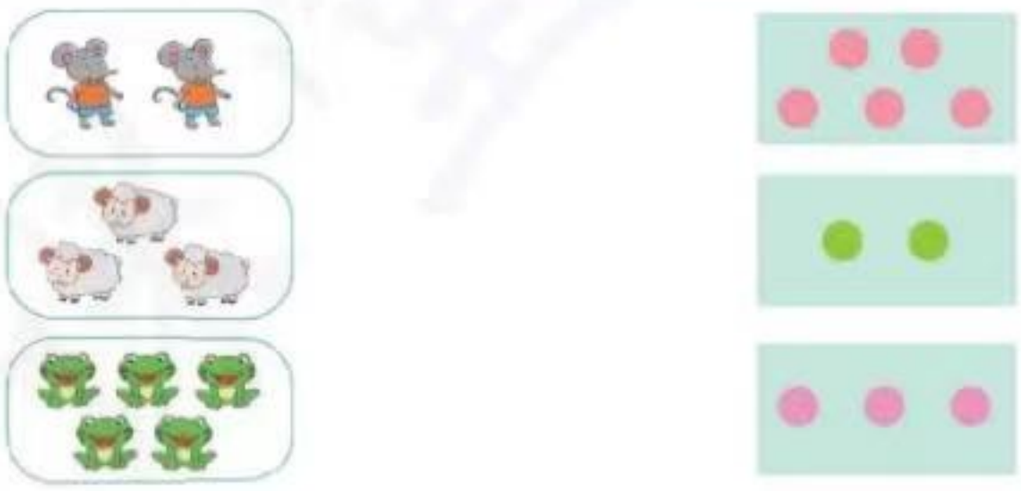

五、照样子，填一填。（12分）

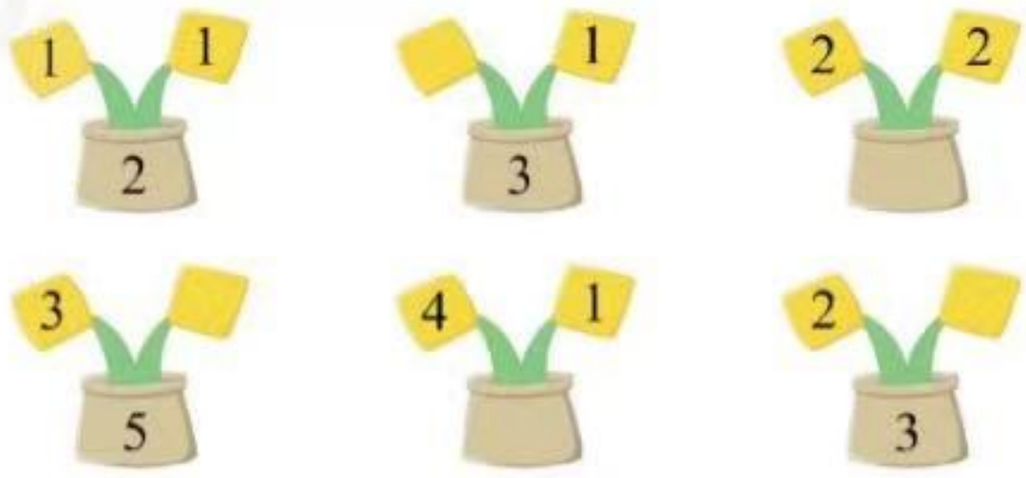

关注微信公众号“捷思课堂”获取更多学习资料！

六、看谁算得又快又准。（18分）

3 − ◯ = 1　　4 − 4 = ◯　　◯ + 2 = 3

3 + ◯ = 5　　3 − 2 = ◯　　◯ + 2 = 5

4 − ◯ = 3　　3 + 1 = ◯　　◯ − 2 = 3

七、比一比，在◯里填上“>”“<”或“=”。（12分）

3 + 1 ◯ 4 − 2　　3 + 2 ◯ 5 − 0

4 − 3 ◯ 1 + 2　　5 − 3 ◯ 4 − 1

1 + 3 ◯ 5 − 1　　2 + 2 ◯ 3 + 2

八、把得数大于3的 圈出来。（12分）

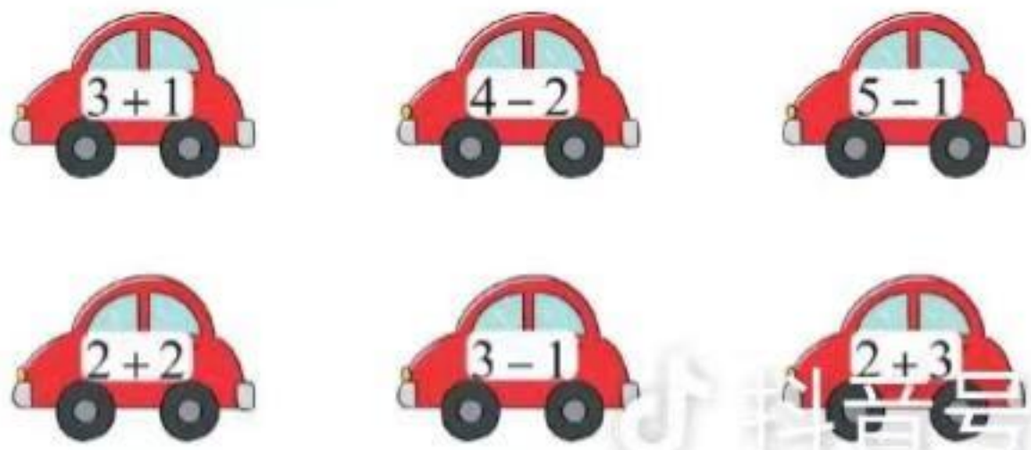

九、算一算，得数是几就画几个“○”。（8分）

4−2	
1+3	
5+0	
5−3	

十、应用题。（12分）

1. 上有1只 ，又飞来3只 ，现在 上有几只 ？

□ ○ □ = □（只）

答：现在 上有___只 。

2. 有5条 ，吃掉2条 ，还有多少条 ？

□ ○ □ = □（条）

答：现在 还有___条 。

抖音号：hc996025

单元过关测试卷（5以内的加减法<二>）

学前基础测试　　班级：_____　姓名：_____

题号	一	二	三	四	五	六	七	八	九	总分
分数										

一、算一算，根据得数给相应数量的物品涂色。（8分）

4+0

3+2

5−3

4−1

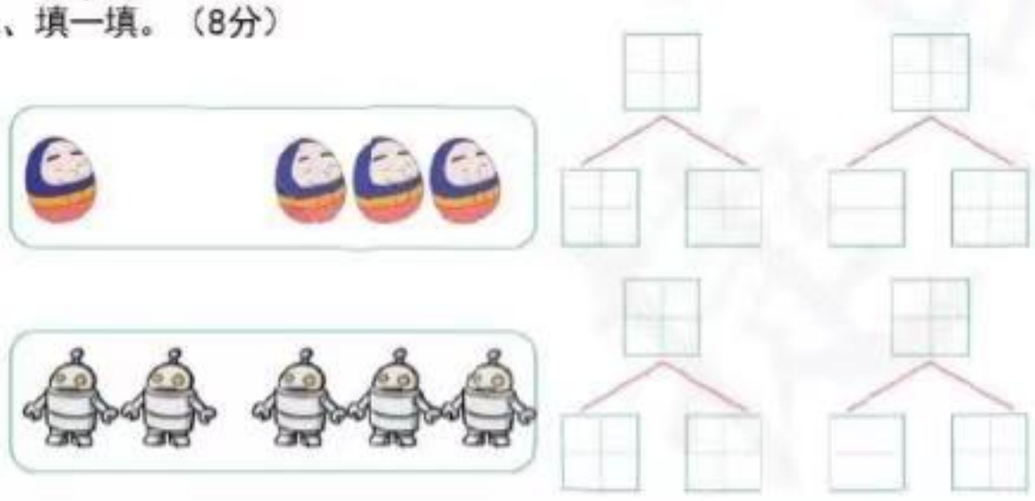

二、填一填。（8分）

三、找出每组得数较大的算式，在后面的○里画上“√”。（12分）

5−3 ○ 4−1 ○	1+3 ○ 4−2 ○	5−4 ○ 3−1 ○
3+2 ○ 4+0 ○	1+2 ○ 5−1 ○	5−2 ○ 3+1 ○

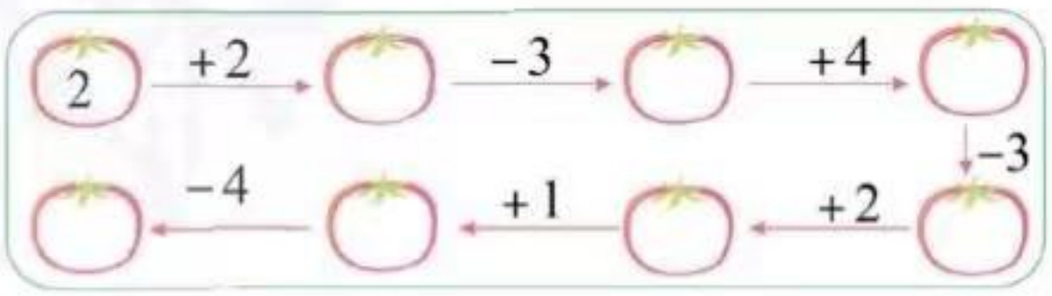

四、看谁算得又快又准。（14分）

五、在○里填上“+”或“−”。（9分）

3○1=4	4○2=2	2○1=3
5○2=3	4○3=1	3○1=2
5○4=1	4○1=3	1○4=5

关注微信公众号“捷思课堂”获取更多学习资料！

六、给得数是“3”的涂上红色，得数是“4”的涂上绿色。（9分）

5−2	4−1	2+2
3+1	1+2	5−1
4+0	1+3	3+0

七、算一算，帮小动物找到好朋友。（16分）

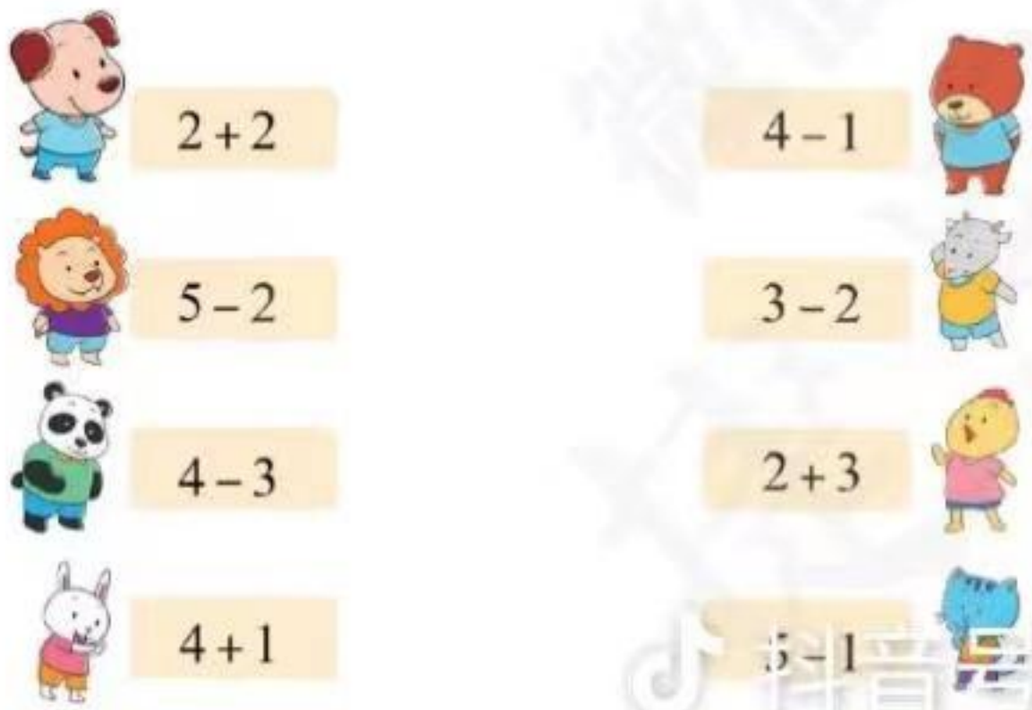

八、一共有5条，请你照样子给两只小猫分一分。（6分）

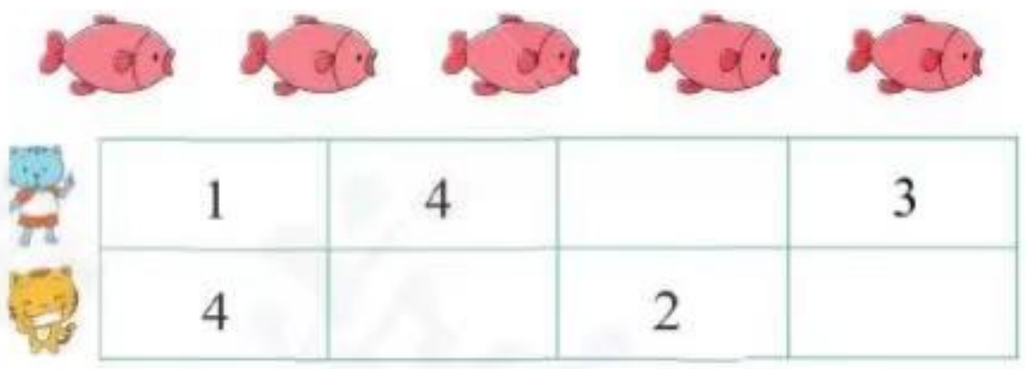

1	4		3
4		2	

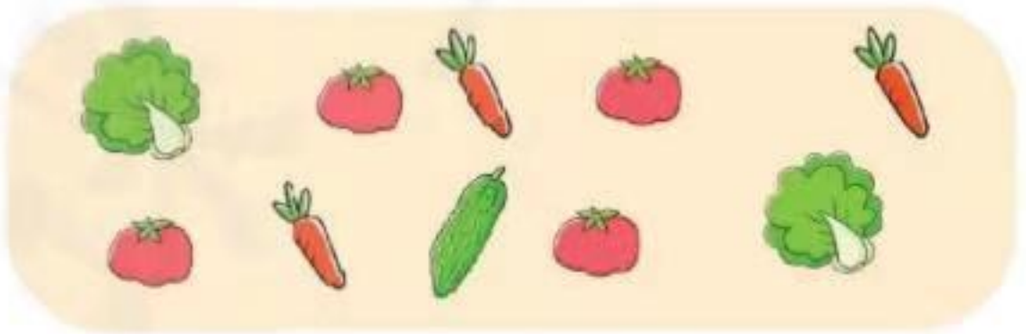

九、数一数，再按要求填空。（18分）

（　　）个　　（　　）个

（　　）个　　（　　）个

1. 和一共（　　）个。　○ =

2. 比多（　　）个。　○ =

3. 比少（　　）个。　○ =

抖音号：he996025

单元过关测试卷（5以内的加减法<一>）

学前基础测试　　班级：_____　姓名：_____

题号	一	二	三	四	五	六	七	八	九	总分
分数										

一、看图填一填。（10分）

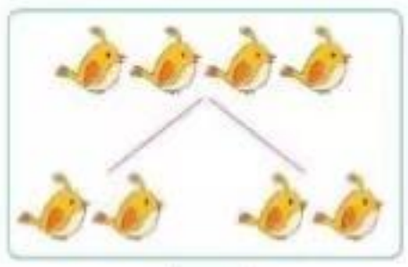

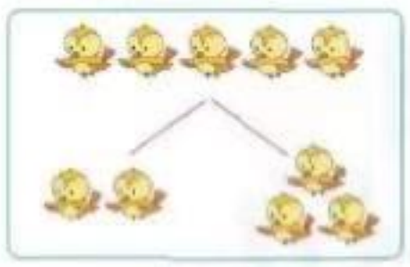

二、照样子，在 里写上正确的数字。（12分）

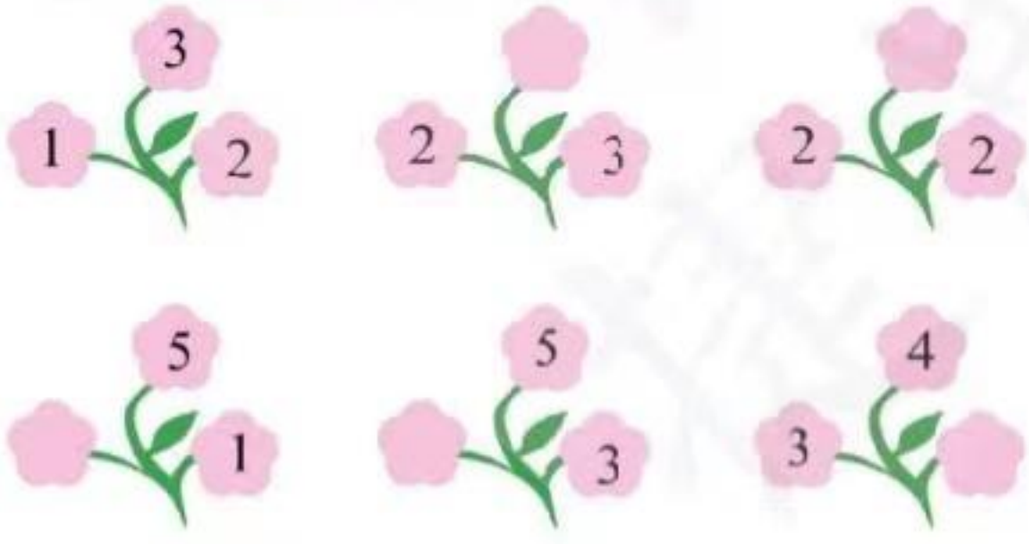

三、把上、下两组相加得数为4的两条 连在一起。（9分）

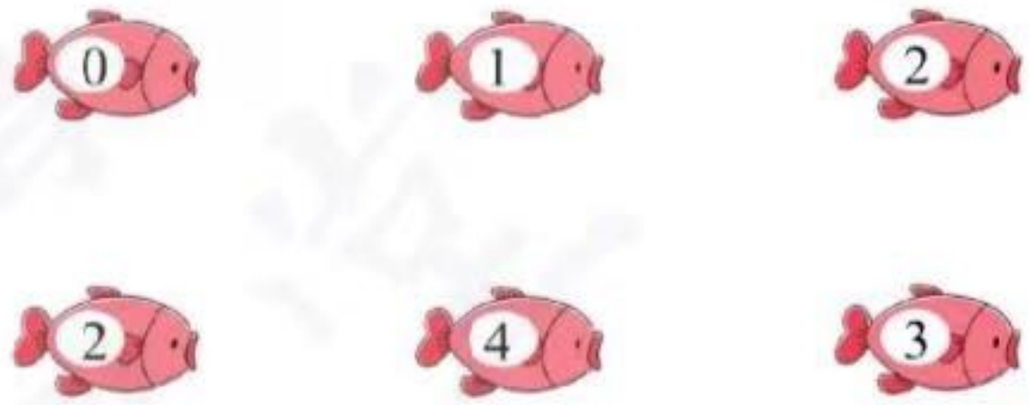

四、在 里填上适当的数。（18分）

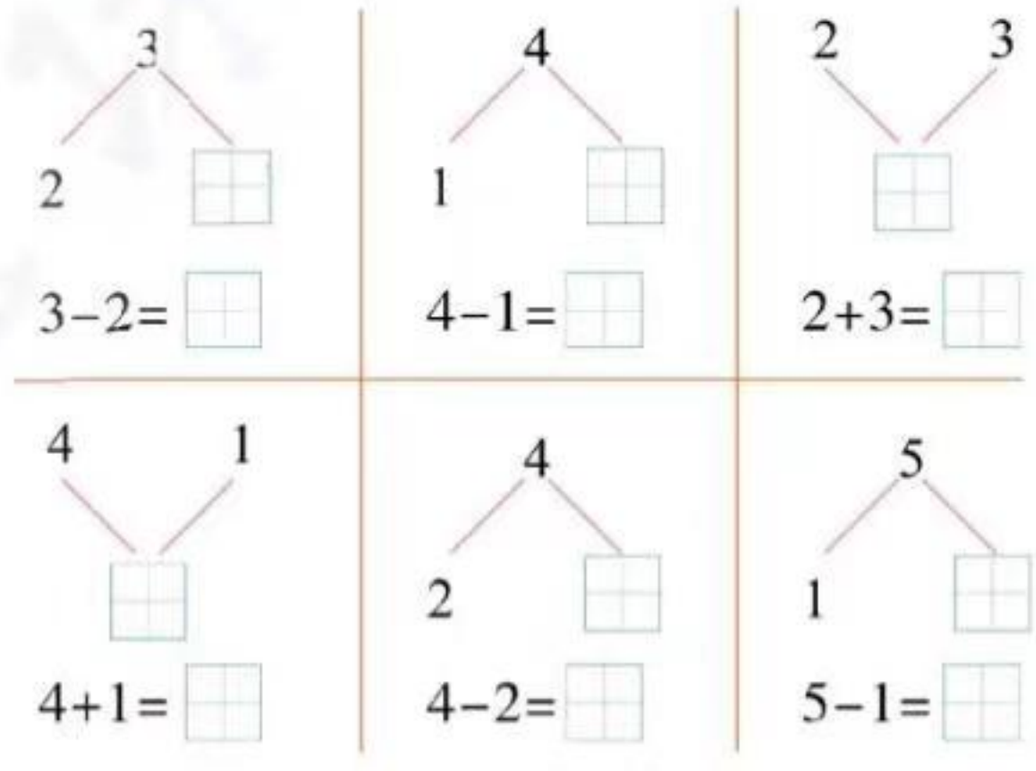

关注微信公众号“捷思课堂”获取更多学习资料！

五、画一画，使每个小朋友都有5个球。（9分）

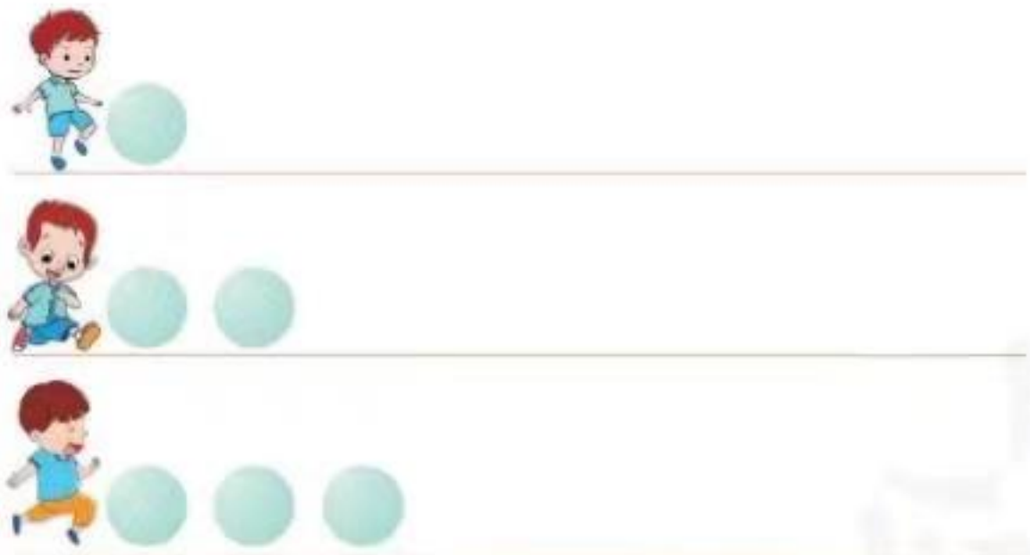

六、把得数是3的 圈出来。（12分）

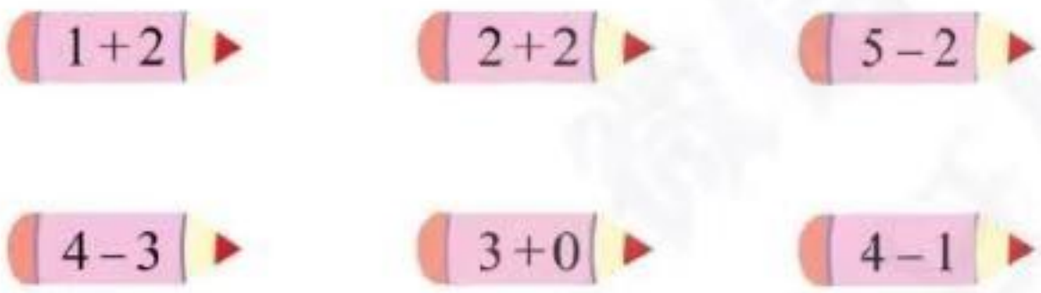

七、把下列算式的得数按从小到大的顺序排列。（12分）

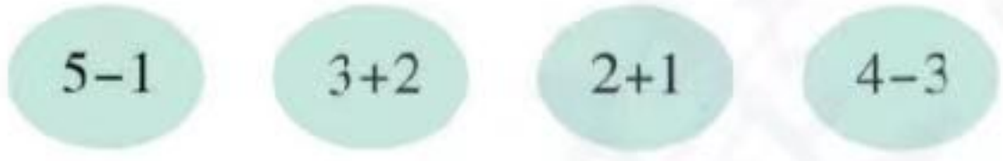

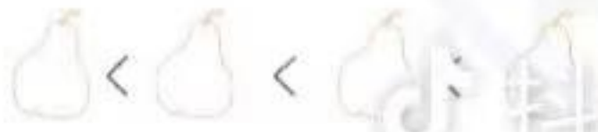

八、帮 找家，用线连一连。（9分）

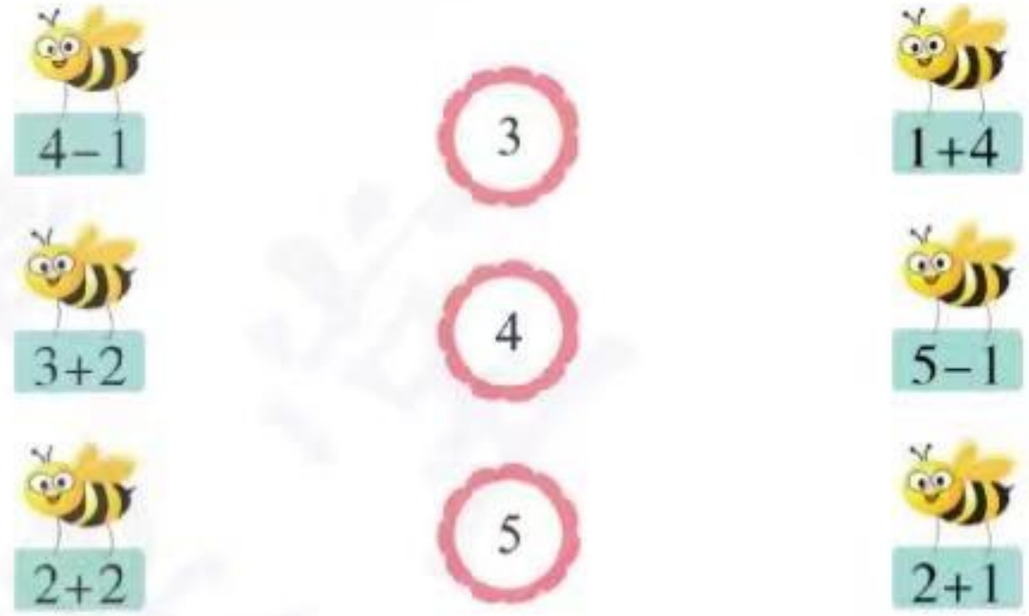

九、看图列式并计算。（9分）

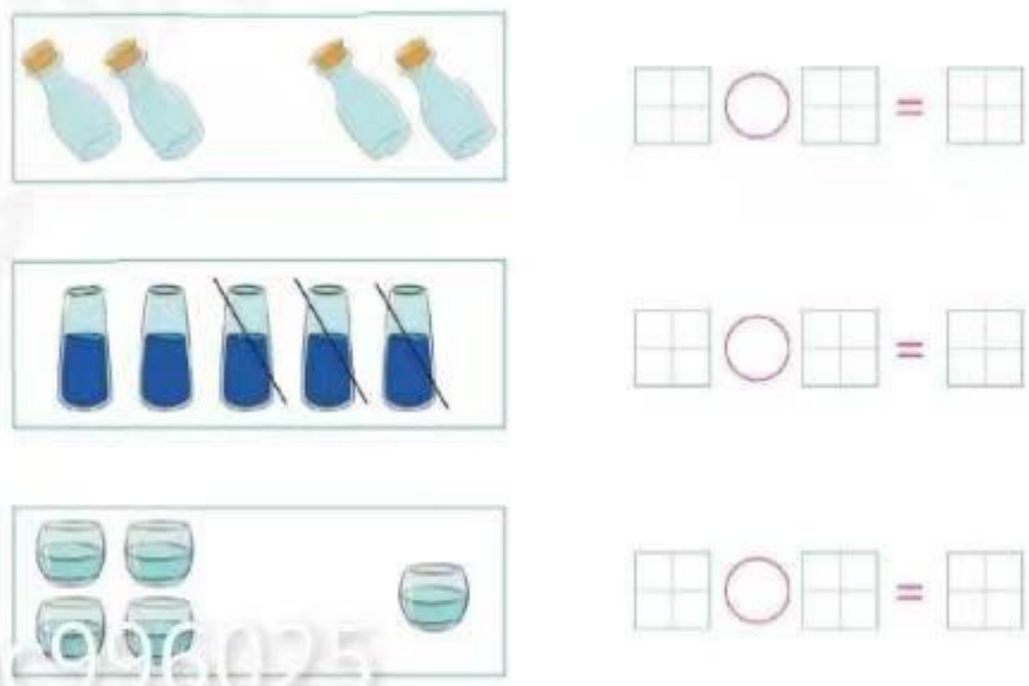

抖音号：he996025

幼小衔接数学考试卷

姓名：_____　　得分_____

一、口算。（每小题 1 分，共 15 分）

7＋3＝	3＋5＝	8－2＝	2＋9＝	10－4＝
6－5＝	6＋3＝	1＋4＝	3＋4＝	8＋6＝
8＋2＝	18－7＝	4＋5＝	10＋4＝	5＋6＝

二、填空（14 分）

1、十位上是 2，个位上是 3，这个数是（　　）。

2、和 5 相邻的数是（　　）和（　　）。

3、有 3 个⊗ 5 个 ⊗和 一共有（　　）个。

4、按顺序填数

2		6			12		9	8				4

5、在 8，12，19，6，14，20 这些数中

①左边数起，19 在第（　　）个.

②从右边数，14 在第（　　）个.

③在这些数中最大数是（　　），最小数是（　　）

三、在○里填上＜、＞或＝（9 分）

2+5○3+4	7−2○7−3	8+0○8−0
6+2○6+3	9−5○8−5	4−3○9−9
4−2○6−2	3+3○6−1	4−3○4+3

四、比一比，画一画（9 分）

1、

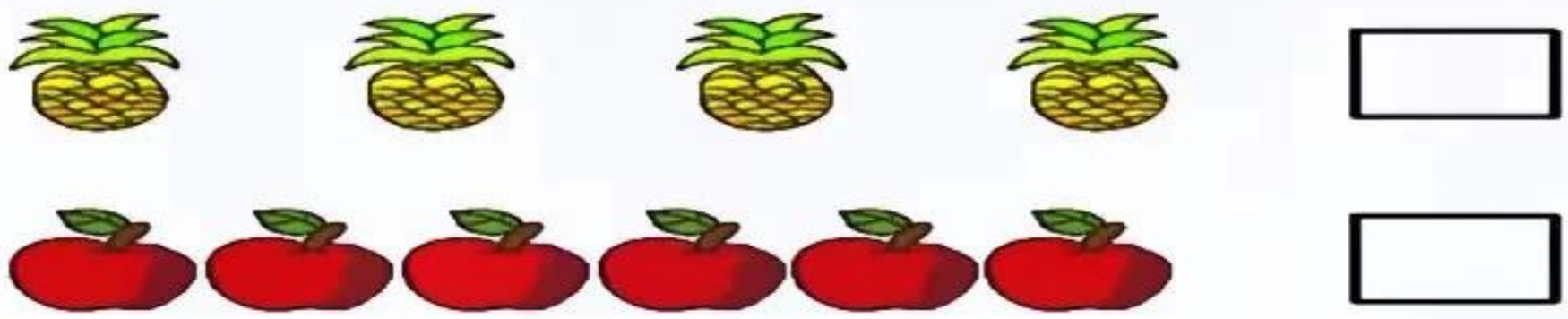

在多的后面画√。

抖音号：xialaoshi1888

2、画一画

（1）画○，比☆多两个。

☆☆☆☆

_____

（2）画△，比☺少3个。

☺☺☺☺☺

_____

五、数一数（6分）

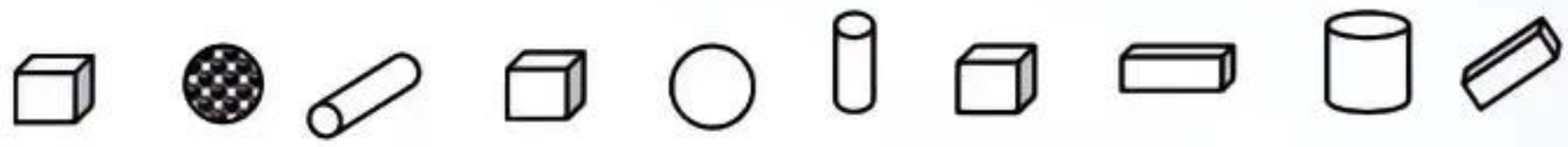

（1）、正方体(　　)个，长方体(　　)个，圆柱(　　)个，球(　　)个。

（2）、从右边起，第(　　)和第(　　)个都是长方体。

六、看图列式计算。（9分）

（1）

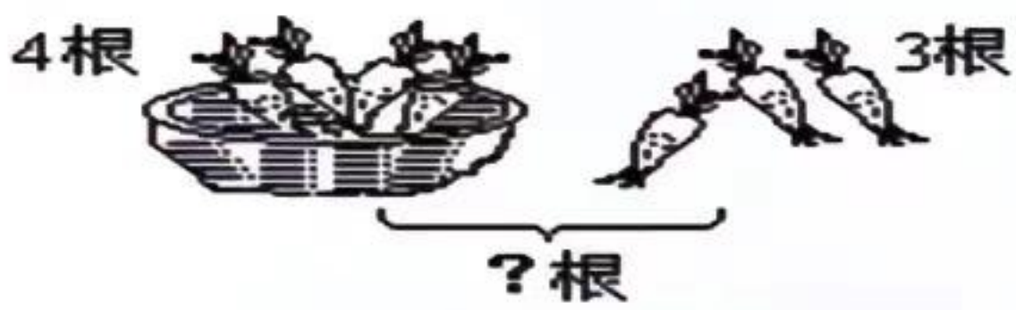

□○□=□　　（　　根　　）

（2）

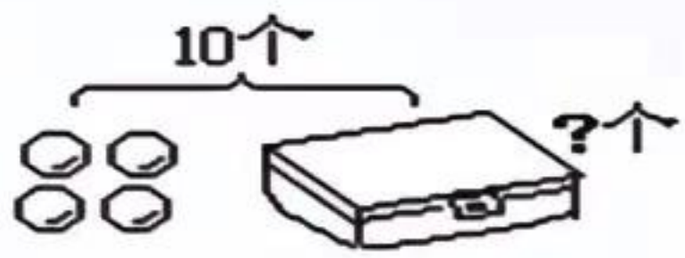

抖音号：xialaoshi1888

□○□=□（个）

七、凑十法计算下列题目　（18 分）

9 + 6 = □　　8 + 9 = □　　7 + 6 = □

八、解决问题（20 分）

1.

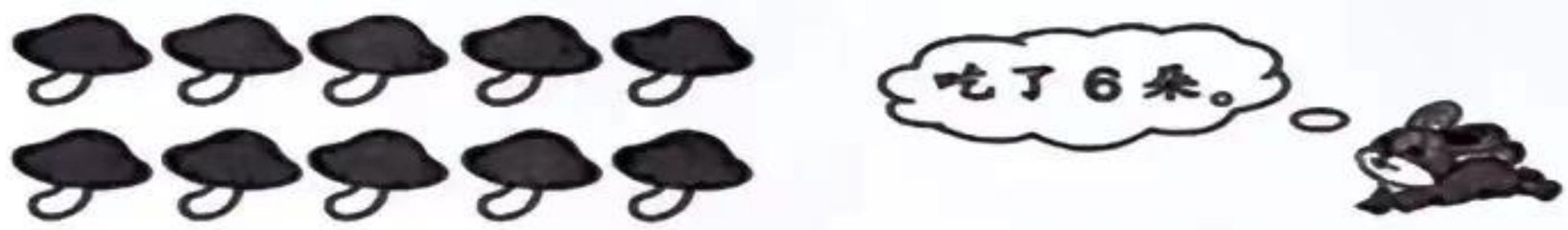

还剩多少朵？

□○□=□（朵）

2.

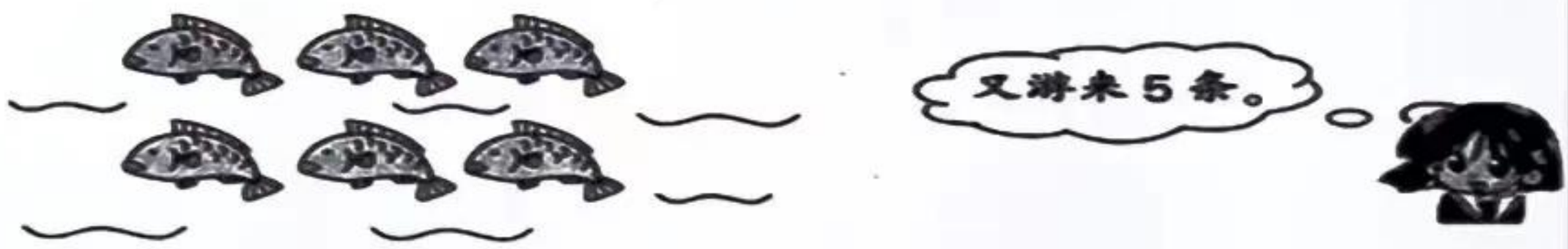

一共有多少条？

□○□=□（条）

抖音号：xialaoshi1888

幼儿园大班数学题

姓名_____　成绩_____

一、填空题。(20 分)

1、按数的顺序填空。(6 分)

1			4	

9		7		

2、

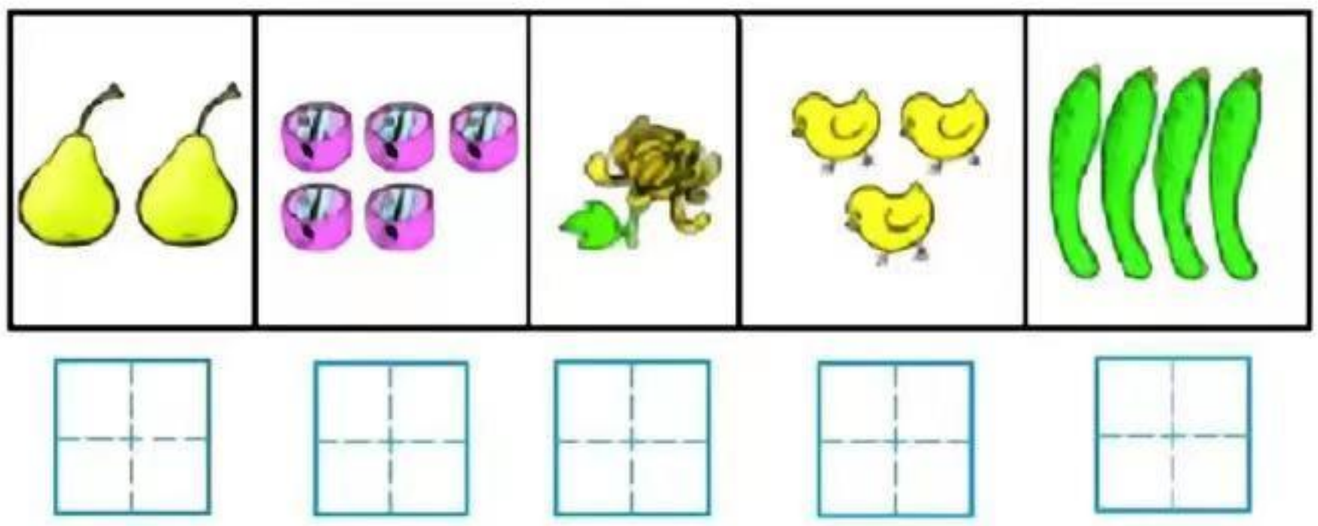

看图写数字。(5 分)

3、

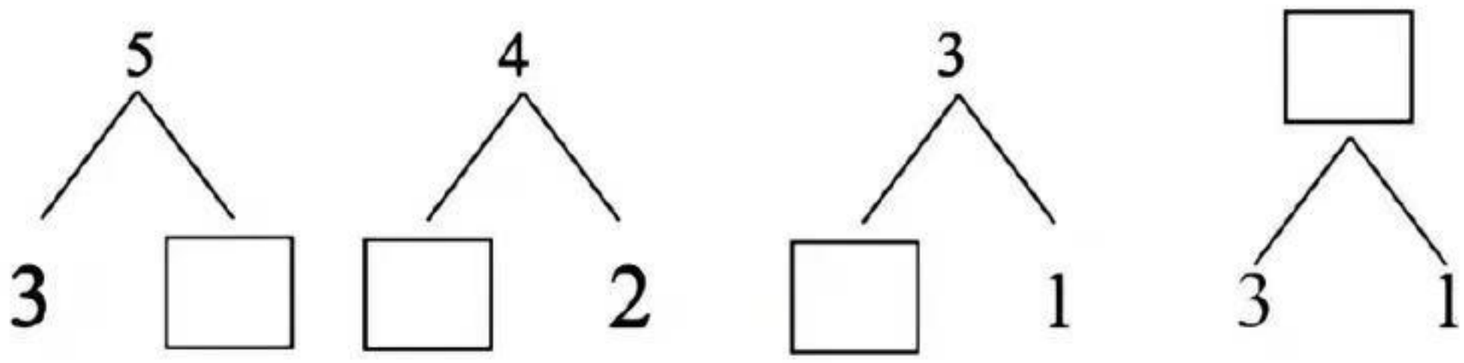

根据数的组成填空。(4 分)

4、按规律填数．(5 分)

2、(　)、6、8、(　)、12、(　)、16、(　)、(　)

抖音号：mi150156

二、口算。(80 分)

3＋6＝	3＋4＝	3＋2＝	5＋3＝
7－4＝	8＋0＝	3－3＝	9－4＝
5＋5＝	6＋2＝	2＋5＝	10－5＝
1＋2＝	9－1＝	1＋4＝	4＋3＝
4＋2＝	5＋4＝	4＋5＝	8－3＝
7＋3＝	8－3＝	5－4＝	8－2＝
3＋3＝	6＋0＝	9－2＝	3＋6＝
9－3＝	0＋9＝	7＋3＝	3＋5＝
1＋7＝	2＋2＝	3＋7＝	6＋1＝
4+5＝	2+8＝	2+6＝	2+7＝

抖音号：mi150156

幼儿园（大）班数学练习题

姓名：_____　　成绩：_____

一、数一数图中相应图形的个数

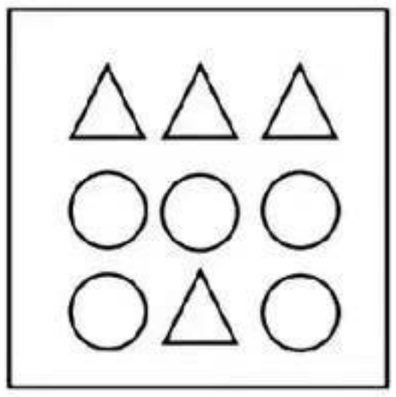

圆形（　）个

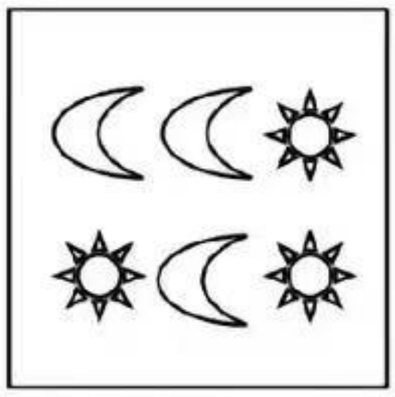

月亮（　）个

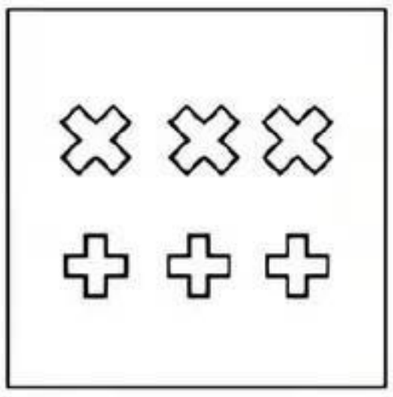

加号（　）个

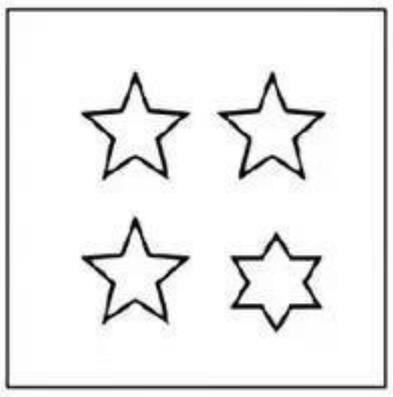

五角星（　）个

二、括号里填上适当的数字

2+（　　）=7　　6+（　　）=9　　5-（　　）=1

5+（　　）=8　　3 -（　　）=1　　7+（　　）=9

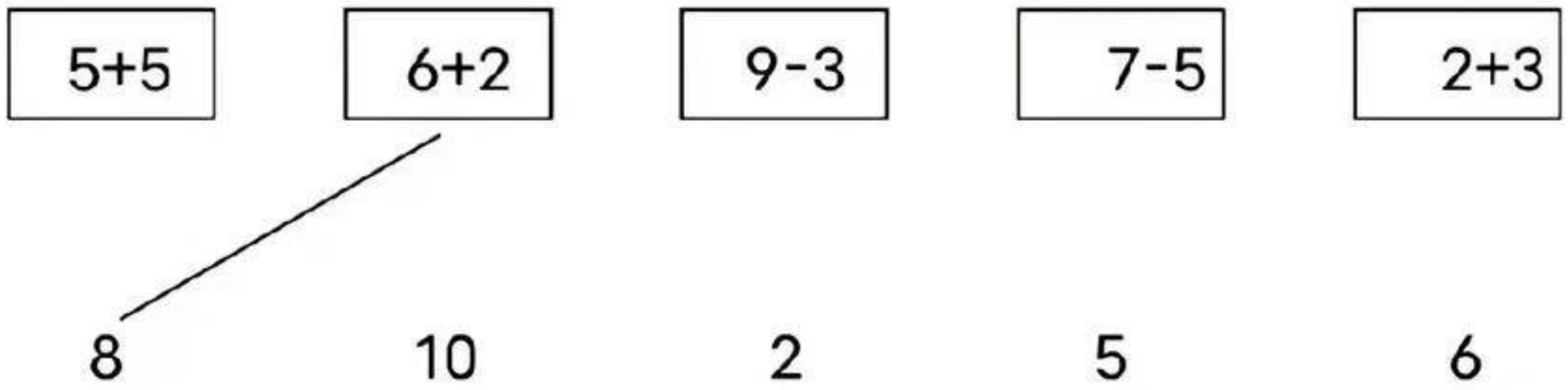

三、把等于相同的数字连起来

四、判断顺序对错，顺序对的在括号里打√号，错的打×号

234567　　567285　　123485　　123456

（　　）　　（　　）　　（　　）　　（　　）

抖音号：mi150156

五、把数字从 10 写到 1

□ □ □ □ □ □ □ □ □ □

六、在括号里填写上适当的数字

2 + □ = 10　　7 - □ = 2　　9 - □ = 2

8 + □ = 9　　6 + □ = 9　　5 + □ =8

七、应用解答题

01、小明上午去市场买了 5 个苹果，下午吃了 2 个，还剩几个苹果？

□ ○ □ = □

02、公交车上有 6 位小朋友，到站后又上来 3 位小朋友，这时候公交车上一共有几位小朋友？

□ ○ □ = □

小米老师

抖音号：mi150156

幼儿园大班期末测试题

姓名：_____　　分数：_____

一、小宝贝，你会按顺序填数吗？

	2		4			7		9	

二、小宝宝，你会数数吗？

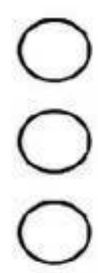

（　）

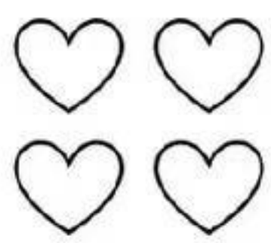

（　）

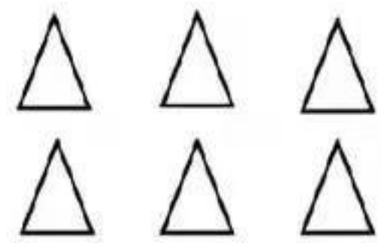

（　）

三、比较（最高的打√，最矮的打× 。）

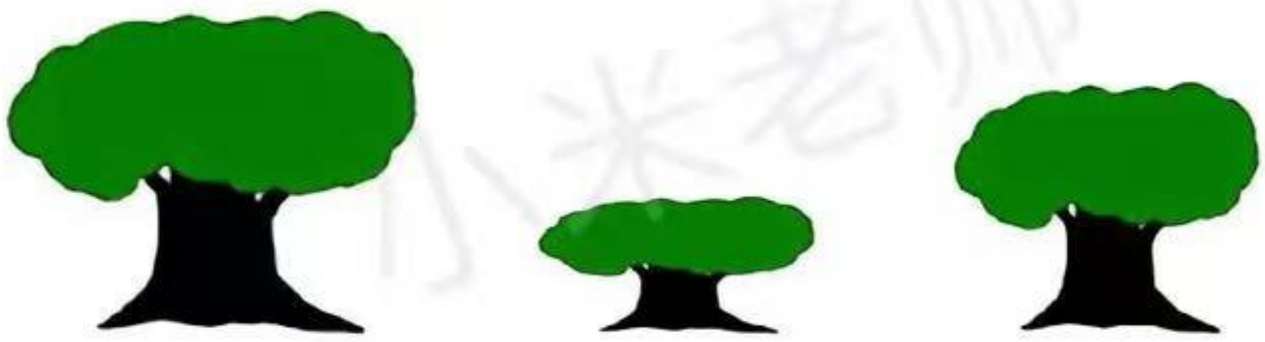

（　　）　（　　）　（　　）

四、我会写数。

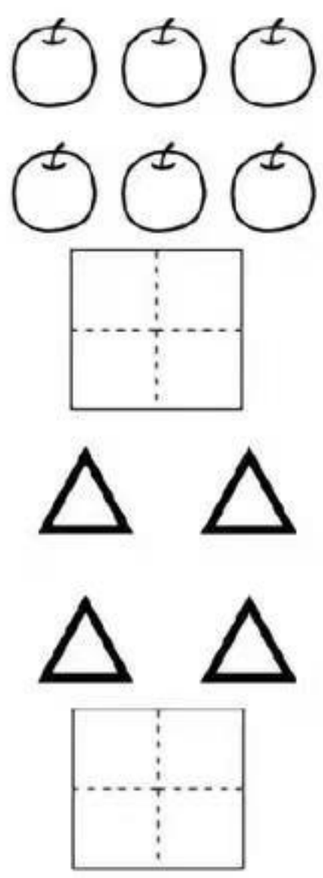

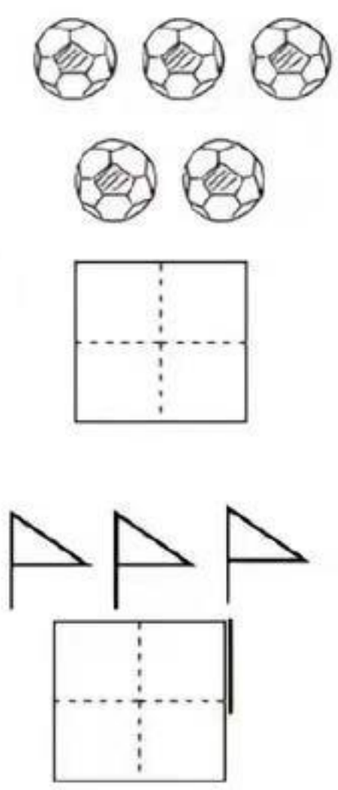

抖音号：mi150156

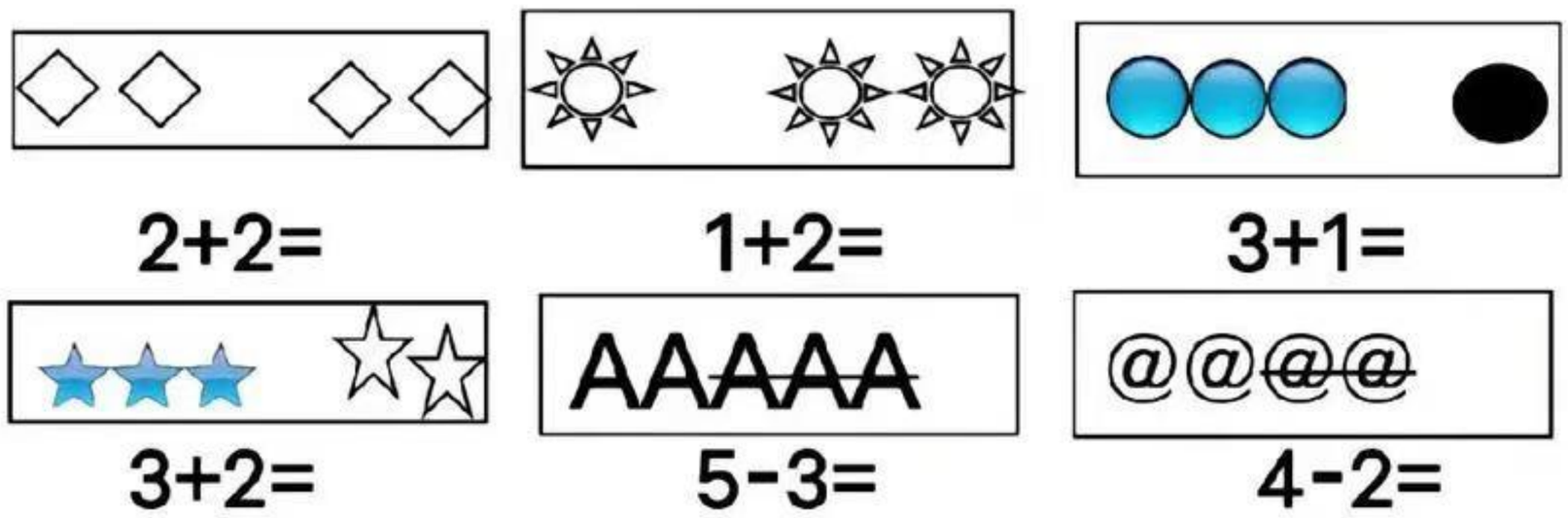

五、看图计算

六、比较大小。

5 ○ 2　　3 ○ 1　　3 ○ 5

4 ○ 4　　4 ○ 2　　2 ○ 2

2 ○ 4　　1 ○ 3　　3 ○ 3

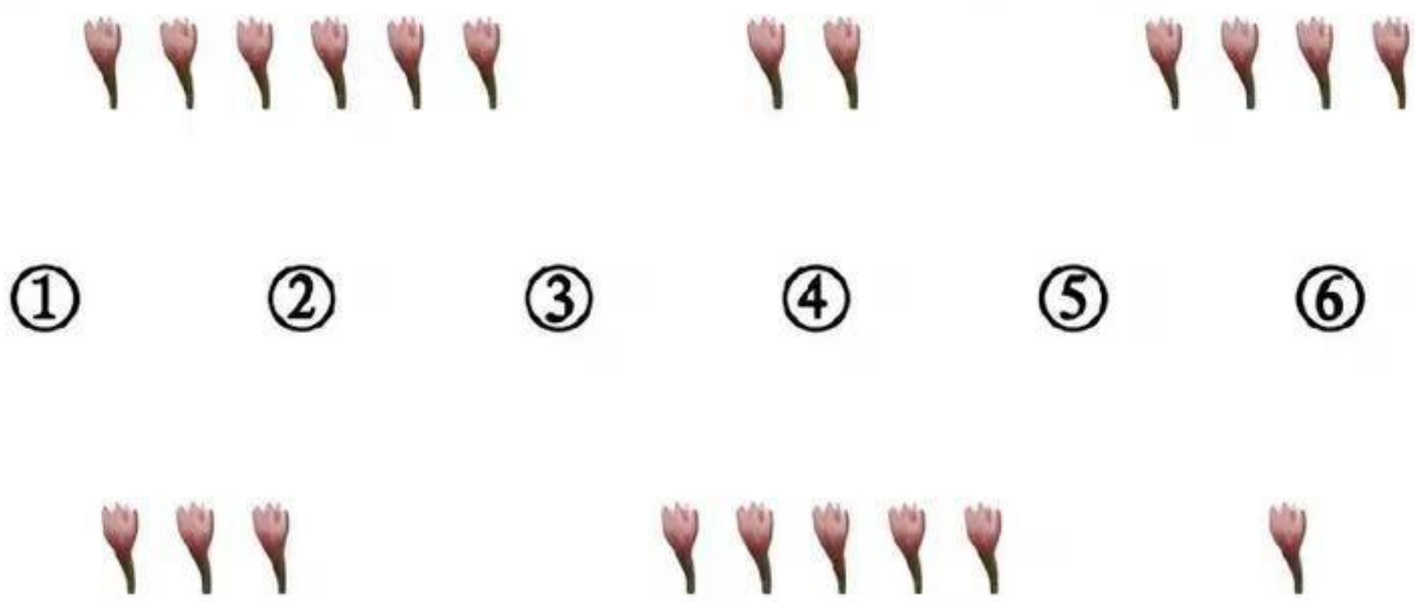

七、数一数、每堆小花有几个，将他们与相应数字连起来。

抖音号：mi150156

2022 年暑假幼小衔接数学测试卷

（100 分）　　姓名：

一、看谁算得又对又快（10 分）

3+5=	6+2=	4+4=	1+8=	4+2=
4+3=	2+8=	3+7=	5+2=	6+4=
8-4=	9-8=	10-2=	10-8=	9-6=
7-2=	5-3=	7-6=	8-6=	6-4=

二、填相邻数（6 分）

（　　）15（　　）　（　　）25（　　）　（　　）18（　　）

（　　）32（　　）　（　　）8（　　）　（　　）29（　　）

三、在◯里填上“＜”“＞”或“＝”（8 分）

18 ◯ 23　　24 ◯ 11　　16 ◯ 16　　17 ◯ 24

21 ◯ 15　　12 ◯ 18　　20 ◯ 30　　28 ◯ 28

四、分解与组合（8 分）

8　　10　　7　　9

∧　　∧　　∧　　∧

（　　）4　　（　　）6　　5（　）　　6（　）

3　3　　4　2　　5　5　　2　8

∨　　∨　　∨　　∨

（　　）　　（　　）　　（　　）　　（　　）

抖音号：32226614608

四、完成下列竖式计算（18 分）

15+21=　　12+24=　　14+31=

38-14=　　46-21=　　37-26=

五、看图列算式并计算（8 分）

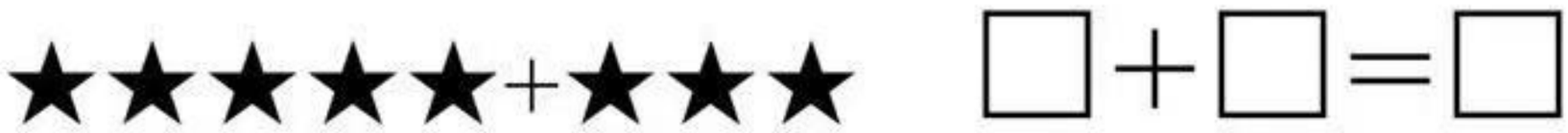

□+□=□

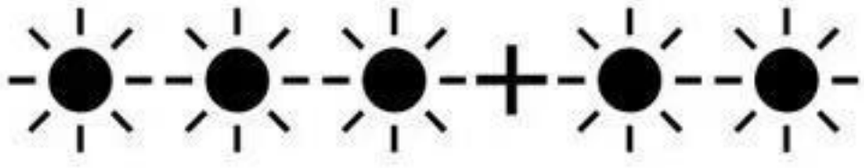

□+□=□

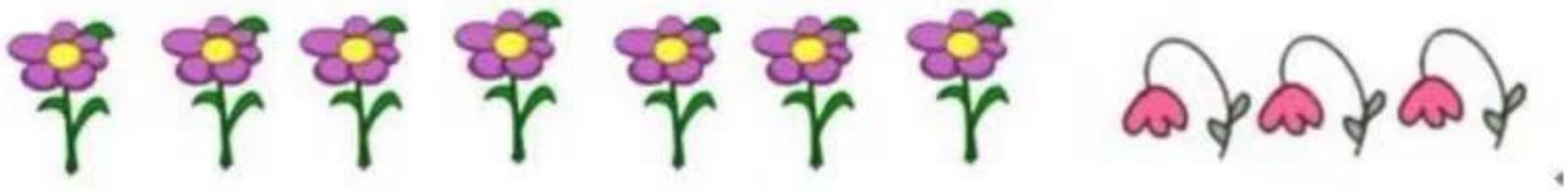

□-□=□

抖音号：32226614608

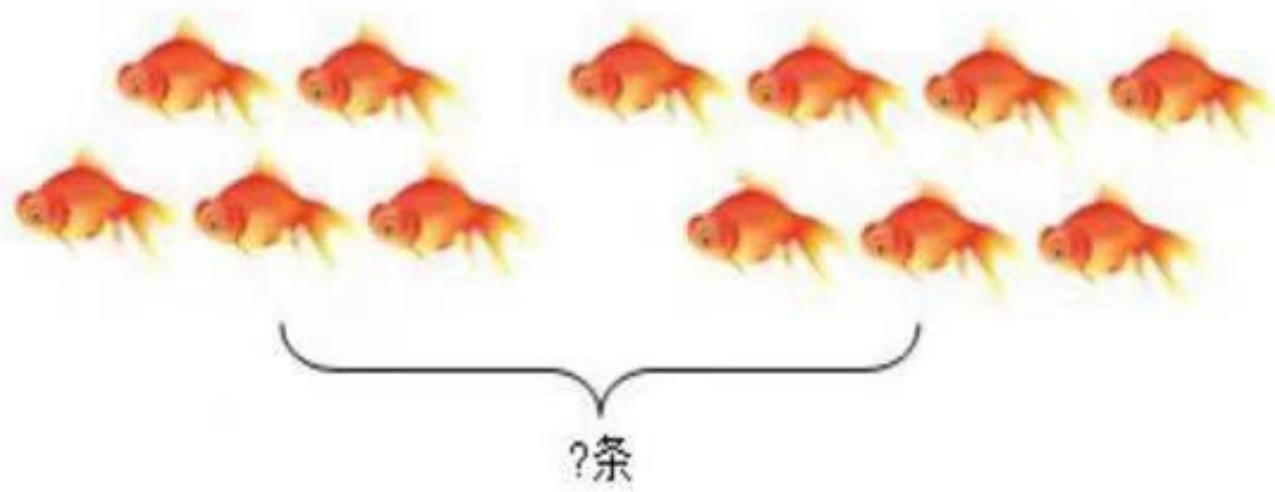

□○□ = □

六、算一算，凑十法（9 分）

8+8=　　6+9=　　7+5=

八、算一算，连一连（5 分）

8+2	9
9-4	2
7+2	10
5+3	5
7-5	8

七、算一算，借十法（9 分）

12-8=　　15-9=　　13-8=

抖音号：32226614608

九、数一数，填一填（4 分）

☀☀❤❤★♣　　☀□个

★☀☀❤❤♣　　★□个

☀❤★☀☀❤　　❤□个

❤♣♣★★★☀　　♣□个

十、解决问题（15 分）

1、玩具店进了 5 个 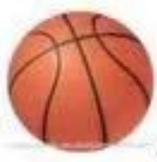 ，又进了 4 个 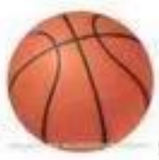 ，玩具店一共有多少个 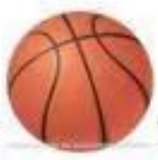 ？

2、池塘里有 10 只 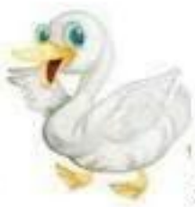 ，一会儿游走了 3 只 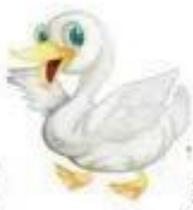 ，池塘里还有多少只 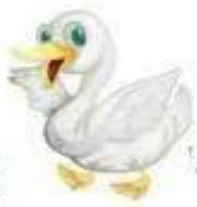 ？

3、飞机场停了 4 架 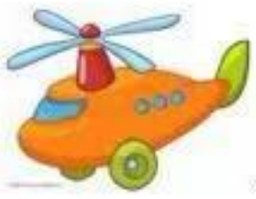 ，又飞回来了 6 架 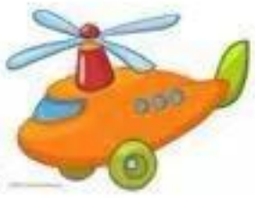 ，现在飞机场一共停了多少架 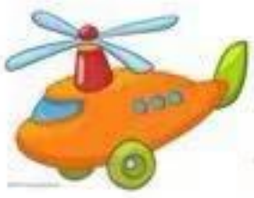 ？

抖音号：32226614608

幼儿园大班数学
测试题

一、请写出数字 1-50（25 分）

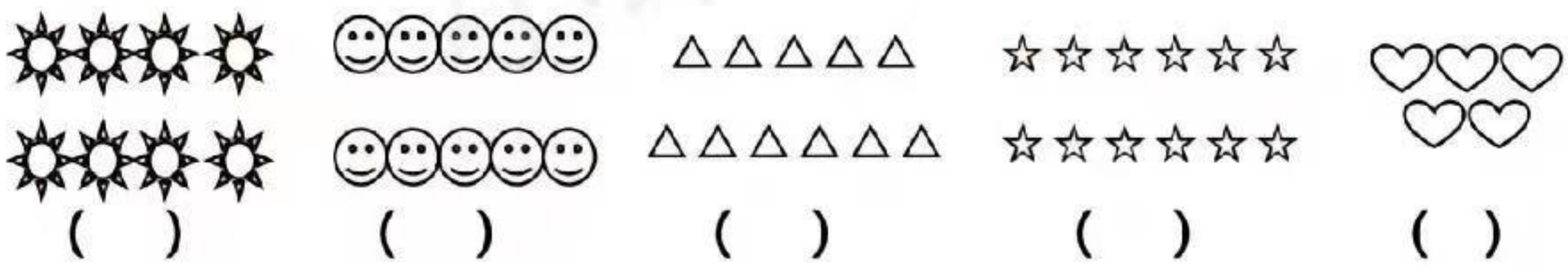

二、 你会数数吗？（看图写数）（10 分）

三、 请按规律填写数字，看谁写的又对又好。(15 分)

①1 （ ） 3 （ ） 5 （ ） 7 （ ） （ ） 10

②10 （ ） 8 （ ） 6 （ ） 4 （ ） 2 （ ）

抖音号：mi150156

四、 分类（15 分）

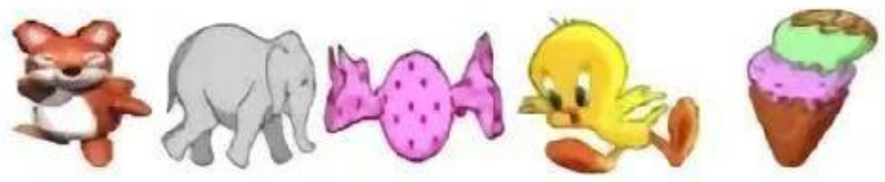

1　　2　　3　　4　　5

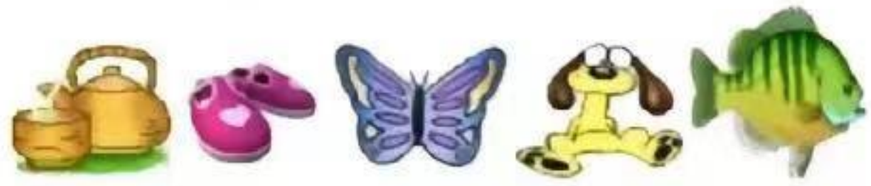

6　　7　　8　　9　　10

动物_____

不是动物_____

五、小朋友伸出你的小手，看谁算的又对又快。（15 分）

3 + 1=　　4—1=　　1 + 2=　　5—3=　　2 + 2=

4—3=　　4 + 1=　　5—2=　　3 + 2=　　2—1=

六、比大小。（12 分）

3○2　　4○5　　2○1　　4○4　　1○3　　5○4

5○2　　5○5　　4○2　　8○5　　7○9

七、填空。（8 分）

2+（ ）=3　　3-（ ）=1　　4+（ ）=5

5-（ ）=2　　1+（ ）=5　　2+（ ）=4

（ ）+1=3　　4-（ ）=3

抖音号：mi150156

八、看图做应用题

1、

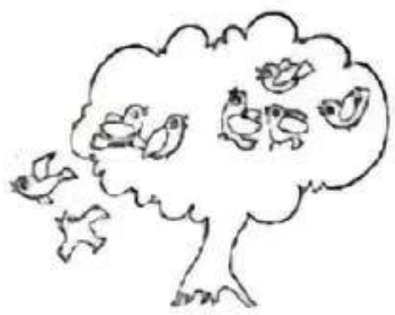

树上飞走了 2 只小鸟，现在树上还有 6 只，树上原来一共有多少只小鸟?

□○□=□

2、

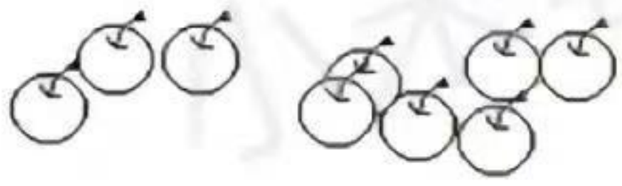

原来冰箱里有 9 个苹果，被妈妈拿出来分给小朋友 3 个，还剩多少个?

□○□=□

抖音号：mi150156

学号_____ 姓名_____ 班级_____ 学校_____

装 订 线

幼儿园大班幼小衔接毕业班数学测试卷

（考试时间 40 分钟，卷面总分 100 分）

题 号	一	二	三	四	总 分
应得分	24	48	21	7	100
实得分					

一、我会算。（24 分）

1、直接写出得数。（18 分）

3－0=	2＋5=	1＋6=	9－5=	8－7=	6－1=
0＋0=	5－4=	3－3=	8－3=	9－6=	5＋0=
2＋3=	7－4=	7－6=	6＋3=	4＋4=	2＋2=

2、在（　　）里填上合适的数。（6 分）

4+（　　）=6　　1+（　　）=7　　（　　）+7=7

3－（　　）=2　　（　　）－4=2　　（　　）－3=2

二、我会填。（52 分）

1、

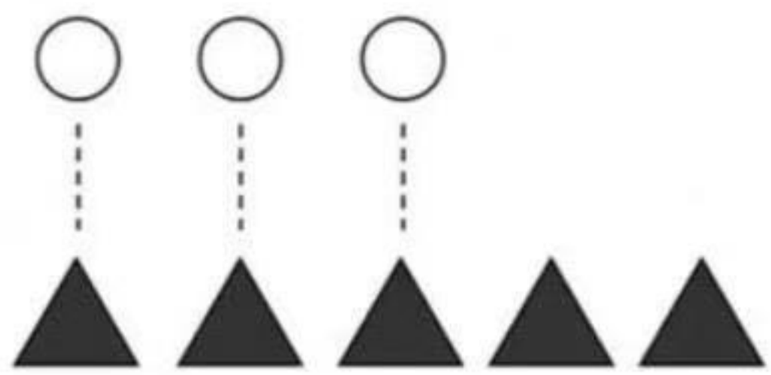

比一比，填一填。（5 分）

▲有（　　）个，◯有（　　）个。

◯比 ▲ 少（　　）个；▲比 ◯ 多（　　）只；

◯ 再加（　　）个和 ▲ 同样多。

抖音号：49257877452

2、

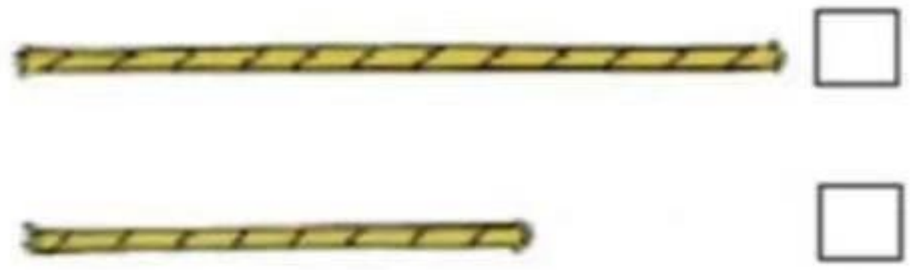

在长的后面画“√”。（4 分）

3、

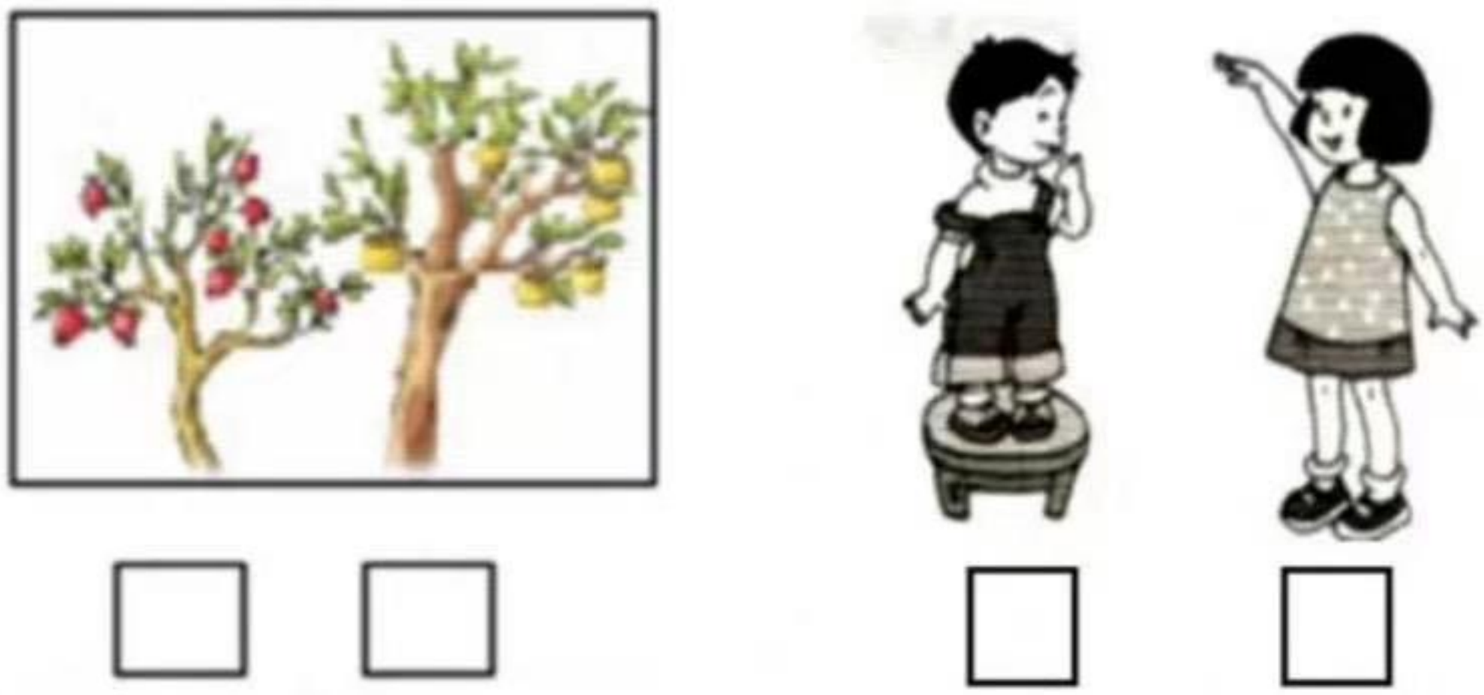

在最高的下面画“√”。（4 分）

4、圈一圈。（4 分）

（1）把左边的 5 个▼圈起来：　▼　▼　▼　▼　▼　▼　▼

（2）把从左数第 6 个▼圈起来：　▼　▼　▼　▼　▼　▼　▼

5、在 ◯ 里填上“＞”“＜”或“=”。（6 分）

2 ◯ 5　　0 ◯ 1　　3 ◯ 3

7 ◯ 6　　4+1 ◯ 4－1　　1+3 ◯ 4

6、

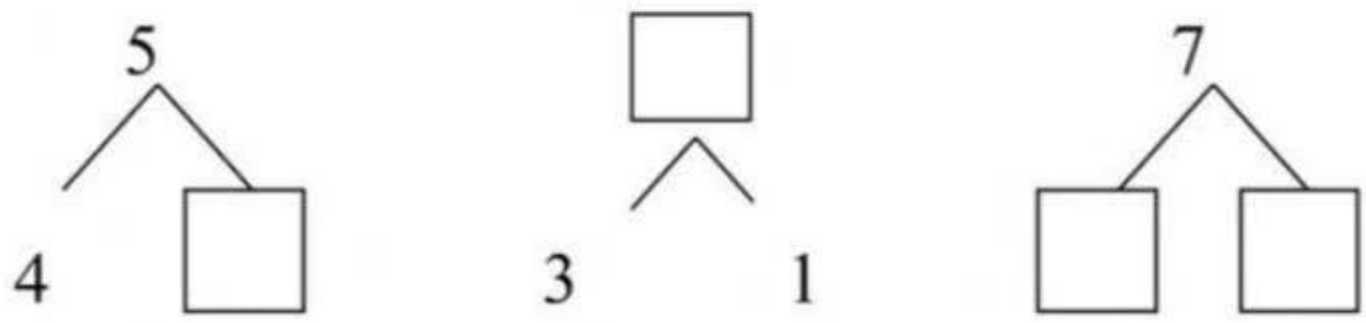

（4 分）

抖音号：49257877452

幼儿园大班毕业数学测试题

一、 算一算一定能算得对又快。

8－3＝	2＋5＝	3－1＝	5－5＝
1＋4＝	9－0＝	4＋5＝	6＋2＝
0＋4＝	9－8＝	6－3＝	3－2＝

二、填一填。（27 分）

2. 按顺序填数。

____	3	____	1	
____	7	____	9	____

3.

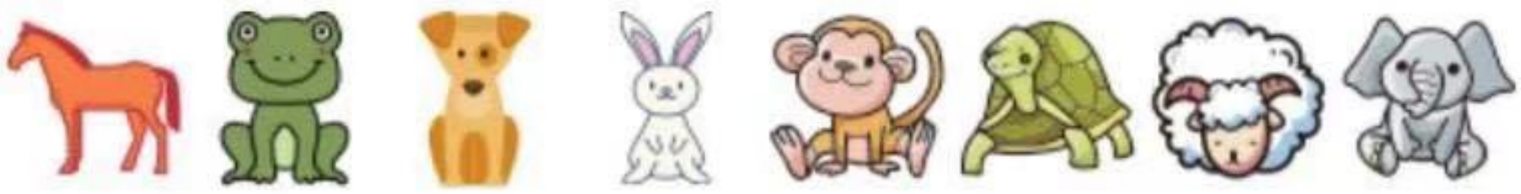

数一数。

（1）一共有（　　）只小动物；

（2）从左数 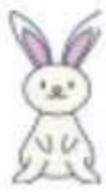 排第（　　）， 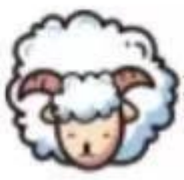 排第（　　）；

（3） 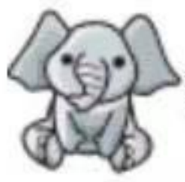 前面有（　　）只小动物， 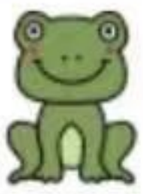 后面有（　　）只小动物；

（4）从右边起圈出 3 只小动物。

4. 排一排.

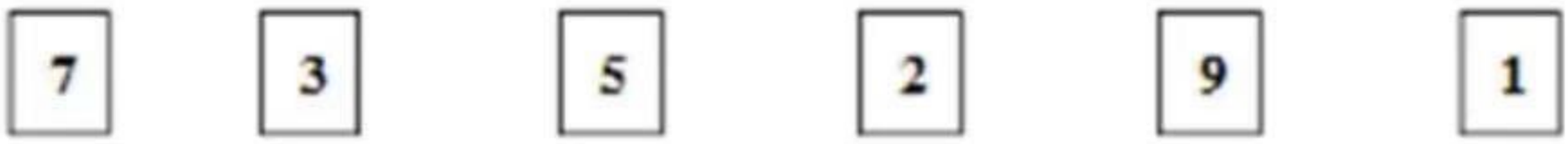

（　　）>（　　）>（　　）>（　　）>（　　）>（　　）

5. 在括号里填上“＜”“＞”或“＝”。

抖音号：49257877452

6（　　）9　8－0（　　）0　4（　　）2＋1　2（　　）6－2

7（　　）8　7（　　）1＋6　7＋2（　　）6　3＋3（　　）8

6.

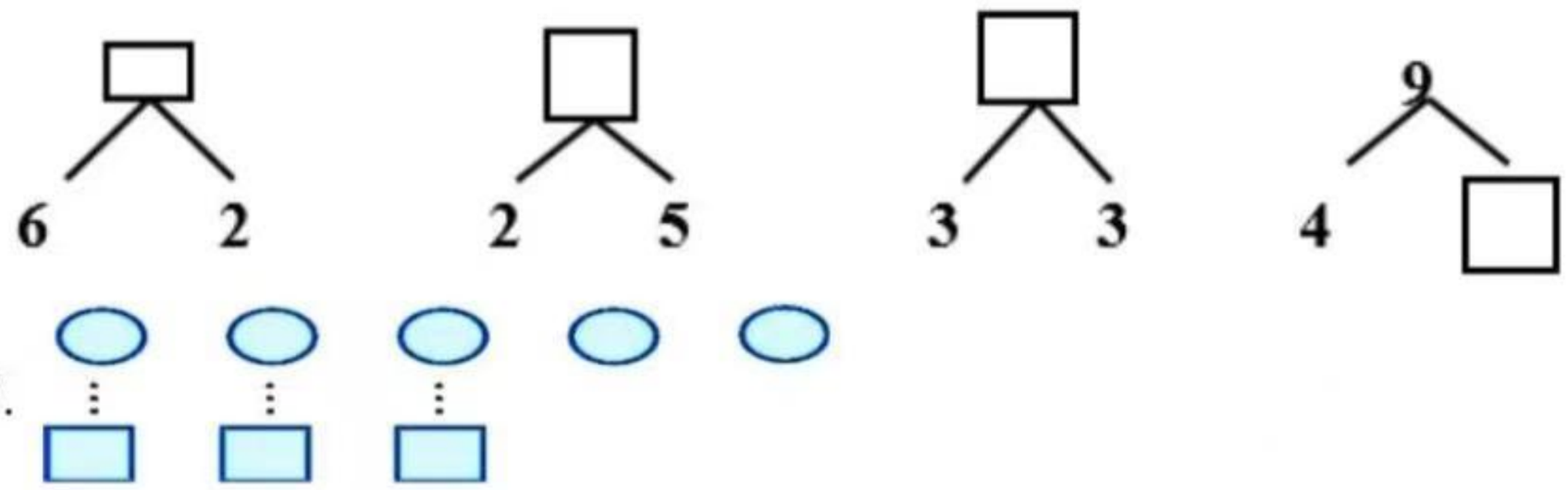

分与合。

7.

○比□多（　　）个。

8. 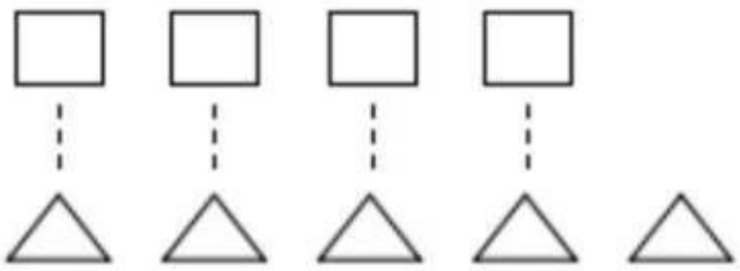

□比△少（　　）个。

三、比一比、填一填。（共 6 分，每题 2 分）

9.

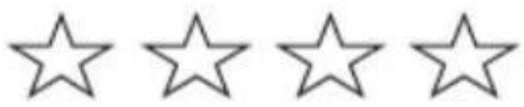

画◯，比☆多 2 个。

10.

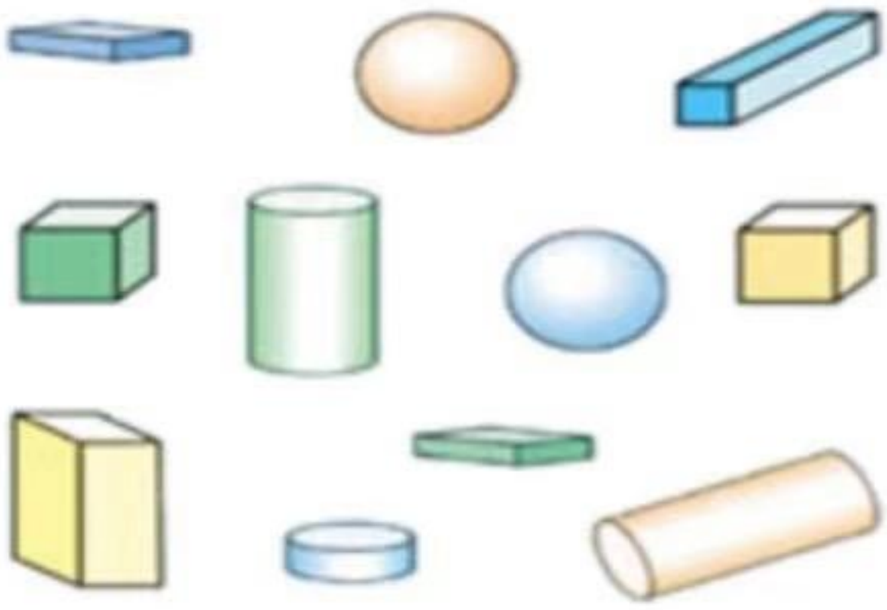

数一数，分一分。

抖音号：49257877452