1.

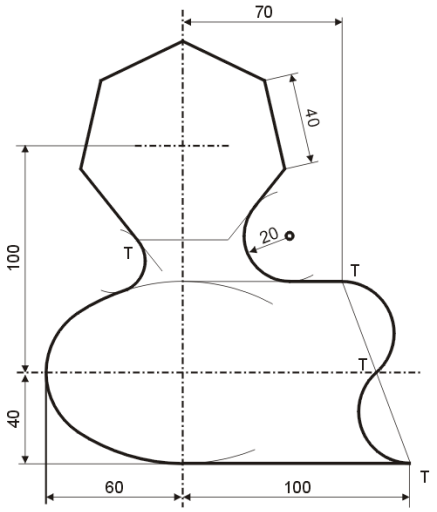

Construeix la figura següent formada per un heptàgon regular i diversos problemes de tangències, enllaços i oval.

Nom	Curs	Grup	Data

DIBUIX TÈCNIC 1	**Tema 8 – Corbes tècniques i corbes còniques** **Exercicis del llibre**	Escala 1:1	Puntuació

© VICENS VIVES

2.

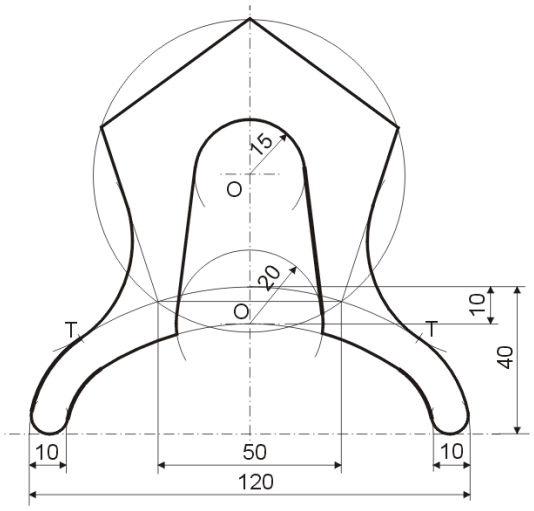

Dibuixa la figura del croquis, fent especial atenció a l'arrodoniment entre els dos ovals. El punt T sobre l'oval és el punt comú de tangència entre els dos arcs que formen l'oval i la circumferència tangent.

Nom	Curs	Grup	Data

DIBUIX TÈCNIC 1 **Tema 8 – Corbes tècniques i corbes còniques** **Exercicis del llibre**	Escala 1:1	Puntuació

© VICENS VIVES

3.

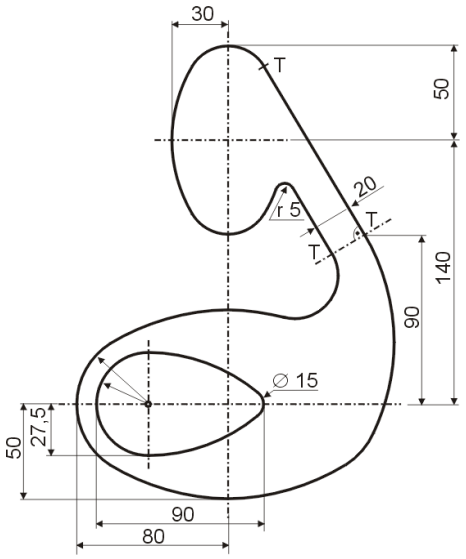

Dibuixa la figura següent a escala 2:3. Està formada per ovals, ovoides i tangents als ovals. La tangent en l'oval superior és a la vegada la tangent dels dos arcs de circumferència i de la recta.

Nom	Curs	Grup	Data

DIBUIX TÈCNIC 1	**Tema 8 – Corbes tècniques i corbes còniques** **Exercicis del llibre**	Escala 2:3	Puntuació

© VICENS VIVES