Nama : Ulfa Novianda

Nim : 20.01.013.042

Kelas : Kecerdasan Buatan (AI-3B)

1.

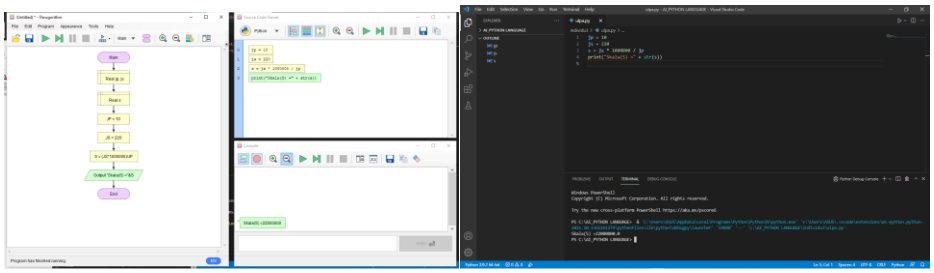

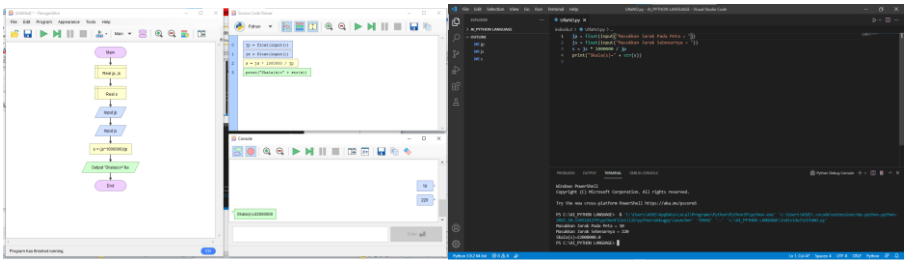

Seteng dan Labuhan Badas memiliki jarak pada suatu peta adalah 10 cm. Jika jarak sebenarnya antara Seteng dan Labuhan Badas adalah 220 km. Maka berapakah skala peta tersebut jika berdasarkan satuan cm?

Konsep 1 :

Konsep 2 :

2.

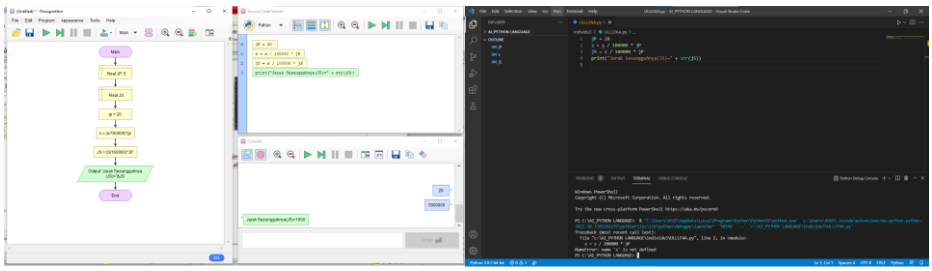

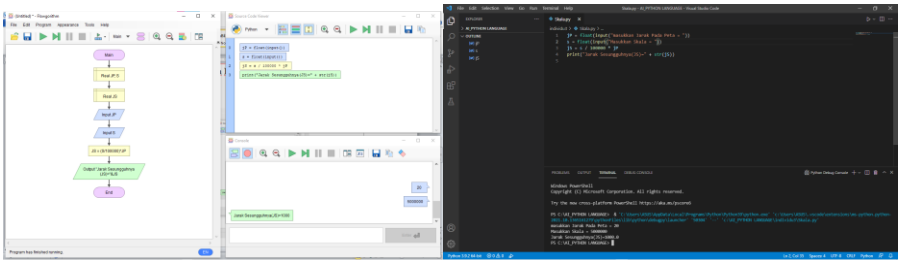

Dalam sebuah peta memiliki skala 1:5.000.000, jarak antara Seteng dan Labuhan Badas adalah 20 cm. Berapakah jarak sesungguhnya antara Seteng dan Labuhan Badas?

Konsep 1 :

Konsep 2 :

3.

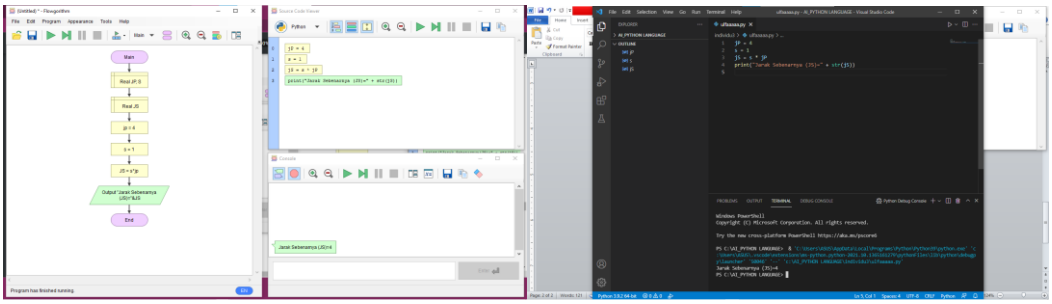

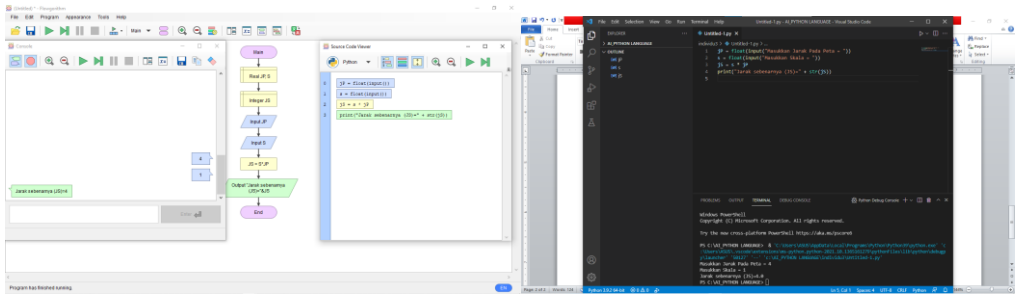

Misalnya jika jarak antara kecematan Seteng dengan Kecamatan Labuhan Badas pada peta dengan skala batang adalah 4 ruas. Dan untuk satu ruas pada peta tersebut dianggap mewakili 1 km, maka berapakah jarak antara kedua kecamatan sesungguhnya?

Konsep 1 :

Konsep 2 :