[Q001]

Sobre agentes e ambientes, é incorreto dizer que...

(A) os agentes agem sobre o ambiente por meio de atuadores.

(B) os agentes percebem o ambiente por meio de sensores.

(C) a percepção refere-se às entradas perceptivas do agente em um dado instante.

(D) a ação de um agente depende das percepções recebidas e não recebidas dos sensores.

[Q002]

Sobre a função de agente, é correto afirmar que...

(A) é uma implementação concreta do comportamento do agente.

(B) ela mapeia qualquer sequência de percepções específica para uma ação.

(C) ela recebe como entrada uma percepção momentânea vinda do ambiente.

(D) ela retorna como saída uma sequência de ações que serão executadas pelo agente.

[Q012]

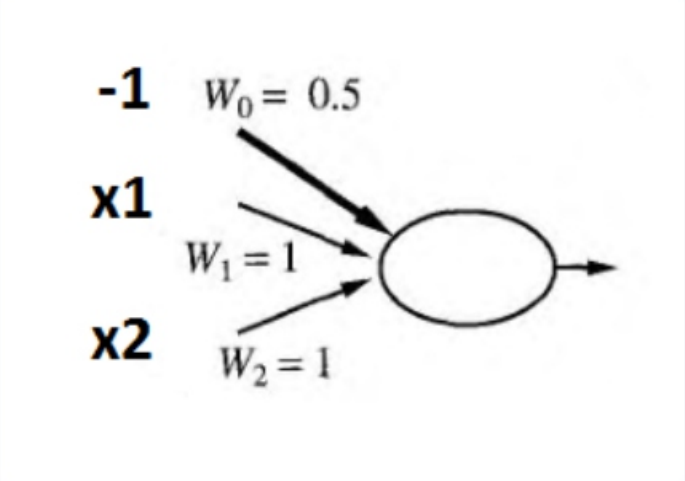

Admita a função de ativação de limiar para o neurônio ao lado. Admita também vetor de entrada (0,1). Este neurônio estaria...

(A) ativado.

(B) desativado.

[Q013]

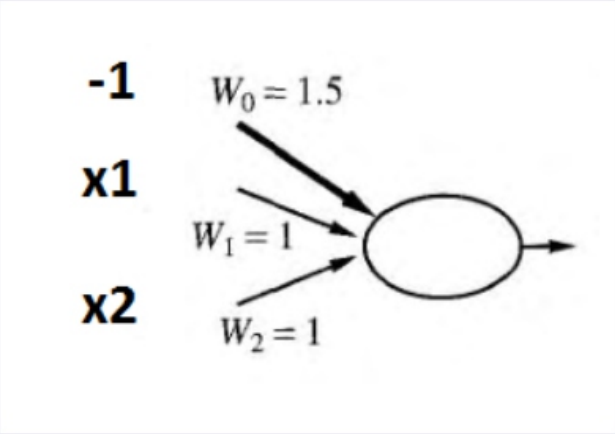

Admita a função de ativação de limiar para o neurônio ao lado. Admita também vetor de entrada (0,1). Este neurônio estaria...

(A) ativado.

(B) desativado.

[Q024]

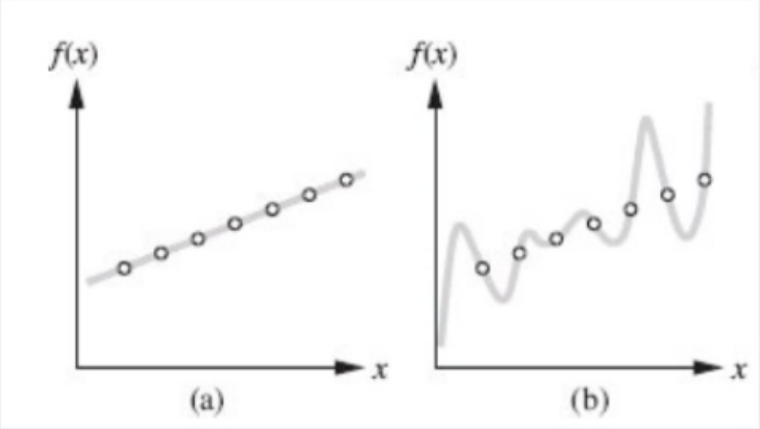

Em relação aos gráficos ao lado, os pontos são considerados, na inferência indutiva pura, como...

(A) exemplos
(B) função de hipótese
(C) função desconhecida
(D) espaço de hipóteses

[Q025]

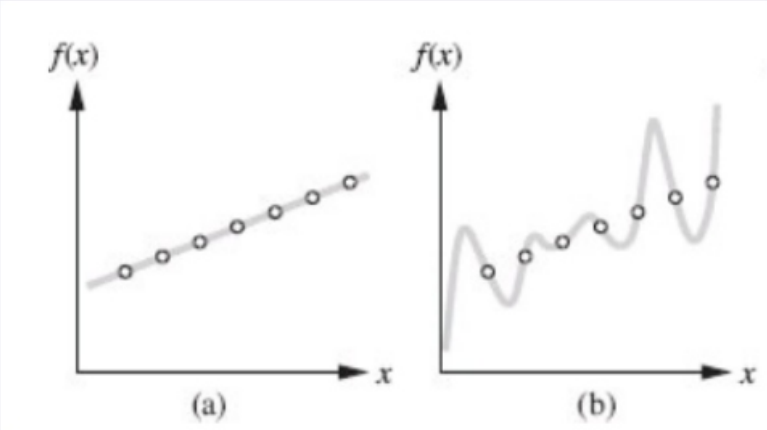

Em relação aos gráficos ao lado, as curvas dos gráficos são consideradas, na inferência indutiva pura, como...

(A) exemplos
(B) função de hipótese
(C) função desconhecida
(D) espaço de hipóteses