Multi Tasking Non Technical Staff and Havaldar CBIC and CBN Examination 2023

Roll Number	Join Telegram for STUDY MATERIAL Link given in app
Candidate Name	Join Telegram for STUDY MATERIAL Link given in app
Venue Name	iON Digital Zone iDZ Naino Ka Bas
Exam Date	12/09/2023
Exam Time	12:30 PM - 2:30 PM
Subject	MTS Non Tech Havaldar CBIC and CBN Examination 2023 Extra Time

Section : **Numerical and Mathematical Ability**

Q.1 A और B एक काम को क्रमशः 18 और 36 दिनों में कर सकते हैं। वे साथ मिलकर काम करना शुरू करते हैं लेकिन 3 दिन बाद A काम करना छोड़ देता है। शेष काम को पूरा करने में B को कितना समय लगेगा?

Ans
✗ 1. 30 दिन
✗ 2. 22 दिन
✓ 3. 27 दिन
✗ 4. 24 दिन

Question ID : **264330154096**
Option 1 ID : **264330603848**
Option 2 ID : **264330603850**
Option 3 ID : **264330603847**
Option 4 ID : **264330603849**
Status : **Answered**
Chosen Option : **1**

Q.2 **निम्नलिखित तालिका का ध्यानपूर्वक अध्ययन कीजिए और नीचे दिए गए प्रश्न का उत्तर दीजिए। तालिका में चार अलग-अलग वर्षों में कंपनी 1, कंपनी 2, कंपनी 3 और कंपनी 4 का कुल उत्पादन (हजारों में) दर्शाया गया है।**

वर्ष	कंपनी 1 का कुल उत्पादन	कंपनी 2 का कुल उत्पादन	कंपनी 3 का कुल उत्पादन	कंपनी 4 का कुल उत्पादन
2019	65	76	64	76
2020	88	85	72	68
2021	84	75	68	96
2022	71	84	76	72

वर्ष 2019 से 2022 तक किस कंपनी का औसत उत्पादन सर्वाधिक है?

Ans
✗ 1. कंपनी 1
✗ 2. कंपनी 4
✗ 3. कंपनी 3
✓ 4. कंपनी 2

Question ID : **264330157900**
Option 1 ID : **264330618959**
Option 2 ID : **264330618962**
Option 3 ID : **264330618961**
Option 4 ID : **264330618960**
Status : **Answered**
Chosen Option : **4**

Q.3 प्रतिदिन 6 घंटे काम करके 15 व्यक्ति एक निश्चित काम को 26 दिनों में पूरा कर सकते हैं। प्रतिदिन 10 घंटे काम करके 13 व्यक्ति उसी काम को कितने दिनों में पूरा करेंगे?

Ans
✗ 1. 15
✓ 2. 18
✗ 3. 20
✗ 4. 17

Question ID : **264330155976**
Option 1 ID : **264330611305**
Option 2 ID : **264330611303**
Option 3 ID : **264330611304**
Option 4 ID : **264330611306**
Status : **Answered**
Chosen Option : **2**

Q.4 एक टैक्सी शहर P से शहर Q तक 60 km/h की औसत चाल से जाती है। वापसी की यात्रा में, ट्रेफिक के कारण, टैक्सी की औसत चाल में 20 km/h की कमी आ जाती है। पूरी यात्रा के दौरान टैक्सी की औसत चाल (km/h में) ज्ञात कीजिए।

Ans
✓ 1. 48
✗ 2. 42
✗ 3. 40
✗ 4. 46

Question ID : **264330155956**
Option 1 ID : **264330611225**
Option 2 ID : **264330611224**
Option 3 ID : **264330611223**
Option 4 ID : **264330611226**
Status : **Answered**
Chosen Option : **1**

Q.5 ₹8,000 पर 10% वार्षिक दर से 6 वर्ष का साधारण ब्याज ज्ञात कीजिए।

Ans
✗ 1. ₹4,200
✓ 2. ₹4,800
✗ 3. ₹4,400
✗ 4. ₹4,600

Question ID : **264330155964**
Option 1 ID : **264330611257**
Option 2 ID : **264330611255**
Option 3 ID : **264330611258**
Option 4 ID : **264330611256**
Status : **Answered**
Chosen Option : **2**

Q.6 दो संख्याओं का गुणनफल 4107 है। यदि इन संख्याओं का महत्तम समापवर्तक 37 है, तो बड़ी संख्या कौन-सी है?

Ans
✔ 1. 111
✘ 2. 74
✘ 3. 37
✘ 4. 185

Question ID : **264330156246**
Option 1 ID : **264330612385**
Option 2 ID : **264330612384**
Option 3 ID : **264330612383**
Option 4 ID : **264330612386**
Status : **Answered**
Chosen Option : **1**

Q.7 यदि एक ठोस गोले का व्यास 42 cm है, तो गोले का पृष्ठीय क्षेत्रफल कितना है? ($\pi = \frac{22}{7}$ का प्रयोग करें)

Ans
✔ 1. $5544\ cm^2$
✘ 2. $5854\ cm^2$
✘ 3. $6897\ cm^2$
✘ 4. $3256\ cm^2$

Question ID : **264330156538**
Option 1 ID : **264330613539**
Option 2 ID : **264330613541**
Option 3 ID : **264330613542**
Option 4 ID : **264330613540**
Status : **Answered**
Chosen Option : **1**

Q.8 स्कूल A और B में छात्रों की संख्या का अनुपात 5 : 8 है। यदि स्कूल A और B में छात्रों की संख्या में क्रमशः 20% और 15% की वृद्धि हो जाती है, तो क्रमशः स्कूल A और B में छात्रों का नया अनुपात ज्ञात कीजिए।

Ans
✘ 1. 12 : 13
✘ 2. 15 : 13
✔ 3. 15 : 23
✘ 4. 13 : 15

Question ID : **264330153843**
Option 1 ID : **264330602837**
Option 2 ID : **264330602835**
Option 3 ID : **264330602838**
Option 4 ID : **264330602836**
Status : **Answered**
Chosen Option : **3**

Q.9 15 व्यक्तियों के रहने के लिए एक शंक्वाकार तम्बू बनाया जाता है। प्रत्येक व्यक्ति के पास जमीन पर 5 वर्ग मीटर जगह है और सांस लेने के लिए 30 घन मीटर हवा होगी। शंक्वाकार तम्बू की ऊंचाई कितनी है?

Ans
✗ 1. 13 m
✗ 2. 22 m
✓ 3. 18 m
✗ 4. 15 m

Question ID : **264330156200**
Option 1 ID : **264330612199**
Option 2 ID : **264330612202**
Option 3 ID : **264330612201**
Option 4 ID : **264330612200**
Status : **Answered**
Chosen Option : **3**

Q.10 एक राजमार्ग पर दो स्थान A और B एक-दूसरे से 60 km की दूरी पर हैं। एक कार A से और दूसरी कार B से एक ही समय पर चलना शुरू करती हैं। यदि वे एक ही दिशा में चलती हैं, तो वे 6 घंटे में एक-दूसरे से मिलती हैं। यदि वे एक-दूसरे की ओर विपरीत दिशा में चलती हैं, तो वे 1 घंटे 30 मिनट में मिलती हैं। कारों की चाल ज्ञात कीजिए (km/h में)।

Ans
✗ 1. 25, 20
✗ 2. 15, 18
✗ 3. 15, 20
✓ 4. 25, 15

Question ID : **264330156006**
Option 1 ID : **264330611425**
Option 2 ID : **264330611426**
Option 3 ID : **264330611424**
Option 4 ID : **264330611423**
Status : **Answered**
Chosen Option : **4**

Q.11 एक पुलिसकर्मी एक चोर को 249 m की दूरी से देखता है। जब पुलिसकर्मी चोर का पीछा करना शुरू करता है तो चोर भी भागने लगता है। यह मानते हुए कि चोर की चाल 4 m/s और पुलिसकर्मी की चाल 7 m/s है, पुलिसकर्मी द्वारा पकड़े जाने से पहले चोर कितनी दूरी तय कर चुका होगा?

Ans
✓ 1. 332 m
✗ 2. 521 m
✗ 3. 747 m
✗ 4. 249 m

Question ID : **264330153881**
Option 1 ID : **264330602988**
Option 2 ID : **264330602987**
Option 3 ID : **264330602989**
Option 4 ID : **264330602990**
Status : **Answered**
Chosen Option : **1**

Q.12 एक बैंक अपनी जमाराशियों पर अर्धवार्षिक रूप से संयोजित 5% वार्षिक का चक्रवृद्धि ब्याज देता है। एक ग्राहक किसी वर्ष की 1 जनवरी और 1 जुलाई को प्रत्येक ₹2,400 की धनराशियां जमा करता है। वर्ष के अंत में उसे प्राप्त होने वाली धनराशि ज्ञात कीजिए।

Ans

✔ 1. ₹4,981.50

✘ 2. ₹181.50

✘ 3. ₹180.50

✘ 4. ₹4,081.50

Question ID : **264330153851**
Option 1 ID : **264330602869**
Option 2 ID : **264330602868**
Option 3 ID : **264330602867**
Option 4 ID : **264330602870**
Status : **Answered**
Chosen Option : **1**

Q.13 एक आईपीएल मैच में 22 खिलाड़ियों का औसत स्कोर 72 है। इन 22 खिलाड़ियों में से 10 खिलाड़ियों का औसत स्कोर 80 है, अगले 5 खिलाड़ियों का औसत स्कोर 75 है और बाकी 5 खिलाड़ियों का औसत स्कोर 55 है। शेष दो खिलाड़ियों का औसत स्कोर कितना है?

Ans

✔ 1. 67

✘ 2. 72

✘ 3. 80

✘ 4. 65

Question ID : **264330154042**
Option 1 ID : **264330603634**
Option 2 ID : **264330603633**
Option 3 ID : **264330603631**
Option 4 ID : **264330603632**
Status : **Answered**
Chosen Option : **1**

Q.14 18% की हानि के स्थान पर 12% की हानि पर एक वस्तु बेचने पर वस्तु ₹120 अधिक में बिकती है। इसका क्रय मूल्य ज्ञात कीजिए।

Ans

✔ 1. ₹ 2,000

✘ 2. ₹ 2,100

✘ 3. ₹ 1,800

✘ 4. ₹ 1,500

Question ID : **264330156073**
Option 1 ID : **264330611694**
Option 2 ID : **264330611691**
Option 3 ID : **264330611692**
Option 4 ID : **264330611693**
Status : **Answered**
Chosen Option : **1**

Q.15 रमन ने ₹1,00,000 में एक वस्तु खरीदी और उसे मोहित को ₹1,20,000 में बेच दिया। मोहित ने फिर वही वस्तु रश्मी को ₹1,00,000 में बेच दी। मोहित को कितने प्रतिशत हानि हुई?

Ans

✔ 1. $16\frac{2}{3}\%$

✘ 2. 15%

✘ 3. $18\frac{1}{3}\%$

✘ 4. 20%

Question ID : **264330155710**
Option 1 ID : **264330610244**
Option 2 ID : **264330610243**
Option 3 ID : **264330610245**
Option 4 ID : **264330610246**
Status : **Answered**
Chosen Option : **1**

Q.16 यदि चीनी के मूल्य में 12% की कमी होने के कारण अक्षत ₹1,200 में 7 kg चीनी अधिक खरीद सकता है, तो चीनी का वास्तविक मूल्य (₹ में) ज्ञात कीजिए। (दशमलव के 2 स्थानों तक सन्निकटित)

Ans

✘ 1. 26.35

✘ 2. 28.25

✘ 3. 25.79

✔ 4. 23.38

Question ID : **264330155732**
Option 1 ID : **264330610332**
Option 2 ID : **264330610331**
Option 3 ID : **264330610333**
Option 4 ID : **264330610334**
Status : **Answered**
Chosen Option : **4**

Q.17 संदीप एक दुकान तक 500 मीटर की दूरी 175 सेकंड में तय करता है। फिर वह एक दूसरी दुकान तक 400 मीटर की दूरी 125 सेकेंड में तय करता है। उसकी औसत चाल (m/s में) क्या है?

Ans

✘ 1. 3.5

✔ 2. 3

✘ 3. 2

✘ 4. 2.5

Question ID : **264330156214**
Option 1 ID : **264330612258**
Option 2 ID : **264330612257**
Option 3 ID : **264330612255**
Option 4 ID : **264330612256**
Status : **Answered**
Chosen Option : **2**

Q.18 y varies directly as x + 3 and y = 8, when x = 1. x varies inversely as z and x = 2 when z = 6. Find the relation between y and z.

Ans

✗ 1. $(y-6)/z = 24$

✗ 2. $(y-6)/z = 12$

✗ 3. $z(y-6) = 12$

✓ 4. $z(y-6) = 24$

Question ID : **264330153847**
Option 1 ID : **264330602853**
Option 2 ID : **264330602851**
Option 3 ID : **264330602852**
Option 4 ID : **264330602854**
Status : **Answered**
Chosen Option : **1**

Q.19 $\dfrac{\left[\frac{1}{5} \div \frac{1}{5} \times \frac{1}{5}\right] \times \frac{1}{5}}{\left[\frac{1}{9} + \frac{1}{9} \times \frac{1}{9}\right] \times \frac{1}{10}} + \left(1 - \frac{6}{25}\right)$ का मान क्या है?

Ans

✗ 1. 1

✗ 2. 3

✓ 3. 4

✗ 4. 2

Question ID : **264330153754**
Option 1 ID : **264330602482**
Option 2 ID : **264330602480**
Option 3 ID : **264330602479**
Option 4 ID : **264330602481**
Status : **Answered**
Chosen Option : **3**

Q.20

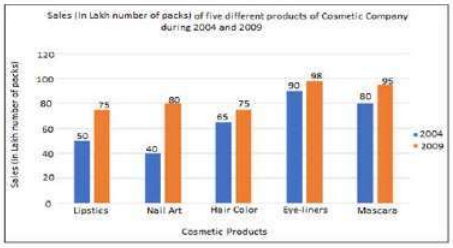

निम्नलिखित दंड आलेख में 2004 और 2009 के बीच एक कंपनी द्वारा पांच कॉस्मेटिक उत्पादों की बिक्री को (पैक की लाख संख्या में) दर्शाया गया है। दंड आलेख का अध्ययन कीजिए और उसके आधार पर प्रश्न का उत्तर दीजिए।

संदर्भ: Sales (in lakh number of packs) of five different products of Cosmetic company during 2004 and 2009 = 2004 और 2009 के दौरान कॉस्मेटिक कंपनी के पांच अलग-अलग उत्पादों की बिक्री (पैक की लाख संख्या में), Sales (in lakh number of packs) = बिक्री (पैक की लाख संख्या में), Cosmetic products = कॉस्मेटिक उत्पाद, Lipstics - लिपस्टिक, Nail Art - नैल आर्ट, Hair color - हैयर कलर, Eye-liners - आइ लाइनर, Mascara - मसकारा

2004 की तुलना में 2009 में सभी कॉस्मेटिक उत्पादों की मिलाकर औसत बिक्री में प्रतिशत वृद्धि (निकटतम पूर्णांक तक सन्निकटित) कितनी है?

Ans
✗ 1. 33%
✓ 2. 30%
✗ 3. 28%
✗ 4. 36%

Question ID : **264330153781**
Option 1 ID : **264330602587**
Option 2 ID : **264330602589**
Option 3 ID : **264330602590**
Option 4 ID : **264330602588**
Status : **Answered**
Chosen Option : **2**

Section : **Reasoning Ability and Problem Solving**

Q.1 दी गई श्रृंखला में प्रश्न चिह्न '?' के स्थान पर क्या आना चाहिए?

227 226 218 191 127 ?

Ans
✗ 1. 3
✗ 2. 4
✗ 3. 1
✓ 4. 2

Question ID : **264330151559**
Option 1 ID : **264330593865**
Option 2 ID : **264330593866**
Option 3 ID : **264330593863**
Option 4 ID : **264330593864**
Status : **Answered**
Chosen Option : **4**

Q.2 PD 17, TH 19 से एक निश्चित प्रकार से संबंधित है। उसी प्रकार, HK 23, LO 29 से संबंधित है। समान तर्क का अनुसरण करते हुए FJ 11 निम्नलिखित में से किससे संबंधित है?

Ans
✔ 1. JN 13
✘ 2. IM 13
✘ 3. IN 15
✘ 4. HL 17

Question ID : **264330151673**
Option 1 ID : **264330594319**
Option 2 ID : **264330594322**
Option 3 ID : **264330594320**
Option 4 ID : **264330594321**
Status : **Answered**
Chosen Option : **1**

Q.3 नीचे दिए गए कथन/कथनों और निष्कर्षों को ध्यानपूर्वक पढ़िए। आपको मानना है कि दिए गए कथन सत्य हैं चाहे वे समान्यतः ज्ञात तथ्यों से अलग प्रतीत होते हों। आपको निश्चय करना है कि कौन-सा/कौन-से निष्कर्ष तार्किक रूप से दिए गए कथन/कथनों के अनुसार है/हैं।
कथन: कुछ गाय, कौवे हैं। कुछ कौवे, हाथी हैं।
निष्कर्ष:
(I) कुछ गाय, हाथी हैं।
(II) सभी कौवे, हाथी हैं।

Ans
✘ 1. दोनों निष्कर्ष (I) और (II) कथनों के अनुसार हैं।
✘ 2. केवल निष्कर्ष (I) कथनों के अनुसार है।
✔ 3. न तो निष्कर्ष (I) और न ही (II) कथनों के अनुसार है।
✘ 4. केवल निष्कर्ष (II) कथनों के अनुसार है।

Question ID : **264330154426**
Option 1 ID : **264330605170**
Option 2 ID : **264330605167**
Option 3 ID : **264330605169**
Option 4 ID : **264330605168**
Status : **Answered**
Chosen Option : **3**

Q.4 यदि 'A' का अर्थ '+', 'B' का अर्थ '×', 'C' का अर्थ '÷' और 'D' का अर्थ '-' है, तो निम्नलिखित समीकरण में प्रश्न चिन्ह (?) के स्थान पर क्या आएगा?
27 B 3 C (54 A 2) B 5 D 55 = ?

Ans
✘ 1. 153
✘ 2. 167
✔ 3. 161
✘ 4. 159

Question ID : **264330151787**
Option 1 ID : **264330594776**
Option 2 ID : **264330594778**
Option 3 ID : **264330594775**
Option 4 ID : **264330594777**
Status : **Answered**
Chosen Option : **3**

Q.5

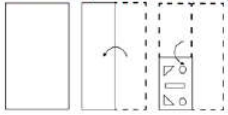

निम्नलिखित आकृतियों में एक कागज़ के टुकड़े को मोड़ने के क्रम और मुड़े हुए कागज़ को काटने के तरीके को दर्शाया गया है। खोलने पर यह कागज़ कैसा दिखाई देगा?

Ans

✗ 1.

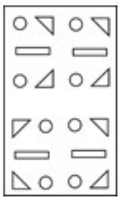

✗ 2.

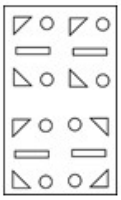

✗ 3.

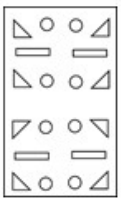

✓ 4.

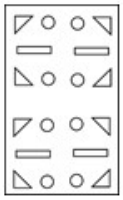

Question ID : **264330155611**
Option 1 ID : **264330609848**
Option 2 ID : **264330609847**
Option 3 ID : **264330609849**
Option 4 ID : **264330609850**
Status : **Answered**
Chosen Option : **4**

Q.6 दी गई श्रृंखला में प्रश्न चिह्न '?' के स्थान पर क्या आना चाहिए?

108 103 98 93 88 ?

Ans

✓ 1. 83

✗ 2. 82

✗ 3. 84

✗ 4. 81

Question ID : **264330151550**
Option 1 ID : **264330593829**
Option 2 ID : **264330593828**
Option 3 ID : **264330593830**
Option 4 ID : **264330593827**
Status : **Answered**
Chosen Option : **1**

Q.7 एक निश्चित तर्क के अनुसार 2, 5 से संबंधित है। समान तर्क के अनुसार, 6, 37 से संबंधित है। समान तर्क का अनुसरण करते हुए 9 निम्नलिखित में से किससे संबंधित है?

Ans
✗ 1. 84
✗ 2. 83
✓ 3. 82
✗ 4. 81

Question ID : **264330151595**
Option 1 ID : **264330594010**
Option 2 ID : **264330594009**
Option 3 ID : **264330594008**
Option 4 ID : **264330594007**
Status : **Answered**
Chosen Option : **3**

Q.8 एक निश्चित कूट भाषा में, 'CRAFT' को 'DSBGU' लिखा जाता है और 'FRIDAY' को 'GSJEBZ' लिखा जाता है। उस कूट भाषा में 'MANGO' को कैसे लिखा जाएगा?

Ans
✗ 1. MCOGP
✗ 2. NCOGQ
✓ 3. NBOHP
✗ 4. MBPGQ

Question ID : **264330155811**
Option 1 ID : **264330610649**
Option 2 ID : **264330610647**
Option 3 ID : **264330610650**
Option 4 ID : **264330610648**
Status : **Answered**
Chosen Option : **3**

Q.9 एक निश्चित कूट भाषा में, 'DROP' को '9375' लिखा जाता है और 'POND' को '7839' लिखा जाता है। उसी कूट भाषा में 'N' को कैसे लिखा जाएगा?

Ans
✗ 1. 3
✓ 2. 8
✗ 3. 7
✗ 4. 9

Question ID : **264330151710**
Option 1 ID : **264330594467**
Option 2 ID : **264330594470**
Option 3 ID : **264330594468**
Option 4 ID : **264330594469**
Status : **Answered**
Chosen Option : **2**

Q.10 यदि '+' और '-' को आपस में बदल दिया जाए तथा '×' और '÷' को आपस में बदल दिया जाए तो निम्नलिखित समीकरण में (?) के स्थान पर क्या आएगा?

$83 \div 17 \div 4 - 64 \times 16 = ?$

Ans

✗ 1. 9

✓ 2. 19

✗ 3. 18

✗ 4. 29

Question ID : **264330155670**
Option 1 ID : **264330610086**
Option 2 ID : **264330610085**
Option 3 ID : **264330610083**
Option 4 ID : **264330610084**
Status : **Answered**
Chosen Option : **2**

Q.11 दी गई श्रृंखला में प्रश्न चिन्ह '?' के स्थान पर क्या आना चाहिए?

8 27 84 255 768 ?

Ans

✗ 1. 2271

✓ 2. 2307

✗ 3. 2235

✗ 4. 2297

Question ID : **264330151497**
Option 1 ID : **264330593616**
Option 2 ID : **264330593618**
Option 3 ID : **264330593615**
Option 4 ID : **264330593617**
Status : **Answered**
Chosen Option : **2**

Q.12 यदि 4 दिसंबर 1987 को शुक्रवार है, तो 12 दिसंबर 2009 को सप्ताह का कौन-सा दिन होगा?

Ans

✗ 1. शुक्रवार

✗ 2. बुधवार

✗ 3. रविवार

✓ 4. शनिवार

Question ID : **264330154357**
Option 1 ID : **264330604892**
Option 2 ID : **264330604891**
Option 3 ID : **264330604894**
Option 4 ID : **264330604893**
Status : **Answered**
Chosen Option : **4**

Q.13 नीचे दिए गए कथनों और निष्कर्षों को ध्यानपूर्वक पढ़िए। आपको मानना है कि दिए गए कथन सत्य हैं चाहे वे समान्यतः ज्ञात तथ्यों से अलग प्रतीत होते हों। आपको निश्चय करना है कि कौन-सा/कौन-से निष्कर्ष तार्किक रूप से दिए गए कथनों के अनुसार है/हैं।

कथन: कुछ अक्षर, कुर्सियां हैं। कुछ कुर्सियां, ऊंची हैं। सभी ऊंची, इमारतें हैं।

निष्कर्ष I: कुछ अक्षर, इमारतें हैं।
निष्कर्ष II: कुछ ऊंची, इमारतें हैं।

Ans

✗ 1. दोनों निष्कर्ष (I) और (II) कथनों के अनुसार हैं।

✓ 2. केवल निष्कर्ष (II) कथनों के अनुसार है।

✗ 3. न तो निष्कर्ष (I) और न ही (II) कथनों के अनुसार है।

✗ 4. केवल निष्कर्ष (I) कथनों के अनुसार है।

Question ID : **264330155924**
Option 1 ID : **264330611102**
Option 2 ID : **264330611100**
Option 3 ID : **264330611101**
Option 4 ID : **264330611099**
Status : **Answered**
Chosen Option : **2**

Q.14 अंग्रेजी वर्णमाला क्रम के आधार पर दी गई श्रृंखला में प्रश्न चिह्न (?) के स्थान पर क्या आना चाहिए?

JVC, LXD, NZE, PBF, ?

Ans

✗ 1. QDH

✗ 2. SCH

✓ 3. RDG

✗ 4. QCF

Question ID : **264330155772**
Option 1 ID : **264330610493**
Option 2 ID : **264330610494**
Option 3 ID : **264330610492**
Option 4 ID : **264330610491**
Status : **Answered**
Chosen Option : **3**

Q.15 अंग्रेजी वर्णमाला क्रम के आधार पर दी गई श्रृंखला में प्रश्न चिह्न (?) के स्थान पर क्या आना चाहिए?

BPR, FRV, JTZ, NVD, ?

Ans

✗ 1. QXG

✓ 2. RXH

✗ 3. SXI

✗ 4. QYG

Question ID : **264330155780**
Option 1 ID : **264330610524**
Option 2 ID : **264330610526**
Option 3 ID : **264330610523**
Option 4 ID : **264330610525**
Status : **Answered**
Chosen Option : **2**

Q.16

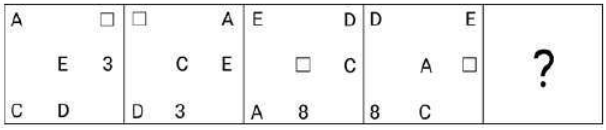

यदि निम्नलिखित आकृति श्रृंखला को जारी रखना हो तो कौन-सी आकृति प्रश्न चिन्ह (?) के स्थान पर आनी चाहिए?

Ans

✔ 1. 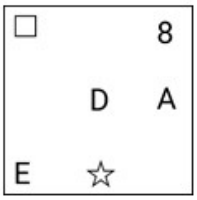

✘ 2. 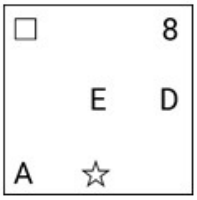

✘ 3. 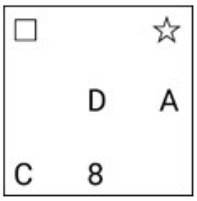

✘ 4. 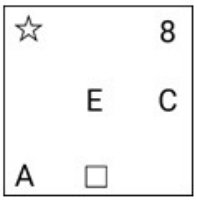

Question ID : **264330154766**
Option 1 ID : **264330606530**
Option 2 ID : **264330606528**
Option 3 ID : **264330606527**
Option 4 ID : **264330606529**
Status : **Answered**
Chosen Option : **1**

Q.17 अंग्रेजी वर्णमाला क्रम के आधार पर दी गई श्रृंखला में प्रश्न चिह्न (?) के स्थान पर क्या आना चाहिए?

ZKP, DHR, HET, LBV, ?

Ans

✔ 1. PYX

✘ 2. RYX

✘ 3. QZY

✘ 4. QYZ

Question ID : **264330155802**
Option 1 ID : **264330610612**
Option 2 ID : **264330610613**
Option 3 ID : **264330610611**
Option 4 ID : **264330610614**
Status : **Answered**
Chosen Option : **1**

Q.18 रंजन, परी, यश, चारू, रीतू और गुंजन एक वृत्ताकार मेज के चारों ओर केंद्र की ओर मुख करके बैठे हैं।
रंजन, परी के बाईं ओर से तीसरे स्थान पर बैठा है। यश, रंजन के बाईं ओर से दूसरे स्थान पर बैठा है। चारु, रंजन के दाईं ओर से दूसरे स्थान पर बैठी है। रीतू, चारु की निकटतम पड़ोसी है।
परी के दाईं ओर से दूसरे स्थान पर कौन बैठा/बैठी है?

Ans

✔ 1. गुंजन

✘ 2. यश

✘ 3. चारू

✘ 4. रीतू

Question ID : **264330155655**
Option 1 ID : **264330610023**
Option 2 ID : **264330610025**
Option 3 ID : **264330610026**
Option 4 ID : **264330610024**
Status : **Answered**
Chosen Option : **1**

Q.19 उस समुच्चय को चुनिए जिसमें संख्याएँ ठीक उसी प्रकार संबंधित हैं जिस प्रकार निम्नलिखित समुच्चयों की संख्याएँ संबंधित हैं।

(ध्यान दें: संख्याओं को उनके घटक अंकों में अलग-अलग किए बिना, पूर्ण संख्याओं पर संक्रियाएँ की जानी चाहिए। उदा. 13 – संख्या 13 पर संक्रियाएँ जैसे 13 को जोड़ना/घटाना/गुणा करना आदि किया जा सकता है। 13 को 1 और 3 में अलग-अलग करने की और फिर 1 और 3 पर गणितीय संक्रियाएँ करने की अनुमति नहीं है।)

(32, 99, 67)

(22, 77 ,55)

Ans

✔ 1. 23, 87, 64

✘ 2. 53, 98, 33

✘ 3. 12, 45, 14

✘ 4. 35, 87, 12

Question ID : **264330151613**
Option 1 ID : **264330594080**
Option 2 ID : **264330594082**
Option 3 ID : **264330594079**
Option 4 ID : **264330594081**
Status : **Answered**
Chosen Option : **1**

Q.20

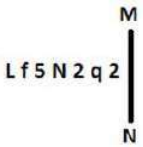

दी गई आकृति के उस सही दर्पण प्रतिबिंब को चुनिए, जो नीचे दर्शाए गए अनुसार दर्पण को MN पर रखने पर बनेगा।

Ans

✗ 1. 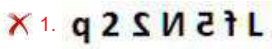

✓ 2. 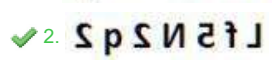

✗ 3. 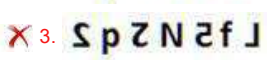

✗ 4. 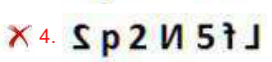

Question ID : **264330151522**
Option 1 ID : **264330593716**
Option 2 ID : **264330593717**
Option 3 ID : **264330593718**
Option 4 ID : **264330593715**
Status : **Answered**
Chosen Option : **2**

Section : **General Awareness**

Q.1 **1931 में भारतीय राष्ट्रीय कांग्रेस द्वारा कौन-सा ध्वज अपनाया गया था?**

Ans

✓ 1. खादी द्वारा निर्मित चरखा चिन्ह वाला तिरंगा ध्वज

✗ 2. कपड़े से निर्मित नीले रंग का ध्वज

✗ 3. चरखा चिन्ह वाला एक रंग का ध्वज

✗ 4. कपड़े द्वारा निर्मित चरखे वाला दो रंग का ध्वज

Question ID : **264330160880**
Option 1 ID : **264330630853**
Option 2 ID : **264330630852**
Option 3 ID : **264330630851**
Option 4 ID : **264330630854**
Status : **Answered**
Chosen Option : **1**

Q.2 **जब किसी अर्थव्यवस्था की 'सीमा-पार आर्थिक गतिविधियों (trans-boundary economic activities)' और मूल्यह्रास पर विचार किया जाता है , तो समग्र आकलन (aggregate measure) को _____के रूप में जाना जाता है।**

Ans

✗ 1. GDP

✗ 2. NNP

✓ 3. GNP

✗ 4. PCI

Question ID : **264330166033**
Option 1 ID : **264330651208**
Option 2 ID : **264330651209**
Option 3 ID : **264330651207**
Option 4 ID : **264330651210**
Status : **Answered**
Chosen Option : **2**

Q.3 पथ या सड़क विक्रेताओं (street vendors) के वित्तीय समावेशन के लिए भारत सरकार द्वारा शुरू की गई योजना का नाम क्या है, जिसकी वर्षगांठ का समारोह 9 जुलाई से 31 जुलाई 2022 तक आयोजित किया गया था?

Ans
- ✗ 1. पीएम आवासनिधि योजना (PM AVASNidhi Scheme)
- ✗ 2. पीएम स्वाधीन योजना (PM SVAdhin Scheme)
- ✓ 3. पीएम स्वनिधि योजना (PM SVANidhi Scheme)
- ✗ 4. पीएम स्वाधार योजना (PM SVAdhar Scheme)

Question ID : **264330161411**
Option 1 ID : **264330632971**
Option 2 ID : **264330632973**
Option 3 ID : **264330632972**
Option 4 ID : **264330632974**
Status : **Answered**
Chosen Option : **3**

Q.4 भारत में राष्ट्रीय खेल दिवस किस तिथि को मनाया जाता है?

Ans
- ✗ 1. 6 दिसंबर
- ✓ 2. 29 अगस्त
- ✗ 3. 14 नवंबर
- ✗ 4. 1 सितंबर

Question ID : **264330158233**
Option 1 ID : **264330620294**
Option 2 ID : **264330620291**
Option 3 ID : **264330620293**
Option 4 ID : **264330620292**
Status : **Answered**
Chosen Option : **2**

Q.5 तमिलनाडु के _____ ने मार्च 2023 में दूसरी एएफआई राष्ट्रीय कूद प्रतियोगिता (AFI National Jumps Competition) में पुरुषों की लंबी कूद में राष्ट्रीय रिकॉर्ड बनाया।

Ans
- ✗ 1. सुरेश बाबू
- ✗ 2. मुरली श्रीशंकर
- ✓ 3. जेस्विन एल्ड्रिन
- ✗ 4. अनीस याहिया

Question ID : **264330161440**
Option 1 ID : **264330633090**
Option 2 ID : **264330633087**
Option 3 ID : **264330633088**
Option 4 ID : **264330633089**
Status : **Answered**
Chosen Option : **2**

Q.6 नीति आयोग (NITI Aayog) की पहली बहुआयामी गरीबी सूचकांक (MPI) 2021 रिपोर्ट के अनुसार, भारत में कौन-सा राज्य चौथे स्थान पर है?

Ans
✔ 1. मध्य प्रदेश
✘ 2. मेघालय
✘ 3. असम
✘ 4. हिमाचल प्रदेश

Question ID : **264330166020**
Option 1 ID : **264330651157**
Option 2 ID : **264330651156**
Option 3 ID : **264330651155**
Option 4 ID : **264330651158**
Status : **Not Answered**
Chosen Option : **--**

Q.7 हमारे पहले प्रधान मंत्री कौन थे?

Ans
✔ 1. जवाहर लाल नेहरू
✘ 2. इंदिरा गांधी
✘ 3. राजेन्द्र प्रसाद
✘ 4. गुलजारीलाल नंदा

Question ID : **264330159912**
Option 1 ID : **264330626997**
Option 2 ID : **264330626995**
Option 3 ID : **264330626996**
Option 4 ID : **264330626998**
Status : **Answered**
Chosen Option : **1**

Q.8 निम्नलिखित युग्मों में से कौन-सा युग्म दो अदिश राशियों को दर्शाता है?

Ans
✔ 1. दूरी और चाल
✘ 2. विद्युत क्षेत्र और बल
✘ 3. रेखीय संवेग और त्वरण
✘ 4. संवेग और कोणीय वेग

Question ID : **264330157781**
Option 1 ID : **264330618486**
Option 2 ID : **264330618485**
Option 3 ID : **264330618483**
Option 4 ID : **264330618484**
Status : **Answered**
Chosen Option : **3**

Q.9 स्टैच्यू ऑफ यूनिटी निम्नलिखित में से किस राज्य में स्थित है?

Ans
✗ 1. राजस्थान
✓ 2. गुजरात
✗ 3. पंजाब
✗ 4. महाराष्ट्र

Question ID : **264330160774**
Option 1 ID : **264330630429**
Option 2 ID : **264330630428**
Option 3 ID : **264330630427**
Option 4 ID : **264330630430**
Status : **Answered**
Chosen Option : **2**

Q.10 'विंग्स ऑफ फायर (Wings of Fire)' भारत के किस पूर्व राष्ट्रपति की आत्मकथा है?

Ans
✓ 1. ए. पी. जे. अब्दुल कलाम
✗ 2. वी. वी. गिरि
✗ 3. शंकर दयाल शर्मा
✗ 4. जाकिर हुसैन

Question ID : **264330160963**
Option 1 ID : **264330631184**
Option 2 ID : **264330631185**
Option 3 ID : **264330631186**
Option 4 ID : **264330631183**
Status : **Answered**
Chosen Option : **1**

Q.11 भारतीय सविधान की कौन-सी अनुसूची संघ और राज्यों (Union and the states) के बीच शक्तियों के विभाजन से संबंधित है?

Ans
✗ 1. दूसरी
✗ 2. पांचवीं
✗ 3. नौवीं
✓ 4. सातवीं

Question ID : **264330159896**
Option 1 ID : **264330626931**
Option 2 ID : **264330626932**
Option 3 ID : **264330626934**
Option 4 ID : **264330626933**
Status : **Answered**
Chosen Option : **4**

Q.12 भारत के निम्नलिखित पार्श्व गायकों में से किसे 2009 में पद्म श्री और 2016 में पद्म भूषण प्राप्त हुआ?

Ans
✓ 1. उदित नारायण झा
✗ 2. कुमार शानू भट्टाचार्य
✗ 3. सोनू निगम
✗ 4. अभिजीत भट्टाचार्य

Question ID : **264330161769**
Option 1 ID : **264330634405**
Option 2 ID : **264330634404**
Option 3 ID : **264330634406**
Option 4 ID : **264330634403**
Status : **Not Answered**
Chosen Option : **--**

Q.13 निम्नलिखित में से कौन-सी पर्वतमाला राजस्थान राज्य से सम्बंधित है?

Ans
- ✗ 1. विंध्य पर्वतमाला
- ✗ 2. सतपुड़ा पर्वतमाला
- ✗ 3. सह्याद्रि पर्वतमाला
- ✓ 4. अरावली पर्वतमाला

Question ID : **264330161530**
Option 1 ID : **264330633449**
Option 2 ID : **264330633447**
Option 3 ID : **264330633450**
Option 4 ID : **264330633448**
Status : **Answered**
Chosen Option : **4**

Q.14 निम्नलिखित में से 'रिवोल्यूशन 2020' (Revolution 2020) पुस्तक के लेखक कौन हैं?

Ans
- ✓ 1. चेतन भगत
- ✗ 2. सिद्धार्थ सरमा
- ✗ 3. उमर अहमद
- ✗ 4. जॉय गोस्वामी

Question ID : **264330155459**
Option 1 ID : **264330609239**
Option 2 ID : **264330609241**
Option 3 ID : **264330609240**
Option 4 ID : **264330609242**
Status : **Answered**
Chosen Option : **1**

Q.15 निम्नलिखित में से क्या प्रयोज्य आय (disposable income) को दर्शाता है?

Ans
- ✗ 1. किसी अर्थव्यवस्था में व्यवसायों और निगमों द्वारा अर्जित कुल आय
- ✗ 2. करों और अन्य कटौतियों से पहले व्यक्तियों और परिवारों द्वारा अर्जित कुल आय
- ✗ 3. व्य ि यों द्वारा अपने स्वयं के व्यवसाय या स्वरोजगार के माध्यम से अर्जित आय
- ✓ 4. करों और अन्य कटौतियों के बाद व्यक्तियों और परिवारों द्वारा अर्जित आय

Question ID : **264330157319**
Option 1 ID : **264330616639**
Option 2 ID : **264330616640**
Option 3 ID : **264330616642**
Option 4 ID : **264330616641**
Status : **Not Answered**
Chosen Option : **--**

Q.16 FIFA U-17 महिला विश्व कप 2022 में कितने देशों ने भाग लिया?

Ans
✔ 1. 16
✘ 2. 14
✘ 3. 18
✘ 4. 12

Question ID : **264330158227**
Option 1 ID : **264330620269**
Option 2 ID : **264330620268**
Option 3 ID : **264330620270**
Option 4 ID : **264330620267**
Status : **Answered**
Chosen Option : **2**

Q.17 निम्नलिखित में से किस राज्य में शीत ऋतु के दौरान वर्षा होती है?

Ans
✘ 1. महाराष्ट्र
✔ 2. तमिलनाडु
✘ 3. झारखंड
✘ 4. राजस्थान

Question ID : **264330161308**
Option 1 ID : **264330632561**
Option 2 ID : **264330632562**
Option 3 ID : **264330632559**
Option 4 ID : **264330632560**
Status : **Answered**
Chosen Option : **2**

Q.18 निम्नलिखित में से कौन-सा विटामिन/पोषक तत्व नवजात शिशु के मस्ति और रीढ़ की हड्डी के प्रमुख जन्म दोषों को रोकता है?

Ans
✘ 1. विटामिन E
✘ 2. विटामिन A
✔ 3. फोलिक अम्ल
✘ 4. विटामिन C

Question ID : **264330156611**
Option 1 ID : **264330613833**
Option 2 ID : **264330613831**
Option 3 ID : **264330613834**
Option 4 ID : **264330613832**
Status : **Answered**
Chosen Option : **4**

Q.19 प्रसिद्ध _____ लोक नृत्य कलाकार डोमार सिंह कुंवर (Domar Singh Kunwar), जिन्होंने पांच दशकों से अधिक समय तक नृत्य की परंपरा को संरक्षित करने के लिए अपना जीवन समर्पित किया है, को पद्म श्री 2023 से सम्मानित किया गया।

Ans
- ✗ 1. पंडवानी (Pandwani)
- ✓ 2. नाट्य नाचा (Natya Nacha)
- ✗ 3. राऊत नाचा (Raut Nacha)
- ✗ 4. सूवा (Soowa)

Question ID : **264330160803**
Option 1 ID : **264330630544**
Option 2 ID : **264330630543**
Option 3 ID : **264330630545**
Option 4 ID : **264330630546**
Status : **Not Answered**
Chosen Option : **--**

Q.20 निम्नलिखित में से किस संगीत निर्देशक ने वर्ष 2009 में ऑस्कर पुरस्कार जीता?

Ans
- ✗ 1. बप्पी लहरी
- ✗ 2. राजेश रोशन
- ✓ 3. ए.आर. रहमान
- ✗ 4. विशाल भारद्वाज

Question ID : **264330155503**
Option 1 ID : **264330609417**
Option 2 ID : **264330609416**
Option 3 ID : **264330609415**
Option 4 ID : **264330609418**
Status : **Answered**
Chosen Option : **3**

Q.21 राष्ट्रीय बहुआयामी गरीबी सूचकांक 2021 के अनुसार, किस राज्य की जनसंख्या का बहुआयामी गरीब प्रतिशत सबसे कम है?

Ans
- ✓ 1. केरल
- ✗ 2. मध्यप्रदेश
- ✗ 3. राजस्थान
- ✗ 4. उत्तरप्रदेश

Question ID : **264330160169**
Option 1 ID : **264330628018**
Option 2 ID : **264330628015**
Option 3 ID : **264330628016**
Option 4 ID : **264330628017**
Status : **Answered**
Chosen Option : **1**

Q.22 कौन-सा त्योहार छत्तीसगढ़ और ओडिशा की मिश्रित समृद्ध संस्कृति को सामने लाता है?

Ans
✗ 1. रथयात्रा (Rath Yatra)
✗ 2. माधवपुर मेला (Madhavpur fair)
✓ 3. बस्तर गोंचा (Bastar Goncha)
✗ 4. शूलिनी मेला (Shoolini fair)

Question ID : **264330159083**
Option 1 ID : **264330623693**
Option 2 ID : **264330623694**
Option 3 ID : **264330623692**
Option 4 ID : **264330623691**
Status : **Answered**
Chosen Option : **1**

Q.23 निम्नलिखित में से कुचिपुड़ी की श्री साईं नटराज अकादमी (Sri Sai Nataraja Academy of Kuchipudi) के संस्थापक सदस्य कौन थे जो कुचिपुड़ी में प्रशिक्षण और उच्च शिक्षा प्रदान करती है?

Ans
✗ 1. कौशल्या रेड्डी
✓ 2. पी रमादेवी
✗ 3. यामिनी कृष्णमूर्ति
✗ 4. अपर्णा सतीसन

Question ID : **264330155483**
Option 1 ID : **264330609336**
Option 2 ID : **264330609337**
Option 3 ID : **264330609335**
Option 4 ID : **264330609338**
Status : **Answered**
Chosen Option : **3**

Q.24 भारत रक्षा अधिनियम (Defence of India Act) कब लागू किया गया था?

Ans
✗ 1. 1920
✗ 2. 1921
✗ 3. 1918
✓ 4. 1915

Question ID : **264330160878**
Option 1 ID : **264330630845**
Option 2 ID : **264330630846**
Option 3 ID : **264330630844**
Option 4 ID : **264330630843**
Status : **Not Answered**
Chosen Option : **--**

Q.25 वसंत ऋतु के आगमन पर _____ गांव 'बागुरुम्बा (Bagurumba)' के मधुर गायन से झूम उठता हैं।

Ans
1. कार्बी (Karbi)
2. खासी (Khasi)
3. गारो (Garo)
4. बोडो (Bodo) ✔

Question ID : **264330160796**
Option 1 ID : **264330630518**
Option 2 ID : **264330630515**
Option 3 ID : **264330630517**
Option 4 ID : **264330630516**
Status : **Marked For Review**
Chosen Option : **1**

Section : **English Language and Comprehension**

Q.1 **Select the most appropriate idiom to fill in the blank.**
Rahul speaks easily in front of a small group, but he seems _____ before a large audience.

Ans
1. ill-disposed to
2. man of ill repute
3. think ill of
4. ill at ease ✔

Question ID : **264330153103**
Option 1 ID : **264330599978**
Option 2 ID : **264330599975**
Option 3 ID : **264330599976**
Option 4 ID : **264330599977**
Status : **Answered**
Chosen Option : **2**

Q.2 **Parts of the given sentence have been underlined. One of them contains an error. The underlined parts are given as options with some changes. Select the option that correctly rectifies the error.**
Sohan is <u>the</u> <u>older</u> brother <u>of my</u> <u>best</u> friend.

Ans
1. to my
2. elder ✔
3. good
4. an

Question ID : **264330153173**
Option 1 ID : **264330600253**
Option 2 ID : **264330600252**
Option 3 ID : **264330600254**
Option 4 ID : **264330600251**
Status : **Answered**
Chosen Option : **2**

Q.3 Select the most appropriate meaning of the given idiom.
Beat around the bush

Ans
✗ 1. To avoid people
✗ 2. To have patience
✗ 3. To talk about important things
✓ 4. To avoid talking about what is important

Question ID : **264330152723**
Option 1 ID : **264330598492**
Option 2 ID : **264330598491**
Option 3 ID : **264330598493**
Option 4 ID : **264330598494**
Status : **Answered**
Chosen Option : **4**

Q.4 Identify and correct the INCORRECTLY spelt word in the given sentence.
Sliding each bead from one side to the other, the student used the abacus to count out the nember of days in a week.

Ans
✓ 1. number
✗ 2. beed
✗ 3. Slaiding
✗ 4. abacuss

Question ID : **264330153598**
Option 1 ID : **264330601882**
Option 2 ID : **264330601880**
Option 3 ID : **264330601879**
Option 4 ID : **264330601881**
Status : **Answered**
Chosen Option : **1**

Q.5 Select the most appropriate meaning of the underlined segment in the given sentence.
I can't believe you <u>let the cat out of the bag</u> about my surprise party!

Ans
✗ 1. Ask a question
✗ 2. Make a joke
✗ 3. Keep a secret
✓ 4. Reveal a secret

Question ID : **264330152684**
Option 1 ID : **264330598342**
Option 2 ID : **264330598341**
Option 3 ID : **264330598339**
Option 4 ID : **264330598340**
Status : **Answered**
Chosen Option : **4**

Q.6 **There is a spelling error in the given sentence. Select the option that contains the INCORRECTLY spelt word.**
As per manager's opinion, the laser sprinkler malfuntioned.

Ans
✔ 1. malfuntioned
✘ 2. laser
✘ 3. sprinkler
✘ 4. opinion

Question ID : **264330152840**
Option 1 ID : **264330598954**
Option 2 ID : **264330598952**
Option 3 ID : **264330598953**
Option 4 ID : **264330598951**
Status : **Answered**
Chosen Option : **1**

Q.7 **Select the most appropriate option that can substitute the underlined word in the following sentence.**
They <u>serve</u> stuffed garlic bread and molten chocolate in the birthday party of their son, Parth, last week.

Ans
✘ 1. are serving
✔ 2. served
✘ 3. be served
✘ 4. serves

Question ID : **264330152576**
Option 1 ID : **264330597910**
Option 2 ID : **264330597909**
Option 3 ID : **264330597908**
Option 4 ID : **264330597907**
Status : **Answered**
Chosen Option : **2**

Q.8 **Select the most appropriate idiom for the following sentence.**
He made the business profitable from unprofitable in about a year of joining.

Ans
✘ 1. Still waters run deep
✘ 2. Throw up
✔ 3. Where there is a will, there is a way
✘ 4. Easy come, easy go

Question ID : **264330141304**
Option 1 ID : **264330553553**
Option 2 ID : **264330553552**
Option 3 ID : **264330553554**
Option 4 ID : **264330553551**
Status : **Answered**
Chosen Option : **3**

Q.9 **Parts of the following sentence have been underlined and given as options. Select the option that contains a misspelt word.**
Obesity is rapidly becoming the leading cause of prevantable deaths in the United States.

Ans
✗ 1. rapidly
✗ 2. obesity
✓ 3. prevantable
✗ 4. leading

Question ID : **264330151837**
Option 1 ID : **264330594976**
Option 2 ID : **264330594975**
Option 3 ID : **264330594978**
Option 4 ID : **264330594977**
Status : **Answered**
Chosen Option : **3**

Q.10 **Parts of the following sentence have been underlined and given as options. Select the option that contains an error.**
We think of the past history of the world as fixed but of the future as undecided and open to a wealth off possibilities.

Ans
✗ 1. as fixed
✗ 2. as undecided
✓ 3. wealth off
✗ 4. of the past

Question ID : **264330153203**
Option 1 ID : **264330600372**
Option 2 ID : **264330600374**
Option 3 ID : **264330600373**
Option 4 ID : **264330600371**
Status : **Answered**
Chosen Option : **3**

Q.11 **Select the most appropriate ANTONYM of the given word.**
Amiable

Ans
✓ 1. Unfriendly
✗ 2. dyful
✗ 3. Sad
✗ 4. Restless

Question ID : **264330151914**
Option 1 ID : **264330595271**
Option 2 ID : **264330595274**
Option 3 ID : **264330595272**
Option 4 ID : **264330595273**
Status : **Answered**
Chosen Option : **1**

Q.12 **Select the most appropriate option that can substitute the underlined segment in the given sentence. If there is no need to substitute it, select 'No improvement required'.**
Newton, after seeing the apple falling from a tree, <u>began to wonder whether if</u> it moved towards the earth and not upwards towards the sky.

Ans
✗ 1. No improvement required
✓ 2. began to wonder why
✗ 3. began to wondering if
✗ 4. began his wondering how

Question ID : **264330152668**
Option 1 ID : **264330598278**
Option 2 ID : **264330598275**
Option 3 ID : **264330598276**
Option 4 ID : **264330598277**
Status : **Answered**
Chosen Option : **2**

Q.13 **Select the most appropriate synonym of the given word.**
Barbed

Ans
✓ 1. Spiteful
✗ 2. Kind
✗ 3. Passive
✗ 4. Gentle

Question ID : **264330151880**
Option 1 ID : **264330595140**
Option 2 ID : **264330595139**
Option 3 ID : **264330595142**
Option 4 ID : **264330595141**
Status : **Answered**
Chosen Option : **1**

Q.14 **Parts of the following sentence have been underlined and given as options. Select the option that contains an error.**
<u>When</u> I <u>bought</u> the book, I <u>thought</u> it <u>will</u> be interesting.

Ans
✗ 1. thought
✓ 2. will
✗ 3. bought
✗ 4. When

Question ID : **264330153190**
Option 1 ID : **264330600321**
Option 2 ID : **264330600322**
Option 3 ID : **264330600320**
Option 4 ID : **264330600319**
Status : **Answered**
Chosen Option : **2**

Q.15 **Parts of the following sentence have been given as options. Select the option that contains an error.**

My teacher told me that / all that / glitters was not gold.

Ans
✗ 1. all that
✓ 2. glitters was not gold
✗ 3. My teacher told me that
✗ 4. No error

Question ID : **264330155378**
Option 1 ID : **264330608928**
Option 2 ID : **264330608929**
Option 3 ID : **264330608927**
Option 4 ID : **264330608930**
Status : **Answered**
Chosen Option : **2**

Q.16 **Select the most appropriate synonym of the given word.**
Peril

Ans
✗ 1. ɗke
✗ 2. Entertainment
✓ 3. Danger
✗ 4. Ignorance

Question ID : **264330152748**
Option 1 ID : **264330598591**
Option 2 ID : **264330598592**
Option 3 ID : **264330598593**
Option 4 ID : **264330598594**
Status : **Answered**
Chosen Option : **3**

Q.17 **Select the most appropriate option that can substitute the underlined segment in the given sentence. If there is no need to substitute it, select 'No improvement required'.**
Very early in the morning, at the beginning of January, Opu was lying in bed <u>waiting for the sun having rose.</u>

Ans
✗ 1. waited for the sun rising
✓ 2. waiting for the sun to rise
✗ 3. No improvement required
✗ 4. waited for the sun having rose

Question ID : **264330152669**
Option 1 ID : **264330598281**
Option 2 ID : **264330598280**
Option 3 ID : **264330598282**
Option 4 ID : **264330598279**
Status : **Answered**
Chosen Option : **2**

Q.18 Select the option that can be used as a one-word substitute for the given group of words.
Endless period of time

Ans
✔ 1. Eternity
✘ 2. Frailty
✘ 3. Longevity
✘ 4. Impurity

Question ID : **264330153639**
Option 1 ID : **264330602030**
Option 2 ID : **264330602027**
Option 3 ID : **264330602029**
Option 4 ID : **264330602028**
Status : **Answered**
Chosen Option : **1**

Q.19 Select the option that can be used as a one-word substitute for the given group of words.
A person who is kept captive for fulfilment of demands of money or conditions.

Ans
✔ 1. Hostage
✘ 2. Scion
✘ 3. Doyen
✘ 4. Bait

Question ID : **264330151811**
Option 1 ID : **264330594874**
Option 2 ID : **264330594872**
Option 3 ID : **264330594873**
Option 4 ID : **264330594871**
Status : **Answered**
Chosen Option : **1**

Q.20 Choose the sentence that contains an error.

Ans
✔ 1. He is chef who specialises in Italian cuisine.
✘ 2. The Earth revolves around the Sun.
✘ 3. I love the taste of fresh strawberries in the summer.
✘ 4. She is the winner of the Nobel Peace Prize.

Question ID : **264330155181**
Option 1 ID : **264330608186**
Option 2 ID : **264330608183**
Option 3 ID : **264330608184**
Option 4 ID : **264330608185**
Status : **Marked For Review**
Chosen Option : **1**

Comprehension:

In the following passage, some words have been deleted. Read the passage carefully and select the most appropriate option to fill in each blank.
Education should be free to all because it is a (1)__ human right. It is essential for the (2)___ of a fully functioning society and for the advancement of humanity. While some argue that education should not be free because it has value or that free education would be a (3)__ on taxpayers, the reality is that education is a public good that (4)__ everyone in society. Not only does education provide individuals with the skills and knowledge they need to participate in the workforce, but it also improves social cohesion and creates more (5)__ citizens.

SubQuestion No : 21

Q.21 Select the most appropriate option to fill in blank number 1.

Ans
✔ 1. fundamental
✘ 2. precious
✘ 3. joyful
✘ 4. lovely

Question ID : **264330153569**
Option 1 ID : **264330601773**
Option 2 ID : **264330601772**
Option 3 ID : **264330601774**
Option 4 ID : **264330601771**
Status : **Answered**
Chosen Option : **1**

Comprehension:

In the following passage, some words have been deleted. Read the passage carefully and select the most appropriate option to fill in each blank.
Education should be free to all because it is a (1)__ human right. It is essential for the (2)___ of a fully functioning society and for the advancement of humanity. While some argue that education should not be free because it has value or that free education would be a (3)__ on taxpayers, the reality is that education is a public good that (4)__ everyone in society. Not only does education provide individuals with the skills and knowledge they need to participate in the workforce, but it also improves social cohesion and creates more (5)__ citizens.

SubQuestion No : 22

Q.22 Select the most appropriate option to fill in blank number 2.

Ans
✘ 1. distribution
✘ 2. enthusiasm
✘ 3. celebration
✔ 4. development

Question ID : **264330153570**
Option 1 ID : **264330601777**
Option 2 ID : **264330601778**
Option 3 ID : **264330601775**
Option 4 ID : **264330601776**
Status : **Answered**
Chosen Option : **4**

Comprehension:

In the following passage, some words have been deleted. Read the passage carefully and select the most appropriate option to fill in each blank.
Education should be free to all because it is a (1)__ human right. It is essential for the (2)___ of a fully functioning society and for the advancement of humanity. While some argue that education should not be free because it has value or that free education would be a (3)__ on taxpayers, the reality is that education is a public good that (4)__ everyone in society. Not only does education provide individuals with the skills and knowledge they need to participate in the workforce, but it also improves social cohesion and creates more (5)__ citizens.

SubQuestion No : 23

Q.23 Select the most appropriate option to fill in blank number 3.

Ans

✗ 1. blessing

✗ 2. contentment

✓ 3. burden

✗ 4. focus

Question ID : **264330153571**
Option 1 ID : **264330601779**
Option 2 ID : **264330601781**
Option 3 ID : **264330601782**
Option 4 ID : **264330601780**
Status : **Answered**
Chosen Option : **3**

Comprehension:

In the following passage, some words have been deleted. Read the passage carefully and select the most appropriate option to fill in each blank.
Education should be free to all because it is a (1)__ human right. It is essential for the (2)___ of a fully functioning society and for the advancement of humanity. While some argue that education should not be free because it has value or that free education would be a (3)__ on taxpayers, the reality is that education is a public good that (4)__ everyone in society. Not only does education provide individuals with the skills and knowledge they need to participate in the workforce, but it also improves social cohesion and creates more (5)__ citizens.

SubQuestion No : 24

Q.24 Select the most appropriate option to fill in blank number 4.

Ans

✗ 1. emphasises

✓ 2. benefits

✗ 3. burdens

✗ 4. sections

Question ID : **264330153572**
Option 1 ID : **264330601784**
Option 2 ID : **264330601786**
Option 3 ID : **264330601785**
Option 4 ID : **264330601783**
Status : **Answered**
Chosen Option : **2**

Comprehension:

In the following passage, some words have been deleted. Read the passage carefully and select the most appropriate option to fill in each blank.
Education should be free to all because it is a (1)__ human right. It is essential for the (2)___ of a fully functioning society and for the advancement of humanity. While some argue that education should not be free because it has value or that free education would be a (3)__ on taxpayers, the reality is that education is a public good that (4)__ everyone in society. Not only does education provide individuals with the skills and knowledge they need to participate in the workforce, but it also improves social cohesion and creates more (5)__ citizens.

SubQuestion No : 25

Q.25 Select the most appropriate option to fill in blank number 5.

Ans

✗ 1. easy going

✗ 2. apprehensive

✗ 3. authentic

✓ 4. productive

Question ID : **264330153573**
Option 1 ID : **264330601790**
Option 2 ID : **264330601787**
Option 3 ID : **264330601788**
Option 4 ID : **264330601789**
Status : **Answered**
Chosen Option : **4**