Constable GD in Central Armed Police Forces CAPFs SSF Rifleman GD in Assam Rifles Examination 2024

Roll Number	Join Telegram Link given in App
Candidate Name	Join Telegram Link given in App
Venue Name	iON Digital Zone iDZ 2 Bhauti
Exam Date	22/02/2024
Exam Time	5:00 PM - 6:00 PM
Subject	Constable GD Examination 2024

Section : **Part-A-General Intelligence and Reasoning**

Q.1 एक निश्चित कूट भाषा में, 'RHYMES' को 'PFWKGQ' लिखा जाता है, 'LIME' को 'JKKG' लिखा जाता है। उसी कूट भाषा में 'CHIMES' को कैसे लिखा जाएगा?

Ans
✗ 1. KFAQGK
✗ 2. AFKQGK
✓ 3. AFKKGQ
✗ 4. KFAKGQ

Question ID : **264330192173**
Option 1 ID : **264330752048**
Option 2 ID : **264330752049**
Option 3 ID : **264330752046**
Option 4 ID : **264330752047**
Status : **Answered**
Chosen Option : **3**

Q.2 निम्नलिखित प्रश्न में, दिए गए विकल्पों में से संबंधित अक्षरों का चयन कीजिए।

AEI : CGK :: NRV : ?

Ans
✗ 1. SRT
✗ 2. PQR
✓ 3. PTX
✗ 4. UXZ

Question ID : **264330191391**
Option 1 ID : **264330748920**
Option 2 ID : **264330748918**
Option 3 ID : **264330748919**
Option 4 ID : **264330748921**
Status : **Answered**
Chosen Option : **3**

Q.3 नीचे एक श्रृंखला दी गई है जिसमें एक पद लुप्त है। दिए गए विकल्पों में से उस विकल्प का चयन कीजिए जो श्रृंखला को पूरा करेगा।

MNRT, QRVX, UVZB, YZDF, ?

Ans
✗ 1. DEMR
✗ 2. DEHJ
✓ 3. CDHJ
✗ 4. DEFG

Question ID : **264330190147**
Option 1 ID : **264330744173**
Option 2 ID : **264330744170**
Option 3 ID : **264330744171**
Option 4 ID : **264330744172**
Status : **Answered**
Chosen Option : **3**

Q.4 दिए गए विकल्पों में से किन दो चिह्नों को आपस में बदलने पर निम्नलिखित समीकरण सही होगा?

14 - 21 × 7 + 3 ÷ 6 = 29

Ans
✗ 1. × और -
✓ 2. × और ÷
✗ 3. + और -
✗ 4. = और ×

Question ID : **264330192101**
Option 1 ID : **264330751761**
Option 2 ID : **264330751759**
Option 3 ID : **264330751760**
Option 4 ID : **264330751758**
Status : **Answered**
Chosen Option : **2**

Q.5 निम्नलिखित में से कौन-सी संख्या दी गई श्रृंखला में प्रश्न चिह्न (?) के स्थान पर आएगी?

33, 34, 38, 47, 63, ?

Ans
✗ 1. 72
✓ 2. 88
✗ 3. 96
✗ 4. 79

Question ID : **264330192380**
Option 1 ID : **264330752874**
Option 2 ID : **264330752876**
Option 3 ID : **264330752877**
Option 4 ID : **264330752875**
Status : **Answered**
Chosen Option : **2**

Q.6 निम्नलिखित प्रश्न में, दिए गए विकल्पों में से संबंधित अक्षर-युग्म का चयन कीजिए।

YL : UH :: ?

Ans

✔ 1. TG : PC

✘ 2. OB : GT

✘ 3. PQ : RS

✘ 4. UU : VV

Question ID : **264330191552**
Option 1 ID : **264330749565**
Option 2 ID : **264330749564**
Option 3 ID : **264330749562**
Option 4 ID : **264330749563**
Status : **Answered**
Chosen Option : **1**

Q.7 छः लड़के सुमित, गोपाल, हनी, ईशान, जतिन और ललित एक वृत्ताकार मेज के चारों ओर केंद्र की ओर मुख करके बैठे हैं। ईशान, सुमित के बाईं ओर से तीसरे स्थान पर बैठा है। जतिन और हनी, ईशान के निकटतम पड़ोसी हैं। ललित, जतिन के ठीक दाईं ओर बैठा है। हनी के ठीक बाईं ओर कौन बैठा है?

Ans

✘ 1. सुमित

✔ 2. गोपाल

✘ 3. जतिन

✘ 4. ईशान

Question ID : **264330187127**
Option 1 ID : **264330732437**
Option 2 ID : **264330732436**
Option 3 ID : **264330732438**
Option 4 ID : **264330732439**
Status : **Answered**
Chosen Option : **2**

Q.8

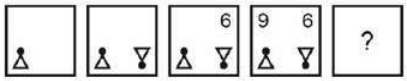

निम्नलिखित प्रश्न में, दिए गए विकल्पों में से उस आकृति का चयन कीजिए जिसे प्रश्न चिह्न (?) के स्थान पर रखा जा सकता है।

Ans

✗ 1.
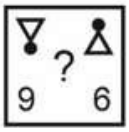

✗ 2.
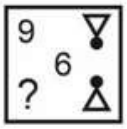

✗ 3.
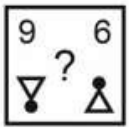

✓ 4.
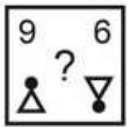

Question ID : **264330190183**
Option 1 ID : **264330744316**
Option 2 ID : **264330744317**
Option 3 ID : **264330744315**
Option 4 ID : **264330744314**
Status : **Answered**
Chosen Option : **4**

Q.9

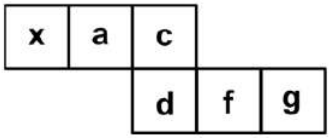

निम्नलिखित विकल्पों में से उस पासे का चयन कीजिए, जो दी गई शीट को मोड़ने पर नहीं बनाया जा सकता।

Ans

✗ 1.

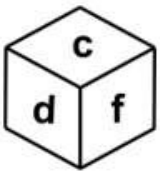

✗ 2.

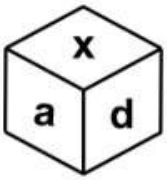

✓ 3.

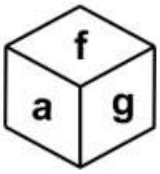

✗ 4.

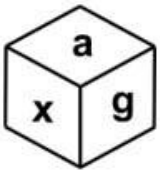

Question ID : **264330192225**
Option 1 ID : **264330752256**
Option 2 ID : **264330752254**
Option 3 ID : **264330752255**
Option 4 ID : **264330752257**
Status : **Answered**
Chosen Option : **3**

Q.10

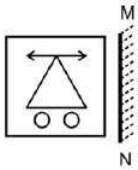

दी गई आकृति के उस सही दर्पण प्रतिबिंब का चयन कीजिए, जो दर्पण MN को उस आकृति के दाईं ओर रखने पर बनेगा।

Ans

✗ 1.

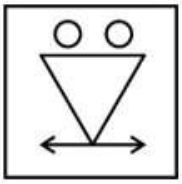

✗ 2.

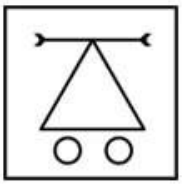

✓ 3.

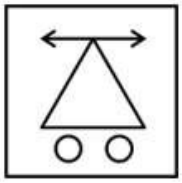

✗ 4.

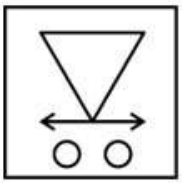

Question ID : **264330190425**
Option 1 ID : **264330745282**
Option 2 ID : **264330745285**
Option 3 ID : **264330745284**
Option 4 ID : **264330745283**
Status : **Answered**
Chosen Option : **3**

Q.11 दिए गए विकल्पों में से उस आकृति का चयन कीजिए जिसे दी गई आकृति श्रृंखला में प्रश्न चिह्न (?) के स्थान पर रखा जा सकता है।

+ + + + + + + + +	+ + = + + + + + +	+ = = + + + + + +	= = = + + + + + +	?

Ans

✗ 1.
= = +
+ = +
= = =

✓ 2.
= = =
+ + =
+ + +

✗ 3.
= = =
= = +
= = =

✗ 4.
= = =
= = =
+ + +

Question ID : **264330192243**
Option 1 ID : **264330752328**
Option 2 ID : **264330752327**
Option 3 ID : **264330752326**
Option 4 ID : **264330752329**
Status : **Answered**
Chosen Option : **2**

Q.12 निम्नलिखित प्रश्न में, तीन कथन और उसके बाद I और II क्रमांकित दो निष्कर्ष दिए गए हैं। दिए गए कथनों को सत्य मानते हुए, चाहे वे सामान्यतः ज्ञात तथ्यों से भिन्न प्रतीत होते हों, निश्चय कीजिए कि दिए गए निष्कर्षों में से कौन-सा निष्कर्ष कथनों का तार्किक रूप से अनुसरण करता है।

कथन I: कुछ इंजीनियर, डॉक्टर हैं।

कथन II: सभी डॉक्टर, वकील हैं।

कथन III: कुछ वकील, शिक्षक नहीं हैं।

निष्कर्ष I: कुछ वकील, शिक्षक हैं।

निष्कर्ष II: कुछ इंजीनियर, वकील हैं।

Ans

✗ 1. न तो निष्कर्ष I और न ही II अनुसरण करता है

✓ 2. केवल निष्कर्ष II अनुसरण करता है

✗ 3. केवल निष्कर्ष I अनुसरण करता है

✗ 4. निष्कर्ष I और II दोनों अनुसरण करते हैं

Question ID : **264330192318**
Option 1 ID : **264330752629**
Option 2 ID : **264330752627**
Option 3 ID : **264330752626**
Option 4 ID : **264330752628**
Status : **Answered**
Chosen Option : **2**

Q.13

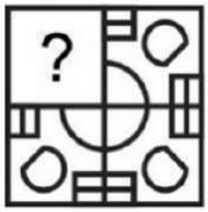

दी गईं विकल्प आकृतियों में से कौन-सी आकृति प्रश्न आकृति के पैटर्न को पूरा करेगी? (घूर्णन की अनुमति नहीं है)

Ans

✗ 1. 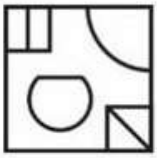

✗ 2. 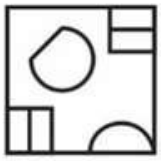

✓ 3. 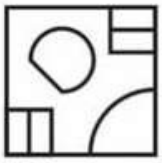

✗ 4. 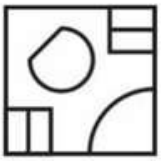

Question ID : **264330187378**
Option 1 ID : **264330733443**
Option 2 ID : **264330733441**
Option 3 ID : **264330733442**
Option 4 ID : **264330733440**
Status : **Answered**
Chosen Option : **3**

Q.14 यदि P ÷ Q का अर्थ है, P, Q का भाई है, P × Q का अर्थ है, P, Q की मां है, P ÷ Q का अर्थ है, P, Q का पिता है और P - Q का अर्थ है, P, Q की बहन है। यदि A × B ÷ C - D + E - F, तो A का E से क्या संबंध है?

Ans

✗ 1. पिता

✗ 2. पिता की बहन

✗ 3. मां

✓ 4. पिता की मां

Question ID : **264330187146**
Option 1 ID : **264330732512**
Option 2 ID : **264330732514**
Option 3 ID : **264330732513**
Option 4 ID : **264330732515**
Status : **Answered**
Chosen Option : **4**

Q.15 निम्नलिखित अक्षर समूहों में से अक्षरों का कौन-सा समूह क्रमबद्ध रूप से बाईं से दाईं ओर रखे जाने पर नीचे दी गई श्रृंखला को पूरा करेगा?

cd_fc_efcdefcde_cdefcde_cdef

Ans
✗ 1. fcde
✓ 2. edff
✗ 3. efdf
✗ 4. cddf

Question ID : **264330191309**
Option 1 ID : **264330748592**
Option 2 ID : **264330748591**
Option 3 ID : **264330748593**
Option 4 ID : **264330748590**
Status : **Answered**
Chosen Option : **2**

Q.16 निम्नलिखित शब्दों को अंग्रेज़ी वर्णमाला के क्रम में व्यवस्थित कीजिए।

1. CONFUSION
2. CONFIDENCE
3. CONFIRM
4. CONFLICT
5. CONDUCTOR

Ans
✓ 1. 5, 2, 3, 4, 1
✗ 2. 5, 2, 1, 3, 4
✗ 3. 5, 2, 3, 1, 4
✗ 4. 3, 5, 2, 4, 1

Question ID : **264330192110**
Option 1 ID : **264330751795**
Option 2 ID : **264330751797**
Option 3 ID : **264330751796**
Option 4 ID : **264330751794**
Status : **Answered**
Chosen Option : **1**

Q.17 निम्नलिखित में से कौन-सी संख्या दी गई श्रृंखला में प्रश्न चिह्न (?) के स्थान पर आएगी?

17, 25, 37, 53, 73, 97, ?

Ans
✗ 1. 121
✗ 2. 128
✓ 3. 125
✗ 4. 129

Question ID : **264330192239**
Option 1 ID : **264330752310**
Option 2 ID : **264330752311**
Option 3 ID : **264330752312**
Option 4 ID : **264330752313**
Status : **Answered**
Chosen Option : **3**

Q.18 एक निश्चित कूट भाषा में, यदि 'PIZZA' को 'BAAJQ' लिखा जाता है, 'BURGER' को 'SFHSVC' लिखा जाता है, तो उसी कूट भाषा में 'NOODLES' को कैसे लिखा जाएगा?

Ans
✗ 1. OPPEMFT
✗ 2. KSAHTRO
✓ 3. TFMEPPO
✗ 4. ORTHASK

Question ID : **264330190293**
Option 1 ID : **264330744755**
Option 2 ID : **264330744756**
Option 3 ID : **264330744757**
Option 4 ID : **264330744754**
Status : **Answered**
Chosen Option : **3**

Q.19 सात लड़कियां A, B, C, X, Y, W और Z एक वृत्ताकार मेज के चारों ओर केंद्र से बाहर की ओर मुख करके बैठी हैं (परंतु जरूरी नहीं कि वे इसी क्रम में बैठी हों)। W, X के बाईं ओर से दूसरे स्थान पर बैठी है। B और C दोनों की निकटतम पड़ोसी W है। Z, B के बाईं ओर से चौथे स्थान पर बैठी है। Y, C की निकटतम पड़ोसी नहीं है। X के ठीक बाईं ओर कौन बैठी है?

Ans
✗ 1. Z
✗ 2. A
✓ 3. B
✗ 4. Y

Question ID : **264330187388**
Option 1 ID : **264330733482**
Option 2 ID : **264330733483**
Option 3 ID : **264330733481**
Option 4 ID : **264330733480**
Status : **Answered**
Chosen Option : **3**

Q.20 यदि 15 A 8 B 9 C 3 = 20 और 18 A 20 B 15 C 5 = 35 है, तो 8 A 6 B 4 C 2 = ?

Ans
✓ 1. 12
✗ 2. 15
✗ 3. 13
✗ 4. 11

Question ID : **264330192062**
Option 1 ID : **264330751603**
Option 2 ID : **264330751605**
Option 3 ID : **264330751604**
Option 4 ID : **264330751602**
Status : **Answered**
Chosen Option : **1**

Section : **Part-B-General Knowledge and General awareness**

Q.1 भारत की निम्नलिखित में से कौन-सी पंचवर्षीय योजना पूर्णतः विफल रही?

Ans

✔ 1. तीसरी पंचवर्षीय योजना

✘ 2. पहली पंचवर्षीय योजना

✘ 3. सातवीं पंचवर्षीय योजना

✘ 4. छठी पंचवर्षीय योजना

Question ID : **264330192006**
Option 1 ID : **264330751379**
Option 2 ID : **264330751378**
Option 3 ID : **264330751381**
Option 4 ID : **264330751380**
Status : **Answered**
Chosen Option : **1**

Q.2 उस भारतीय-अमेरिकी कैंसर चिकित्सक का क्या नाम है, जो व्हाइट हाउस फेलो (White House Fellows) के 2023-2024 वर्ग के लिए चुने गए 15 व्यक्तियों में से एक हैं?

Ans

✘ 1. अतुल बट्टे

✘ 2. राहुल गुप्ता

✔ 3. कमल मेंघराजानी

✘ 4. कविता भाटिया

Question ID : **264330191028**
Option 1 ID : **264330747467**
Option 2 ID : **264330747466**
Option 3 ID : **264330747469**
Option 4 ID : **264330747468**
Status : **Answered**
Chosen Option : **1**

Q.3 पी. आर. श्रीजेश (PR Sreejesh) एक _____ हैं।

Ans

✘ 1. बैडमिंटन खिलाड़ी

✔ 2. हॉकी खिलाड़ी

✘ 3. फुटबाल खिलाड़ी

✘ 4. क्रिकेट खिलाड़ी

Question ID : **264330191983**
Option 1 ID : **264330751289**
Option 2 ID : **264330751287**
Option 3 ID : **264330751288**
Option 4 ID : **264330751286**
Status : **Answered**
Chosen Option : **2**

Q.4 भारतीय संविधान का निम्नलिखित में से कौन-सा भाग संघ और उसके राज्य क्षेत्रों से संबंधित है?

Ans
✗ 1. भाग II
✗ 2. भाग III
✓ 3. भाग I
✗ 4. भाग IV

Question ID : **264330191940**
Option 1 ID : **264330751115**
Option 2 ID : **264330751116**
Option 3 ID : **264330751114**
Option 4 ID : **264330751117**
Status : **Answered**
Chosen Option : **3**

Q.5 हिमाचल प्रदेश में प्रधानमंत्री आवास योजना (ग्रामीण) के तहत, हिमाचल प्रदेश में 19,578 घरों को मंजूरी दी गई है और 9 नवंबर, 2023 तक _____ घरों का निर्माण कार्य पूरा हो चुका है।

Ans
✓ 1. 14,906
✗ 2. 18,502
✗ 3. 9,800
✗ 4. 4,580

Question ID : **264330190769**
Option 1 ID : **264330746432**
Option 2 ID : **264330746433**
Option 3 ID : **264330746431**
Option 4 ID : **264330746430**
Status : **Marked For Review**
Chosen Option : **1**

Q.6 राष्ट्रीय ग्रामीण रोजगार गारंटी अधिनियम 2005, भारत के उन सभी ग्रामीण परिवारों को ____ दिनों की गारंटीकृत मजदूरी रोजगार का वादा करता है जो अकुशल शारीरिक काम करने के लिए स्वेच्छा से काम करते हैं।

Ans
✗ 1. 365
✗ 2. 180
✓ 3. 100
✗ 4. 90

Question ID : **264330191073**
Option 1 ID : **264330747649**
Option 2 ID : **264330747648**
Option 3 ID : **264330747647**
Option 4 ID : **264330747646**
Status : **Answered**
Chosen Option : **3**

Q.7 संगीत नाटक अकादमी पुरस्कार पहले _____ के नाम से जाना जाता था।

Ans
1. सांस्कृतिक पुरस्कार (Cultural Awards)
2. प्रतिष्ठित पुरस्कार (Prestigious Awards)
3. राष्ट्रपति पुरस्कार (Presidential Awards)
4. आवासीय पुरस्कार (Residential Awards)

Question ID : **264330190898**
Option 1 ID : **264330746948**
Option 2 ID : **264330746947**
Option 3 ID : **264330746949**
Option 4 ID : **264330746946**
Status : **Answered**
Chosen Option : **1**

Q.8 महिलाओं के लिए हेप्टाथलॉन (Heptathlon) में _____ स्पर्धा शामिल होती हैं।

Ans
1. 7
2. 10
3. 11
4. 5

Question ID : **264330188827**
Option 1 ID : **264330739111**
Option 2 ID : **264330739110**
Option 3 ID : **264330739113**
Option 4 ID : **264330739112**
Status : **Answered**
Chosen Option : **1**

Q.9 भारत अपनी भूमि सीमाएं _____देशों के साथ साझा करता है।

Ans
1. सात
2. पांच
3. छः
4. आठ

Question ID : **264330191435**
Option 1 ID : **264330749097**
Option 2 ID : **264330749095**
Option 3 ID : **264330749094**
Option 4 ID : **264330749096**
Status : **Answered**
Chosen Option : **1**

Q.10 महात्मा गांधी द्वारा दांडी मार्च निम्नलिखित में से किस वर्ष में शुरू किया गया था?

Ans
✗ 1. 1920
✗ 2. 1950
✓ 3. 1930
✗ 4. 1940

Question ID : **264330191257**
Option 1 ID : **264330748382**
Option 2 ID : **264330748385**
Option 3 ID : **264330748383**
Option 4 ID : **264330748384**
Status : **Answered**
Chosen Option : **1**

Q.11 उस्ताद असद अली खान निम्नलिखित में से कौन-से वाद्ययंत्र का वादन करते थे?

Ans
✗ 1. सरोद
✗ 2. संतूर
✗ 3. सितार
✓ 4. रूद्र वीणा

Question ID : **264330191278**
Option 1 ID : **264330748469**
Option 2 ID : **264330748468**
Option 3 ID : **264330748467**
Option 4 ID : **264330748466**
Status : **Answered**
Chosen Option : **1**

Q.12 राष्ट्रीय खेल 2023 में, निम्नलिखित में से कौन-सी प्रतियोगिताएं खेली गईं थीं?

I. सेपक टकरा (Sepak Takraw)

II. मलखंब (Mallakhamb)

Ans
✗ 1. केवल II
✓ 2. I और II दोनों
✗ 3. केवल I
✗ 4. न तो I और न ही II

Question ID : **264330188868**
Option 1 ID : **264330739275**
Option 2 ID : **264330739276**
Option 3 ID : **264330739274**
Option 4 ID : **264330739277**
Status : **Marked For Review**
Chosen Option : **1**

Q.13 वित्त मंत्रालय के अंतर्गत, निम्नलिखित में से किस विभाग ने सरकार और सरकारी उपक्रमों के लंबित संविदात्मक विवादों के प्रभावी ढंग से निपटान के लिए "विवाद से विश्वास II" - (संविदात्मक विवाद) योजना शुरू की है?

Ans

✗ 1. राजस्व विभाग

✗ 2. आर्थिक कार्य विभाग

✗ 3. वित्तीय सेवा विभाग

✓ 4. व्यय विभाग

Question ID : **264330190627**
Option 1 ID : **264330746091**
Option 2 ID : **264330746090**
Option 3 ID : **264330746093**
Option 4 ID : **264330746092**
Status : **Answered**
Chosen Option : **3**

Q.14 राज्यपाल के कार्यालय की शर्तों के संबंध में निम्नलिखित में से कौन-सा कथन सही है?

I. राज्यपाल अन्य कोई लाभ का पद धारण कर सकता है।

II. राज्यपाल, बिना किराया दिए, अपने शासकीय निवासों के उपयोग का हकदार होगा।

Ans

✓ 1. केवल II

✗ 2. केवल I

✗ 3. न तो I और न ही II

✗ 4. I और II दोनों

Question ID : **264330188825**
Option 1 ID : **264330739103**
Option 2 ID : **264330739102**
Option 3 ID : **264330739105**
Option 4 ID : **264330739104**
Status : **Answered**
Chosen Option : **1**

Q.15 एक प्रसिद्ध नाटक, 'अभिज्ञान शाकुंतलम' निम्नलिखित में से किस शख्सियत द्वारा लिखा गया था?

Ans

✗ 1. अश्वघोष

✗ 2. विशाखदत्त

✗ 3. कल्हण

✓ 4. कालिदास

Question ID : **264330188780**
Option 1 ID : **264330738925**
Option 2 ID : **264330738923**
Option 3 ID : **264330738924**
Option 4 ID : **264330738922**
Status : **Answered**
Chosen Option : **4**

Q.16 गणगौर त्यौहार ऐतिहासिक रूप से निम्नलिखित में से किस राज्य का मूल त्योहार है?

Ans

✗ 1. उत्तरप्रदेश

✗ 2. हिमाचल प्रदेश

✓ 3. राजस्थान

✗ 4. मध्यप्रदेश

Question ID : **264330191992**
Option 1 ID : **264330751325**
Option 2 ID : **264330751322**
Option 3 ID : **264330751324**
Option 4 ID : **264330751323**
Status : **Answered**
Chosen Option : **3**

Q.17 H_2 निम्नलिखित में से किस तत्व का आणविक सूत्र है?

Ans

✗ 1. सीसा (Lead)

✓ 2. हाइड्रोजन (Hydrogen)

✗ 3. सल्फर (Sulphur)

✗ 4. प्लेटिना (Platina)

Question ID : **264330191072**
Option 1 ID : **264330747642**
Option 2 ID : **264330747643**
Option 3 ID : **264330747644**
Option 4 ID : **264330747645**
Status : **Answered**
Chosen Option : **2**

Q.18 कुचिपुड़ी की उत्पत्ति भारतीय राज्य _____ के कुचिपुड़ी नामक गांव में हुई है।

Ans

✗ 1. तमिलनाडु

✗ 2. उत्तरप्रदेश

✓ 3. आंध्रप्रदेश

✗ 4. केरल

Question ID : **264330190890**
Option 1 ID : **264330746915**
Option 2 ID : **264330746914**
Option 3 ID : **264330746916**
Option 4 ID : **264330746917**
Status : **Answered**
Chosen Option : **3**

Q.19 निम्नलिखित में से मुद्रा अपूर्ति का कौन-सा माप सबसे अधिक तरल है?

Ans
✗ 1. M2
✗ 2. M4
✓ 3. M1
✗ 4. M3

Question ID : **264330188649**
Option 1 ID : **264330738399**
Option 2 ID : **264330738401**
Option 3 ID : **264330738398**
Option 4 ID : **264330738400**
Status : **Not Answered**
Chosen Option : **--**

Q.20 भारत में गरीबी हटाओ और आत्मनिर्भरता की प्राप्ति करना _____ का मुख्य उद्देश्य था।

Ans
✗ 1. पहली पंचवर्षीय योजना
✓ 2. पांचवीं पंचवर्षीय योजना
✗ 3. तीसरी पंचवर्षीय योजना
✗ 4. सातवीं पंचवर्षीय योजना

Question ID : **264330192007**
Option 1 ID : **264330751382**
Option 2 ID : **264330751384**
Option 3 ID : **264330751383**
Option 4 ID : **264330751385**
Status : **Answered**
Chosen Option : **4**

Section : **Part-C-Elementary Mathematics**

Q.1 किसी धनराशि पर 2 वर्षों के लिए चक्रवृद्धि ब्याज (वार्षिक रूप से संयोजित) 967.5 रुपए है। यदि ब्याज की दर 15 प्रतिशत वार्षिक है, तो वह धनराशि कितनी है?

Ans
✗ 1. 2700 रुपए
✓ 2. 3000 रुपए
✗ 3. 2800 रुपए
✗ 4. 2400 रुपए

Question ID : **264330188607**
Option 1 ID : **264330738233**
Option 2 ID : **264330738231**
Option 3 ID : **264330738232**
Option 4 ID : **264330738230**
Status : **Answered**
Chosen Option : **2**

Q.2 निम्नलिखित में से कौन-सी संख्या 9 से विभाज्य है?

Ans
✔ 1. 4131
✘ 2. 1254
✘ 3. 4124
✘ 4. 1474

Question ID : **264330187221**
Option 1 ID : **264330732814**
Option 2 ID : **264330732813**
Option 3 ID : **264330732812**
Option 4 ID : **264330732815**
Status : **Answered**
Chosen Option : **1**

Q.3 एक वस्तु का क्रय मूल्य 360 रुपए है। यदि लाभ प्रतिशत 8 प्रतिशत है, तो लाभ का मूल्य कितना है?

Ans
✔ 1. 28.8 रुपए
✘ 2. 30 रुपए
✘ 3. 25.6 रुपए
✘ 4. 24.5 रुपए

Question ID : **264330187747**
Option 1 ID : **264330734917**
Option 2 ID : **264330734916**
Option 3 ID : **264330734918**
Option 4 ID : **264330734919**
Status : **Answered**
Chosen Option : **1**

Q.4 एक व्यक्ति 6 किलोमीटर प्रति घंटे की चाल से चलता है और 4 घंटे में एक निश्चित दूरी तय करता है। यदि वह व्यक्ति अपनी चाल को बढ़ाकर 8 किलोमीटर प्रति घंटा कर दे, तो उसे समान दूरी तय करने में कितना समय लगेगा?

Ans
✘ 1. 4.5 घंटे
✔ 2. 3 घंटे
✘ 3. 2 घंटे
✘ 4. 5 घंटे

Question ID : **264330188528**
Option 1 ID : **264330737914**
Option 2 ID : **264330737917**
Option 3 ID : **264330737915**
Option 4 ID : **264330737916**
Status : **Answered**
Chosen Option : **2**

Q.5 11 पुरुषों के एक समूह की औसत आयु 53 वर्ष है। 2 पुरुष समूह छोड़ देते हैं और समूह की औसत आयु में 1 वर्ष की वृद्धि हो जाती है। समूह छोड़ने वाले 2 पुरुषों की औसत आयु कितनी है?

Ans

✗ 1. 49 वर्ष

✗ 2. 53 वर्ष

✗ 3. 51 वर्ष

✓ 4. 48.5 वर्ष

Question ID : **264330187744**
Option 1 ID : **264330734905**
Option 2 ID : **264330734907**
Option 3 ID : **264330734906**
Option 4 ID : **264330734904**
Status : **Answered**
Chosen Option : **4**

Q.6 A एक काम को 28 दिनों में पूरा कर सकता है। B, A से 68% अधिक कुशल है। उसी काम को पूरा करने में B द्वारा लिए गए दिनों की संख्या ज्ञात कीजिए।

Ans

✗ 1. 28/3 दिन

✗ 2. 15 दिन

✓ 3. 50/3 दिन

✗ 4. 25/2 दिन

Question ID : **264330191666**
Option 1 ID : **264330750020**
Option 2 ID : **264330750018**
Option 3 ID : **264330750021**
Option 4 ID : **264330750019**
Status : **Answered**
Chosen Option : **3**

Q.7 $\frac{2}{1\times3}+\frac{2}{3\times5}+\frac{2}{5\times7}+.....\frac{2}{99\times101}$ का मान कितना है?

Ans

✗ 1. 101/102

✗ 2. 99/101

✗ 3. 99/100

✓ 4. 100/101

Question ID : **264330187802**
Option 1 ID : **264330735138**
Option 2 ID : **264330735137**
Option 3 ID : **264330735136**
Option 4 ID : **264330735139**
Status : **Answered**
Chosen Option : **2**

Q.8 अनिल एक काम 80 दिनों में पूरा कर सकता है। अनिल 30 दिनों में कुल काम का कितना प्रतिशत काम पूरा कर सकता है?

Ans

✗ 1. 38 प्रतिशत

✗ 2. 40 प्रतिशत

✓ 3. 37.5 प्रतिशत

✗ 4. 42 प्रतिशत

Question ID : **264330187476**
Option 1 ID : **264330733832**
Option 2 ID : **264330733834**
Option 3 ID : **264330733833**
Option 4 ID : **264330733835**
Status : **Answered**
Chosen Option : **3**

Q.9 यदि किसी वस्तु का विक्रय मूल्य 2400 रुपए और अंकित मूल्य 3000 रुपए है। तो छूट प्रतिशत कितना है?

Ans

✗ 1. 30

✗ 2. 25

✗ 3. 15

✓ 4. 20

Question ID : **264330187709**
Option 1 ID : **264330734766**
Option 2 ID : **264330734765**
Option 3 ID : **264330734767**
Option 4 ID : **264330734764**
Status : **Answered**
Chosen Option : **4**

Q.10 एक वृत्त की परिधि और व्यास के बीच का अंतर 12 cm है। वृत्त का क्षेत्रफल कितना है?

Ans

✓ 1. 24.64 cm^2

✗ 2. 25 cm^2

✗ 3. 32.26 cm^2

✗ 4. 18 cm^2

Question ID : **264330187598**
Option 1 ID : **264330734320**
Option 2 ID : **264330734323**
Option 3 ID : **264330734321**
Option 4 ID : **264330734322**
Status : **Answered**
Chosen Option : **1**

Q.11 किसी वस्तु पर लगाए गए कर में 17% की कमी की जाती है और उसकी खपत में 17% की वृद्धि होती है। राजस्व में प्रतिशत परिवर्तन ज्ञात कीजिए।

Ans

✗ 1. 17% की वृद्धि

✗ 2. 2.89% की वृद्धि

✗ 3. 17% की कमी

✓ 4. 2.89% की कमी

Question ID : **264330191675**
Option 1 ID : **264330750054**
Option 2 ID : **264330750056**
Option 3 ID : **264330750055**
Option 4 ID : **264330750057**
Status : **Answered**
Chosen Option : **4**

Q.12 अभिषेक अपने लैपटॉप का मूल्य क्रय मूल्य से 50 प्रतिशत अधिक अंकित करता है। वह अपने ग्राहक को अंकित मूल्य पर 30 प्रतिशत की छूट देता है। लाभ प्रतिशत कितना है?

Ans

✗ 1. 8 प्रतिशत

✓ 2. 5 प्रतिशत

✗ 3. 10 प्रतिशत

✗ 4. 20 प्रतिशत

Question ID : **264330191639**
Option 1 ID : **264330749913**
Option 2 ID : **264330749912**
Option 3 ID : **264330749911**
Option 4 ID : **264330749910**
Status : **Answered**
Chosen Option : **2**

Q.13 P, Q और R का अनुपात क्रमशः 6 : 5 : 9 है। यदि उनका योग 400 है, तो P और R के बीच में कितना अंतर है?

Ans

✗ 1. 80

✗ 2. 70

✓ 3. 60

✗ 4. 100

Question ID : **264330187671**
Option 1 ID : **264330734614**
Option 2 ID : **264330734615**
Option 3 ID : **264330734613**
Option 4 ID : **264330734612**
Status : **Answered**
Chosen Option : **3**

Q.14 21.84 के 66.67 प्रतिशत के 7.14 प्रतिशत का मान कितना है?

Ans
✔ 1. 1.04
✘ 2. 1.07
✘ 3. 2.02
✘ 4. 1.09

Question ID : **264330187685**
Option 1 ID : **264330734668**
Option 2 ID : **264330734670**
Option 3 ID : **264330734669**
Option 4 ID : **264330734671**
Status : **Answered**
Chosen Option : **3**

Q.15 एक बैग का विक्रय मूल्य 1056 रुपए और लाभ प्रतिशत 20 प्रतिशत है। यदि विक्रय मूल्य 800 रुपए है, तो हानि प्रतिशत कितना होगा?

Ans
✔ 1. 9.09 प्रतिशत
✘ 2. 4.25 प्रतिशत
✘ 3. 8.08 प्रतिशत
✘ 4. 11.11 प्रतिशत

Question ID : **264330187228**
Option 1 ID : **264330732842**
Option 2 ID : **264330732843**
Option 3 ID : **264330732841**
Option 4 ID : **264330732840**
Status : **Answered**
Chosen Option : **1**

Q.16 स्मूदी की एक रेसिपी में, फल और दही का अनुपात 5 : 2 है, तथा दही और शहद का अनुपात 3 : 1 है। रेसिपी में फल और शहद का अनुपात कितना है?

Ans
✔ 1. 15 : 2
✘ 2. 16 : 3
✘ 3. 3 : 14
✘ 4. 2 : 11

Question ID : **264330188525**
Option 1 ID : **264330737903**
Option 2 ID : **264330737902**
Option 3 ID : **264330737904**
Option 4 ID : **264330737905**
Status : **Answered**
Chosen Option : **1**

Q.17 ऐसी कितनी दो अंकीय संख्याएं हैं जो 8 से विभाज्य हैं?

Ans
✗ 1. 12
✗ 2. 13
✓ 3. 11
✗ 4. 10

Question ID : **264330187481**
Option 1 ID : **264330733854**
Option 2 ID : **264330733855**
Option 3 ID : **264330733853**
Option 4 ID : **264330733852**
Status : **Answered**
Chosen Option : **3**

Q.18 एक व्यक्ति ने 24 प्रतिशत की वार्षिक दर पर साधारण ब्याज पर कुछ धनराशि ऋण पर दी। यदि 5 वर्षों में प्राप्त ब्याज, ऋण पर दी गई धनराशि से 1200 रुपए अधिक हो जाता है। तो ऋण पर दी गई धनराशि कितनी है?

Ans
✗ 1. 3600 रुपए
✗ 2. 2400 रुपए
✗ 3. 3000 रुपए
✓ 4. 6000 रुपए

Question ID : **264330190101**
Option 1 ID : **264330743987**
Option 2 ID : **264330743988**
Option 3 ID : **264330743989**
Option 4 ID : **264330743986**
Status : **Answered**
Chosen Option : **4**

Q.19 दो अभाज्य संख्याओं x और y, (x<y) का लघुत्तम समापवर्त्य 145 है। तो (10x - y) का मान क्या है?

Ans
✓ 1. 21
✗ 2. 27
✗ 3. 18
✗ 4. 11

Question ID : **264330190090**
Option 1 ID : **264330743944**
Option 2 ID : **264330743942**
Option 3 ID : **264330743943**
Option 4 ID : **264330743945**
Status : **Answered**
Chosen Option : **1**

Q.20 प्रथम 17 प्राकृत संख्याओं के वर्गों का औसत कितना है?

Ans
✗ 1. 94
✗ 2. 113
✓ 3. 105
✗ 4. 124

Question ID : **264330187223**
Option 1 ID : **264330732823**
Option 2 ID : **264330732822**
Option 3 ID : **264330732821**
Option 4 ID : **264330732820**
Status : **Answered**
Chosen Option : **3**

Section : **Part-D-English**

Q.1 Select the most appropriate antonym of the given word.

Investment

Ans
✗ 1. Endowment
✗ 2. Outline
✓ 3. Divestment
✗ 4. Goody

Question ID : **264330186920**
Option 1 ID : **264330731799**
Option 2 ID : **264330731796**
Option 3 ID : **264330731797**
Option 4 ID : **264330731798**
Status : **Not Answered**
Chosen Option : **--**

Q.2 Select the most appropriate option for the given blank.

Your brother _____ an apology to me.

Ans
✗ 1. owns
✓ 2. owes
✗ 3. drops
✗ 4. abates

Question ID : **264330185686**
Option 1 ID : **264330727098**
Option 2 ID : **264330727096**
Option 3 ID : **264330727097**
Option 4 ID : **264330727099**
Status : **Not Answered**
Chosen Option : **--**

Q.3 Select the most appropriate word to fill in the blank.

_____! Watch out for that hole.

Ans
1. Yay
2. Tut
3. Amen
4. Hey ✔

Question ID : **264330186659**
Option 1 ID : **264330730806**
Option 2 ID : **264330730807**
Option 3 ID : **264330730804**
Option 4 ID : **264330730805**
Status : **Not Answered**
Chosen Option : **--**

Q.4 Select the incorrectly spelt word from the given sentence.

According to the Finance Minister, this will provide the digital economy a new demension.

Ans
1. According
2. economy
3. provide
4. demension ✔

Question ID : **264330185936**
Option 1 ID : **264330728048**
Option 2 ID : **264330728050**
Option 3 ID : **264330728049**
Option 4 ID : **264330728051**
Status : **Not Answered**
Chosen Option : **--**

Q.5 Select the most appropriate word to fill in the blank.

The trio of women at the table _____ representative of the enormous flux of American life.

Ans
1. were ✔
2. has been
3. was
4. had being

Question ID : **264330186446**
Option 1 ID : **264330729992**
Option 2 ID : **264330729994**
Option 3 ID : **264330729993**
Option 4 ID : **264330729995**
Status : **Not Answered**
Chosen Option : **--**

Q.6 Improve the underlined part of the sentence. Choose 'No improvement' as an answer if the sentence is grammatically correct.

I read the directions, but I still can't figured out how it works.

Ans

✔ 1. figure out

✘ 2. figuring out

✘ 3. No improvement

✘ 4. figures off

Question ID : **264330185943**
Option 1 ID : **264330728076**
Option 2 ID : **264330728078**
Option 3 ID : **264330728079**
Option 4 ID : **264330728077**
Status : **Not Answered**
Chosen Option : **--**

Q.7 Choose the most appropriate antonym of the underlined word.

That missing context can often lead to separate **interpretations** by different readers or viewers.

Ans

✘ 1. Insight

✔ 2. Ignorance

✘ 3. Explanation

✘ 4. Analysis

Question ID : **264330185744**
Option 1 ID : **264330727318**
Option 2 ID : **264330727319**
Option 3 ID : **264330727317**
Option 4 ID : **264330727316**
Status : **Not Answered**
Chosen Option : **--**

Q.8 Find the part of the given sentence that has an error in it. If there is no error, choose 'No error'.

Please distribute these balloons between all the candidates.

Ans

✘ 1. No error

✘ 2. Please distribute

✘ 3. all the candidates.

✔ 4. these balloons between

Question ID : **264330185876**
Option 1 ID : **264330727823**
Option 2 ID : **264330727820**
Option 3 ID : **264330727822**
Option 4 ID : **264330727821**
Status : **Not Answered**
Chosen Option : **--**

Q.9 Choose the idiom/phrase that can substitute the highlighted group of words meaningfully.

All the boys of Shemrock are **similar in many ways**.

Ans

✗ 1. A piece of cake

✗ 2. Flocking birds

✓ 3. Birds of a feather

✗ 4. Eats like a bird

Question ID : **264330186797**
Option 1 ID : **264330731330**
Option 2 ID : **264330731328**
Option 3 ID : **264330731329**
Option 4 ID : **264330731331**
Status : **Not Answered**
Chosen Option : **--**

Q.10 Find the part of the given sentence that has an error in it. If there is no error, choose 'No error'.

We believe that visiting Shimla is the better therapy for you.

Ans

✗ 1. visiting Shimla is

✗ 2. We believe that

✓ 3. the better therapy for you.

✗ 4. No error

Question ID : **264330186172**
Option 1 ID : **264330728949**
Option 2 ID : **264330728948**
Option 3 ID : **264330728950**
Option 4 ID : **264330728951**
Status : **Not Answered**
Chosen Option : **--**

Q.11 Fill in the blank with the most appropriate option.

He had always liked this mosque, it was gracious, and the arrangement _____ him.

Ans

✗ 1. bothered

✗ 2. happy

✓ 3. pleased

✗ 4. dissatisfied

Question ID : **264330186891**
Option 1 ID : **264330731691**
Option 2 ID : **264330731688**
Option 3 ID : **264330731690**
Option 4 ID : **264330731689**
Status : **Not Answered**
Chosen Option : **--**

Q.12 In the following question, out of the given four alternatives, select the alternative which best expresses the meaning of the Idiom/Phrase.

To turn a deaf ear to

Ans
✗ 1. To become deaf
✓ 2. To refuse to listen and consider
✗ 3. To have an ear ache
✗ 4. To get into trouble

Question ID : **264330186208**
Option 1 ID : **264330729084**
Option 2 ID : **264330729085**
Option 3 ID : **264330729086**
Option 4 ID : **264330729087**
Status : **Not Answered**
Chosen Option : **--**

Q.13 Select the most appropriate word to fill in the blank.

_____ his previous start-ups have failed.

Ans
✗ 1. Little
✗ 2. Very
✗ 3. Quite
✓ 4. All

Question ID : **264330185986**
Option 1 ID : **264330728242**
Option 2 ID : **264330728243**
Option 3 ID : **264330728241**
Option 4 ID : **264330728240**
Status : **Not Answered**
Chosen Option : **--**

Q.14 The sentence has been divided into three parts, identify the segment which contains a spelling error in the sentence given below. Choose no error if there is no error in the sentence.

The renowned chef, known for his innovative cullinary/ creations, opened a new restaurant that quickly became/ a hotspot for food enthusiasts seeking a unique dining experience.

Ans
✗ 1. creations, opened a new restaurant that quickly became
✓ 2. The renowned chef, known for his innovative cullinary
✗ 3. a hotspot for food enthusiasts seeking a unique dining experience.
✗ 4. no error

Question ID : **264330186442**
Option 1 ID : **264330729977**
Option 2 ID : **264330729976**
Option 3 ID : **264330729978**
Option 4 ID : **264330729979**
Status : **Not Answered**
Chosen Option : **--**

Q.15 Choose the most appropriate synonym of the underlined word.

Visitors board the train and wind their way through its corridors and **lavish** decor.

Ans

✗ 1. Regular

✓ 2. Affluent

✗ 3. Destitute

✗ 4. Mundane

Question ID : **264330185616**
Option 1 ID : **264330726831**
Option 2 ID : **264330726828**
Option 3 ID : **264330726830**
Option 4 ID : **264330726829**
Status : **Not Answered**
Chosen Option : **--**

Comprehension:

Read the passage carefully and select the correct answer for the given blanks out of the four alternatives.

Chimpanzees awaken at dawn, and their day is spent (1)_____ in the trees and on the ground. After a lengthy midday rest, late afternoon is usually the most intensive feeding (2) _____. In the trees, where most feeding takes place, chimps use their hands and feet to move (3)_____. They also leap and swing by their arms (brachiate) skilfully from branch to branch. Movement over any significant distance usually takes (4)_____ on the ground. Though able to walk upright, chimpanzees more often move about on all fours, (5)_____ forward on the knuckles of their hands (knuckle walking).

SubQuestion No : 16

Q.16 Select the most appropriate option for blank (1)

Ans

✓ 1. both

✗ 2. all

✗ 3. neither

✗ 4. either

Question ID : **264330185989**
Option 1 ID : **264330728249**
Option 2 ID : **264330728248**
Option 3 ID : **264330728251**
Option 4 ID : **264330728250**
Status : **Not Answered**
Chosen Option : **--**

Comprehension:

Read the passage carefully and select the correct answer for the given blanks out of the four alternatives.

Chimpanzees awaken at dawn, and their day is spent (1)_____ in the trees and on the ground. After a lengthy midday rest, late afternoon is usually the most intensive feeding (2) _____. In the trees, where most feeding takes place, chimps use their hands and feet to move (3)_____. They also leap and swing by their arms (brachiate) skilfully from branch to branch. Movement over any significant distance usually takes (4)_____ on the ground. Though able to walk upright, chimpanzees more often move about on all fours, (5)_____ forward on the knuckles of their hands (knuckle walking).

SubQuestion No : 17

Q.17 Select the most appropriate option for blank (2)

Ans

✗ 1. group

✗ 2. era

✓ 3. period

✗ 4. movement

Question ID : **264330185990**
Option 1 ID : **264330728255**
Option 2 ID : **264330728253**
Option 3 ID : **264330728254**
Option 4 ID : **264330728252**
Status : **Not Answered**
Chosen Option : **--**

Comprehension:

Read the passage carefully and select the correct answer for the given blanks out of the four alternatives.

Chimpanzees awaken at dawn, and their day is spent (1)_____ in the trees and on the ground. After a lengthy midday rest, late afternoon is usually the most intensive feeding (2) _____. In the trees, where most feeding takes place, chimps use their hands and feet to move (3)_____. They also leap and swing by their arms (brachiate) skilfully from branch to branch. Movement over any significant distance usually takes (4)_____ on the ground. Though able to walk upright, chimpanzees more often move about on all fours, (5)_____ forward on the knuckles of their hands (knuckle walking).

SubQuestion No : 18

Q.18 Select the most appropriate option for blank (3)

Ans

✗ 1. along

✓ 2. about

✗ 3. over

✗ 4. of

Question ID : **264330185991**
Option 1 ID : **264330728258**
Option 2 ID : **264330728257**
Option 3 ID : **264330728259**
Option 4 ID : **264330728256**
Status : **Not Answered**
Chosen Option : **--**

Comprehension:

Read the passage carefully and select the correct answer for the given blanks out of the four alternatives.

Chimpanzees awaken at dawn, and their day is spent (1)_____ in the trees and on the ground. After a lengthy midday rest, late afternoon is usually the most intensive feeding (2) _____. In the trees, where most feeding takes place, chimps use their hands and feet to move (3)_____. They also leap and swing by their arms (brachiate) skilfully from branch to branch. Movement over any significant distance usually takes (4)_____ on the ground. Though able to walk upright, chimpanzees more often move about on all fours, (5)_____ forward on the knuckles of their hands (knuckle walking).

SubQuestion No : 19

Q.19 Select the most appropriate option for blank (4)

Ans

✔ 1. place

✘ 2. part

✘ 3. spot

✘ 4. over

Question ID : **264330185992**
Option 1 ID : **264330728262**
Option 2 ID : **264330728260**
Option 3 ID : **264330728261**
Option 4 ID : **264330728263**
Status : **Not Answered**
Chosen Option : **--**

Comprehension:

Read the passage carefully and select the correct answer for the given blanks out of the four alternatives.

Chimpanzees awaken at dawn, and their day is spent (1)_____ in the trees and on the ground. After a lengthy midday rest, late afternoon is usually the most intensive feeding (2) _____. In the trees, where most feeding takes place, chimps use their hands and feet to move (3)_____. They also leap and swing by their arms (brachiate) skilfully from branch to branch. Movement over any significant distance usually takes (4)_____ on the ground. Though able to walk upright, chimpanzees more often move about on all fours, (5)_____ forward on the knuckles of their hands (knuckle walking).

SubQuestion No : 20

Q.20 Select the most appropriate option for blank (5)

Ans

✘ 1. making

✘ 2. stalling

✔ 3. leaning

✘ 4. ragging

Question ID : **264330185993**
Option 1 ID : **264330728265**
Option 2 ID : **264330728264**
Option 3 ID : **264330728267**
Option 4 ID : **264330728266**
Status : **Not Answered**
Chosen Option : **--**

Section : **Part-D-Hindi**

Q.1 दिए गए वाक्य में रेखांकित शब्द का तद्भव शब्द ज्ञात कीजिए।

वर-वधू मंडप में बैठ गए हैं।

Ans
1. ✗ लोग
2. ✓ दुल्हन
3. ✗ बेटी
4. ✗ दुल्हा

Question ID : **264330188287**
Option 1 ID : **264330737043**
Option 2 ID : **264330737040**
Option 3 ID : **264330737041**
Option 4 ID : **264330737042**
Status : **Answered**
Chosen Option : **2**

Q.2 दिए गए वाक्य का वह भाग ज्ञात करें, जिसमें कोई त्रुटि है। यदि कोई त्रुटि नहीं है, तो 'कोई त्रुटि नहीं है' चुनें।

जो भी इससे भिड़ेगा जो ही इसे हरा देगा।

Ans
1. ✗ इसे हरा देगा।
2. ✗ कोई त्रुटि नहीं है
3. ✗ जो भी इससे
4. ✓ भिड़ेगा जो ही

Question ID : **264330188932**
Option 1 ID : **264330739532**
Option 2 ID : **264330739533**
Option 3 ID : **264330739530**
Option 4 ID : **264330739531**
Status : **Answered**
Chosen Option : **4**

Q.3 निम्नलिखित प्रश्न में, चार विकल्पों में से, उस विकल्प का चयन करें जो दी गई लोकोक्ति का सही अर्थ वाला विकल्प है।

सहज पके सो मीठा होय

Ans
1. ✗ थोड़ा-सा शेष रहना
2. ✓ धीरे-धीरे कार्य में लगे रहने से परिणाम अच्छा मिलता है
3. ✗ तुरन्त मजदूरी मिलने पर कार्य भी अच्छा होता है
4. ✗ अनिश्चय की स्थिति में करने पर सफलता नहीं मिलती

Question ID : **264330189704**
Option 1 ID : **264330742471**
Option 2 ID : **264330742470**
Option 3 ID : **264330742473**
Option 4 ID : **264330742472**
Status : **Answered**
Chosen Option : **2**

Q.4 निम्नलिखित प्रश्न में, चार विकल्पों में से, उस विकल्प का चयन करें जो कोष्ठक में दिए गए शब्द के विलोम शब्द का सही अर्थ है।

बच्चियों से लेकर युवतियों तक को इस विषय का (प्रारंभिक) _____ ज्ञान देना अत्यंत आवश्यक है।

Ans

✗ 1. ज्यादा

✓ 2. अंतिम

✗ 3. मुख्य

✗ 4. शुरुवाती

Question ID : **264330189890**
Option 1 ID : **264330743180**
Option 2 ID : **264330743181**
Option 3 ID : **264330743179**
Option 4 ID : **264330743178**
Status : **Answered**
Chosen Option : **2**

Q.5 दिए गए वाक्य में उचित पर्यायवाची शब्द का चयन करके रिक्त स्थान की पूर्ति करें।

यही _____ (ठीक)होगा कि उसे घर भेज दिया जाए।

Ans

✗ 1. इति

✗ 2. नृप

✗ 3. पवित्र

✓ 4. उपयुक्त

Question ID : **264330188237**
Option 1 ID : **264330736851**
Option 2 ID : **264330736850**
Option 3 ID : **264330736848**
Option 4 ID : **264330736849**
Status : **Answered**
Chosen Option : **4**

Q.6 निम्नलिखित प्रश्न में, दिए गए चार विकल्पों में से, उस विकल्प का चयन करें जो दिए गए मुहावरे के अर्थ को सर्वश्रेष्ठ रूप से व्यक्त करता है।

पापड़ बेलना

Ans

✗ 1. चालाकी दिखाकर काम निकालना

✗ 2. काम निकलने के लिए चापलूसी करना

✗ 3. बेवजह व्यर्थ का परिश्रम करना

✓ 4. सफलता प्राप्ति के उद्देश्य से हर प्रयास करना

Question ID : **264330189094**
Option 1 ID : **264330740148**
Option 2 ID : **264330740146**
Option 3 ID : **264330740147**
Option 4 ID : **264330740149**
Status : **Answered**
Chosen Option : **4**

Q.7 दिए गए वाक्य में रेखांकित शब्दों के लिए सही शब्दों वाले विकल्प का चयन करें।

कई दिनों के पीछे आज धूप आई है।

Ans

✗ 1. कई दिनों के आगे आज धूप आई है।

✗ 2. कई दिनों के बदले आज धूप आई है।

✓ 3. कई दिनों के बाद आज धूप आई है।

✗ 4. परिवर्तन की आवश्यकता नहीं है।

Question ID : **264330189102**
Option 1 ID : **264330740180**
Option 2 ID : **264330740179**
Option 3 ID : **264330740178**
Option 4 ID : **264330740181**
Status : **Answered**
Chosen Option : **3**

Q.8 दिए गए वाक्य का वह भाग ज्ञात करें, जिसमें कोई त्रुटि है।

व्यक्ति को अपने समय का अच्छा सदुपयोग करना चाहिए।

Ans

✗ 1. करना चाहिए।

✗ 2. व्यक्ति को

✓ 3. अच्छा सदुपयोग

✗ 4. अपने समय का

Question ID : **264330188975**
Option 1 ID : **264330739697**
Option 2 ID : **264330739694**
Option 3 ID : **264330739696**
Option 4 ID : **264330739695**
Status : **Answered**
Chosen Option : **3**

Q.9 दिए गए विकल्पों में से तीन विकल्प शुद्ध वर्तनी वाले हैं, जबकि एक अशुद्ध वर्तनी वाला है। उस अशुद्ध वर्तनी वाले विकल्प का चयन करें।

Ans

✓ 1. उसे तो सवदेश ही प्यारा है।

✗ 2. माँ से प्यारा शब्द भला और क्या ही है।

✗ 3. दादा जी के पैरों में दर्द है।

✗ 4. पेट में गैस हो गई है।

Question ID : **264330189391**
Option 1 ID : **264330741278**
Option 2 ID : **264330741279**
Option 3 ID : **264330741280**
Option 4 ID : **264330741281**
Status : **Answered**
Chosen Option : **1**

Q.10 निम्नलिखित प्रश्न में, चार विकल्पों में से, उस सही विकल्प का चयन करें जो वाक्यांशों के लिए एक शब्द का विकल्प हो।
दूसरों के दोष को खोजने वाला

Ans
✗ 1. हस्तक्षेप
✓ 2. छिद्रान्वेषी
✗ 3. त्रासदी
✗ 4. अनुचर

Question ID : **264330189697**
Option 1 ID : **264330742443**
Option 2 ID : **264330742444**
Option 3 ID : **264330742445**
Option 4 ID : **264330742442**
Status : **Answered**
Chosen Option : **1**

Q.11 दिए गए वाक्य में उचित पर्यायवाची शब्द का चयन करके रिक्त स्थान की पूर्ति करें।

भारत में _____ (विभिन्न) प्रकार के लोग हैं।

Ans
✓ 1. भिन्न-भिन्न
✗ 2. आयुध
✗ 3. तन-तन
✗ 4. अड़चन

Question ID : **264330188174**
Option 1 ID : **264330736611**
Option 2 ID : **264330736609**
Option 3 ID : **264330736608**
Option 4 ID : **264330736610**
Status : **Answered**
Chosen Option : **1**

Q.12 दिए गए वाक्य में रेखांकित शब्द के लिए सही वर्तनी ज्ञात कीजिए।

<u>रहिम</u> के दोहे बच्चे आज भी पढ़ते हैं।

Ans
✗ 1. रहैम
✓ 2. रहीम
✗ 3. रिहम
✗ 4. रहेम

Question ID : **264330189012**
Option 1 ID : **264330739837**
Option 2 ID : **264330739836**
Option 3 ID : **264330739835**
Option 4 ID : **264330739834**
Status : **Answered**
Chosen Option : **2**

Q.13 दिए गए वाक्य में रेखांकित शब्द का विलोम शब्द ज्ञात कीजिए।

<u>बेगम</u> अपने सेवकों के साथ आ रही है।

Ans
✗ 1. राजकुमार
✗ 2. रानी
✗ 3. चाकर
✓ 4. बादशाह

Question ID : **264330189009**
Option 1 ID : **264330739824**
Option 2 ID : **264330739823**
Option 3 ID : **264330739822**
Option 4 ID : **264330739825**
Status : **Answered**
Chosen Option : **4**

Q.14 निम्नलिखित प्रश्न में, चार विकल्पों में से, उस विकल्प का चयन करें जो कोष्ठक में दिए गए शब्द के तद्भव रूप का सही विकल्प है ।

हम खाने में हमेशा (अम्लिका) _____ का उपयोग करते हैं|

Ans
✗ 1. आँवले
✗ 2. हल्दी
✓ 3. इमली
✗ 4. अचार

Question ID : **264330189833**
Option 1 ID : **264330742964**
Option 2 ID : **264330742962**
Option 3 ID : **264330742963**
Option 4 ID : **264330742965**
Status : **Answered**
Chosen Option : **4**

Q.15 दिए गए वाक्यांश के लिए सार्थक शब्द ज्ञात कीजिए।

दो पहाड़ों के बीच का खाली स्थान

Ans
✗ 1. जमीन
✓ 2. घाटी
✗ 3. ढलान
✗ 4. पर्वत

Question ID : **264330188172**
Option 1 ID : **264330736601**
Option 2 ID : **264330736600**
Option 3 ID : **264330736603**
Option 4 ID : **264330736602**
Status : **Answered**
Chosen Option : **2**

Comprehension:

नीचे दिए गए गद्य में कुछ शब्द छोड़ दिए गए हैं और प्रत्येक रिक्त स्थान के चार विकल्प दिए गए हैं। इन चारों में से कौन सा विकल्प रिक्त स्थान की पूर्ति करेगा-
कार्तिक कृष्ण अमावस्या को दीपावली (1)_____ है। इस (2)_____ से लोग दिवाली मनाते हैं कि राम का अयोध्या में (3)_____ हुआ है और (4)_____ में दीप जलाए गए हैं। उनका (5)_____ राज्याभिषेक हुआ और लोग घर-घर में दीप जलाते हैं।

SubQuestion No : 16

Q.16 रिक्त 1 के लिए सबसे उपयुक्त विकल्प का चयन कीजिए।

Ans
✗ 1. पढती
✗ 2. उठती
✗ 3. चलती
✓ 4. पड़ती

Question ID : **264330188124**
Option 1 ID : **264330736419**
Option 2 ID : **264330736416**
Option 3 ID : **264330736417**
Option 4 ID : **264330736418**
Status : **Answered**
Chosen Option : **4**

Comprehension:

नीचे दिए गए गद्य में कुछ शब्द छोड़ दिए गए हैं और प्रत्येक रिक्त स्थान के चार विकल्प दिए गए हैं। इन चारों में से कौन सा विकल्प रिक्त स्थान की पूर्ति करेगा-
कार्तिक कृष्ण अमावस्या को दीपावली (1)_____ है। इस (2)_____ से लोग दिवाली मनाते हैं कि राम का अयोध्या में (3)_____ हुआ है और (4)_____ में दीप जलाए गए हैं। उनका (5)_____ राज्याभिषेक हुआ और लोग घर-घर में दीप जलाते हैं।

SubQuestion No : 17

Q.17 रिक्त 2 के लिए सबसे उपयुक्त विकल्प का चयन कीजिए।

Ans
✓ 1. भाव
✗ 2. मान
✗ 3. भयभीत
✗ 4. मालूम

Question ID : **264330188125**
Option 1 ID : **264330736423**
Option 2 ID : **264330736420**
Option 3 ID : **264330736421**
Option 4 ID : **264330736422**
Status : **Answered**
Chosen Option : **1**

Comprehension:

नीचे दिए गए गद्य में कुछ शब्द छोड़ दिए गए हैं और प्रत्येक रिक्त स्थान के चार विकल्प दिए गए हैं। इन चारों में से कौन सा विकल्प रिक्त स्थान की पूर्ति करेगा-
कार्तिक कृष्ण अमावस्या को दीपावली (1)_____ है। इस (2)_____ से लोग दिवाली मनाते हैं कि राम का अयोध्या में (3)_____ हुआ है और (4)_____ में दीप जलाए गए हैं। उनका (5)_____ राज्याभिषेक हुआ और लोग घर-घर में दीप जलाते हैं।

SubQuestion No : 18

Q.18 रिक्त 3 के लिए सबसे उपयुक्त विकल्प का चयन कीजिए।

Ans

✗ 1. बातचीत

✗ 2. अनुभव

✗ 3. पांव

✓ 4. राज्याभिषेक

Question ID : **264330188126**
Option 1 ID : **264330736427**
Option 2 ID : **264330736425**
Option 3 ID : **264330736426**
Option 4 ID : **264330736424**
Status : **Answered**
Chosen Option : **4**

Comprehension:

नीचे दिए गए गद्य में कुछ शब्द छोड़ दिए गए हैं और प्रत्येक रिक्त स्थान के चार विकल्प दिए गए हैं। इन चारों में से कौन सा विकल्प रिक्त स्थान की पूर्ति करेगा-
कार्तिक कृष्ण अमावस्या को दीपावली (1)_____ है। इस (2)_____ से लोग दिवाली मनाते हैं कि राम का अयोध्या में (3)_____ हुआ है और (4)_____ में दीप जलाए गए हैं। उनका (5)_____ राज्याभिषेक हुआ और लोग घर-घर में दीप जलाते हैं।

SubQuestion No : 19

Q.19 रिक्त 4 के लिए सबसे उपयुक्त विकल्प का चयन कीजिए।

Ans

✗ 1. कही-कही

✗ 2. दूर-पास

✓ 3. घर-घर

✗ 4. हर-हर

Question ID : **264330188127**
Option 1 ID : **264330736430**
Option 2 ID : **264330736429**
Option 3 ID : **264330736431**
Option 4 ID : **264330736428**
Status : **Answered**
Chosen Option : **3**

Comprehension:

नीचे दिए गए गद्य में कुछ शब्द छोड़ दिए गए हैं और प्रत्येक रिक्त स्थान के चार विकल्प दिए गए हैं। इन चारों में से कौन सा विकल्प रिक्त स्थान की पूर्ति करेगा-

कार्तिक कृष्ण अमावस्या को दीपावली (1)_____ है। इस (2)_____ से लोग दिवाली मनाते हैं कि राम का अयोध्या में (3)_____ हुआ है और (4)_____ में दीप जलाए गए हैं। उनका (5)_____ राज्याभिषेक हुआ और लोग घर-घर में दीप जलाते हैं।

SubQuestion No : 20

Q.20 रिक्त 5 के लिए सबसे उपयुक्त विकल्प का चयन कीजिए।

Ans

✔ 1. विधिवत

✘ 2. कर्तव्य

✘ 3. शब्दहीन

✘ 4. लम्बा

Question ID : **264330188128**
Option 1 ID : **264330736433**
Option 2 ID : **264330736435**
Option 3 ID : **264330736434**
Option 4 ID : **264330736432**
Status : **Answered**
Chosen Option : **1**