COLÉGIO ADVENTISTA DE TAUBATÉ - TREMEMBÉ

Aluno(a): Matrícula:

Data: Turma: Bimestre:

Professor(a): Disciplina: Nota:

Geografia do Brasil 3M 30/03/2021

Olá alunos! Vocês terão 60 minutos para realizar a atividade!

Questão 1 (PUC-PR)

Um dos temas mais polêmicos do ano de 2019 refere-se à questão envolvendo os patinetes elétricos. Essa questão gerou embates na cidade de São Paulo, Rio de Janeiro e Curitiba e envolve o código brasileiro de trânsito que entrou em vigor em 1998. Porém as primeiras regras em relação a esses tipos de veículos surgiram em 2013, destacando as seguintes normas:
- circulação apenas em calçadas, ciclovias e ciclofaixas.
- velocidade máxima de 6 km/h em calçadas e 20 km/h em ciclovias e ciclofaixas.
- capacete não é obrigatório.

Fonte: https://g1.globo.com/sp/sao-paulo/noticia/2019/05/31/patinetes-entenda-a-polemica-entre-a-prefeitura -de-sp-e-as-empresas-decompartilhamento.ghtml. Acesso em: 10/08/19.

Assinale a alternativa que apresenta uma consequência positiva e outra negativa para a população no que diz respeito ao tema.

ⓐ Redução dos custos de transportes coletivos - aumento da criminalidade.
ⓑ Aumento das áreas de lazer - diminuição da fiscalização no trânsito.
ⓒ Redução da economia compartilhada - proibição do uso de patinetes para crianças e adolescentes.
ⓓ Diminuição da poluição - aumento do número de acidentes.
ⓔ Limitação da velocidade em áreas urbanas - restrição do uso dos patinetes ao centro das grandes cidades.

Questão 2 (CESMAC)

Leia o texto a seguir:

Ocorre ao longo dos rios sendo permanentemente atingida pelas cheias. Sua área amplia-se muito no baixo Amazonas, onde a sedimentação é intensa. É uma formação vegetal rica em palmeiras, mas em comparação com outros tipos de florestas da região é a mais pobre em espécies, sendo constituída pelas árvores de menor porte. O extrato arbustivo é inexpressivo, e o extrato herbáceo praticamente não existe

(adaptado de CHRISTOFOLETTI, Antônio. Geografia para o mundo atual. Análise ambiental do Brasil).

A que formação vegetal o autor está se referindo?

ⓐ Mata de Cocais.
ⓑ Floresta pluvio-nebular.
ⓒ Mata de Igapó.
ⓓ Campos inundáveis.
ⓔ Floresta subcaducifólia.

Questão 3

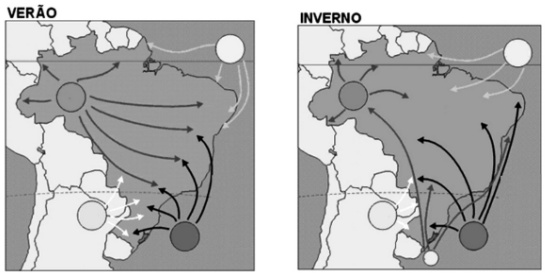

(Campo Real)

Observe as seguintes imagens:

(Adaptado de: https://www.educabras.com/enem/materia/geografia/geografia_fisica/aulas/tipos_de_clima_no_brasil Acesso em: 13/09/2019)

Com base em algumas das características climáticas do território brasileiro, bem como da movimentação das principais massas de ar, representadas nas imagens acima, considere as seguintes afirmativas:

1. As características da tropicalidade se manifestam em boa parte do espaço brasileiro, ainda que com diferenças regionais.
2. A massa equatorial continental, quente e instável, exerce grande influência na Amazônia ocidental, ao passo que a massa equatorial marítima afeta, sobretudo, o médio e o baixo Amazonas e o litoral.
3. O clima semiárido prevalece na região Sudeste e em parte do Centro-Oeste brasileiro, principalmente pela ação constante das massas de ar provenientes do Atlântico.
4. O Brasil subtropical começa numa faixa de latitude correspondente à posição dos Estados de São Paulo e do Paraná, a partir da qual o domínio da massa polar atlântica e dos sistemas atmosféricos extratropicais passa a ser preponderante.

Assinale a alternativa correta.

ⓐ Somente a afirmativa 1 é verdadeira.
ⓑ Somente as afirmativas 2 e 3 são verdadeiras.
ⓒ Somente as afirmativas 3 e 4 são verdadeiras.
ⓓ Somente as afirmativas 1, 2 e 4 são verdadeiras.
ⓔ As afirmativas 1, 2, 3 e 4 são verdadeiras.

Questão 4

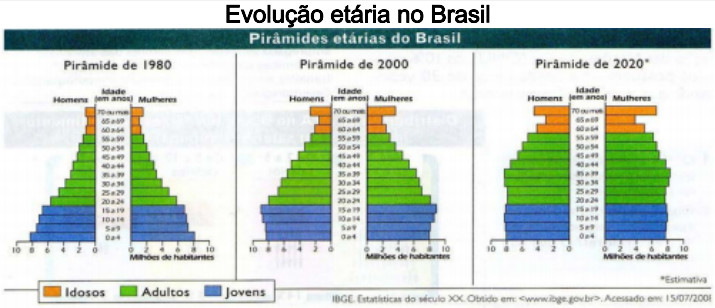

(Mackenzie)

Evolução etária no Brasil

A respeito da evolução etária brasileira, considere as afirmações a seguir.

I. Analisando as pirâmides etárias, pode-se afirmar que o Brasil é um exemplo de transição demográfica com características de envelhecimento. Isto devese a melhor qualidade de vida da

população com maior acesso a recursos tecnológicos e baixos índices de desemprego a partir do início da década de 1980.
II. O país está envelhecendo devido à combinação de diferentes fatores como a redução nas taxas de natalidade, mortalidade, fecundidade e elevação na expectativa de vida com maior acesso à assistência médico-sanitária.
III. A intensa inserção da mulher no mercado de trabalho e o acesso a métodos contraceptivos têm favorecido a redução das taxas de natalidade e fecundidade no país.

É correto o que se afirma em

ⓐ I, apenas.
ⓑ I e II, apenas.
ⓒ II e III, apenas.
ⓓ I e III, apenas.
ⓔ I, II e III.

Questão 5 **(FAMERP)**

Este grupo tende a crescer no Brasil nas próximas décadas, como aponta a Projeção da População, do IBGE, atualizada em 2018. A consultora em demografia e políticas de saúde, Cristina Guimarães Rodrigues, considera necessário ter políticas públicas voltadas para tratamentos de saúde, alimentação mais saudável e exercícios físicos, além de construções e transportes mais acessíveis. “Há o aumento de doenças crônicas”, cita, “que são doenças mais caras e requerem tratamentos um pouco mais custosos”.

(Camille Perissé e Mônica Marli. Retratos: a revista do IBGE, no 16, fevereiro de 2019. Adaptado.)

O excerto apresenta características relacionadas

ⓐ ao fluxo migratório.
ⓑ às políticas antinatalistas.
ⓒ às mudanças na população relativa.
ⓓ ao adensamento demográfico.
ⓔ ao envelhecimento da população.

Questão 6

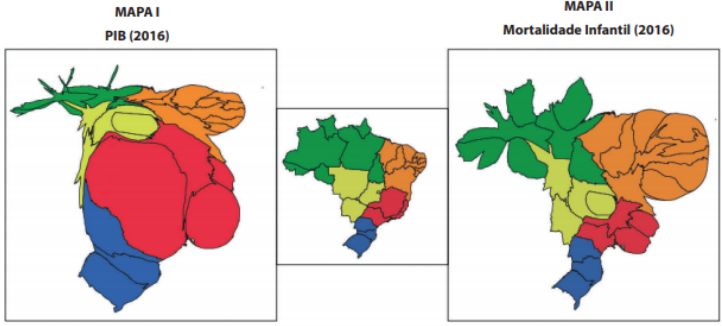

(UEMA)

Considerando que, em uma anamorfose geográfica, os elementos representados não aparecem em escala cartográfica e não há fidelidade nas formas, mas uma distorção no fenômeno representado, leia os mapas a seguir.

IBGE, 2016. Disponível em: https://www.ibge.gov.br/explica/pib.php

No Brasil, existe uma profunda desigualdade regional expressa em indicadores econômicos e sociais.

Com base nos mapas I e II, respectivamente, é possível concluir que

ⓐ a região Sudeste apresenta crescimento econômico superior à média nacional. Contudo, possui elevada taxa de mortalidade infantil superior à do Nordeste.
ⓑ as regiões Centro Oeste e Sudeste, respectivamente, apresentam os PIB regionais mais elevados do que as demais regiões brasileiras. No entanto, apresentam altas taxas de mortalidade infantil.
ⓒ as regiões Sudeste e Sul, respectivamente, são as regiões que apresentam os maiores PIB, no entanto, o Nordeste e o Norte apresentam as mais elevadas taxas de mortalidade infantil.
ⓓ as regiões Norte e Nordeste, respectivamente, apresentam alto PIB em relação às demais regiões, bem como as maiores taxas de mortalidade infantil do país.
ⓔ as regiões Sudeste e Nordeste, respectivamente, apresentam maiores PIB regionais. As regiões Norte e Sudeste, as maiores taxas de mortalidade infantil.