Taller I

Bourbaki

3 de noviembre de 2024

1.

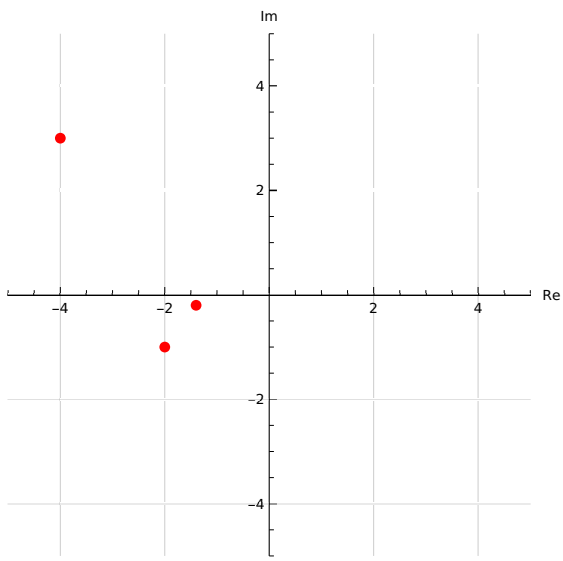

Representar gráficamente:

$$(1-2i)+(-3+i); \quad (2+i)(-1+2i); \quad \frac{-2+4i}{1-3i}.$$

Note que:

$$\frac{-2+4i}{1-3i} = \frac{-2+4i}{1-3i}\frac{(1+3i)}{(1+3i)} = \frac{(-2+4i)(1+3i)}{10} = -\frac{7}{5} - \frac{i}{5}$$

y con eso se obtiene la gráfica chingona

2. Calcular el argumento principal, y escribir en forma polar $z = \dfrac{(1-i\sqrt{3})^7}{(\sqrt{3}-i)^3}$.

Haciendo unas cuenticas todas cacorras pero que irá a hacer su puta madre

$$z = \frac{(1-i\sqrt{3})^7}{(\sqrt{3}-i)^3} = \frac{(1-i\sqrt{3})^7(\sqrt{3}+i)^3}{((\sqrt{3}-i)(\sqrt{3}+i))^3} = \frac{(1-i\sqrt{3})^7(\sqrt{3}+i)^3}{64} = 8i + 8\sqrt{3},$$

luego el argumento principal es $\arctan\left(\frac{1}{\sqrt{3}}\right)$, además $\sqrt{8^2 + 8^2 \times 3} = 16$, esto es

$$z = 16exp\left(i\frac{\pi}{6}\right),$$

pero pues yo soy un guevon y no me acordé de que es más fácil elevar cuando el número está en forma polar, entonces

$$z = \frac{(2exp(i\arctan(-\sqrt{3})))^7}{(2exp(i\arctan(-1/\sqrt{3})))^3} = 2^4 exp(i(7\arctan(-\sqrt{3}) - 3\arctan(-1/\sqrt{3}))),$$

y en efecto $7\arctan(-\sqrt{3}) - 3\arctan(-1/\sqrt{3}) + 2\pi = \frac{\pi}{6}$

3. Mostrar que el triangulo de vertices z_1, z_2, z_3 es equilatero, si y solo si

$$z_1^2 + z_2^2 + z_3^2 = z_1z_2 + z_2z_3 + z_3z_1$$

Para este punto primero note que dado un triángulo equilatero, podemos escribir a sus vértices de la forma

$$z_1 = r^{1/3}exp\left(\frac{i\theta_1}{3}\right) + w, \quad z_2 = r^{1/3}exp\left(\frac{i\theta_2}{3}\right) + w \quad \text{y} \quad z_3 = r^{1/3}exp\left(\frac{i\theta_3}{3}\right) + w,$$

con $w \in \mathbb{C}$, luego los vértices del triángulo equilátero son soluciones del polinomio $(z-a)^3 - b = 0 = (z-z_1)(z-z_2)(z-z_3)$, en efecto

$$\begin{aligned}(z-z_1)(z-z_2)(z-z_3) &= z^3 - z^2(z_2+z_1+z_3) + z(z_1z_2+z_2z_3+z_1z_3) - z_1z_2z_3 \\ &= (z-a)^3 - b \\ &= z^3 - z^2(3a) + z(3a^2) - b - a^3.\end{aligned}$$

Ahora comparando coeficientes obtenemos que $3a = z_1 + z_2 + z_3$ y $3a^2 = z_1z_2 + z_2z_3 + z_1z_3$, esto es

$$3(z_1z_2 + z_2z_3 + z_1z_3) = (z_1 + z_2 + z_3)^2$$

de donde se sigue la equivalencia deseada.

4. Mostrar que la suma de los angulos interiores de un triangulo es π

   Toca preguntarle al degenerado del Cesar

5. Mostrar que

- $\sin 3x = 3\cos^2 x \sin x - \sin^3 x$

  En efecto

$$\begin{aligned}
\sin(x+2x) &= \sin x \cos 2x + \cos x \sin 2x \\
&= \sin x \left(\cos^2 x - \sin^2 x\right) + \cos x(\sin x \cos x + \cos x \sin x) \\
&= \sin x \left(1 - 2\sin^2 x\right) + 2\cos^2 x \sin x \\
&= \sin x - 2\sin^3 x + 2\cos^2 x \sin x \\
&= \sin x \left(1 + 2\cos^2 x\right) - 2\sin^3 x \\
&= \sin x \left(\sin^2 x + 3\cos^2 x\right) - 2\sin^3 x \\
&= 3\sin x \cos^2 x - \sin^3 x
\end{aligned}$$

- $\cos 3x = \cos^3 x - 3\cos x \sin^2 x$

  En efecto

$$\begin{aligned}
\cos(x+2x) &= \cos x \cos 2x - \sin x \sin 2x \\
&= \cos x \left(\cos^2 x - \sin^2 x\right) - 2\sin x(\sin x \cos x) \\
&= \cos^3 x - \cos x \sin^2 x - 2\sin^2 x \cos x \\
&= \cos^3 x - 3\sin^2 x \cos x
\end{aligned}$$

- $\cos 8x + 28\cos 4x + 35 = 64\left(\cos^8 x + \sin^8 x\right)$

  Qué es esta gran puta mierda??????????????

6.

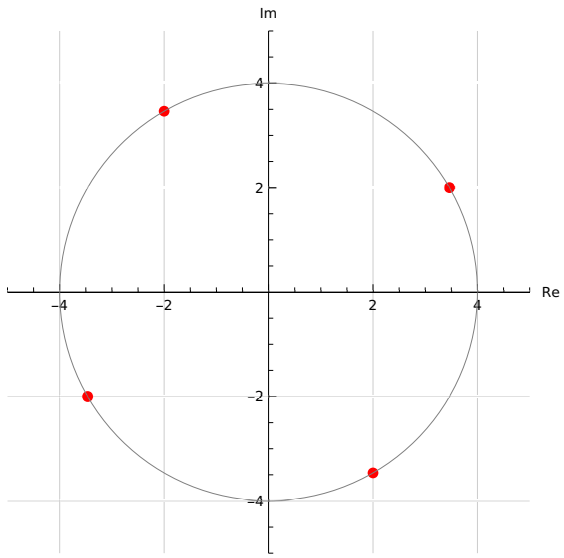

Graficar las raices cuartas de $i, -16, -2 + 2i\sqrt{3}$

   En este solo vamos a poner el último porque el Sercoya dijo que todos son cuadrados (ese es el rey de la pedancia), además los otros ejercicios son iguales, note que

$$r = \sqrt{4 + 4 \times 3} = 4 \quad \text{además } \theta = \arctan\left(-\sqrt{3}\right) + \pi = \frac{2\pi}{3},$$

de esto se sigue que los puntos son de la forma

$$z = exp\left(i\frac{\left(\frac{2\pi}{3} + 2\pi k\right)}{4}\right), \quad k = 0, 1, 2, 3.$$

Obtenemos la gráfica chingona

7.

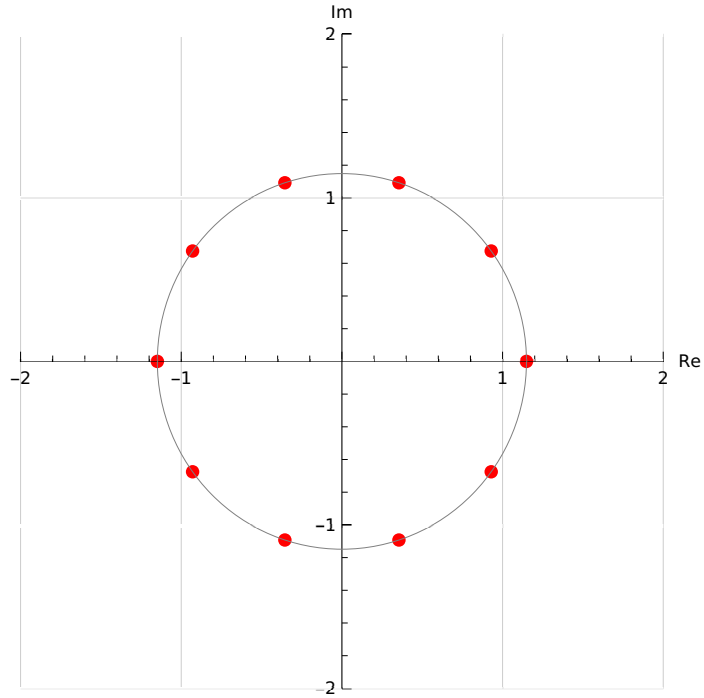

Resolver la ecuación $z^{10} + 4 = 0$

   Note que $z^{10} = 4e^{i\pi}$, entonces las soluciones son de la forma

$$z = 4^{\frac{1}{10}} \exp\left(i\left(\frac{\pi + 2\pi k}{10}\right)\right) \quad k = 0, \ldots, 9$$

   y pues para rellenar espacio mire otra chingona

8. Mostrar que las raices de la ecuación $(z+1)^5 + z^5 = 0$, estan sobre la recta $x = -\frac{1}{2}$
   Note que la ecuación se puede escribir como

$$\left(\frac{z+1}{z}\right)^5 = -1 = \exp(i\pi)$$

   de donde se sigue que $\dfrac{z+1}{z} = w = \exp\left(i\left(\dfrac{\pi + 2\pi k}{5}\right)\right)$ con $k = 0, \ldots, 4$, en efecto

$$\Re(z) = \Re\left(\frac{1}{w-1}\right) = \Re\left(\frac{\overline{w}-1}{|w-1|^2}\right)$$

   tomando $w = a + bi$ y sabiendo que $|w| = 1$ se sigue que

$$\Re(z) = \Re\left(\frac{a - bi - 1}{(a-1)^2 + b^2}\right) = \frac{a-1}{(a-1)^2 + b^2} = \frac{a-1}{a^2 - 2a + 1 + b^2} = \frac{a-1}{2(1-a)} = -\frac{1}{2}$$

9. Mostrar que para $n \neq 0$, las raices de la ecuación $(1+z)^{2n} + (1-z)^{2n} = 0$, estan dadas por

$$7\arctan(-\sqrt{3}) - 3\arctan(-1/\sqrt{3})z_k = i\tan\frac{(2k+1)\pi}{4n} n \in \mathbb{Z}^+, \quad k = 0, 1, 2, \ldots$$

10. Calcular $(-3+4i)^{\frac{3}{2}}$, primero tomando la raíz cuadrada y el resultado elevarlo al cubo, y segundo, invirtiendo el procedimiento.

    Note que

$$z^{1/2} = \sqrt{5}\,\exp\left(\frac{i}{2}\left(\pi + \arctan\left(-\frac{4}{3}\right) + 2\pi k\right)\right), \quad k = 0, 1$$

$$z_0^{3/2} = 5\sqrt{5}\,\exp\left(\frac{3i}{2}\left(\pi + \arctan\left(-\frac{4}{3}\right)\right)\right), \quad z_1^{3/2} = 5\sqrt{5}\,\exp\left(\frac{3i}{2}\left(\pi + \arctan\left(-\frac{4}{3}\right) + 2\pi\right)\right)$$

    Por otro lado

$$z^3 = 5^3\,\exp\left(3i\left(\pi + \arctan\left(-\frac{4}{3}\right)\right)\right)$$

$$z_0^{3/2} = 5\sqrt{5}\,\exp\left(\frac{3i}{2}\left(3\pi + \arctan\left(-\frac{4}{3}\right)\right)\right), \quad z_1^{3/2} = 5\sqrt{5}\,\exp\left(\frac{3i}{2}\left(\pi + \arctan\left(-\frac{4}{3}\right) + 2\frac{\pi}{3}\right)\right)$$

    Se puede ver que en efecto en este caso da igual el orden de tomar la potencia dado que al distribuir $\frac{3}{2}$ en las expresiones anteriores obtenemos por un lado un ángulo $\phi + 3\pi$ y por el otro $\phi + \pi$ que sabemos que son el mismo ángulo, esto pasa porque 3 y 2 son primos relativos xd.

    Toca acordarse de que $\left(z^{1/n}\right)^m$ tiene menos elementos que $(z^m)^{1/n}$ si $(m, n) > 1$

11. Calcular $(-3+4i)^{-\frac{3}{2}}$.

    Sea $z = (-3+4i)$, note que $z^{-3} = \frac{1}{125}\exp\left(i\left(-3\pi + 3\arctan\left(\frac{4}{3}\right)\right)\right)$, entonces

$$z^{-3/2} = \frac{\sqrt{5}}{25}\exp\left(\frac{i}{2}\left(-3\pi + 3\arctan\left(\frac{4}{3}\right) + 2\pi k\right)\right), \quad k = 0, 1$$