Les 1 werkblad

COMPUTER SCIENCE CERTIFICATE
Basisexamen Programmeren Voortgezet Onderwijs

Figuren tekenen

Aan het einde van de les kun jij:

- systematisch een vierkant tekenen
- systematisch een driehoek tekenen
- systematisch een spirograaf tekenen
- de bijbehorende Python-code schrijven

Teken verschillende figuren

1) Maak een figuur

Voor we aan het programmeren gaan, gaan we eerst op papier oefenen. Teken een figuur in je schrift, maar... doe het precies volgens dit schema!

Let op: Begin in het midden van je blad, anders past het niet. Zorg ook dat er genoeg ruimte naast het figuur is, want je moet er straks Python codes bij zetten.

- Begin in de tekenrichting 'rechts'
- Ga 5 cm in de tekenrichting (rechts nu dus)
- Draai 90 graden linksom
- Ga 5 cm volgens de tekenrichting (dat is nu omhoog)
- Draai 90 graden linksom
- Ga 5 cm volgens de tekenrichting (dat is nu links)
- Draai 90 graden linksom
- Volgens de tekenrichting (dat is nu omlaag)
- Draai 90 graden linksom

2) Maak een figuur

Teken een figuur, maar doe het weer volgens dit schema.

- Begin in de tekenrichting 'rechts'
- Ga 5 cm in de tekenrichting (rechts nu dus)
- Draai **120** graden linksom
- Ga 5 cm volgens de tekenrichting (dat is nu schuin links-omhoog)
- Draai **120** graden linksom
- Ga 5 cm volgens de tekenrichting (dat is nu schuin rechts-omlaag)
- Draai **120** graden linksom

Tekenen en code

1)

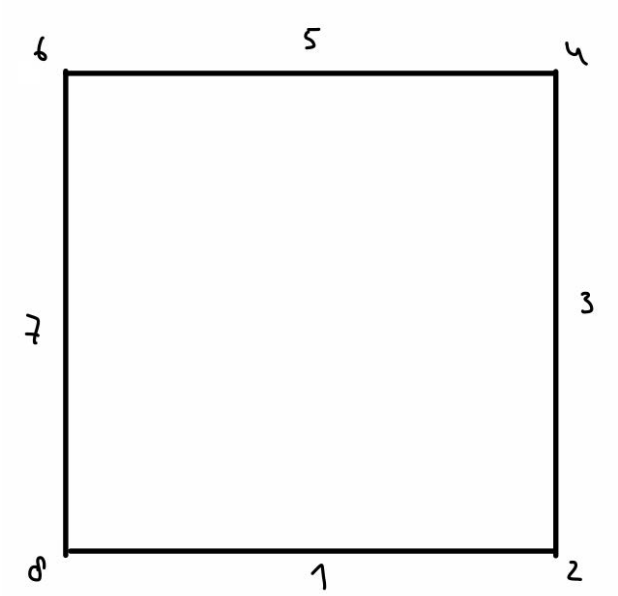

Ga terug naar het vierkant dat je hebt getekend in je schrift. Zet deze nummers erbij, op dezelfde plekken.

Nu gaan we Pythoncodes koppelen aan de stukjes van de tekening? Welke code hoort bij welk stukje. Bijv bij 1 de rechte lijn, die maak je met `pen.forward(100)`. Bij 2 draaien we om, dus daar hoort `pen.left(90)`. Maak jij de codes af?

Je moet beide opdrachten vier keer gebruiken. Schrijf de codes op volgorde op in je schrift.

1. pen.forward(100)
2. pen.left(90)
3. ...
4. ...
5. ...
6. ...
7. ...
8. ...

2)

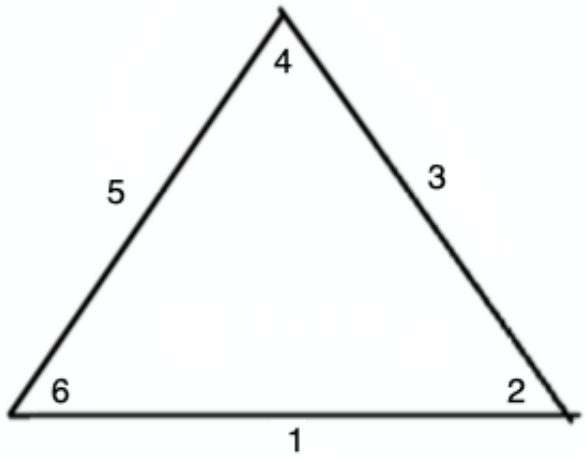

Ga terug naar de driehoek dat je hebt getekend in je schrift.

1. Welke som reken je uit om een driehoek te maken? Schrijf de som in je schrift.
2. Welke Pythoncode gebruik jij voor de hoek van een driehoek? Vul het in op de puntjes.

pen.left(.....)

3. Een driehoek maak je met:

- pen.left(.....) <— dit is het commando voor draaien. Hier komt het getal dat je bij opdracht 1 hebt berekend
- pen.forward(100)

Zet jij nu deze opdrachten bij de juiste plekken in de tekening? Je moet allebei de Python opdrachten drie keer gebruiken. Schrijf het in je schrift:

1. ...
2. ...
3. ...
4. ...
5. ...
6. ...

3) Nog wat sommen met hoeken

Reken uit in je schrift:

- Hoeveel moet je draaien voor een zeshoek?
- Hoeveel moet je draaien voor een tienhoek?
- Hoeveel moet je draaien voor een zesendertighoek?
- Hoeveel moet je draaien voor een dertighoek?

Nog meer figuren

1) Maak een "spirograaf" figuur op papier

Kies nu een eigen getal, waardoor 360 niet mooi deelbaar is. Schrijf je getal in je schrift.

Teken nu het figuur dat bij die hoek hoort.

- Begin in de tekenrichting 'rechts'
- Ga 5 cm in de tekenrichting (rechts nu dus)
- Draai **...** graden linksom <— hier komt jouw getal

Doe dit een paar keer, minstens 10!

2) Hier staan codes, welke figuren maken deze codes? Teken ze in je schrift.

Let op! Het zijn niet altijd complete figuren!

Tip: Als je het niet weet, teken het dan precies na met je geodriehoek.

```
1.
pen.forward(100)
pen.left(90)
pen.forward(100)
pen.left(90)
pen.forward(100)
```

```
2.
pen.forward(100)
pen.left(120)
pen.forward(100)
pen.left(120)
```

```
3.
pen.forward(100)
pen.left(60)
pen.forward(100)
pen.left(60)
pen.forward(100)
pen.left(60)
```

3) Nu andersom. Weet jij met welke code je deze figuren tekent? Schijf de codes in je schrift. Tip: reken het na met je geodriehoek.

1.

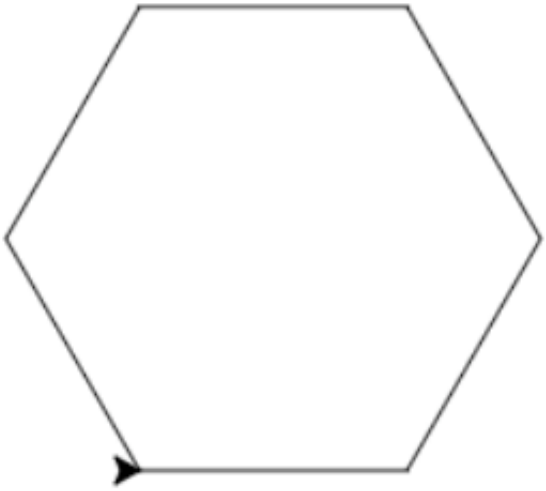

2.

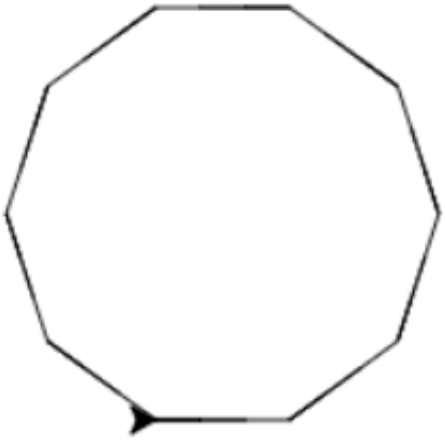

Extraatje!

Deze opdrachten zijn **extramoeilijk**! Maak ze alleen als je al klaar bent met de rest van de opdrachten.

Eerst krijg je codes, en dan tekeningen.

```
1.
pen.forward(100)
pen.left(80)
pen.forward(100)
pen.left(80)
pen.forward(100)
pen.left(80)
pen.forward(100)
pen.left(80)
```

```
2.
pen.forward(100)
pen.left(180)
pen.forward(100)
pen.left(180)
pen.forward(100)
```

```
3.
pen.forward(100)
pen.left(120)
pen.forward(100)
pen.left(120)
pen.forward(100)
pen.left(30)
pen.forward(100)
pen.left(90)
pen.forward(100)
pen.left(90)
pen.forward(100)
```

Schrijf nu weer de codes op die bij deze figuren horen.

1. 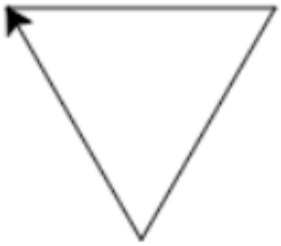

2. 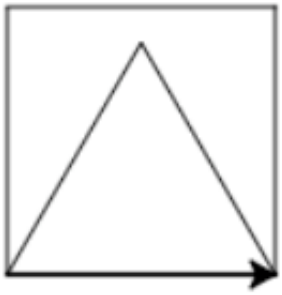

3. 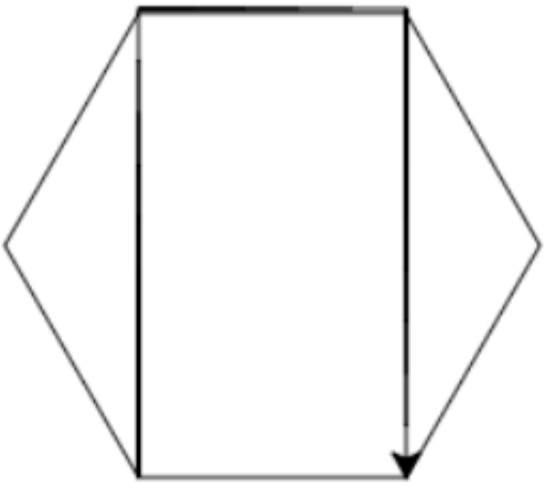