Actividad 1

de Pre-saberes Básicos

1. con base en tus conocimientos previos escribe en tu cuaderno de ciencias sociales el ~~siguien~~ - significado de las siguientes palabras:

corregimiento: cargo de corregidor

resguardo: accion de resguardar o resguardarse.

País: territorio de esta comunidad.

Municipio: conjunto de habitantes de un municipio.

departamento: Parte en que está dividido un recinto, local u otro espacio mediante paredes u otra separación.

colectivos de comunidades: Se define como la ocupación colectiva, como "el asentamiento histórico y ancestral ~~det~~ - de comunidades negras en tierras para su uso colectivo, que constituye su hábitad, y sobre los cuales se desarrollan en la

actualidad sus Prácticas tradicionales de Producción?"

3. Responde en tu cuaderno de ciencias sociales:

a. ¿cuál de las fotografías se parece más al lugar donde vives? y ¿Por que?

R/ la ~~Potro~~ - fotografía D Por que se parece bastante y veo la iglesia de san german.

b. ¿cuáles son tres silitudes y tres diferencias de estas fotos?

R/ ~~q~~ - la silitud es que no esta san german y la diferencia es que las fotos son diferentes, lugares.

c. ¿crees que las cuatro fotos retratan espacios urbanos o algunas de las dos Prodria ser rural?

R/ Creo que retratan espacios rurales y urbanos.

4. Responde, según tu experiencia, las siguientes preguntas:

a. ¿cuál es el nombre de tu municipio?

R/ Medellín.

b. ¿cual es el nombre de tu departamento?

R/ antioquia.

c. ¿Cuál es la capital de tu departamento?

R/ Medellin

d. ¿Que división administrativa es más grande el municipio o el departamento?

R/ ~~mun~~ - municipio.

e. ¿Los nombres de ~~nuestro~~ - tu municipio y departamento quieren

decir algo?

R/ ~~nuestra ciudad se llama co~~ NO.

2. identifica los 32 departamentos y sus ciudades capitales.

R/ ~~la~~ guajira, atlantico, - magdalena, cesar, Sucre, ~~venezuela~~, - cordova, volivar, Nortil de santander, antioquia, santander, carauca, choco, Boyaca, 1, 2, 4, 5, Bogota, casanare, vichada, valle del cauca, tolima, Meta, Huila, cauca, guainia, guaviare, Nariño, caqueta, vaupes, Putumayo, amazonas.

3. escribe en tu cuaderno si las siguientes afirmaciones son falsas o ~~verdadera~~ - verdaderas, y argumenta tus respuestas. (F) o (V).

a.) varios paises pueden conformar un departamento.

respuesta: Falso

explicación: Por que los departamentos conforman el país

no alrevés.

b) Los departamentos son divisiones del ~~terrio~~ - territorio para administrarlo.

R/ verdadero

c.) La división del territorio en departamentos se hace de acuerdo con las características del relieve.

R/ verdadero pues por que influyen ← mucho los relieves o los climas.

Los departamentos son administrados desde sus respectivas ciudades capitales por los gobernadores.

Ciudad capital: consulta los departamentos de colombia con sus capitales y escribelos en tu cuaderno.

R/ Amazonas: Leticia.

Antioquia: Medellín.

Arauca: Arauca.

Antlántico: Barranquilla.

Bolívar: cartagena de Indias.

Boyacá: tunja.

caldas: Manizales.

caquetá: Florencia.

4.

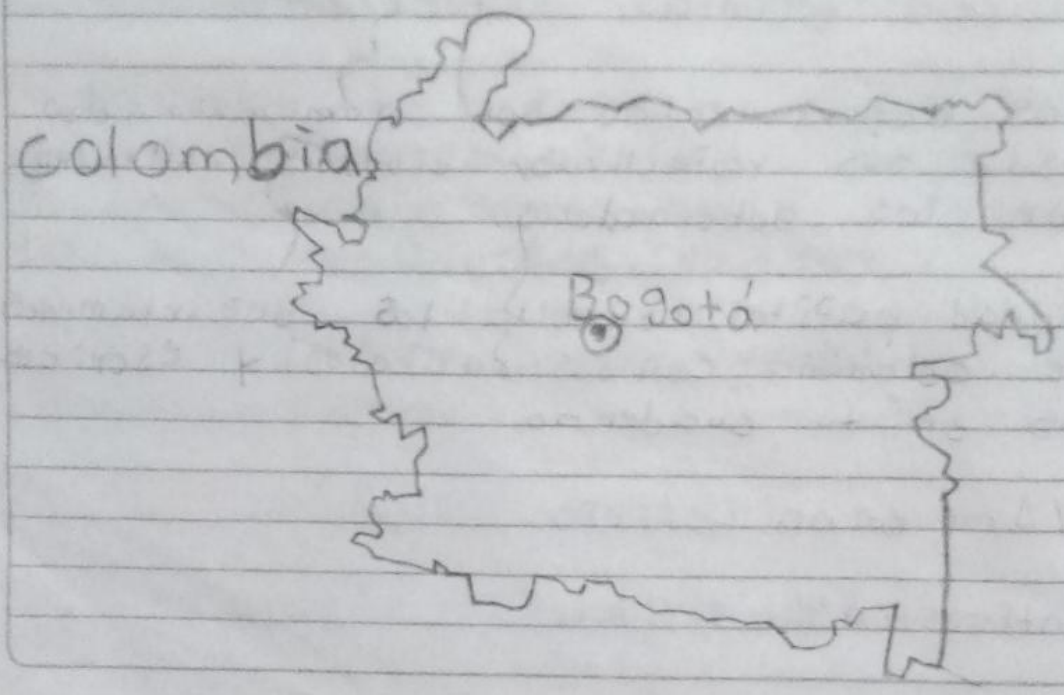

~~ubi~~ - ubiquen la capital colombiana, y establezcan que tan cerca esta localizada con respecto a tu región.

de colombia hasta medellin
los kilometros que se demora
son: 426,3

5.

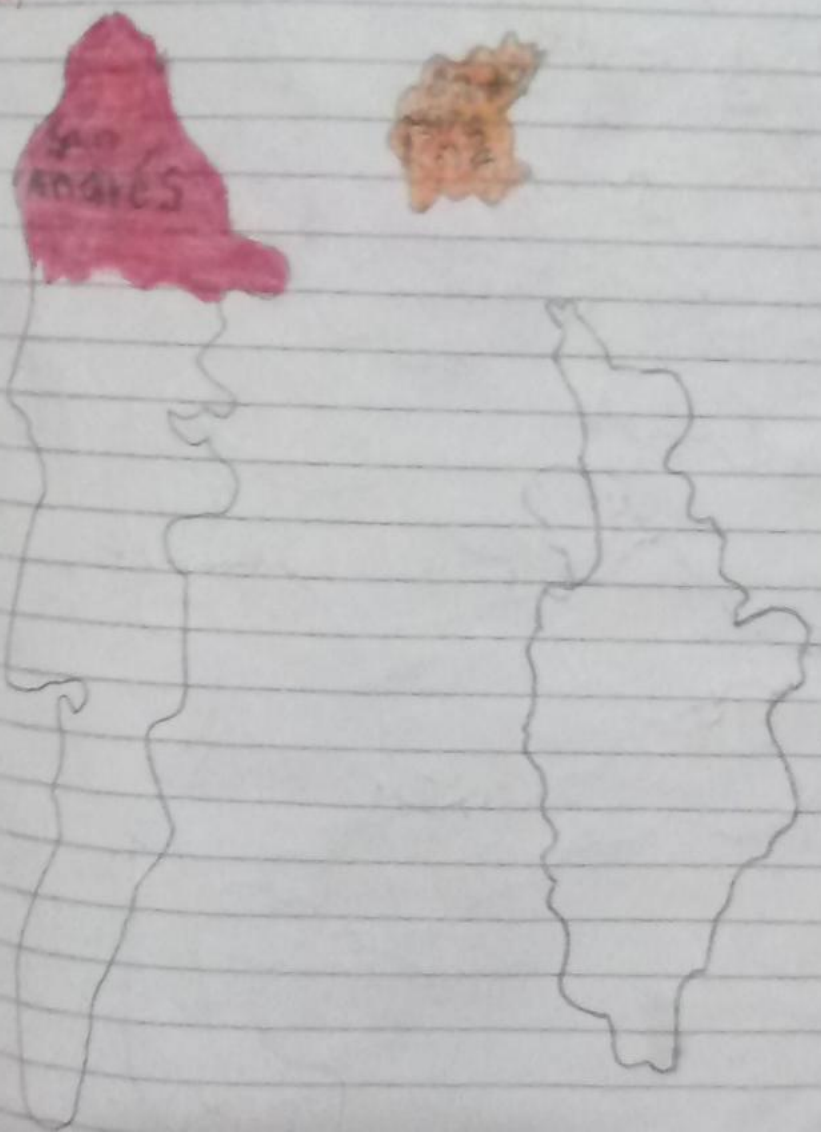

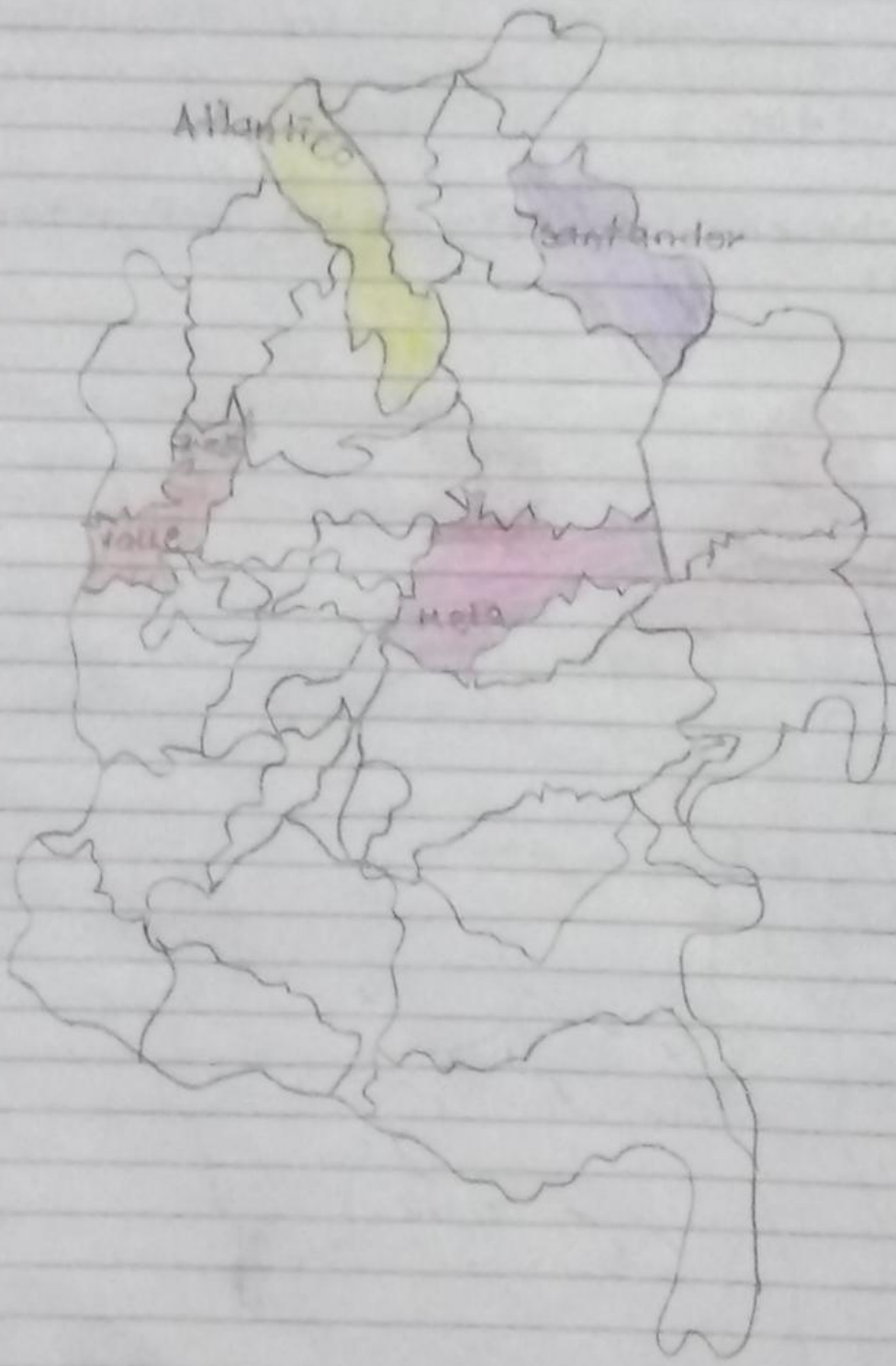

ubiquen los siguientes departamentos:

R/

Atlantico
Santander
Valle
Meta

6.escojan dos departamentos e investiguen acerca de ellos:

Meta: Meta es un departamento de centro ~~del~~ de colombia, que comprende el área desde los andes al oeste, hasta las llanuras de los llanos.

valle del cauca: el valle del cauca es un departamento del suroeste de colombia.

7.

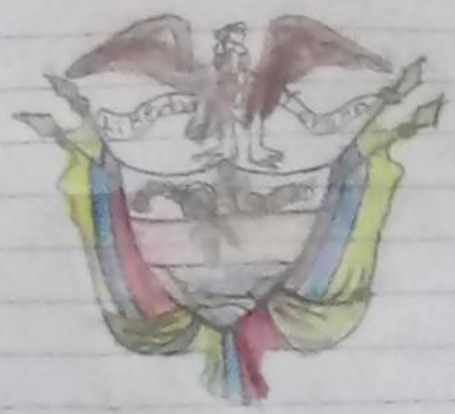

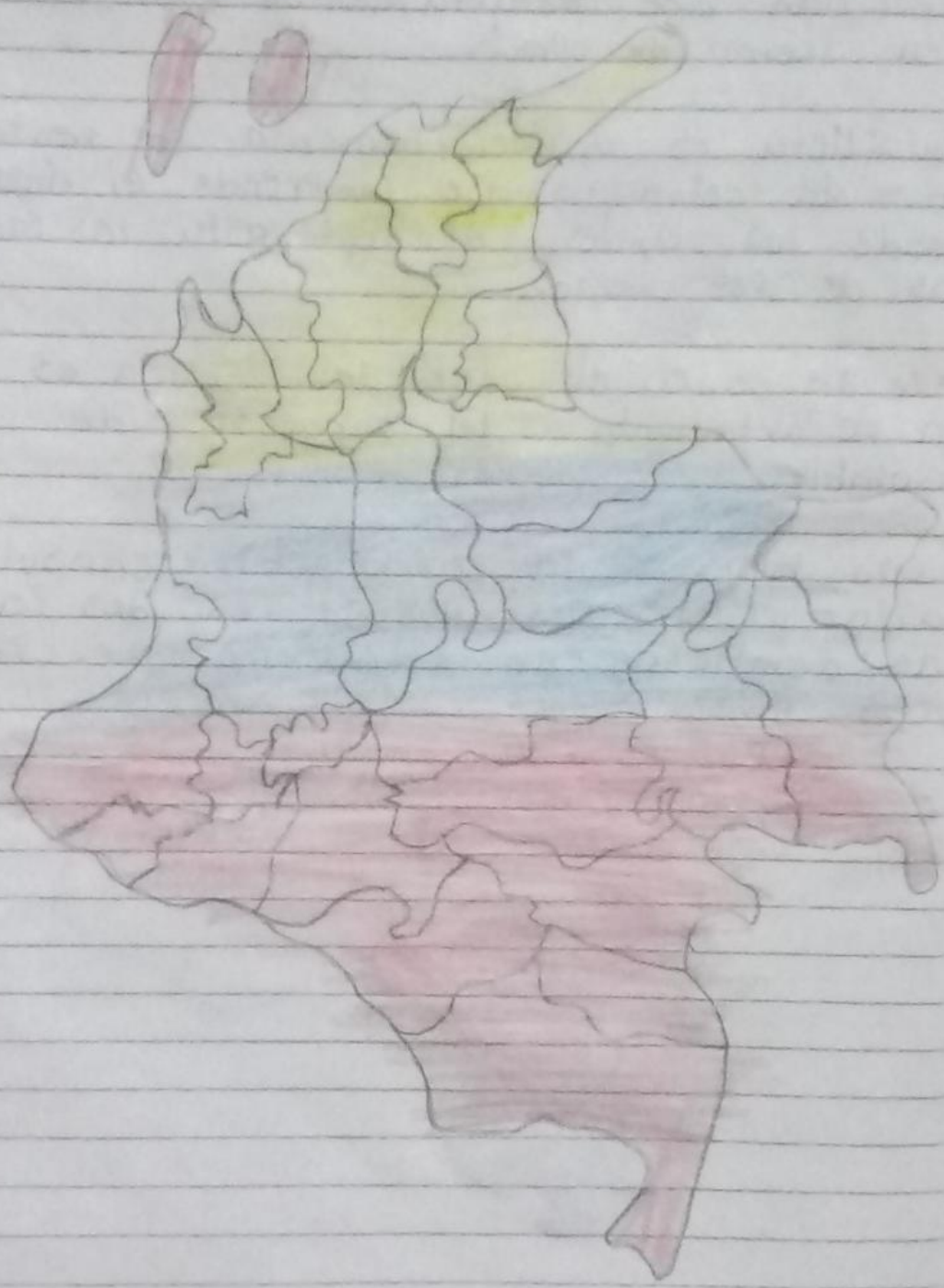

Con base a la información consultada elabora un dibujo en dos paginas completas de cuaderno de ciencias sociales.

actividad 3

Mi ciudad y departamento son mi entorno.

1. Completa la informacion del lugar donde vives.

a.) ~~coree~~ - corregimiento o vereda: nosotros no vivimos en corregimiento sino que en Barrio.

b.) Municipio: Medellin.

c.) departamento: antioquia.

d.) capital de ~~esto~~ - este departamento: Medellin.

2. Lee el siguiente texto.

3. haora hagan una hoja, de ruta. Anoten los departamentos y las ciudades que bicitarian si pudieran hacer un rrecorido turistico. De cada departamento deben aberiguar:

a.) Principales citios turisticas:

Bogotá, Parque tyrona, cartagena, catedral de sal, San andrés, Museo el castillo, Playas de Marbella y Barichara.

b.) clima: templado.

c.) principales rios: rio amazonas, río Nilo, río ~~Yao~~ - Yangtsé, rio Misisipí, rio Yeniséis, rio amarillo, río obí, río ~~Mec~~ - Mekong.

Actividad 4

consulta el mapa de colombia, con sus climas, al observar el mapa responde las preguntas:

1. Observa el siguiente mapa responde y argumenta tus respuestas:

a) ¿En qué regiones llueve más? Colombia

b) ¿En cuál región se presenta mayor humedad? La llanura del Pacifico etc.

c) ¿En qué región crees que el clima es más caliente? Jerusalen cundinamarca

d) ¿En qué regiones identificas climas de extremo frio y páramos? tunja Boyaca etc.

e) ¿Cuántos tipos de clima se registran en Colombia? calido templado y Frio

f) ¿Cuáles son cinco departamentos con clima húmedo de montaña? Amazonas, Magdelena, meta, quindio, Nariño, Boyacá, caldas, Caqueta, caldas.

2.

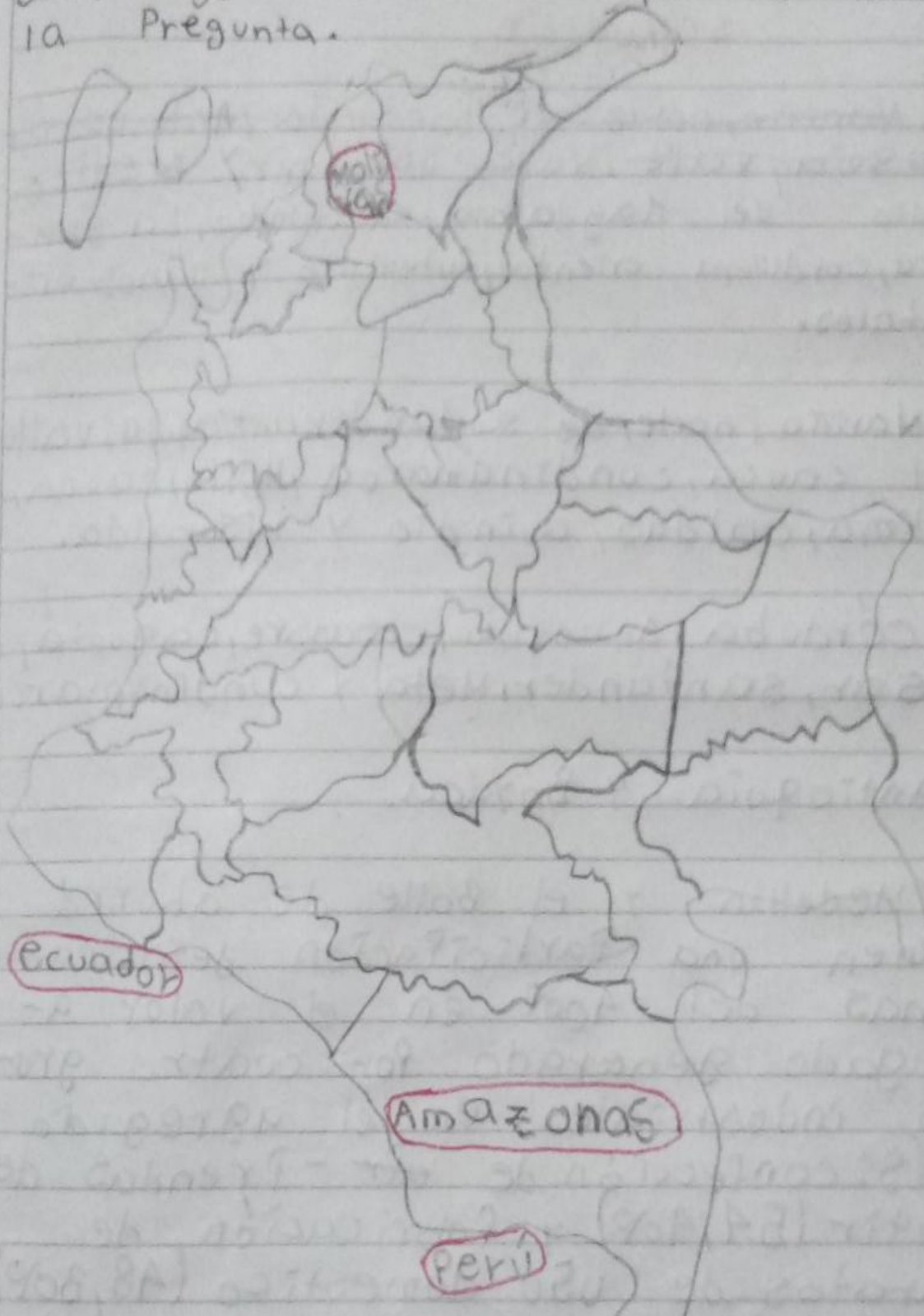

Dibuja el mapa ficico de colombia, Luego señala lo que te indica la Pregunta.

CIENCIAS SOCIALES – ACTIVIDAD 5

Observa el mapa político de Colombia y compáralo con el mapa físico. En tu cuaderno de Ciencias Sociales identifica las fronteras entre departamentos colombianos que coinciden con ríos o cadenas montañosas.

ECONOMÍA EN COLOMBIA.

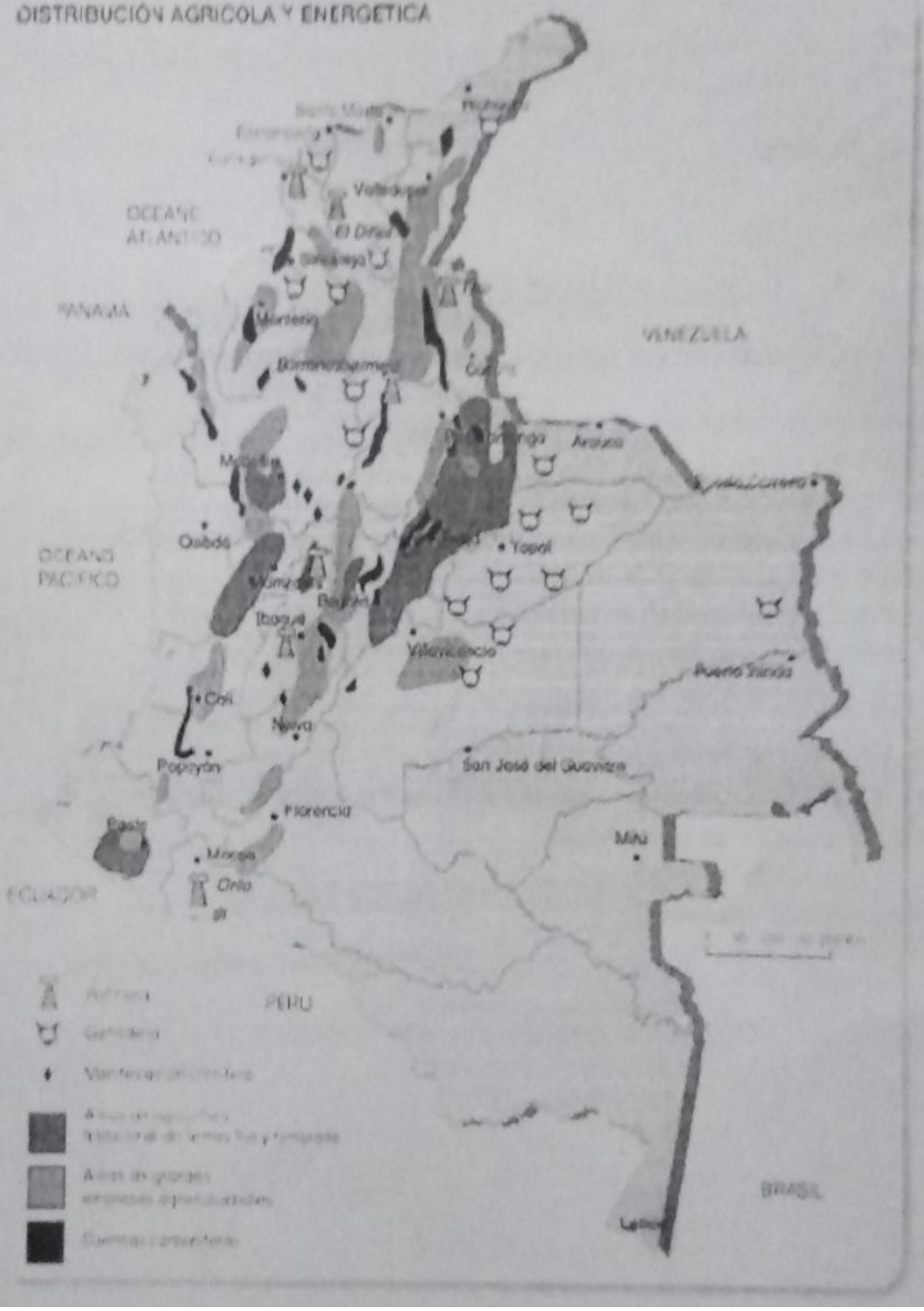

DISTRIBUCIÓN AGRICOLA Y ENERGETICA

CIENCIAS SOCIALES – ACTIVIDAD 6

Los recursos cultivados por el ser humano , como el maíz, el café, el banano, son los de producción, y los que son extraídos de la naturaleza como el petróleo, el carbón, el hierro y el cobre, son los de extracción.

Observa el mapa de la página anterior y responde:

¿Cuáles son las principales regiones petroleras del país?

¿Cuáles son las principales regiones cafeteras del país?

¿En qué departamentos hay una mayor actividad ganadera?

¿En qué departamentos hay una mayor extracción de plata y hierro?

¿Cuál es el principal producto de extracción en tu región?

¿Cuál es el principal producto de producción en tu región?

solución.

1. ~~Nariño, norte de Santander, Antioquia, valle~~. valle Superior y ~~Medio~~ Medio del Magdalena, catatumbo, La guajira, cordillera oriental, Putumayo y llanos orientales.

2. Nariño, norte, de santander, antioquia, valle del cauca, cundinamarca, Huila, cauca, tolima, caldas, quindio y risaralda.

3. córdoba, Antioquia, casanare, caquetá, cesar, santander, Meta y cundinamarca.

4. Antioquia y Boyáca.

5. "Medellín y el Valle de aburrá tienen una Participación destacada demas del 40% en el valor agregado generado por cuatro grupos industriales en el agregado país: confección de ~~apr~~ - prendas de vestir (54,4%) y fabricación de aparatos de uso domestico (48,3%), fabricación de otros equipos de transporte ncp 1 (45,4%) y fabrica-

ción de equipos eléctricos (41,900)",
~~indiqa~~ - indica el informe de la
cámara de comercio.

6. en el valle de aburra, con sus
más de 3'800.000 habitantes, vive el
58,5 por ciento de toda la
población de antioquia.

ción de equipos eléctricos (41,900)",
~~indiqa~~ - indica el informe de la
cámara de comercio.

6. en el valle de aburra, con sus
más de 3'800.000 habitantes, vive el
58,5 por ciento de toda la
población de antioquia.