《填数游戏》导学单

1、 找一找：格子里住了 **1、2、3、4、5** 这五个数字宝宝，你能发现哪些数字宝宝藏起来了吗？

①

3	4	1		2

②

4			5	1

③

	1	
	2	1

2、****

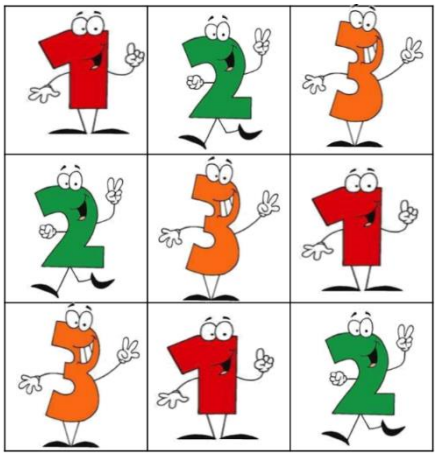

观察下列 3×3 表格：

① 你能发现 *1*、*2*、*3* 这三个数字宝宝**每一横行、每一竖行**排队的规律吗？

和爸爸妈妈说一说你的发现吧！

我发现……_____

② 找数字，说一说：你能用“**横行**”和“**竖行**”来说一说数字宝宝的位置吗？

比如：**数字宝宝 2 在第 1 横行，第 2 竖行，它还在第__横行，第__竖行**…

你可以完整地说出**其他数字宝宝所在的位置**吗？和爸爸妈妈说一说吧！

《填数游戏》学习单

第一关：

游戏规则：

① 每个空格中只能填 1、2、3 中的一个；

② 每一横行、每一竖行的数字都不重复。

1		
	1	
	2	1

第二关

游戏规则：

① 每个空格中只能填 1、2、3、4、5 中的一个；

② 每一横行、每一竖行的数字都不重复

5	1			3
1	3			4
4	2		1	5
2		4	3	1
3	4	1		2

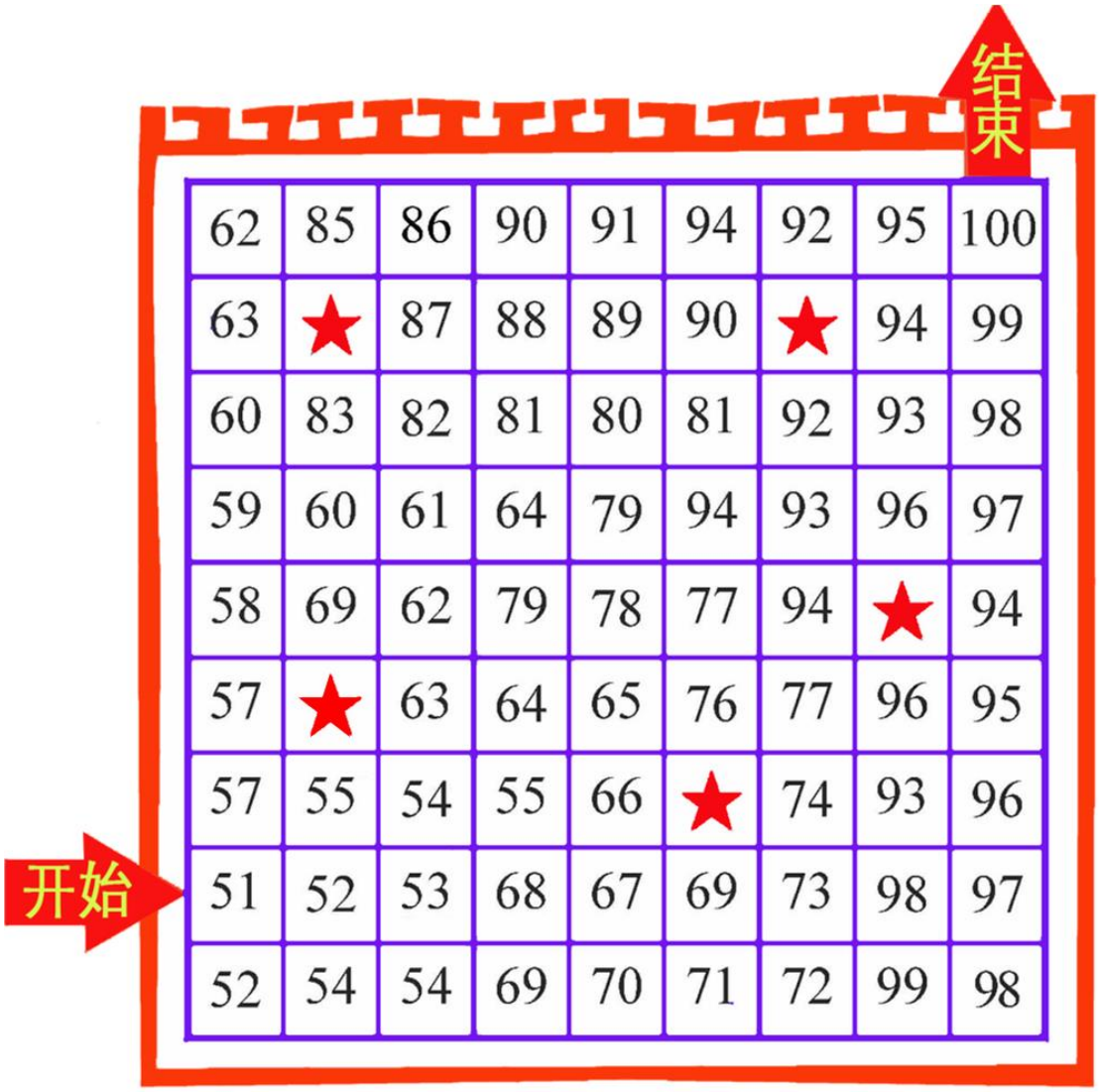

终极 boss

游戏规则：按照从 51 到 100 的顺序走走看，遇到★要填一个数才能通过。