ISLEDU	초1 3단원 단원평가 문제-학생용	담임확인		출제일	2023.02.17
		학부모확인		이름	초등1

1.

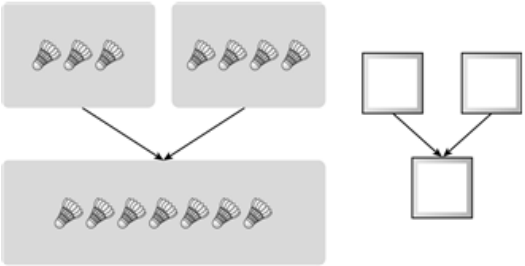

Q-136749

그림을 보고 모으기를 하려고 합니다. 빈칸에 알맞은 수를 써넣으세요.

2.

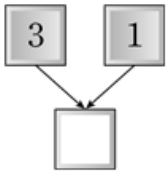

Q-136758

빈칸에 알맞은 수를 써넣으세요.

3.

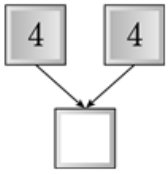

Q-136762

빈칸에 알맞은 수를 써넣으세요.

4.

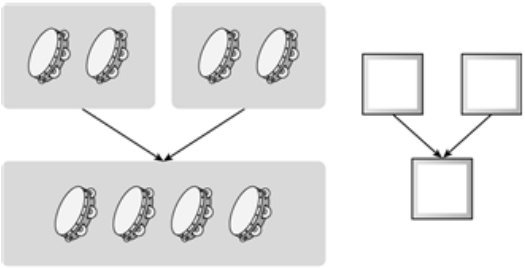

Q-136747

그림을 보고 모으기를 하려고 합니다. 빈칸에 알맞은 수를 써넣으세요.

5.

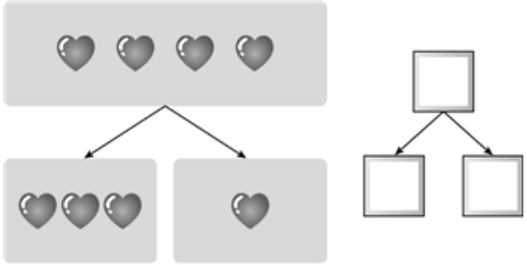

Q-136754

그림을 보고 가르기를 하려고 합니다. 빈칸에 알맞은 수를 써넣으세요.

6.

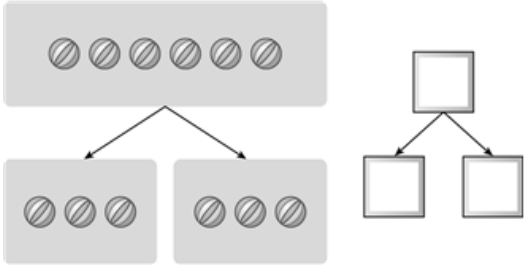

Q-136751

그림을 보고 가르기를 하려고 합니다. 빈칸에 알맞은 수를 써넣으세요.

7.

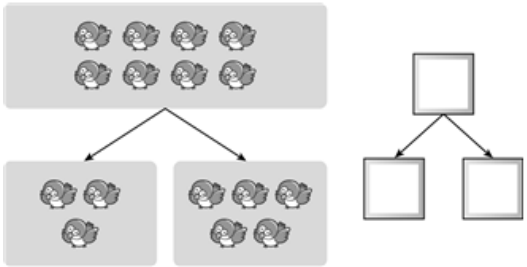

Q-136752

그림을 보고 가르기를 하려고 합니다. 빈칸에 알맞은 수를 써넣으세요.

8.

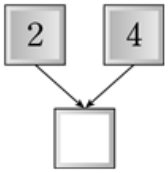

Q-136760

빈칸에 알맞은 수를 써넣으세요.

9.

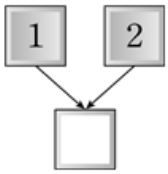

Q-136755

빈칸에 알맞은 수를 써넣으세요.

10.

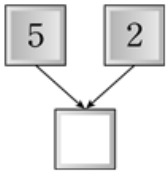

Q-136761

빈칸에 알맞은 수를 써넣으세요.

11. Q-142624

만두를 지민이는 3개 먹고 미경이는 8개 먹었습니다. 미경이는 지민이보다 만두를 몇 개 더 먹었을까요?

( )개

12. Q-142627

주머니 속에 빨간색 구슬이 2개, 파란색 구슬이 0개 들어 있습니다. 주머니 속에 들어 있는 구슬은 모두 몇 개일까요?

( )개

13. Q-142623

만두를 지민이는 2개 먹고 미경이는 6개 먹었습니다. 미경이는 지민이보다 만두를 몇 개 더 먹었을까요?

( )개

14. Q-142626

만두를 지민이는 4개 먹고 미경이는 7개 먹었습니다. 미경이는 지민이보다 만두를 몇 개 더 먹었을까요?

( )개

15. Q-142625

만두를 지민이는 4개 먹고 미경이는 6개 먹었습니다. 미경이는 지민이보다 만두를 몇 개 더 먹었을까요?

( )개

16. Q-142631

주머니 속에 빨간색 구슬이 6개, 파란색 구슬이 0개 들어 있습니다. 주머니 속에 들어 있는 구슬은 모두 몇 개일까요?

( )개

17. Q-142622

만두를 지민이는 3개 먹고 미경이는 6개 먹었습니다. 미경이는 지민이보다 만두를 몇 개 더 먹었을까요?

( )개

18. Q-142629

주머니 속에 빨간색 구슬이 4개, 파란색 구슬이 0개 들어 있습니다. 주머니 속에 들어 있는 구슬은 모두 몇 개일까요?

( )개

19. Q-142621

$\square$ 안에 +, −를 알맞게 써넣으세요.

$$0 \square 4 = 4$$

20. Q-142630

주머니 속에 빨간색 구슬이 5개, 파란색 구슬이 0개 들어 있습니다. 주머니 속에 들어 있는 구슬은 모두 몇 개일까요?

( )개