46. Mana dari gambar ini yang TIDAK sesuai dengan urutan gambar –gambar ini?

(a) A B / D C (b) E F / H G (c) I J / L K (d) M N / O P (e) Q R / T S

47. Mana dari ke-5 ini yang paling melengkapi kalimat tersebut?
Jika "Jari" adalah "Tangan" maka "Daun" adalah:
a. Pohon b. Cabang c. Bunga d. Ranting e. Kulit Kayu

48. "Ibunya John mengirimkannya ke toko untuk membeli 9 kotak besar jeruk.
John hanya dapat membawa 2 kotak dalam sekali jalan.
Berapa kali ia harus bolak-balik ke toko?
a. 4 b. 4½ c. 5 d. ½ e. 6

49. Mana dari gambar ini yang TIDAK sesuai dengan urutan gambar-gambar ini?

(a) 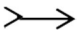 (b) 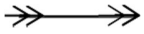 (c) 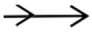 (d) 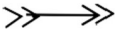 (e) 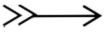

50. Mana dari ke-5 ini yang paling melengkapi kalimat tersebut?
Jika "Kaki" adalah "Lutut", maka "Tangan" adalah:
a. Jari b. Sikut c. Tumit d. Kaki e. Lengan

51.

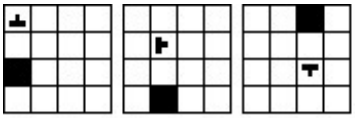

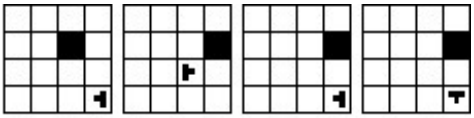

Mana gambar yang paling mengikuti logika dari diagram di bawah ini?

A B C D

52. Mary ada di peringkat ke-13 dari yang terbaik dan juga peringkat ke-13 dari yang terburuk dalam lomba mengeja kata. Ada berapa peserta dalam lomba mengeja kata tersebut?
a. 13 b. 25 c. 26 d. 27 e. 28

53. Mana dari ke-5 ini yang paling melengkapi kalimat tersebut?
Jika "Air " adalah "Es Batu", maka "Susu" adalah:
a. Madu b. Keju c. Sereal d. Kopi e. Kue

54. Mana dari angka ini yang TIDAK sesuai dengan urutan angka-angka ini?

1	-	2	-	5	-	10	-	13	-	26	-	29	-	48
(a)		(b)		(c)		(d)		(e)		(f)		(g)		(h)

55. Mana dari ke-5 ini yang paling TIDAK mirip dengan 4 yang lain?
a. Sayap b. Iga c. Salmon d. Ayam e. Sapi

56. "Jika semua Fleeps adalah Sloops dan semua Sloops adalah Loopies, maka semua Fleeps adalah pasti Loopies."
Pernyataan ini adalah: a. Benar b. Salah c. Tidak Keduanya