# 제 4 교시 사회탐구 영역 (통합사회)

**1.** 다음은 온라인 게시판의 일부이다. 질문에 옳게 답한 학생만을 고른 것은? [1.5점]

**통합사회 학습방**

질문

공간적 관점은 위치와 분포, 이동과 네트워크를 중심으로 장소와 지역, 지리적 상호작용을 통해 사회현상을 살펴보는 것입니다.
공간적 관점을 중심으로 'A국의 플랜테이션 농업'에 대해 탐구한다면 어떤 내용을 조사해야 할까요?

답변

갑 : 플랜테이션 농산물의 품질 관리 제도와 정책을 조사합니다.

을 : 플랜테이션 농업에서 발생하는 이해 갈등의 바람직한 해결책을 조사합니다.

병 : 플랜테이션 농업이 지역의 지리적 조건에 따라 어떻게 분포하고 있는지 조사합니다.

정 : 플랜테이션 농업으로 생산된 작물이 생산지에서 소비지로 어떻게 이동하는지 조사합니다.

① 갑, 을 ② 갑, 병 ③ 을, 병 ④ 을, 정 ⑤ 병, 정

**2.**

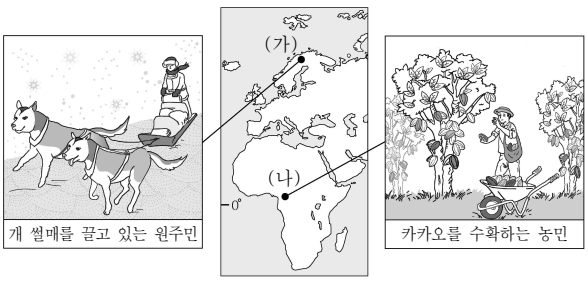

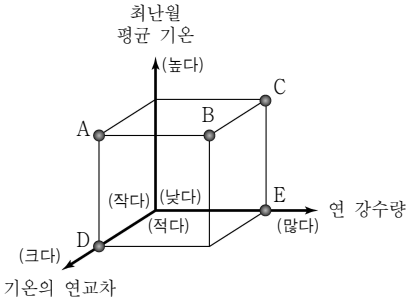

다음 자료는 지도에 표시된 두 지역의 생활 모습을 나타낸 것이다. (가) 지역과 비교한 (나) 지역의 상대적 특징을 그림의 A ~ E에서 고른 것은? [2.5점]

① A
② B
③ C
④ D
⑤ E

**3.**

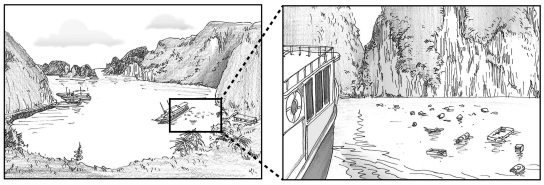

다음은 신문 기사의 일부이다. 밑줄 친 ㉠ ~ ㉣에 대한 설명으로 옳은 것만을 <보기>에서 고른 것은? [2점]

○○신문

**할롱베이, 부유 쓰레기로 '몸살'**

<할롱베이> <할롱베이의 부유 쓰레기>

할롱베이는 물에 잠긴 ㉠카르스트(Karst) 지형으로 유명하다. ㉡할롱베이의 약 1,600개의 크고 작은 기암 괴석과 섬들이 ㉢독특한 자연 경관을 이루고 있다. 하지만 최근 할롱베이는 무분별한 개발과 관광객들이 버린 쓰레기로 몸살을 앓고 있으며, 이에 당국은 자연 그 자체를 보존하기 위해서 ㉣폐기물 투기 행위에 대한 단속을 강화할 방침이다.

<보 기>

ㄱ. ㉠은 기반암이 용식 작용을 받아 형성되었다.
ㄴ. ㉡의 주된 기반암은 현무암이다.
ㄷ. ㉢은 관광 산업 발달에 유리한 조건이 될 수 있다.
ㄹ. ㉣은 경제적 측면만을 강조한 해결 방안으로 환경적 측면이 배제되어 있다.

① ㄱ, ㄴ ② ㄱ, ㄷ ③ ㄴ, ㄷ ④ ㄴ, ㄹ ⑤ ㄷ, ㄹ

**4.** (가)의 갑, 을 사상가들의 입장을 (나) 그림으로 표현할 때, A ~ C에 해당하는 진술로 가장 적절한 것은? [2.5점]

| | |
|---|---|
| (가) | 갑 : 인간은 자연의 사용자이며 해설자로서 자신의 의지에 따라 사용하지 못할 것은 자연 내에 아무것도 없다. 따라서 우리는 자연이 인간에게 이로움을 줄 수 있도록 과학적 지식을 활용해야 한다.<br>을 : 인간은 상호 의존적인 부분들로 이루어진 공동체의 한 구성원이다. 따라서 인간은 생명 공동체를 보존하기 위해 대지를 이용할 때 경제적 관점뿐만 아니라 윤리적, 심미적 관점에서도 검토해야 한다. |
| (나) | 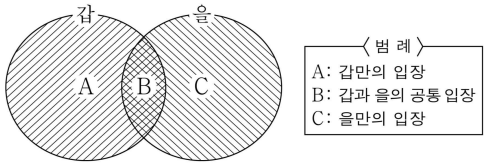 |



① A : 인간은 내재적 가치를 지닌 존재이다.
② A : 인간은 생태계 전체를 도덕적으로 고려해야 한다.
③ B : 인간은 필요에 따라 자연을 이용할 수도 있다.
④ B : 인간을 포함한 자연 전체는 하나의 살아있는 유기체이다.
⑤ C : 인간은 자연의 주인으로서 책임감을 지녀야 한다.

5. 다음은 고대 서양 사상가와 제자의 가상 대화이다. (가)에 들어갈 내용으로 가장 적절한 것은? [1.5점]

> 제자 : 스승님은 행복한 삶을 위해 무엇이 중요하다고 생각하십니까?
> 사상가 : 자네는 신전의 벽 한쪽에 새겨진 '너 자신을 알라.'라는 말을 보았는가?
> 제자 : 네, 신전에서 본 적이 있습니다.
> 사상가 : 자네는 그 말의 의미가 무엇인지 주의 깊게 생각해 보았는가? 반성하지 않는 삶은 살 가치가 없다네. 행복한 삶을 위해 중요한 것은 [ (가) ](이)라네.

① 사회적 성공을 통한 경제적인 안정
② 사회적 관습을 그대로 따르려는 의지
③ 자신의 행동이 바람직한지에 대한 성찰
④ 개인의 감정을 근본으로 하는 도덕적 실천
⑤ 감각적 경험에 의해 얻어진 주관적인 신념

6.

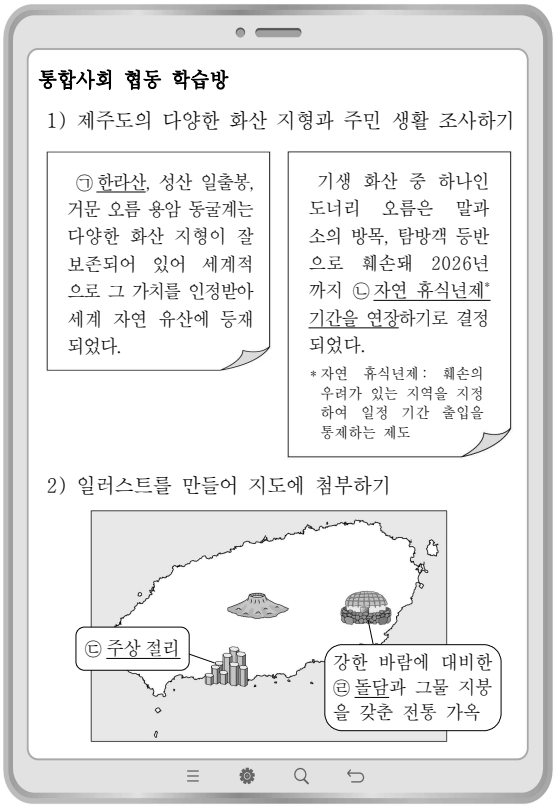

다음은 온라인 공유 게시판의 일부이다. 밑줄 친 ㉠~㉣에 대한 옳은 설명만을 <보기>에서 있는 대로 고른 것은? [2.5점]

<보 기>

ㄱ. ㉠의 정상부에는 분화구에 물이 고인 호수가 있다.
ㄴ. ㉡은 생태계를 보존하기 위한 노력으로 볼 수 있다.
ㄷ. ㉢은 용암이 냉각 및 수축되는 과정에서 형성되었다.
ㄹ. ㉣은 주로 주변에서 얻기 쉬운 석회암을 이용하여 쌓았다.

① ㄱ, ㄷ ② ㄱ, ㄹ ③ ㄴ, ㄹ
④ ㄱ, ㄴ, ㄷ ⑤ ㄴ, ㄷ, ㄹ

7.

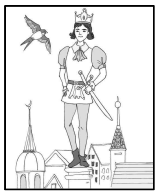

다음 동화 속의 '행복한 왕자'가 진정으로 행복해진 이유로 가장 적절한 것은? [1.5점]

도시의 높은 탑 꼭대기에 금은 보화로 치장한 '행복한 왕자'의 동상이 있었다. 어느날 '행복한 왕자'는 옆에 다가온 제비에게 눈물을 흘리면서 말하였다. "나는 좋은 평판과 더불어 부유하게 생활했고 현실의 내 삶에 만족했어. 죽어서도 멋진 동상으로 남았기에 사람들이 '행복한 왕자'라고 불러 주었지. 생전에는 궁전 바깥에 사는 불쌍한 사람들의 삶을 전혀 몰랐어. 이제 동상이 되어 높은 곳에서 보니 어려운 사람들이 많았고, 저들의 어려움을 모른 채 혼자만 편안하게 살았던 것이 너무 부끄러워. 내 몸을 장식하고 있는 금과 보석을 떼어 병들고 가난한 사람들에게 가져다주면 좋겠어." 그 후, 제비는 '행복한 왕자' 동상의 금은보화를 불쌍한 이들에게 모두 나눠주었고, '행복한 왕자'는 진정으로 행복해졌다.

① 물질적인 부족함 없이 살 수 있었기 때문이다.
② 어려운 사람들에게 도움을 줄 수 있었기 때문이다.
③ 생전에 행복한 왕자라고 불릴 수 있었기 때문이다.
④ 다른 사람보다 좋은 평판을 얻을 수 있었기 때문이다.
⑤ 현실의 삶에 만족하며 즐겁게 살 수 있었기 때문이다.

8. 다음 자료의 (가)에 들어갈 내용으로 적절한 것만을 <보기>에서 있는 대로 고른 것은? [1.5점]

> 스마트폰 등 디지털 기기 사용 시간이 늘어나면서 온실가스 배출량이 증가하고 있다. 그 이유는 디지털 기기에서 사용하는 네트워크는 데이터 센터와 연결되어 있는데, 데이터 센터의 적정 온도를 유지하기 위해 냉각 장치가 작동되는 과정에서 온실가스가 배출되기 때문이다. 데이터 센터 이외에도 정보 통신 기기 및 서비스의 생산과 폐기에 이르는 전 과정에서 발생하는 온실가스의 양을 '디지털 탄소 발자국'이라 한다. 이러한 디지털 탄소 발자국을 줄이기 위해 생태 시민으로서 지녀야 할 자세는 [ (가) ] 등이 있다.

<보 기>

ㄱ. 스마트폰을 비롯한 디지털 기기 자주 교체하기
ㄴ. 네트워크 사용량 감소를 위해 디지털 기기 사용 시간 줄이기
ㄷ. 디지털 기기 관련 기업에 탄소 배출을 줄이는 생산 방식 요구하기
ㄹ. 데이터 센터의 운영 과정에서 발생하는 온실가스의 위험성에 대해 경각심 지니기

① ㄱ, ㄷ ② ㄱ, ㄹ ③ ㄴ, ㄹ
④ ㄱ, ㄴ, ㄷ ⑤ ㄴ, ㄷ, ㄹ

9. 다음 자료의 밑줄 친 ㉠~㉢에 대한 설명으로 옳은 것만을 <보기>에서 있는 대로 고른 것은? [1.5점]

> ㉠ 자연재해대책법
> 제1장 총칙
> 제1조(목적) 이 법은 ㉡ 태풍, ㉢ 홍수 등 자연현상으로 인한 재난으로부터 국토를 보존하고 국민의 생명·신체 및 재산과 주요 기간시설을 보호하기 위하여 자연재해의 예방·복구 및 그 밖의 대책에 관하여 필요한 사항을 규정함을 목적으로 한다. …(후략)

<보 기>

ㄱ. ㉠을 통해 국가는 국민의 생명과 재산을 보호하고자 한다.
ㄴ. ㉡은 강한 바람과 많은 비를 동반하는 열대 저기압이다.
ㄷ. ㉢의 피해를 줄이기 위한 시설에는 다목적 댐, 저수지 등이 있다.
ㄹ. 우리나라는 여름철보다 겨울철에 ㉡과 ㉢으로 인한 피해가 크다.

① ㄱ, ㄴ ② ㄱ, ㄹ ③ ㄷ, ㄹ
④ ㄱ, ㄴ, ㄷ ⑤ ㄴ, ㄷ, ㄹ

10. 다음 자료는 문화 변동 양상과 관련된 생성형 인공지능(AI)과의 대화 내용이다. 이에 대한 설명으로 옳은 것은? (단, 생성형 인공지능(AI)의 답변은 옳은 내용임.) [2점]

> 문화 변동 양상 중 A의 사례를 알려 줘.
>
> AI: □□ 소스는 이민자들이 갑국에서 음식점을 차리게 되면서 전해졌습니다. 시간이 흐르면서 □□ 소스에 갑국의 고유한 조리법이 가미되어 새로운 형태의 음식으로 발전하였습니다.
>
> 문화 변동 양상 중 B의 사례도 알려 줘.
>
> AI: 을국에서는 갑국의 음악이 인터넷을 통해 알려지면서 갑국의 음악을 틀어놓고 춤을 추는 사람들의 모습을 쉽게 볼 수 있습니다. 을국 사람들에게 갑국의 음악은 을국의 음악과 함께 사랑받고 있습니다.

① A는 문화 동화이다.
② B는 문화 융합이다.
③ 갑국에서는 발견으로 인한 문화 변동이 나타났다.
④ 을국과 달리 갑국에서는 자발적 문화 접변이 나타났다.
⑤ 갑국과 을국에서는 모두 문화의 다양성이 증대되었다.

11. 다음 자료에 대한 설명으로 옳은 것은? (단, A~C는 각각 기업, 정부, 시민 단체 중 하나임.) [2점]

> ○ A는 미세플라스틱이 인체에 심각한 위협이 됨을 알리고 ㉠ 건강하고 쾌적한 환경에서 생활할 권리 보장을 위한 대책을 촉구하는 집회를 열었다.
> ○ B는 미세플라스틱 배출로 인한 해양 오염 문제의 심각성을 인지하고 전문가들과 함께하는 공식적인 공청회를 열어 ㉡ 이와 관련한 규제 정책의 보완에 나섰다.
> ○ C는 미세플라스틱으로 인한 오염 문제를 개선하기 위해 친환경 경영을 선언하고 생분해성 플라스틱 소재의 개발과 생산에 나섰다.

① ㉠은 헌법에서 보장되지 않는다.
② ㉡으로는 '폐수 처리 기준의 완화'를 들 수 있다.
③ B는 국제 협약을 맺어 국제 사회와 협력할 수 있다.
④ B와 달리 C는 환경 오염 행위를 감시하고 법적 제재를 가할 수 있다.
⑤ C와 달리 A는 기술 혁신을 통해 오염 물질 배출을 줄일 수 있다.

12. 다음을 주장한 서양 사상가 갑과 동양 사상가 을의 입장으로 옳지 않은 것은? [2.5점]

> 갑: 행복을 위해 인간의 고유한 기능인 이성적 능력을 발휘해야만 합니다. 따라서 인간의 궁극 목적인 행복은 덕에 따르는 정신의 활동입니다.
> 을: 참된 삶을 위해 하늘로부터 부여받은 품성을 함양하고 타인과 함께 살아가야 합니다. 이를 위해 사랑의 정신인 인(仁)을 실천해야 합니다.

① 갑: 도덕적 덕은 옳은 행동의 습관화를 통해 형성된다.
② 갑: 행복한 삶을 살기 위해 반드시 덕을 갖추어야 한다.
③ 을: 행복을 위해 무위자연(無爲自然)의 삶을 추구해야 한다.
④ 을: 인을 실현하기 위해 부모에 대한 효(孝)를 다해야 한다.
⑤ 갑과 을: 참된 행복을 위해 욕구를 절제할 수 있어야 한다.

13.

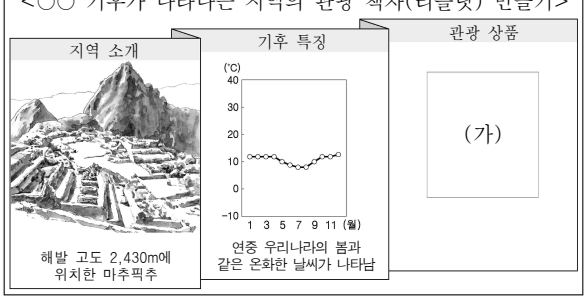

다음은 수행평가의 일부이다. (가)에 들어갈 내용으로 가장 적절한 것은? [2점]

<○○ 기후가 나타나는 지역의 관광 책자(리플릿) 만들기>

① 유람선을 타고 피오르 관광하기
② 밤하늘을 물들이는 오로라 관찰하기
③ 현지인과 함께하는 고무나무 수액 채취하기
④ 넓은 초원에서 이동식 가옥인 게르 체험하기
⑤ 고산 도시에서 라마, 알파카와 함께 영상 촬영하기

**14.** 다음은 학생의 탐구 활동 보고서이다. 밑줄 친 ㉠에 대한 설명으로 옳은 것은? [1.5점]

| 탐구 주제 | 자연환경이 인간 생활에 미치는 영향 |
|---|---|
| 탐구 대상 | ㉠ ○○ 기후 지역의 전통 가옥과 의복<br> 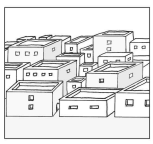 <br><전통 가옥><br> 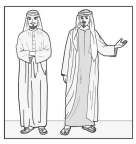 <br><전통 의복> |
| 탐구 내용 | • 전통 가옥인 흙벽돌집은 비가 거의 오지 않아 지붕 모양이 평평하고, 창문이 작고 벽이 두껍다. 좁은 간격의 건물들 사이에 생긴 그늘로 더위를 피할 수 있다.<br>• 전통 의복은 강한 햇볕과 모래바람을 막기 위해 온몸을 감싸는 헐렁한 형태이다. |

① 계절풍의 영향으로 벼농사가 발달한다.
② 오아시스 농업이나 관개 농업이 발달한다.
③ 이동식 화전 농업을 통해 얌, 카사바를 재배한다.
④ 올리브, 포도 등을 재배하는 수목 농업이 주로 발달한다.
⑤ 대규모 침엽수림의 나무를 베어 목재나 종이를 생산한다.

**15.** 다음은 학교 급식 안내문의 일부이다. (가) 문화권을 지도의 A ~ E에서 고른 것은? [2점]

문화 다양성을 맛보다.
오늘은 세계 음식 문화 축제의 날!

❤ 점심 식사로 배우는 세계 문화, [ (가) ] 문화권을 알아보자.

| | |
|---|---|
| 오늘의 메뉴 소개 | 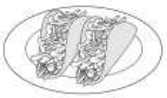 옥수수 가루로 만든 토르티야에 고기와 채소를 싸서 먹는 타코 |
| [ (가) ] 문화권의 특징 | • 남부 유럽의 영향을 받아 에스파냐어와 포르투갈어 사용자가 많고, 주로 가톨릭교를 믿는다.<br>• 원주민, 유럽인, 아프리카인 그리고 혼혈인으로 구성되어 다양한 문화가 나타난다.<br>• 세계 3대 식량 작물인 옥수수의 생산량이 많다. |

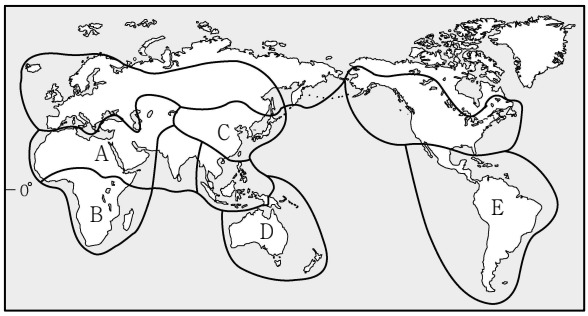


① A ② B ③ C ④ D ⑤ E

**16.**

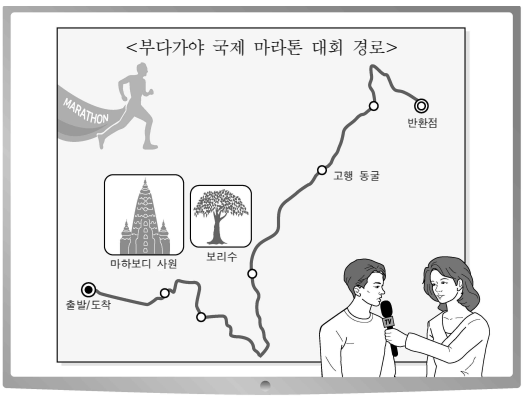

다음은 인터뷰 장면의 일부이다. (가)에 들어갈 종교에 대한 설명으로 옳은 것은? [1.5점]

기자: 이곳은 부다가야 국제 마라톤 대회 현장입니다. 마라톤을 완주한 소감을 말씀해 주세요.
선수: 완주하여 기쁩니다. 또한 다른 문화 경관을 보며 달리는 이색적인 경험을 했습니다.
기자: 이곳 부다가야는 [ (가) ]의 주요 성지 중 한 곳인데, 특히 어떤 장소가 기억에 남습니까?
선수: 보리수가 있는 마하보디 사원의 불상과 탑이 기억에 남습니다. 그리고 창시자가 고행한 장소로 알려진 동굴을 지나며 저도 힘든 순간을 견딜 수 있었습니다.

① 예수를 구원자로 믿는다.
② 세계에서 신자 수가 가장 많다.
③ 깨달음을 통한 해탈과 열반을 강조한다.
④ 메카로의 성지 순례를 종교적 의무로 한다.
⑤ 라마단 기간 중 해가 떠 있는 시간에는 금식한다.

**17.** 다음 자료의 밑줄 친 ㉠ ~ ㉤에 대한 설명으로 옳지 <u>않은</u> 것은? [2.5점]

교사: 민주주의를 주제로 발표를 계획하고 있죠? 계획한 내용을 간략히 소개해 주세요.
학생: 우리 모둠은 ㉠ <u>민주주의의 의미</u> 및 ㉡ <u>민주 시민의 자세</u>를 조사하고자 합니다. 그리고 민주주의의 지리적 확산과 지역적 차이를 파악하고자 합니다. 마지막으로 ㉢ <u>민주주의의 실현을 위한 제도적 장치</u>를 살펴볼 것입니다.
교사: 좋아요. ㉣ <u>시간적 관점</u>에서의 고찰을 추가한다면 ㉤ <u>통합적 관점</u>에서 민주주의를 더욱 잘 파악할 수 있겠습니다.

① ㉠에는 시민이 주권을 가지고 국가를 스스로 다스린다는 정치 이념이 내포되어 있다.
② ㉡으로 주체적이고 자율적인 삶의 태도를 지니는 것을 들 수 있다.
③ ㉢에는 선거 제도, 권력분립 제도가 포함될 수 있다.
④ ㉣이 부각된 사례로 '민주주의 발전을 위한 정책 제안'을 들 수 있다.
⑤ ㉤은 복잡한 사회현상을 종합적으로 이해하기 위해 필요하다.

18. 다음 자료의 (가), (나)에서 공통적으로 강조하는 행복 실현의 조건으로 적절한 것만을 <보기>에서 고른 것은? [2점]

(가) 이중환이 저술한 『택리지』에 의하면 사람이 잘 살 수 있는 좋은 터는 지리(地理, 풍수적 명당)가 좋아야 한다. 그리고 생리(生利, 그 땅에서 생기는 이익, 풍부한 산물)와 인심(人心, 온순하고 순박)이 넉넉해야 하고, 산수(山水, 빼어난 경치)가 좋아야 한다.

(나) 모든 사람은 자신과 가족의 행복 실현을 위해 적절한 생활 수준을 누려야 한다. 여기에는 쾌적한 자연환경뿐만 아니라 주택, 상수도 등의 기반 시설이 해당된다.

<보 기>

ㄱ. 인간다운 삶을 위한 주거 환경을 만들어야 한다.
ㄴ. 삶의 질을 높일 수 있는 자연환경이 갖추어져야 한다.
ㄷ. 개인의 행복과는 상관없는 공동체의 이익을 추구해야 한다.
ㄹ. 시민의 참여를 보장할 수 있는 민주적인 법과 제도가 마련되어야 한다.

① ㄱ, ㄴ ② ㄱ, ㄷ ③ ㄴ, ㄷ ④ ㄴ, ㄹ ⑤ ㄷ, ㄹ

19.

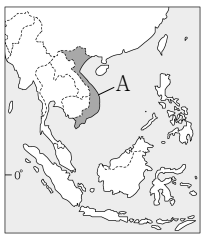

다음은 A국을 여행하며 쓴 일기이다. 밑줄 친 ㉠~㉤에 대한 설명으로 옳은 것은? [2.5점]

■ 1일차 – ○○역사박물관을 방문하여 ㉠'쯔놈(chu nôm)' 문학에 관한 자료를 관람함. 쯔놈은 A국이 중국의 지배를 받던 시대에 ㉡도입된 한자에서 얻은 아이디어를 활용하여 개발한 문자 체계임.

■ 2일차 – 시내의 한 음식점에 들러 '분짜(bun cha)'를 점심으로 먹음. 분짜는 구운 돼지고기와 ㉢쌀로 만든 얇은 국수, 그리고 새콤달콤한 소스를 함께 먹는 요리임. 점심 식사 후 관광지의 한 가게에 들러 ㉣A국의 전통 의복을 빌려 입고 기념 사진을 찍음. 거리에서 만난 ㉤현지어를 사용하는 사람들의 활기찬 모습이 인상적임.

① ㉠은 자극 전파의 사례이다.
② ㉡은 매개체를 통해 전파된 문화 요소이다.
③ A국의 기후는 ㉢을 생산하기에 불리하다.
④ ㉣은 추위를 견디기 위해 주요 소재로 털가죽을 이용한다.
⑤ ㉤으로 주로 영어가 사용된다.

20. 다음 자료에 대한 설명으로 옳은 것은? [2점]

June 2025
6월 17일
세계 사막화 방지의 날

1994년 세계 ㉠사막화 방지를 위해 (가)을/를 채택하면서 이날을 '세계 사막화 방지의 날'로 제정하였다.

September 2025
9월 16일
세계 오존층 보호의 날

1987년 ㉡오존층 파괴 물질의 사용 규제를 명시한 (나)을/를 채택하면서 이날을 '세계 오존층 보호의 날'로 제정하였다.

① ㉠의 대표적인 사례 지역으로 사헬 지대, 아랄해 일대가 있다.
② ㉡으로 인해 지표로 도달하는 자외선이 감소한다.
③ ㉡의 주요 원인은 장기간의 가뭄, 과도한 방목 및 개간 등이다.
④ ㉠과 ㉡을 해결하기 위해서는 인간과 자연을 분리하는 이분법적 세계관이 필요하다.
⑤ (가)는 몬트리올 의정서, (나)는 바젤 협약이다.

21. (가)의 관점에서 (나)의 밑줄 친 ㉠~㉣을 평가한 것으로 옳은 것만을 <보기>에서 있는 대로 고른 것은? [2점]

(가) 인간과 자연 중 한쪽만을 강조하는 사고로는 현실의 문제를 해결할 수 없다. 인간이 기본적인 삶을 유지하면서 살아가려면 자연을 개발의 대상이 아닌 인간과 유기적으로 연결되어 있는 대상으로 인식하는 사고의 전환이 필요하다.

(나) ○○시는 2007년부터 ㉠생태계 회복을 위한 ㉡하천 복원 사업을 추진하고 있다. 콘크리트 등 인공 소재로 조성했던 호안*을 흙·자갈·큰 돌 같은 자연 소재로 복원하는 ㉢자연형 호안 조성 사업을 시행하고 생태공원을 조성하는 등 ㉣생물종 다양성 증가를 위한 여러 노력을 기울였다. 그 결과, 수목은 4배 이상, 하천 서식 생물종은 30% 가까이 늘어났으며, 생태공원에서 수달, 삵, 맹꽁이 등 멸종 위기 동물의 서식이 확인되기도 했다.

* 호안 : 강이나 바다의 기슭이나 둑 따위가 무너지지 않도록 보호하는 장치

<보 기>

ㄱ. 생태 도시를 지정하는 것은 ㉠에 기여하는 방안이다.
ㄴ. ㉡은 자연에 대한 인간의 윤리적 책임을 강조한 것이다.
ㄷ. ㉢은 하천의 자정 능력을 향상시키고자 한다.
ㄹ. ㉣은 인간과 자연의 공존을 위협한다.

① ㄱ, ㄴ ② ㄱ, ㄹ ③ ㄷ, ㄹ
④ ㄱ, ㄴ, ㄷ ⑤ ㄴ, ㄷ, ㄹ

22.

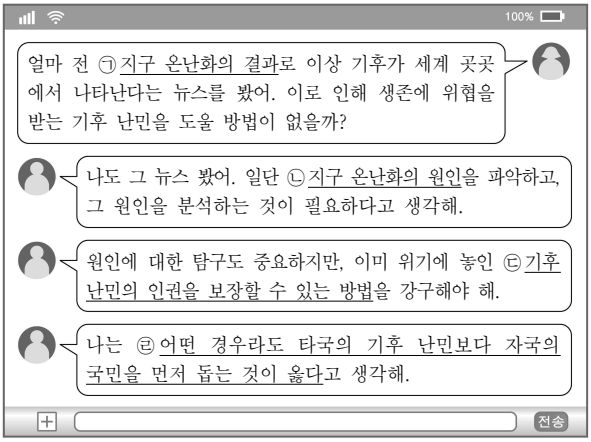

다음 자료의 밑줄 친 ㉠~㉣에 대한 설명으로 옳은 것만을 <보기>에서 있는 대로 고른 것은? [1.5점]

<보 기>

ㄱ. ㉠으로 빙하가 녹아 해안 저지대 침수가 나타날 수 있다.
ㄴ. ㉡으로 열대 우림 지역 개발로 인한 삼림 파괴를 들 수 있다.
ㄷ. ㉢으로 기후 난민의 안전을 보장하는 정책 마련을 들 수 있다.
ㄹ. ㉣은 세계는 하나의 공동체이기 때문에 국내 문제와 국제 문제를 동등하게 인식해야 한다는 입장이다.

① ㄱ, ㄴ ② ㄱ, ㄹ ③ ㄷ, ㄹ
④ ㄱ, ㄴ, ㄷ ⑤ ㄴ, ㄷ, ㄹ

23. 다음 글의 관점에 부합하는 진술에만 모두 '✔'를 표시한 학생은? [2.5점]

문화를 올바르게 이해하려면 각 문화의 고유한 의미와 가치를 존중하면서도 인간 존엄성 등을 기준으로 하는 보편 윤리의 차원에서 성찰해야 한다.

| 진술 \ 학생 | 갑 | 을 | 병 | 정 | 무 |
|---|---|---|---|---|---|
| 극단적 문화 상대주의는 경계해야 한다. | ✔ | | | ✔ | ✔ |
| 자국의 문화도 비판과 성찰을 해야 한다. | ✔ | ✔ | | ✔ | |
| 다른 문화에 대해서 항상 배타적인 태도를 가져야 한다. | | ✔ | ✔ | | ✔ |
| 가족의 명예를 실추시켰다는 이유로 가족 구성원을 살해하는 문화도 수용해야 한다. | | | ✔ | ✔ | ✔ |

① 갑 ② 을 ③ 병 ④ 정 ⑤ 무

24. 다음 자료에 대한 설명으로 옳은 것만을 <보기>에서 고른 것은? [2점]

러시아의 네네츠족은 ㉠북극 문화권에서 ㉡전통적으로 사냥, 어로, 유목 생활을 하는 민족이다. 그들은 순록을 잡아 생고기와 피를 섭취하고, 가죽으로 집과 옷을 만들어 생활한다. ㉢어떤 사람들은 자신의 문화를 우월하다고 여기며 네네츠족의 전통적인 식문화를 야만스럽다고 비난하기도 한다. 하지만 네네츠족이 순록의 생고기와 피를 섭취하는 것은 부족한 비타민과 철분을 보충하기 위해 환경에 적응한 결과이다. 그러므로 우리가 다른 문화를 올바르게 이해하기 위해서는 (가) 하는 태도를 지녀야 한다.

<보 기>

ㄱ. ㉠은 기온이 낮아 인간이 거주하기에 불리하다.
ㄴ. 산업화·도시화로 인해 ㉡의 모습은 확산되고 있다.
ㄷ. ㉢과 같은 태도는 국수주의로 변질될 수 있다는 비판을 받는다.
ㄹ. (가)에는 '자문화보다 타문화를 동경'이 들어갈 수 있다.

① ㄱ, ㄴ ② ㄱ, ㄷ ③ ㄴ, ㄷ ④ ㄴ, ㄹ ⑤ ㄷ, ㄹ

25. 다음은 학생 발표회의 일부이다. 밑줄 친 ㉠~㉤에 대한 설명으로 옳지 않은 것은? [2.5점]

<체험 활동 발표회>

1) 활동 내용
· ㉠해안 지역 쓰담 달리기(쓰레기를 담으며 달리기)
· 해안 지역을 관찰하고 스케치하기

2) 그림 내용

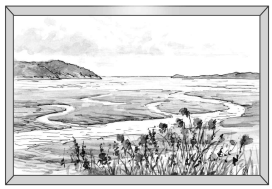

㉡갯벌을 관찰하고, ㉢갯벌 주변에 서식하는 식물을 표현했습니다.

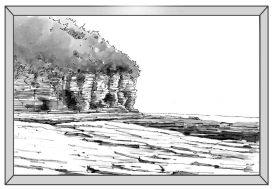

㉣해안 절벽과 그 앞쪽에 발달한 ㉤평탄한 바위면을 스케치했습니다.

① ㉠은 육지와 바다가 만나는 공간으로 해안 생물의 서식지 역할을 한다.
② ㉡은 오염 물질 정화의 기능을 가진다.
③ 국제 사회는 람사르 협약을 통해 ㉡을 보호하고자 노력한다.
④ ㉢은 육지 식물에 비해 염분에 강한 특성을 지닌다.
⑤ ㉣과 ㉤은 주로 조류의 퇴적 작용으로 형성되었다.

* 확인 사항
○ 답안지의 해당란에 필요한 내용을 정확히 기입(표기)했는지 확인하시오.