BELAJAR ERA DIGITAL

Nama Lengkap :

.....

Kelas :

.....

Selesaikan penjumlahan matematika di bawah ini dengan benar

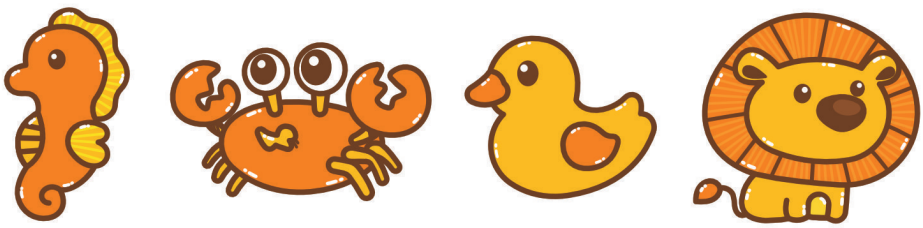

2 4 6 8

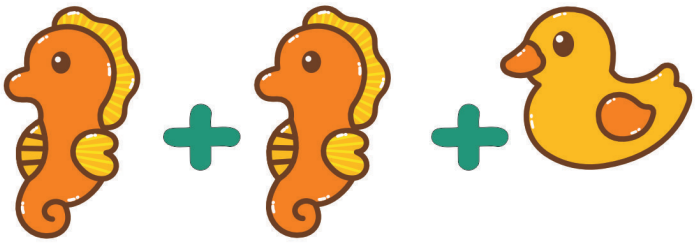

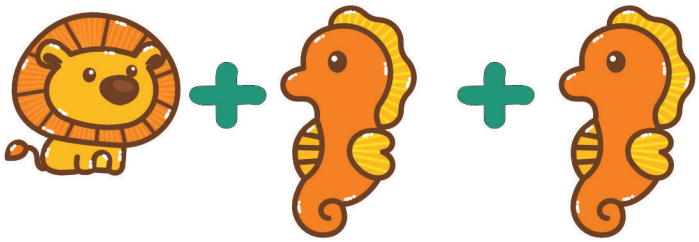

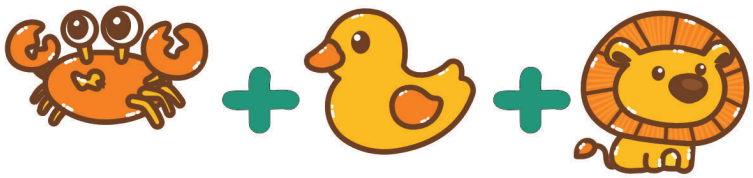